Дело №1.

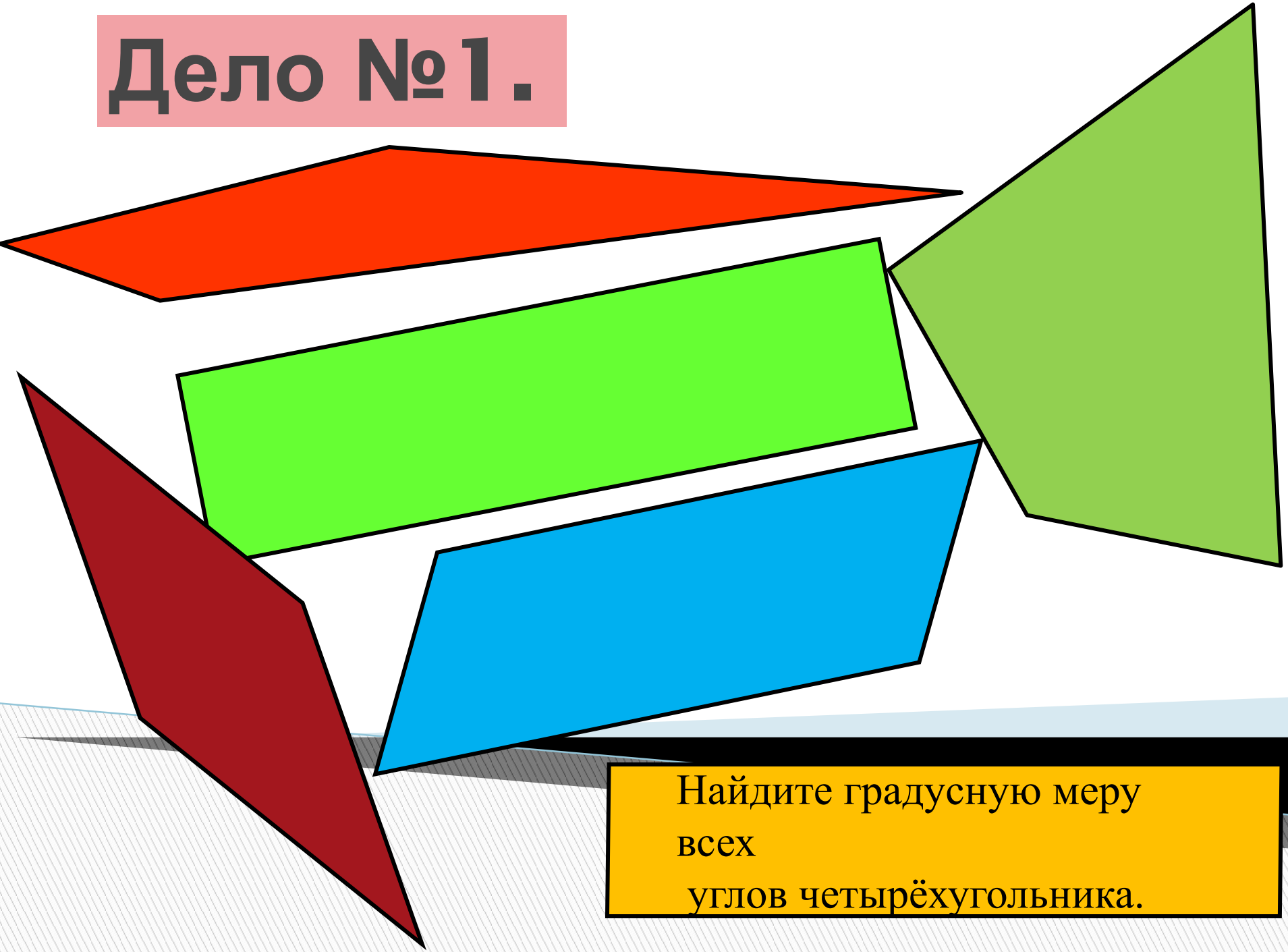

Найдите градусную меру всех
углов четырёхугольника.

- **Сумма углов четырёхугольника равна**
- **<u>360 градусов (360^0).</u>**

Дело №2. «Красна изба углами, а стол пирогами»

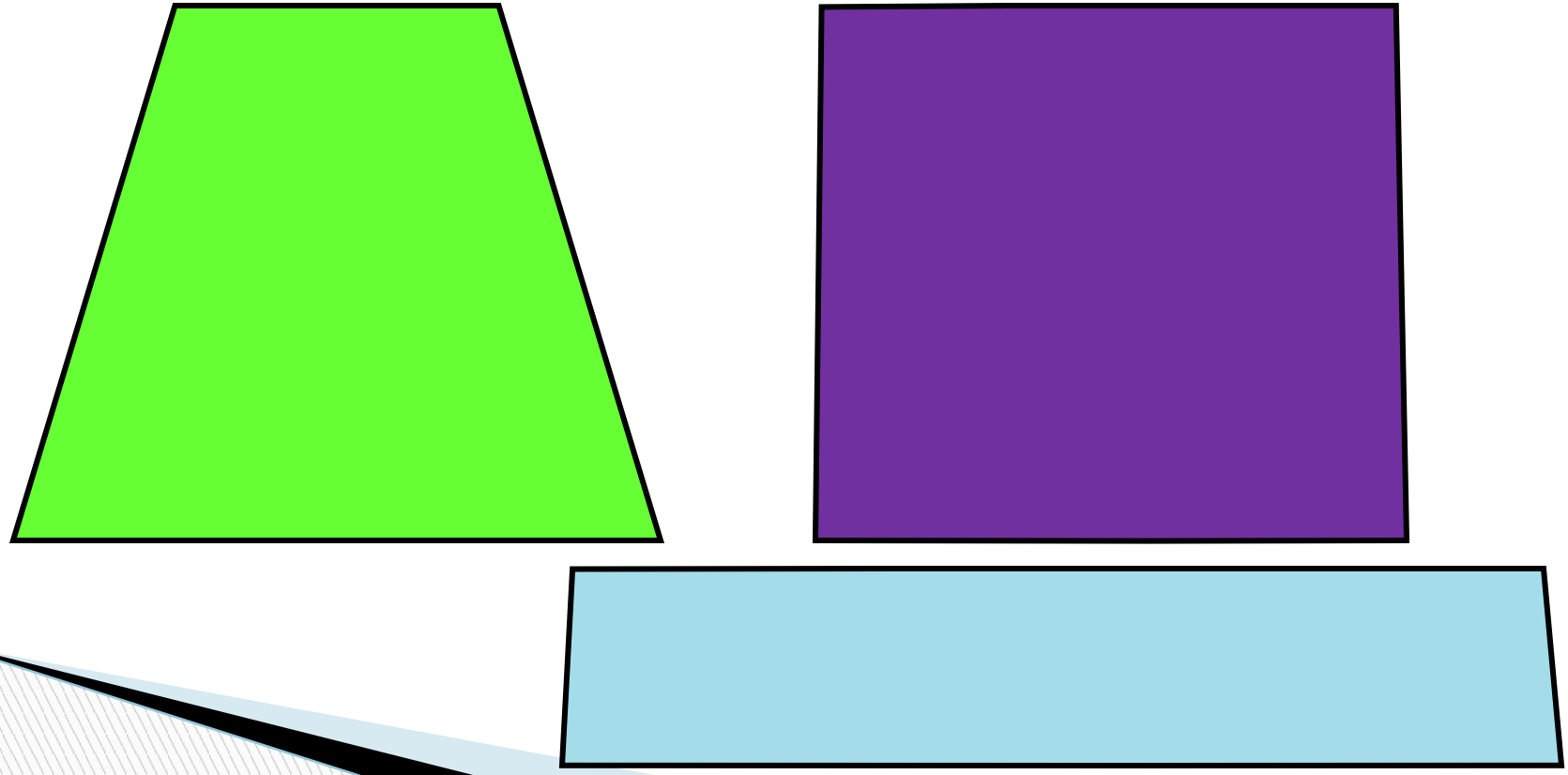

Дело №3. «Прикинь на глазок»

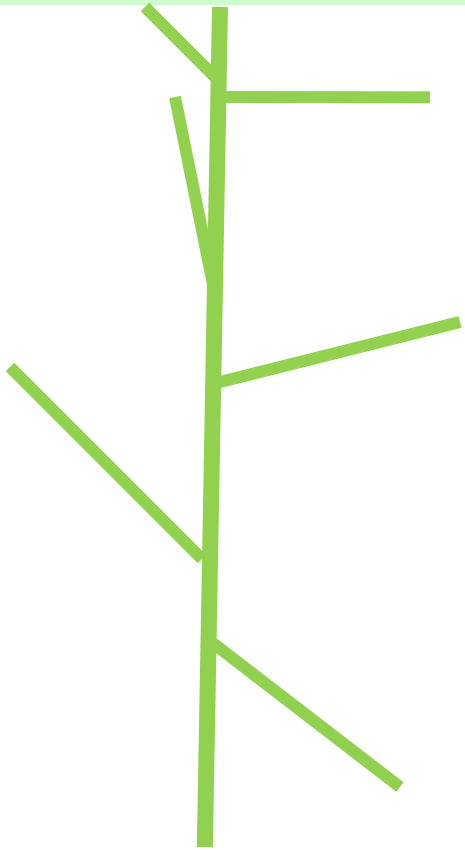

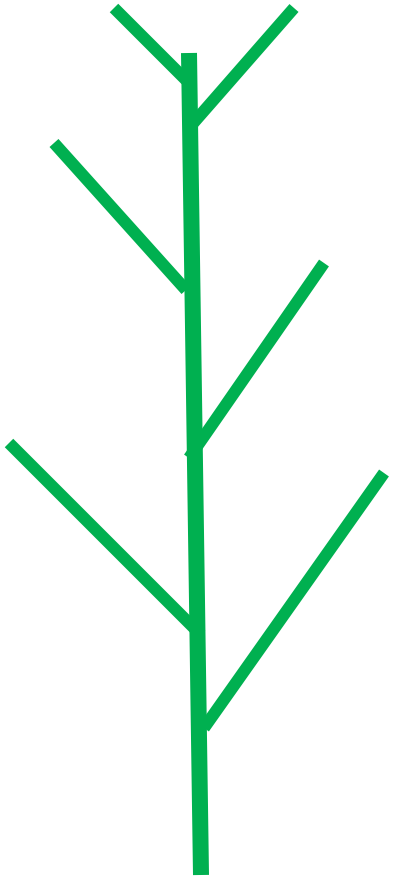

Дело №4. «Установи соответствие».

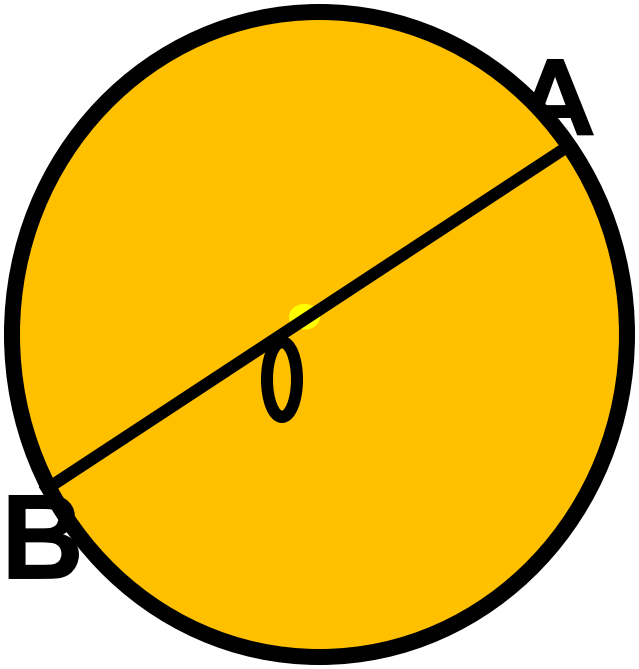

радиус	O	d
центр	AB	r
диаметр	OA	

Дело №5.

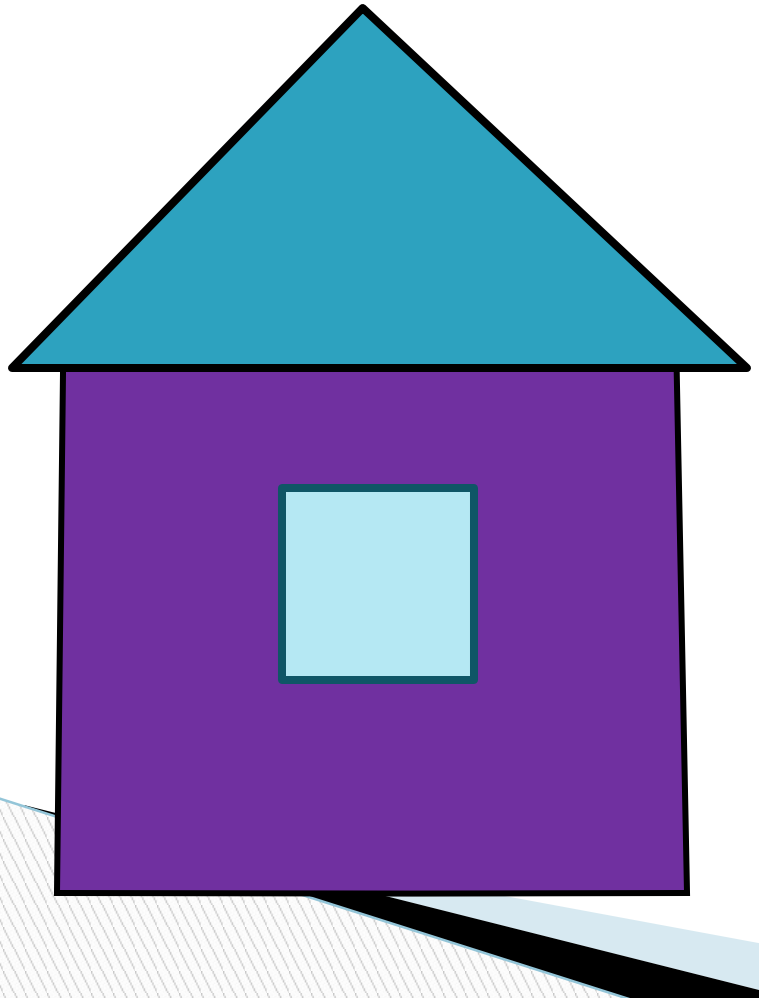

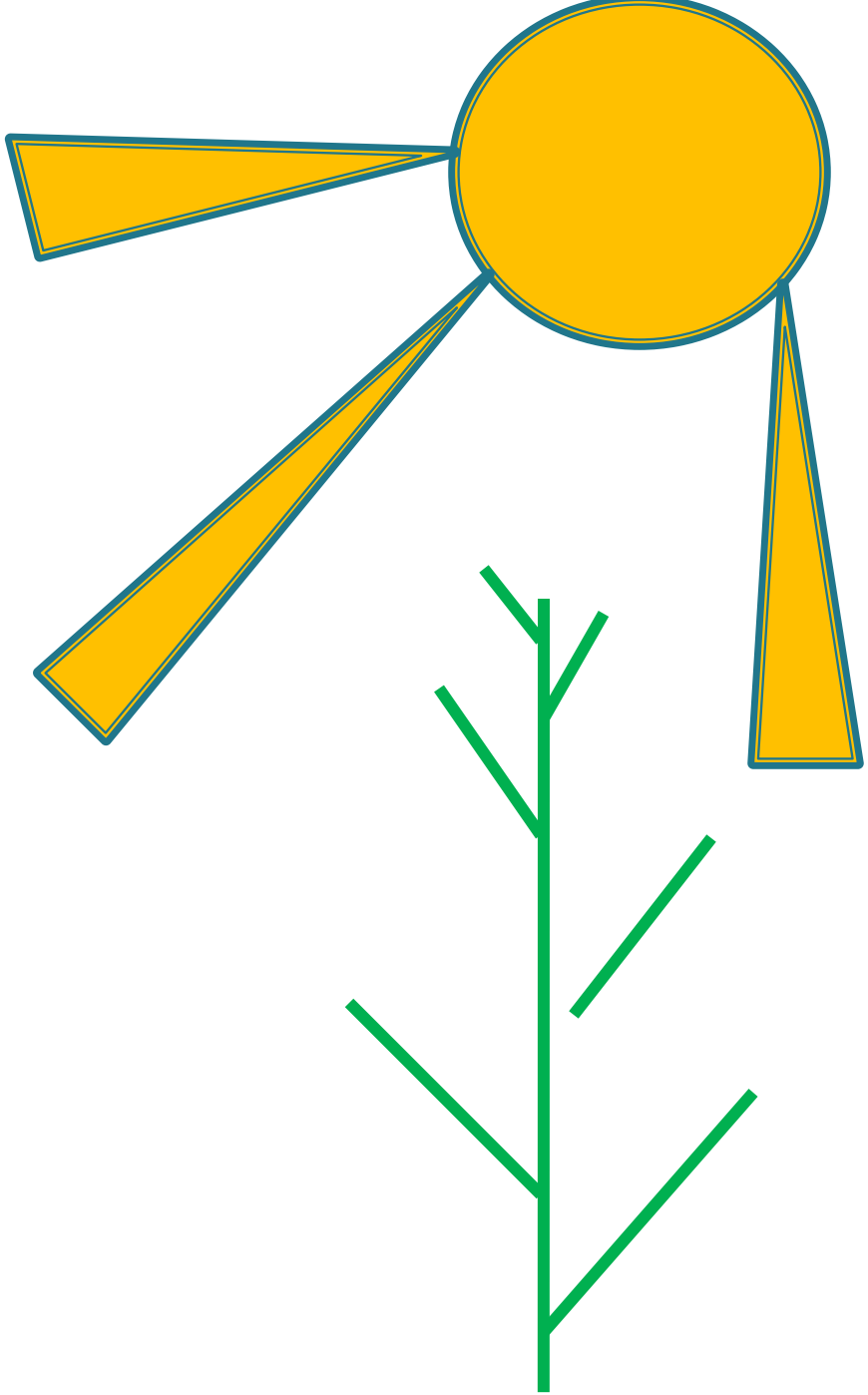