Алгебра 7 класс

Бенефис линейной функции

(урок-игра)

Правила игры

- Отвечая на вопрос, участник поднимает таблицу с номером правильного ответа
- За правильный ответ на вопрос команда получает -5 баллов.

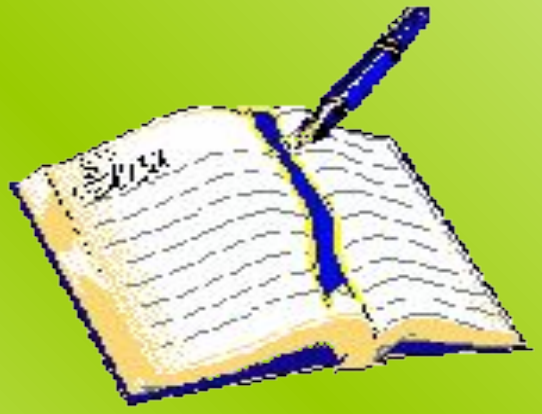

Первый тур

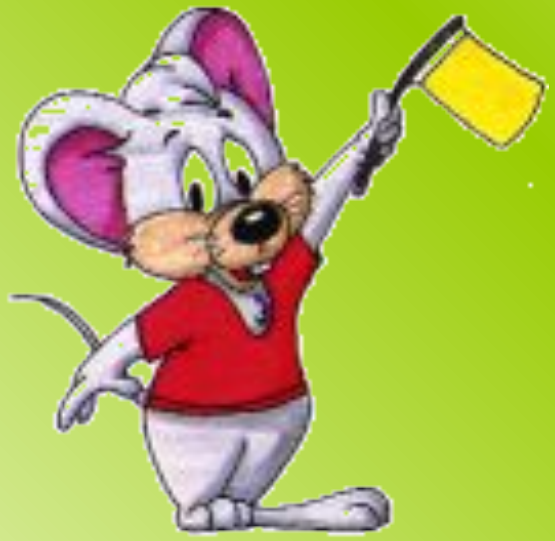

Задание № 1

График какой функции лишний?

1

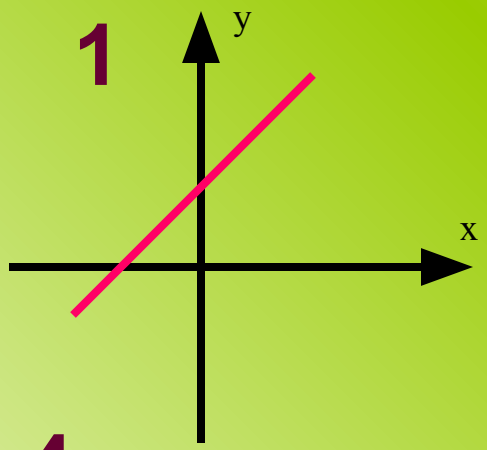

2

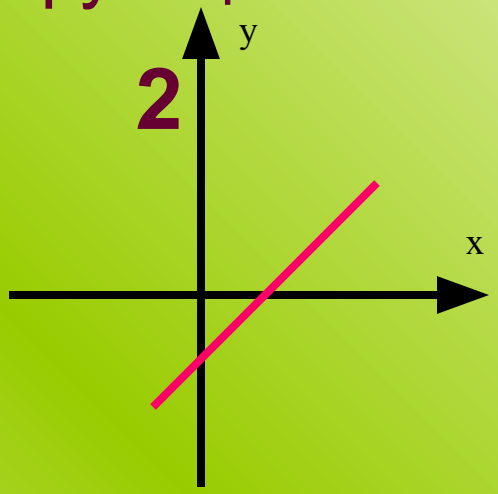

3

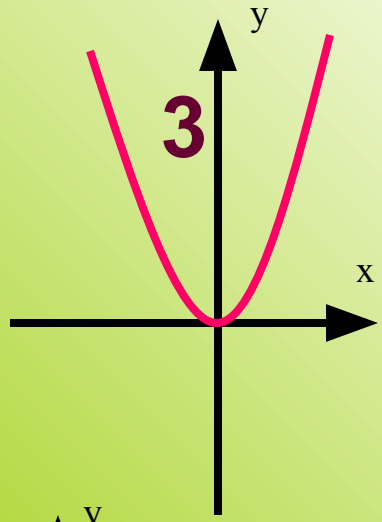

4

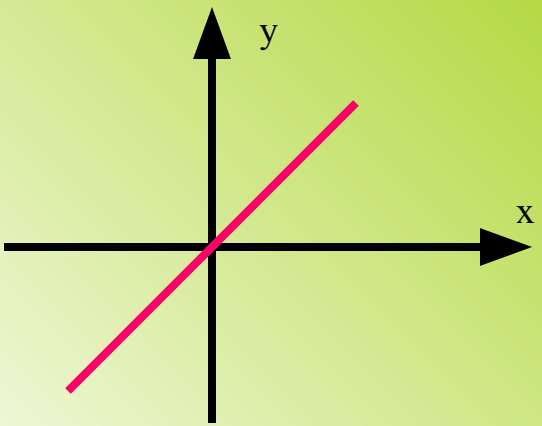

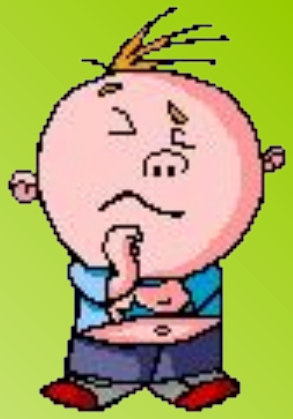

5

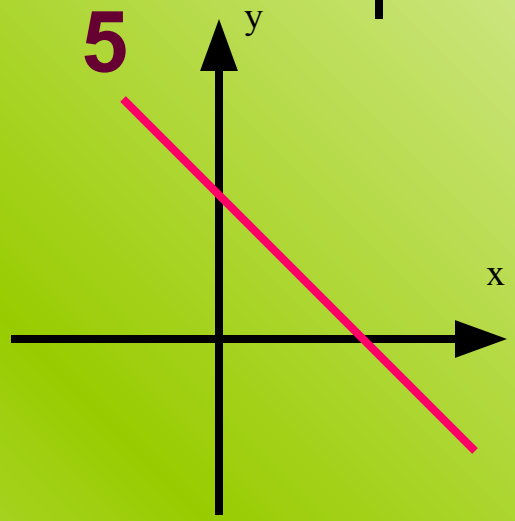

Задание №2

На каком рисунке изображён график линейной функции y = kx? Ответ объяснить.

- 1

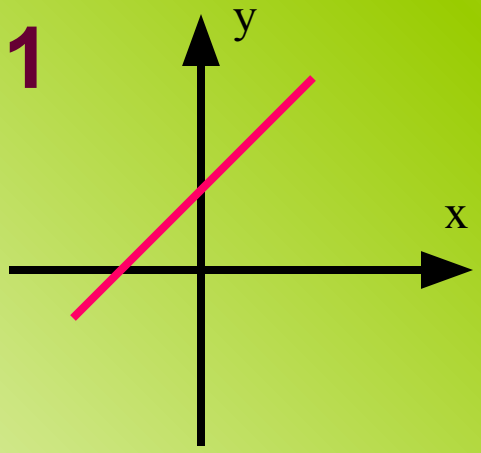

2

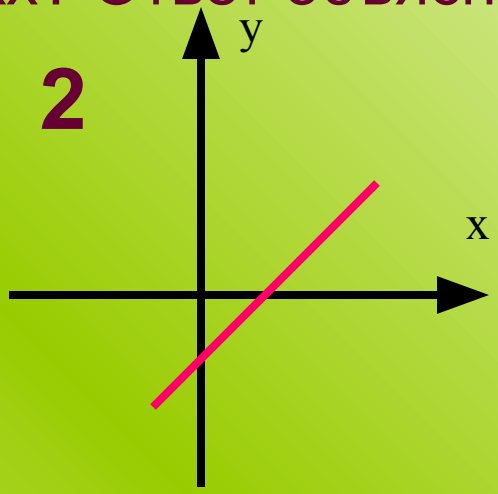

3

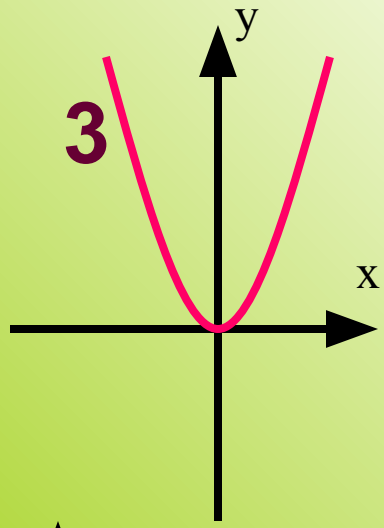

- 4

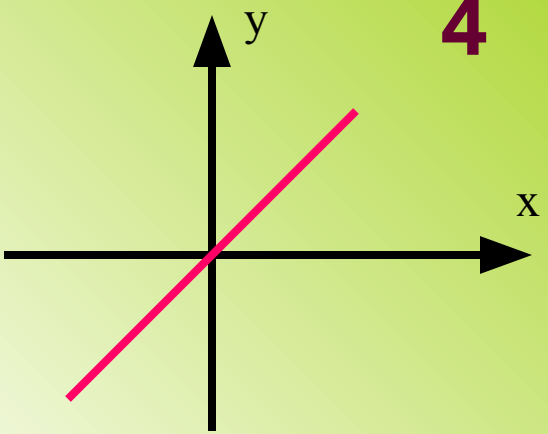

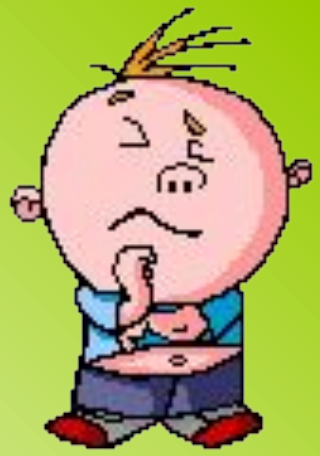

5

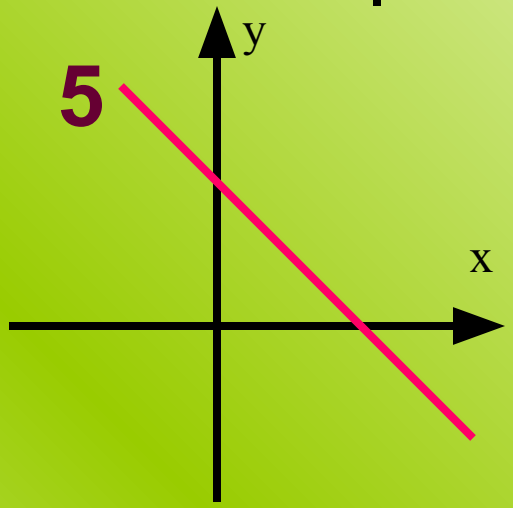

Задание № 3

На каком рисунке коэффициент k в уравнении линейной функции отрицателен?

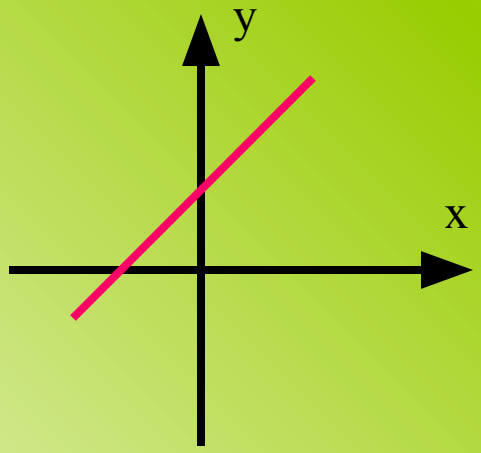

1

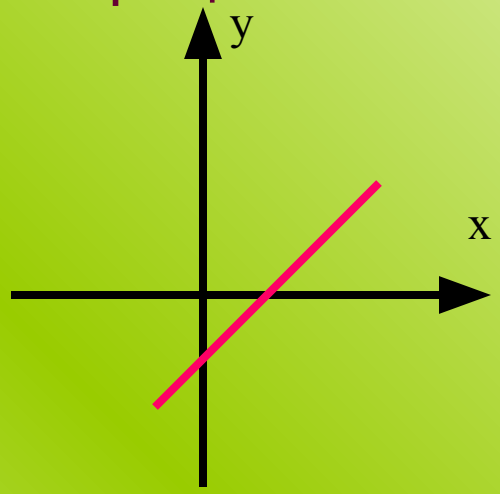

2

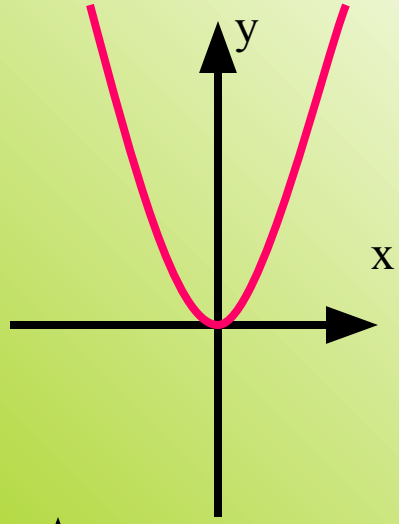

3

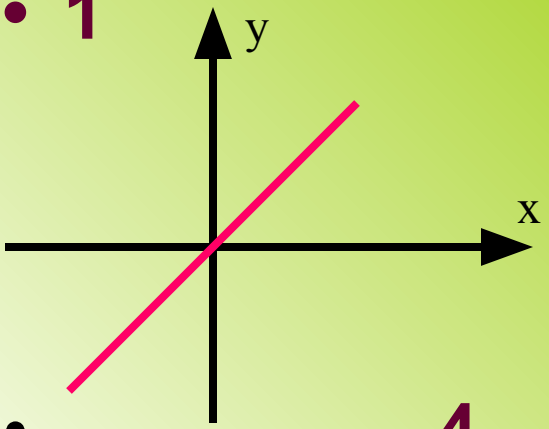

4

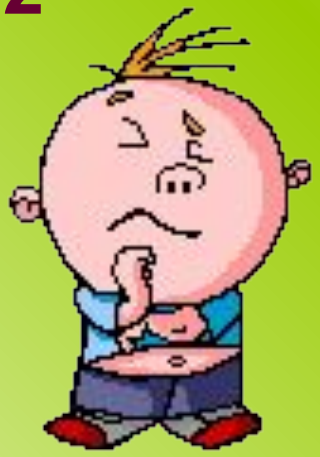

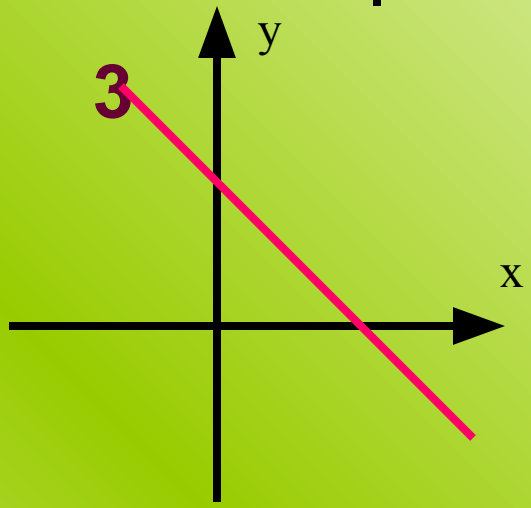

5

Задание №4

На каком рисунке свободный член m в уравнении линейной функции отрицателен?

- 1

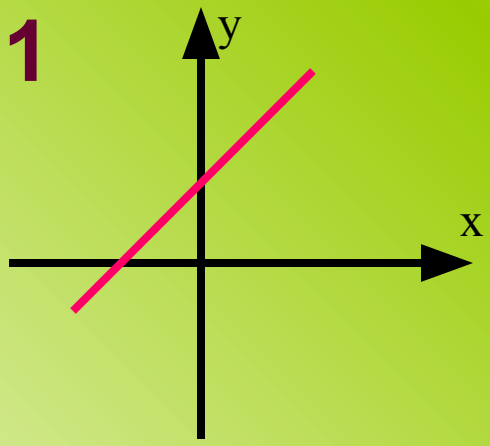

2

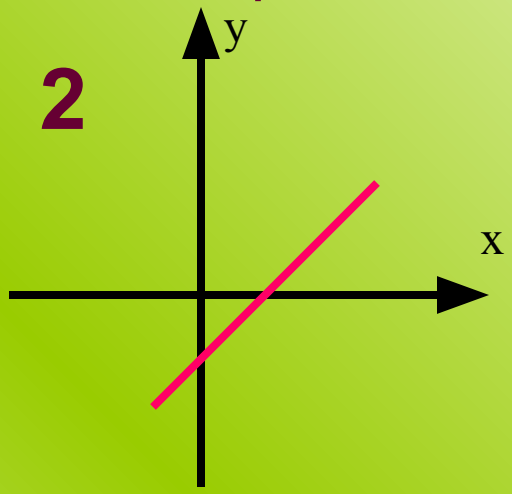

3

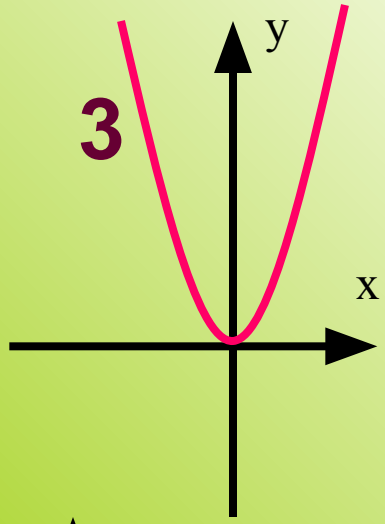

- 4

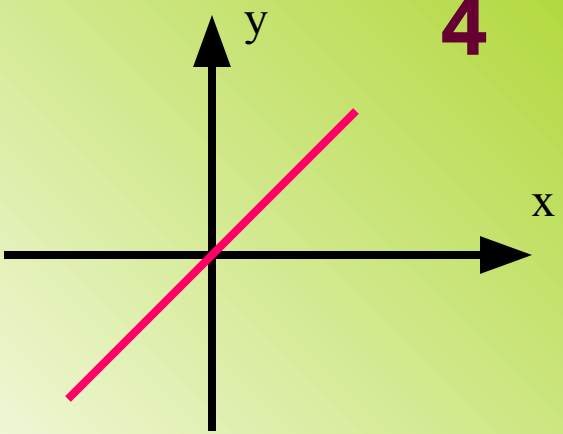

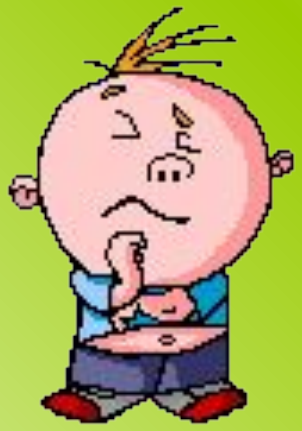

5

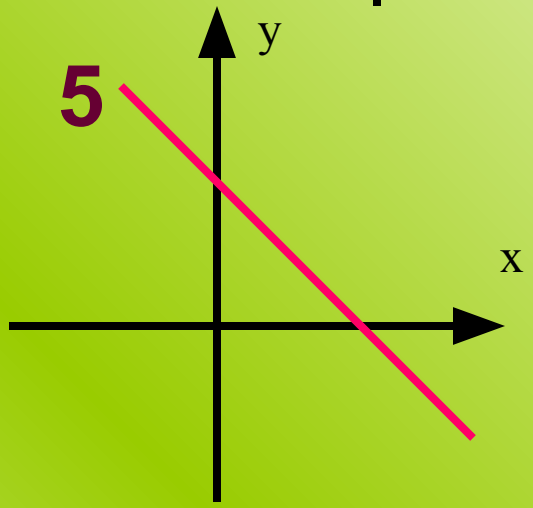

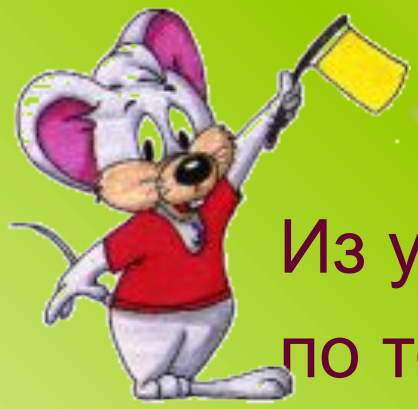

Второй тур

Из указанных букв составить слово по теме урока.

Т

К

А

Д

О

Р

И

Н

Третий тур

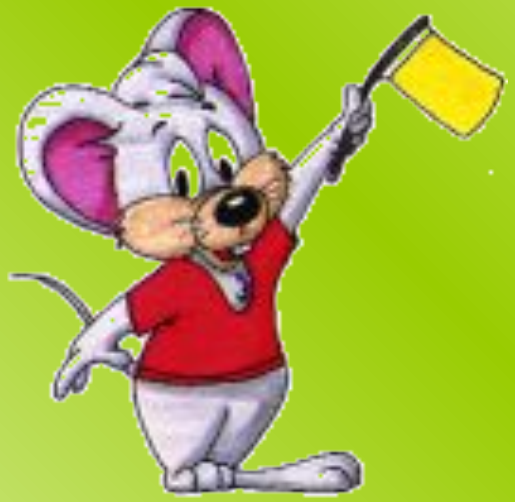

Задание №1

Составьте уравнения прямых, изображенных на этих рисунках.

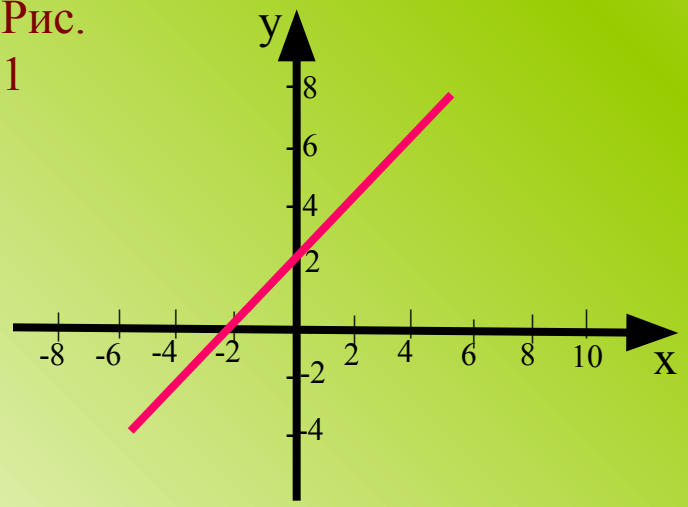

Рис. 1

Рис.2

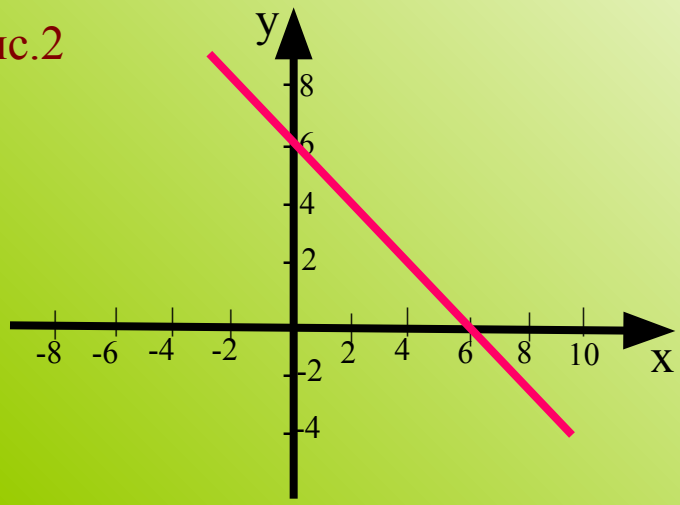

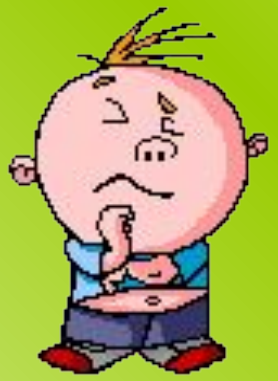

1. $y = 2x$

2. $y = x + 2$

3. $y = -x + 2$

1. $y = x + 6$

2. $y = -6x$

3. $y = -x + 6$

Задание № 2

Ученик допустил ошибку при построении графика одной функции. На каком рисунке?

- 1. y = 0,5x + 2 2. y = 1,5x 3. y = -x - 1

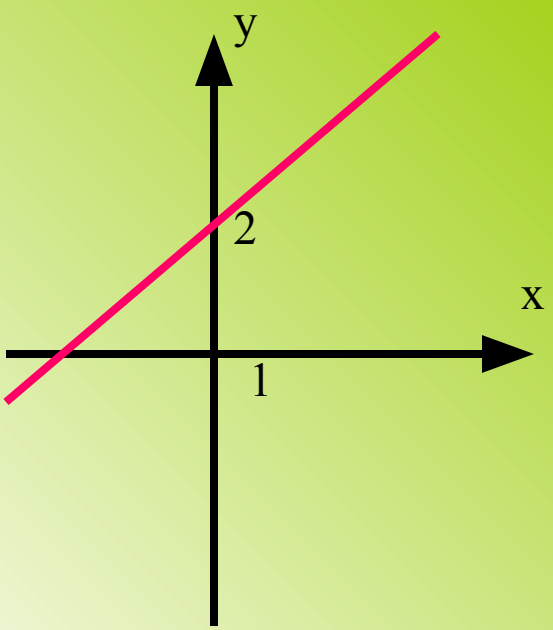

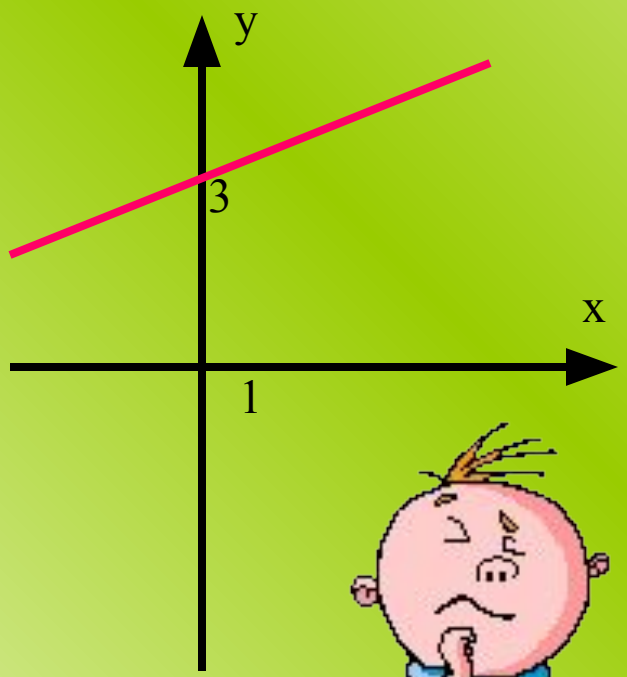

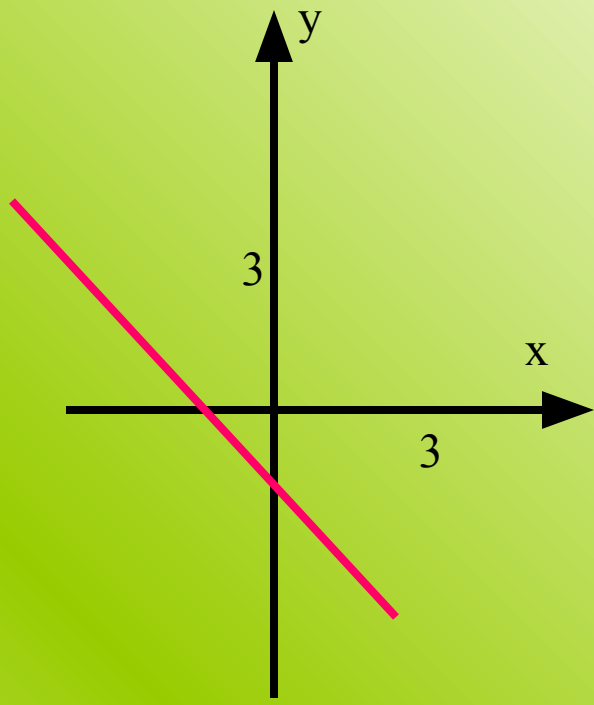

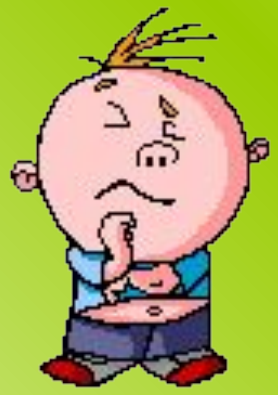

Задание №3

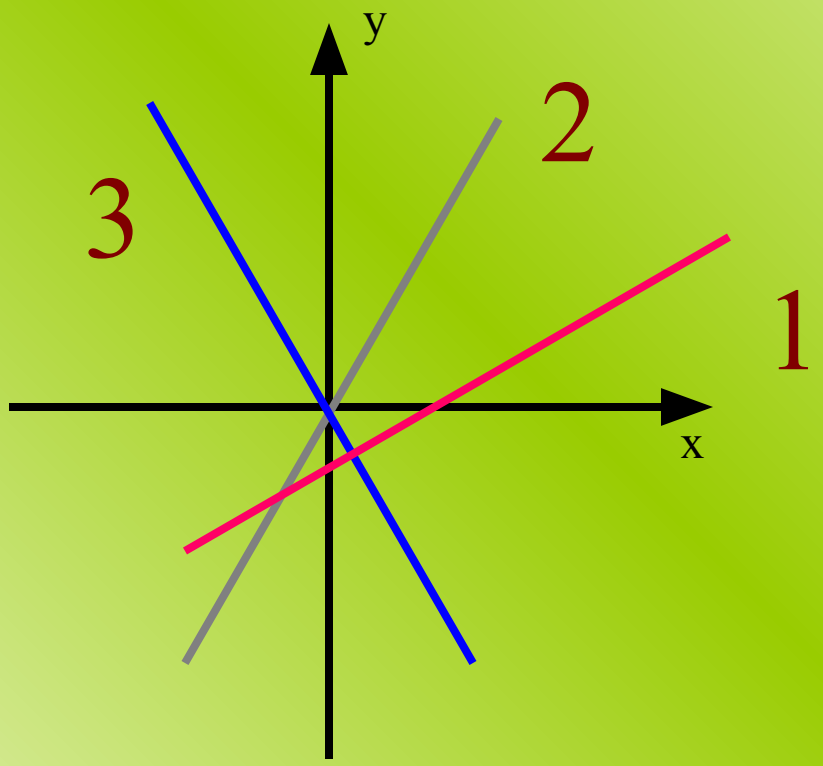

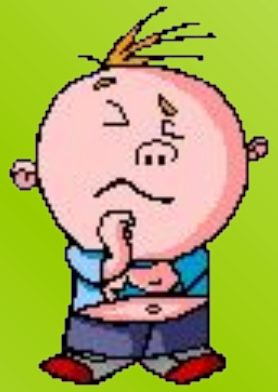

На рисунке изображены графики функций:

$y = 3x$; $y = -3x$; $y = x - 3$.

Под каким номером изображён график функции $y = -3x$?

Задание №4

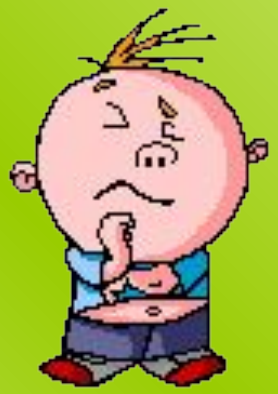

Какие точки принадлежат графику линейной функции $y = -0,5x + 1$

1. A(-1;0)
2. B(-2;2,5)
3. C(-2;0)
4. E(0;1) ?

Задание №5

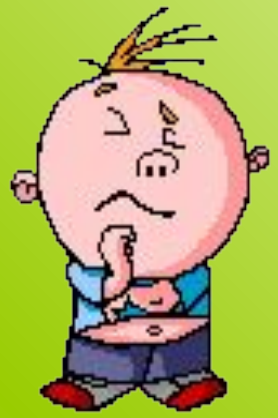

При каком значении х значение функции
$y = -0{,}5x + 1$ равно 5

1. $x = 8$

2. $x = -8$

3. $x = -9$

Задание №6

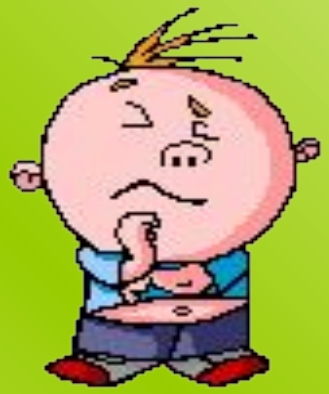

- Назвать функции, графики которых

а) параллельны;

б) пересекаются в одной точке; назвать эту точку.

в) совпадают.

- 1. $y = -2x - 1$; $y = -2x + 5$;
- 2. $y = -0{,}5x$; $y = 0{,}5x - 3$;
- 3. $y = -x - 4$; $y = -x - 4$;

Задание № 7

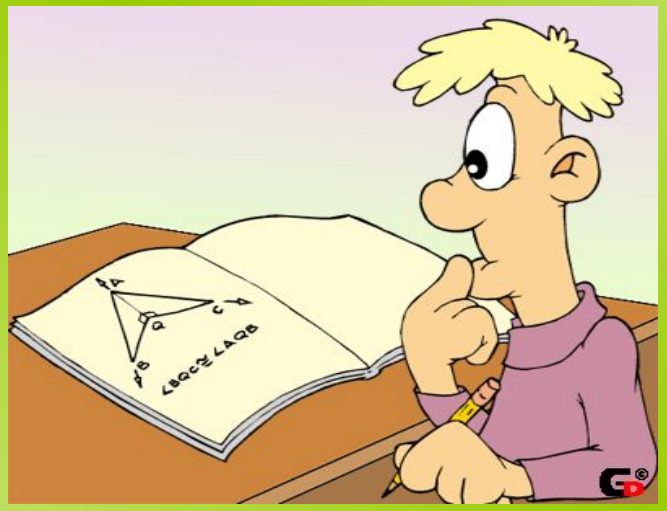

Задать формулой функцию, график которой параллелен прямой y = -8x + 11 и проходит через начало координат

1. y = -8x + 1
2. y = -8x
3. y = 8x
4. y = 11x

Четвёртый тур

Составить наибольшее количество слов из букв, образующих слово

Функция

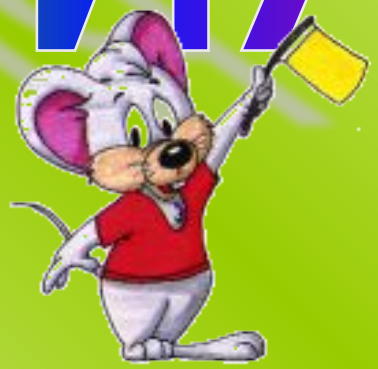

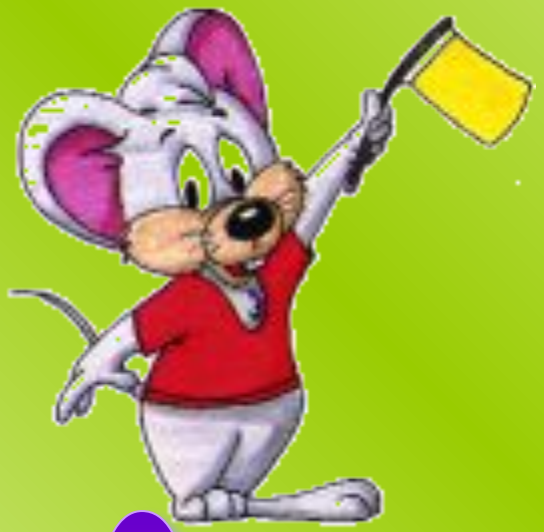

Спасибо за игру !