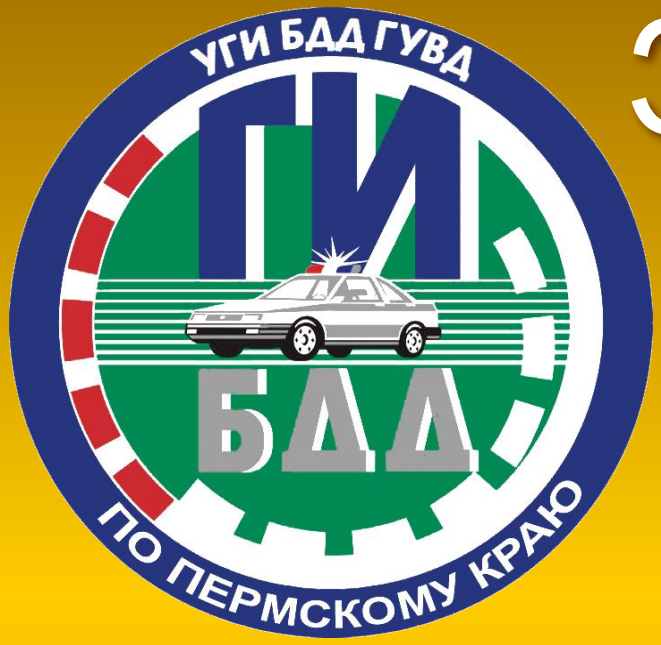

Знатоки Правил дорожного движения

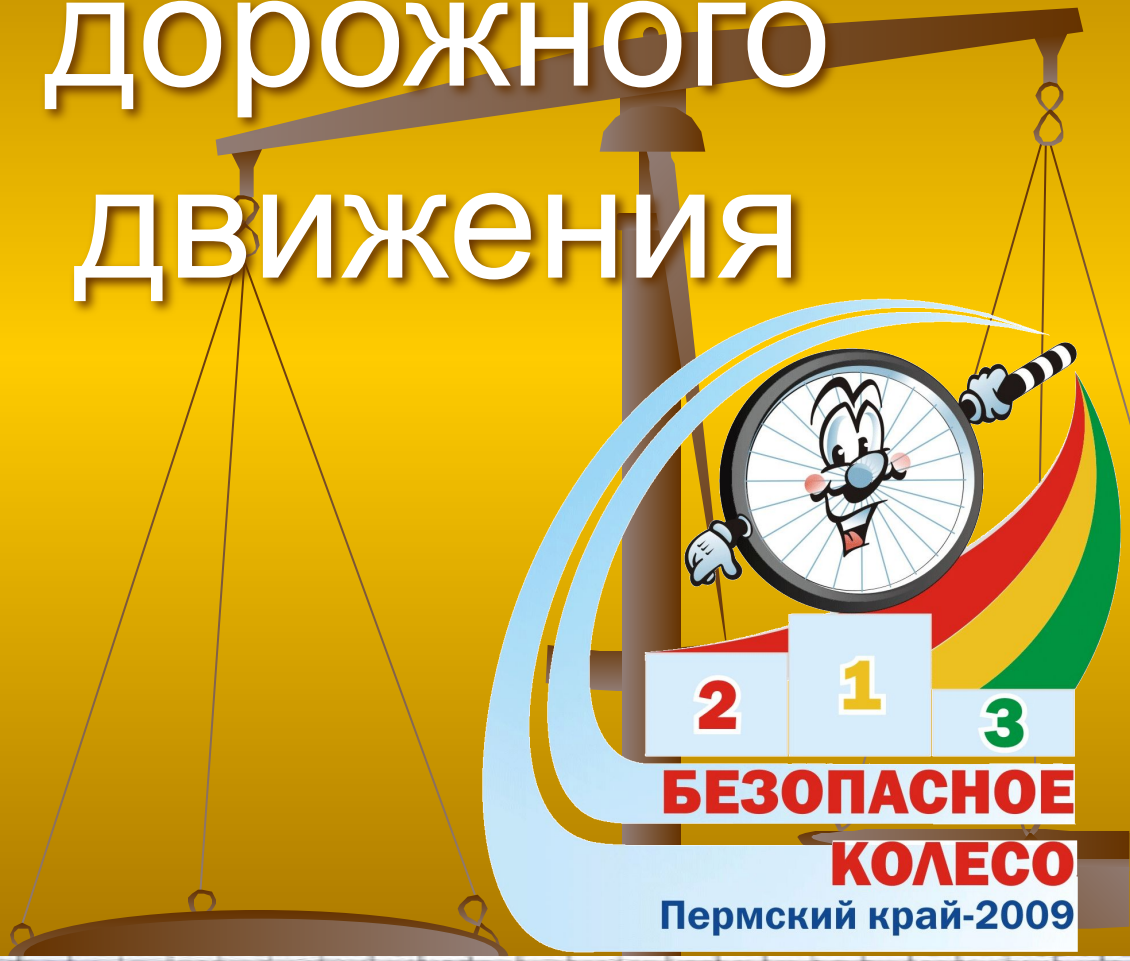

Знатоки Правил дорожного движения

вопрос 1

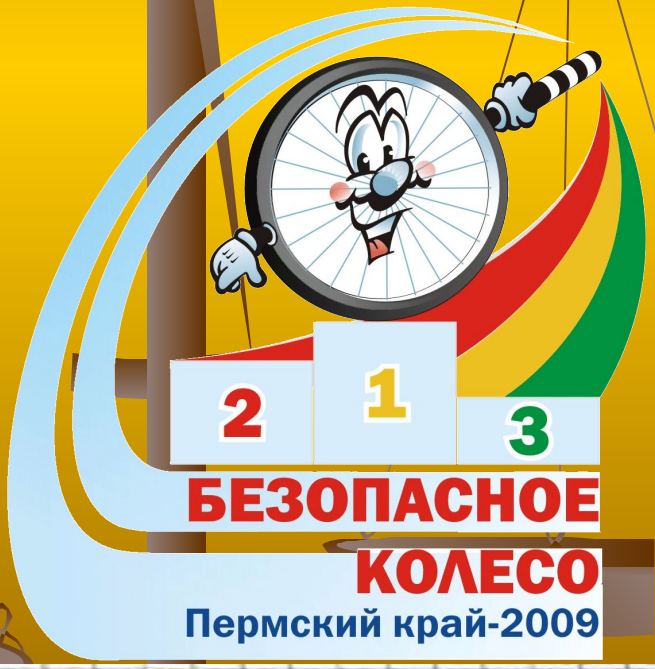

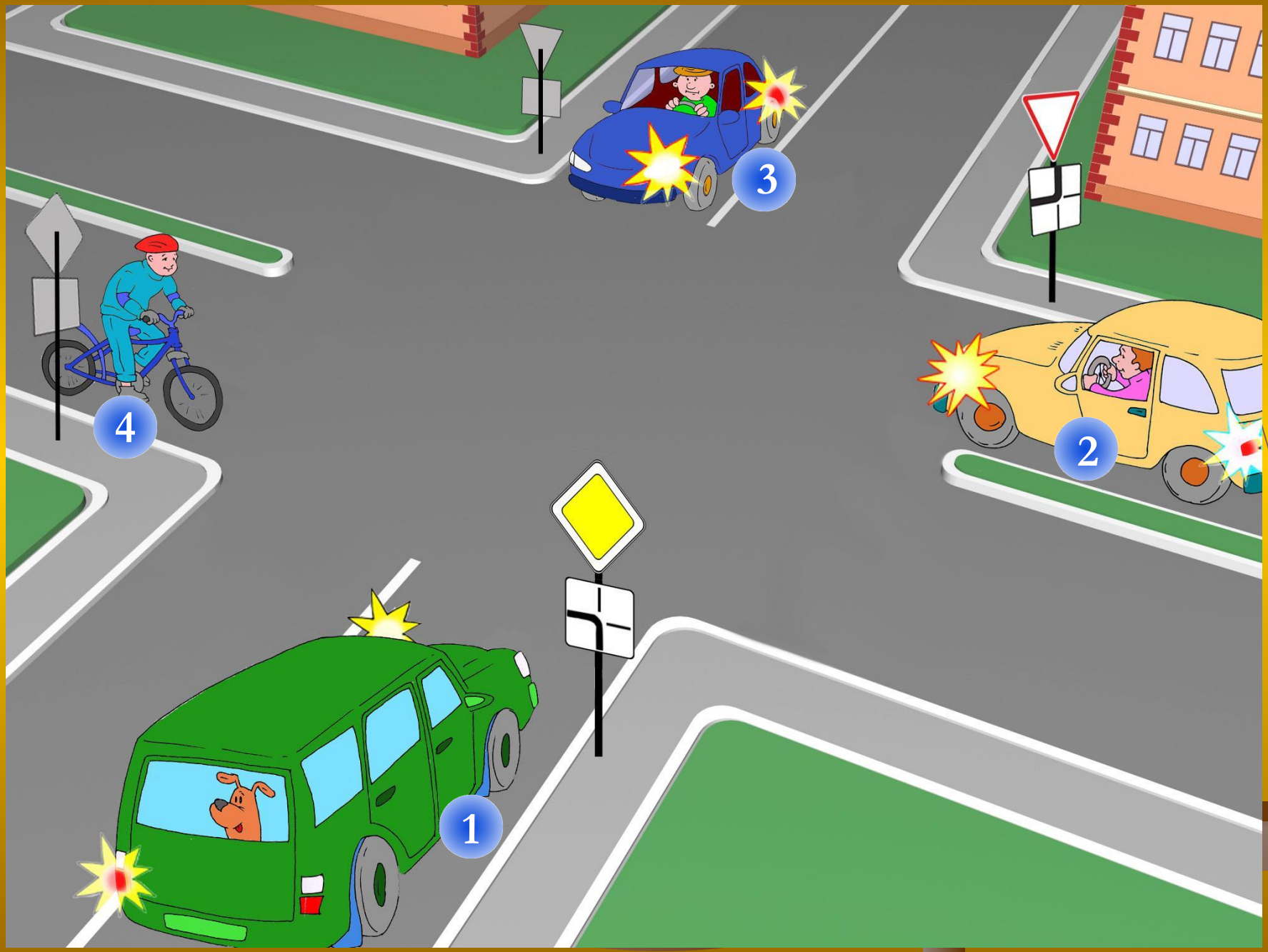

Картинку вы увидите на 25 секунд

Определите очередность проезда перекрестка

25

0

Знатоки Правил дорожного движения

вопрос 2

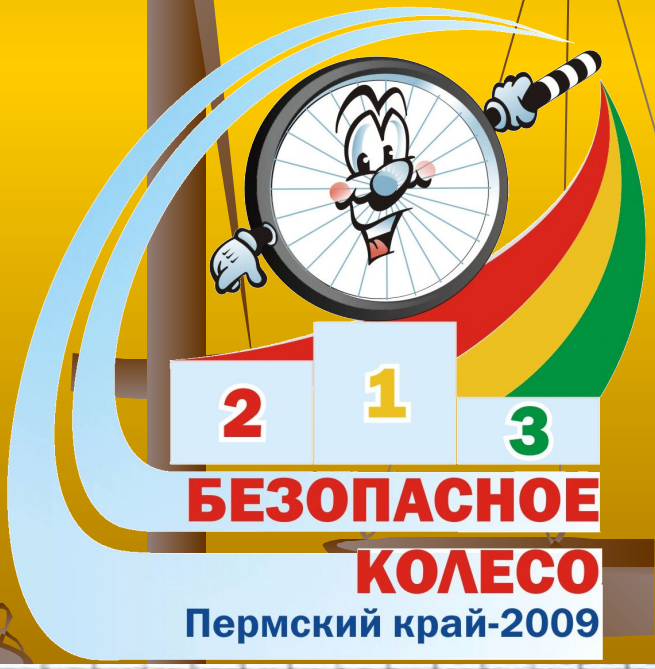

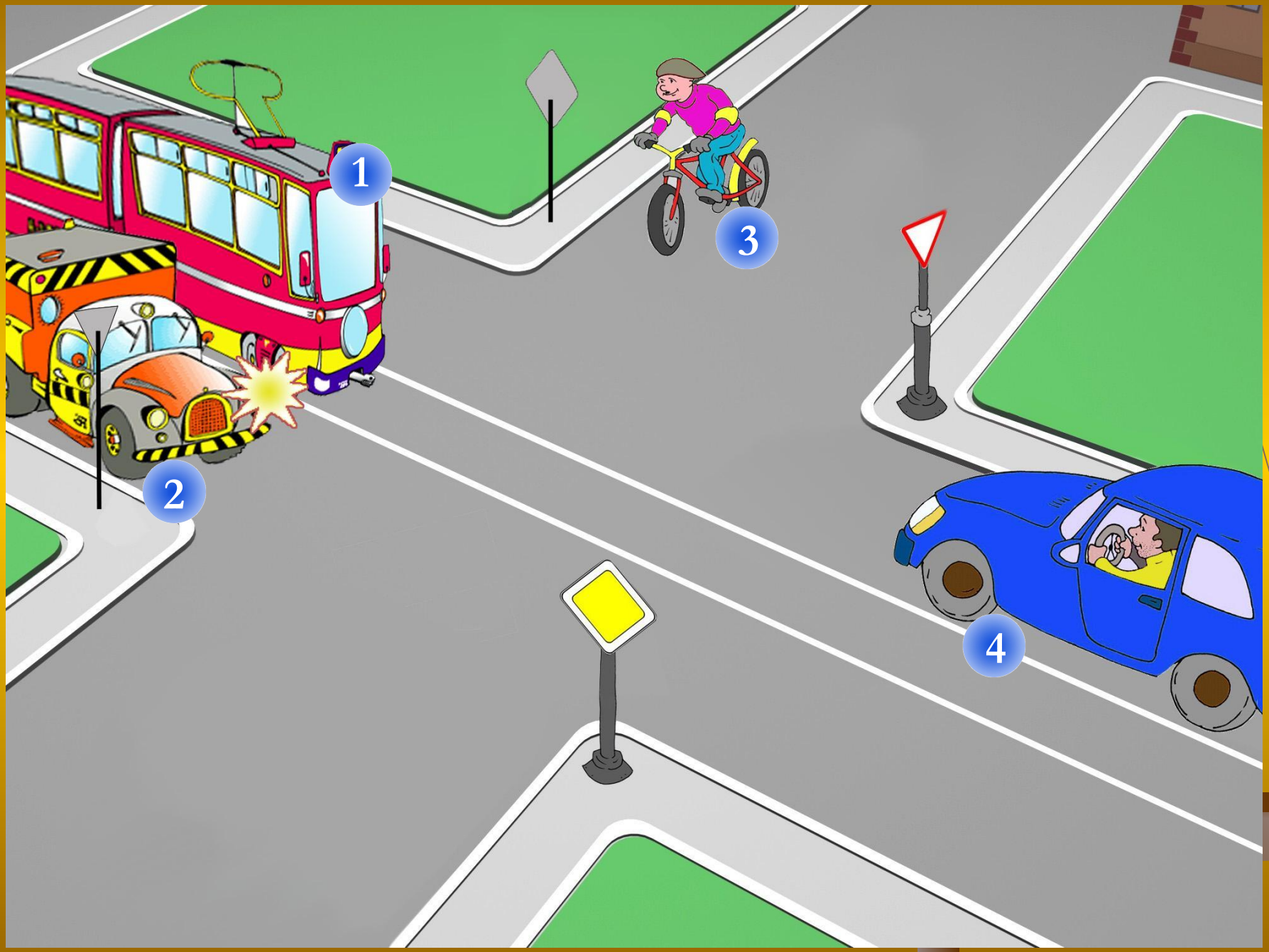

Картинку вы увидите на 25 секунд

Определите очередность проезда перекрестка

25

0

Знатоки Правил дорожного движения

вопрос 3

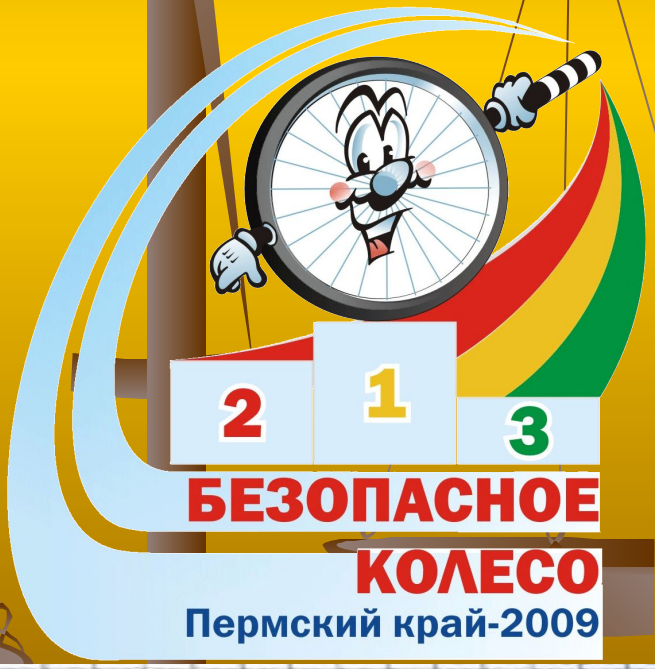

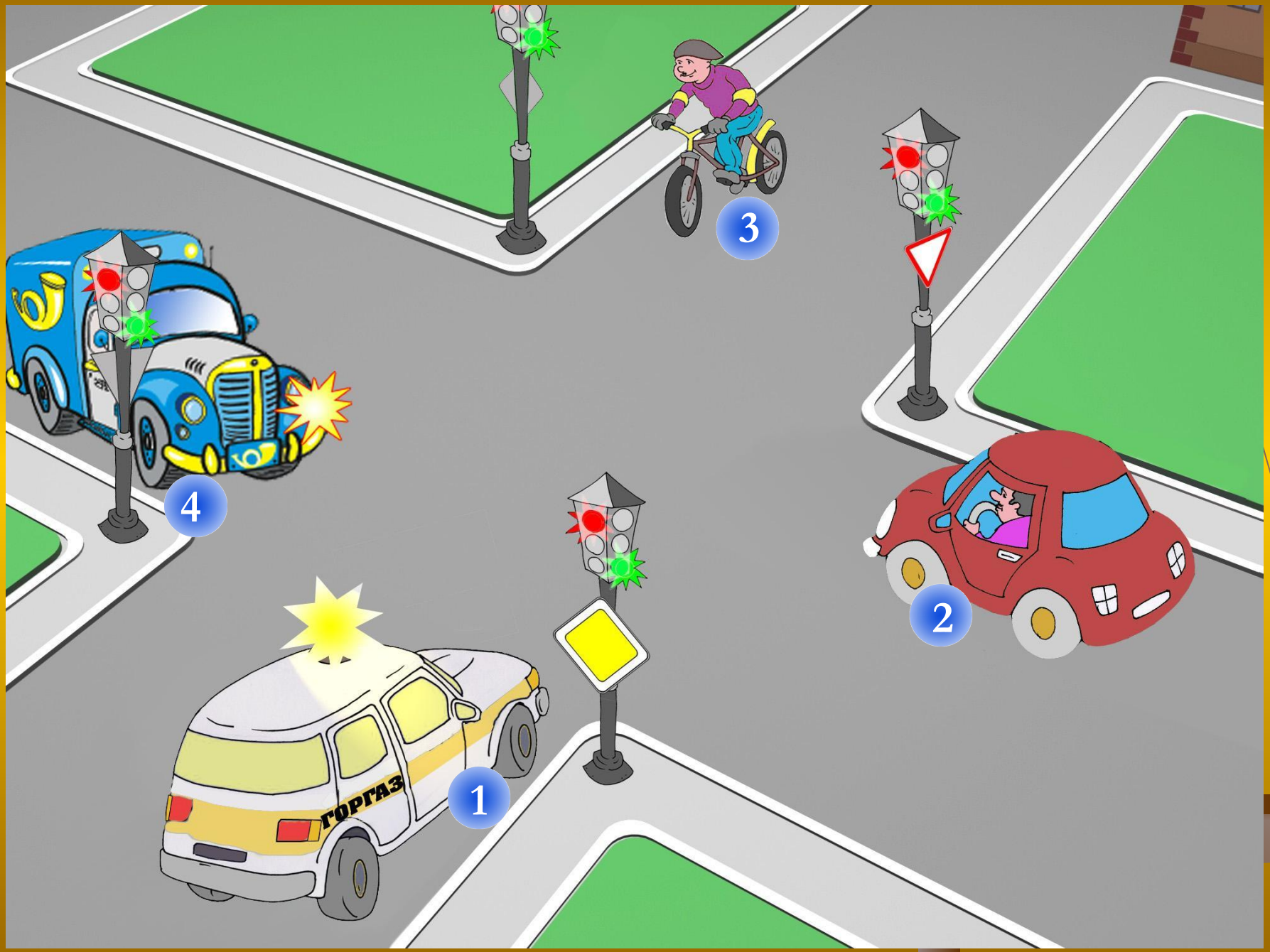

Картинку вы увидите на 25 секунд

Кто и в каком порядке может проехать перекрёсток?

25

0

Знатоки Правил дорожного движения

вопрос 4

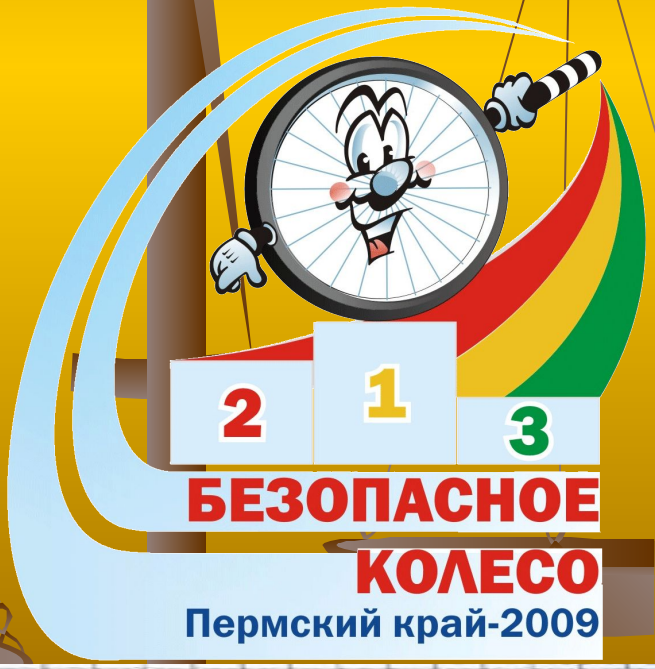

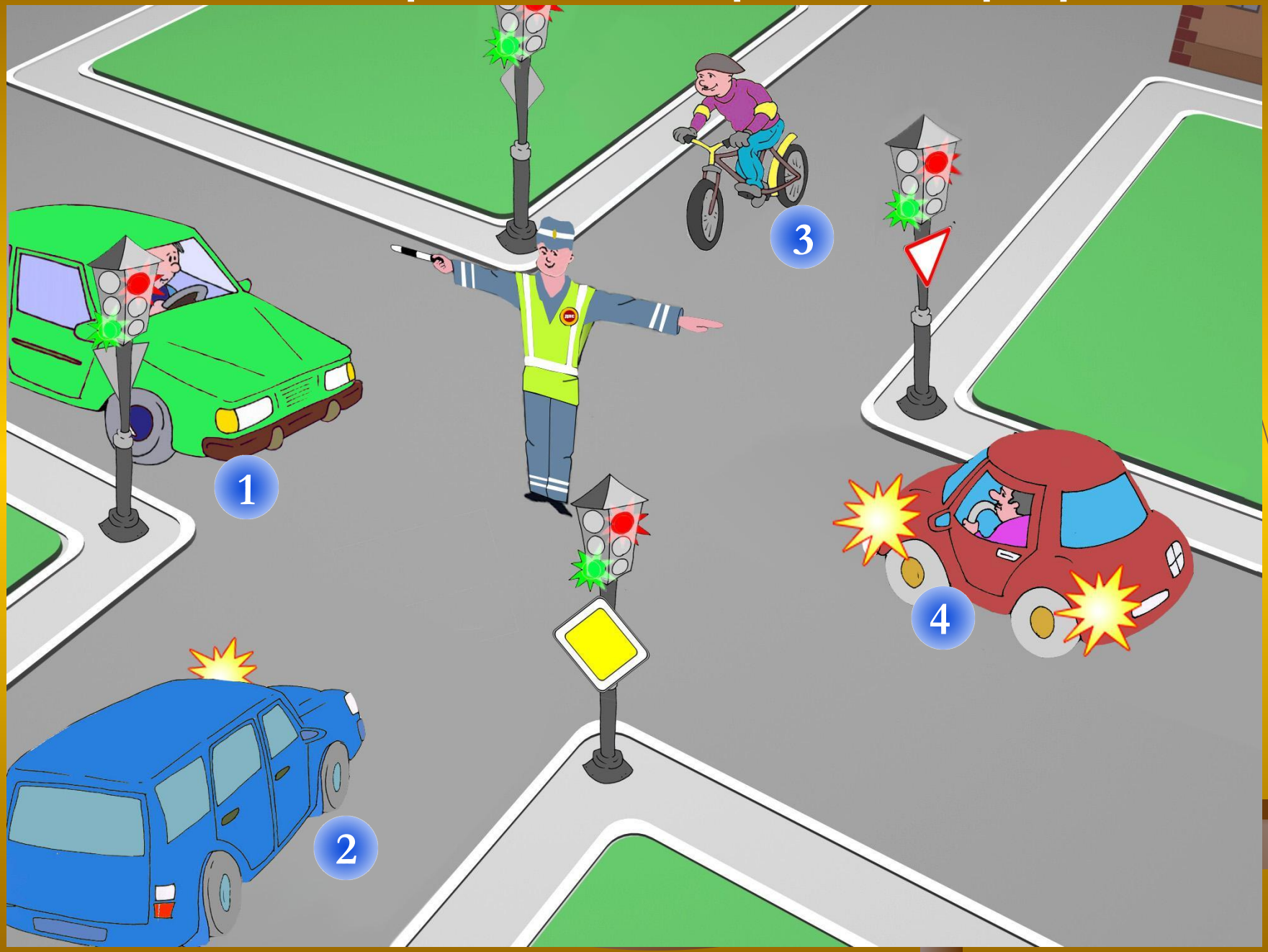

Картинку вы увидите на 25 секунд

Кто и в каком порядке может проехать перекрёсток?

25

0

Знатоки Правил дорожного движения

вопрос 5

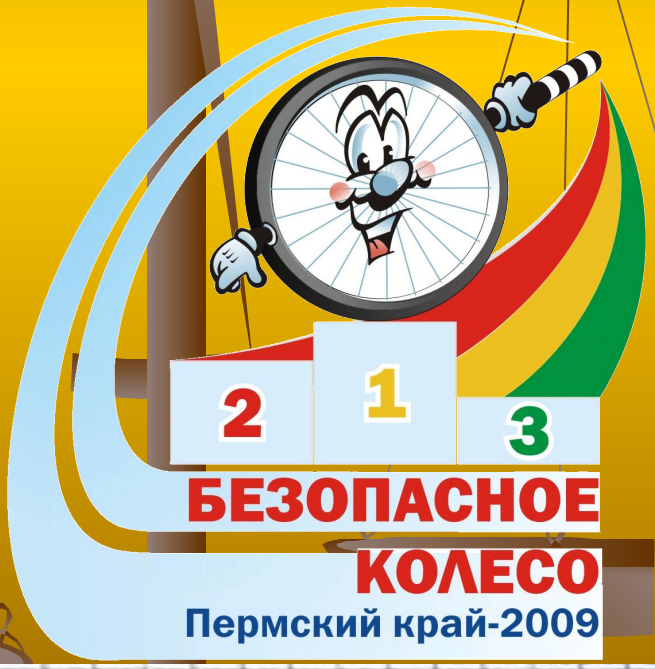

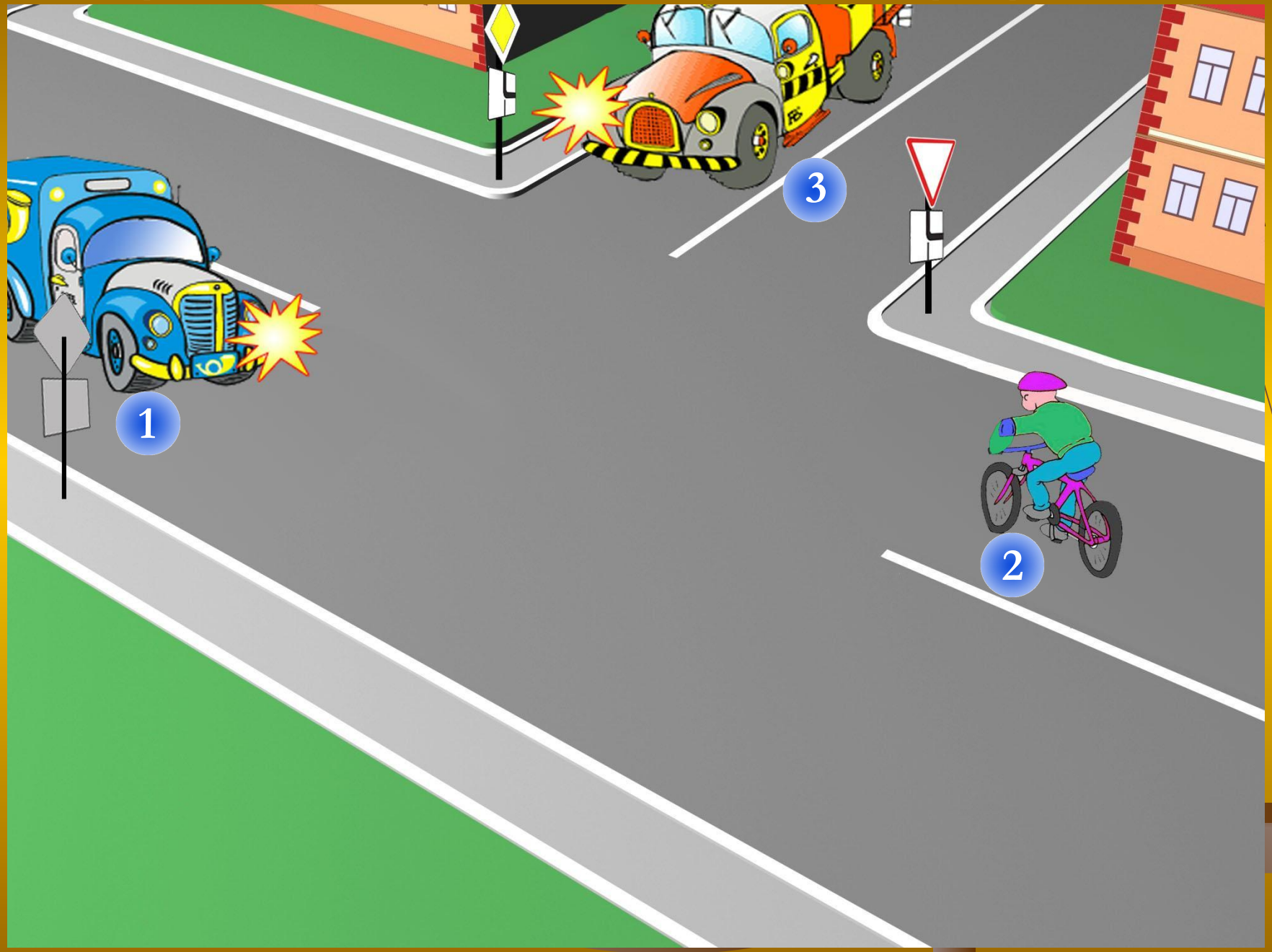

Картинку вы увидите на 25 секунд

Определите очередность проезда перекрестка

25

0

Знатоки Правил дорожного движения

вопрос 6

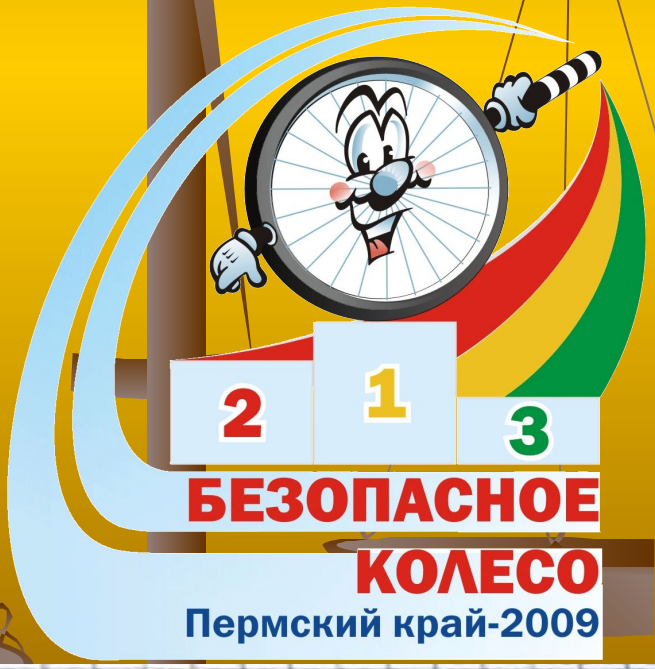

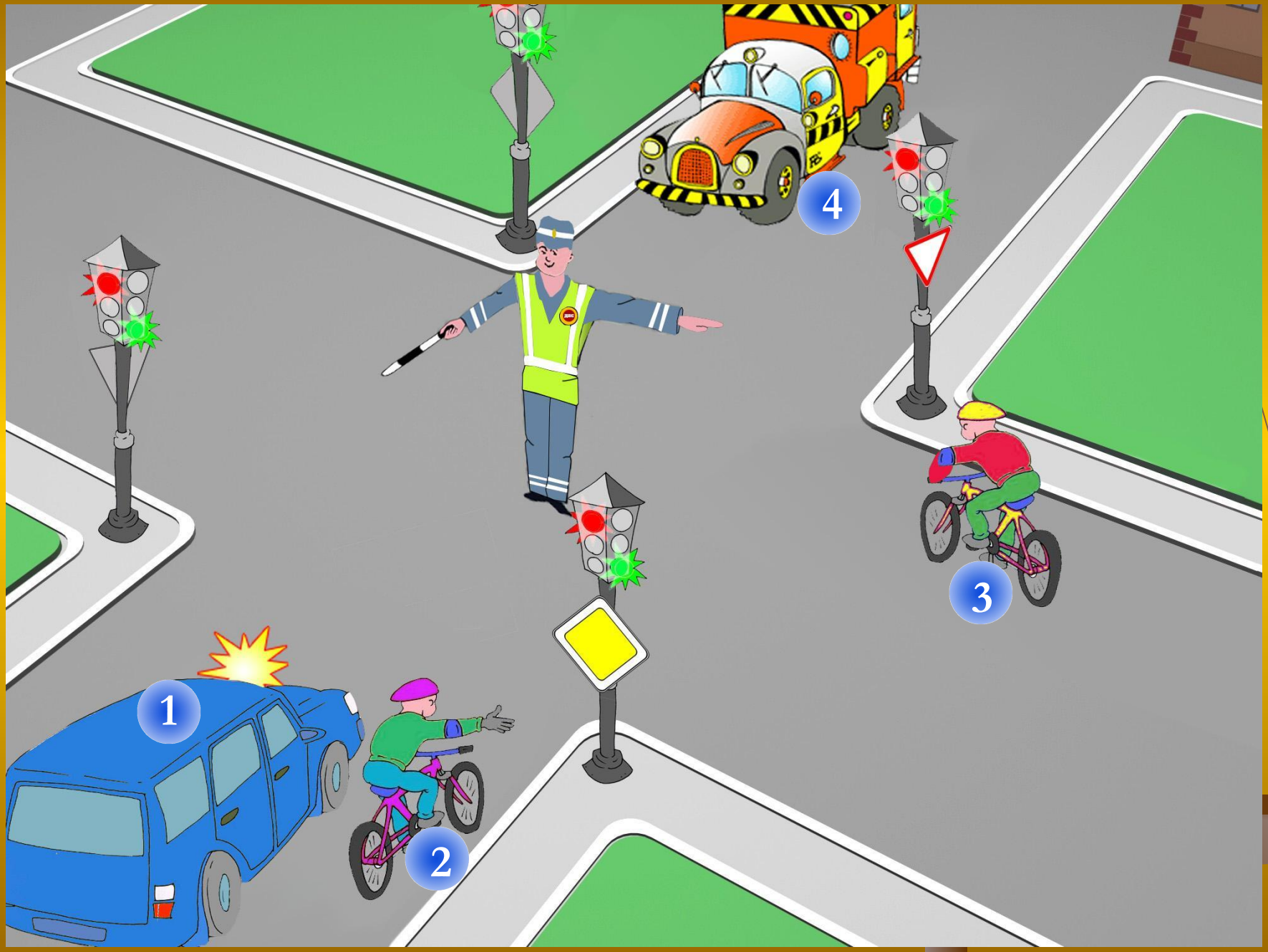

Картинку вы увидите на 25 секунд

Кто и в каком порядке может проехать перекрёсток?

25

0

Знатоки Правил дорожного движения

вопрос 7

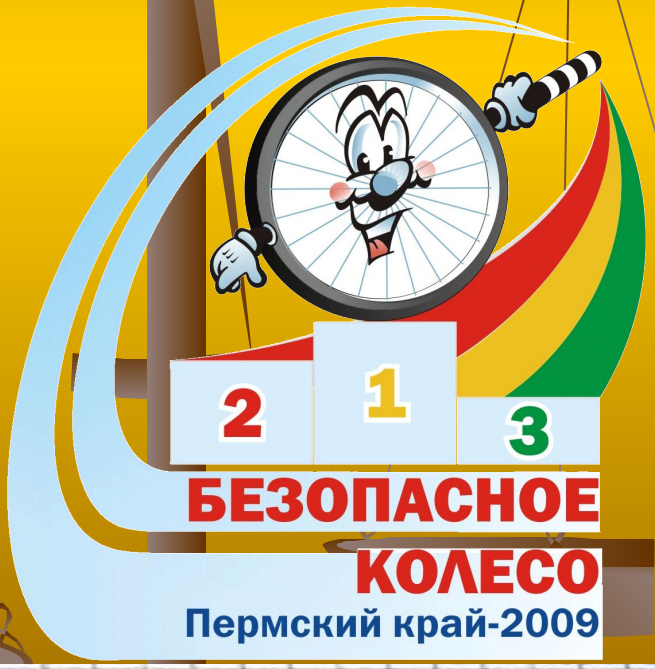

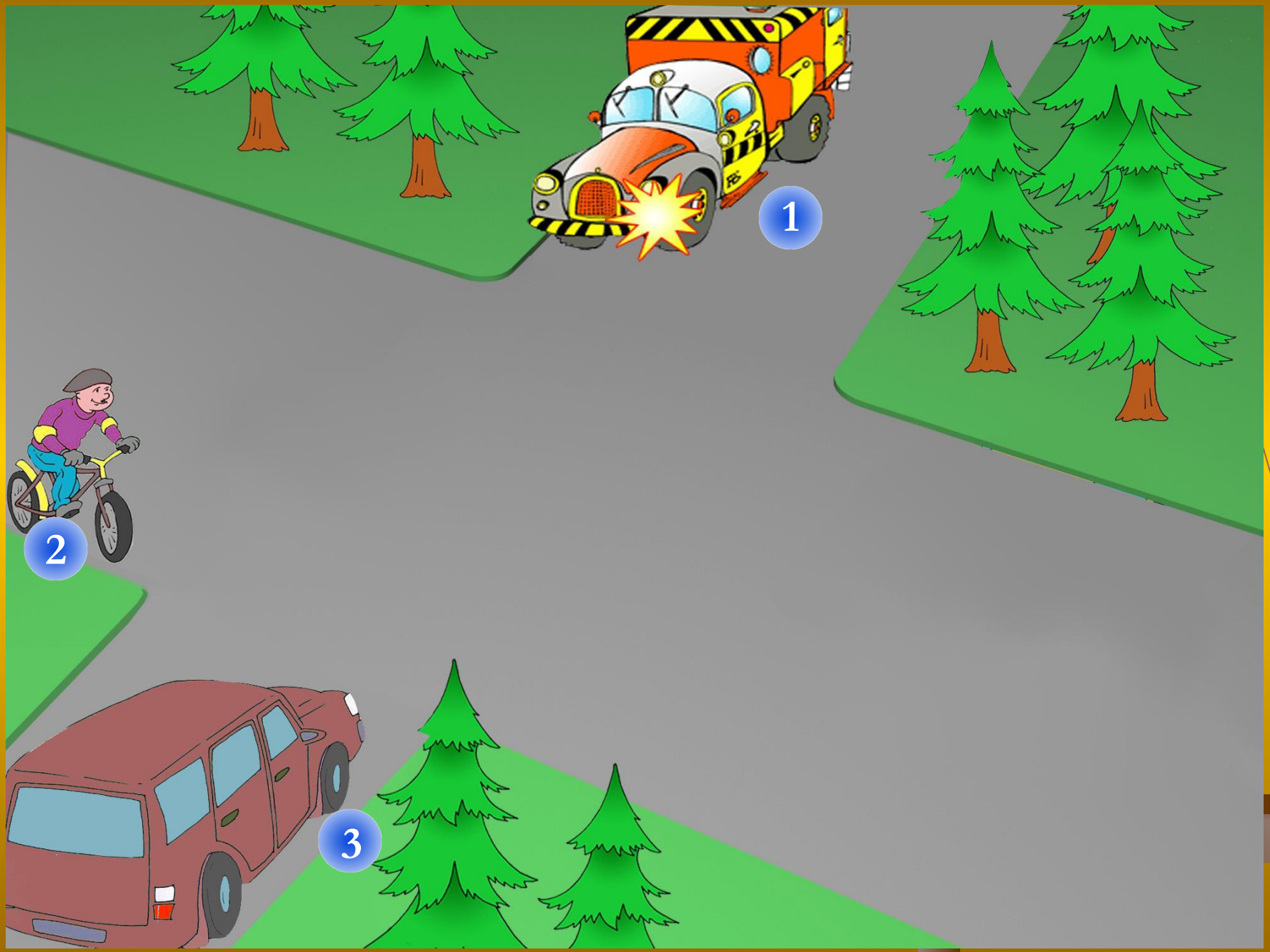

Картинку вы увидите на 25 секунд

Определите порядок проезда перекрестка

25

0

Знатоки Правил дорожного движения

вопрос 8

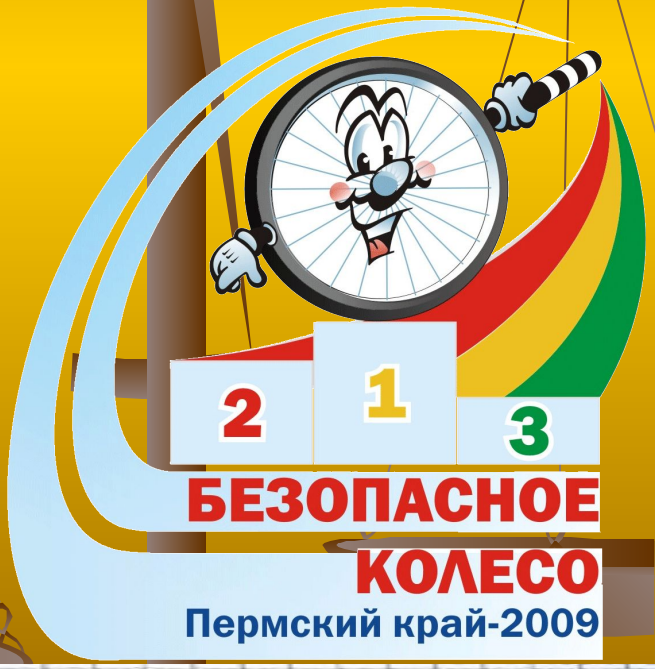

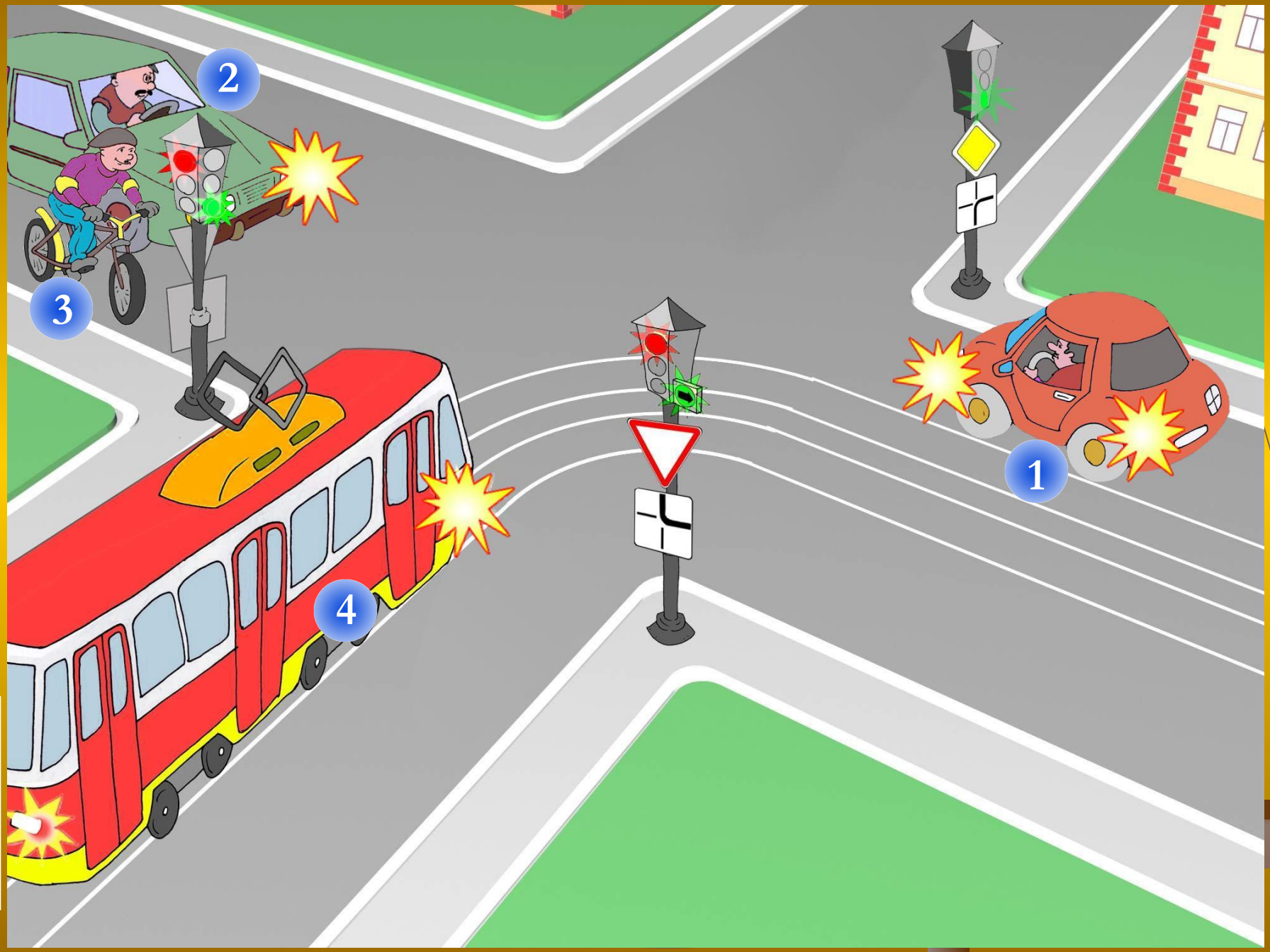

Картинку вы увидите на 25 секунд

Определите порядок проезда перекрестка

25

0

Знатоки Правил дорожного движения

вопрос 9

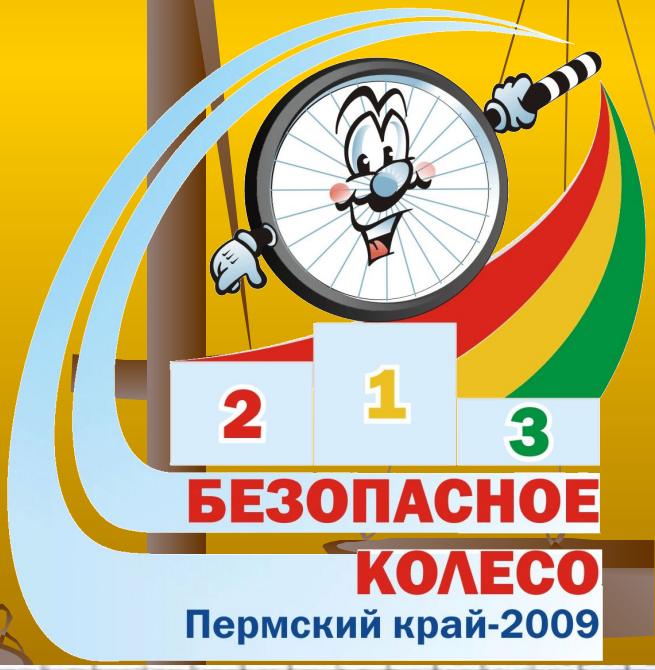

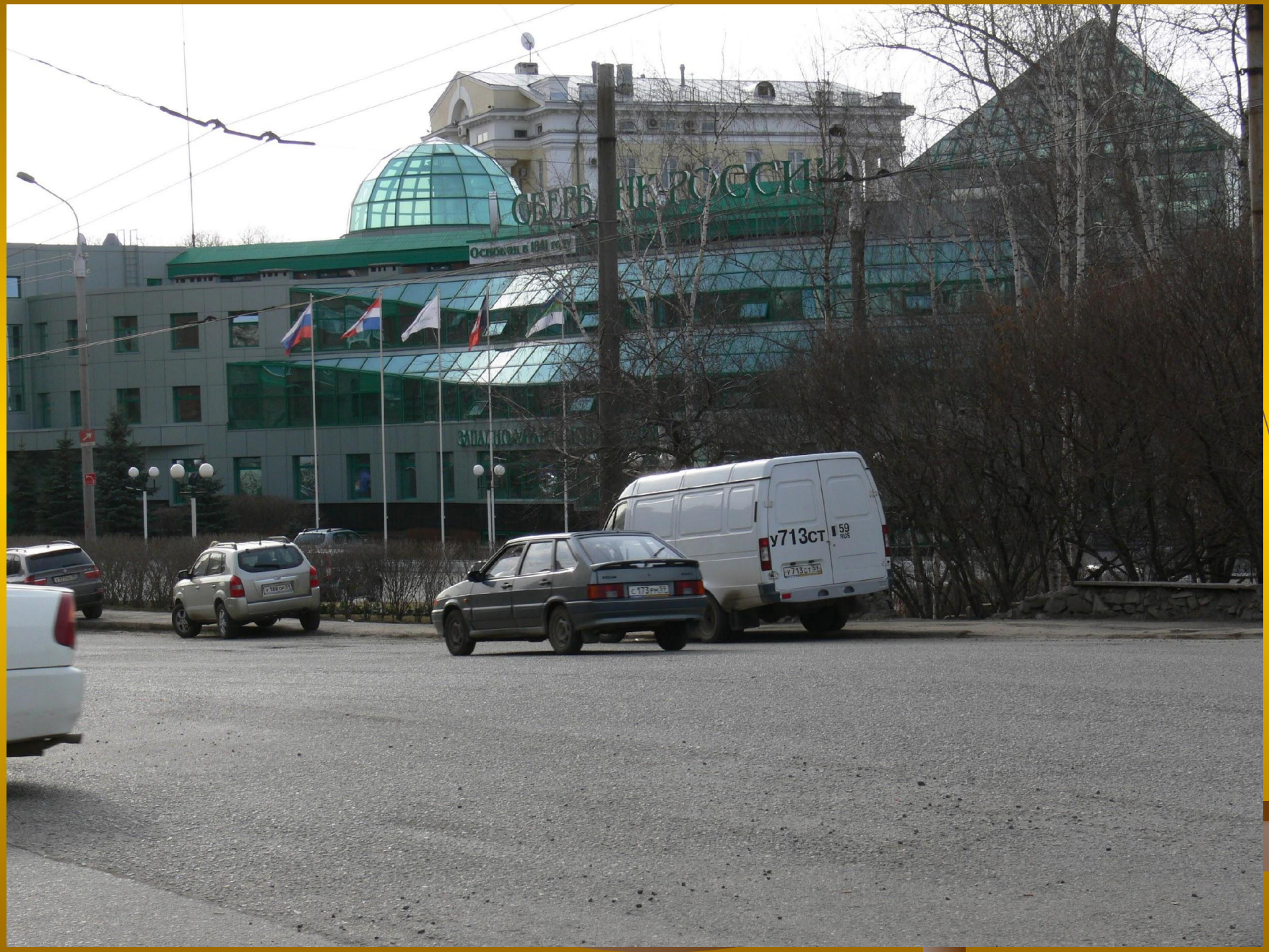

Фотографию вы увидите на 20 секунд

Блоки вы увидите на 10 секунд

ВНИМАТЕЛЬНО ПОСМОТРИТЕ НА ФОТОГРАФИЮ

20

0

Выпишите 2 лишних фрагмента

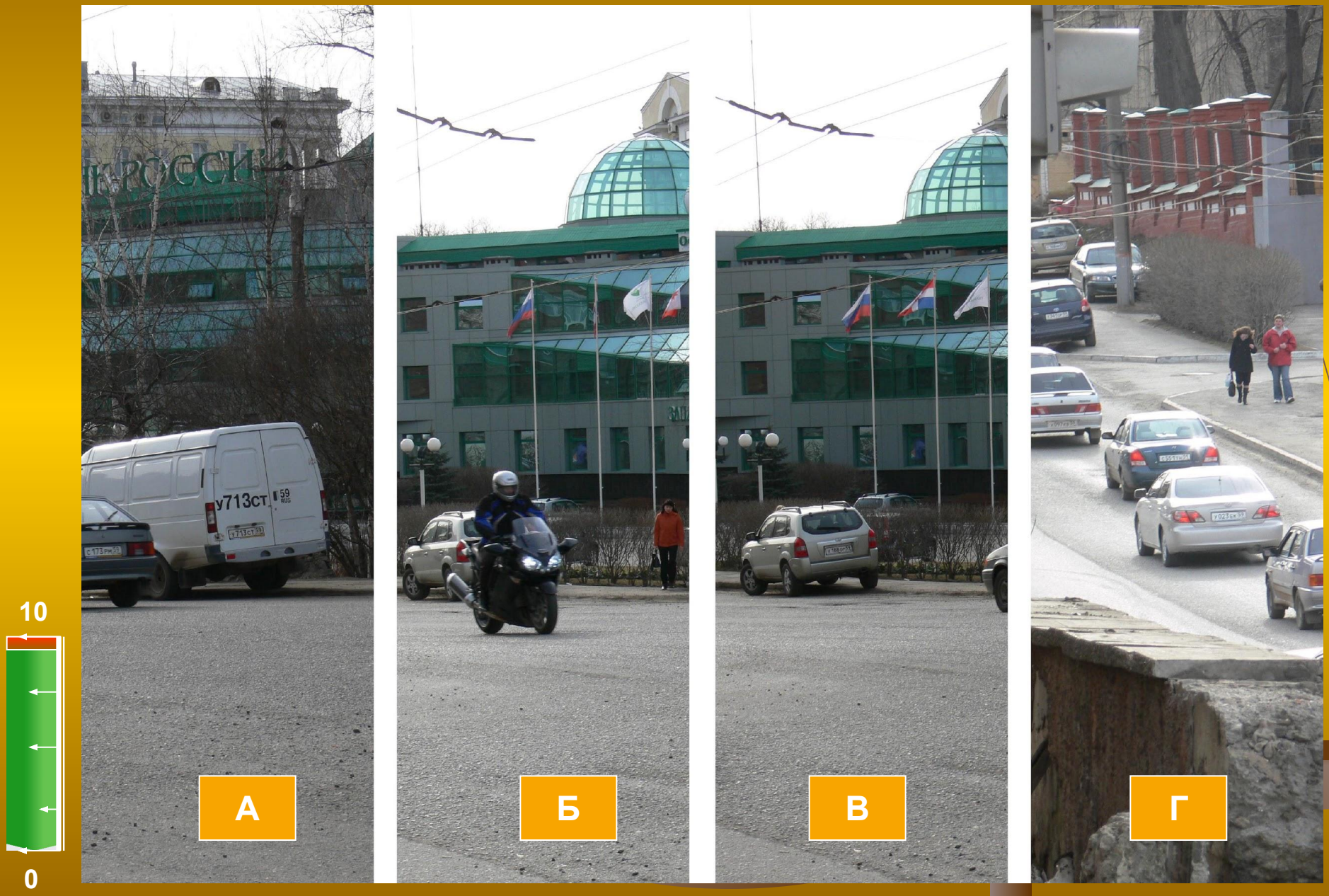

Знатоки Правил дорожного движения

вопрос 10

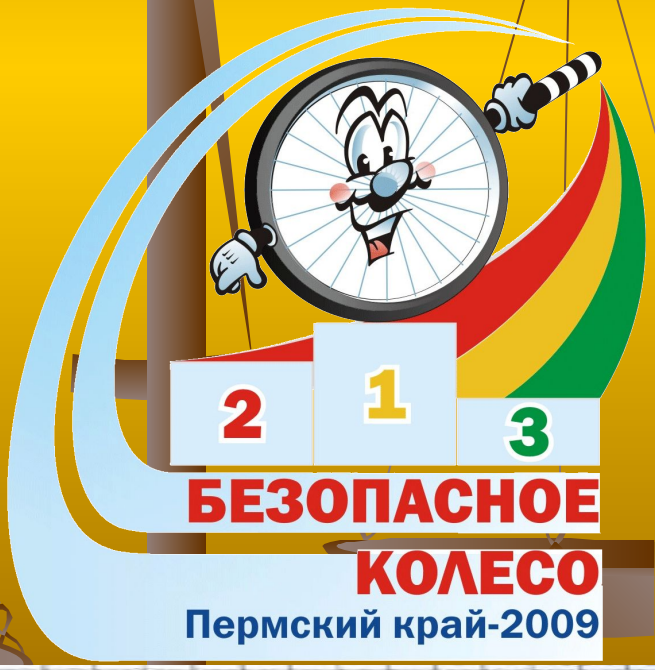

Фотографию вы увидите на 20 секунд

Блоки вы увидите на 10 секунд

ВНИМАТЕЛЬНО ПОСМОТРИТЕ НА ФОТОГРАФИЮ

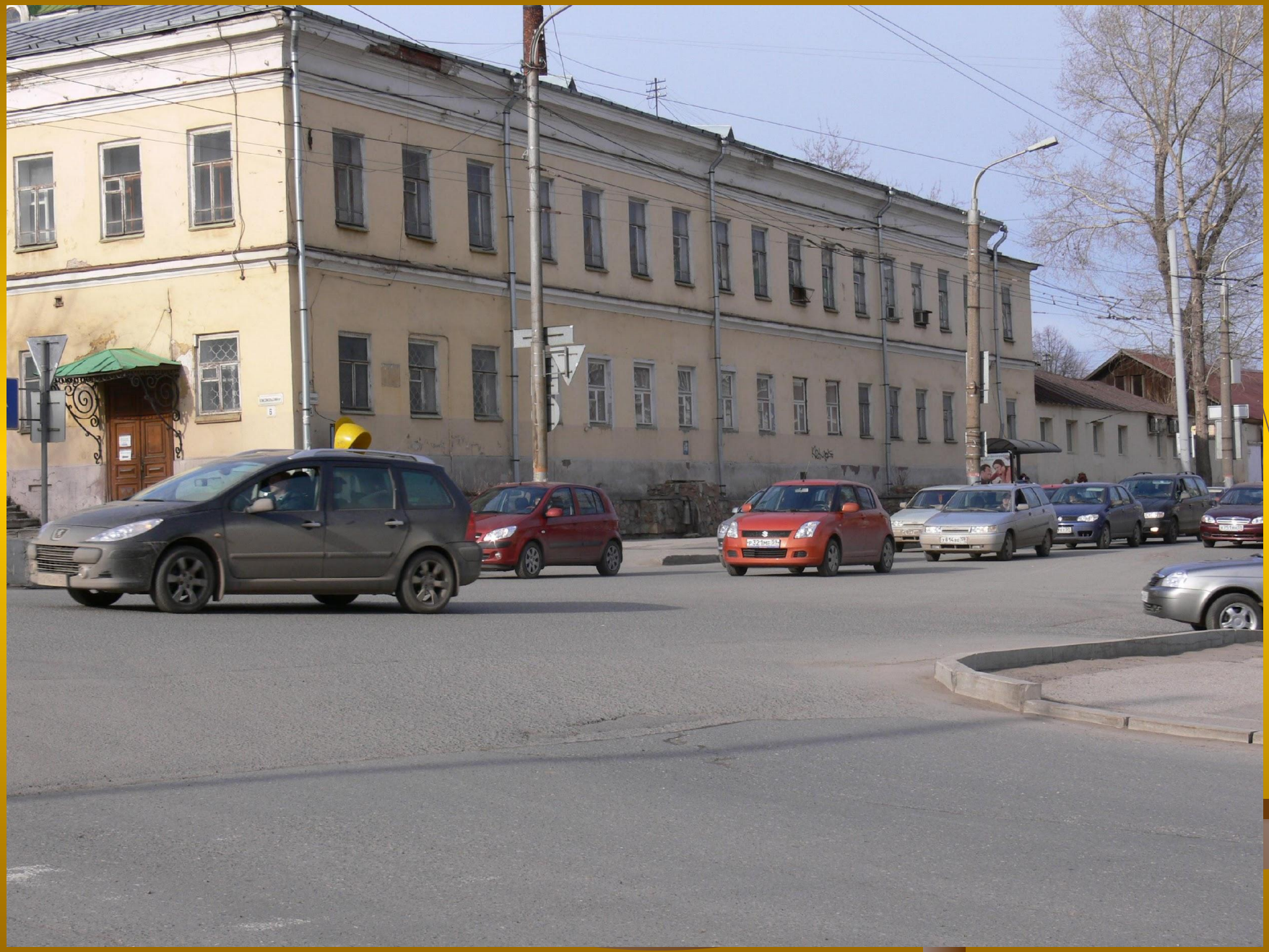

20

0

Выпишите 2 лишних фрагмента

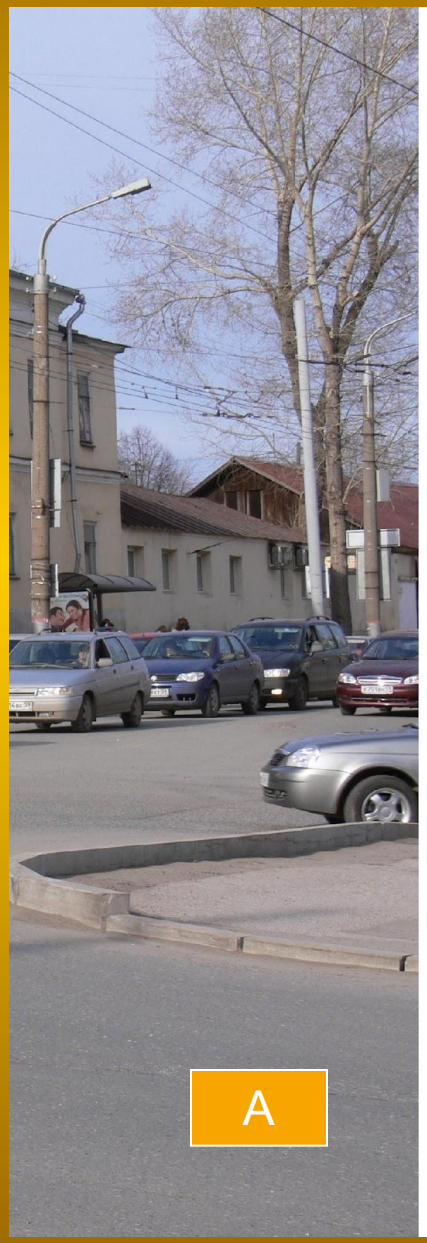

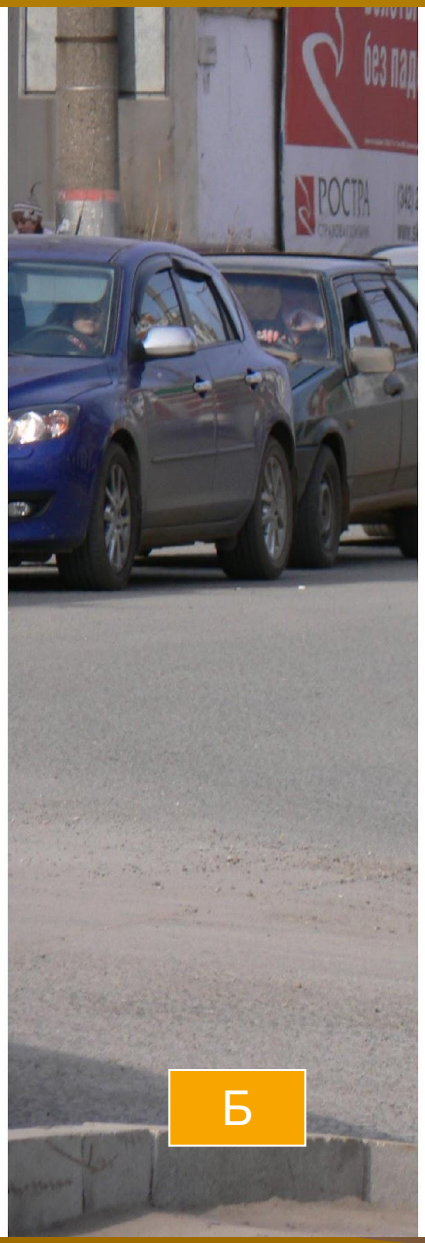

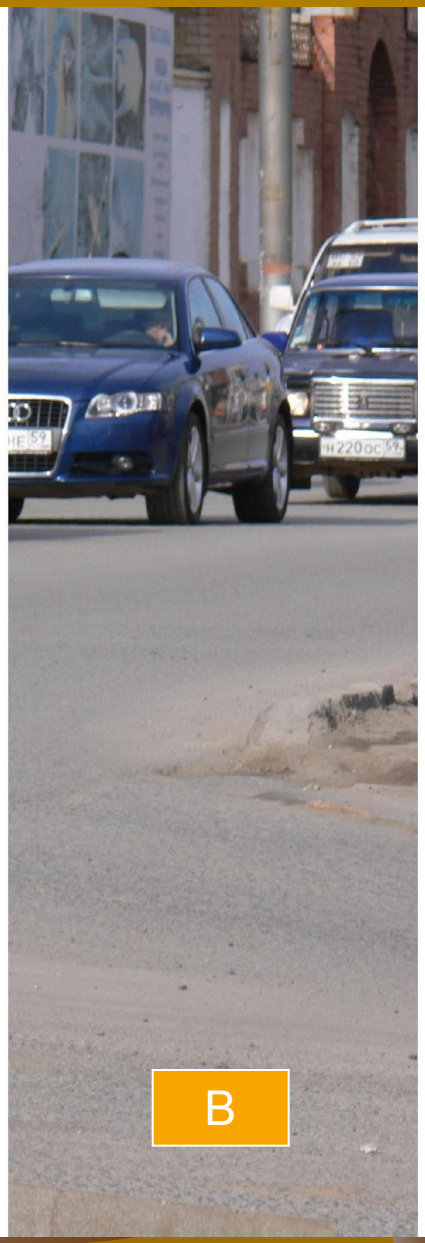

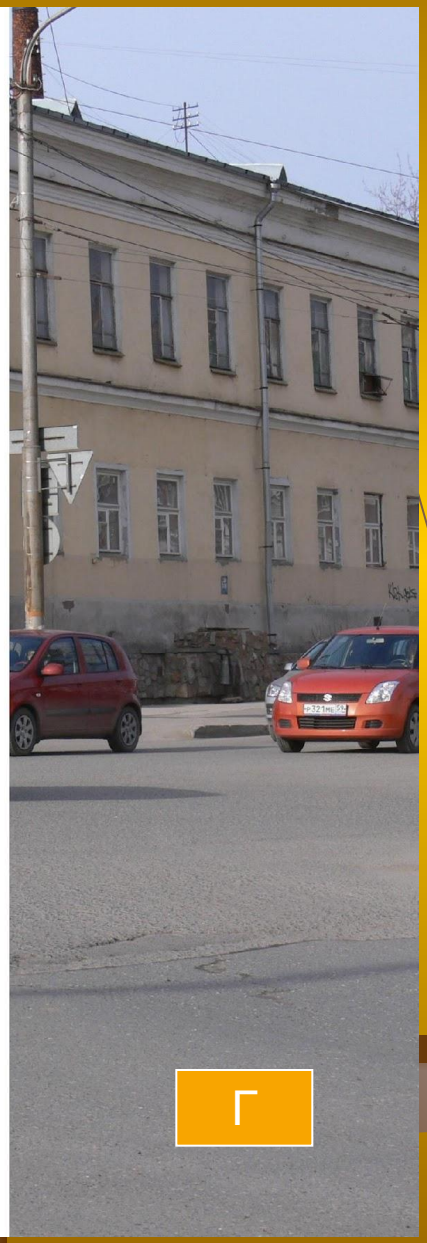

10

0

Знатоки Правил дорожного движения

вопрос 11

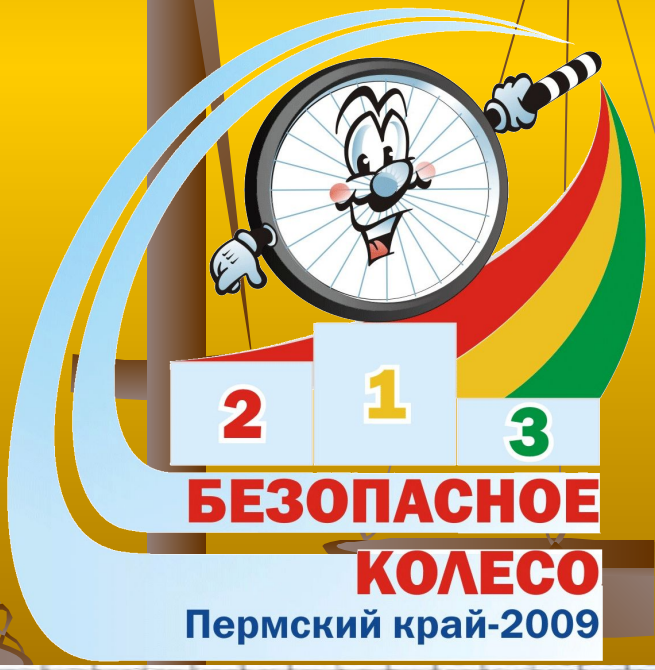

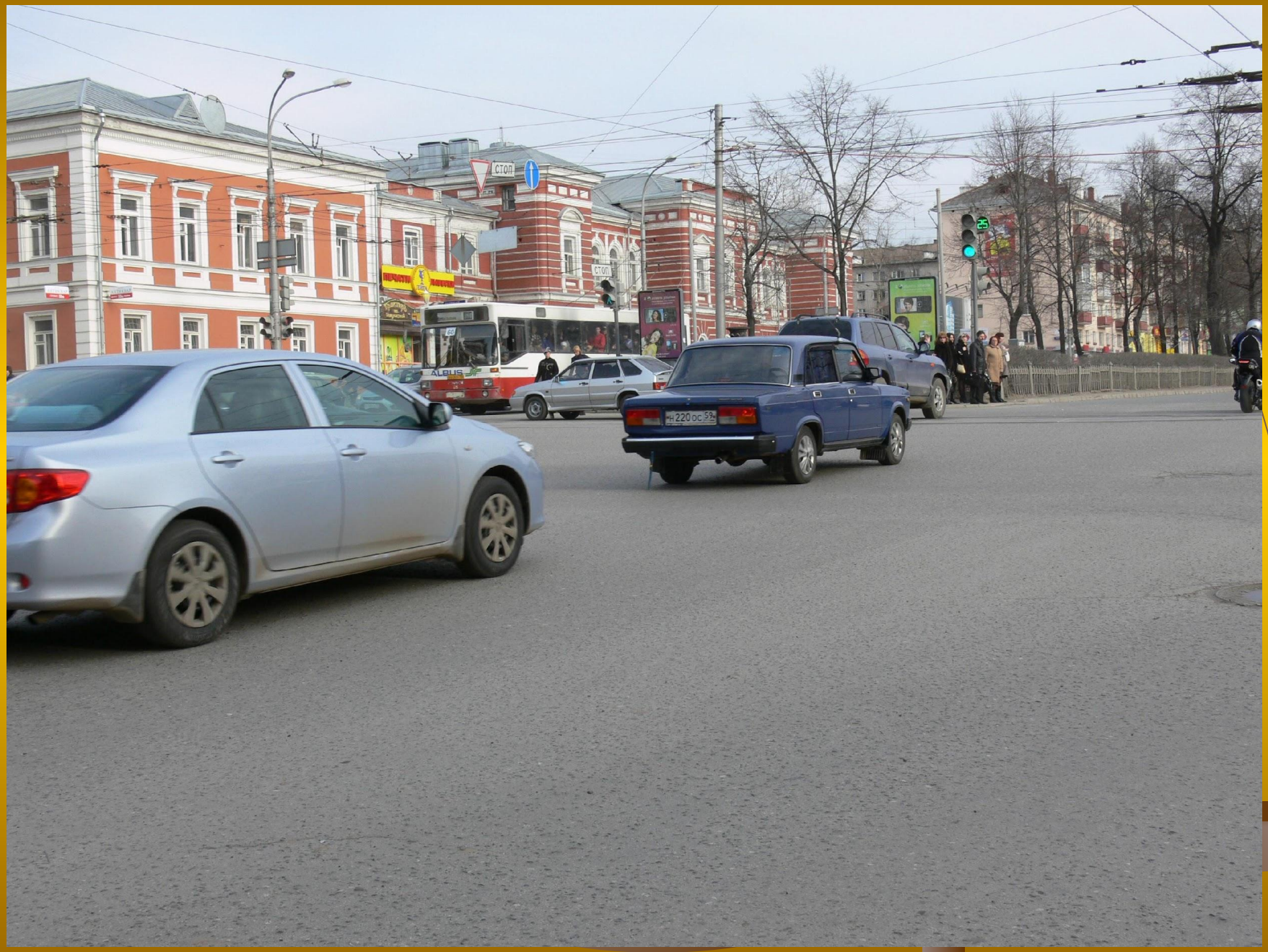

Фотографию вы увидите на 20 секунд

Блоки вы увидите на 10 секунд

ВНИМАТЕЛЬНО ПОСМОТРИТЕ НА ФОТОГРАФИЮ

20

0

Выпишите 2 лишних фрагмента

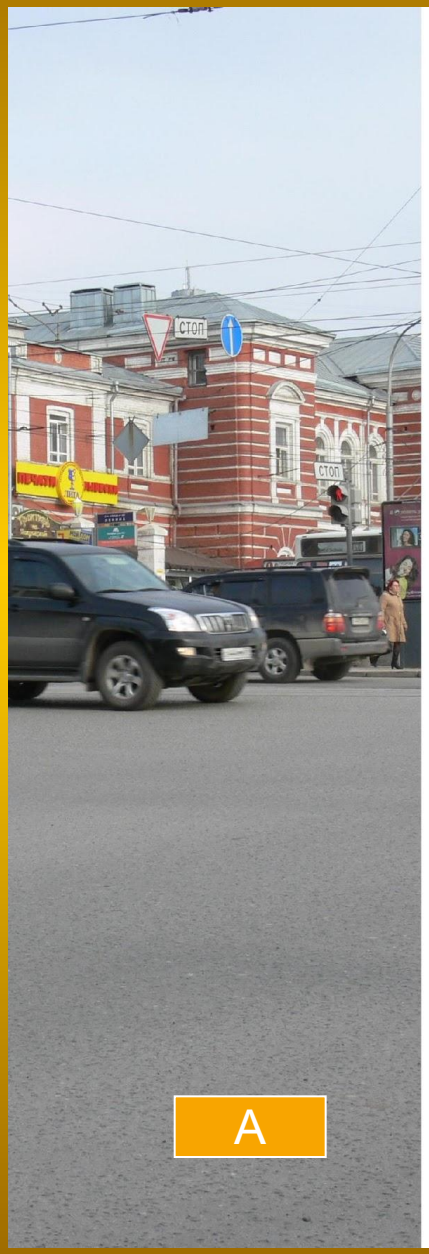

А

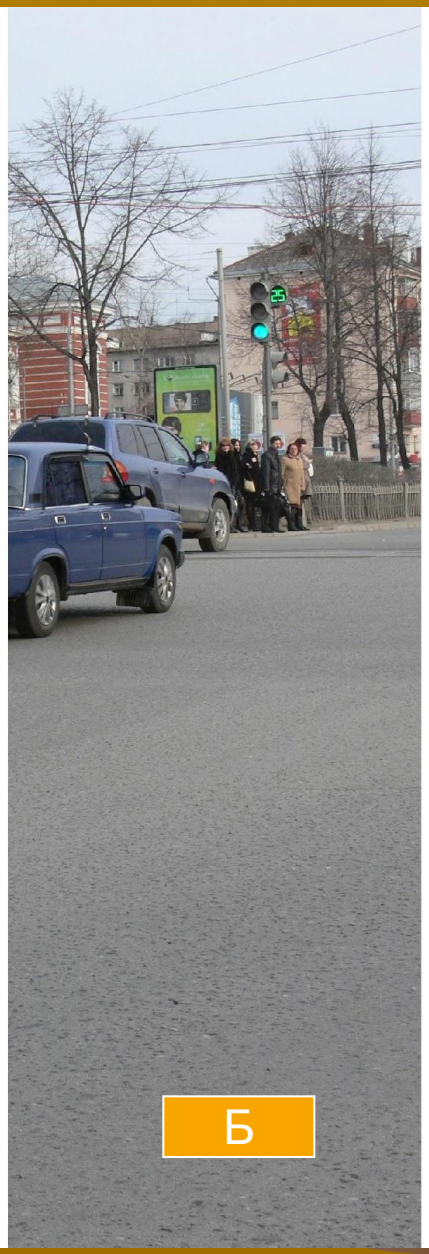

Б

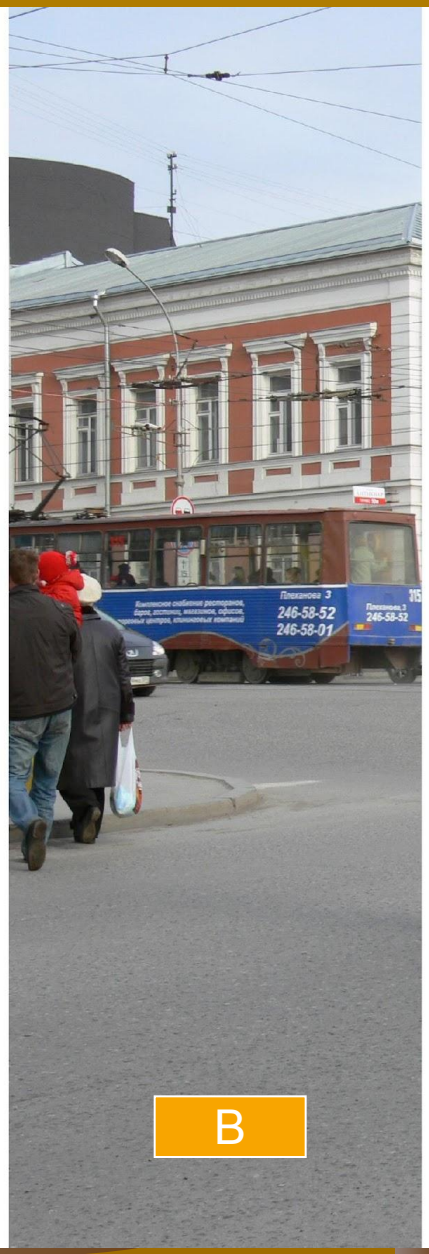

В

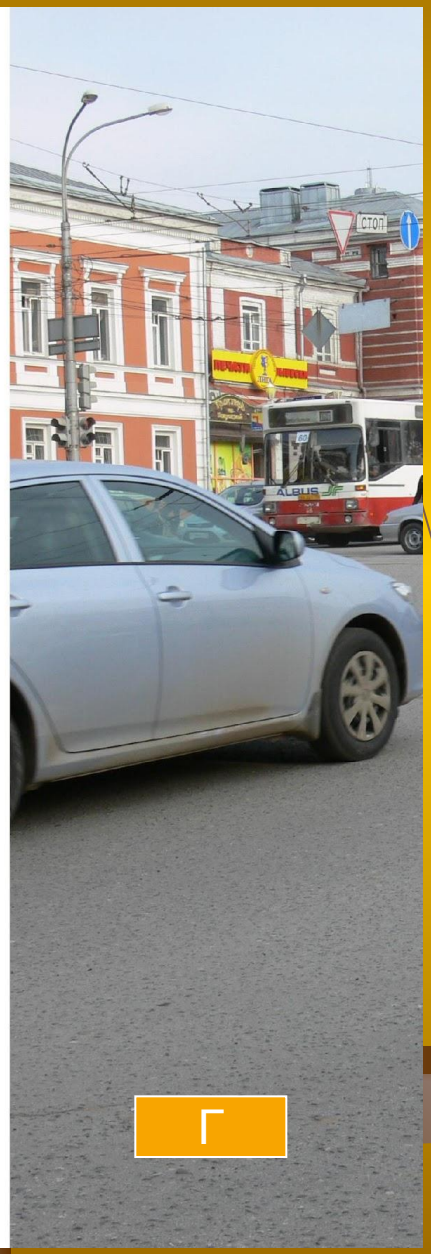

Г

10

0

Знатоки Правил дорожного движения

вопрос 12

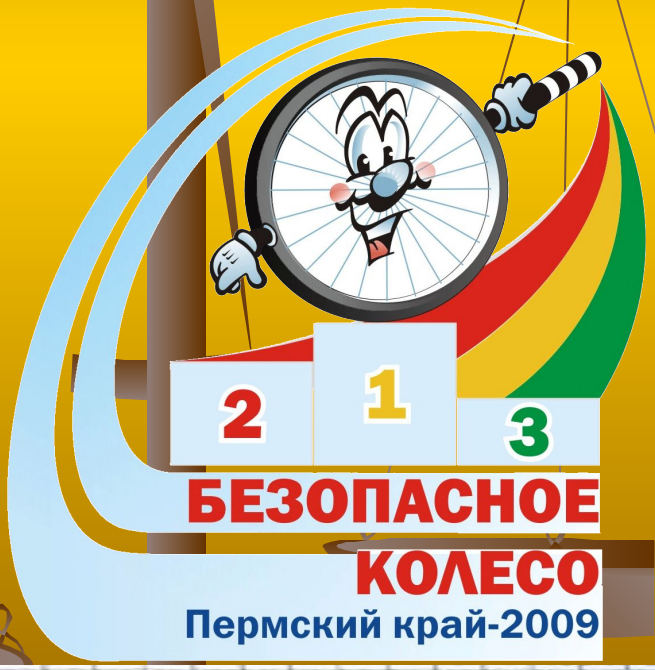

Картинку вы увидите на 20 секунд

Блоки вы увидите на 10 секунд

ВНИМАТЕЛЬНО ПОСМОТРИТЕ НА ФОТОГРАФИЮ

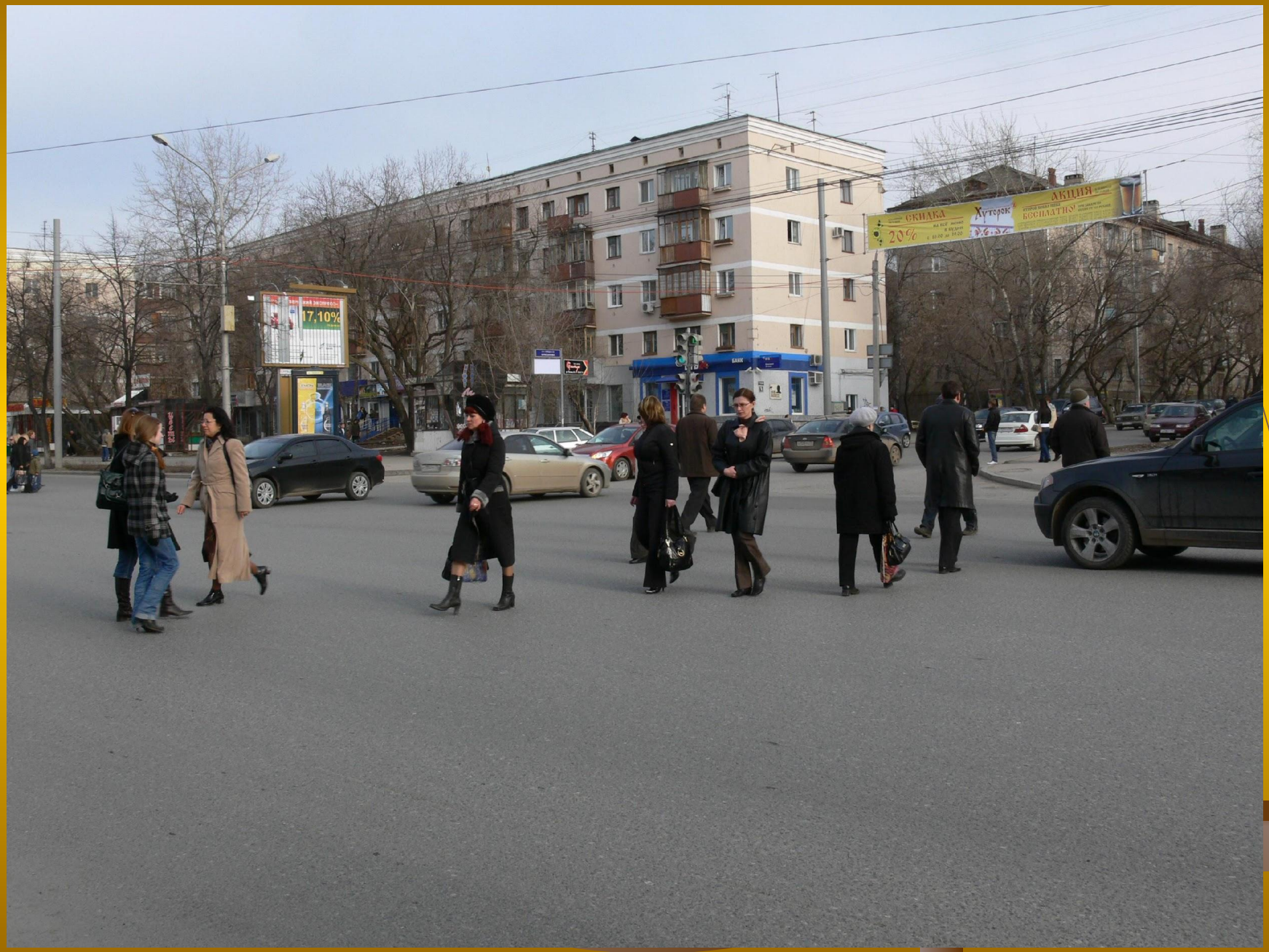

20

0

Выпишите 2 лишних фрагмента

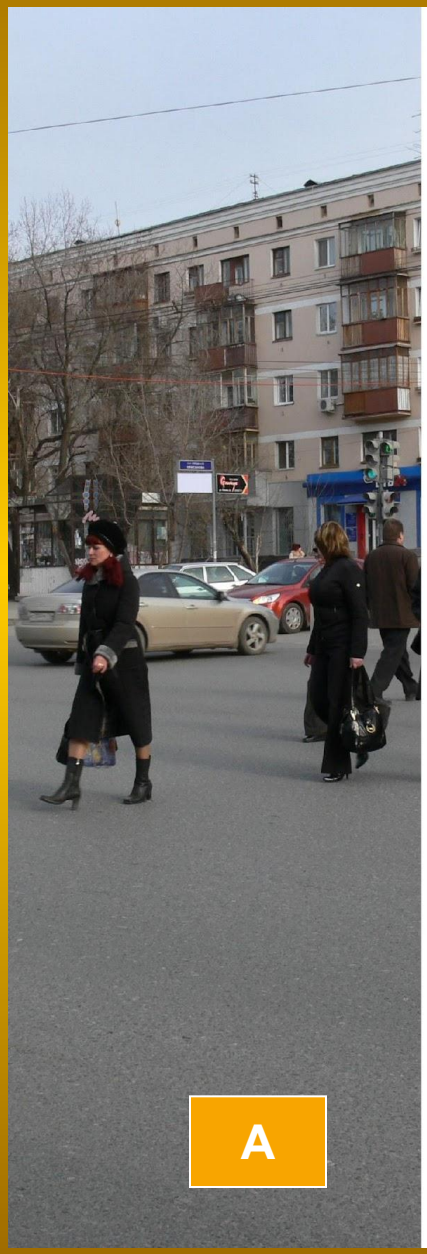

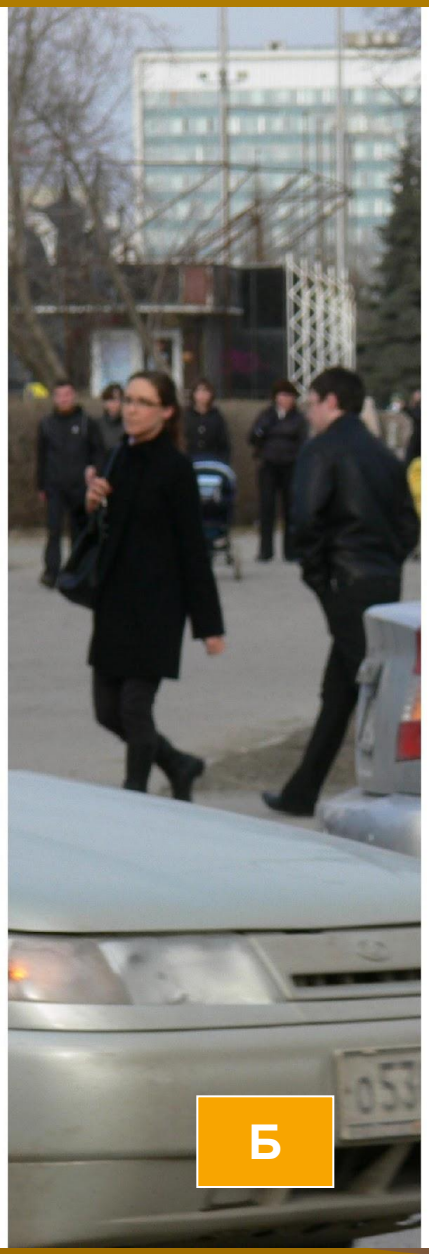

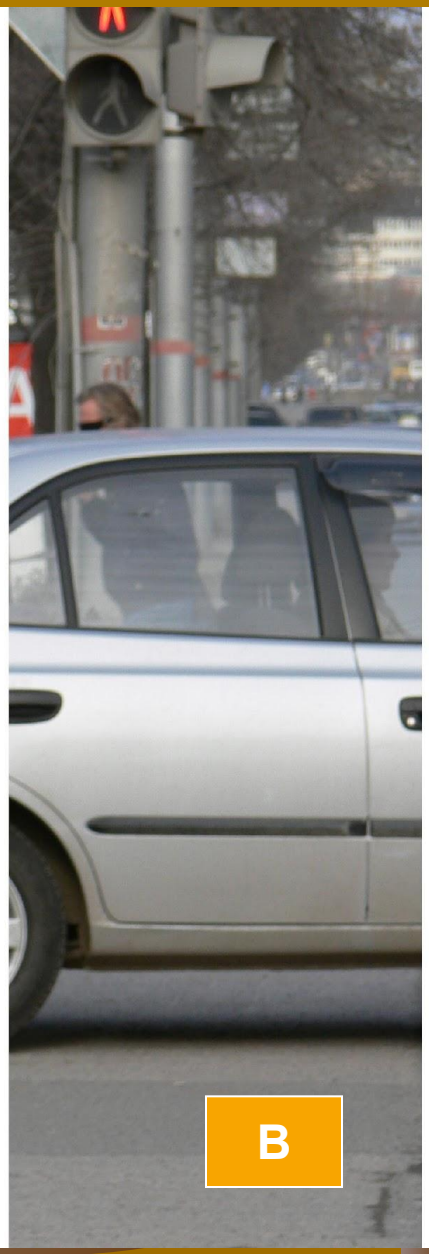

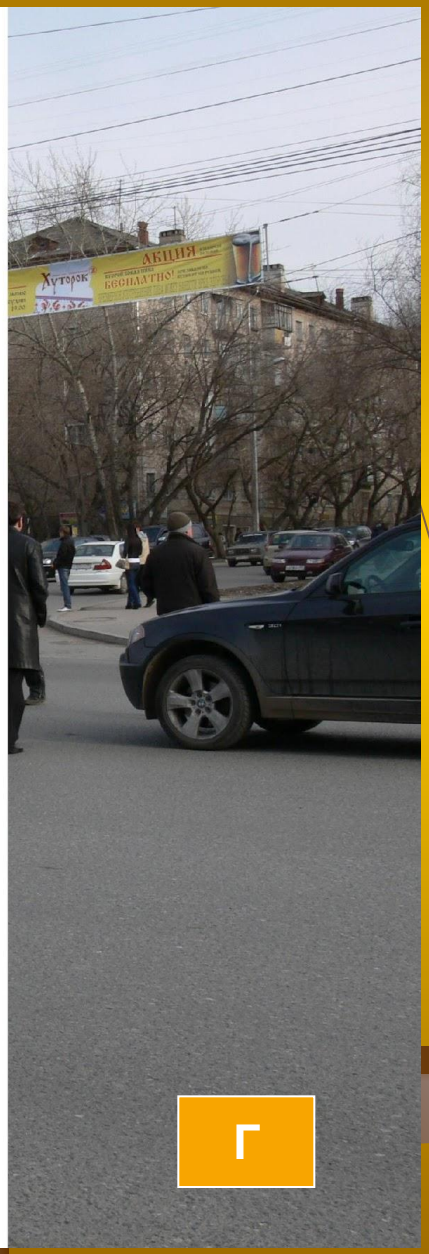

10

0

Знатоки Правил дорожного движения

вопрос 13

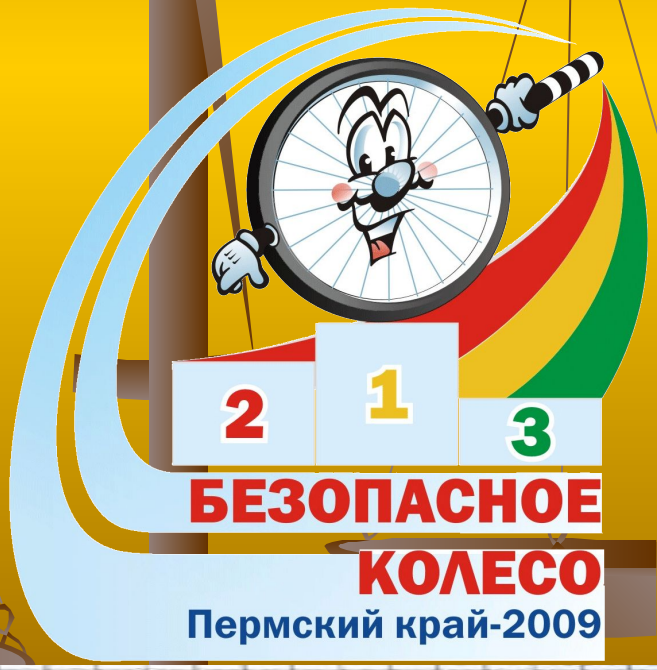

Картинку вы увидите на 20 секунд

Блоки вы увидите на 10 секунд

ВНИМАТЕЛЬНО ПОСМОТРИТЕ НА ФОТОГРАФИЮ

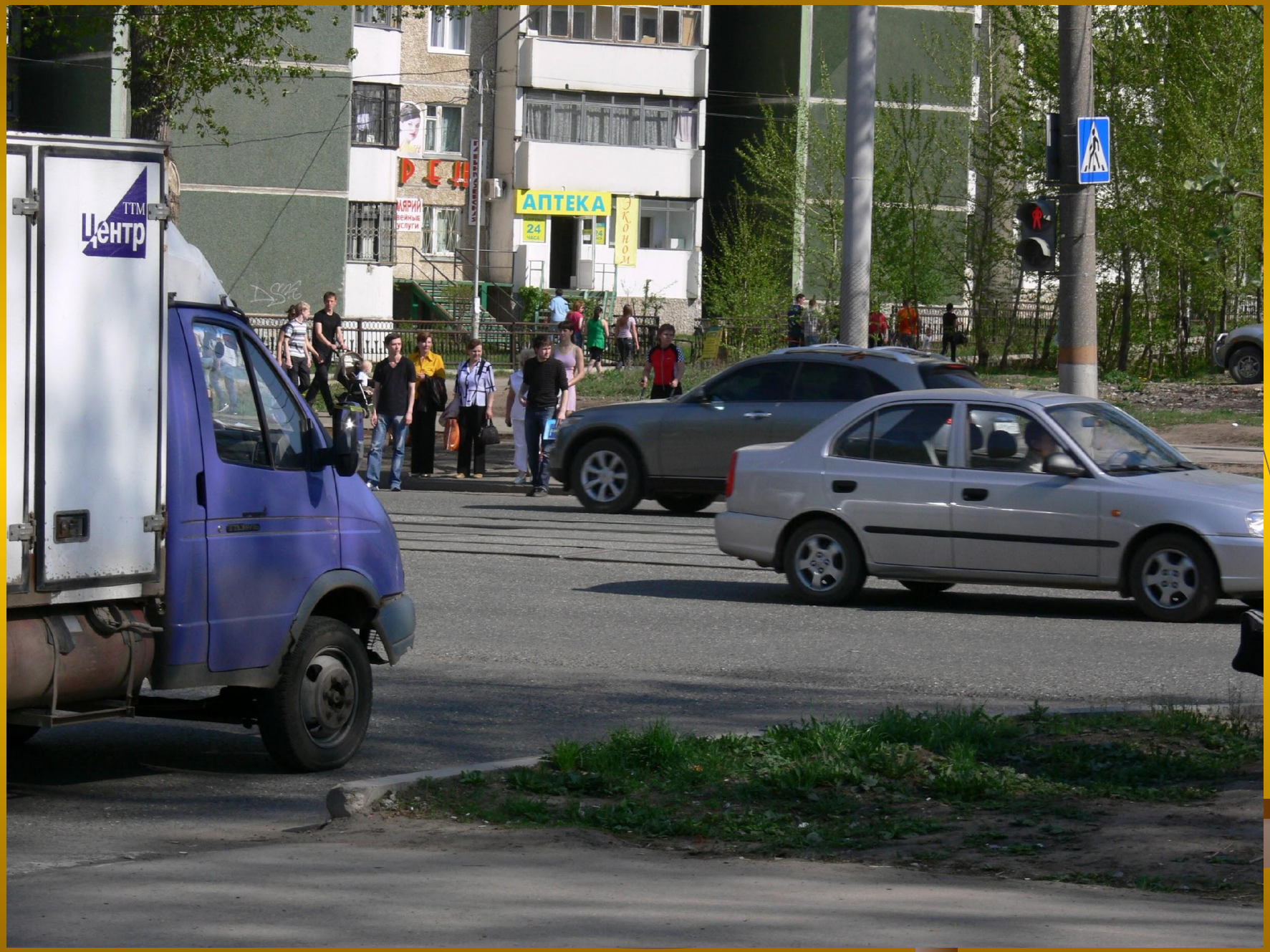

20

0

Выпишите 2 лишних фрагмента

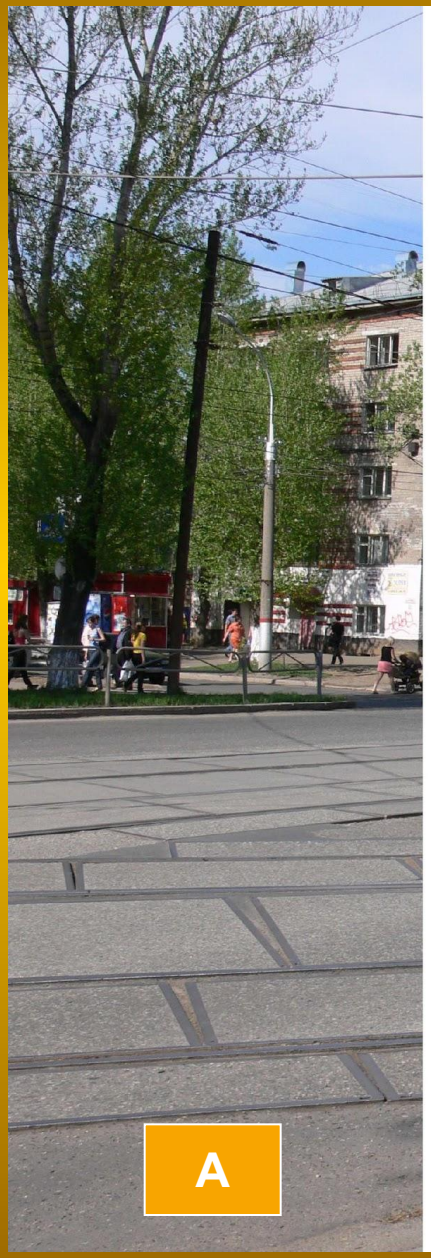

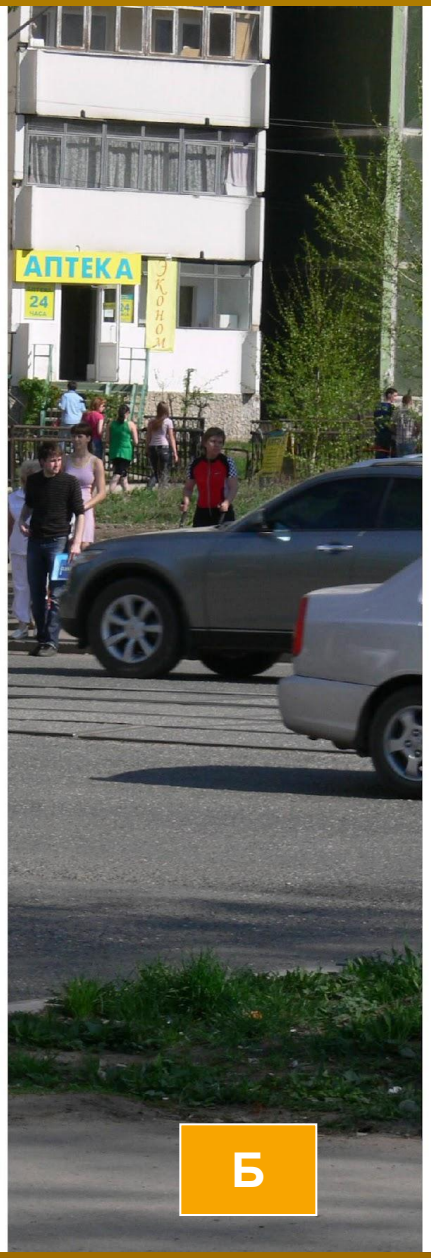

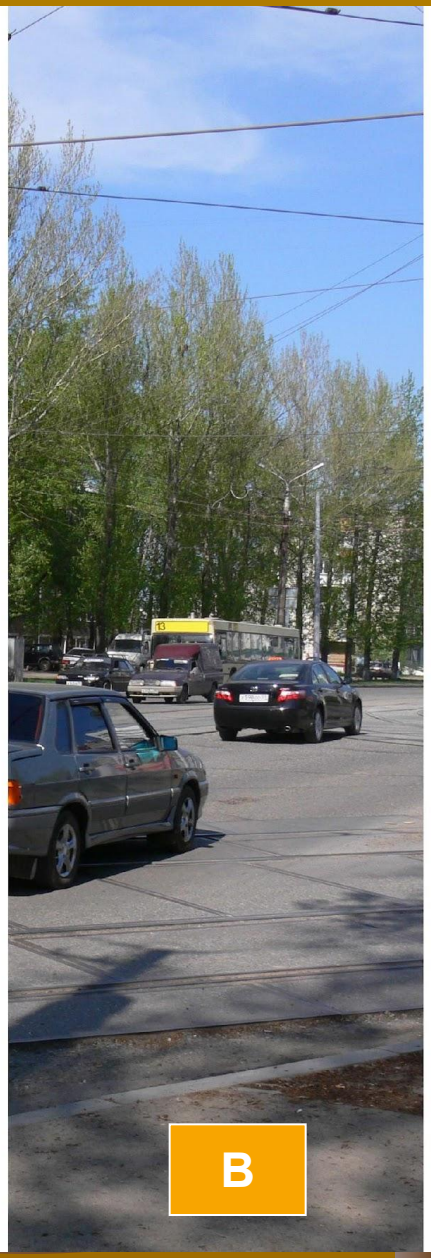

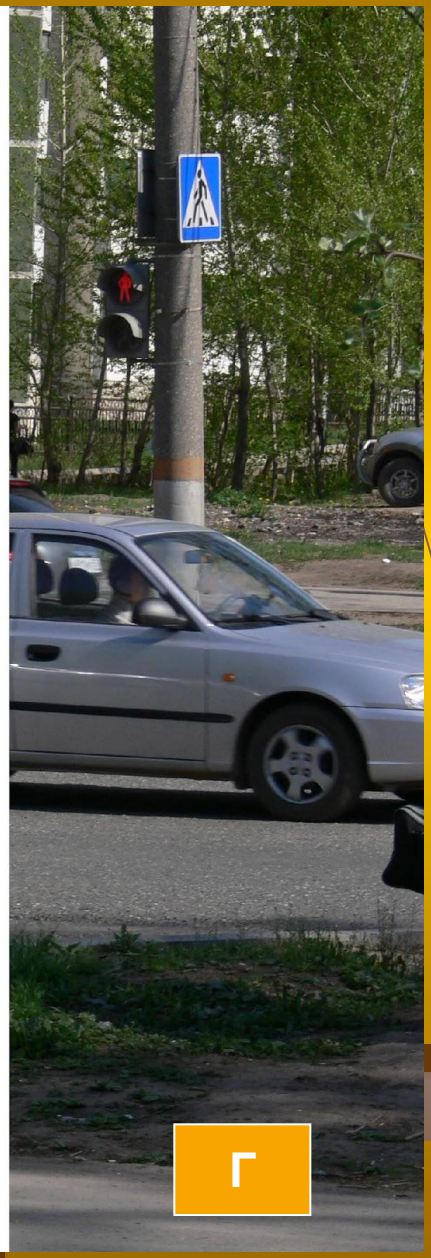

10

0

Знатоки Правил дорожного движения

вопрос 14

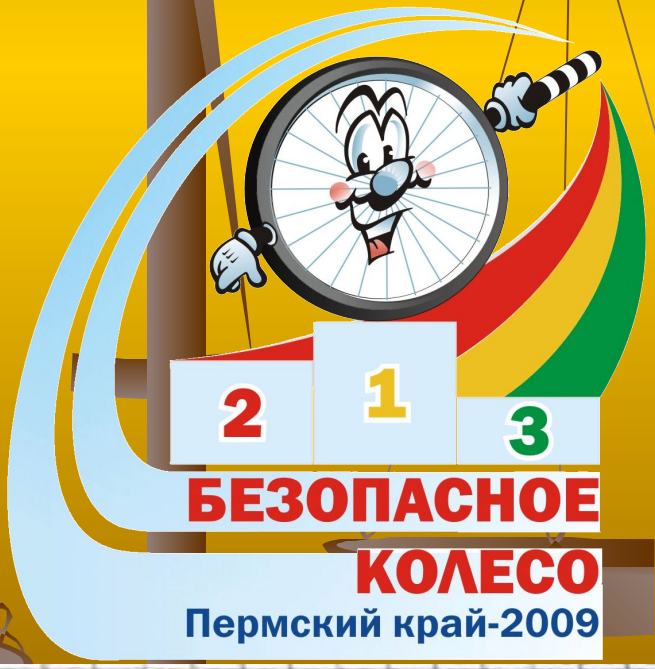

Картинку вы увидите на 20 секунд

Блоки вы увидите на 10 секунд

ВНИМАТЕЛЬНО ПОСМОТРИТЕ НА ФОТОГРАФИЮ

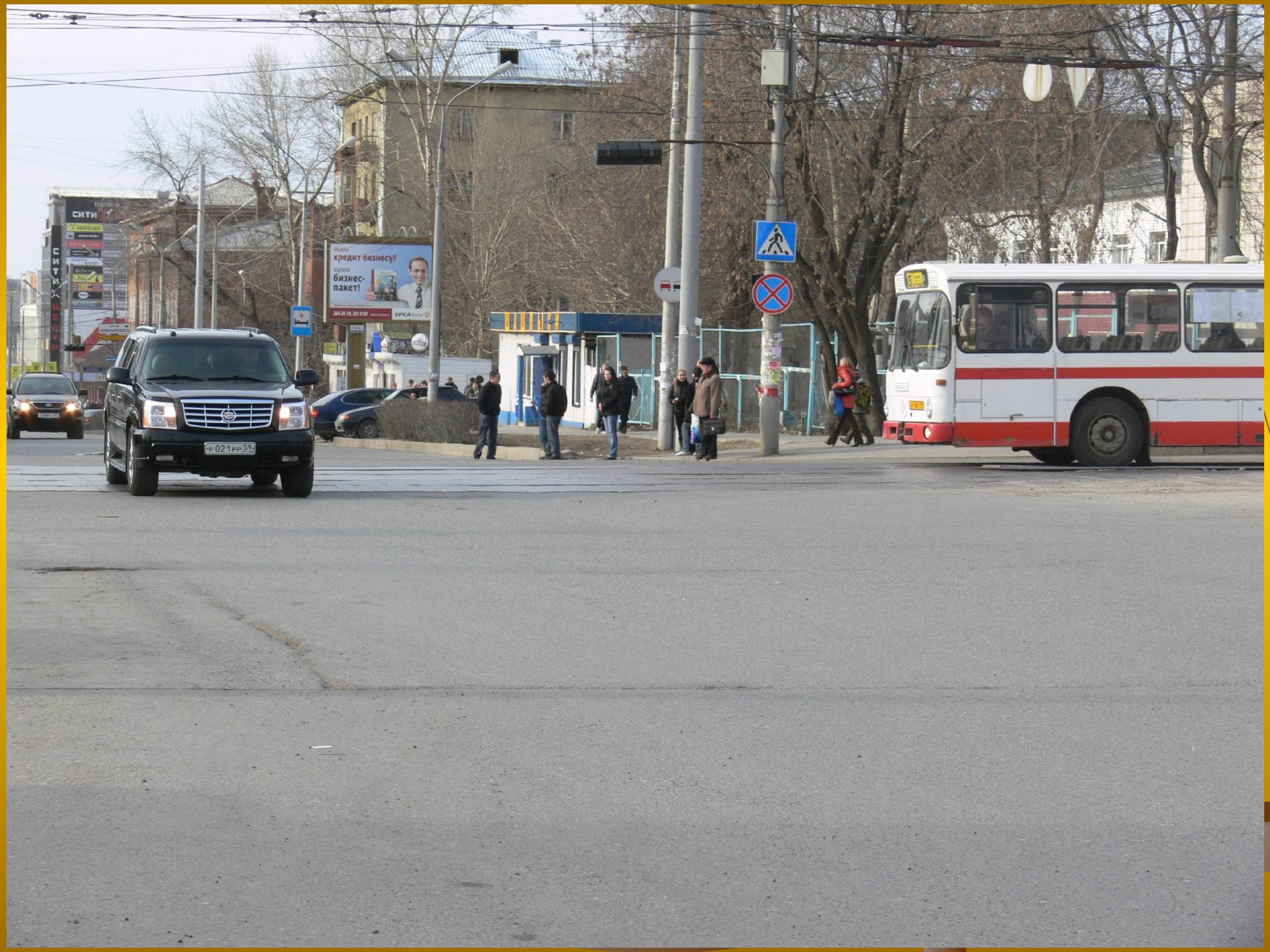

20

0

Выпишите 2 лишних фрагмента

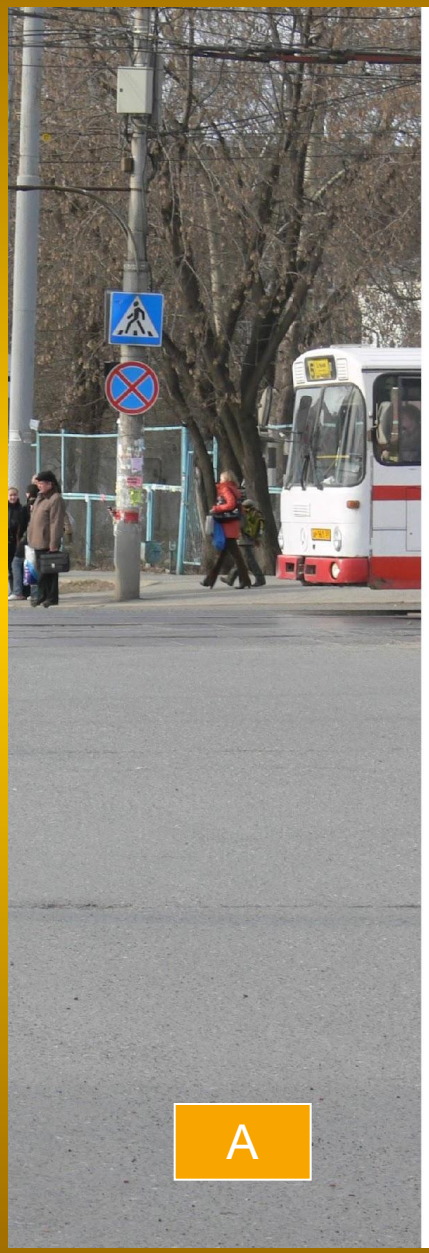

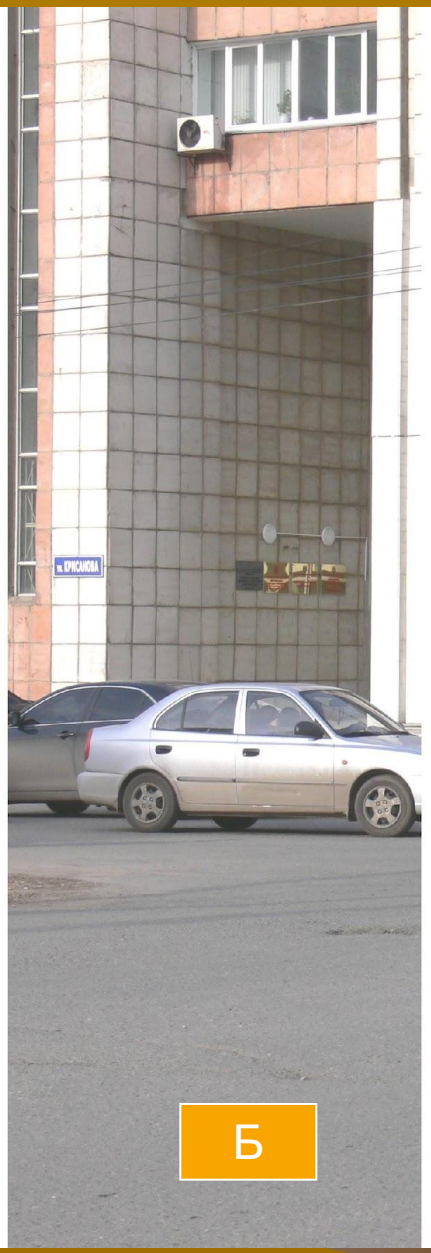

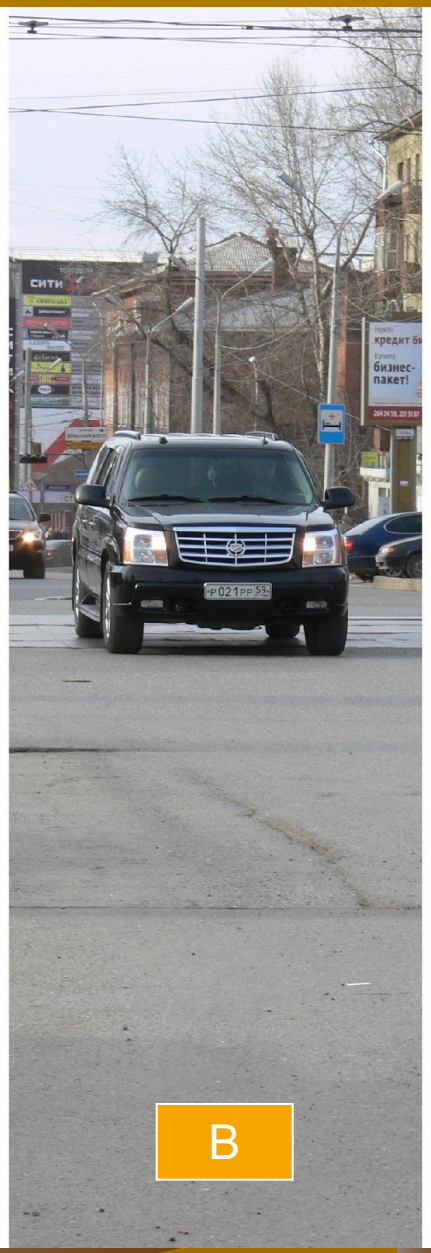

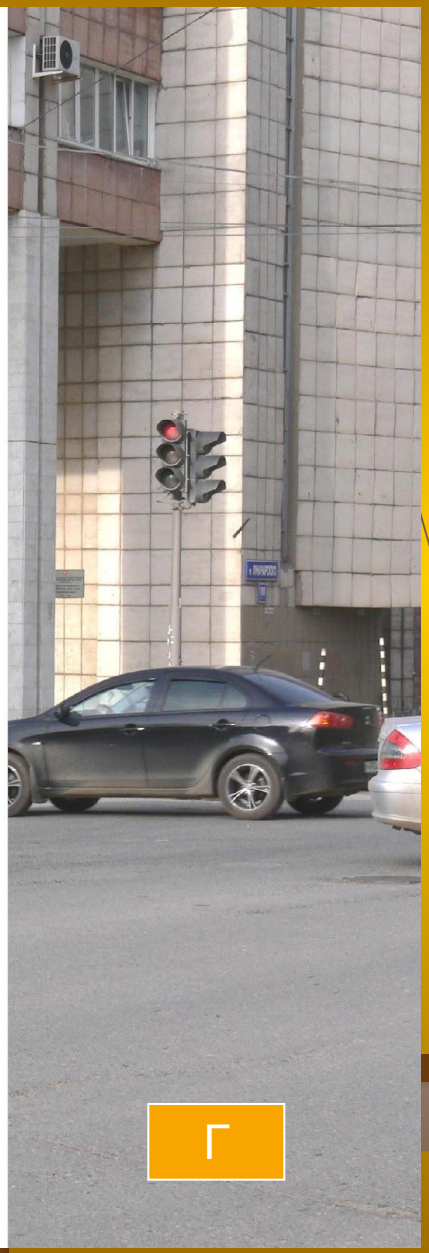

10

0

Знатоки Правил дорожного движения

Конец

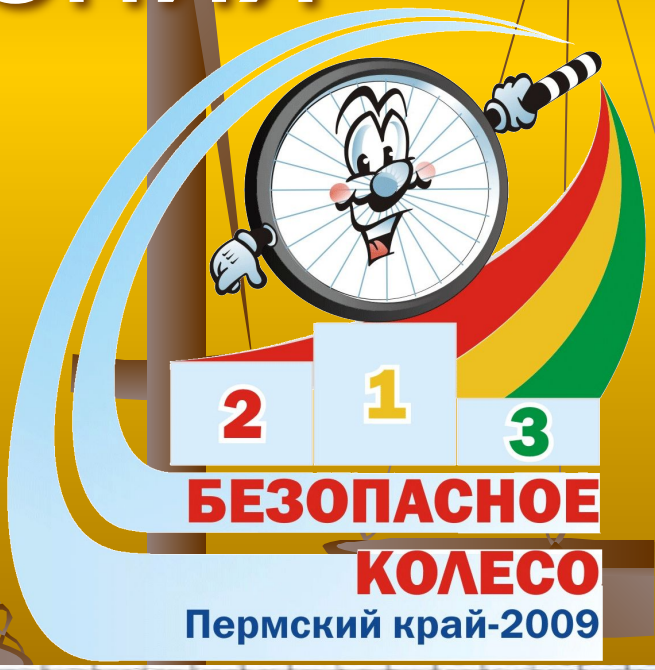