Решение задач и выражений.

УСТНЫЙ СЧЁТ

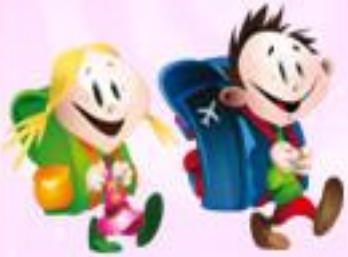

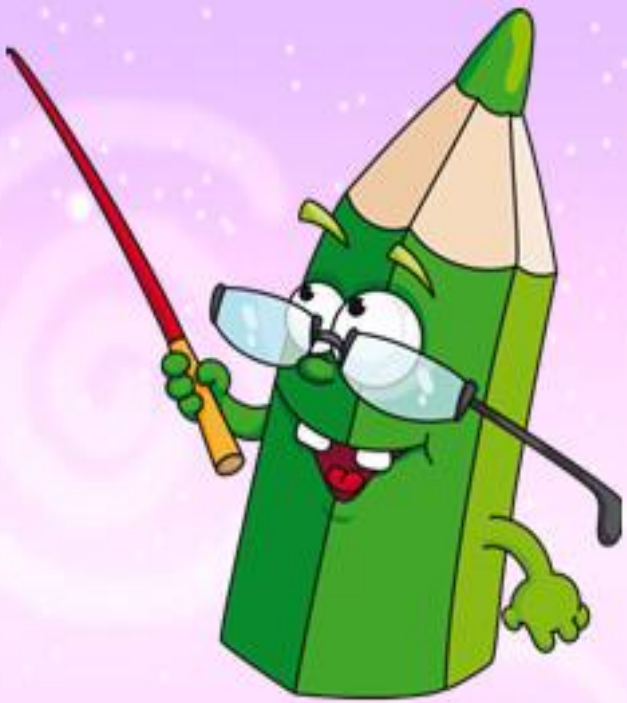

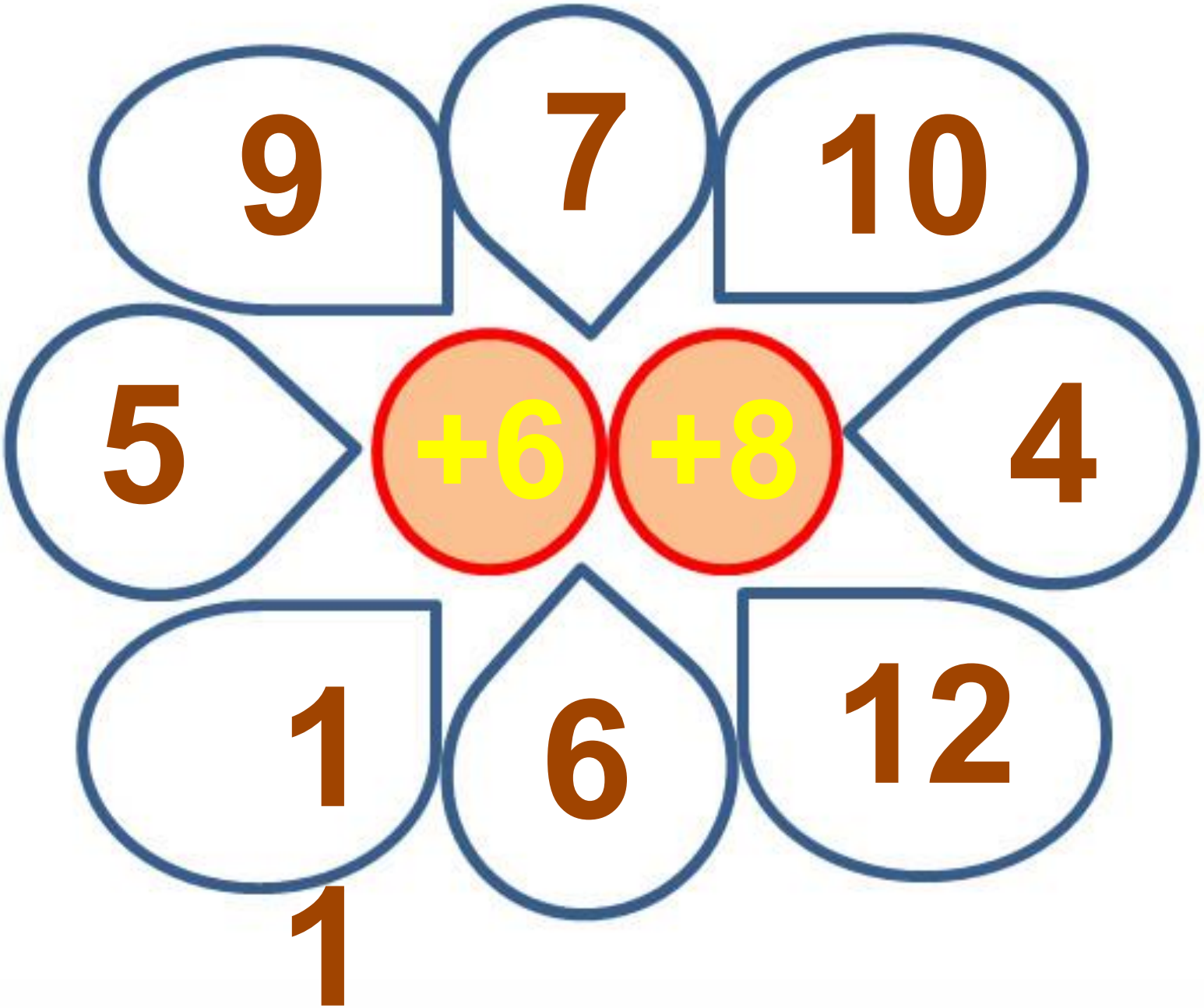
9
7
10
5
+6
+8
4
1
6
12
1

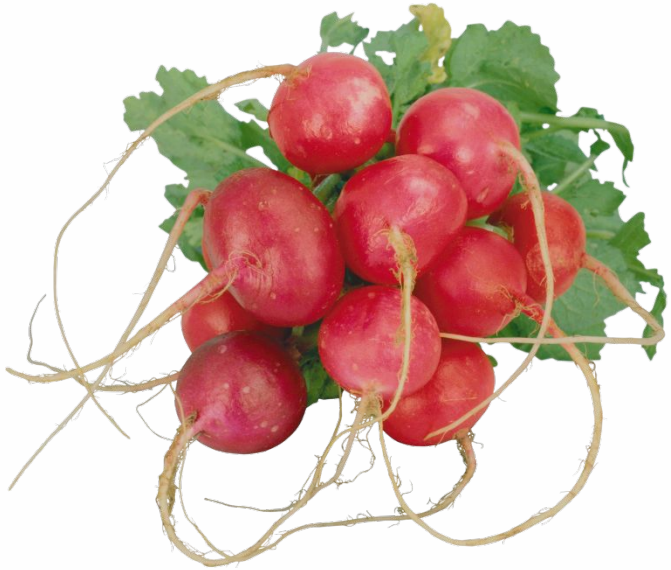

Купили 2 пучка по 10 редисок в каждом. Из 8 редисок сделали салат. Сколько редисок осталось?

12

$$10 + 10 - 8 = 12$$

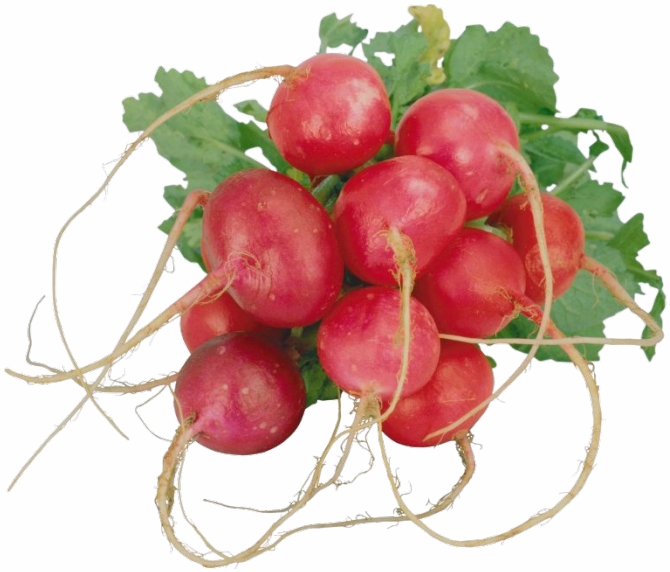

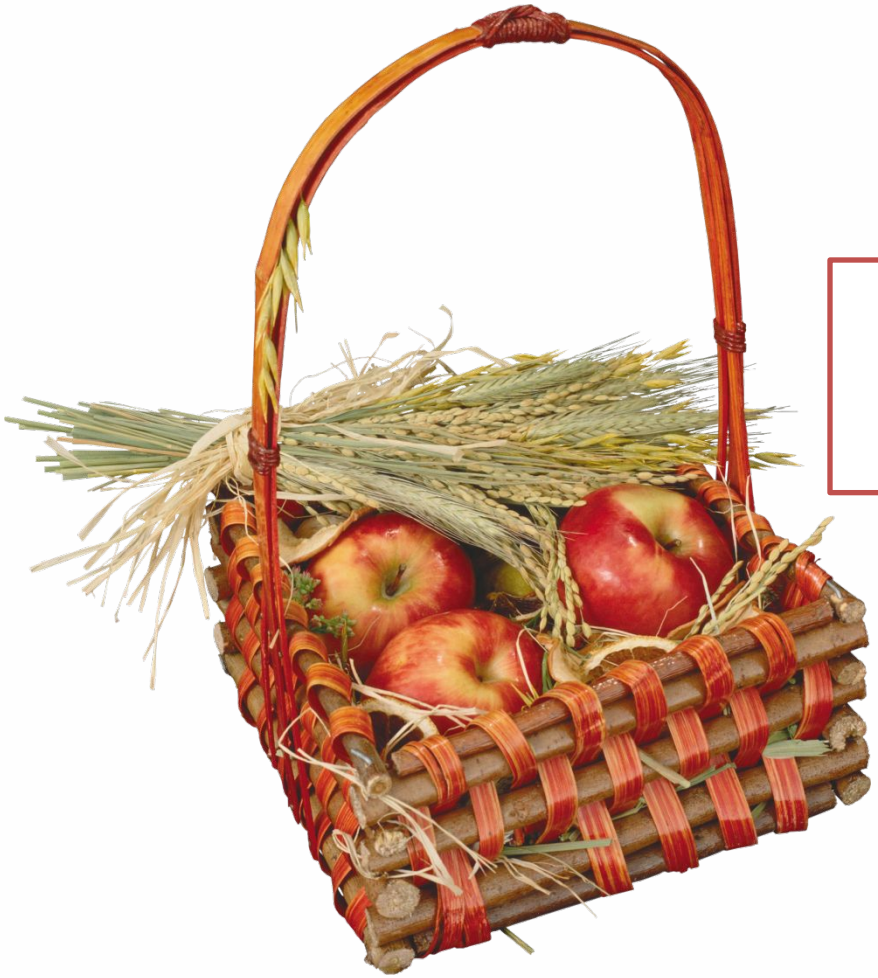

После того как из корзинки взяли 7 яблок, в ней осталось 9 яблок. Сколько яблок было в корзине сначала?

16

7+ 9 =16

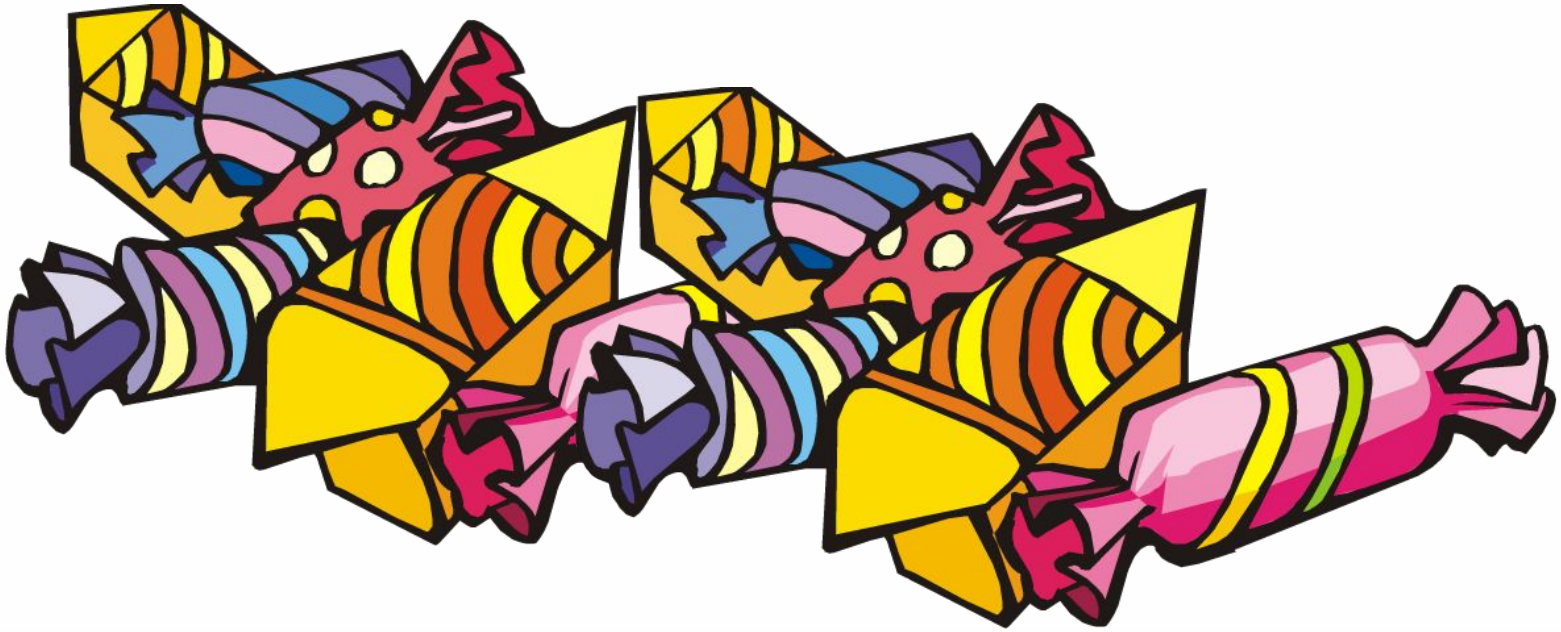

В вазе было 17 конфет. Съели несколько штук. Осталось 10. Сколько конфет съели?

7

17 – 10 = 7

ЗАДАНИЯ НА СМЕКАЛКУ

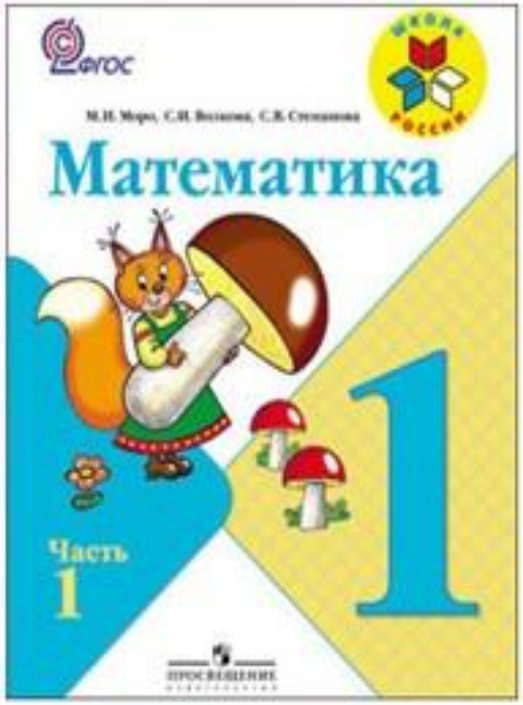

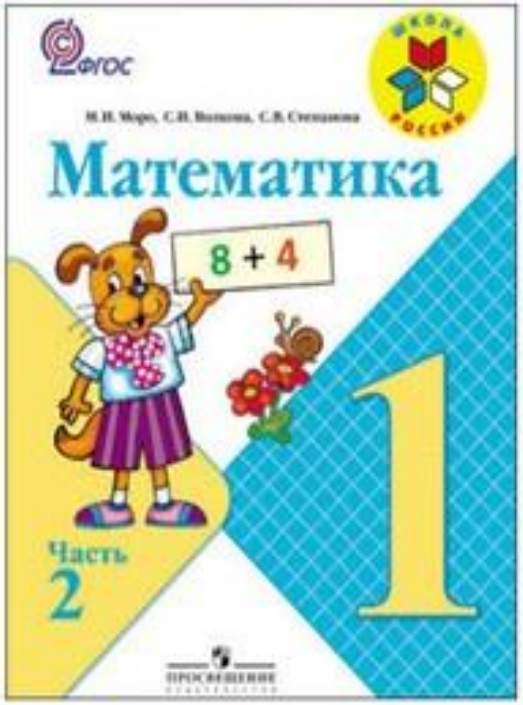

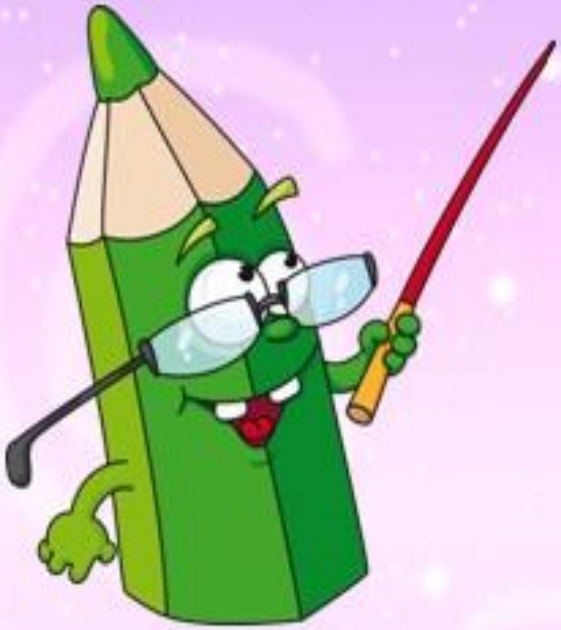

Сколько концов у палки? У двух палок? У двух с половиной?

2 конца

4 конца

6 концов

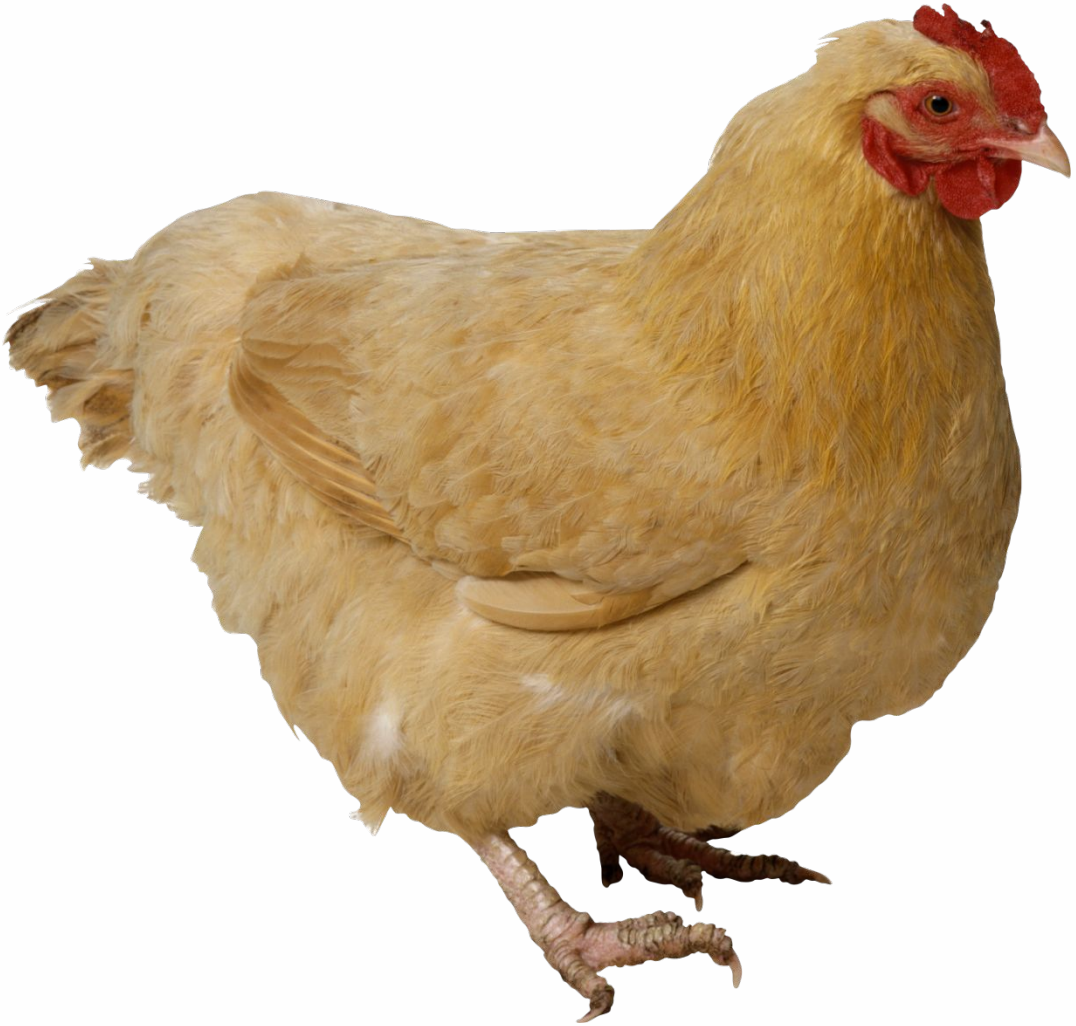

Курица, стоящая на одной ноге, весит 2 кг. Сколько весит курица, стоящая на двух ногах?

2

кг

конец