Деление окружности на равные части

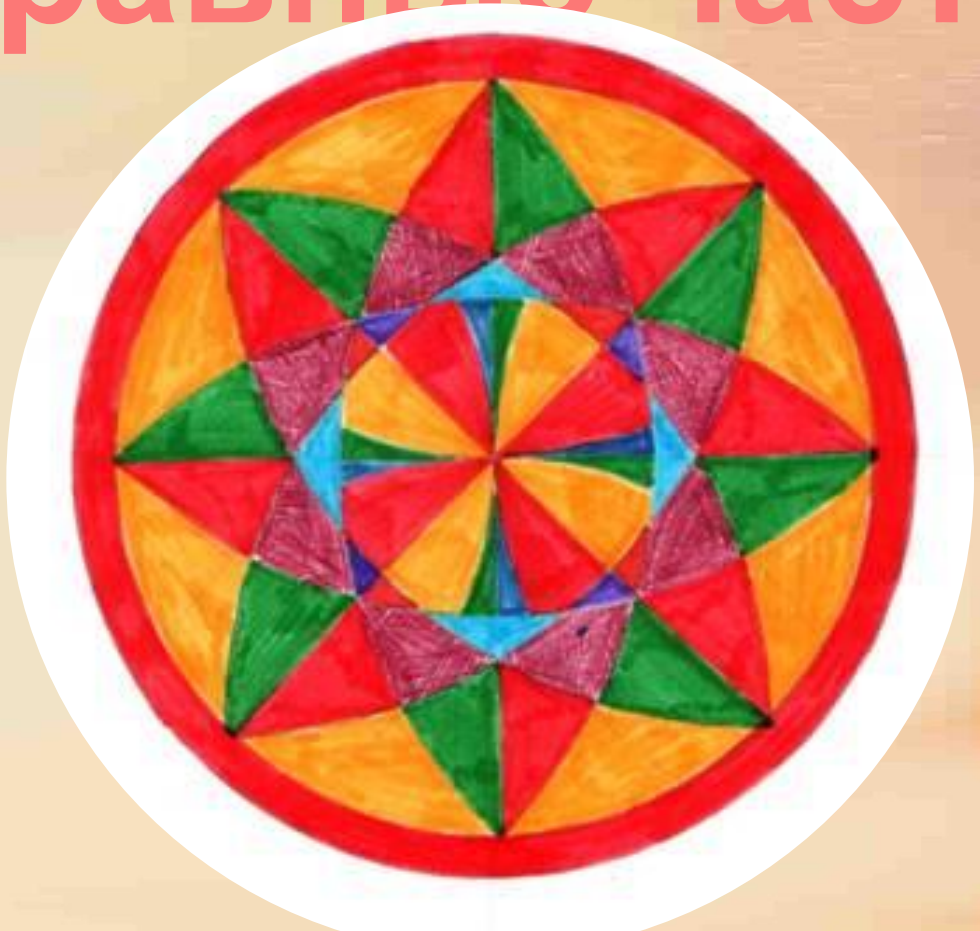

Деление окружности на 4 части

1.

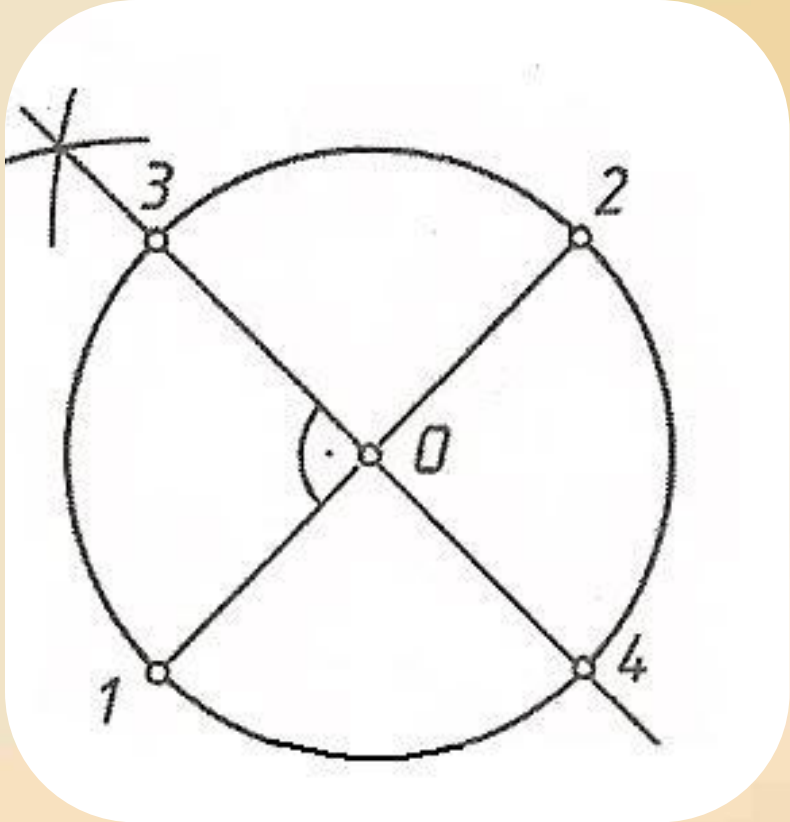

Провести два взаимоперпендикулярных диаметра = на окружности (.) 1. 2. 3. 4.

2.

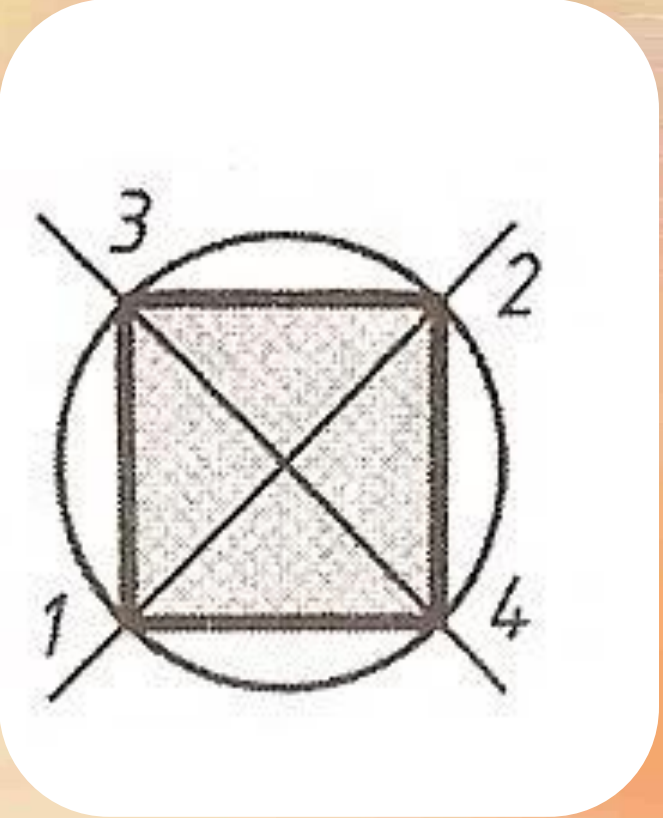

Соединить (.) 1. 2. 3. 4.= вписанный квадрат

Деление окружности на 8 частей

Дополнить построение деления окружности на 4 части:

1.

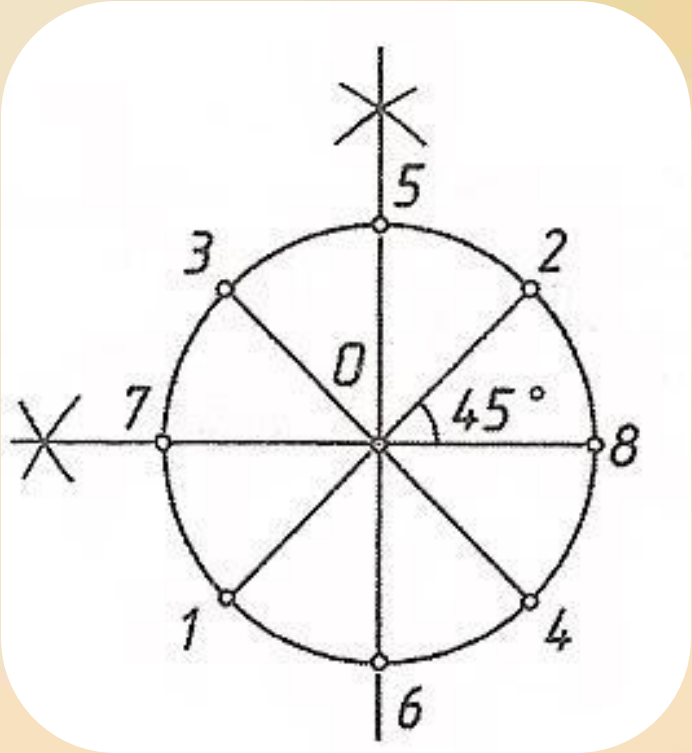

Из (.)2 и (.)3 дуги одинаковым произвольным радиусом вверх (.) пересечения дуг. Через полученную (.) прямая через центр окружности = (.) на окружности = (.)5 и (.)6.

2. Из (.)3 и (.)1 аналогичное построение = (.)7 и (.)8

3.

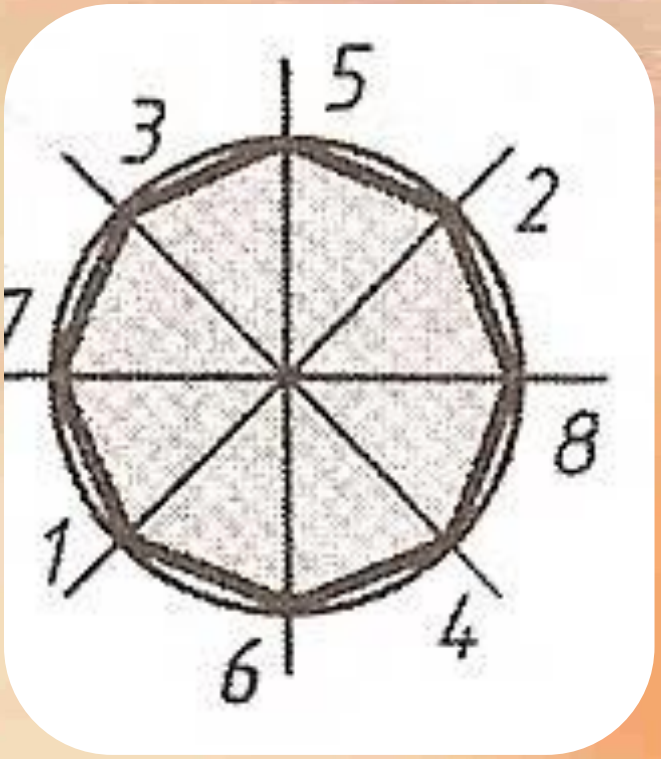

Соединить все точки на окружности

Деление окружности на 3 части

1.

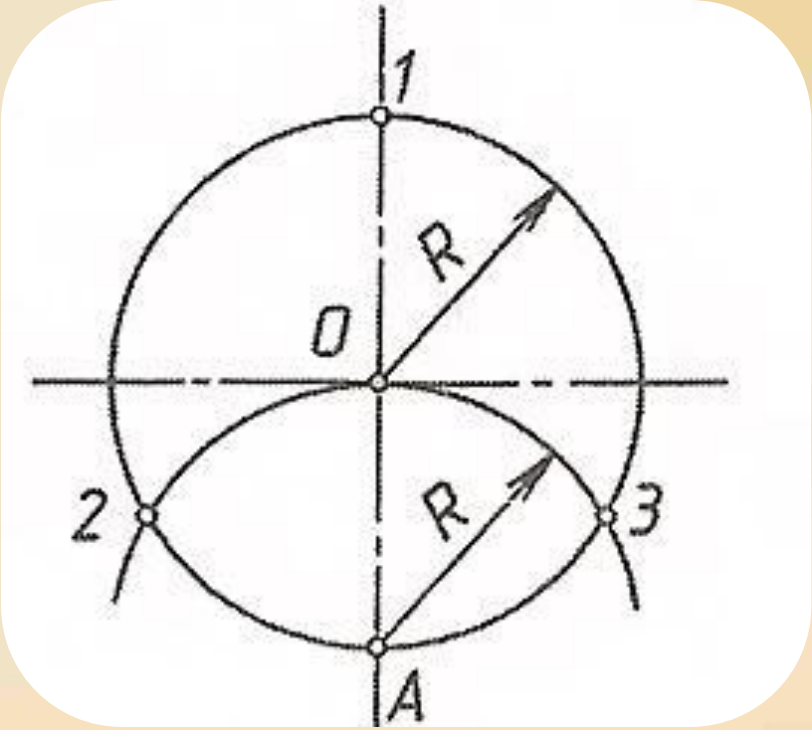

Проводим диаметр = (.) на окружности = (.) А и (.) 1
2. Из (.)А проводим R окружности дугу, на пересечении с окружностью = (.)2 и (.)3
3.

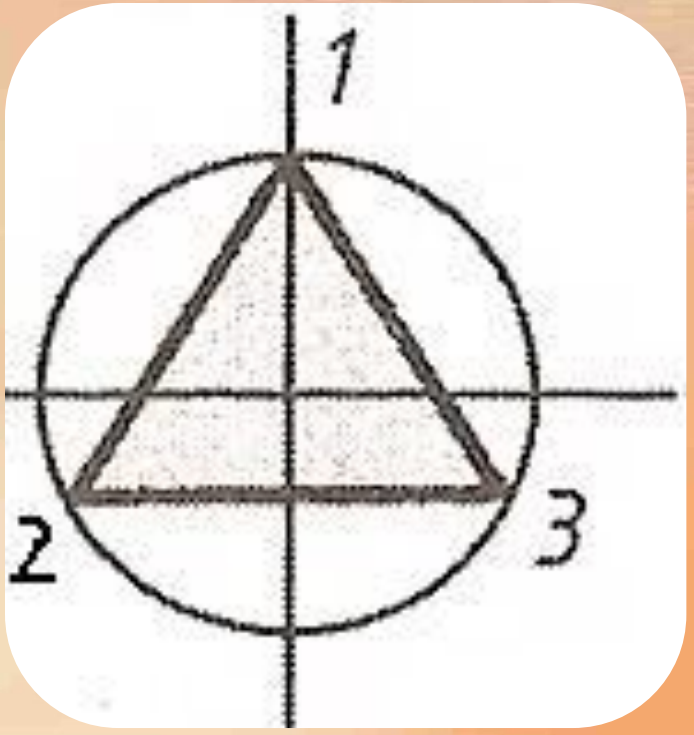

Соединяем (.) 1, (.) 2, (.) 3=вписаный треугольник

Деление окружности на 6 частей

Дополняем построение деления окружности на 3 части:

1.

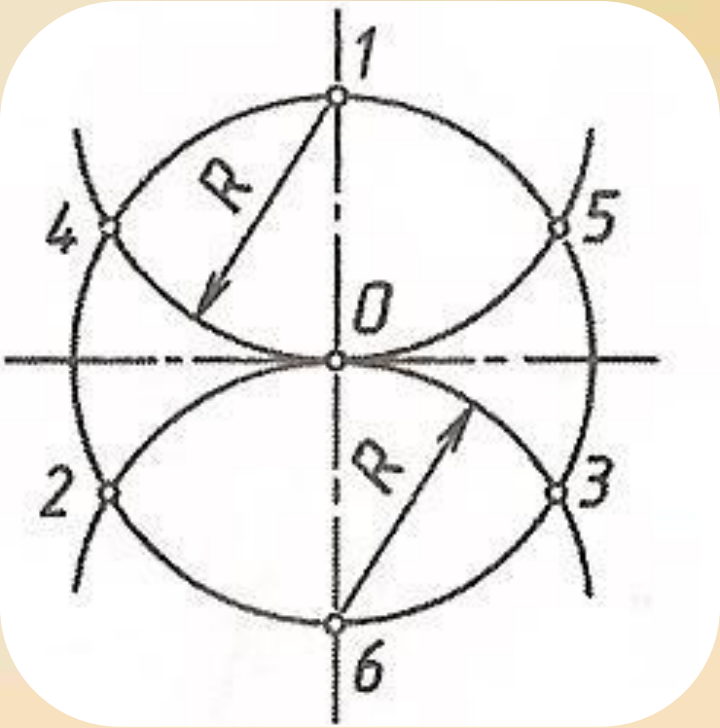

Из (.) 1 проводим R окружности дугу, на пересечении с окружностью = (.)4 и (.)5

2.

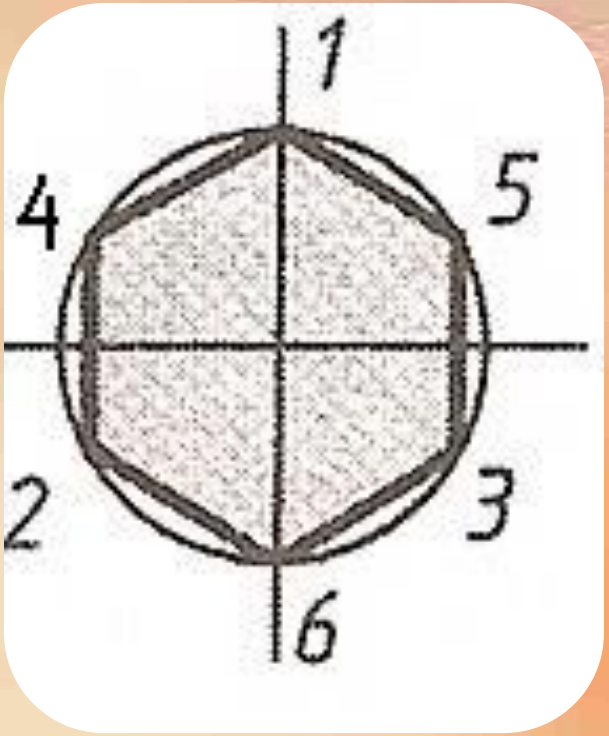

Соединяем полученные (.) на окружности = вписанный шестиугольник

Деление окружности на 5 частей

1.

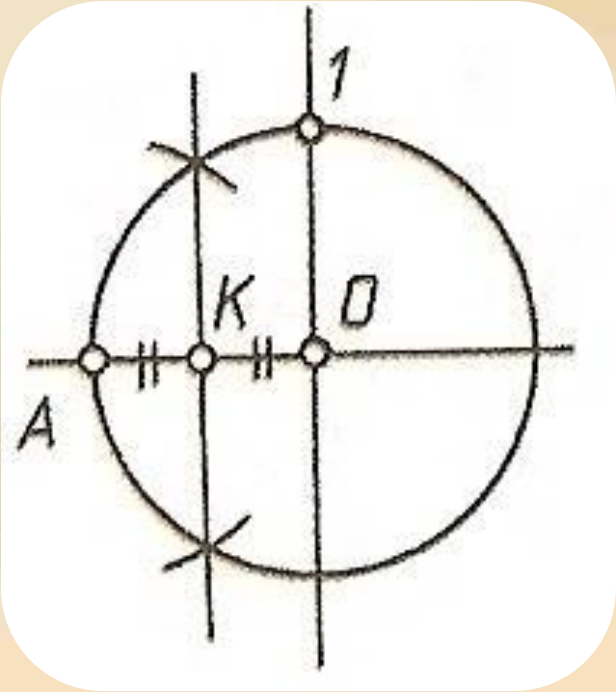

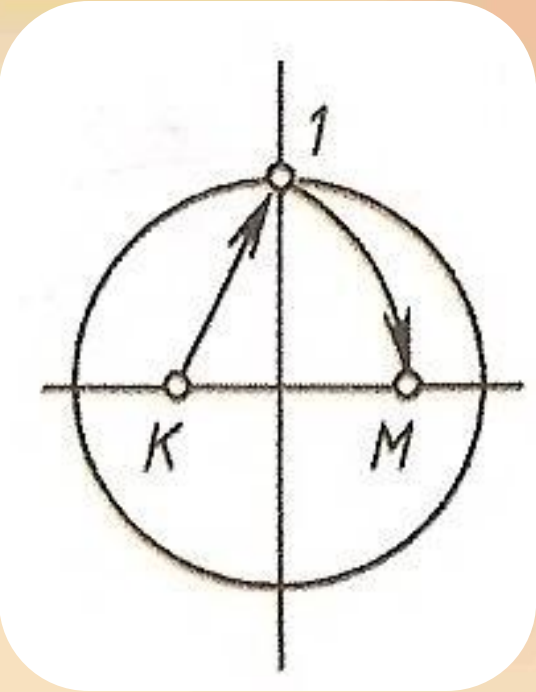

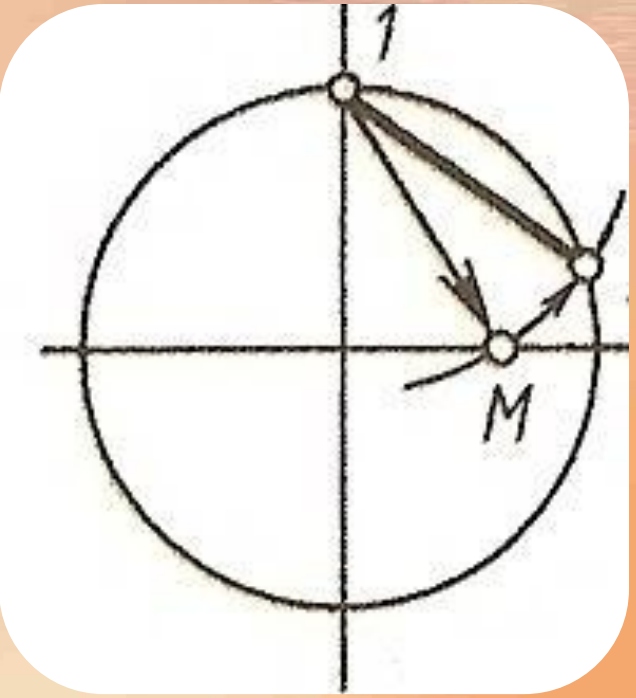

Провести 2 взаимоперпендикулярных диаметра = (.)1, (.)А, (.)О
2.R = ОА /2= (.)К
3.Из (.)К R=К 1 дуга вниз = (.)М
4.Из (.)1 R=1 М дуга вверх до пересечения с окружностью = (.)2

5. Из (.)2 R=1 2 последовательно выполнить засечки на окружности = (.)3, Из (.)3 засечка= (.)4. Из (.)4 засечка = (.)5
6.

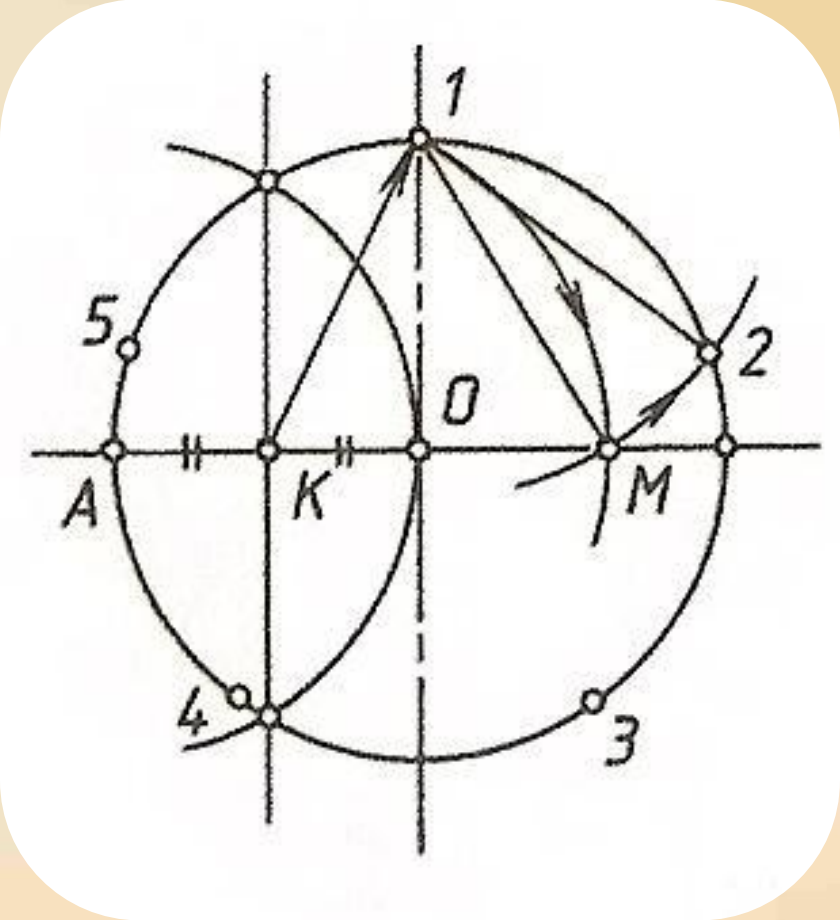

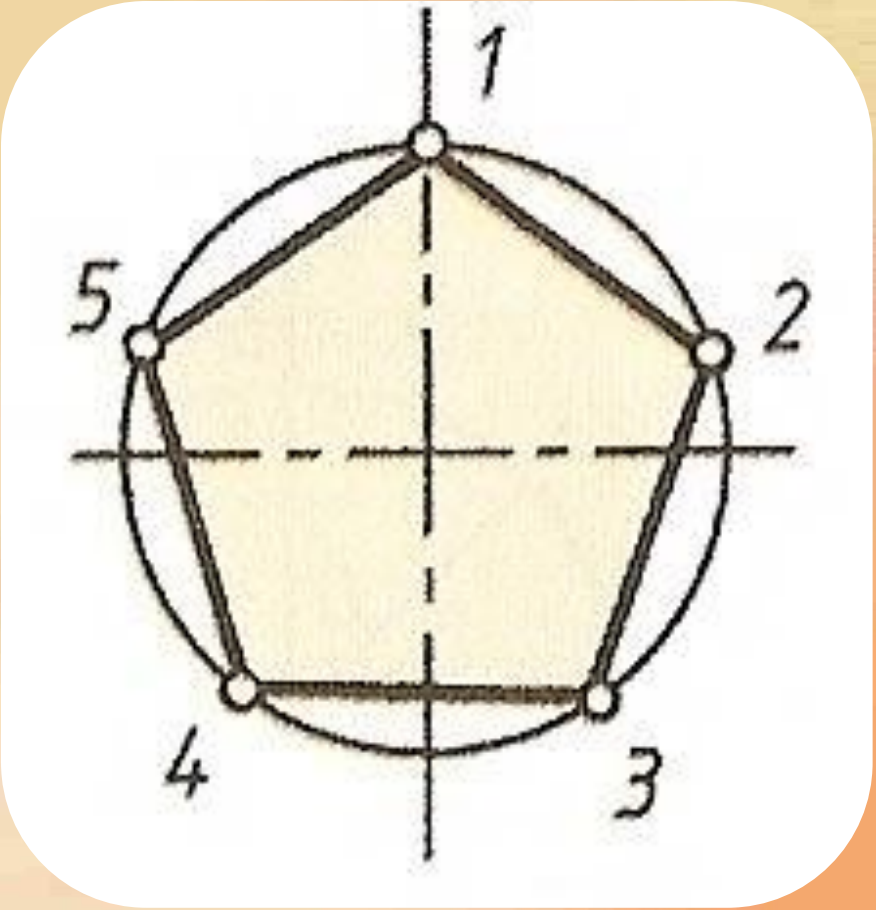

Последовательно соединить точки=вписанный 5-ти угольник

Правильные пятиугольники

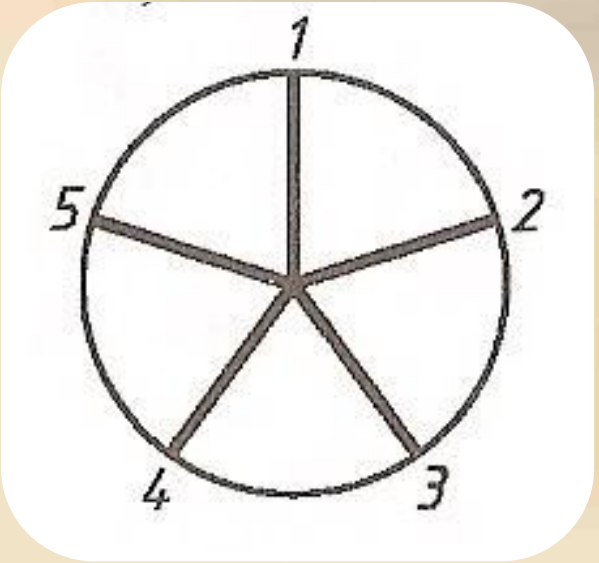

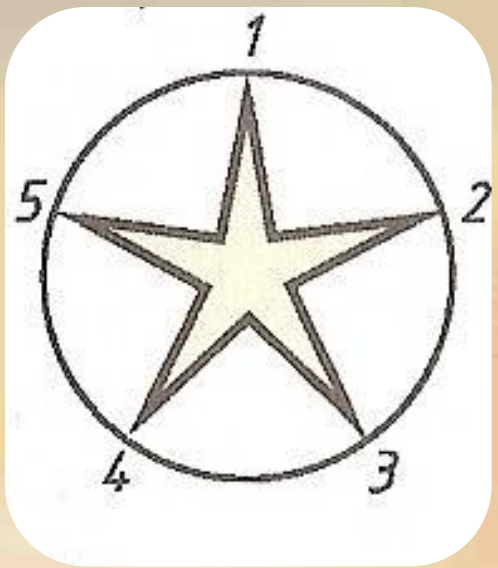

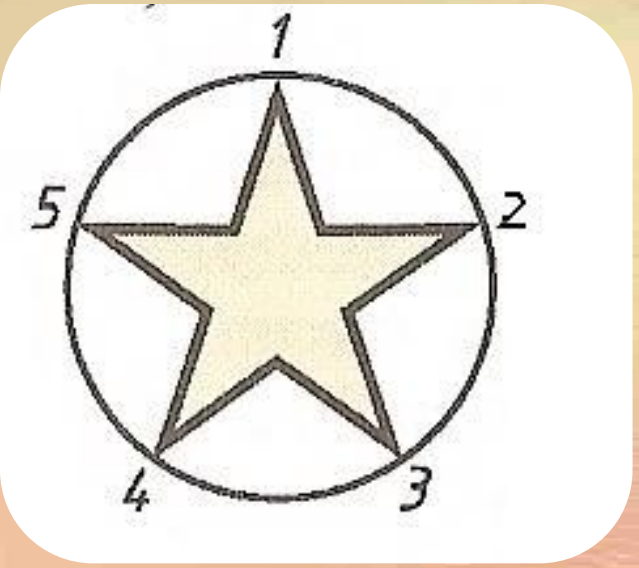

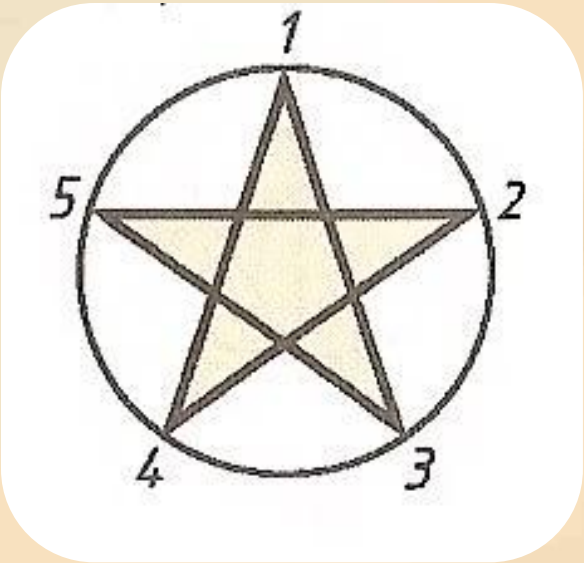

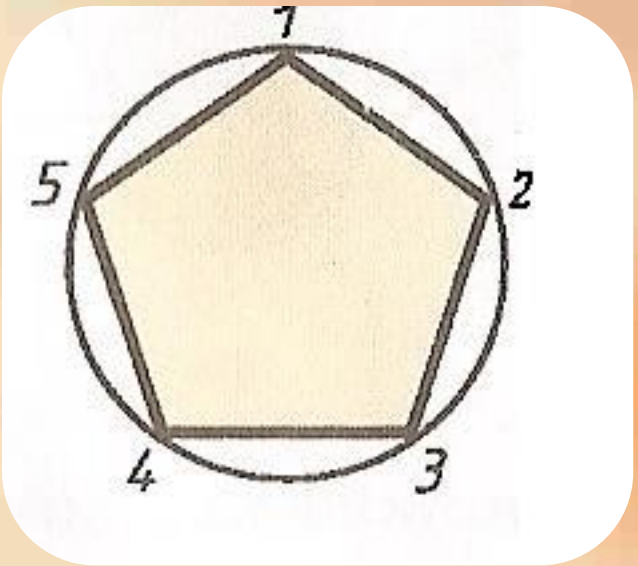

Деление окружности с помощью угольников

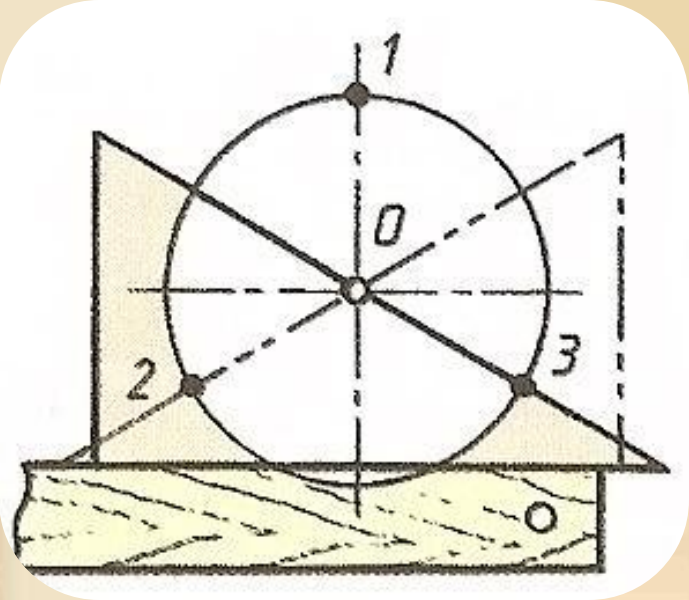

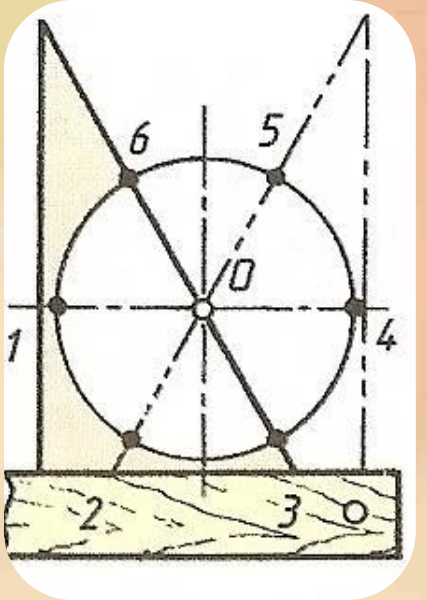

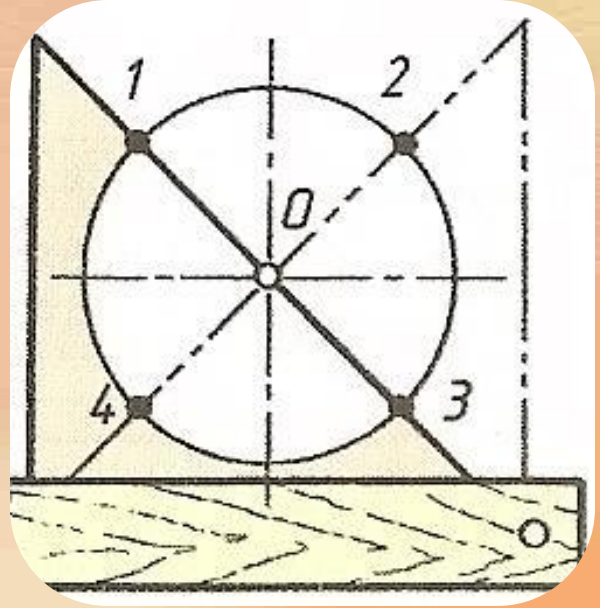

Зависимость длины стороны *a* правильного многоугольника, вписанного в окружность, от диаметра окружности d

Число сторон многоугольника n	Длина стороны *a* многоугольника, a=k*d	Число сторон многоугольника n	Длина стороны *a* многоугольника, a=k*d
3	0,87*d*	14	0,22d
4	0,71d	15	0,21d
5	0,59d	16	0,2d
6	0,5d	17	0,18d
7	0,43d	18	0,17d
8	0,38d	19	0,16d
9	0,34d	20	0,16d
10	0,3d	21	0,15d
11	0,28d	22	0,14d
12	0,24d	23	0,14d
13	0,24d	24	0,13d

Правильные многоугольники

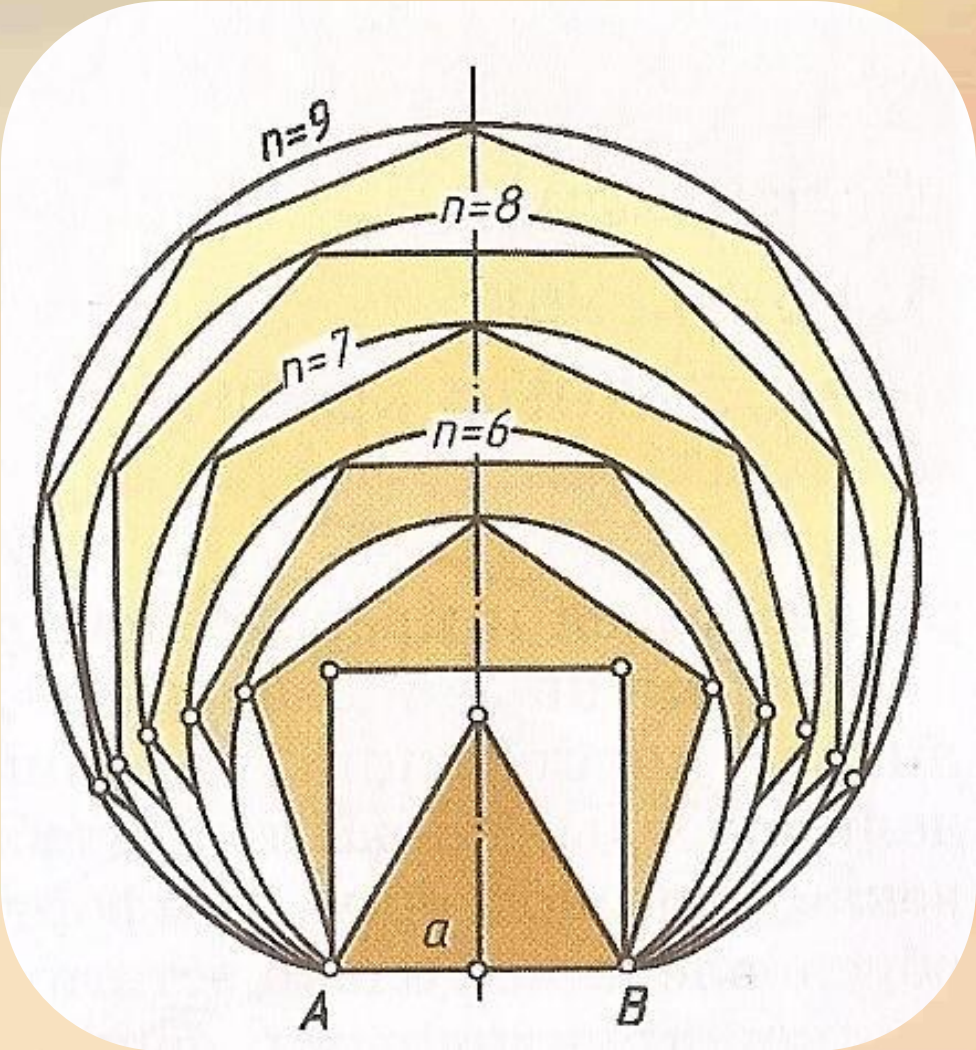