Стереометрия
Аксиомы стереометрии

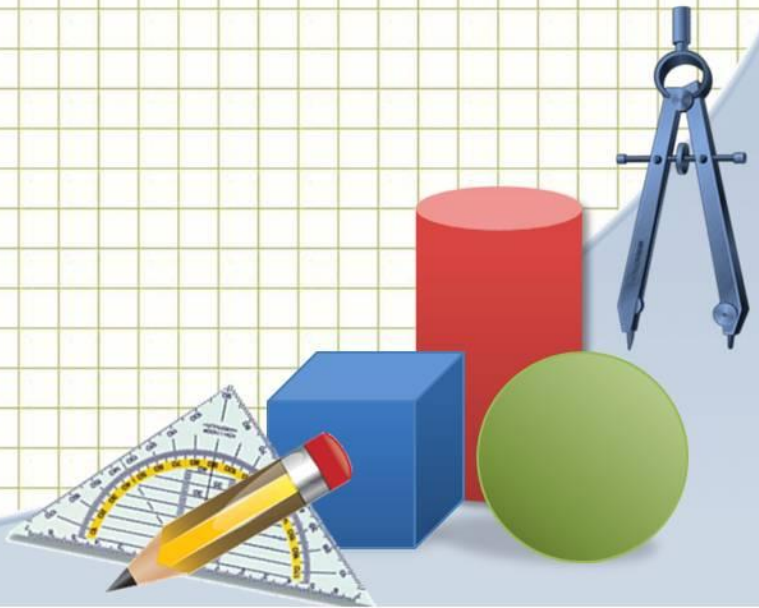

Стереометрия изучает свойства фигур в пространстве.

Слово «стереометрия» происходит от греческих слов «стереос» объемный, пространственный, «метрео» – мерить.

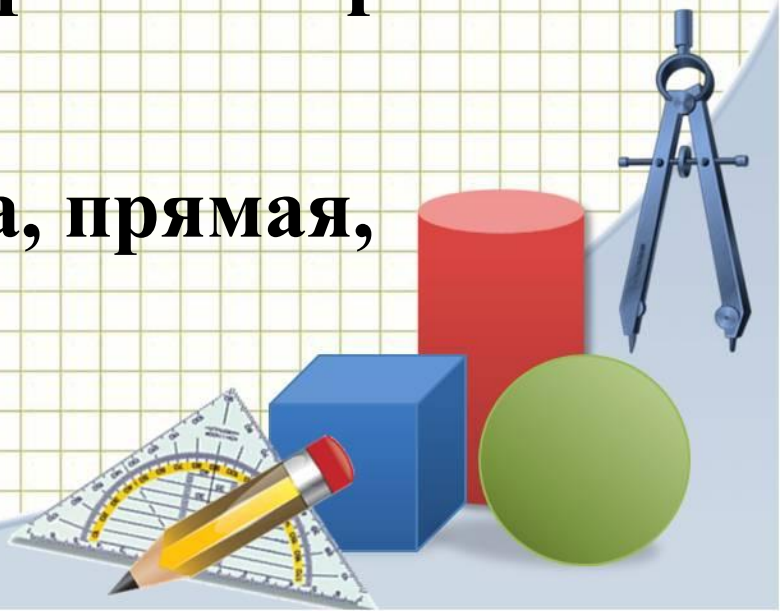

Основные фигуры: точка, прямая, плоскость.

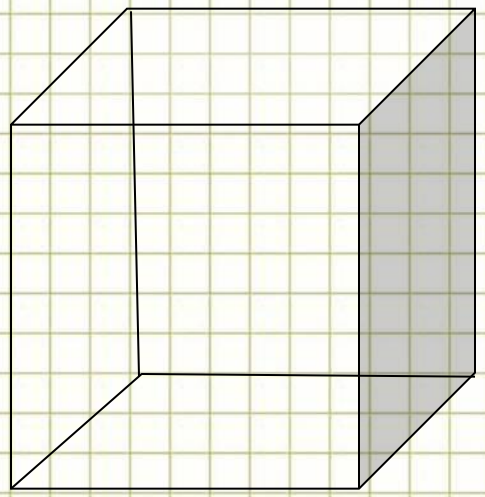

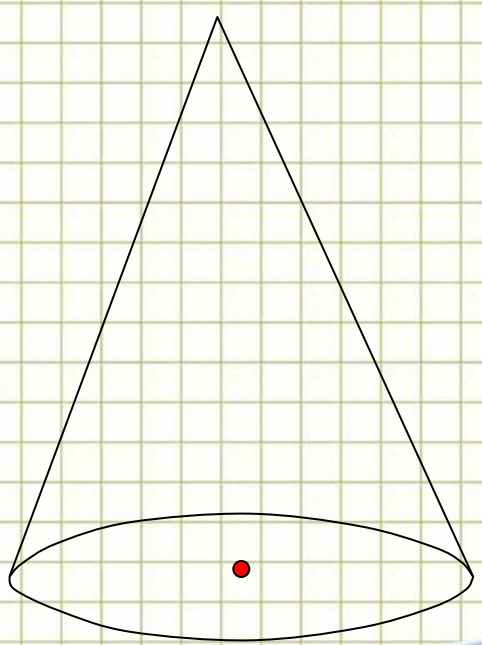

Наряду с основными фигурами мы будем рассматривать геометрические тела и их поверхности. Такие, как: куб, параллелепипед, призма, пирамида.

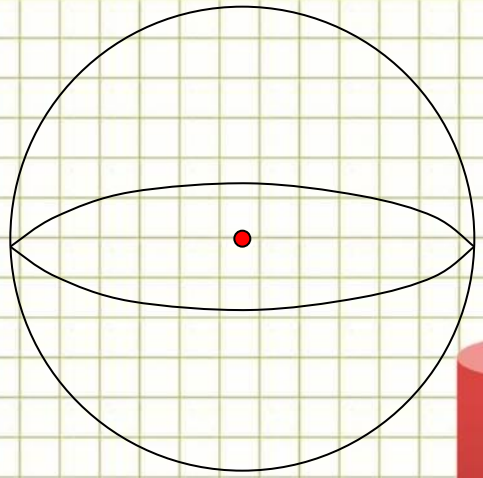

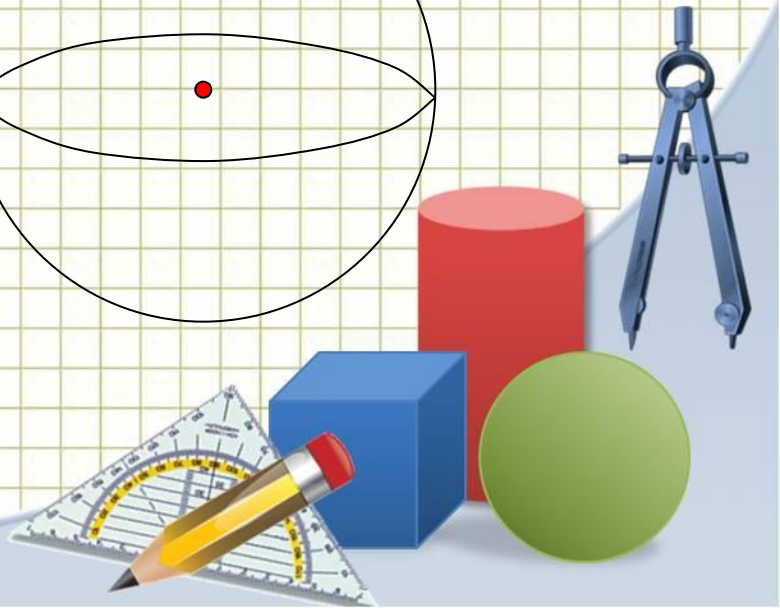

А также тела вращения: шар, сфера, цилиндр, конус.

Для обозначения точек как и в планиметрии используют прописные латинские буквы:

F

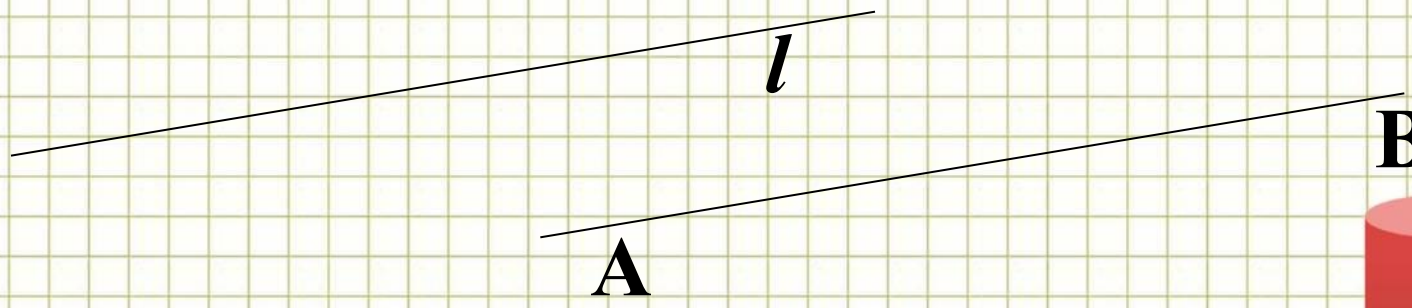

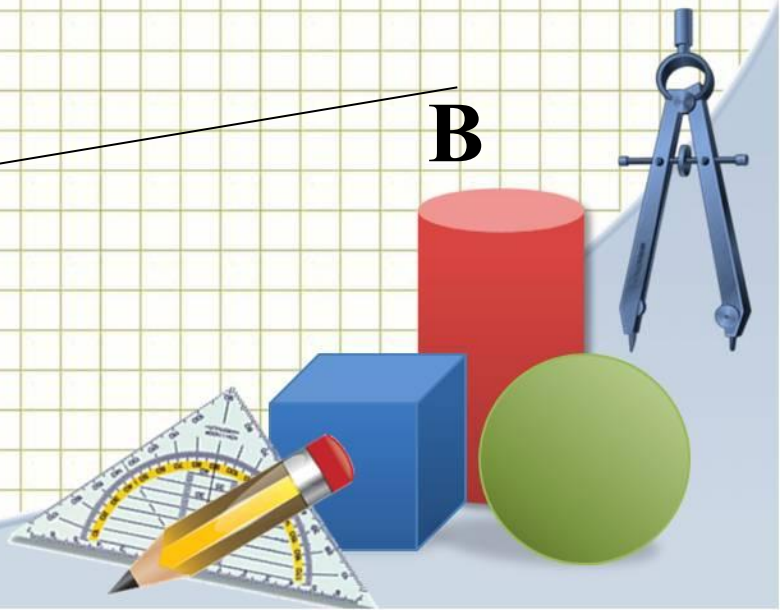

Прямую обозначают одной строчной латинской буквой и двумя прописными латинскими буквами:

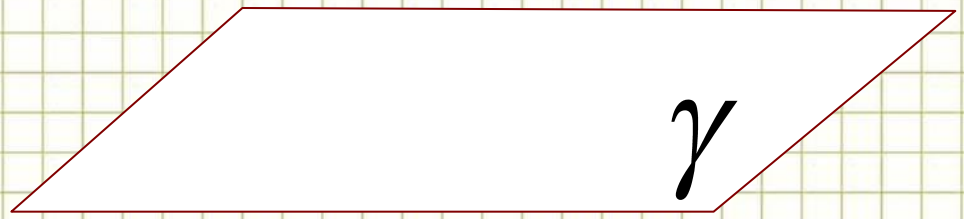

Плоскость в стереометрии обозначают греческими буквами, например: $\alpha \quad \beta \quad \gamma$

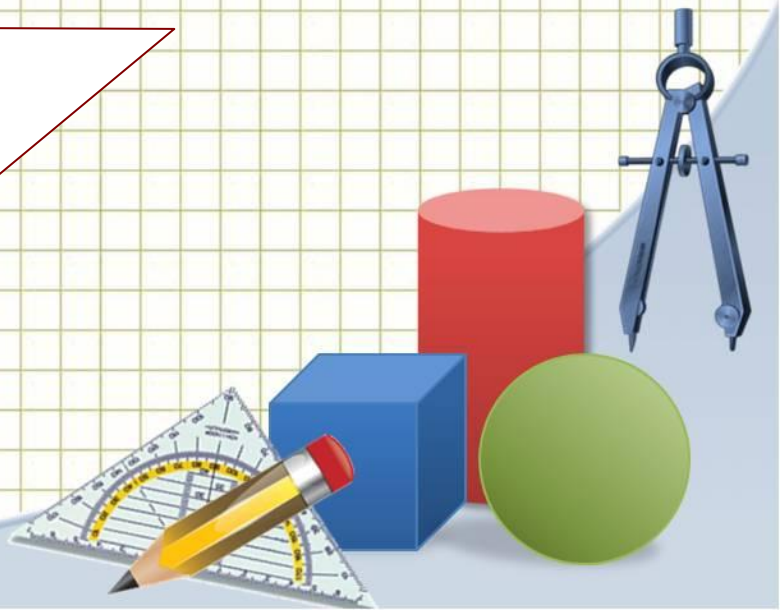

А на рисунках чаще всего плоскость изображают в виде параллелограмма. Но следует понимать и представлять себе данную геометрическую фигуру как неограниченную во все стороны.

При изучении в курсе стереометрии геометрических тел пользуются их плоскими изображениями на чертеже.

Изображением пространственной фигуры служит ее проекция на плоскость.

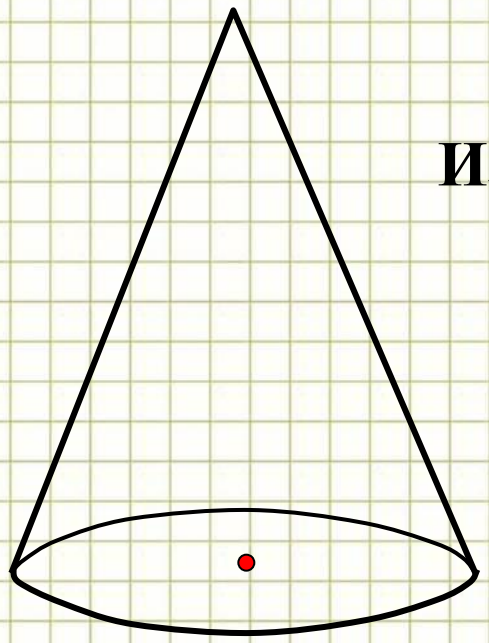

Изображения конуса

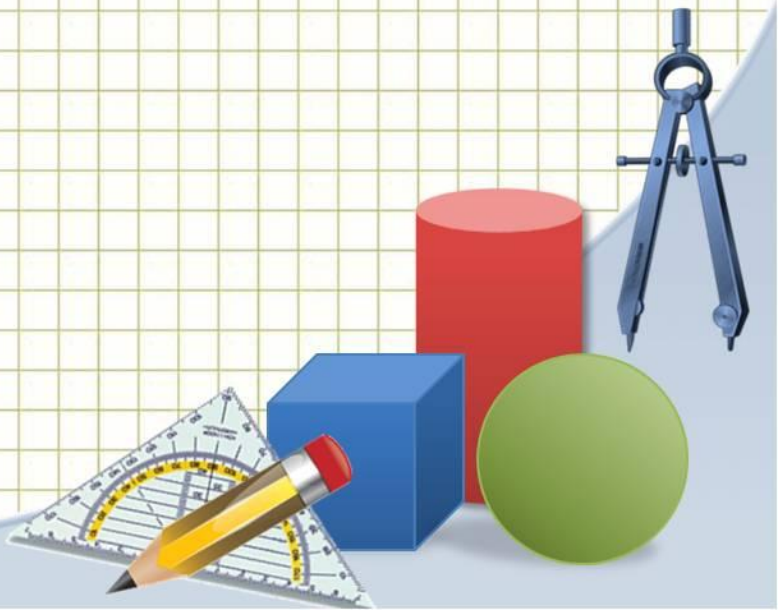

Изучая свойства геометрических фигур – воображаемых объектов, мы получаем представление о геометрических свойствах реальных предметов (их форме, взаимном расположении и т. д.) и можем использовать эти свойства в практической деятельности. В этом состоит прикладное значение геометрии.

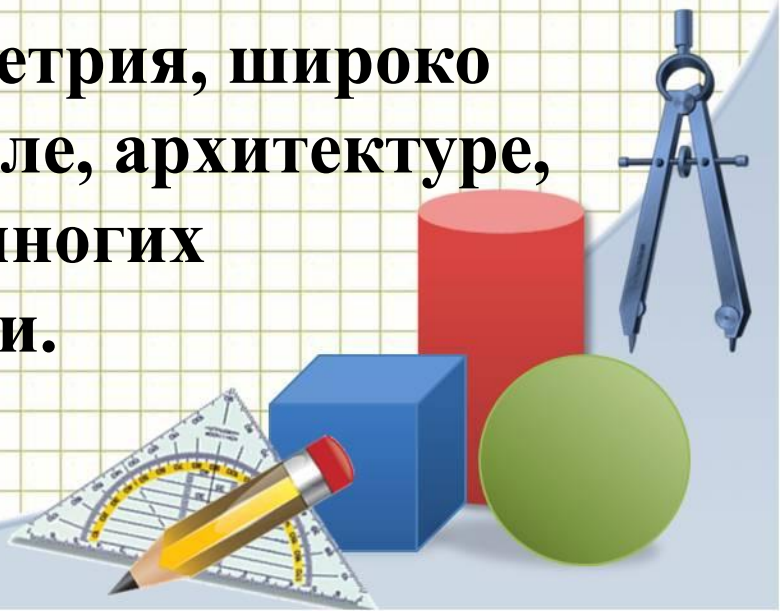

Геометрия, в частности стереометрия, широко используется в строительном деле, архитектуре, машиностроении, геодезии, во многих других областях науки и техники.

Основные свойства точек, прямых и плоскостей выражены в аксиомах. Существует множество аксиом стереометрии, в учебнике вам представлены три:

A_1. Через любые три точки, не лежащие на одной прямой, проходит плоскость, и притом только одна.

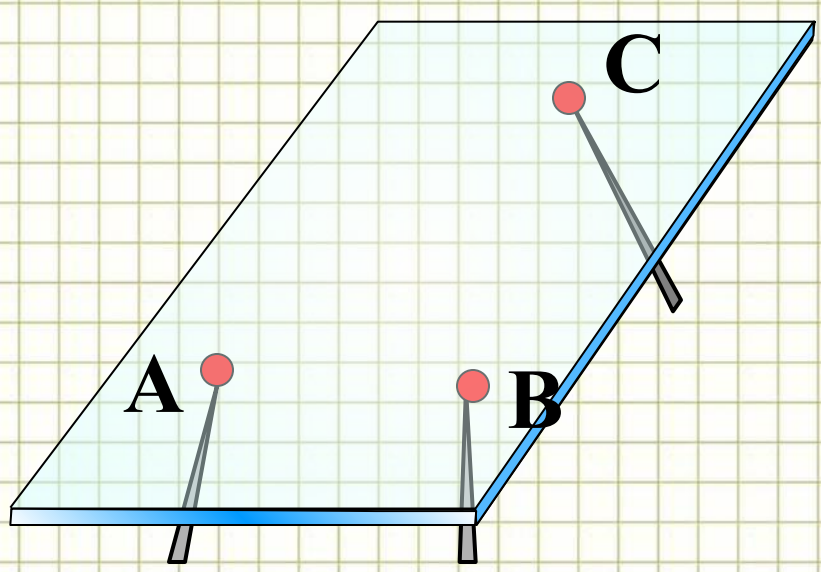

Самый простой пример к аксиоме A_1 из повседневной жизни:

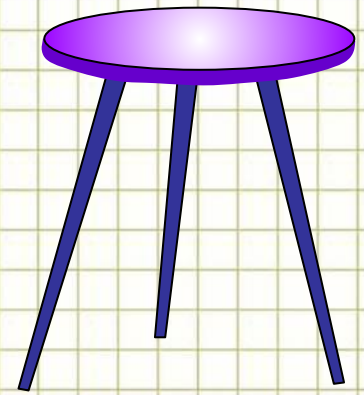

Табурет с тремя ножками всегда идеально встанет на пол и не будет качаться. У табурета с четырьмя ножками бывают проблемы с устойчивостью, если ножки стула не одинаковые по длине.

Табурет качается, т. е. опирается на три ножки, а четвертая ножка (четвертая «точка») не лежит в плоскости пола, а висит в воздухе.

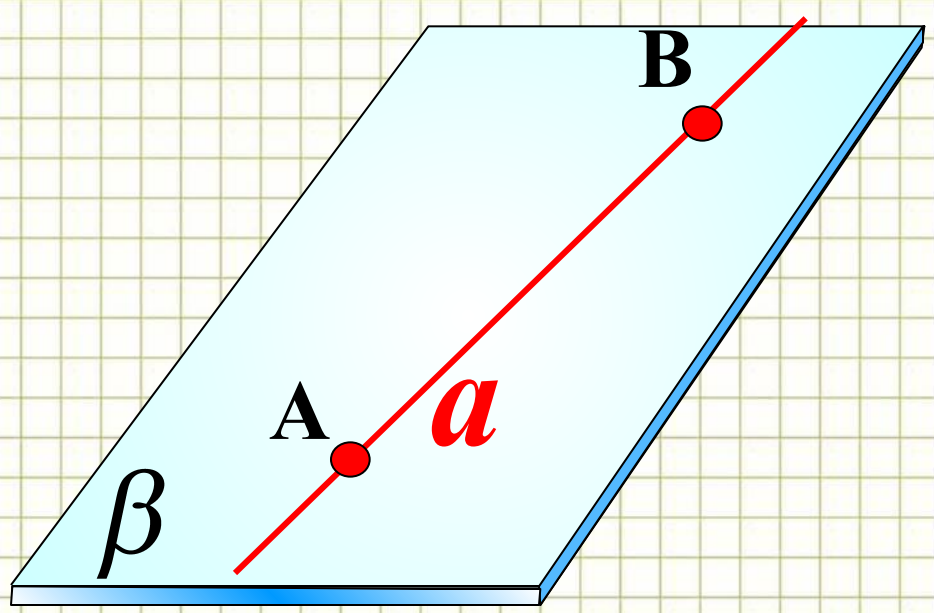

A_2. Если две точки прямой лежат в плоскости, то все точки прямой лежат в этой плоскости.

$$A \in \beta$$

$$B \in \beta$$

$$a \subset \beta$$

Свойство, выраженное в аксиоме A_2, используется для проверки «ровности» чертежной линейки.

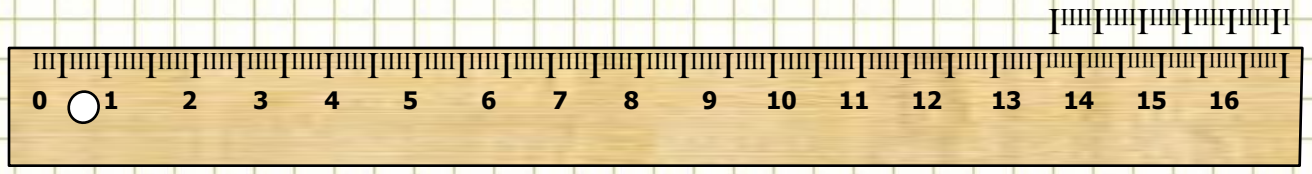

Линейку прикладывают краем к плоской поверхности стола. Если край линейки ровный, то он всеми своими точками прилегает к поверхности стола.

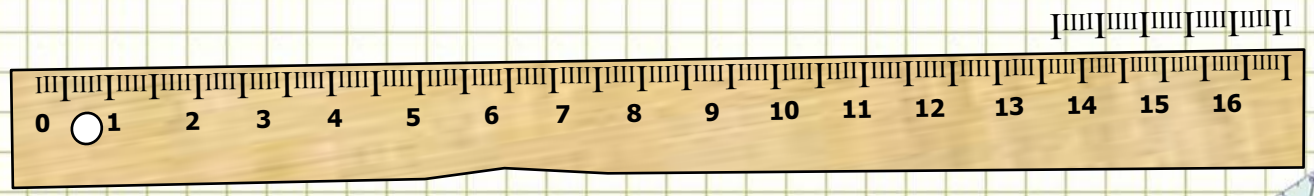

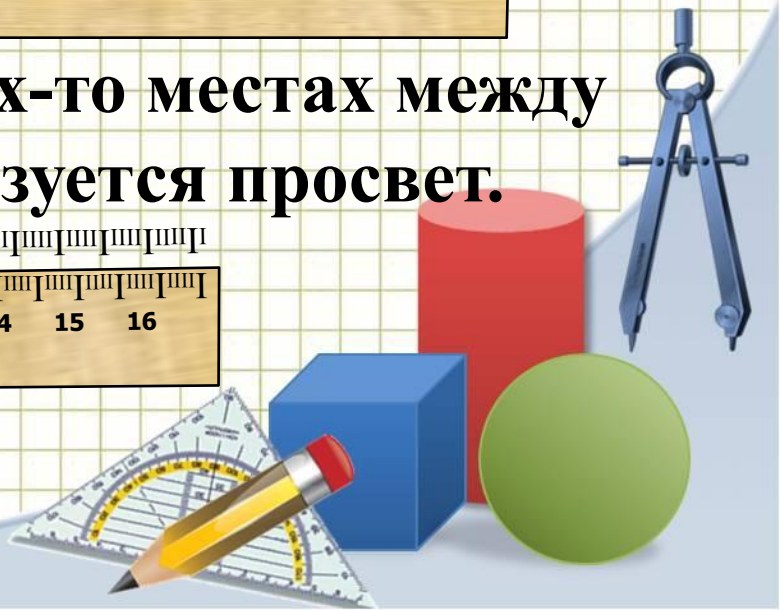

Если край неровный, то в каких-то местах между ним и поверхностью стола образуется просвет.

Следствия из аксиомы A_2:

1. Если прямая не лежит в данной плоскости, то она имеет с ней не более одной общей точки.
2. Если прямая и плоскость имеют только одну общую точку, то говорят, что они пересекаются.

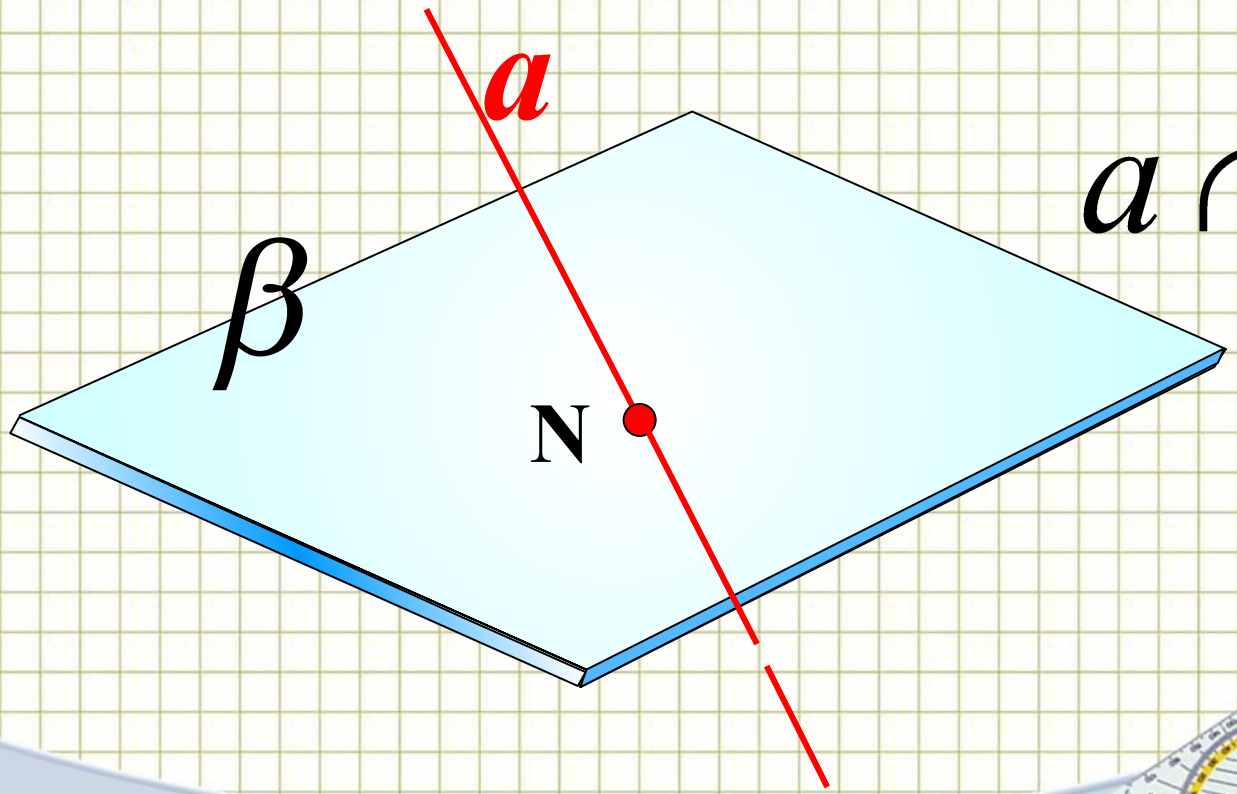

$$a \cap \beta = N$$

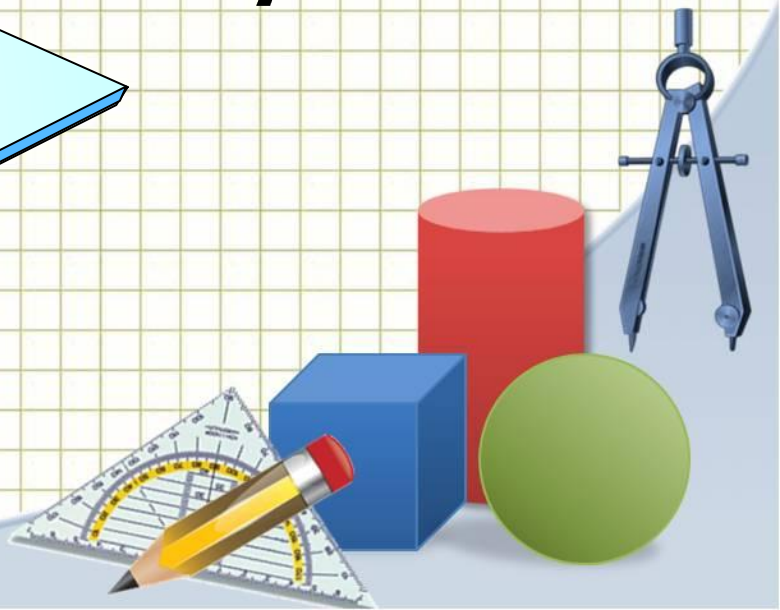

A_3. Если две плоскости имеют общую точку, то они имеют общую прямую, на которой лежат все общие точки этих плоскостей.

$$\beta \cap \gamma = a$$

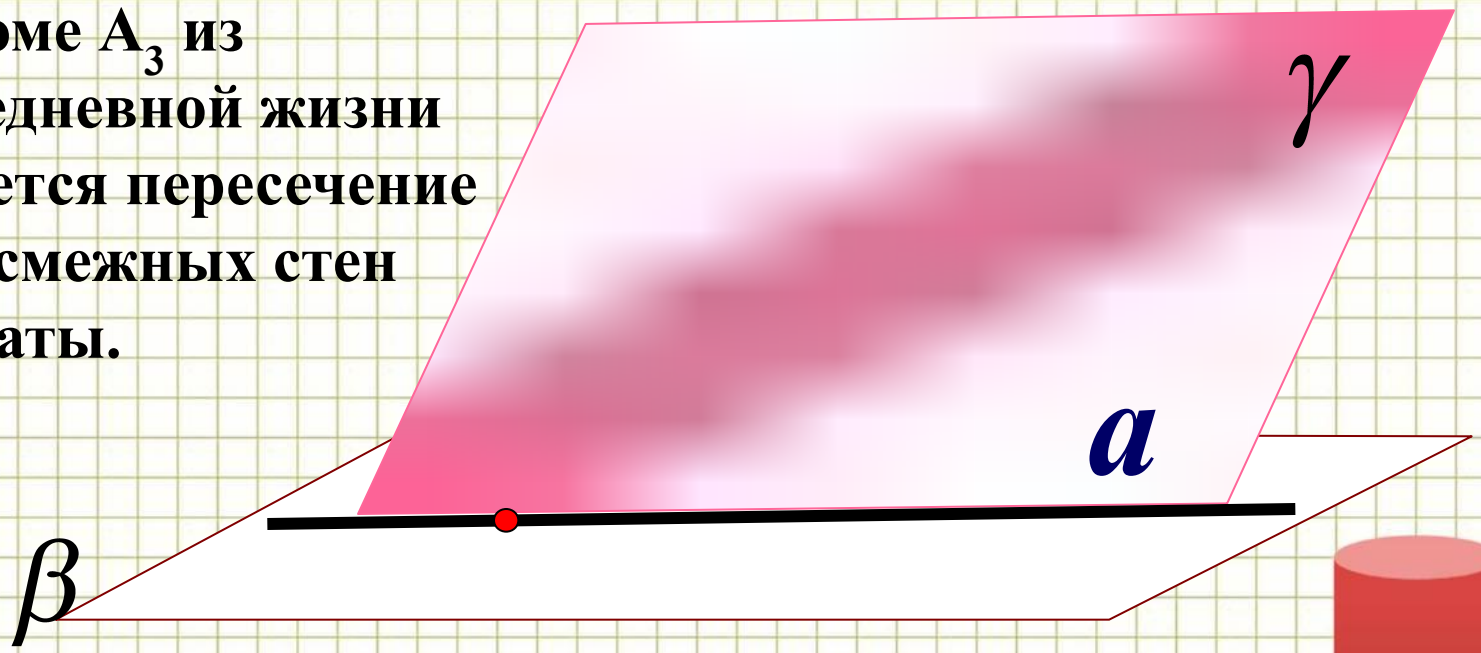

Самый простой пример к аксиоме A_3 из повседневной жизни является пересечение двух смежных стен комнаты.

Следствия из аксиом

Теорема

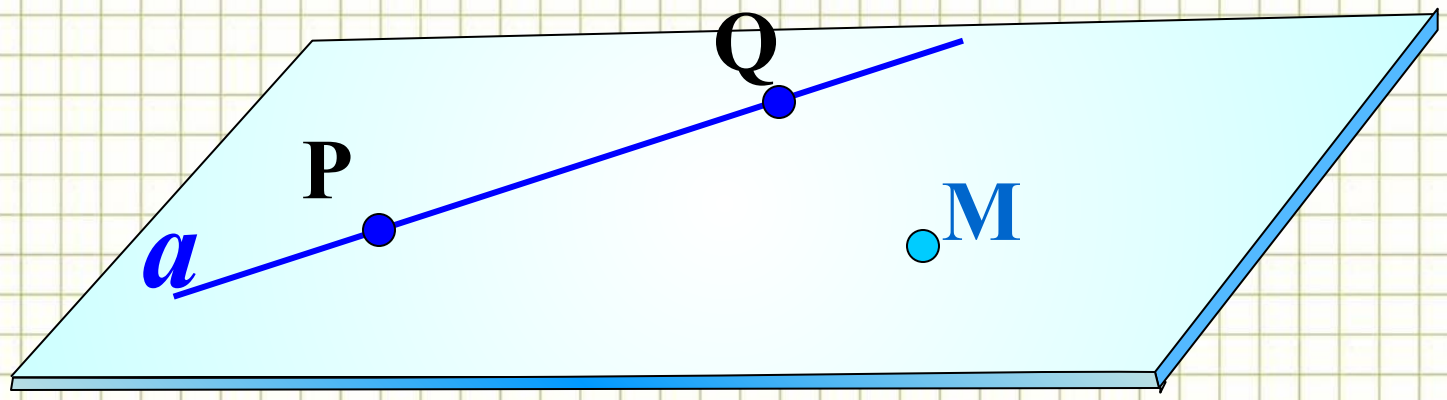

Через прямую и не лежащую на ней точку проходит плоскость, и притом только одна.

Теорема

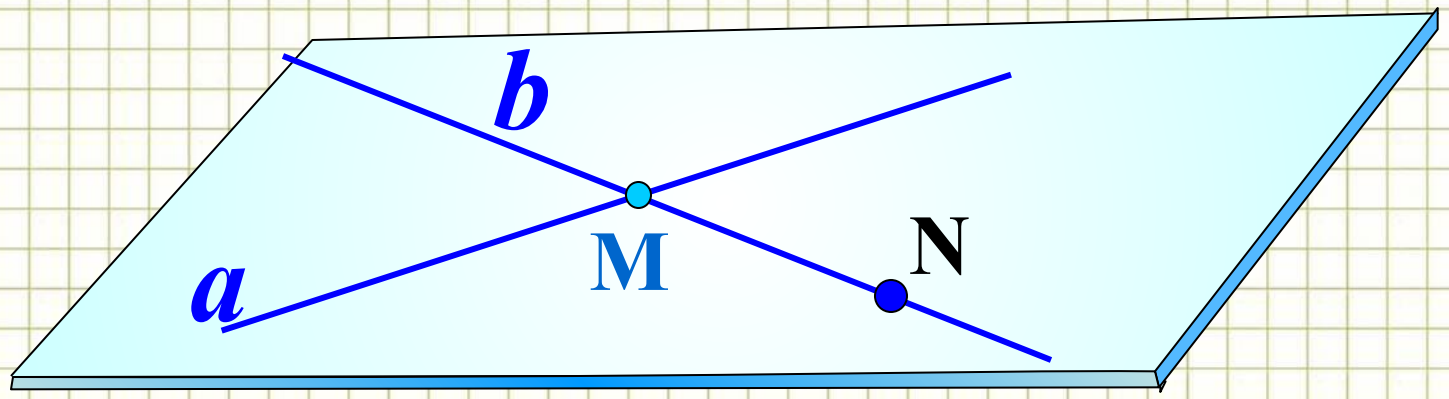

Через две пересекающиеся прямые проходит плоскость, и притом только одна

Задача 1

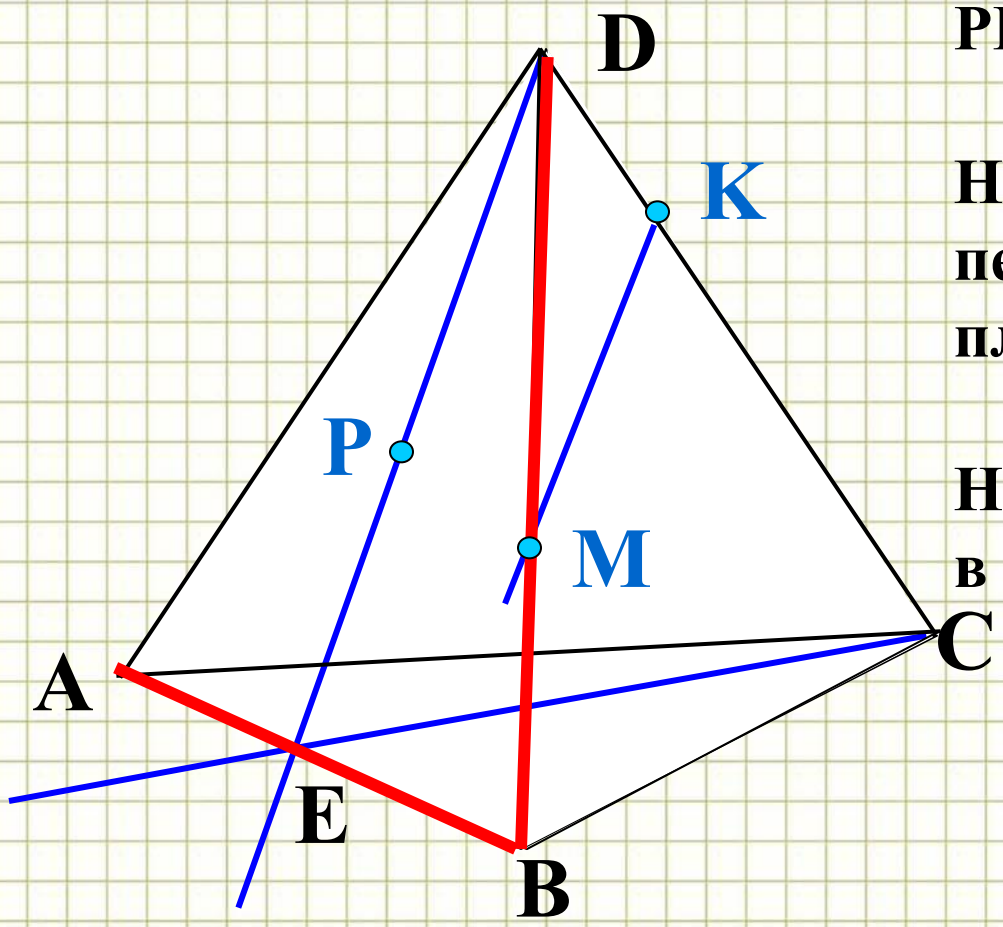

Назовите плоскости, в которых лежат прямые PE, MK, DB, AB, EC

Назовите точки пересечения прямой DK с плоскостью ABC

Назовите точки, лежащие в плоскостях ADB и DBC

Задача 2

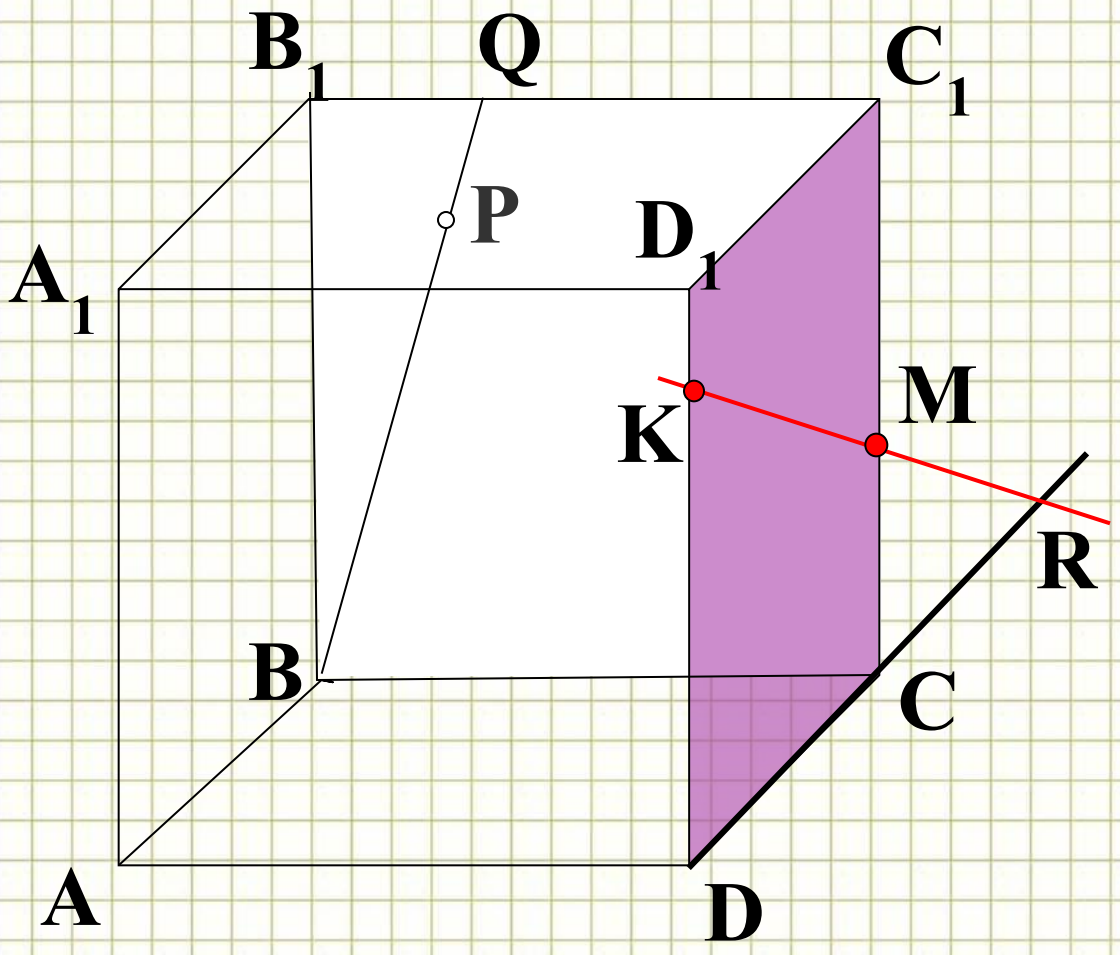

Назовите точки, лежащие в плоскостях DCC_1 и BQC

Назовите плоскости, в которых лежит прямая AA_1