Повторим

1. С каким видом симметрии вы познакомились на прошлом уроке?
2. На сколько градусов нужно повернуть фигуру относительно точки, чтобы получить симметричную ей фигуру?
3. Можно ли построить центрально-симметричные фигуры другим способом?
4. Меняются ли при повороте форма и размеры фигуры

Повторим

5. Если отрезки ОА и ОВ равны, то точки А и

В являются … относительно точки О.

6. Если точки А и В симметричны

относительно точки О, то отрезки ОА и ОВ …

7. Если точки А и В симметричны

относительно точки О, то все эти точки

лежат на одной ...

Устно:

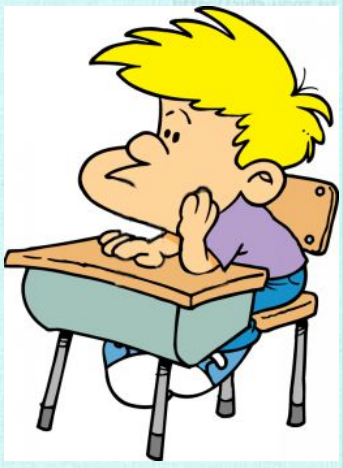

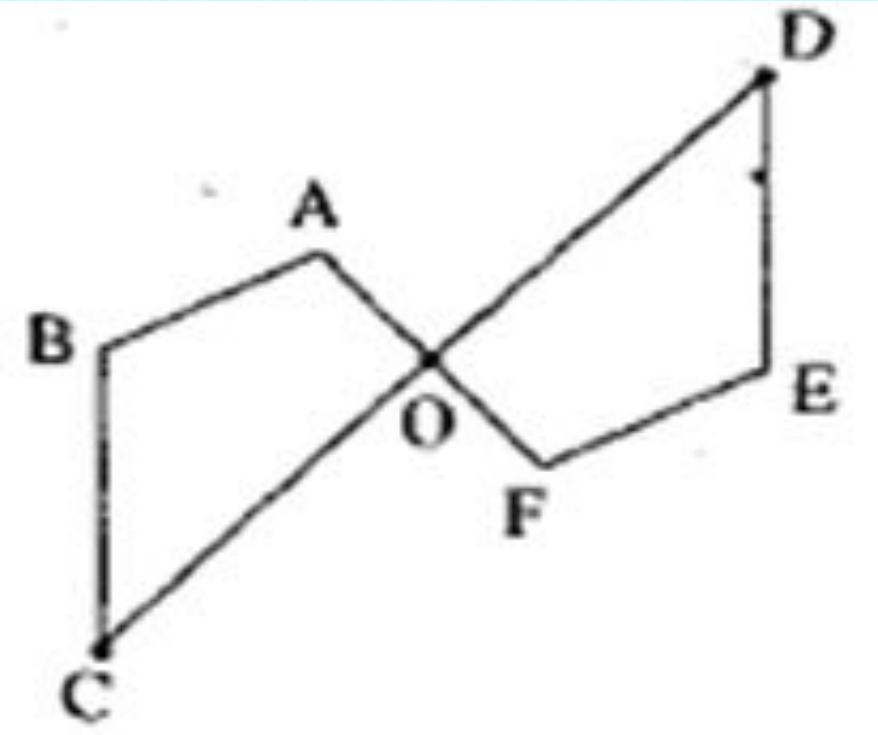

На рисунке изображены две фигуры, симметричные относительно точки О. Найдите все пары симметричных точек, отрезков и углов.

Алгоритм построения центрально-симметричных фигур:

- соединить точку с **центром симметрии**;
- продлить луч;
- отложить равные отрезки.

Постройте квадрат, симметричный, данному относительно точки О

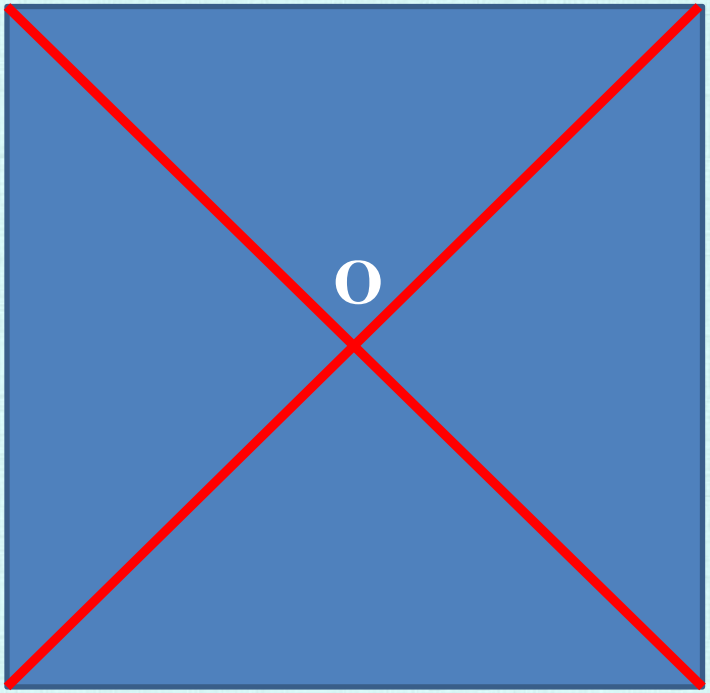

Что у вас получилось?

Тема: Центрально-симметричные фигуры

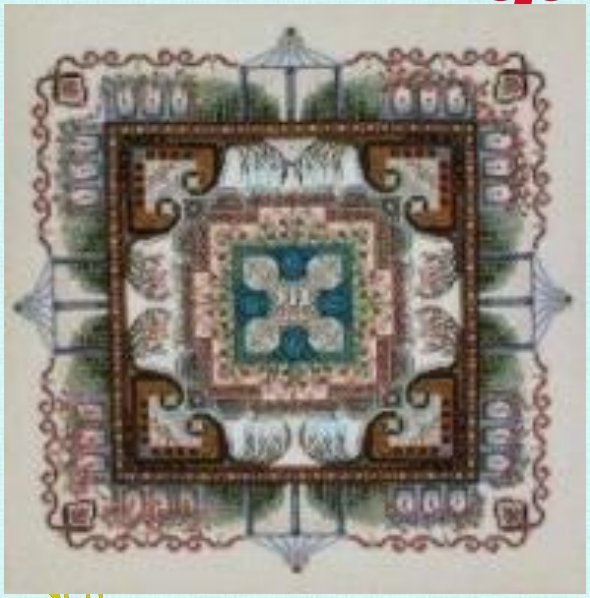

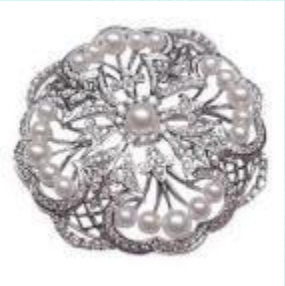

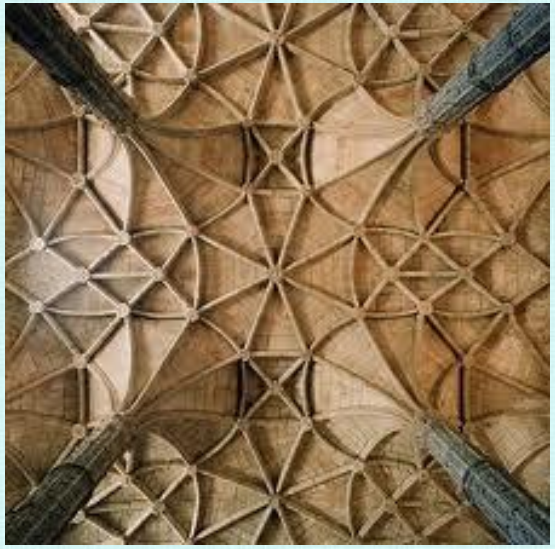

Определение

- **Фигура называется симметричной относительно точки О, если для каждой точки фигуры симметричная ей точка относительно точки О также принадлежит этой фигуре.**

Является ли симметричной фигурой параллелограмм?

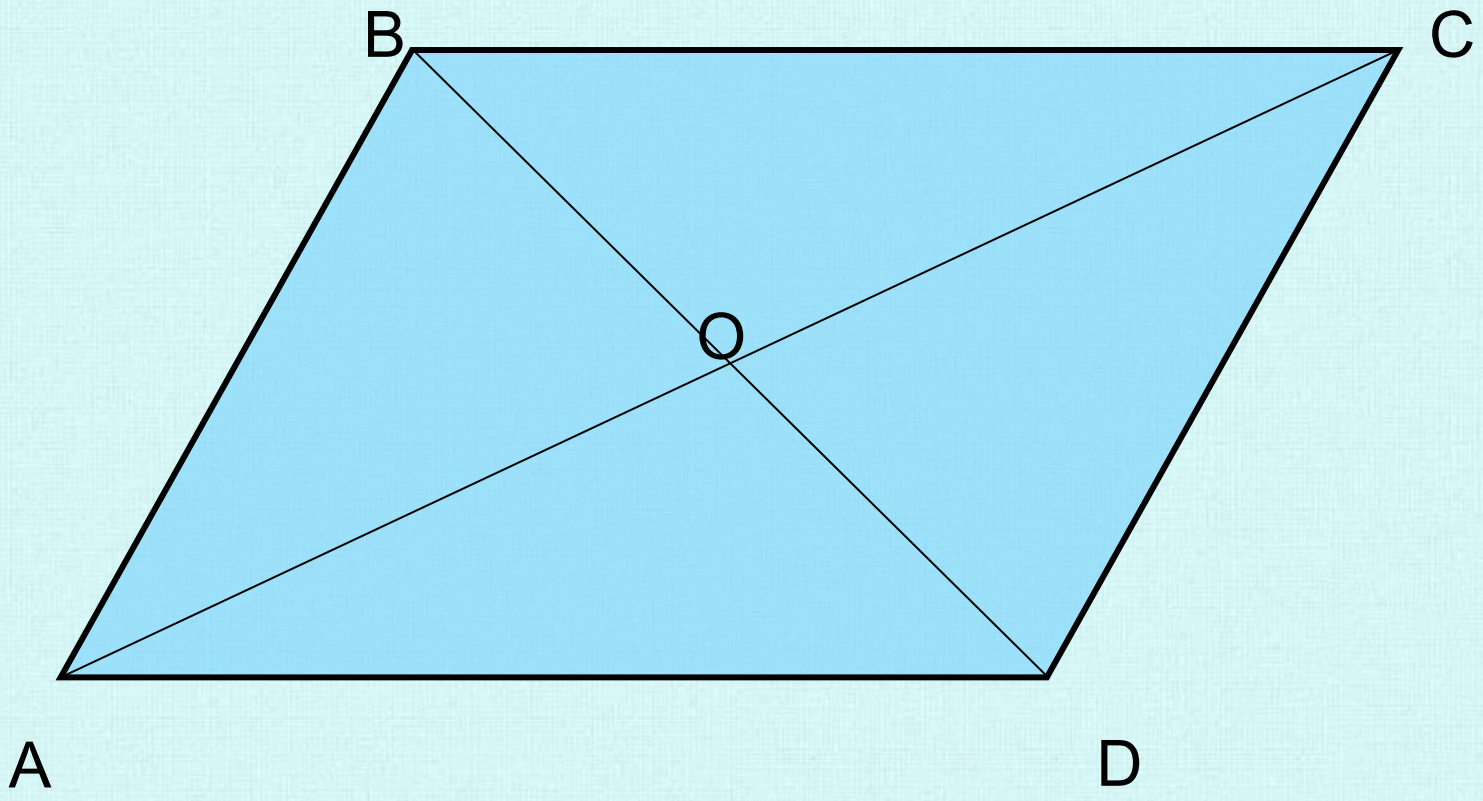

Фигуры, имеющие центр симметрии:

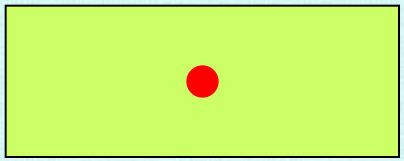

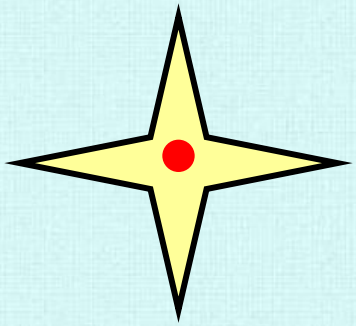

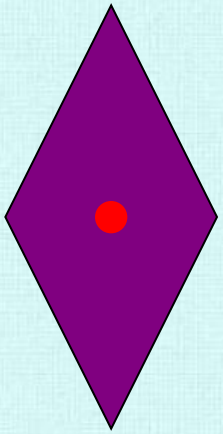

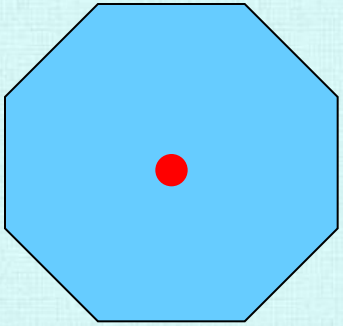

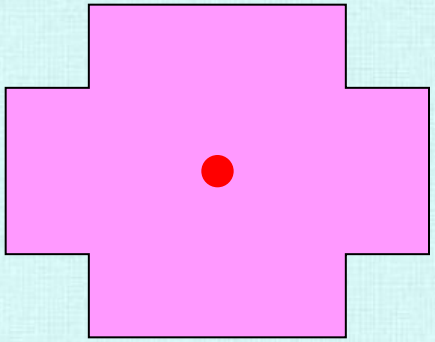

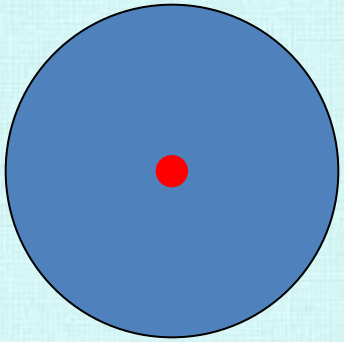

Постройте недостающую часть фигуры

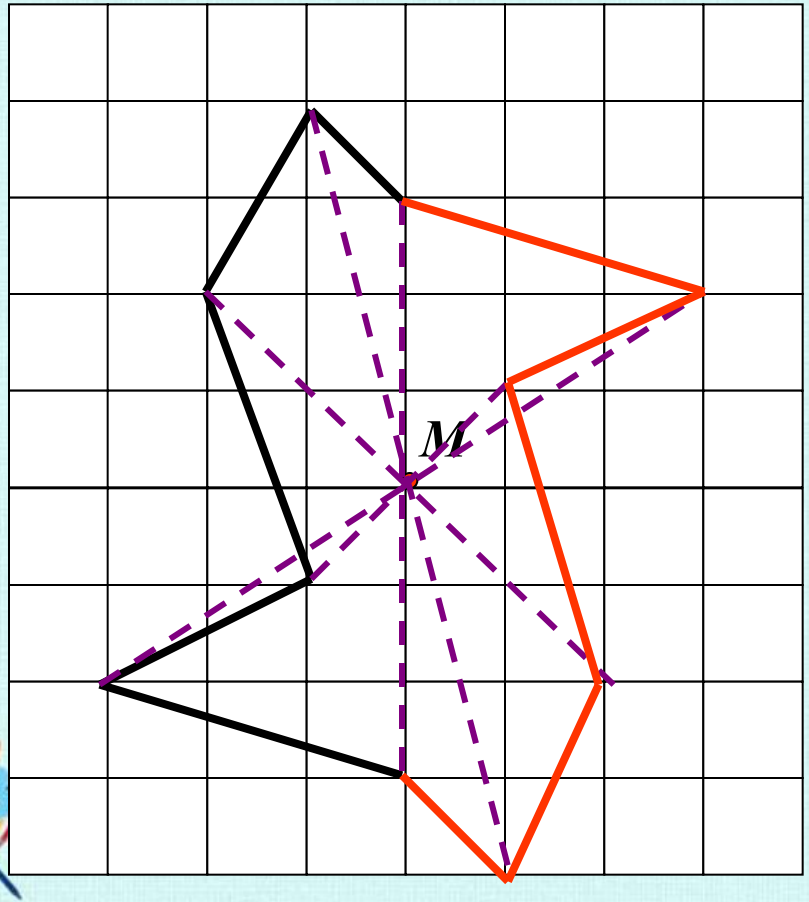

Определить фигуры:

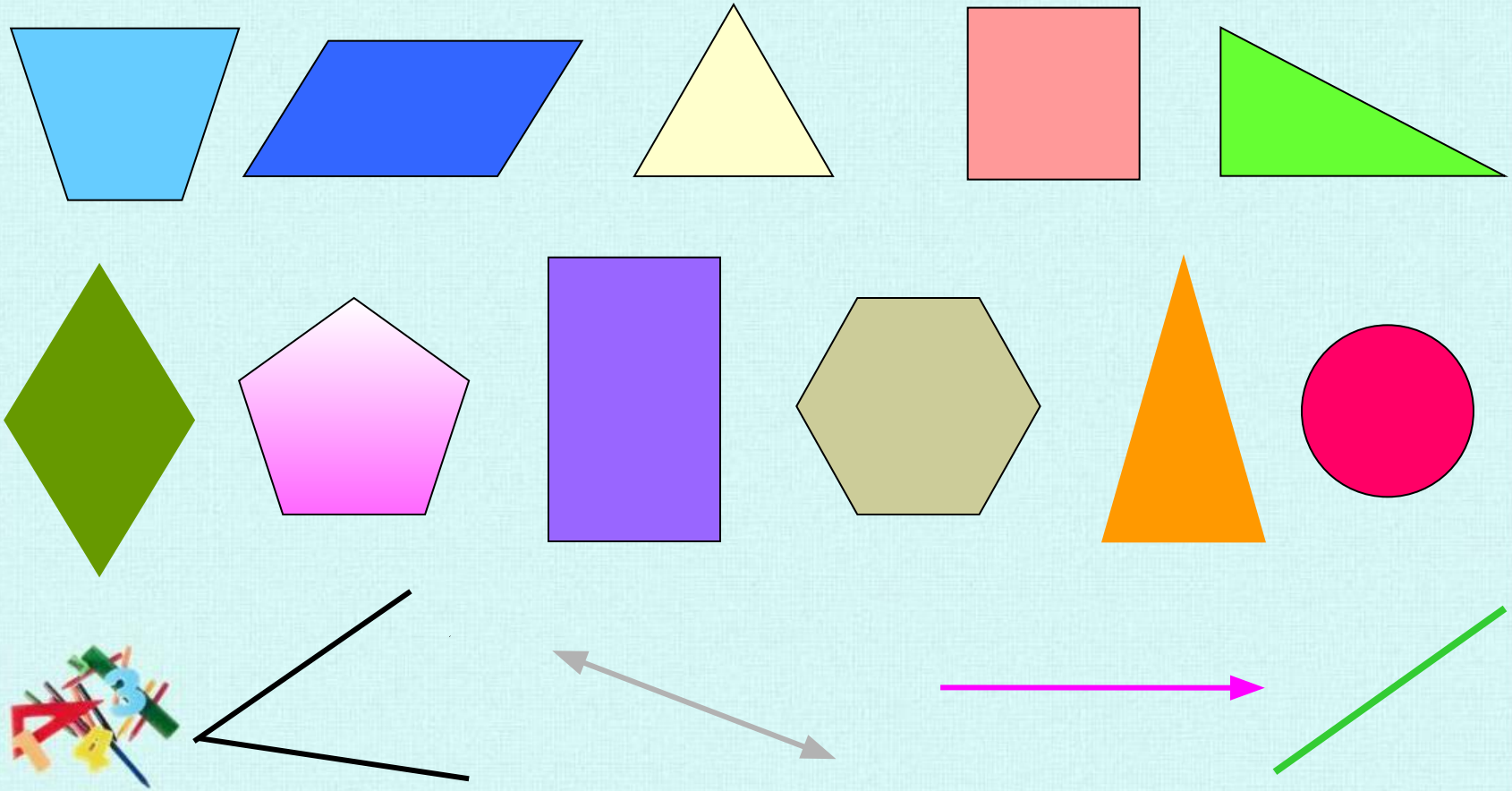

- обладающие центральной симметрией и указать их центр;
- обладающие осевой симметрией и указать ось симметрии;
- имеющие обе симметрии.

Фигуры, обладающие центральной симметрией	Фигуры, обладающие осевой симметрией	Фигуры, имеющие обе симметрии
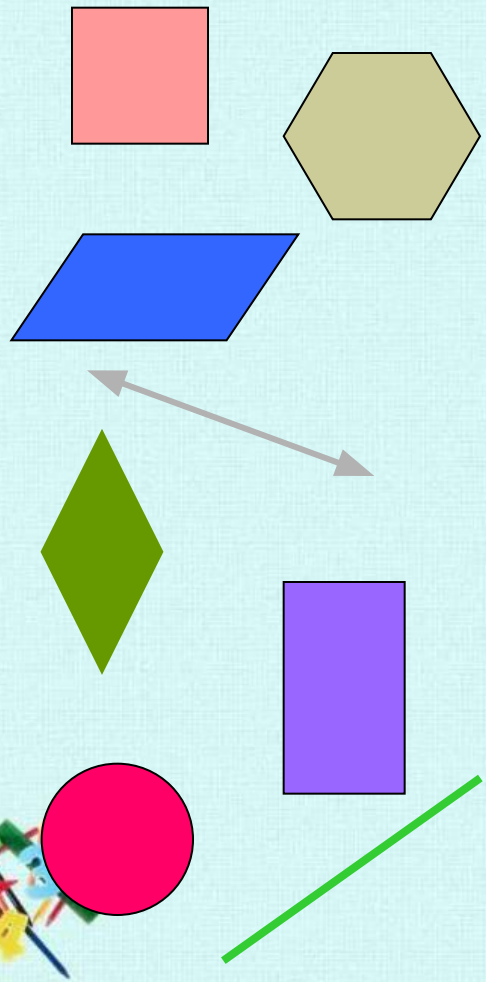	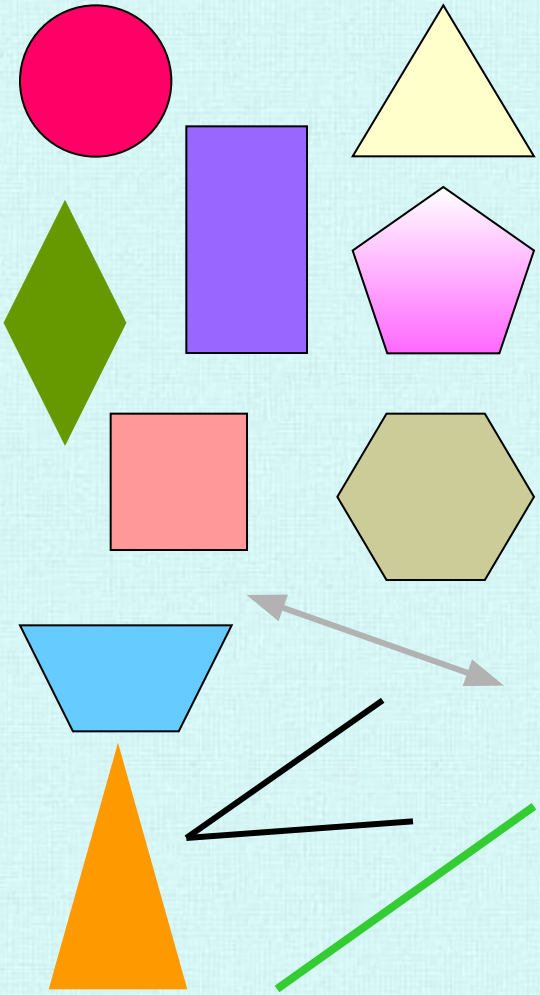	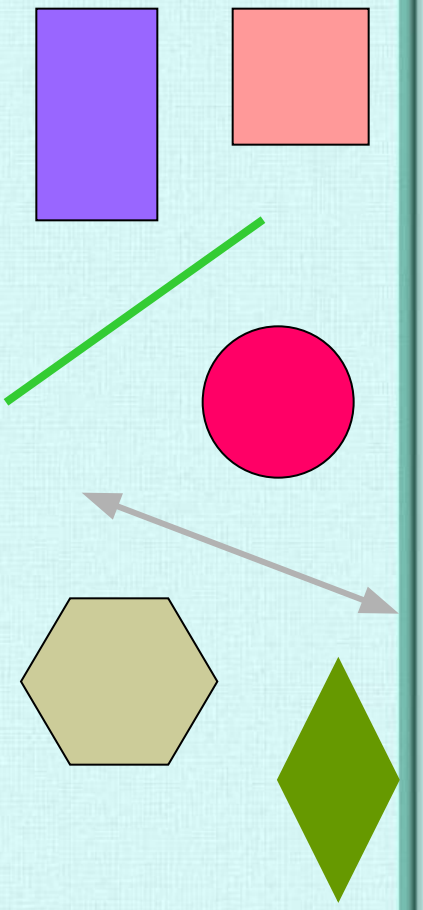

На рисунке укажите буквы латинского алфавита, имеющие центр симметрии.

A B C D E F G H I J K L M

N O P Q R S T U V W X Y Z

Ответ: H, I, N, O, S, X, Z.

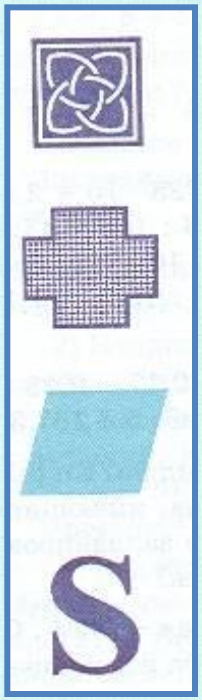

Рис. 8

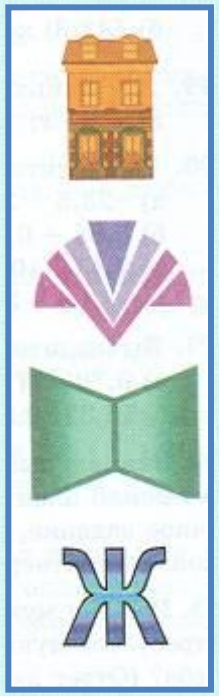

Рис. 9

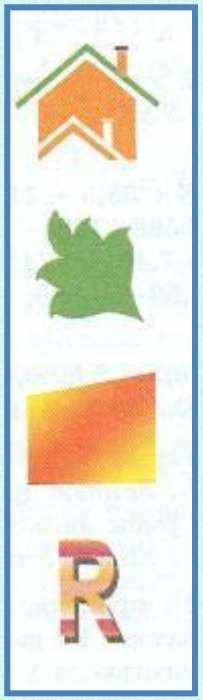

Рис. 10

По какому признаку собраны фигуры на рисунках 8, 9, 10?

В природе

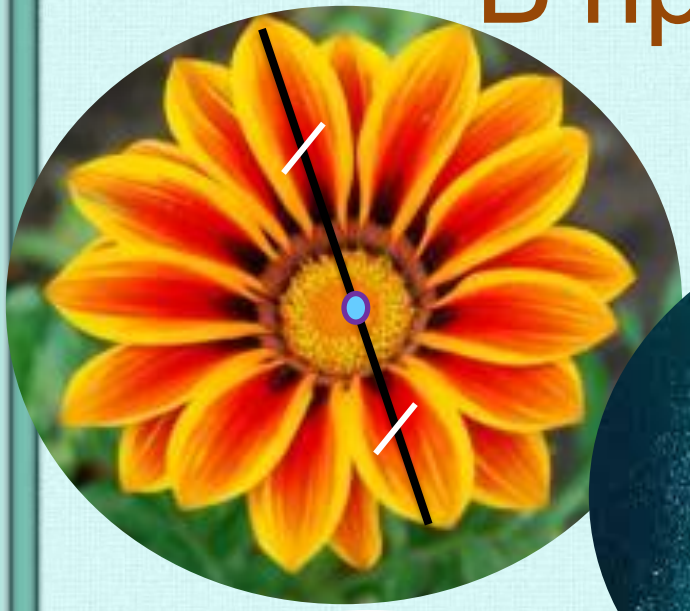

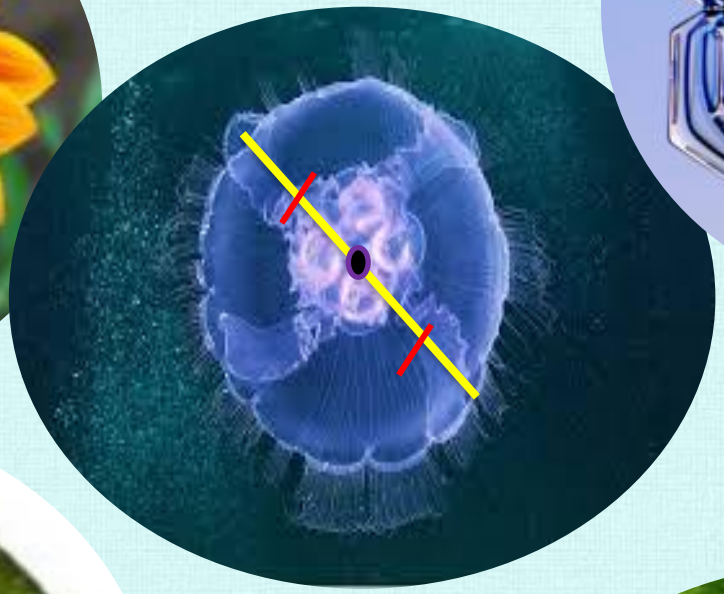

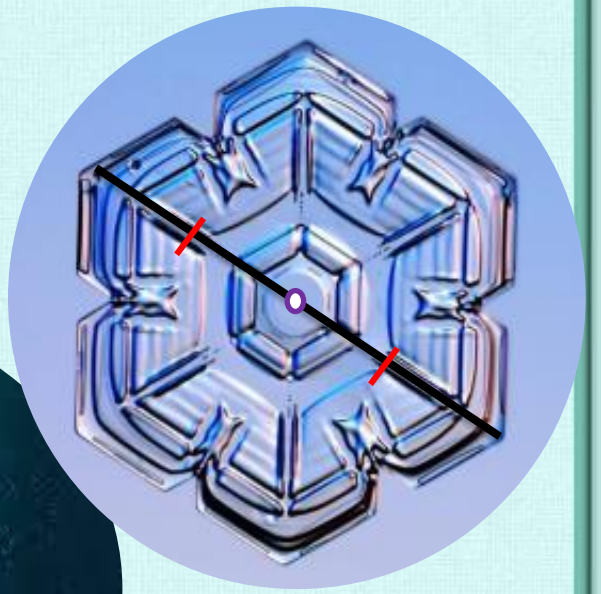

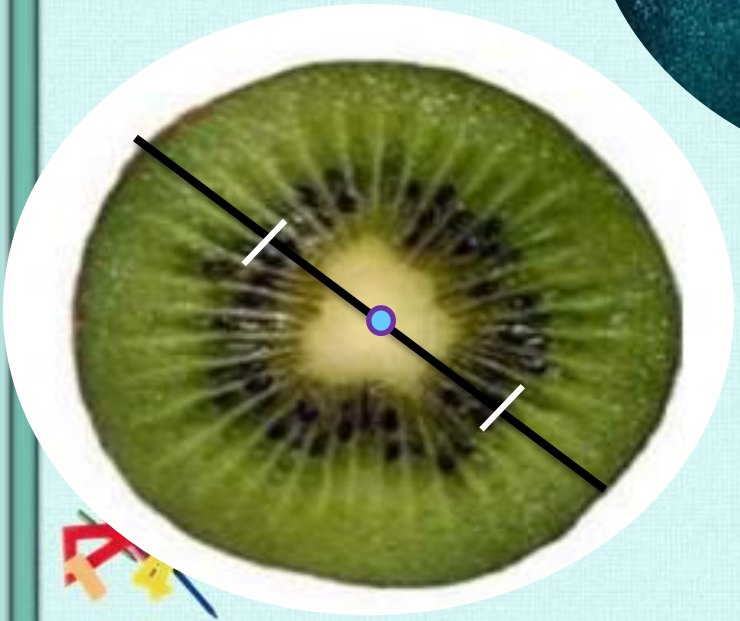

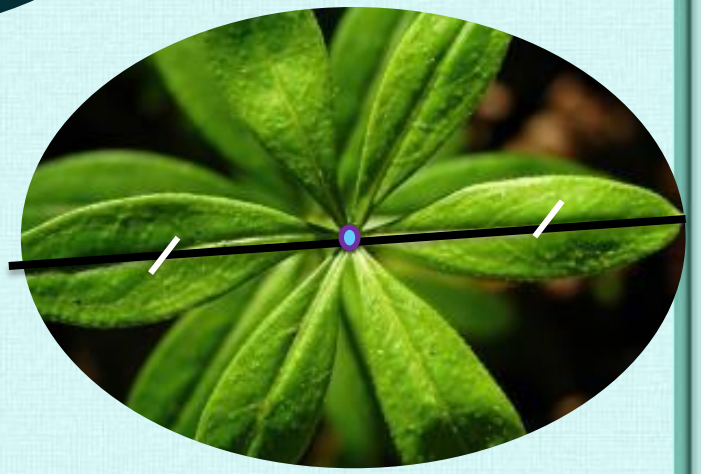

Практическое применение: Вышивка, вязание

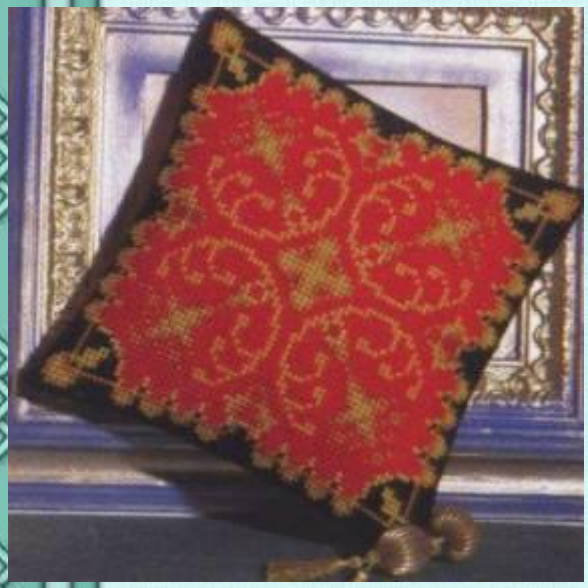

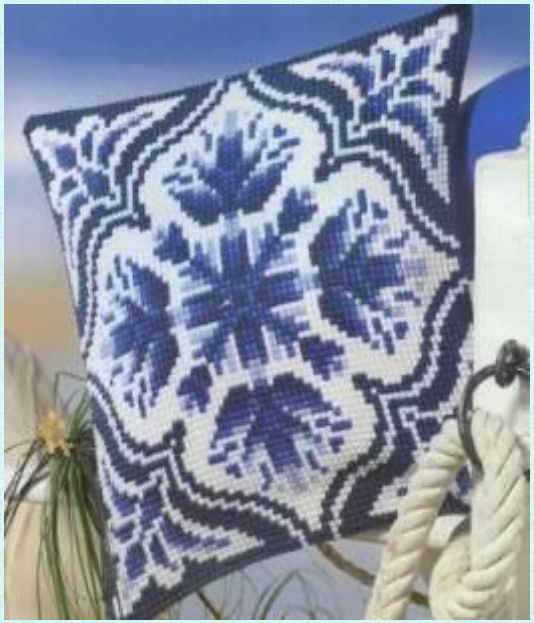

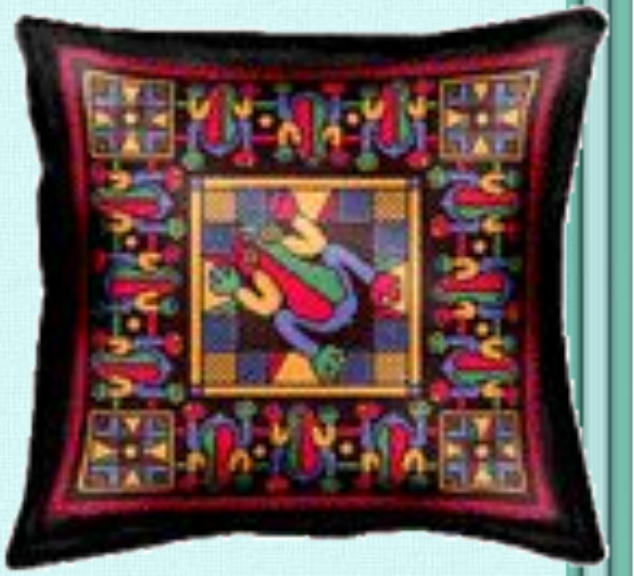

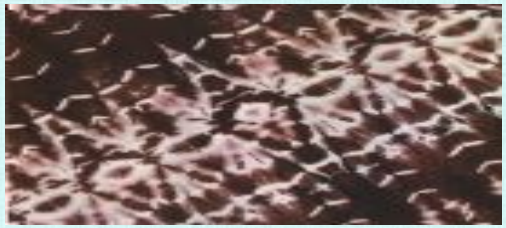

Паркет

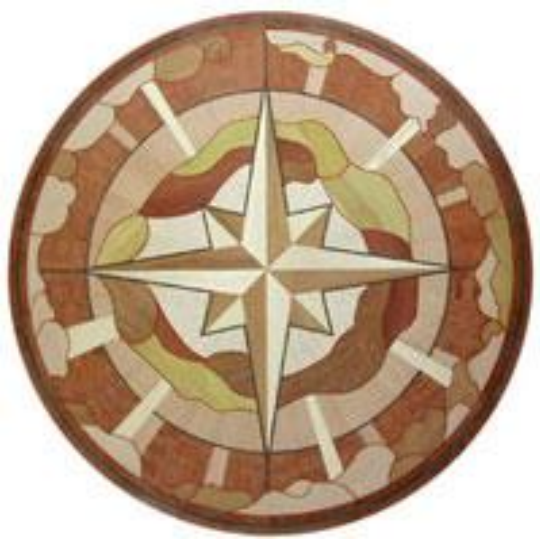
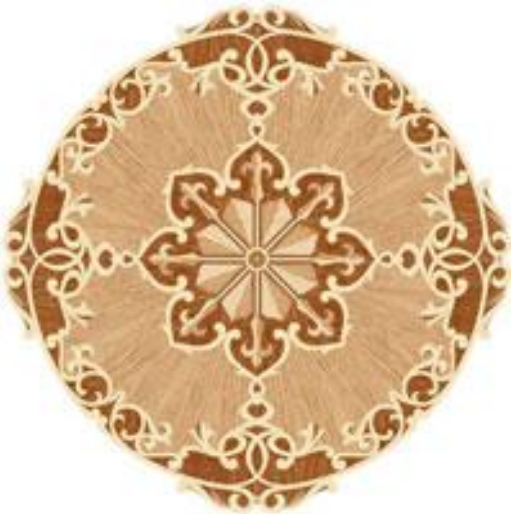
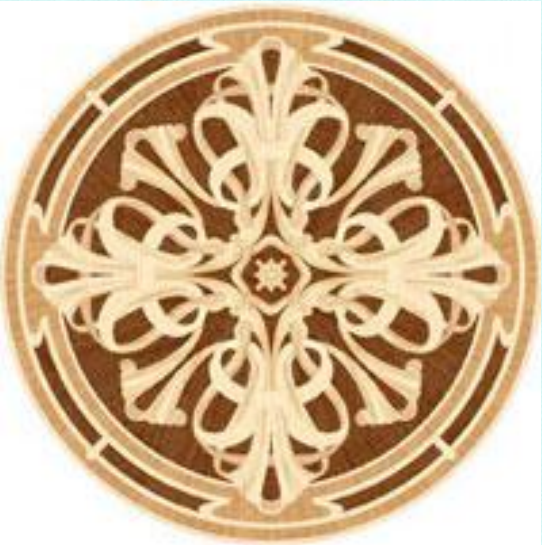
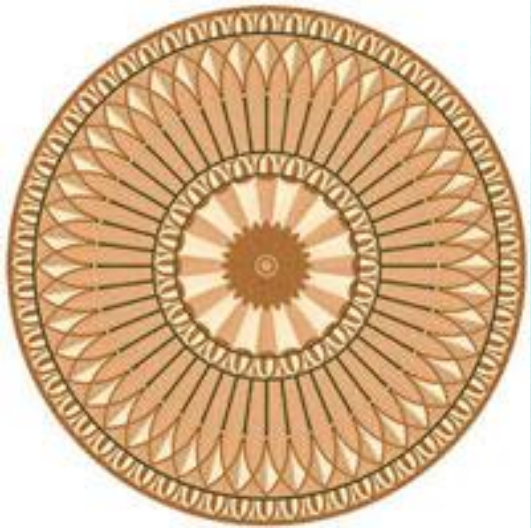
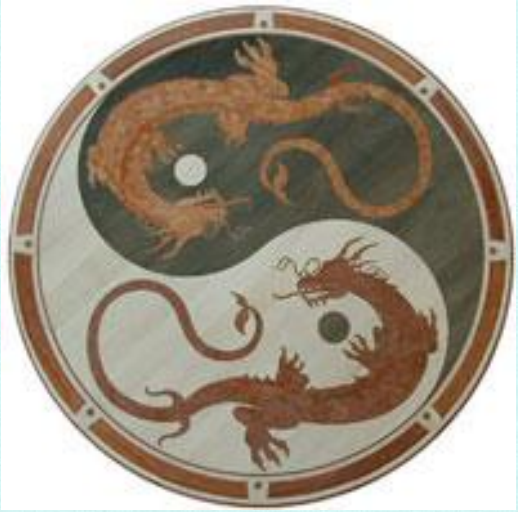
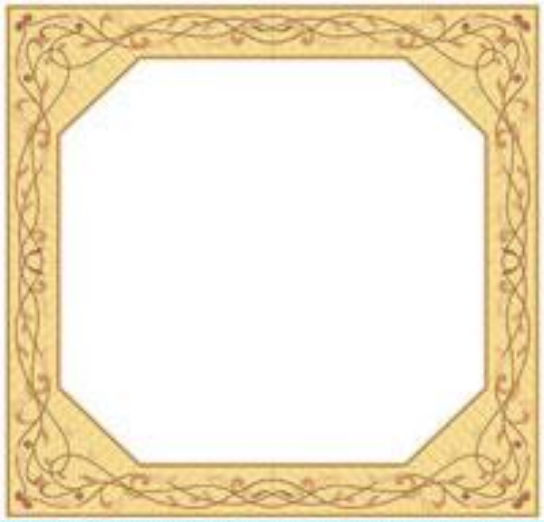

http://aida.ucoz.ru

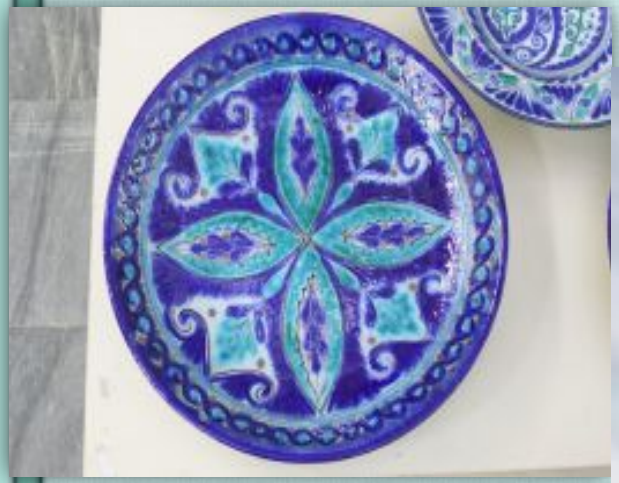

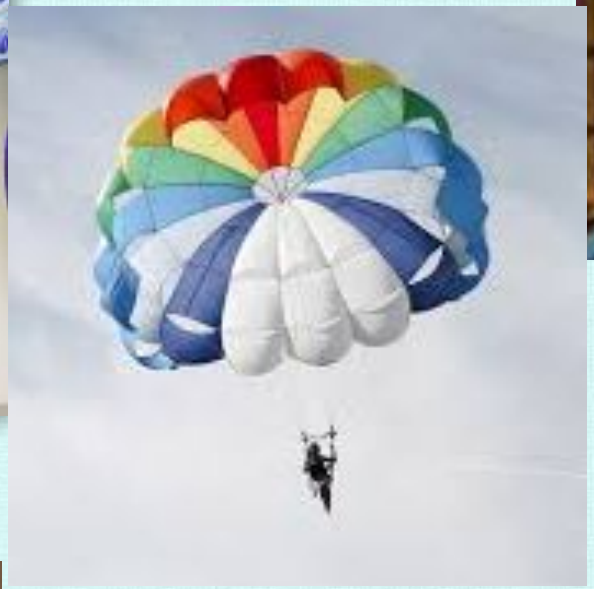

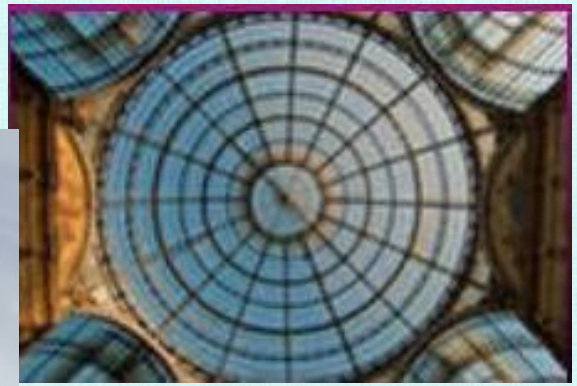

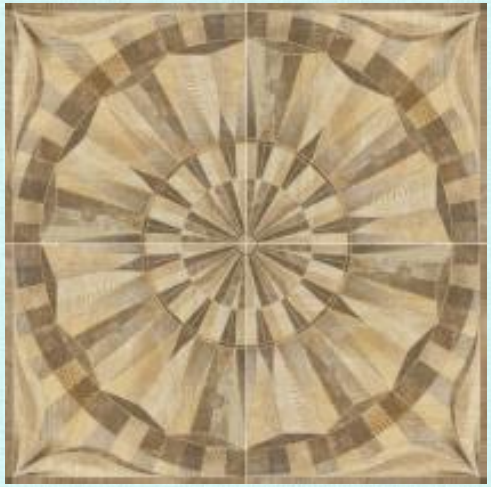

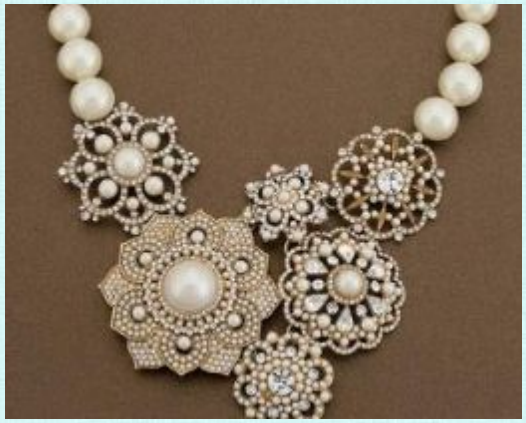

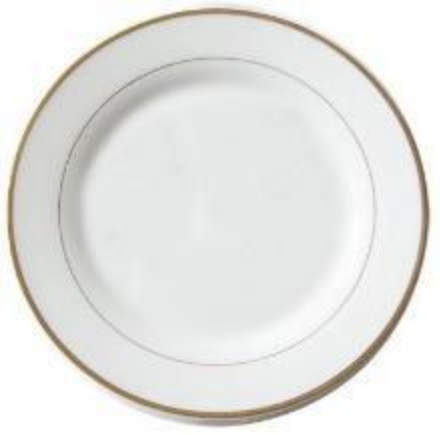

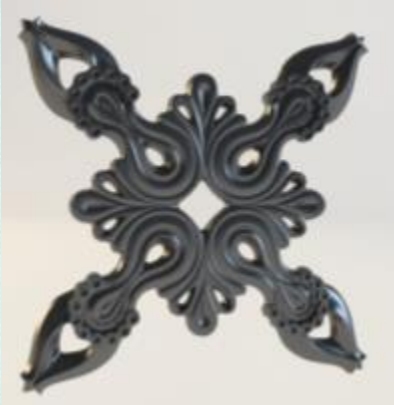

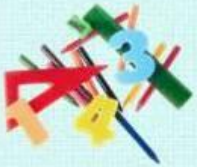

http://aida.ucoz.ru

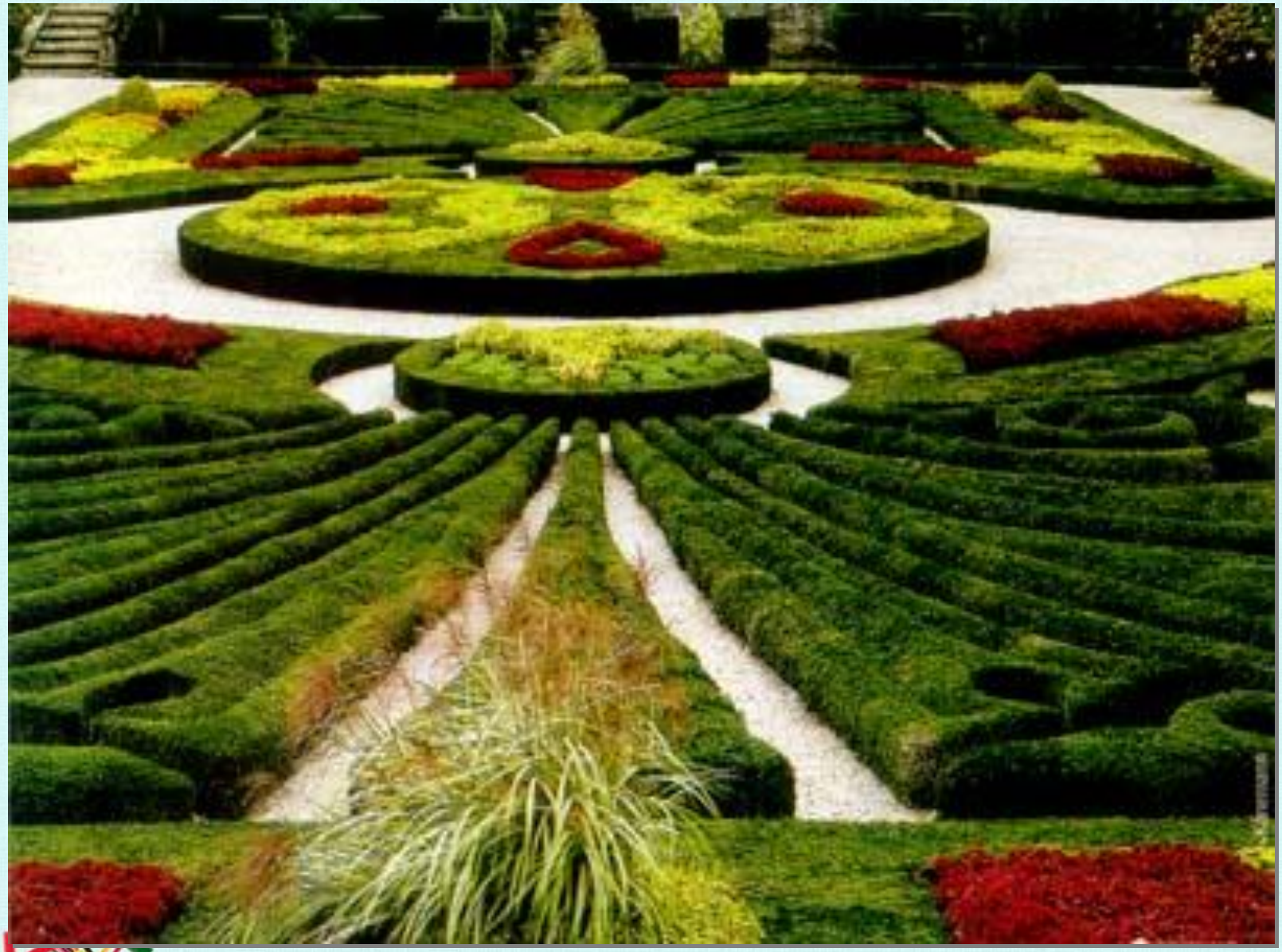

Домашнее задание:
§ 7.3, №№ 697(б); 698; 703.