«Построение чертежа ночной сорочки».

Урок в 7 классе.

Разработан учителем технологи
Гупало И.А
МОУ лицея № 10 г. Ставрополь

Цель урока:

- Ознакомить учащихся с видами плечевых изделий.
- Правилами снятия мерок.
- Учить приемам снятия мерок с фигуры человека.
- Развивать пространственные представления и конструкторское мышление.

Ночная рубашка – необходимый элемент гардероба – один из самых древних. Ночная сорочка защищает от холода. Огромную роль при выборе ночной сорочки – играет ткань, из которой она изготовлена. Ткань должна быть приятной на ощупь и, желательно, из натуральных тканей – синтетика электризуется, а это вредно для здоровья. Ночная сорочка или пижама для сна должна быть свободного кроя или эластичной, чтобы во время отдыха ничего не мешало и не давило.

Модели ночных сорочек

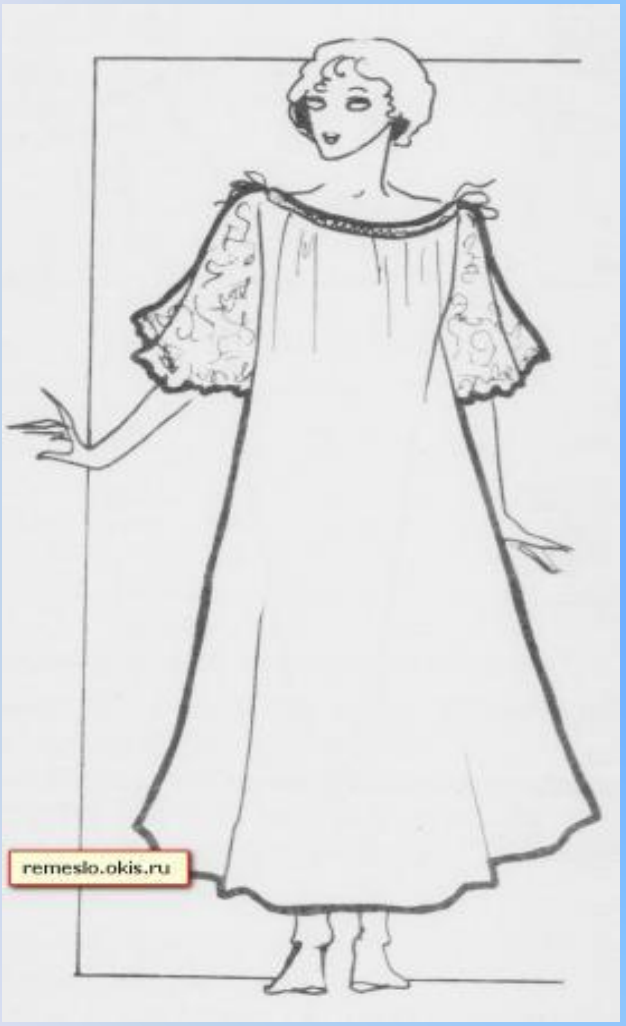

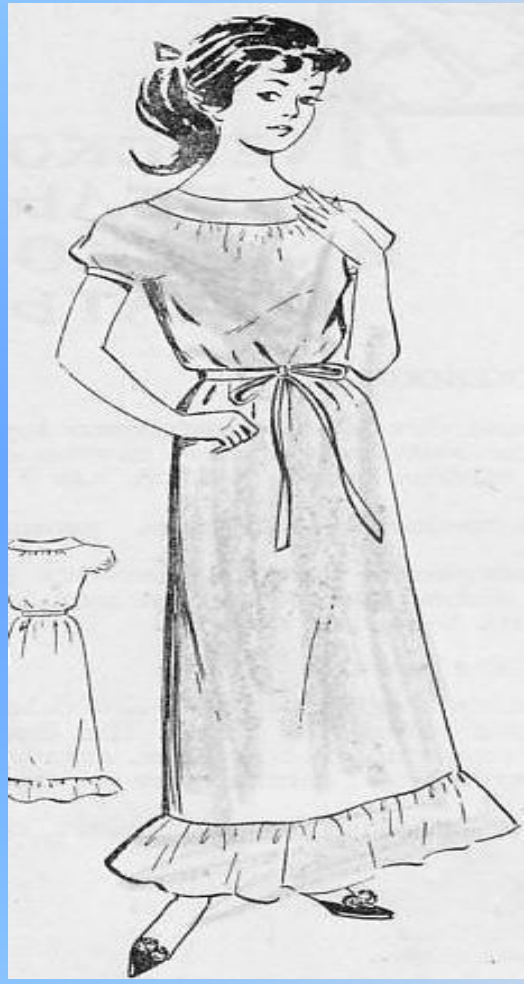

Снятие мерок:

- Мерки снимают по правой стороне фигуры; Талию предварительно опоясывают шнурком.
- При снятии мерок, измеряемый должен стоять прямо без напряжения; Мерки снимают сантиметровой лентой, при измерении ленту не стоит натягивать
- Или ослаблять. Мерки длины записывают полностью, а мерки ширины и обхват записывают в половинном размере; Так как чертёж строят на одну половину фигуры;

Мерки:

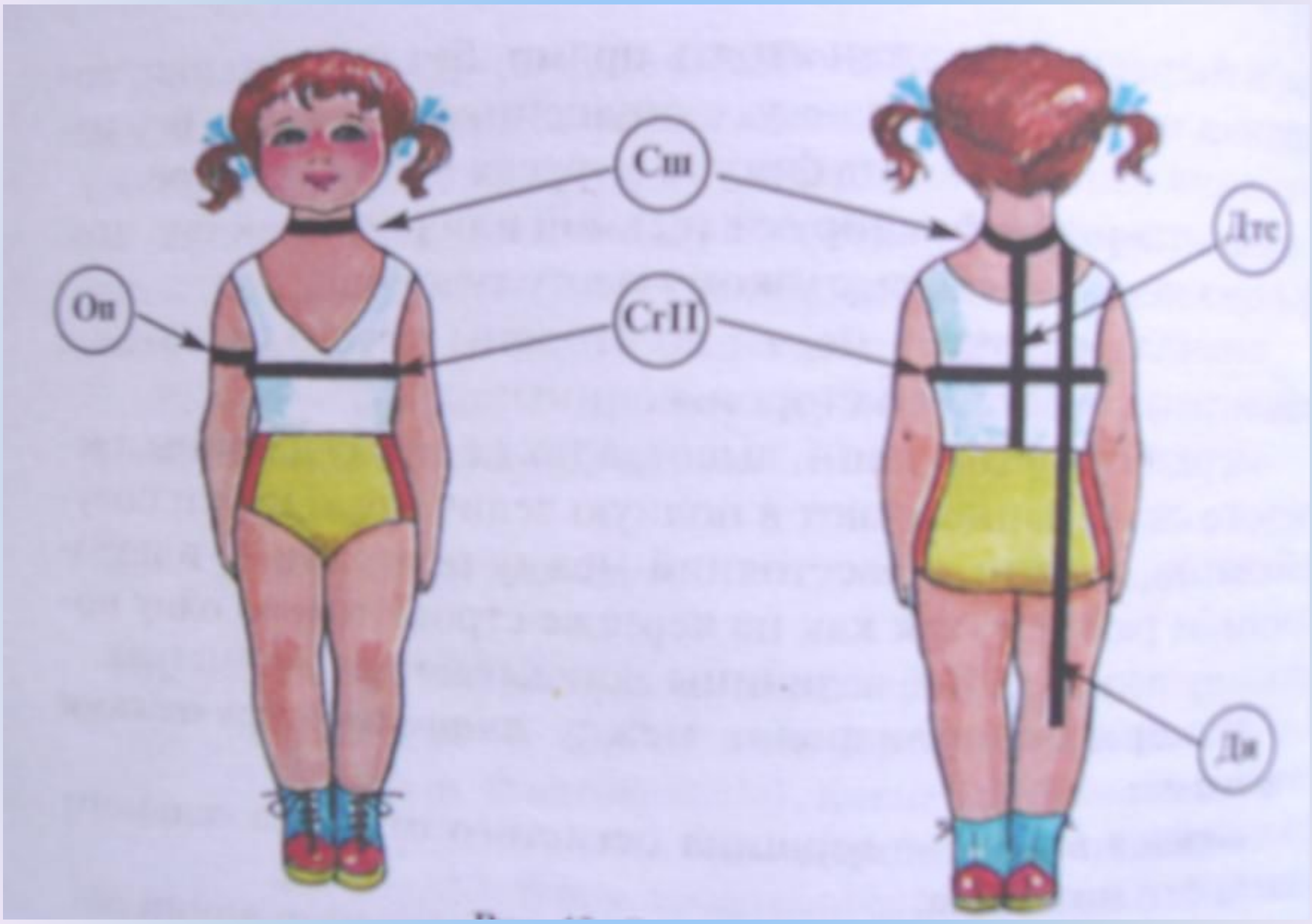

- С ш - полуобхват шеи;
- С т – полуобхват талии;
- С б – полуобхват бёдер;
- О п - обхват плеча;
- Д и – длина изделия;
- Дст- длина спины до талии.

Сш
Дтс
Оп
СгII
Дп

Процес построения чертежа;

Открываем учебник и начинаем построение чертежа:

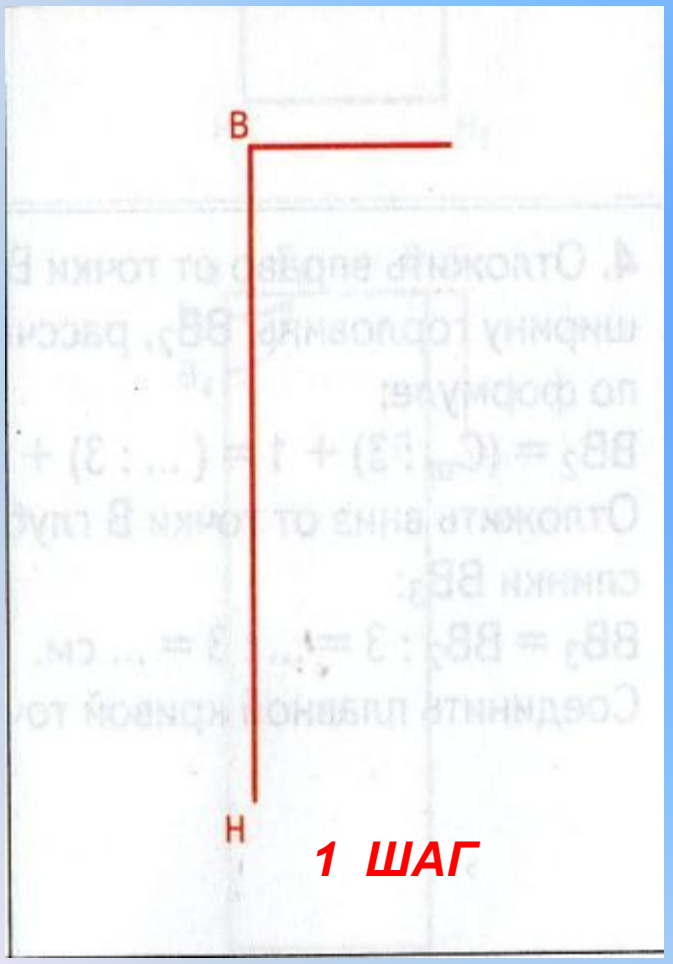

От(.) В вниз отложить мерку ДИ

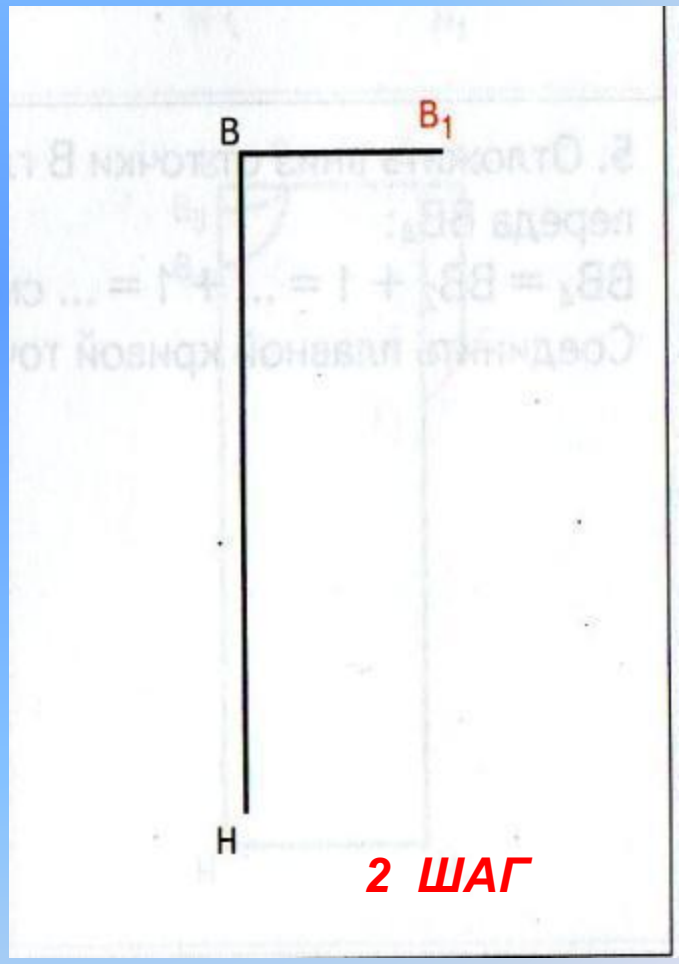

Построение:

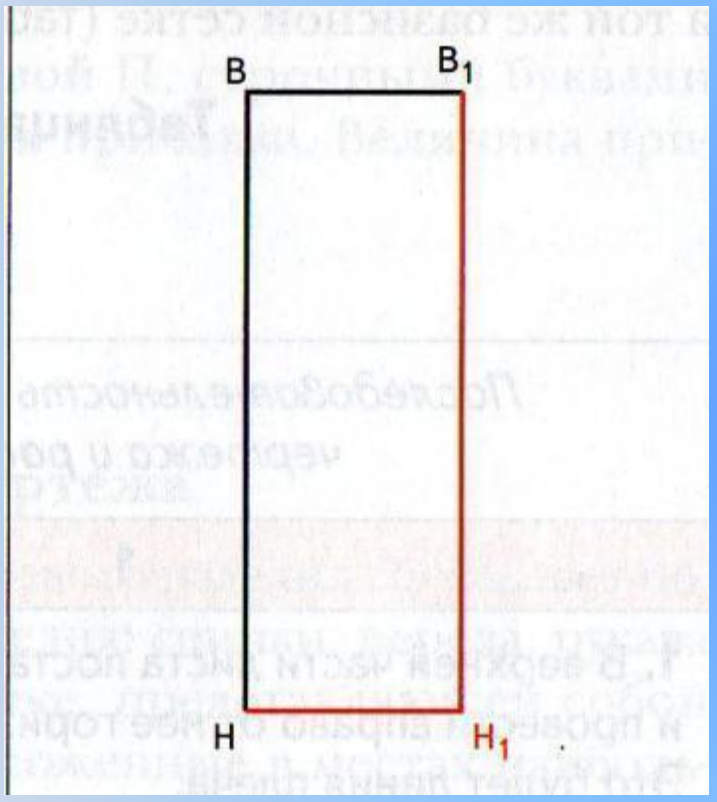

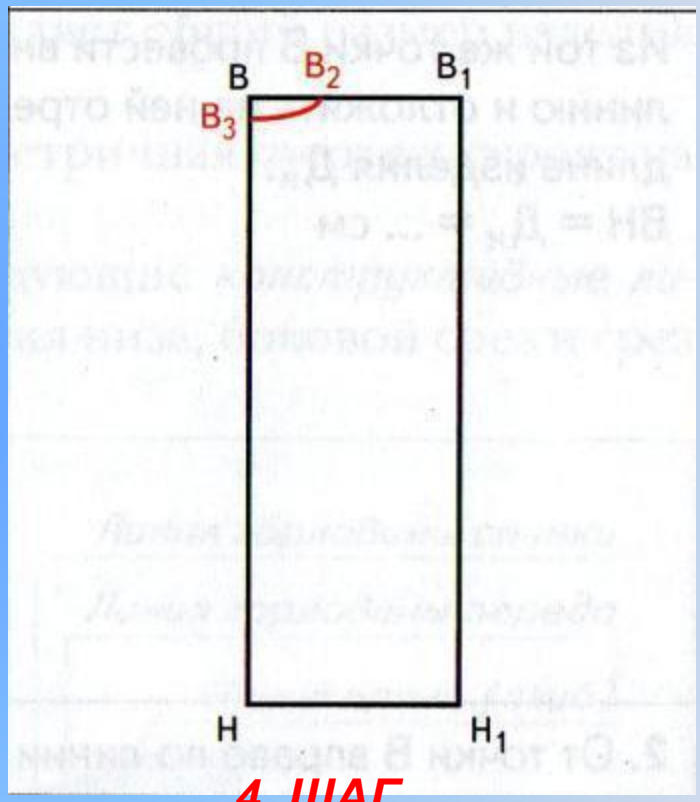

3 ШАГ

Ширину сорочки можно выполнять по мерке СБ: ВВ1= Сб:2+3

4 ШАГ

Ширина горловины спинки:

ВВ2 = Сш : 3+1, глубина горловины

ВВ3 = ВВ2 : 3

Построение чертежа:

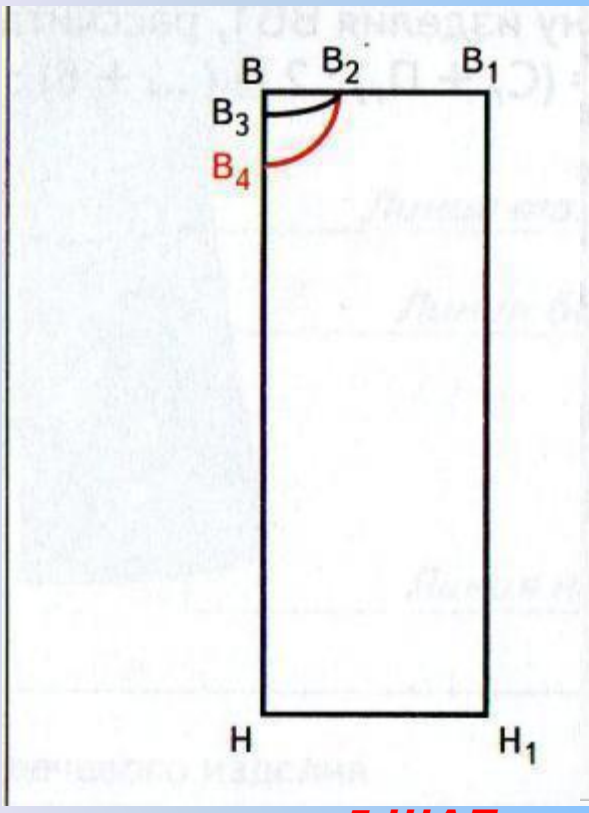

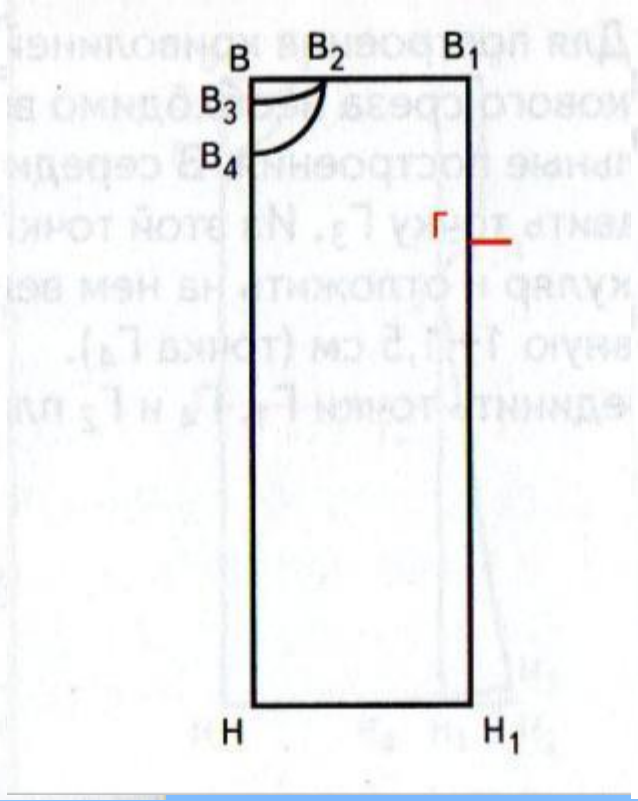

5 ШАГ

Построение глубины горловины от(.) В3В4 отложить 5см в/п

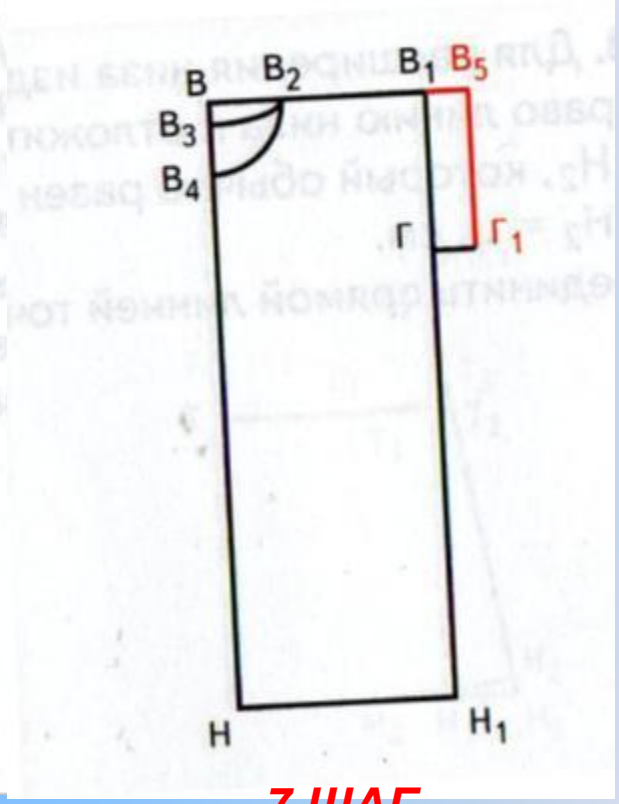

6 ШАГ

Глубина проймы:

В1Г = Оп :2 + 7

7 ШАГ

Построение ширины рукава:

В1В5 – в/п = 7

В1В5=ГГ1

Построение чертежа:

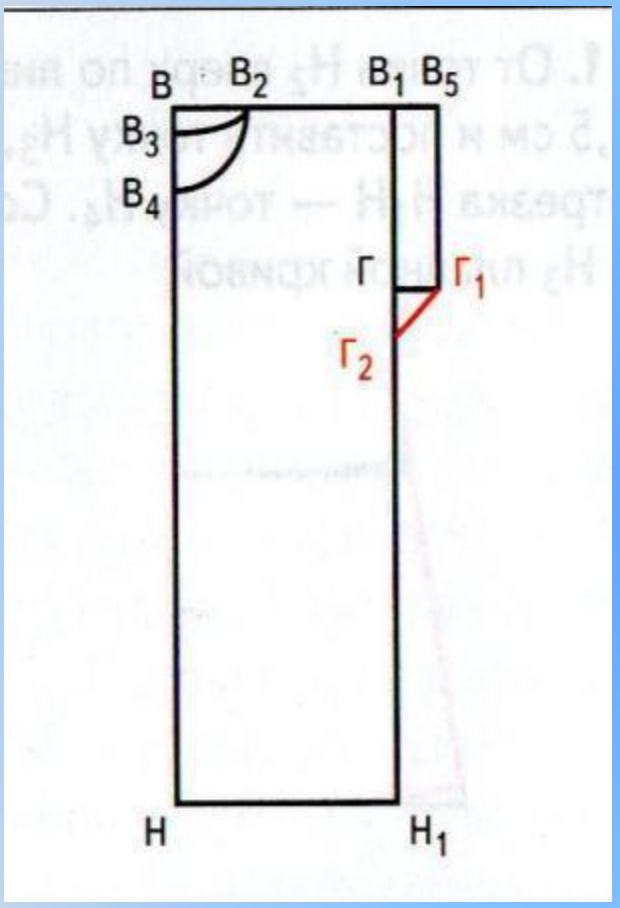

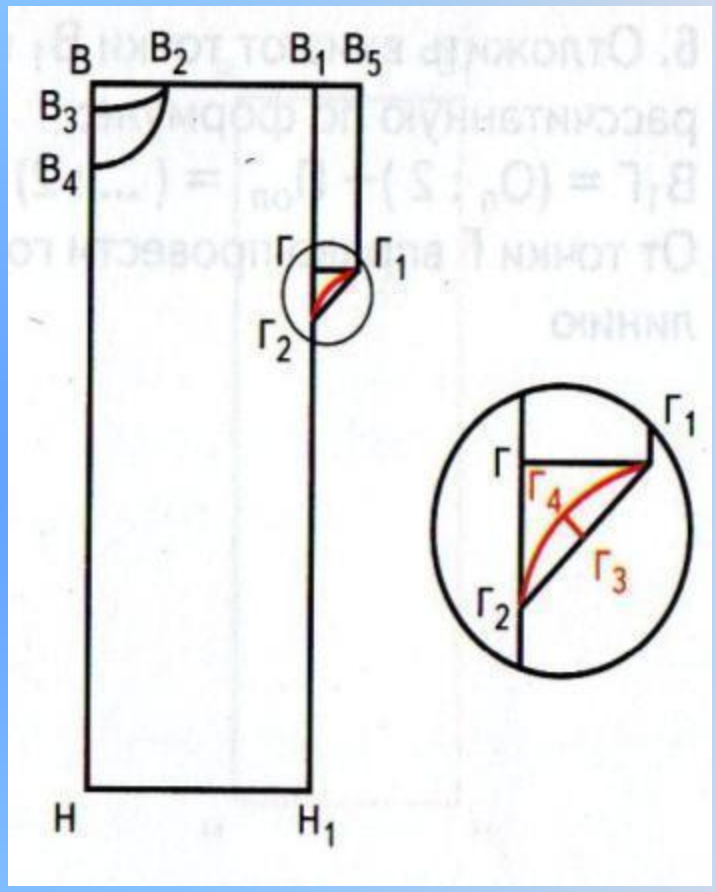

8 ШАГ

Оформляем пройму рубашки, соединить Г1 и Г2

9 ШАГ

Разделить Г1 и Г2 пополам, поднять перпендикуляр на 1,5см верх и соединить дугу.

Построение чертежа:

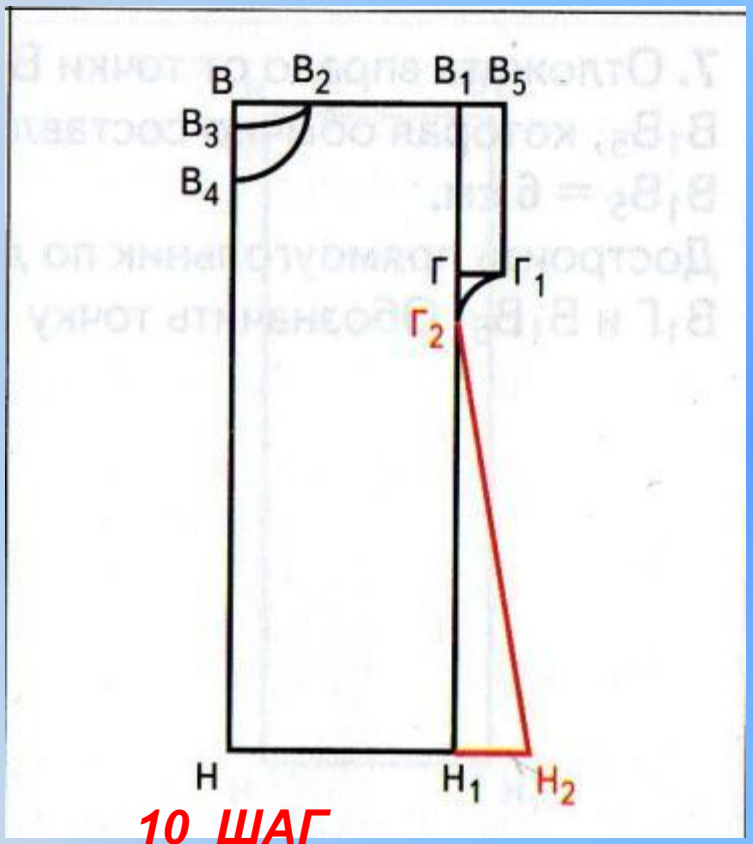

10 ШАГ

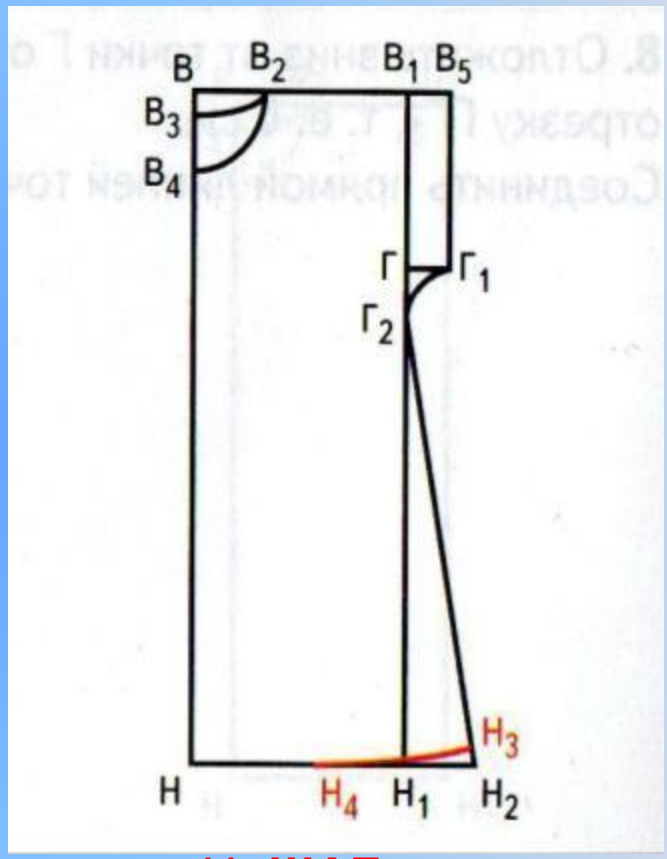

11 ШАГ

Расширяем низ изделия, отложить от Н1 = от 8-10см

Соединить (.)Г2 и (.)Н2

От (.) Н2 верх отложить 1см

Соединить плавной линией.

Готовый чертёж;

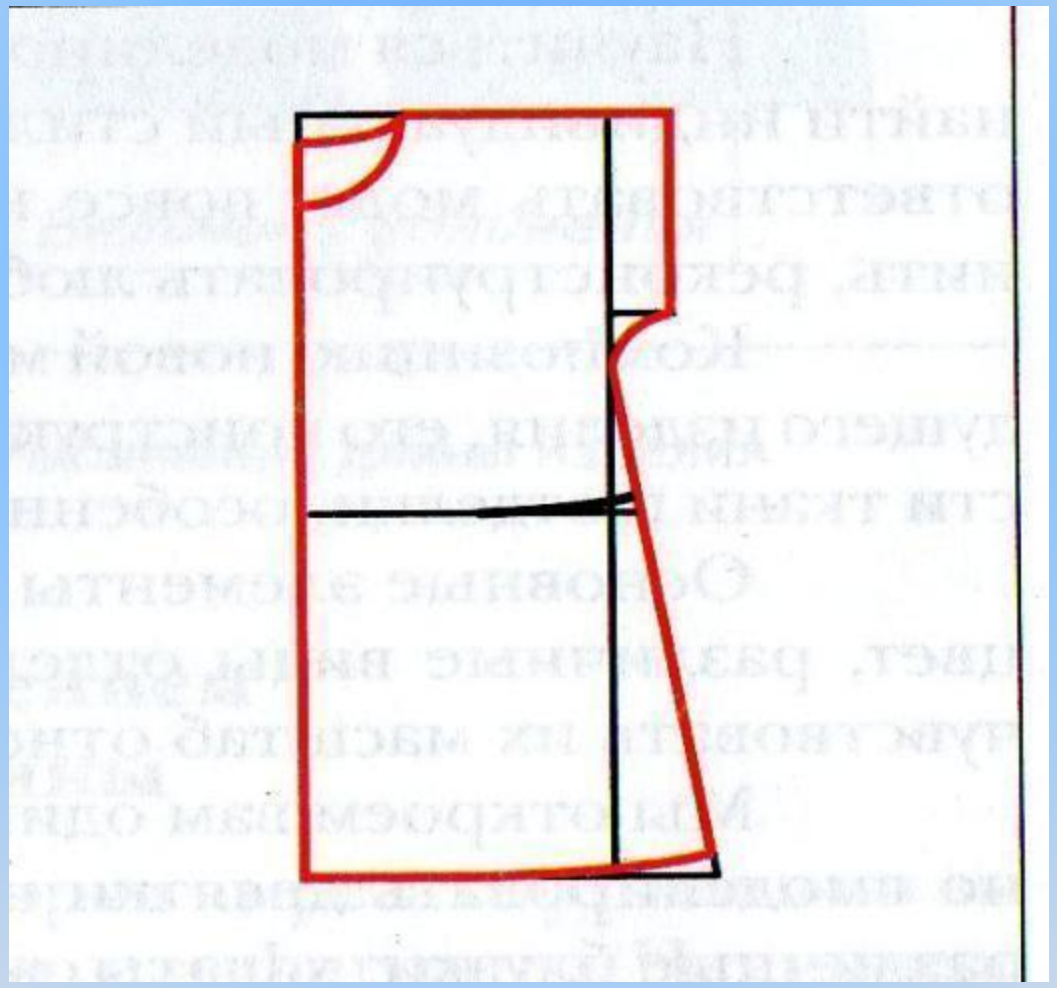

Основные линии

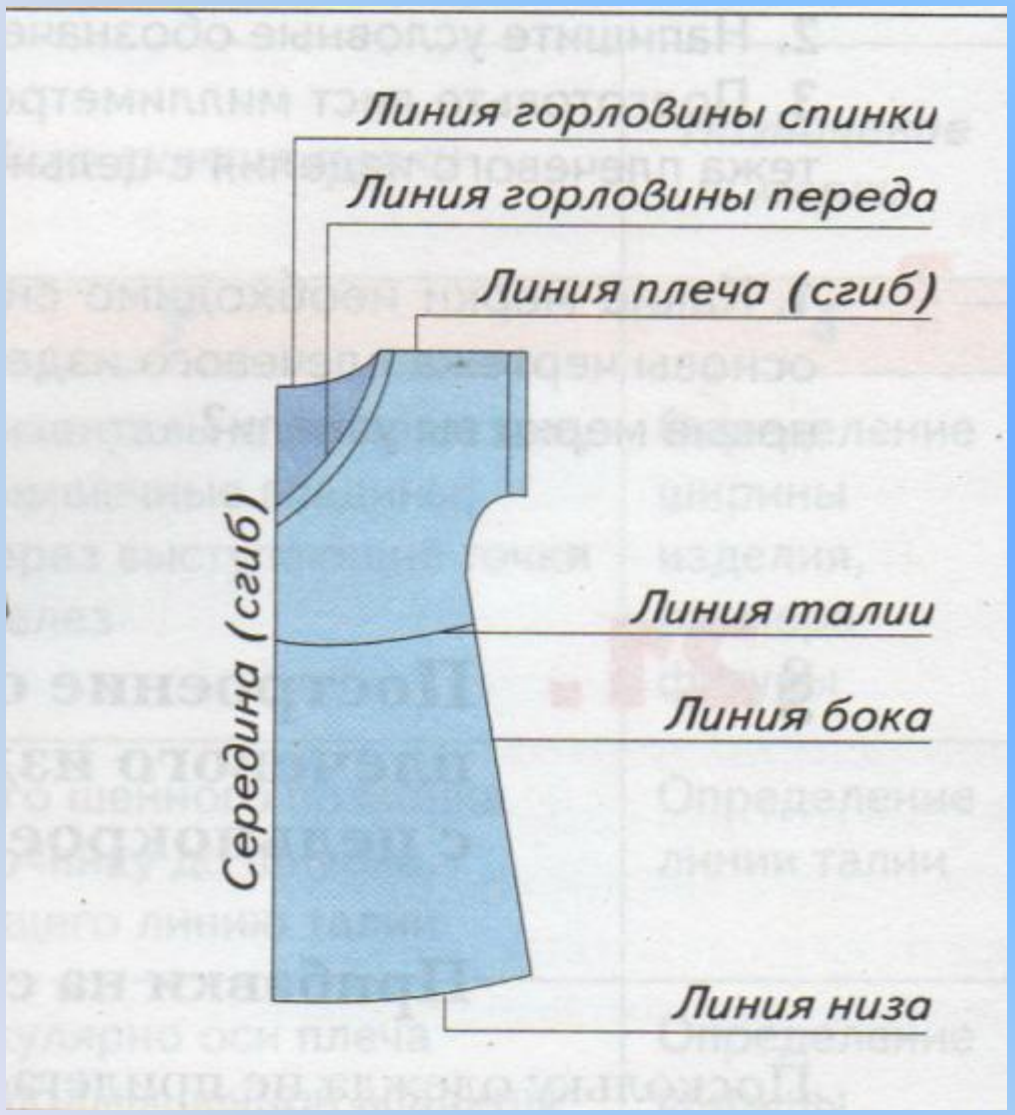

Моделирование плечевого изделия

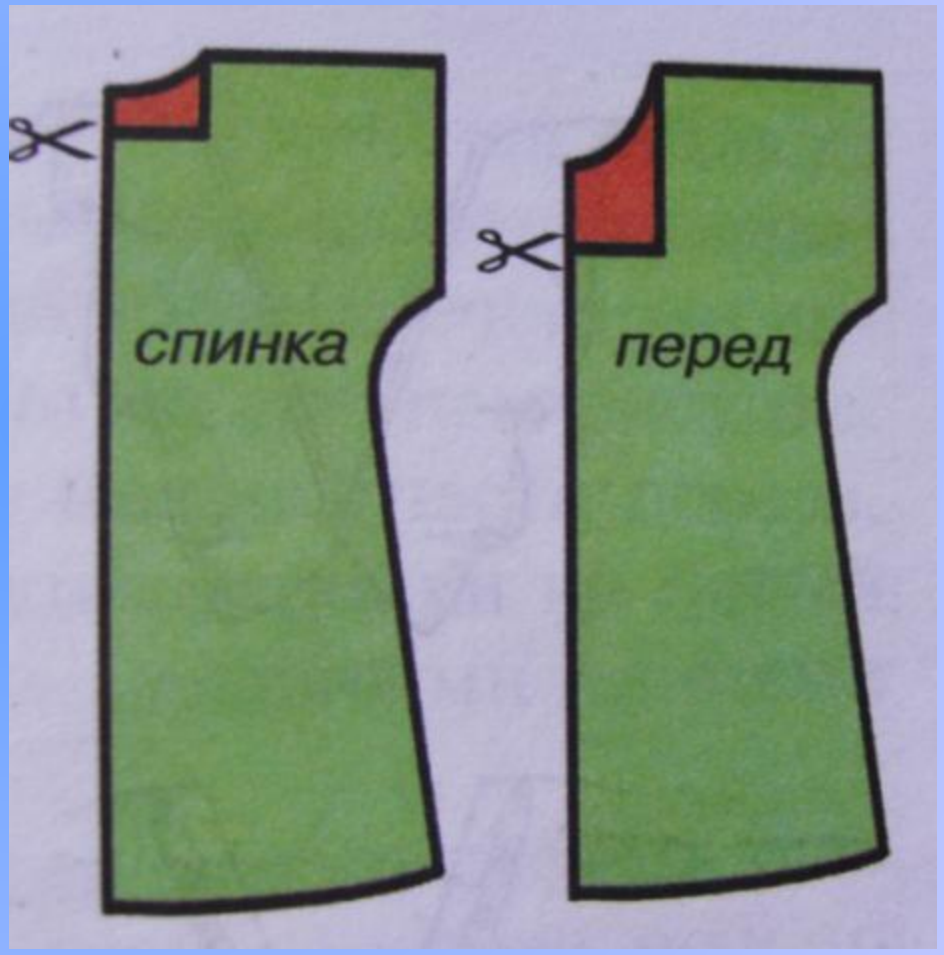

- Изменение формы выреза горловины
- При моделировании выреза горловины следует учитывать, что ширина плеча спинки должна быть равна ширине плеча переда.

Моделирование халата с застежкой спереди

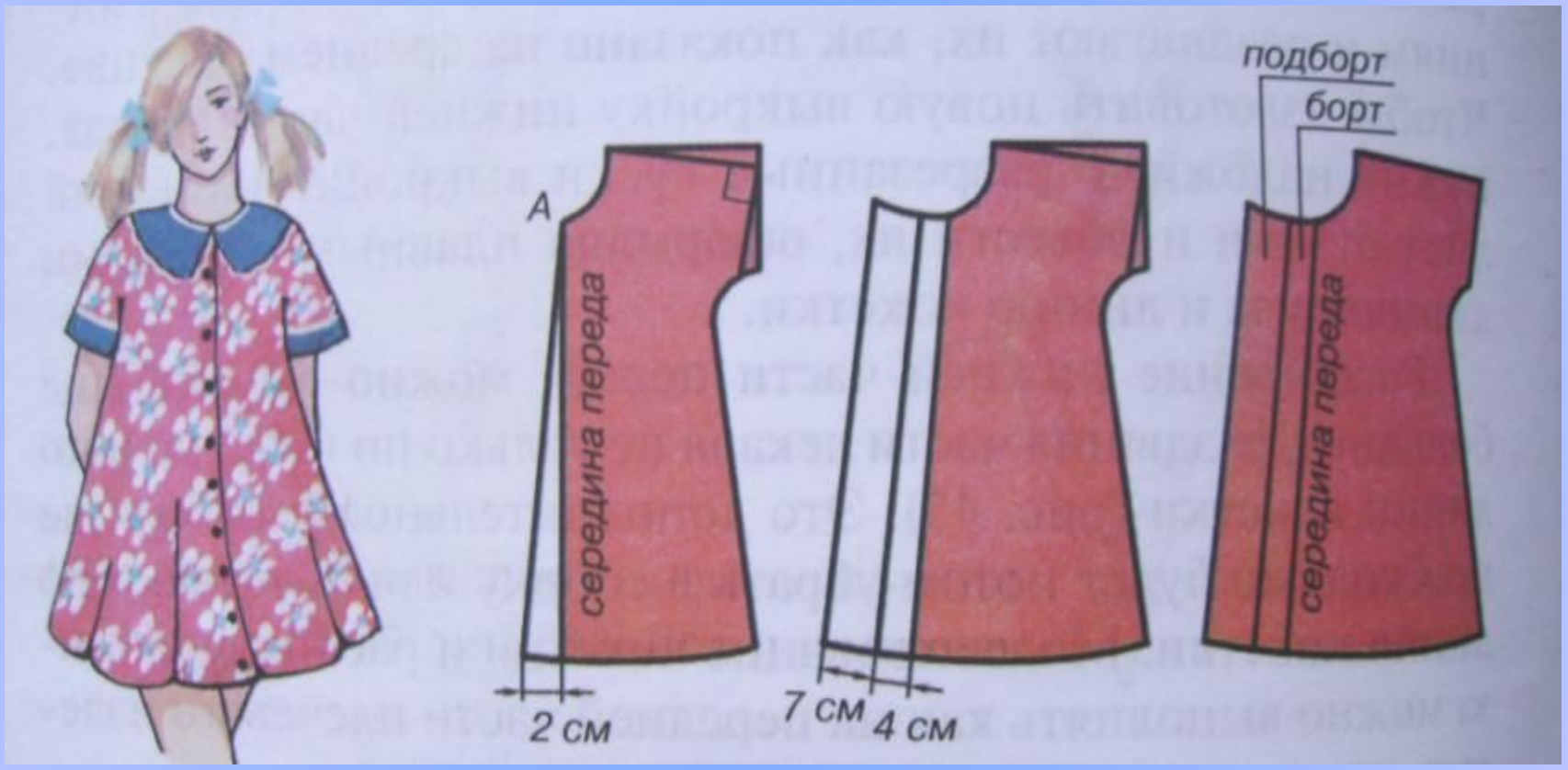

Моделирование кокетки на ночной сорочке

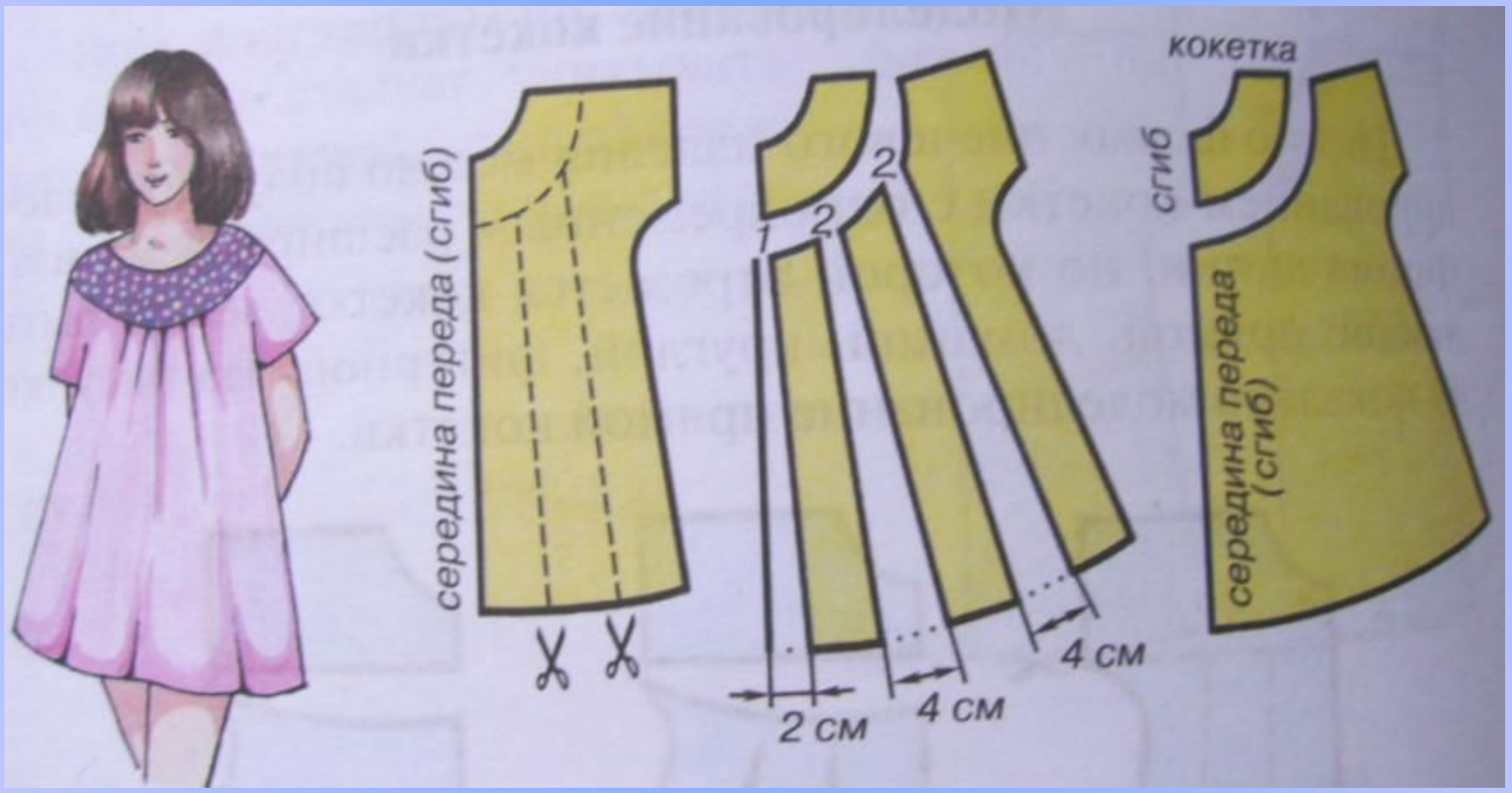

Техника безопасности с ножницами

- Передавать ножницы кольцами вперед.
- Ножницы класть сомкнутыми лезвиями от работающего.
- Хранить ножницы в определенном месте.
- Ножницы должны быть хорошо отрегулированы и заточены.

Раскрой изделия

- Раскрой на ткани с учетом долевой и рисунка.
- Обозначить на выкройке необходимые надписи.
- Обвести чертёж на ткани по контурным линиям (с изнаночной стороны по правилам раскроя);
- Вырезать изделие на ткани;
- Подготовить изделие к обработке.

Готовое изделие

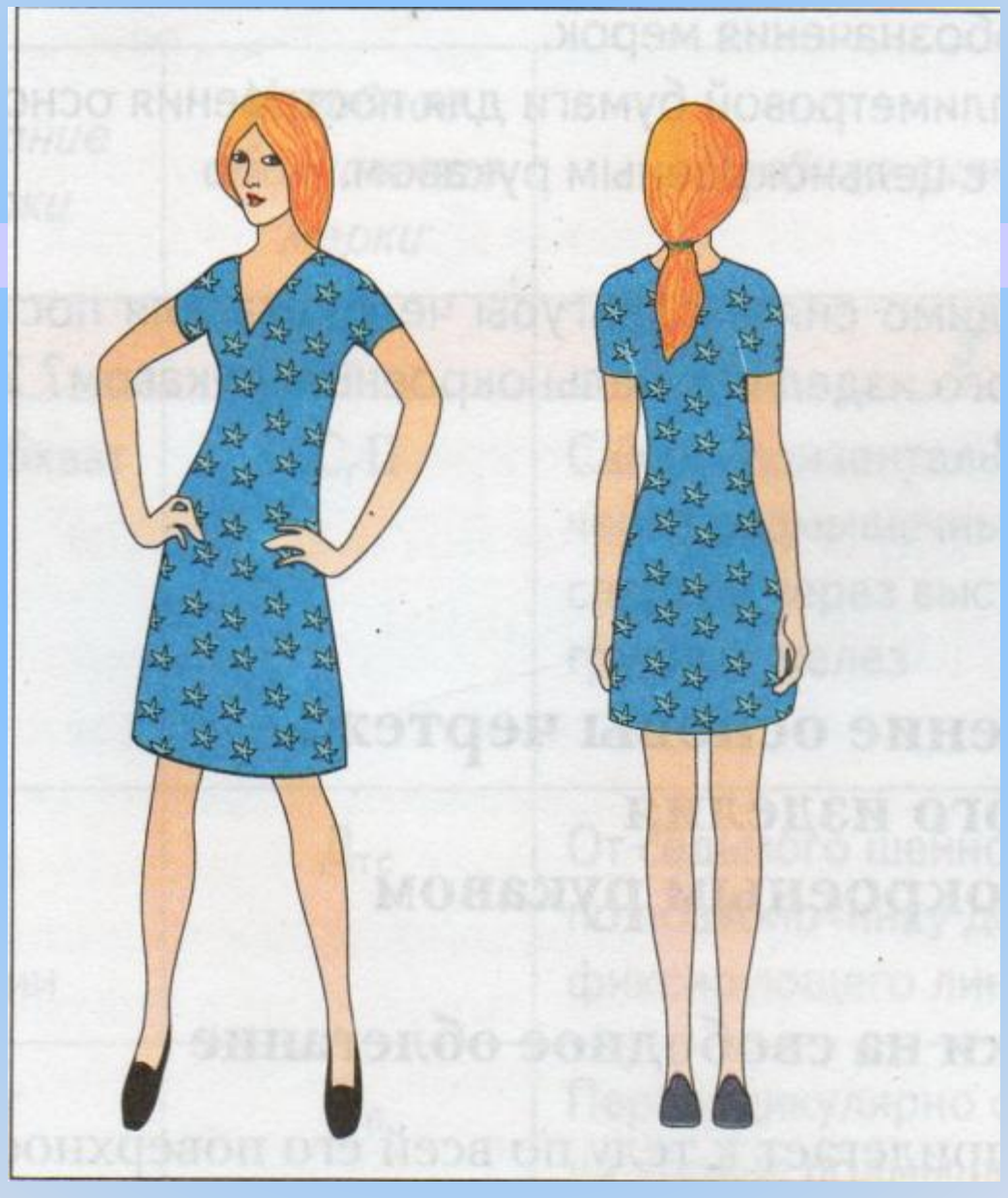