Числа 8 и 9. Письмо цифры 9

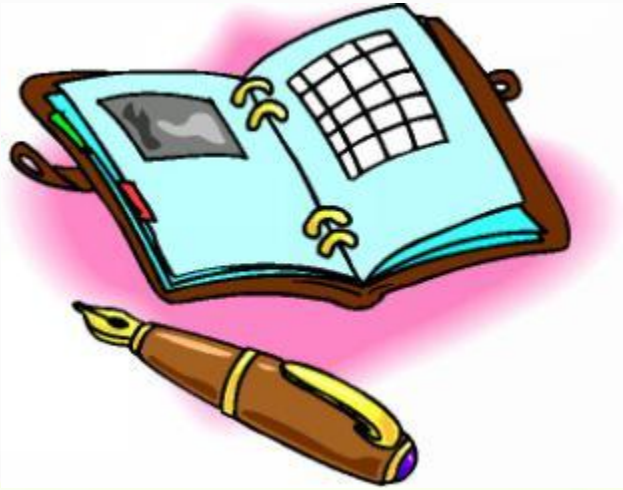

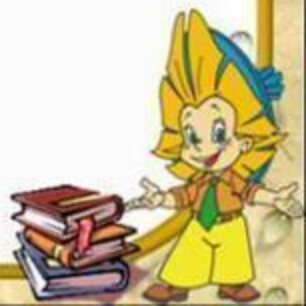

Игра «Называй – не зевай!»

4 1 5

9

6 3

7 2 8

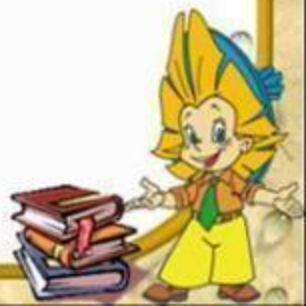

5

2 0 4 2 1

3 5 1 3 4

Молодцы!

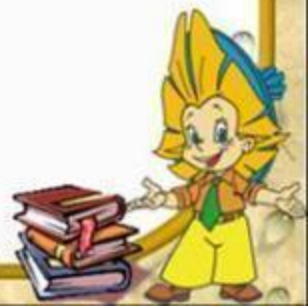

6

2 1 3 5 4

4 5 3 1 2

Молодцы!

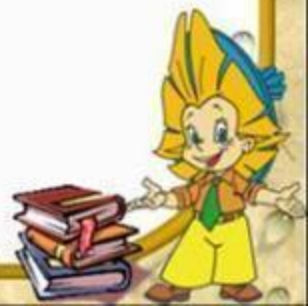

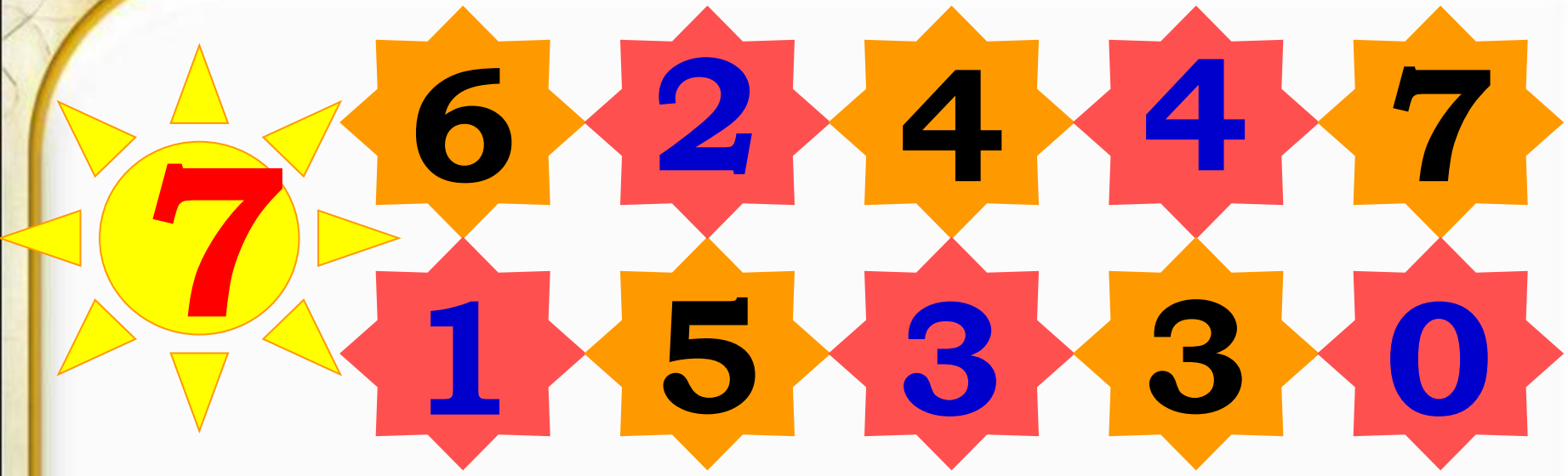

Молодцы!

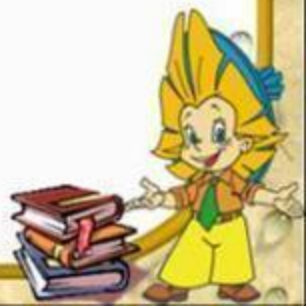

8

6 3 4 5 7

2 5 4 3 1

Молодцы!

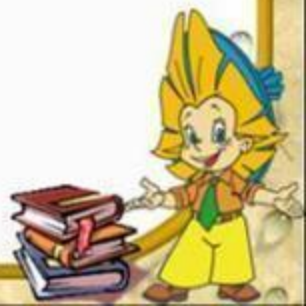

Решение примеров

6 + 1 = 7

8 – 1 = 7

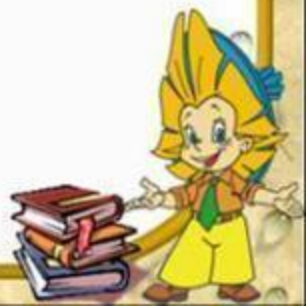

Решение примеров

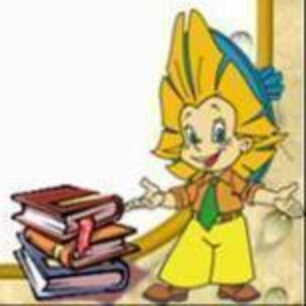

$5 + 3 = 8$

$8 - 2 = 6$

Решение примеров Табло ц

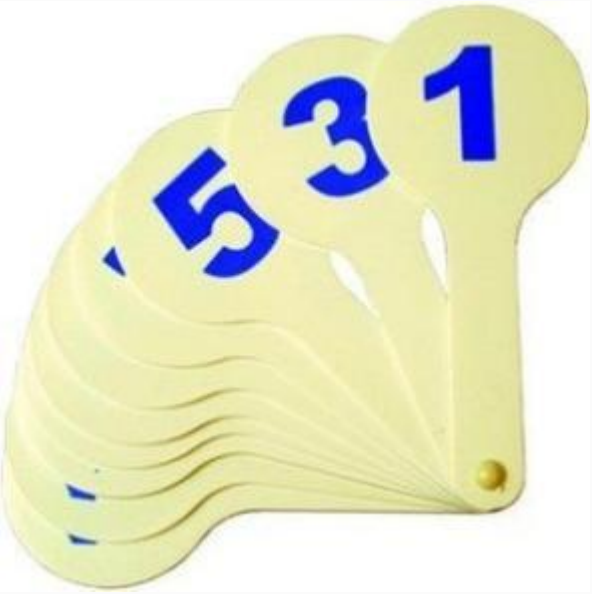

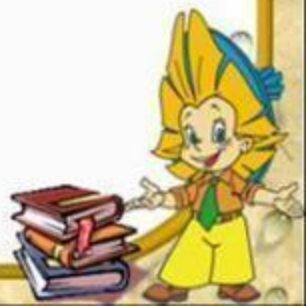

На рыбалке

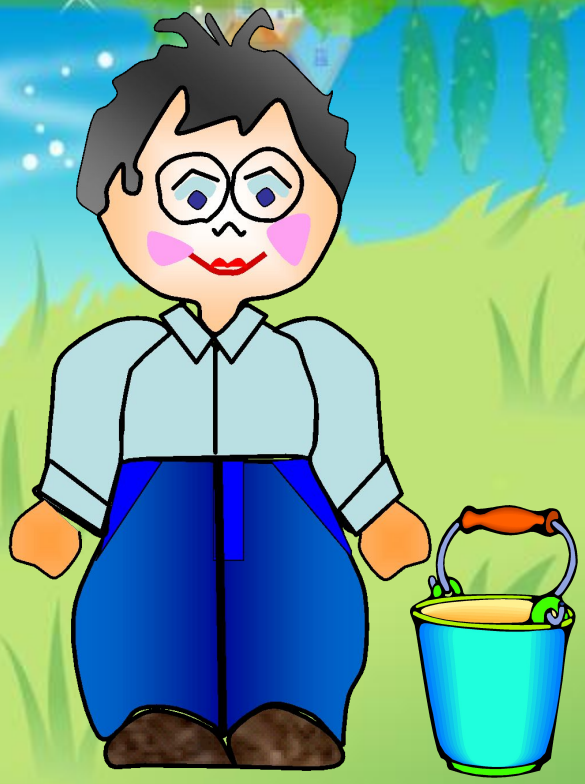

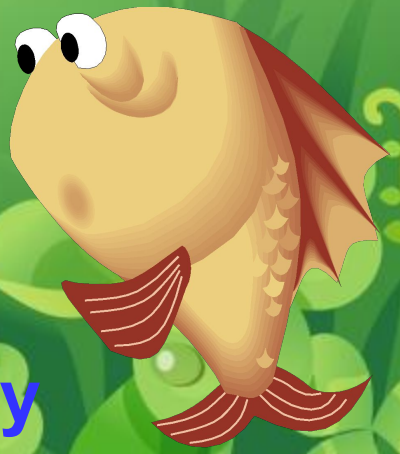

Для продолжения кликни на рыбку

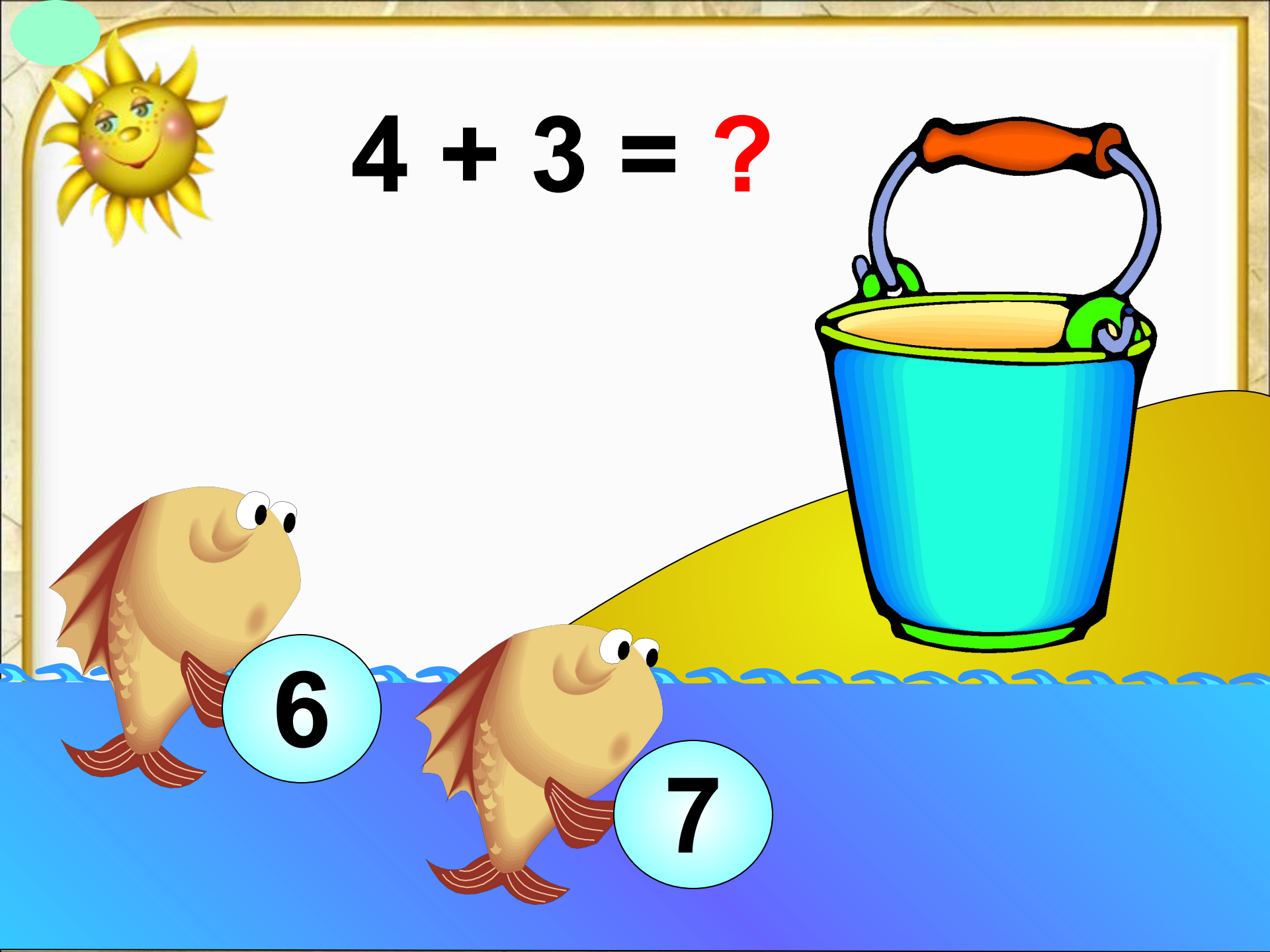
4 + 3 = ?
6
7

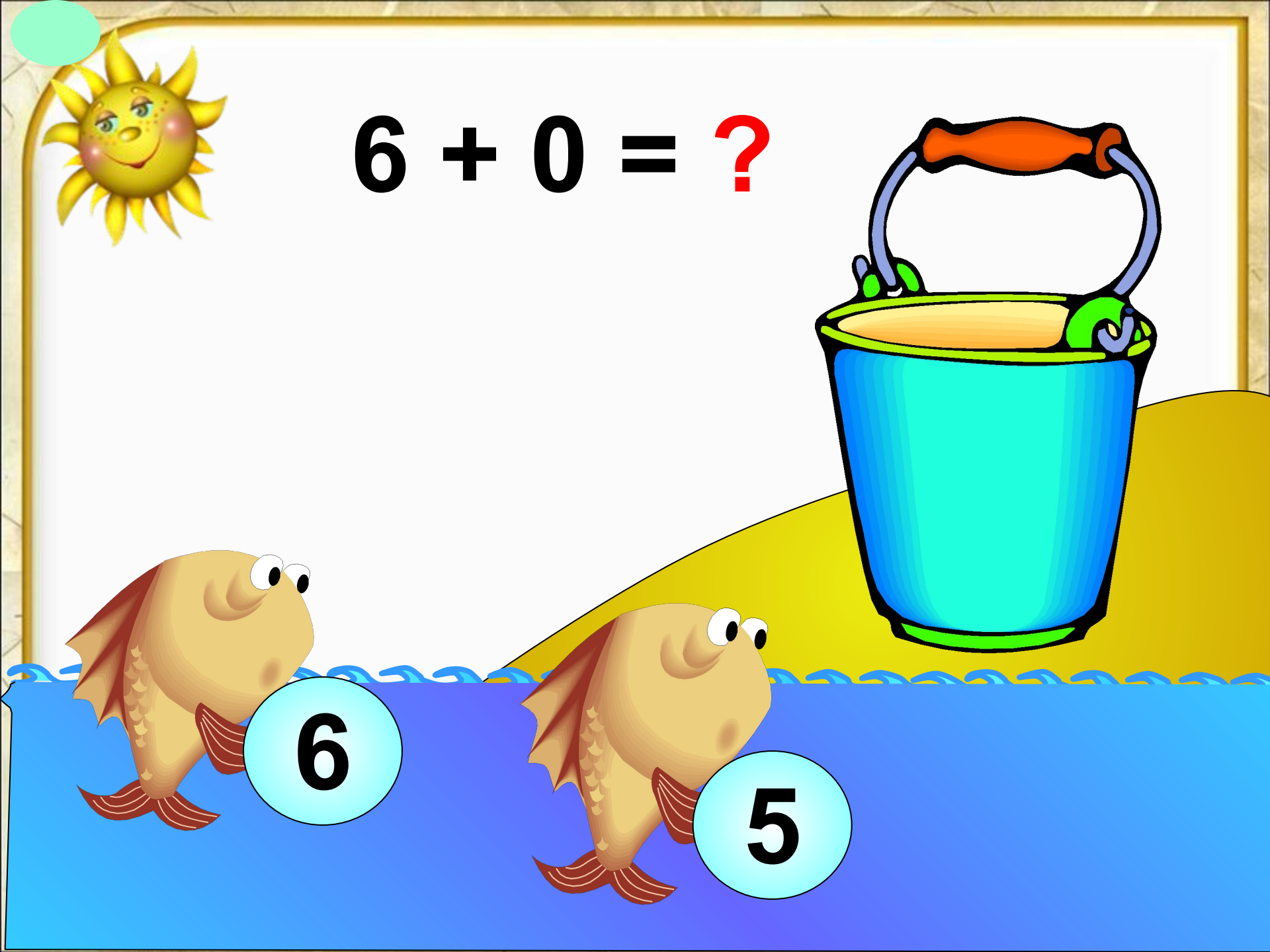
6 + 0 = ?
6
5

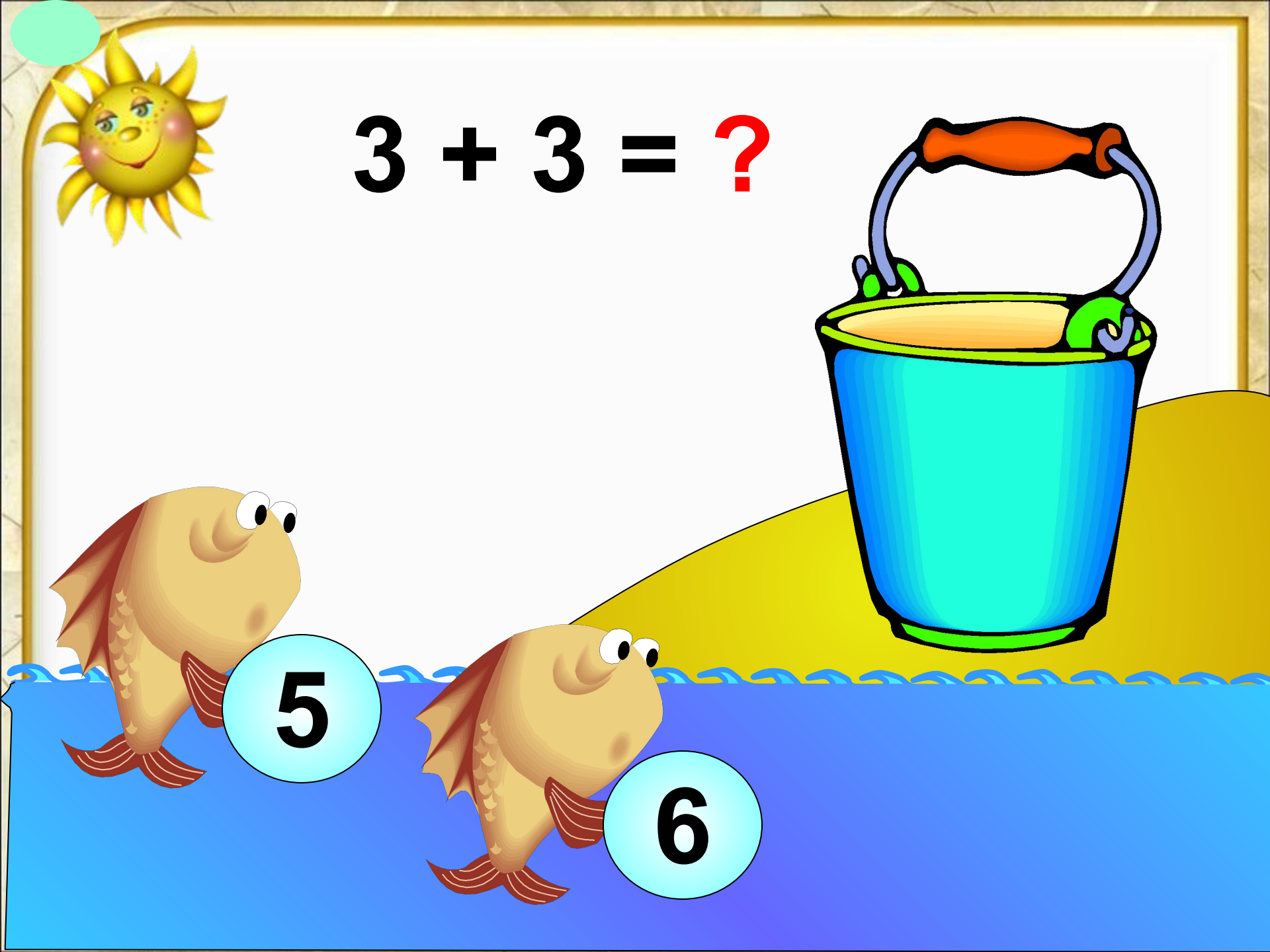
3 + 3 = ?
5
6

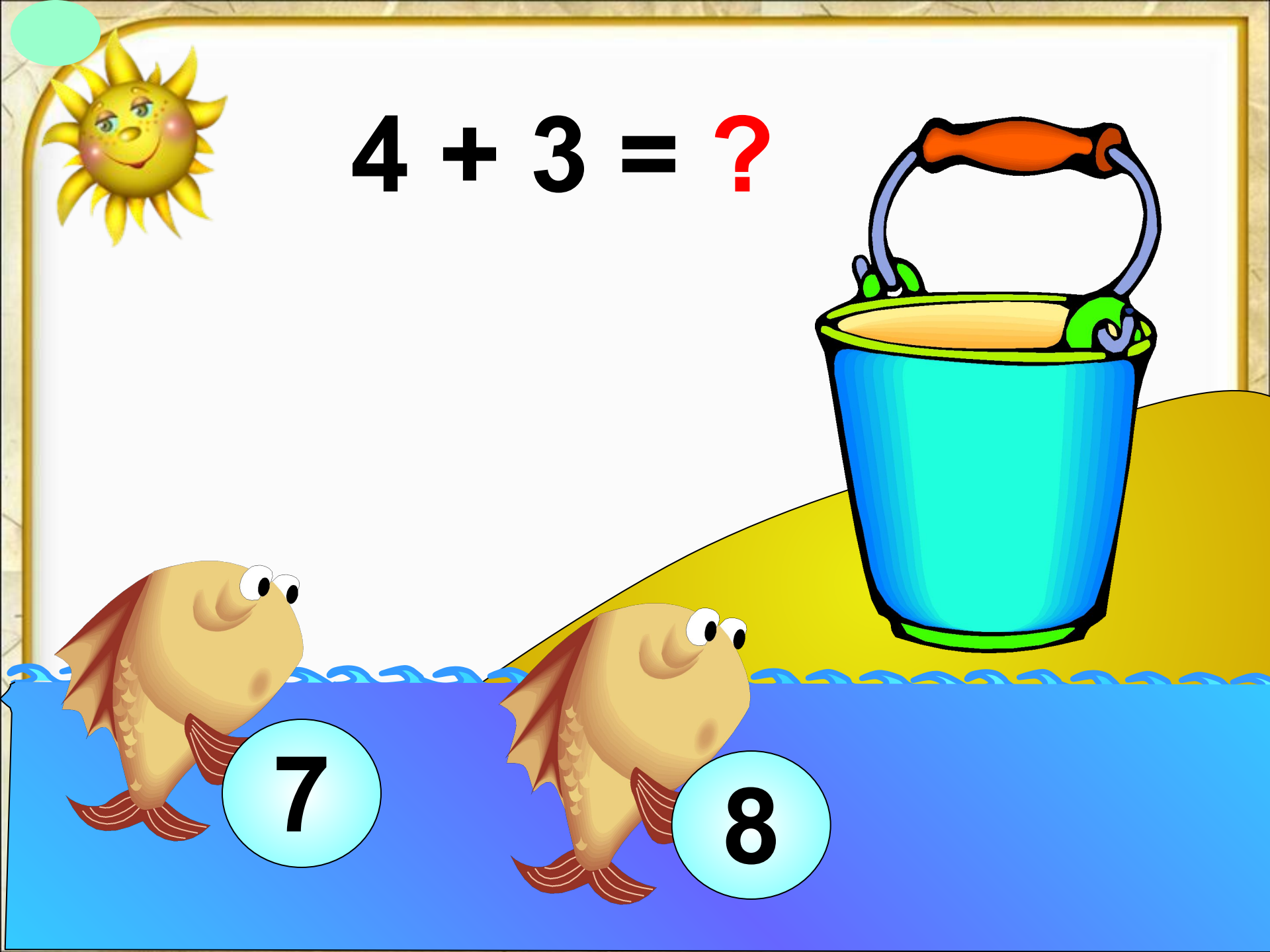
4 + 3 = ?
7
8

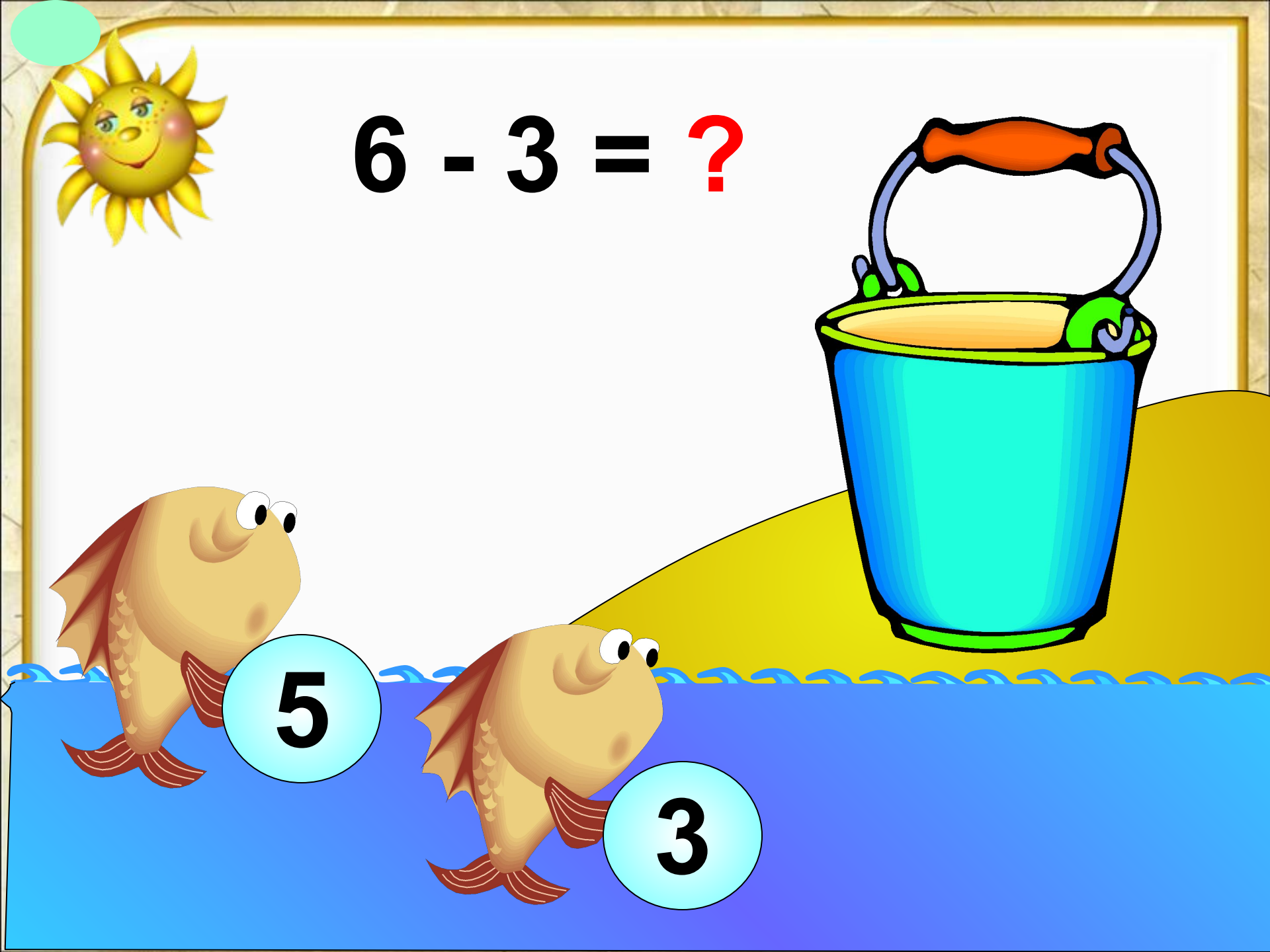
6 - 3 = ?
5
3

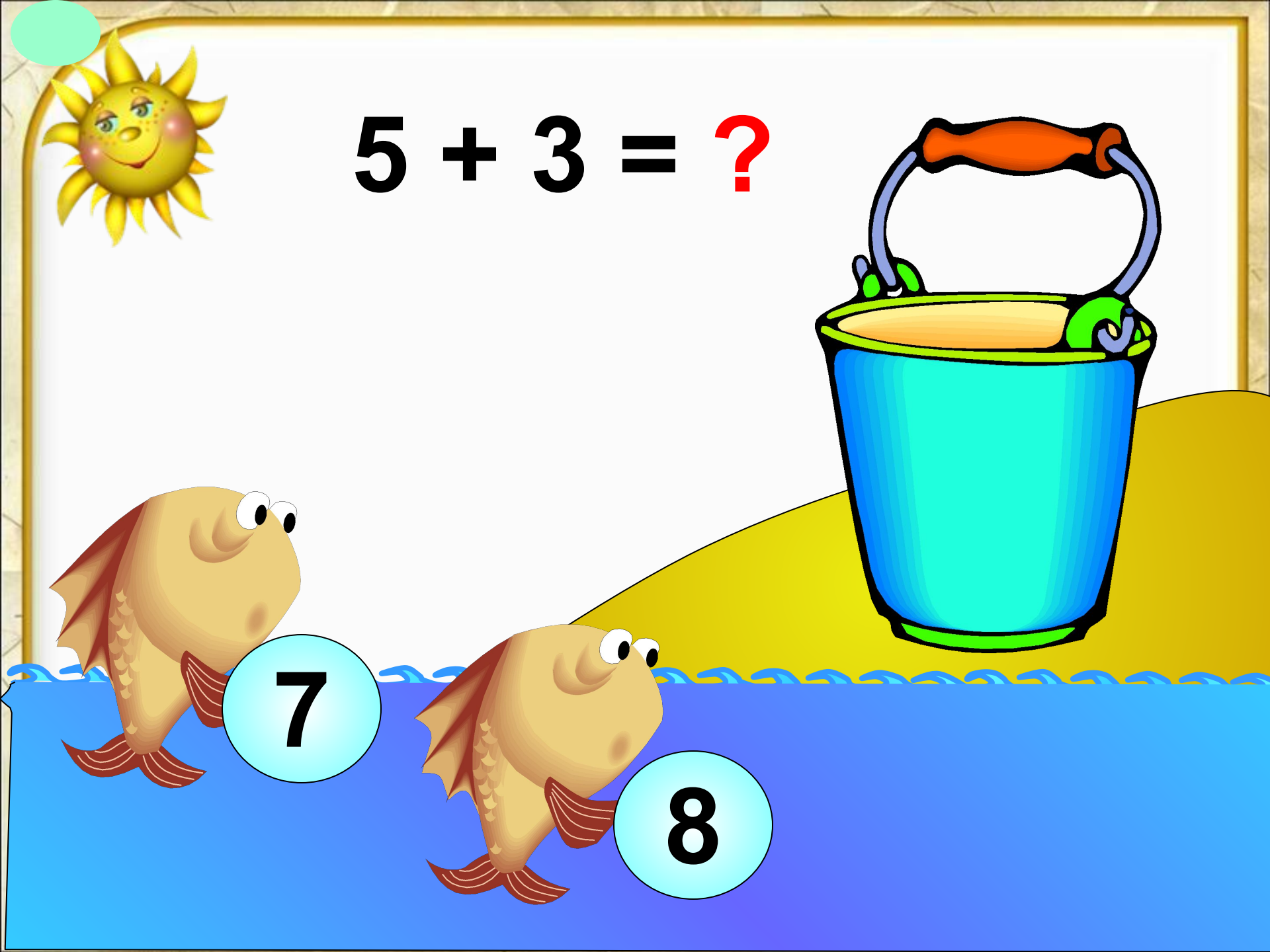
5 + 3 = ?
7
8

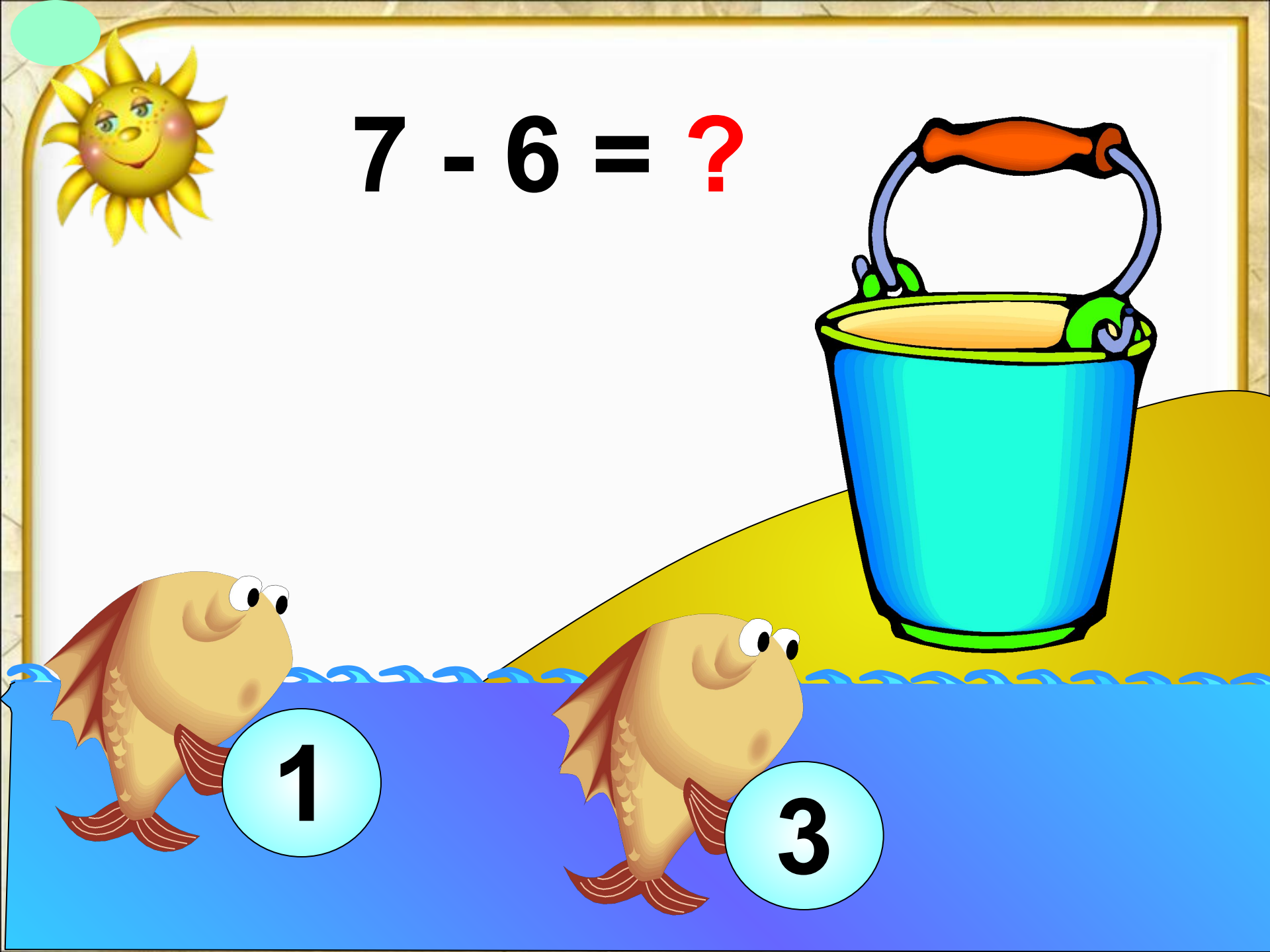
7 - 6 = ?
1
3

Молодцы!

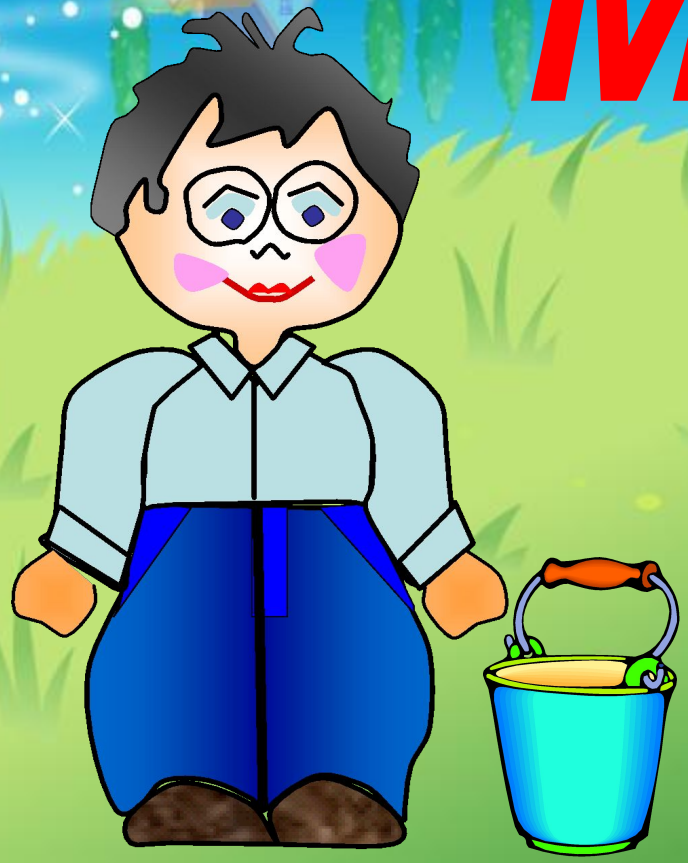

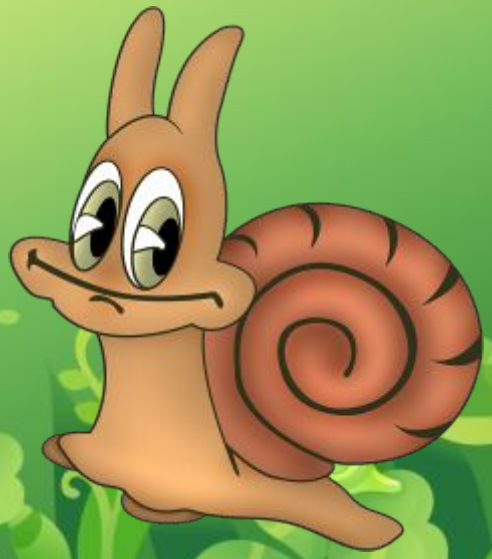

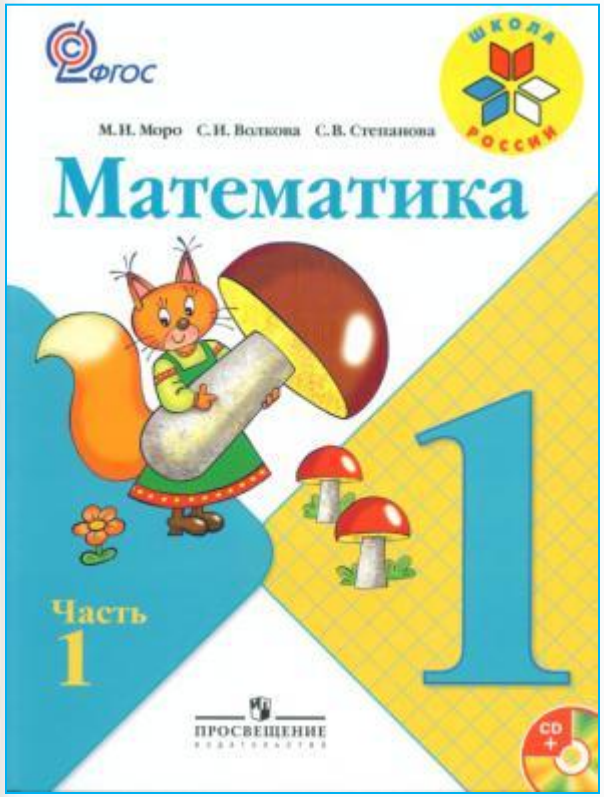

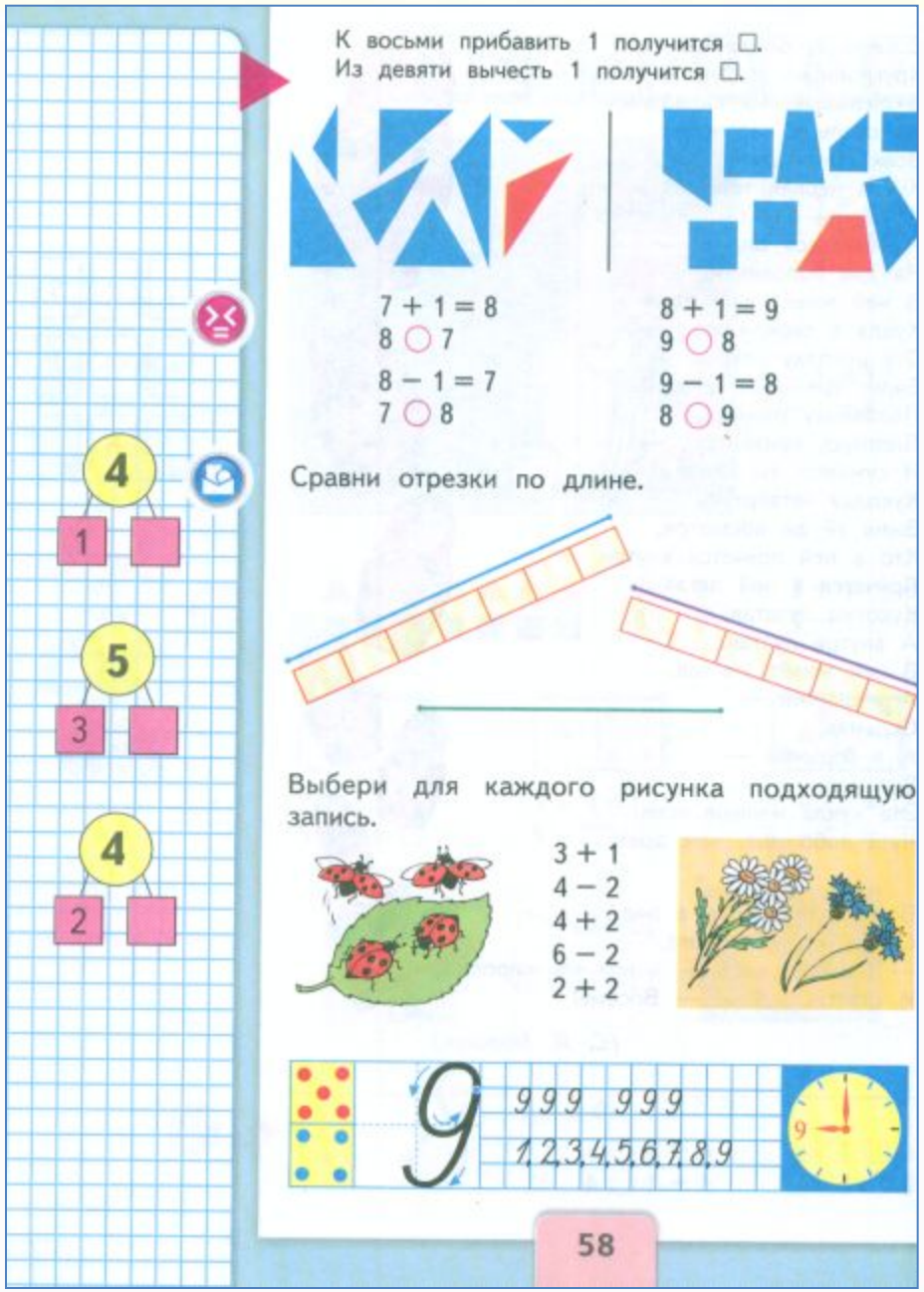

К восьми прибавить 1 получится □.
Из девяти вычесть 1 получится □.

7 + 1 = 8	8 + 1 = 9
8 ○ 7	9 ○ 8
8 − 1 = 7	9 − 1 = 8
7 ○ 8	8 ○ 9

Сравни отрезки по длине.

Выбери для каждого рисунка подходящую запись.

3 + 1
4 − 2
4 + 2
6 − 2
2 + 2

9 999 999
1 2 3 4 5 6 7 8 9

58

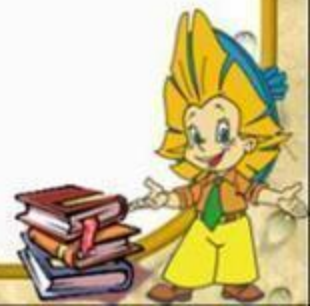

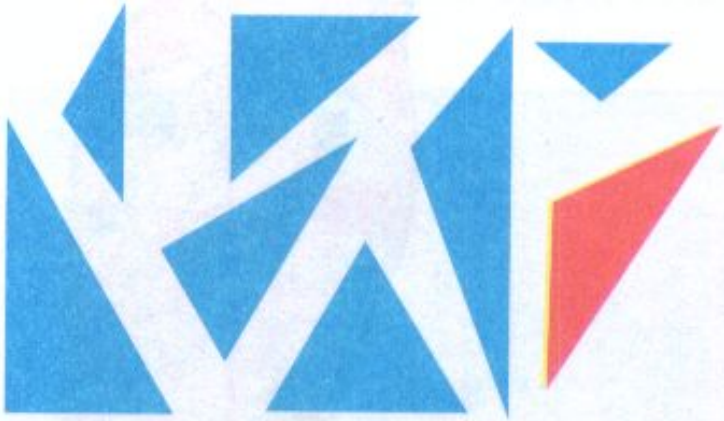

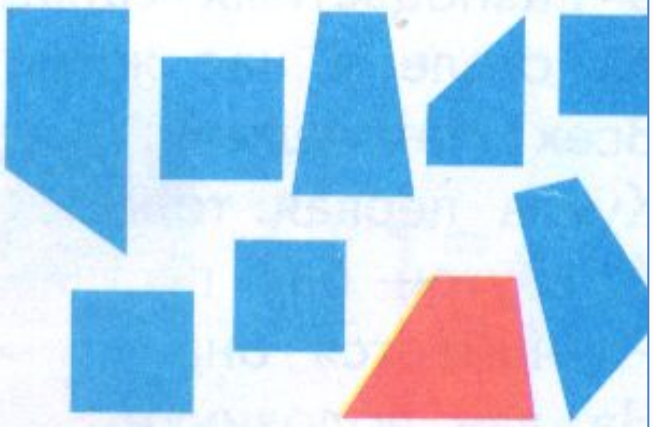

К восьми прибавить 1 получится □.
Из девяти вычесть 1 получится □.

$7 + 1 = 8$

$8 \bigcirc 7$

$8 - 1 = 7$

$7 \bigcirc 8$

$8 + 1 = 9$

$9 \bigcirc 8$

$9 - 1 = 8$

$8 \bigcirc 9$

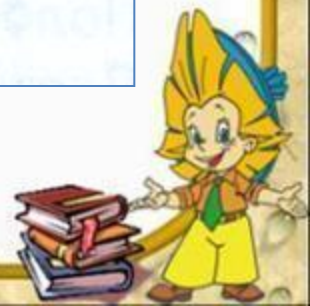

Сравни отрезки по длине.

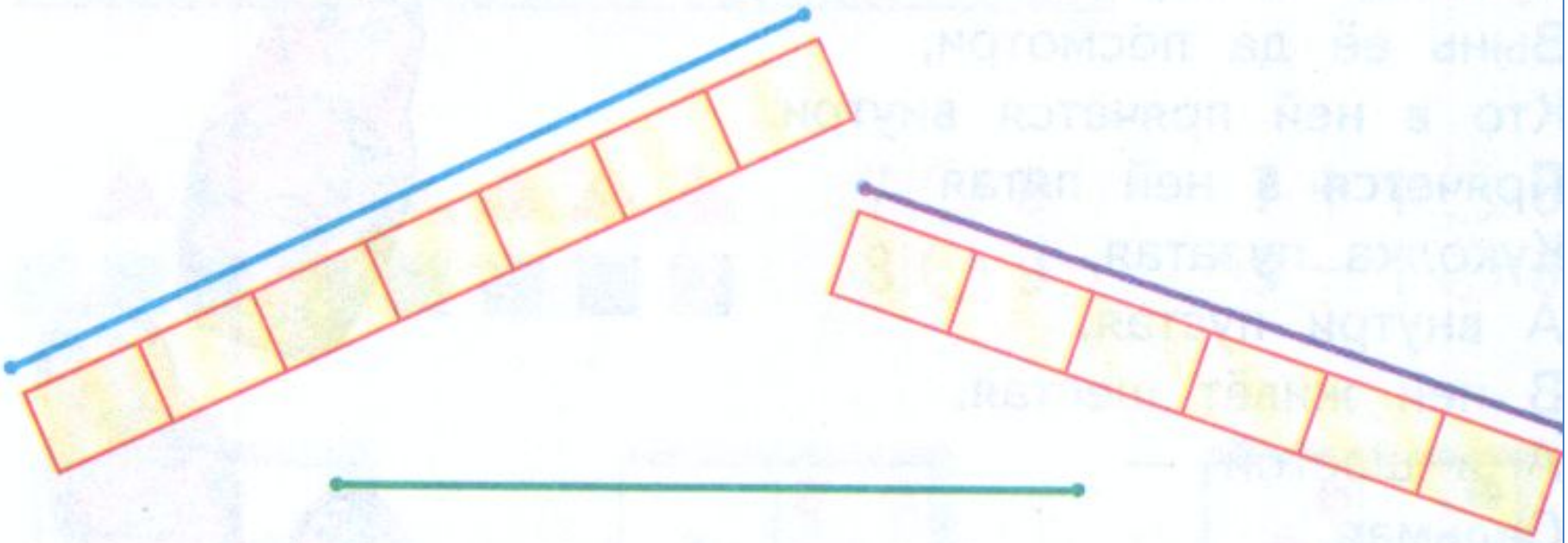

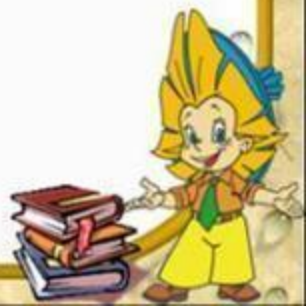

Выбери для каждого рисунка подходящую запись.

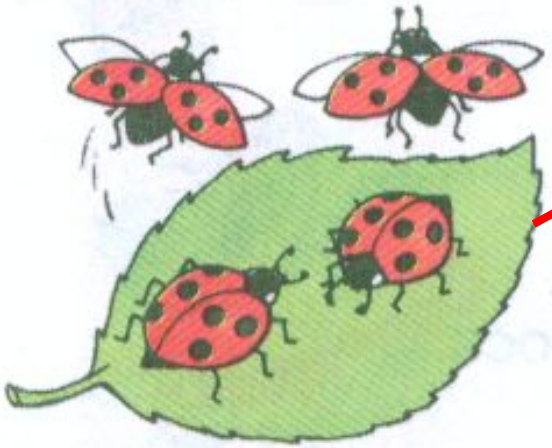

3 + 1

4 − 2

4 + 2

6 − 2

2 + 2

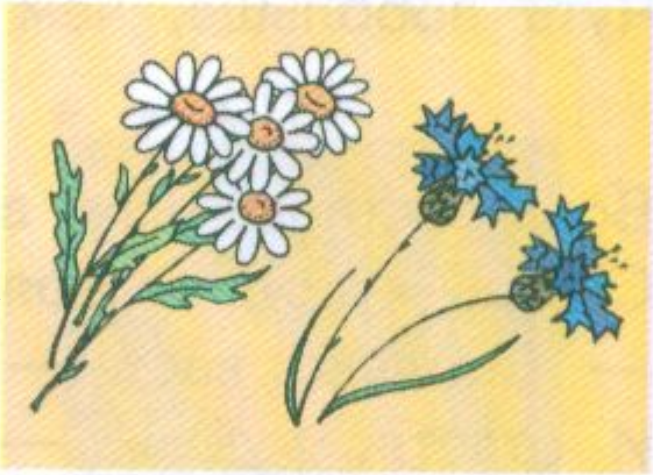

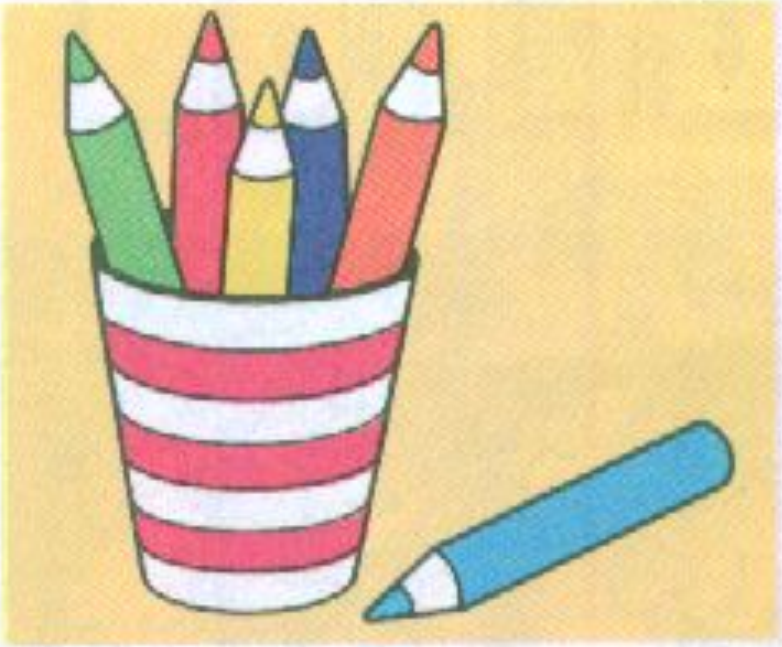

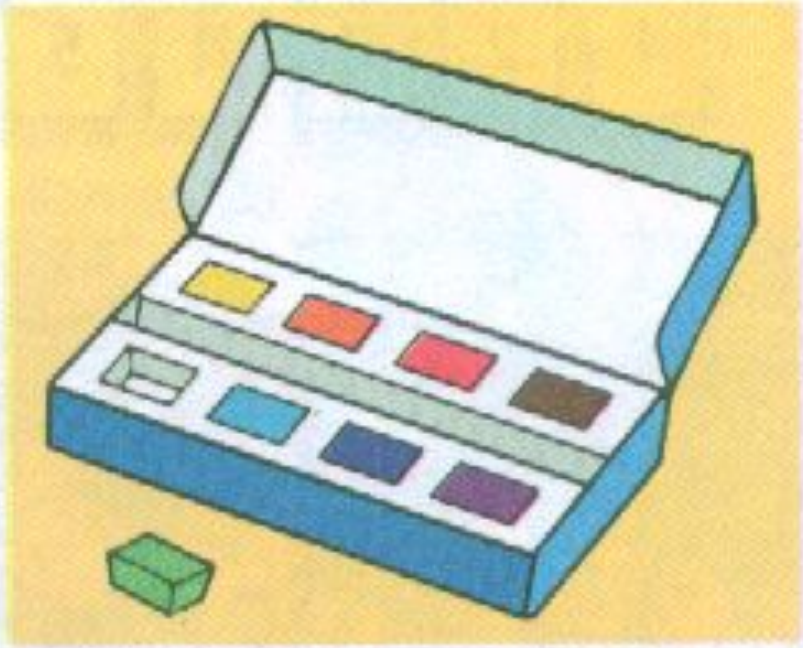

□ + □ = □

□ − □ = □

Как называется каждый многоугольник?

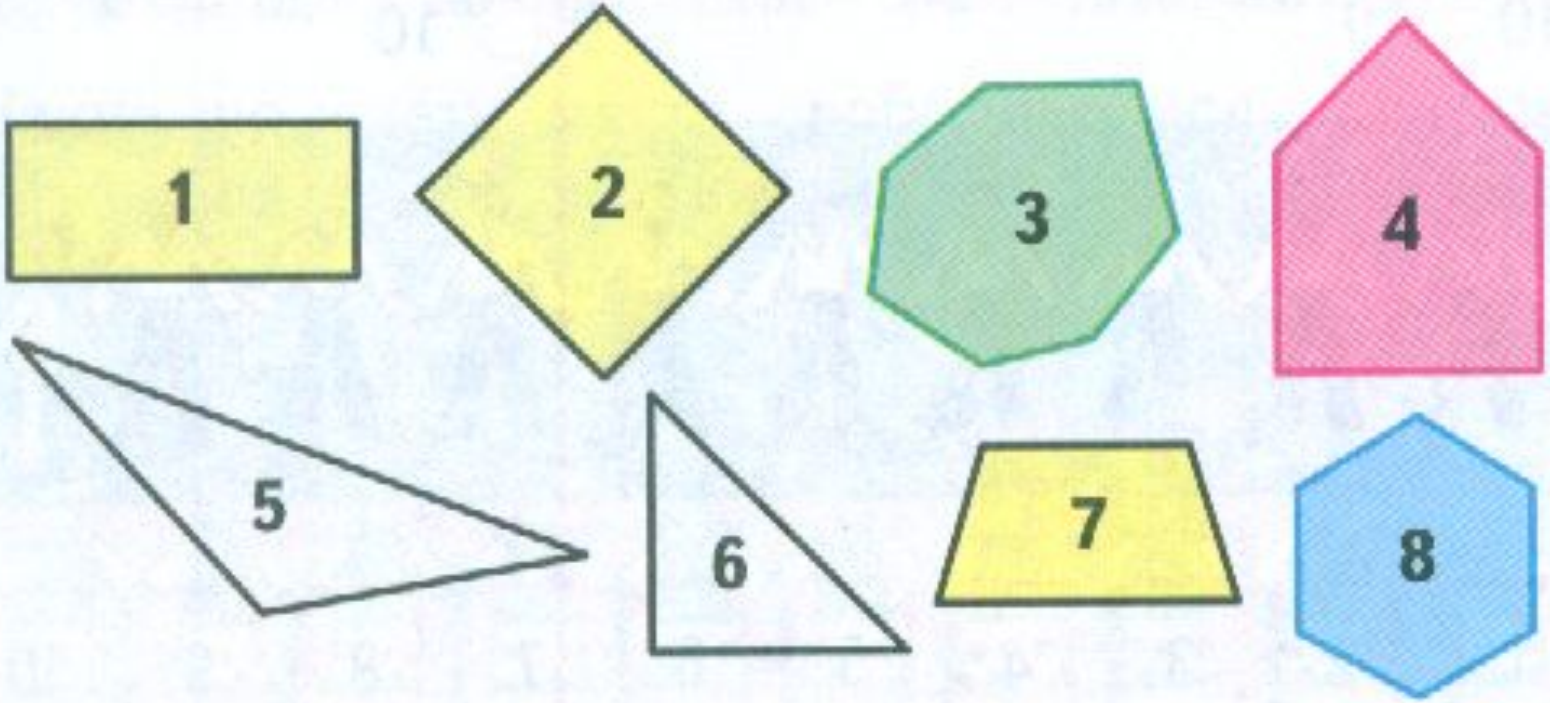

Назови числа по порядку, начиная с самого маленького.

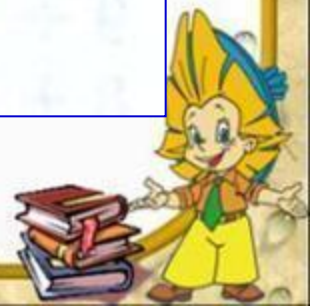

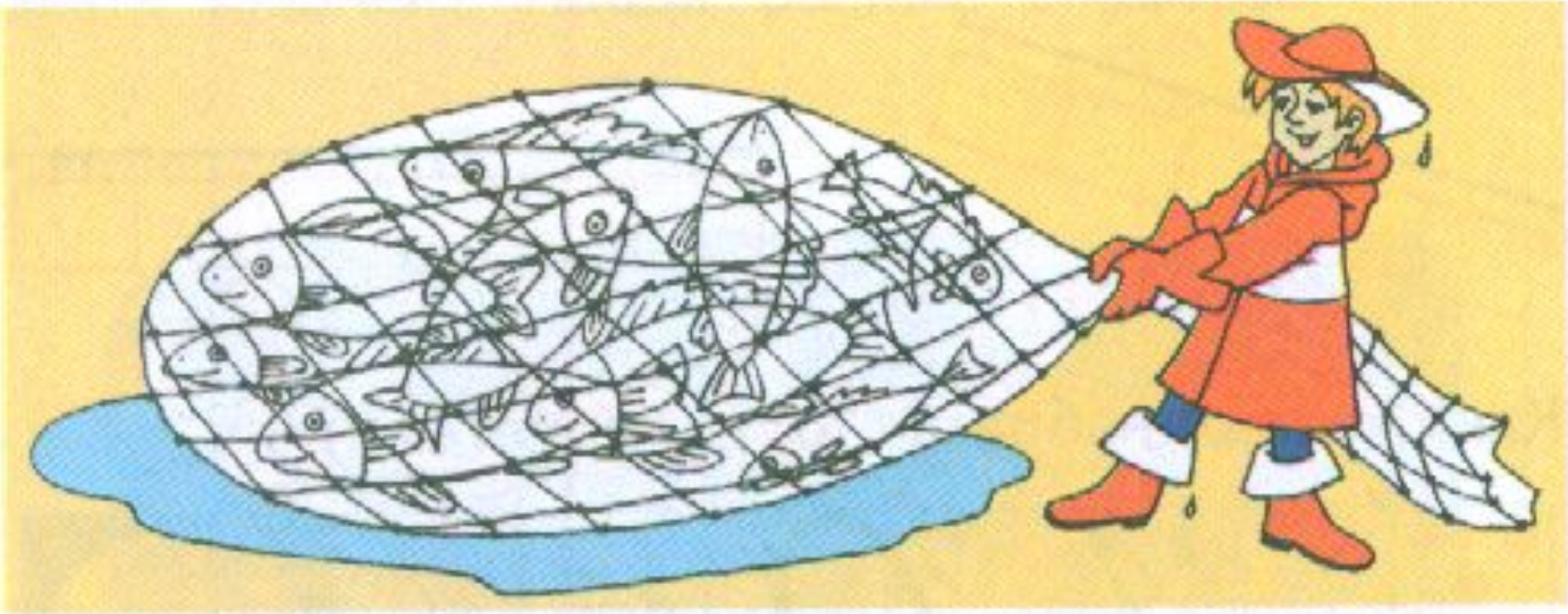

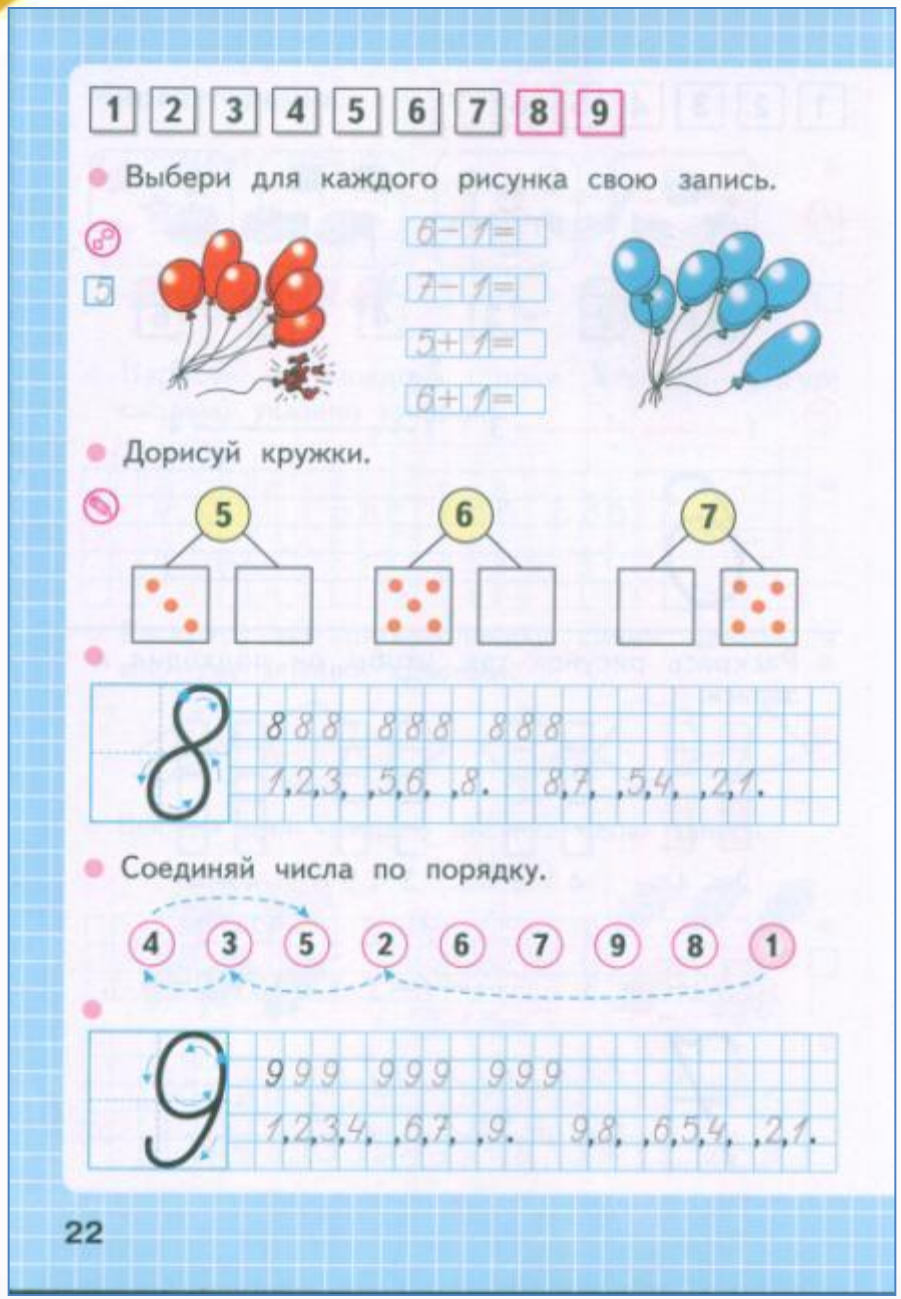

Сколько рыб поймал рыбак?

1 2 3 4 5 6 7 8 9

Выбери для каждого рисунка свою запись.

6 − 1 =
7 − 1 =
5 + 1 =
6 + 1 =

Дорисуй кружки.

5 6 7

8 8 8 8 8 8 8 8 8
1, 2, 3, , 5, 6, , 8. 8, 7, , 5, 4, , 2, 1.

Соединяй числа по порядку.

4 3 5 2 6 7 9 8 1

9 9 9 9 9 9 9 9 9
1, 2, 3, 4, , 6, 7, , 9. 9, 8, , 6, 5, 4, , 2, 1.

22

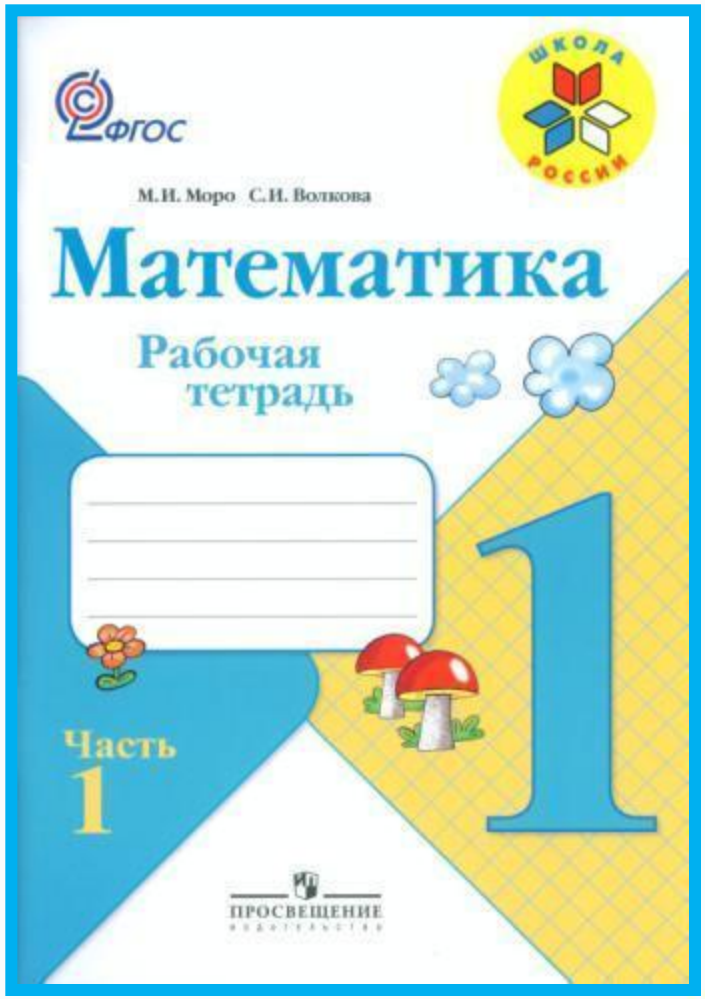

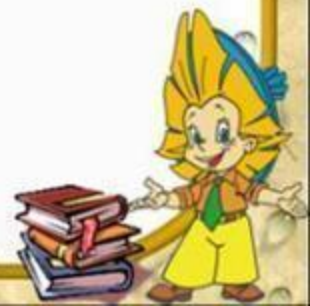

Соединяй числа по порядку.

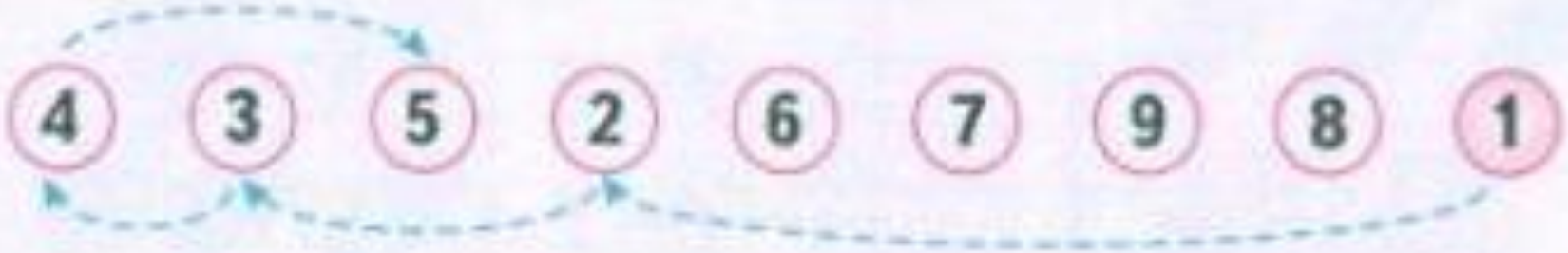

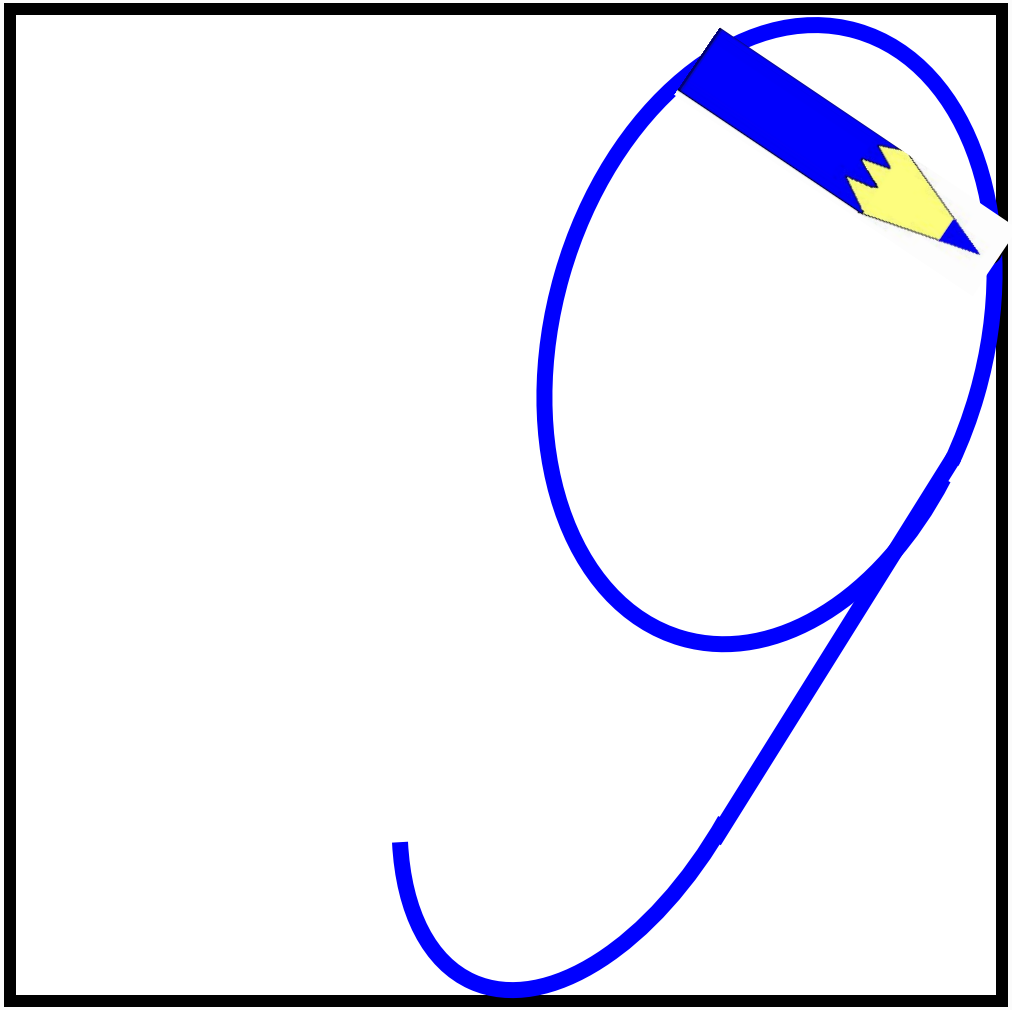

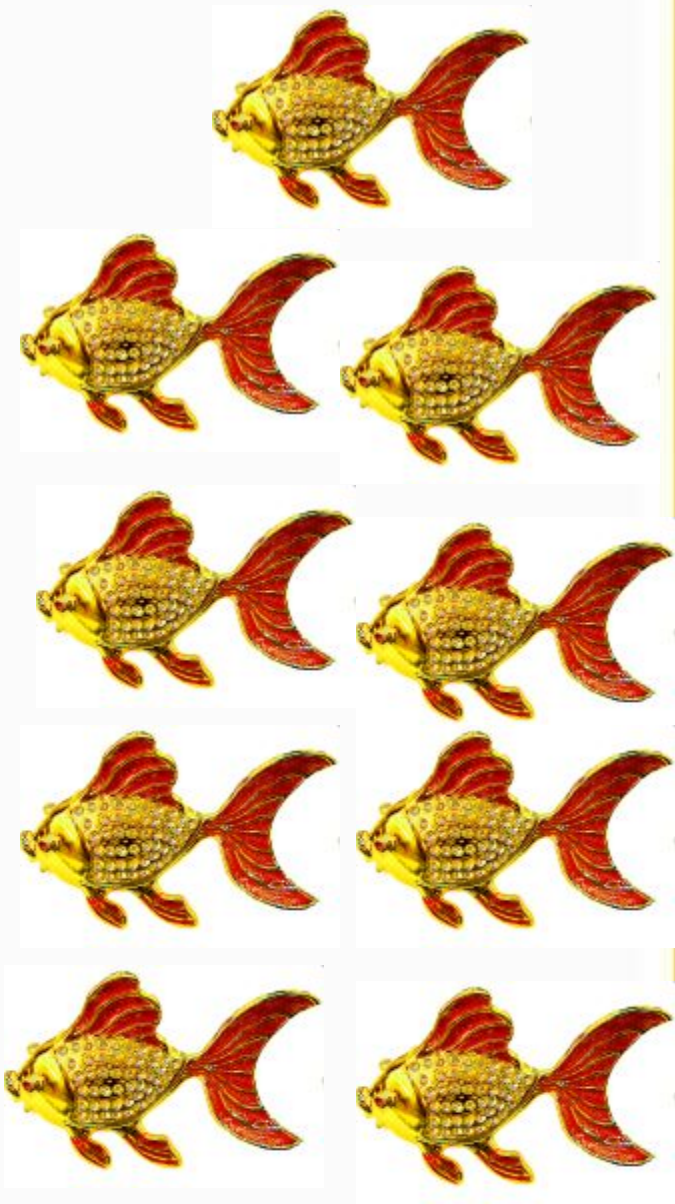

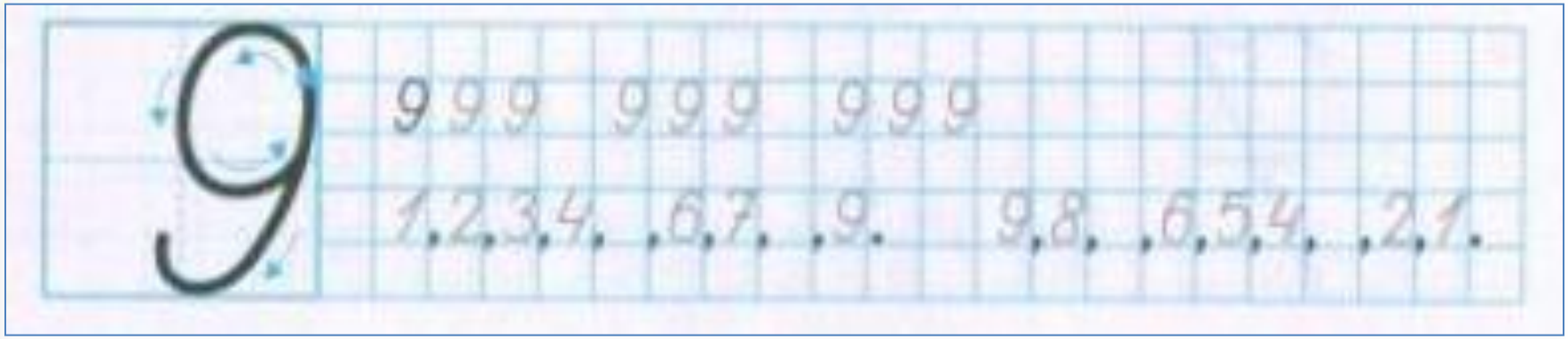
9
999 999 999
1,234,67,9 98,654,21

Самостоятельная работа

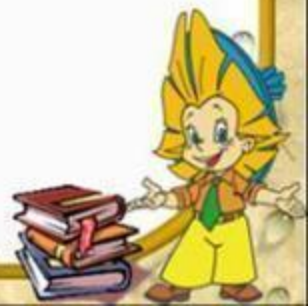

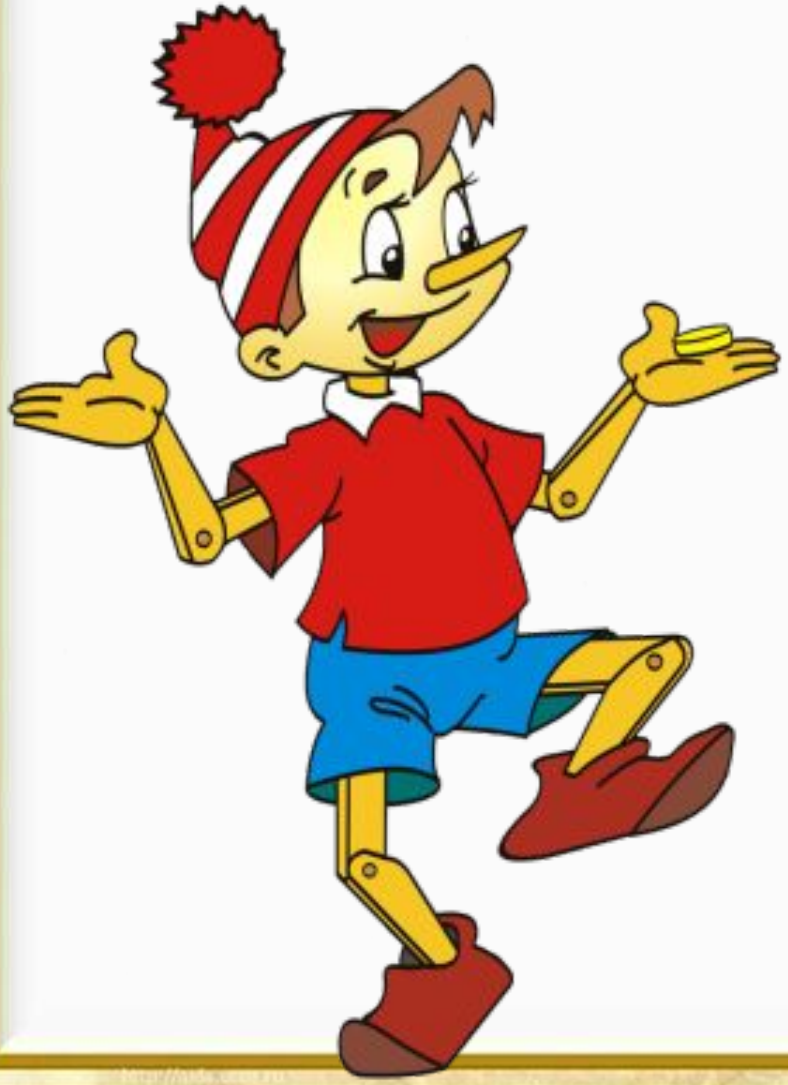

4 – 3 = □	5 – 1 = □	5 □ □ = 3
4 – 1 = □	4 – □ = 2	6 □ □ = 7
5 – 2 = □	3 + □ = 5	8 □ □ = 7
5 – 3 = □	2 + □ = 4	7 □ □ = 8

I

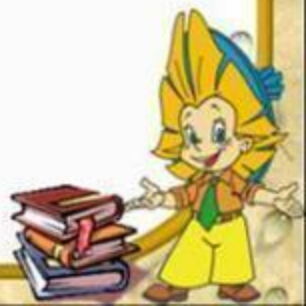

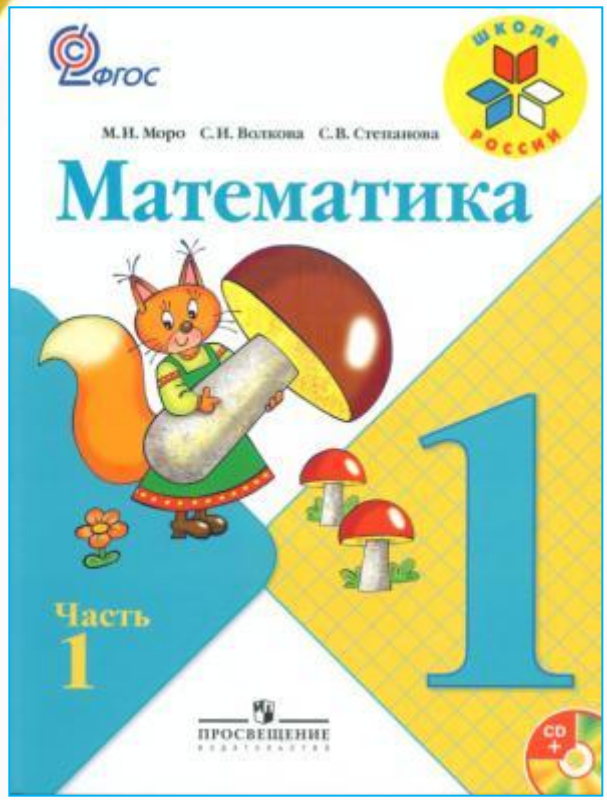

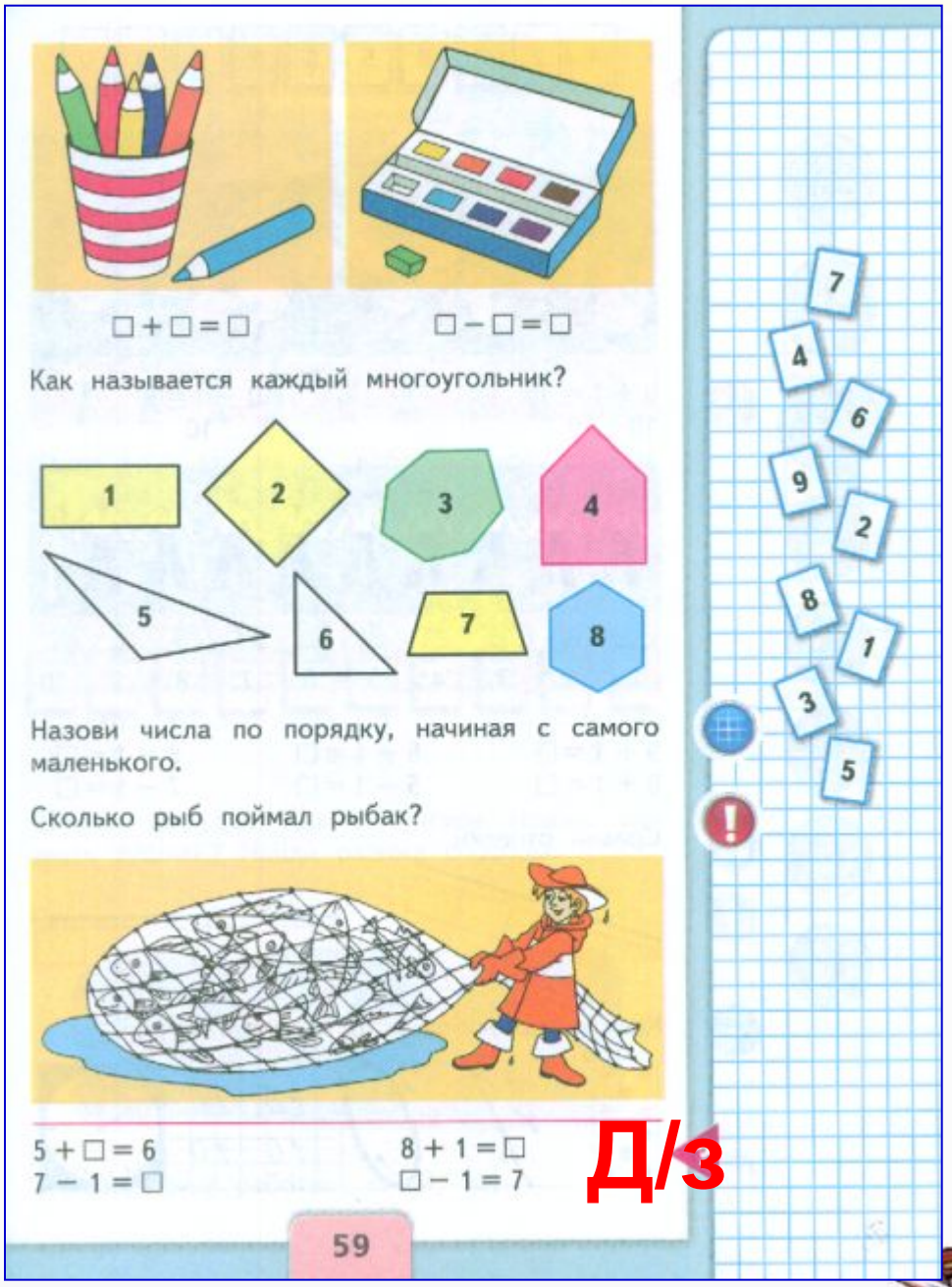

□ + □ = □ □ − □ = □

Как называется каждый многоугольник?

1 2 3 4 5 6 7 8

Назови числа по порядку, начиная с самого маленького.

Сколько рыб поймал рыбак?

5 + □ = 6
7 − 1 = □

8 + 1 = □
□ − 1 = 7

7 4 6 9 2 8 1 3 5

59

Д/з