Восточная Европа.
Страны между Германией и Россией

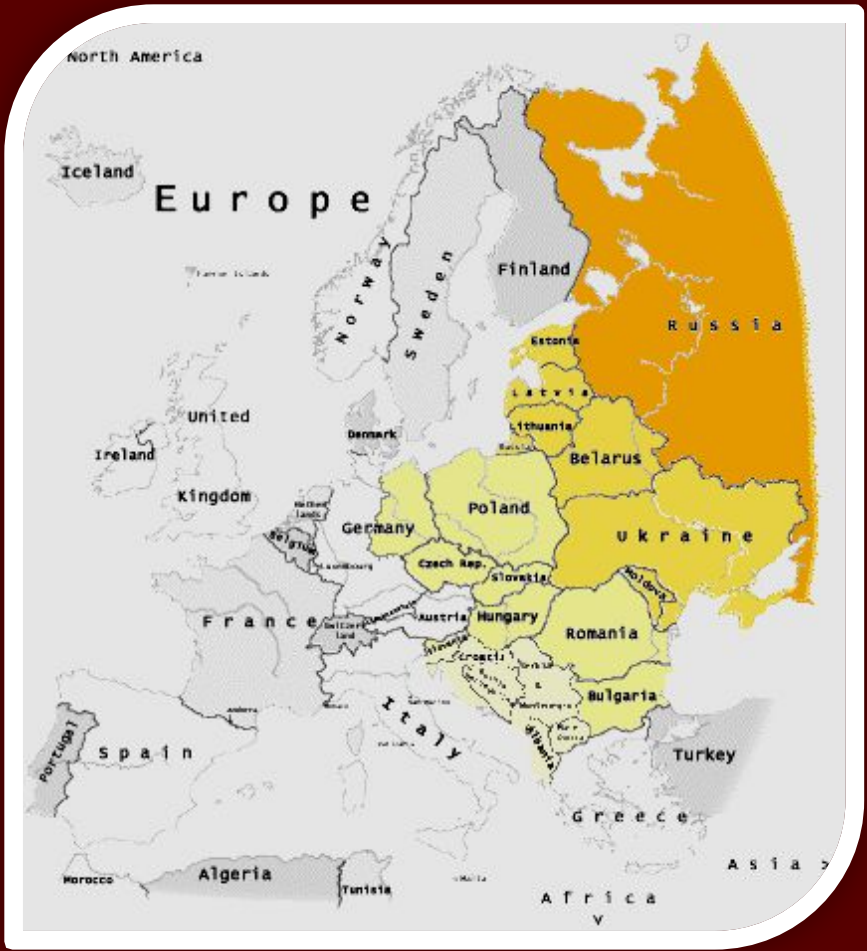

Учитель географии МБОУ СОШ №2 п. Гигант Раменская Т.И.

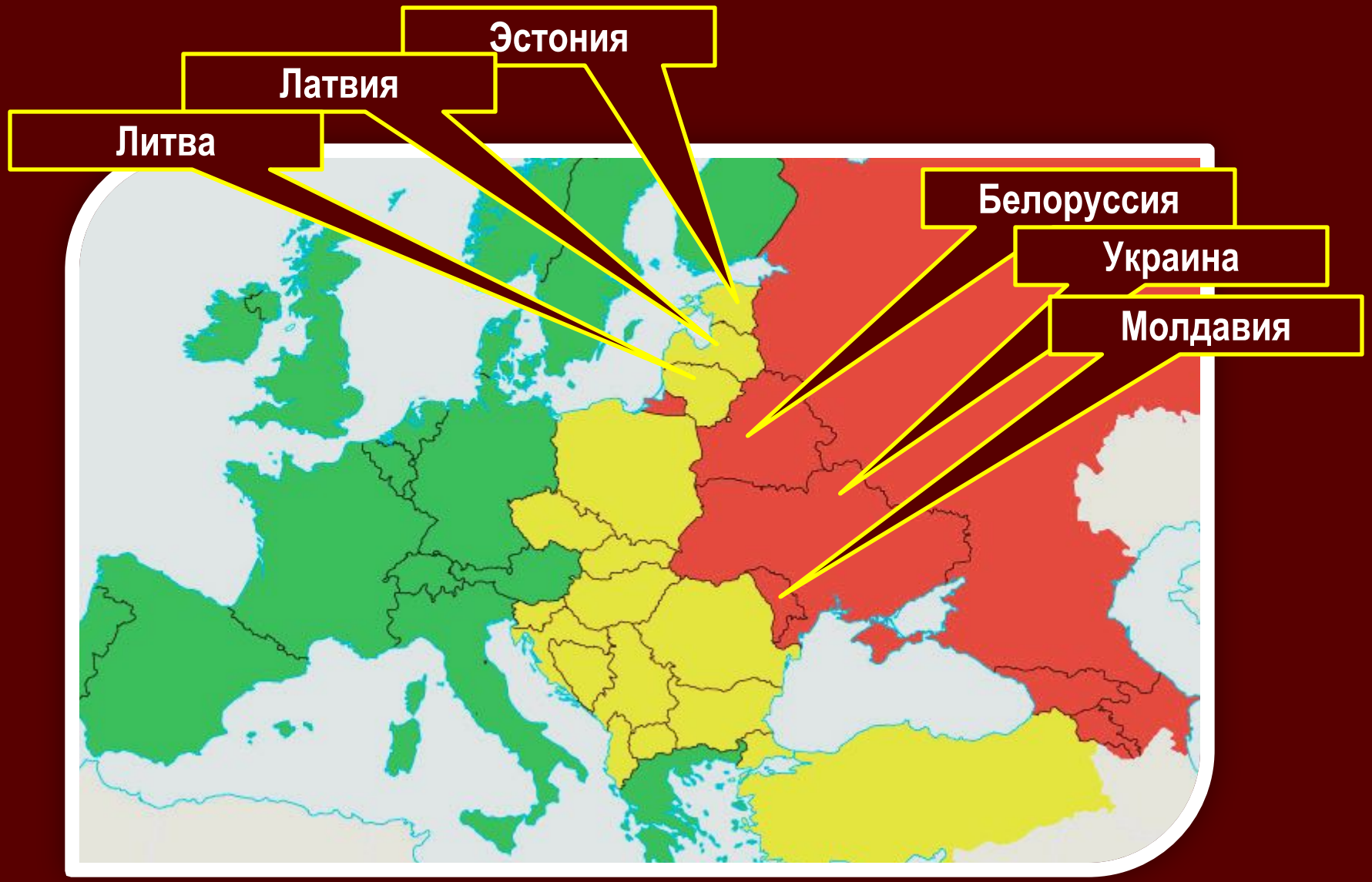

Бывшие республики СССР

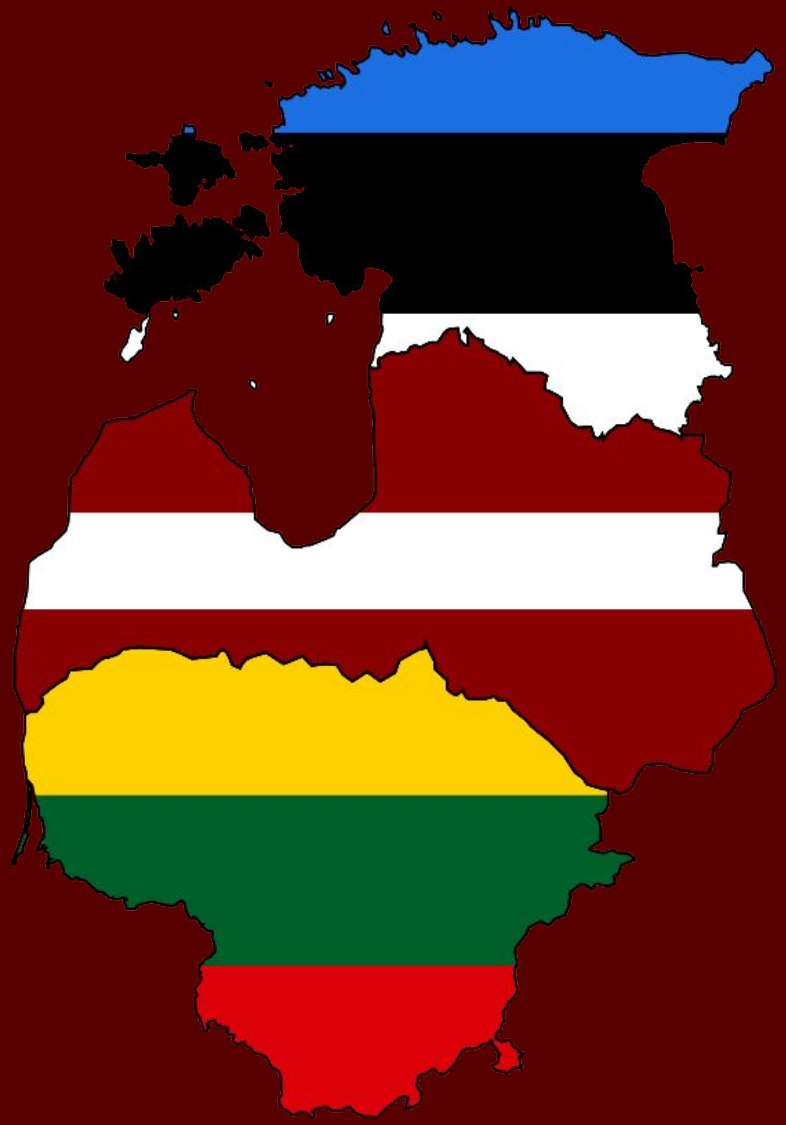

Эстония

Латвия

Литва

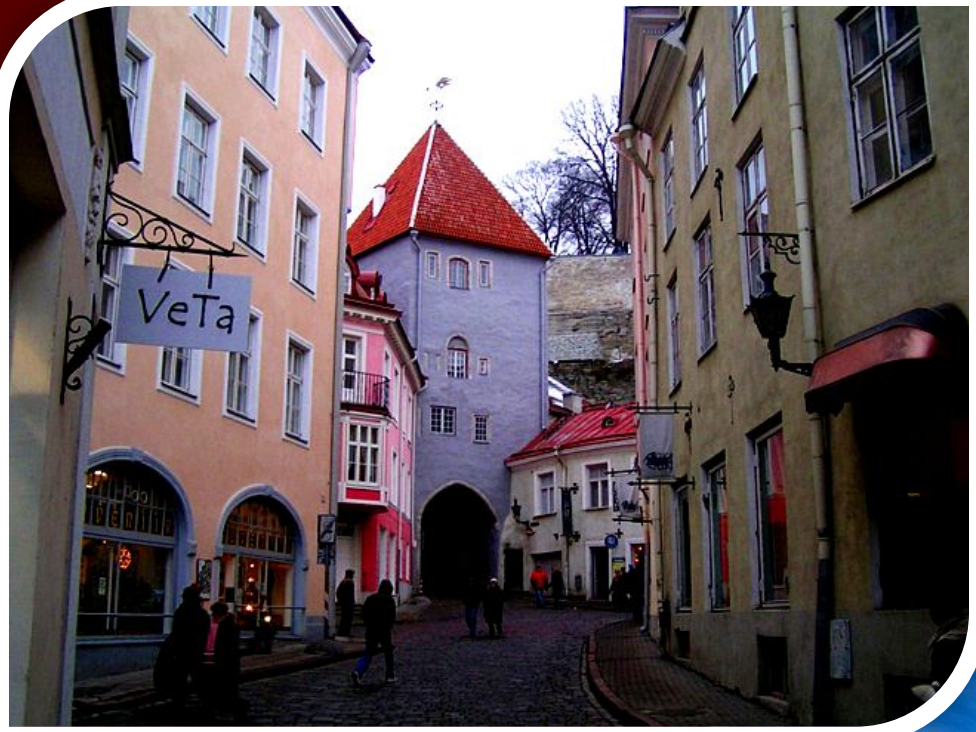

Таллинн

Рига

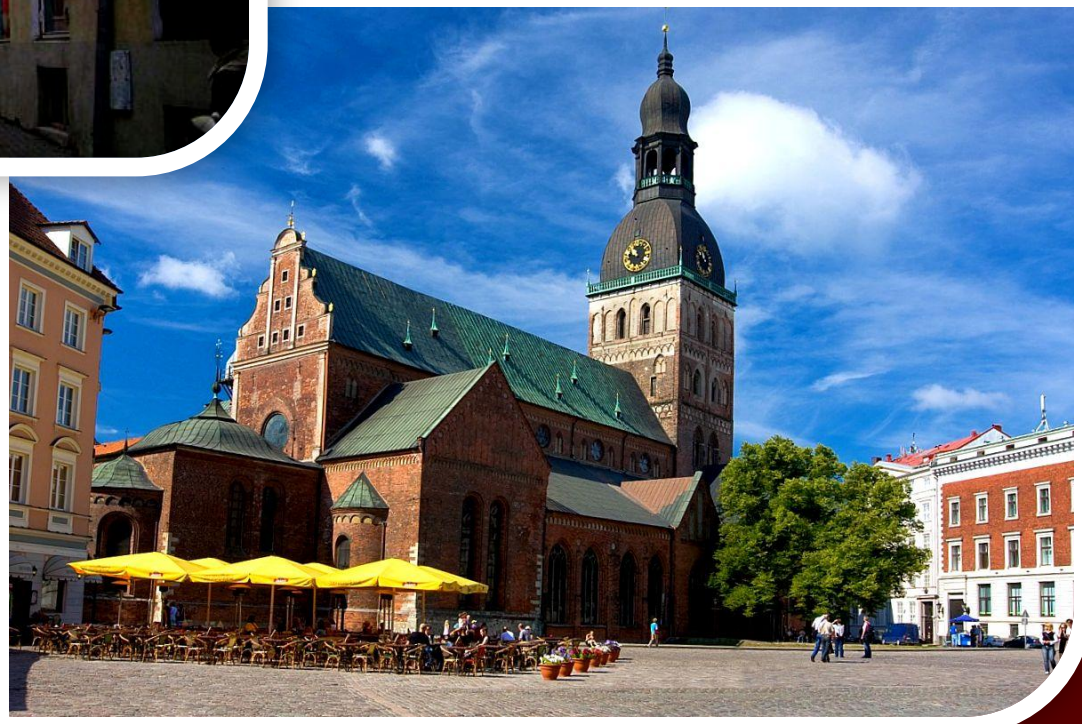

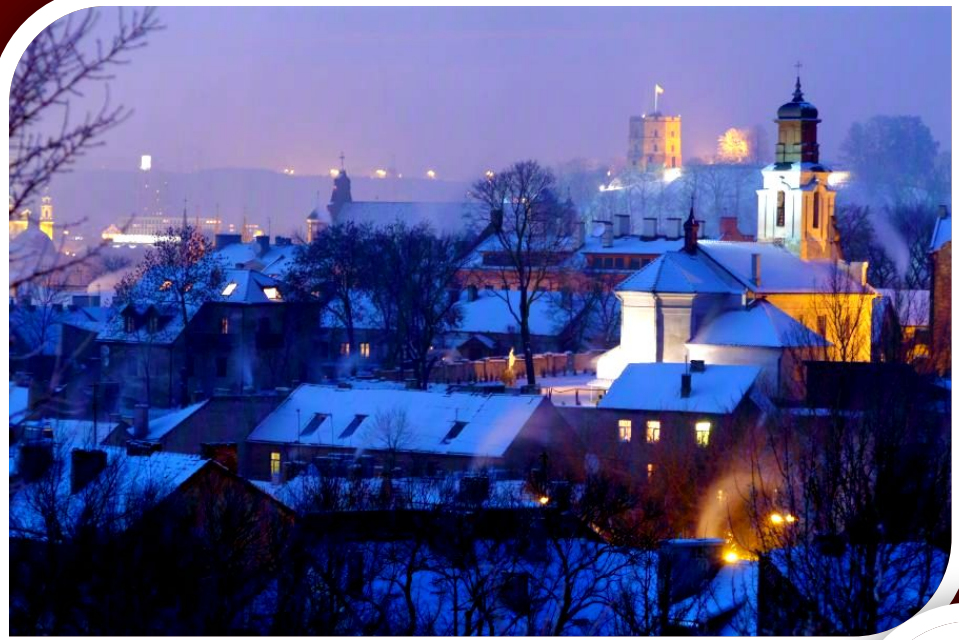

Вильнюс

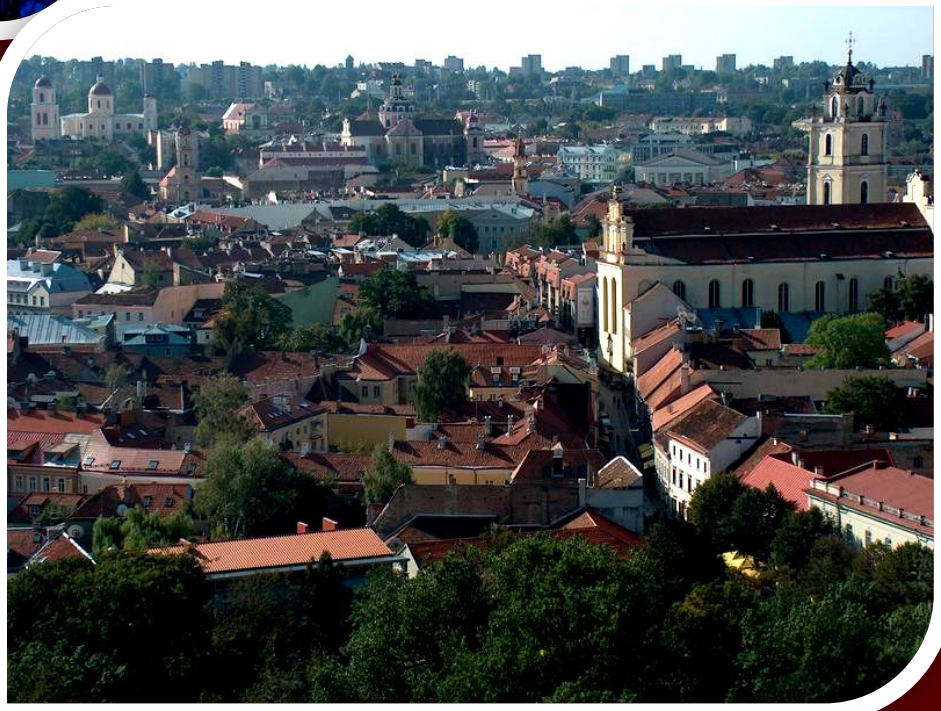

Куршская коса

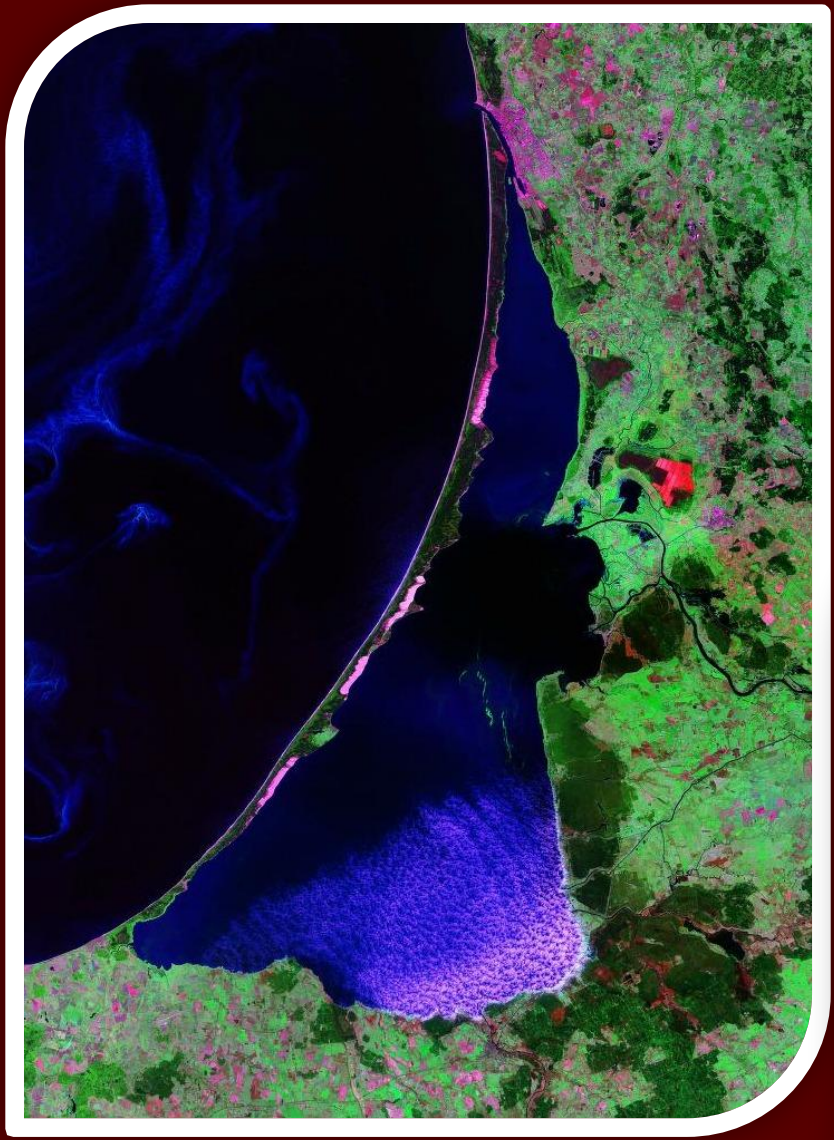

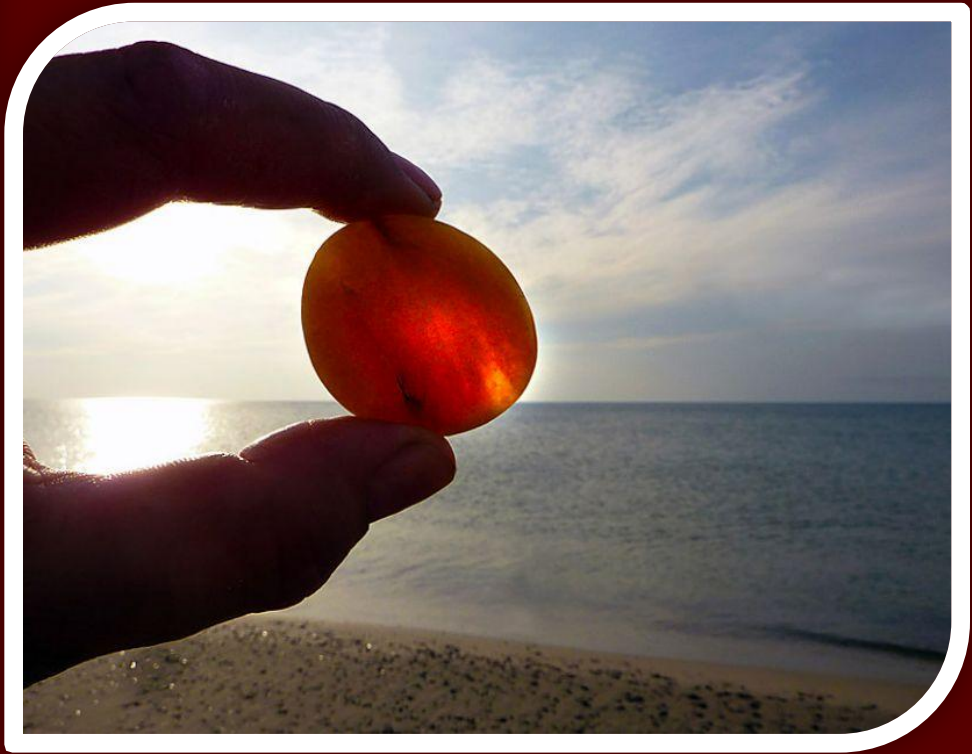

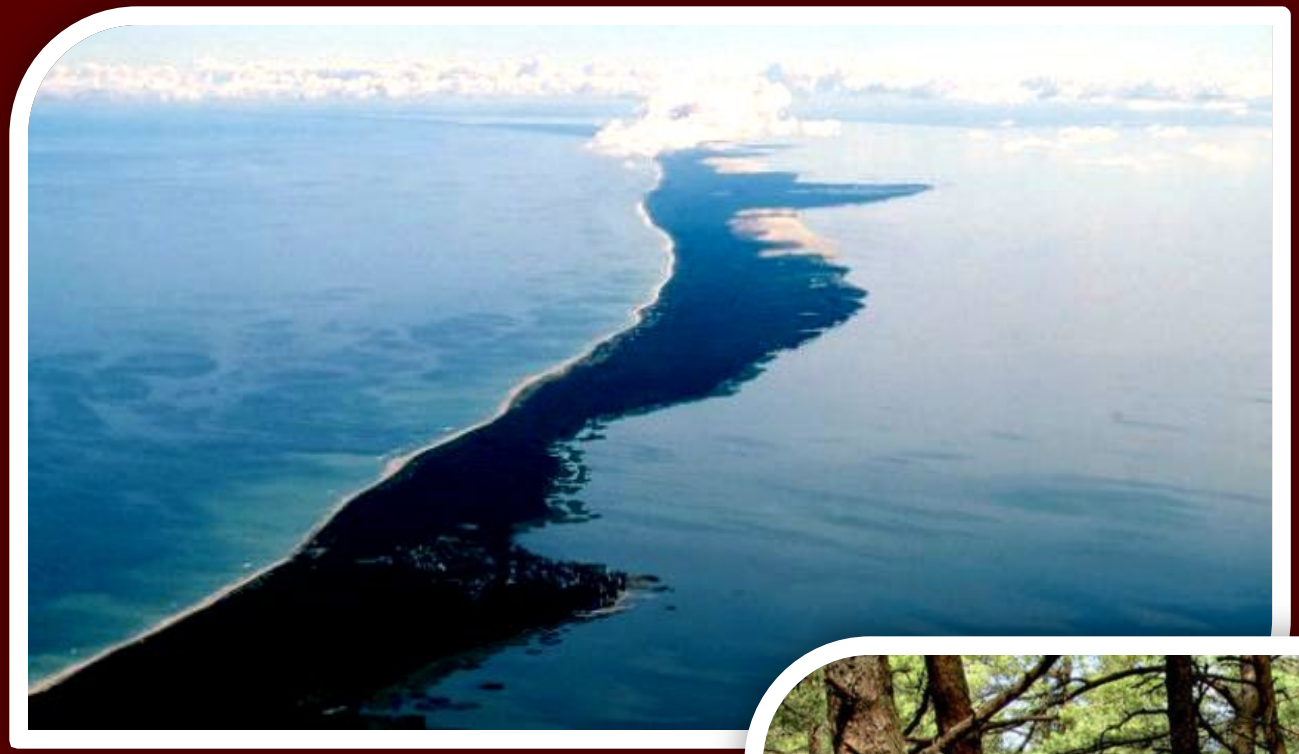

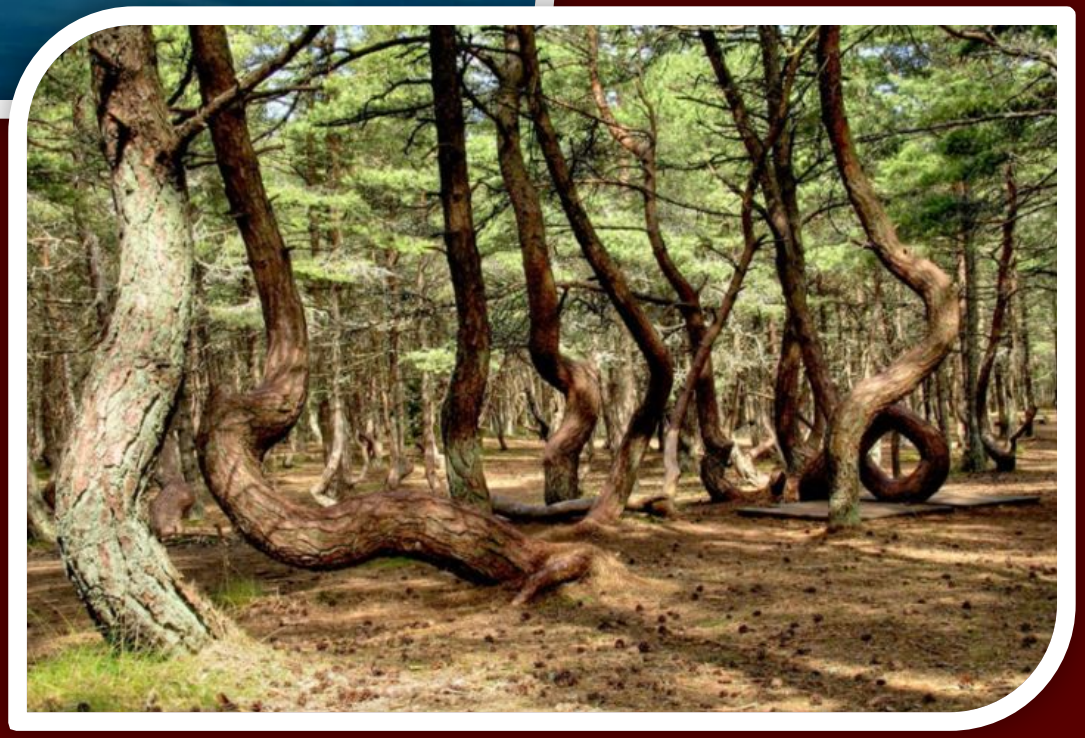

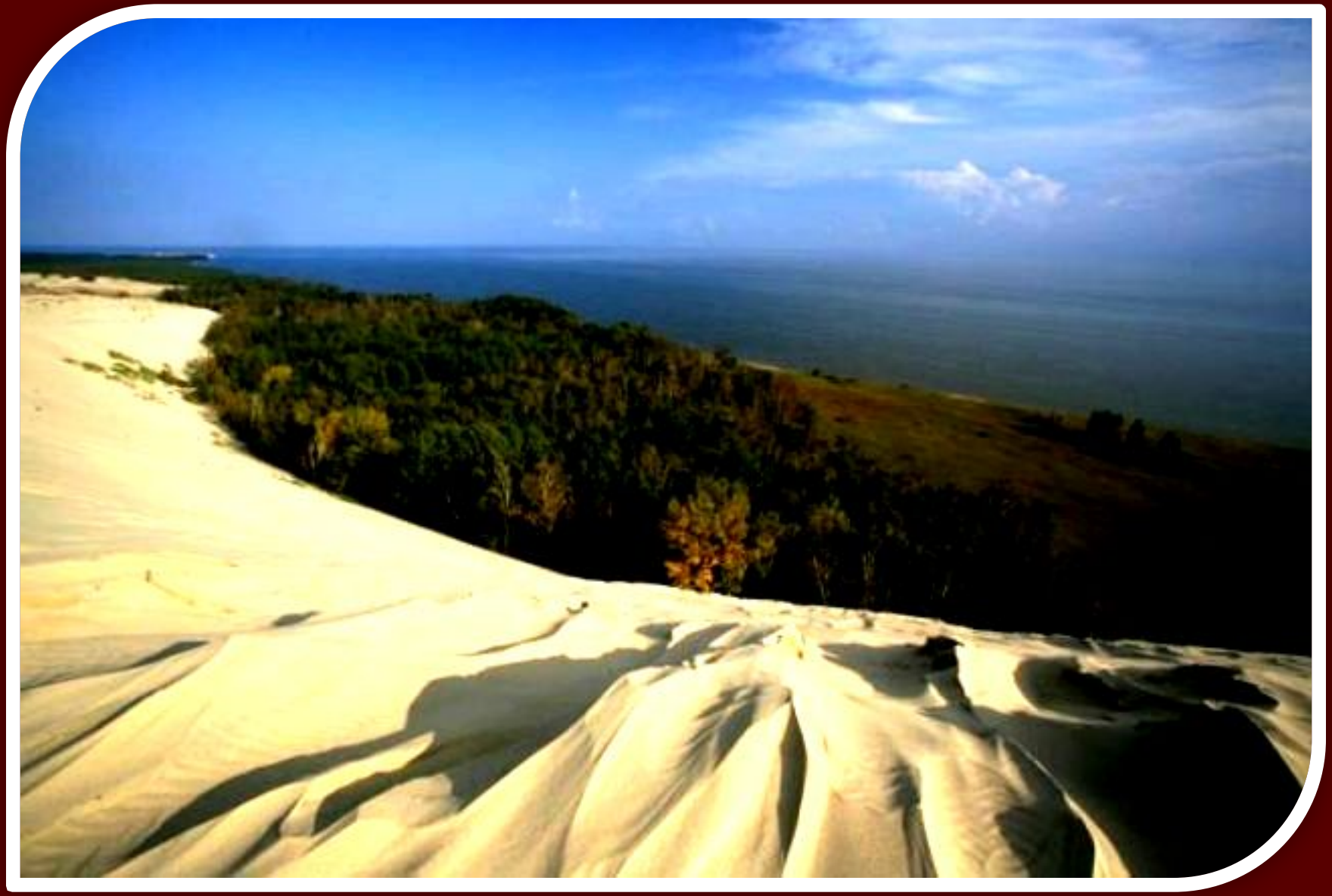

Страны Восточной Европы — ближайшие соседи России.

РАБОТА С ТЕКСТОМ УЧЕБНИКА (§ 24)

1. Прочитайте текст и ответьте на вопросы:

I.

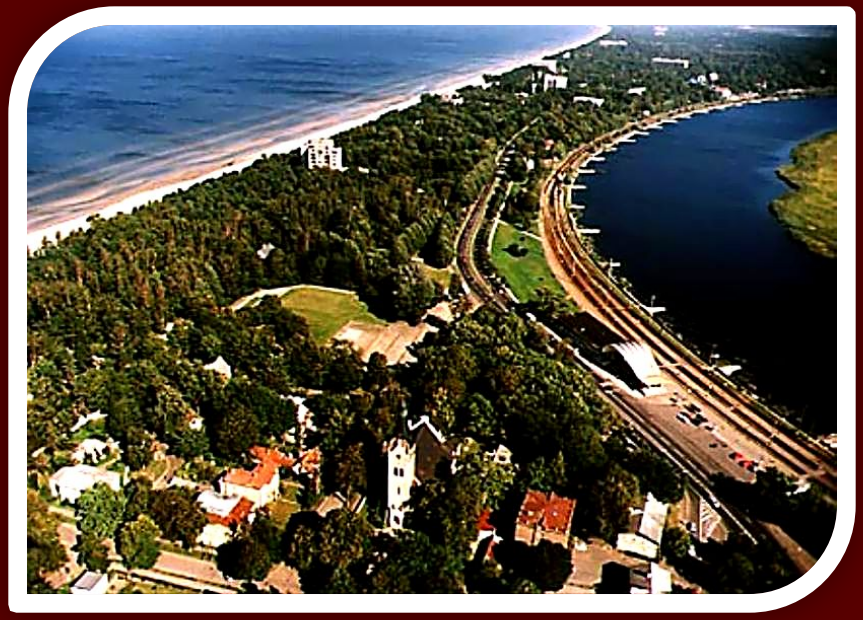

Вся территория этой республики находится в пределах равнины. Крупнейшая река страны протекает по территории ещё двух стран-соседей. У устья этой реки расположена столица страны. К западу от устья на 30 км вдоль песчаного морского берега вытянулся город-курорт.

1)Как называется эта страна?

2)Как называется крупнейшая река страны? По территории, каких государств она ещё протекает?

3)Как называется столица страны?

4)Как называется город-курорт, расположенный рядом со столицей?

II. По территории страны протекают две крупные реки. На берегах одной из них располагается столица страны. Другая река берет начало в соседней стране, а в своём нижнем течении она является границей с другой соседней страной. На севере страны, вблизи устьев важнейших рек, расположены портовые города, в Средние века входившие в Ганзейский союз. На юге большое скопление городов возникло вокруг шахт угольного бассейна.

1)Как называется страна, о которой идёт речь?
2)Как называются крупные реки, протекающие по её территории?
3)О каких странах-соседях данного государства идёт речь в тексте?
4)На территории какой страны также существовали города, входившие в Ганзейский союз?

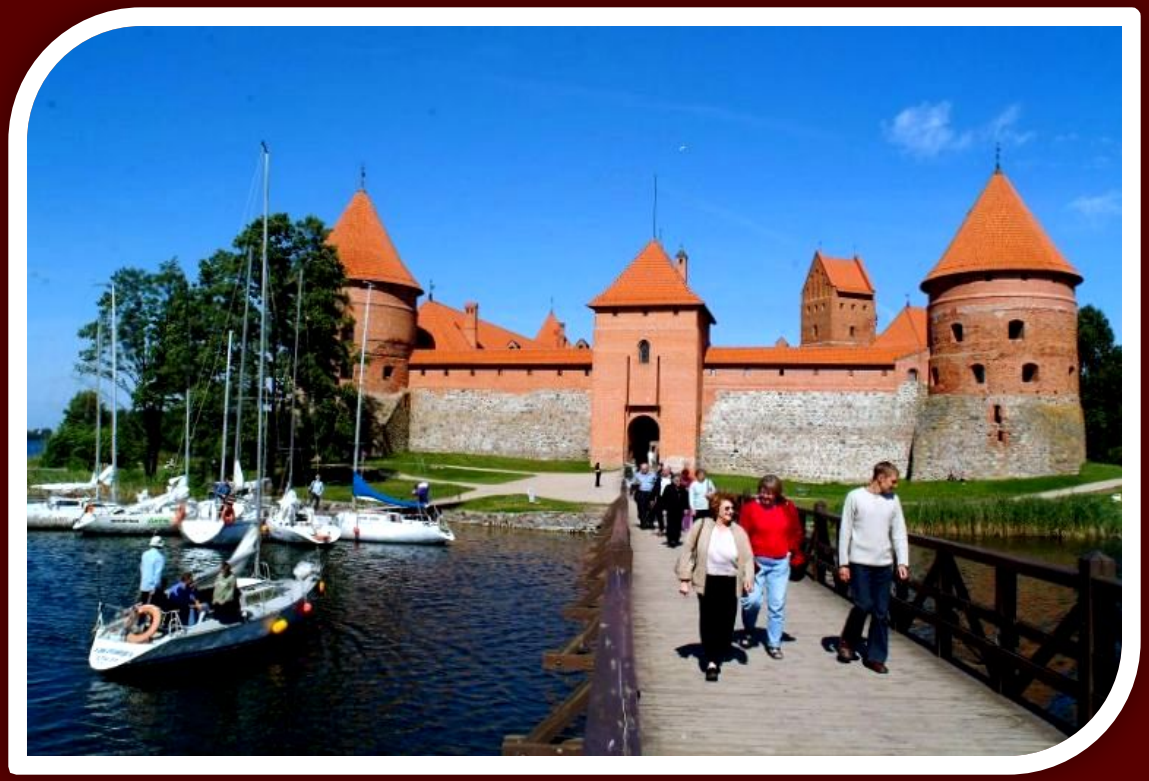

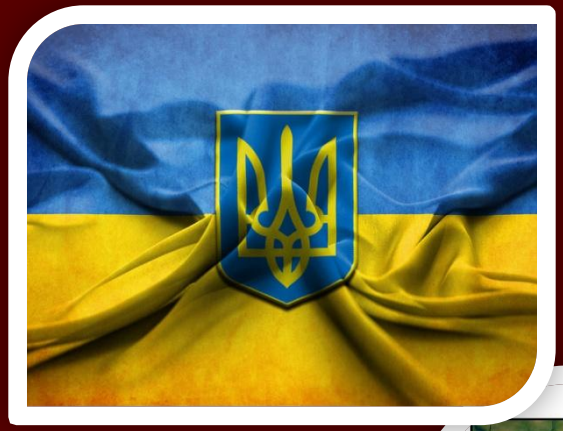

Украина

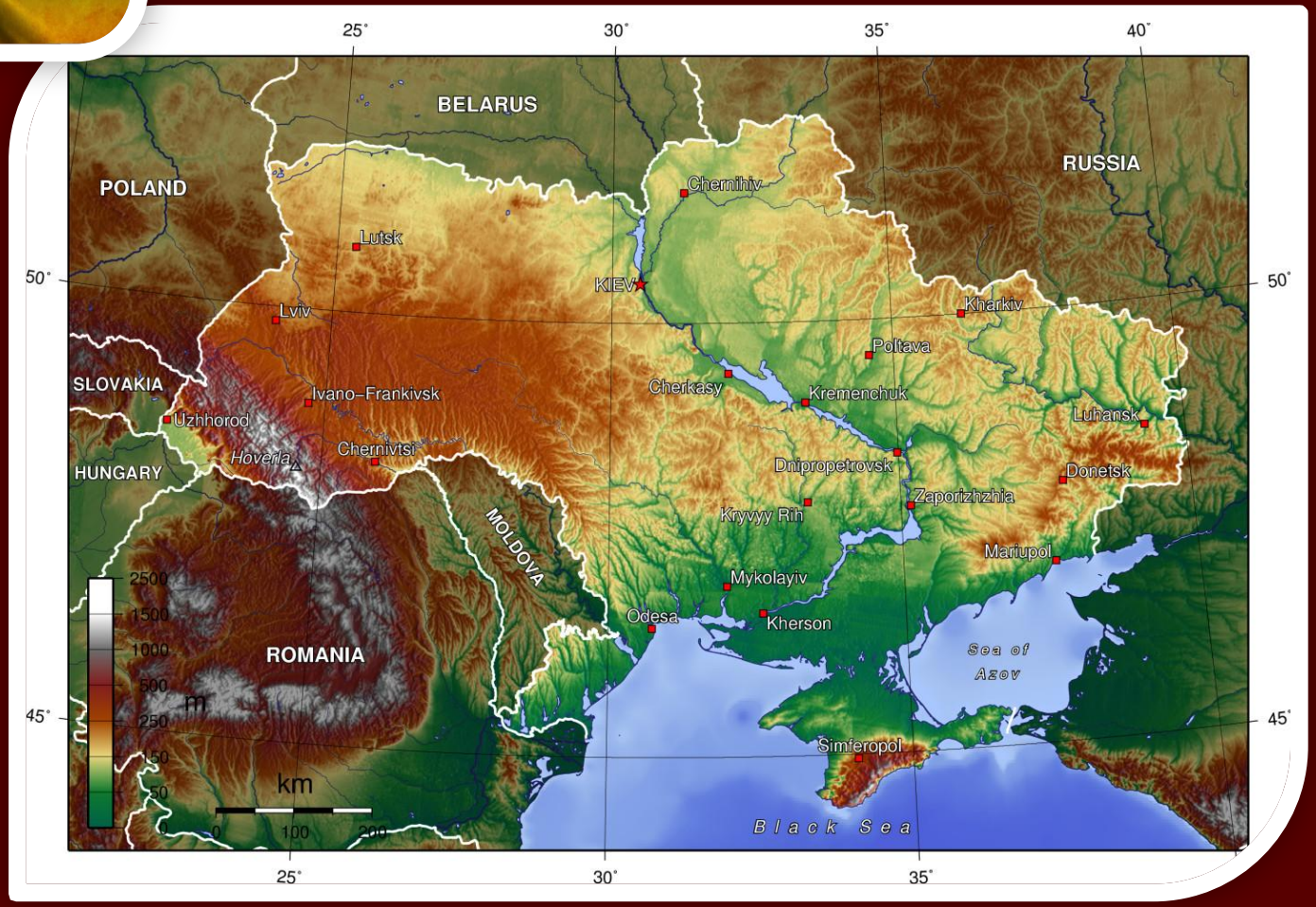
25°
30°
35°
40°
50°
45°
BELARUS
RUSSIA
POLAND
SLOVAKIA
HUNGARY
ROMANIA
MOLDOVA
Chernihiv
Lutsk
KIEV
Lviv
Kharkiv
Poltava
Cherkasy
Kremenchuk
Ivano–Frankivsk
Uzhhorod
Hoverla
Chernivtsi
Luhansk
Dnipropetrovsk
Donetsk
Zaporizhzhia
Kryvyy Rih
Mariupol
Mykolayiv
Odesa
Kherson
Sea of Azov
Simferopol
Black Sea
2500
1500
1000
500
250
150
50
m
km
0
100
200

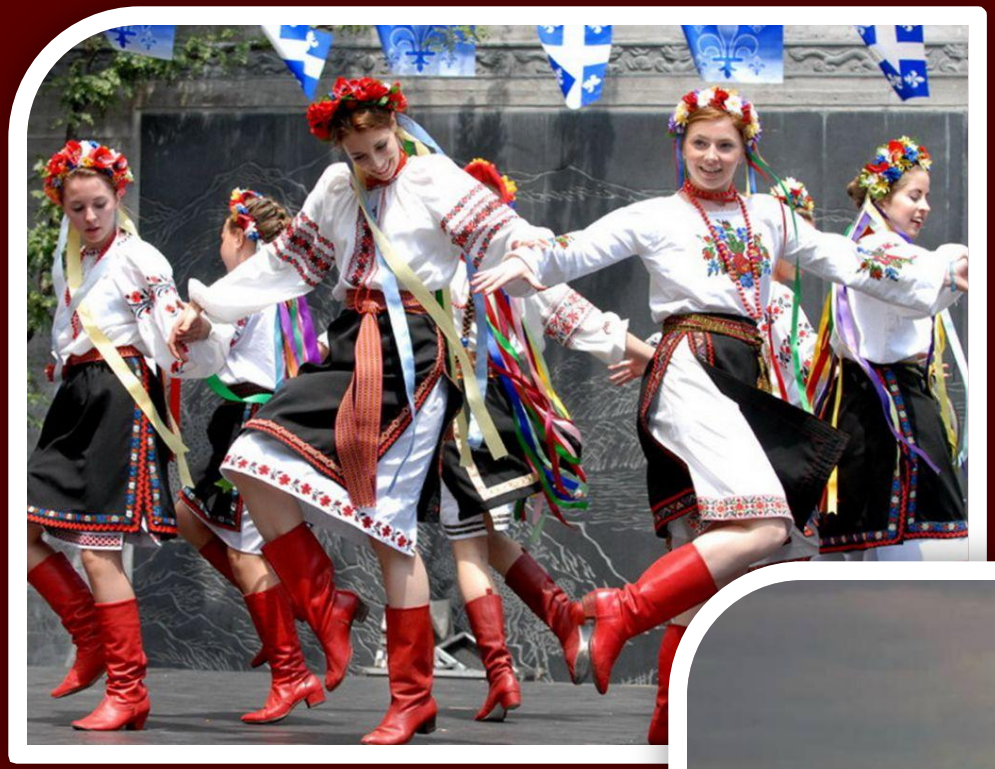

Киев

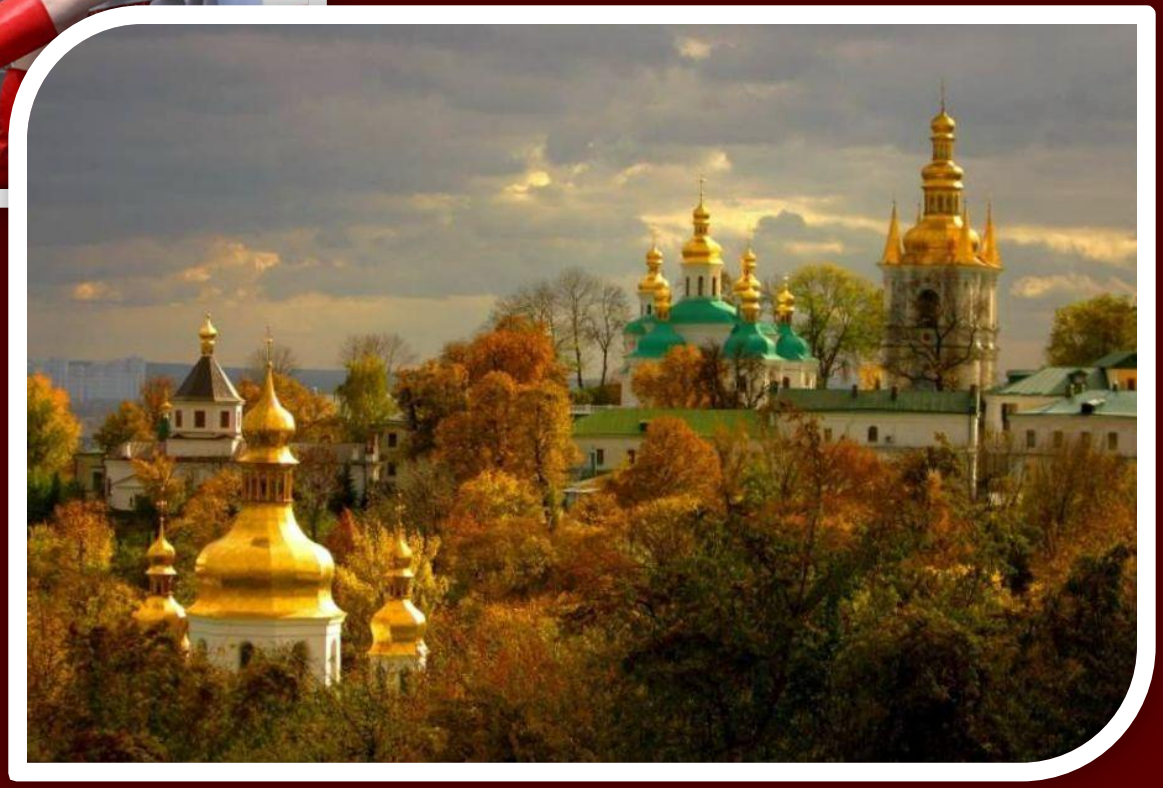

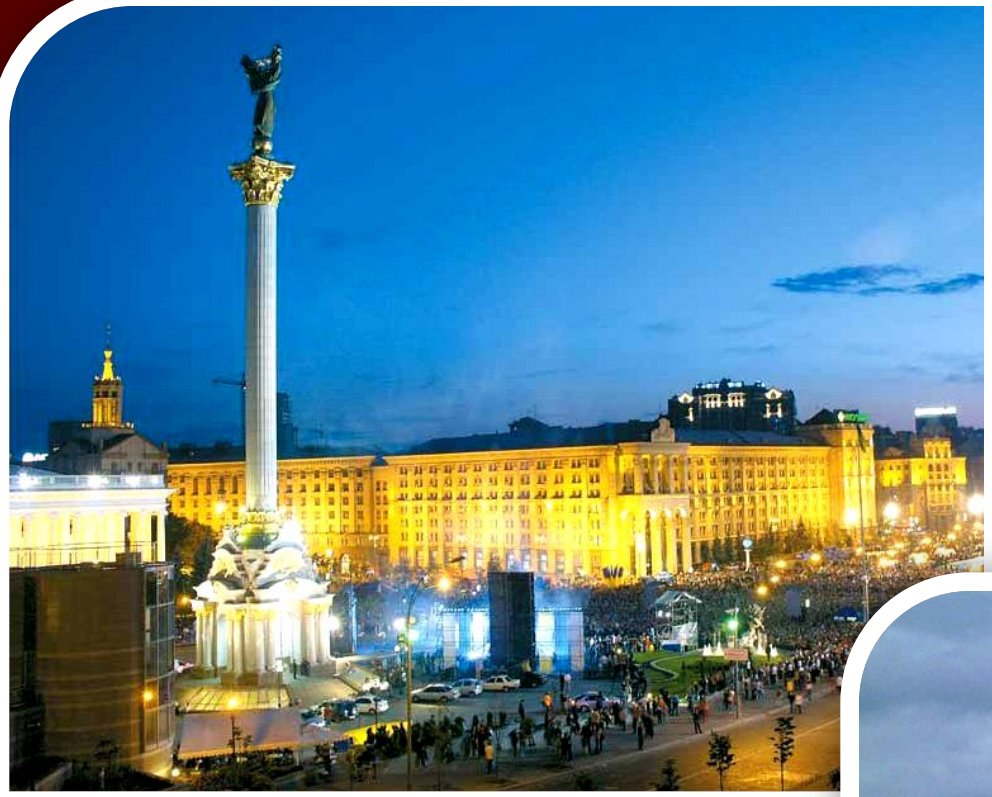

Киев

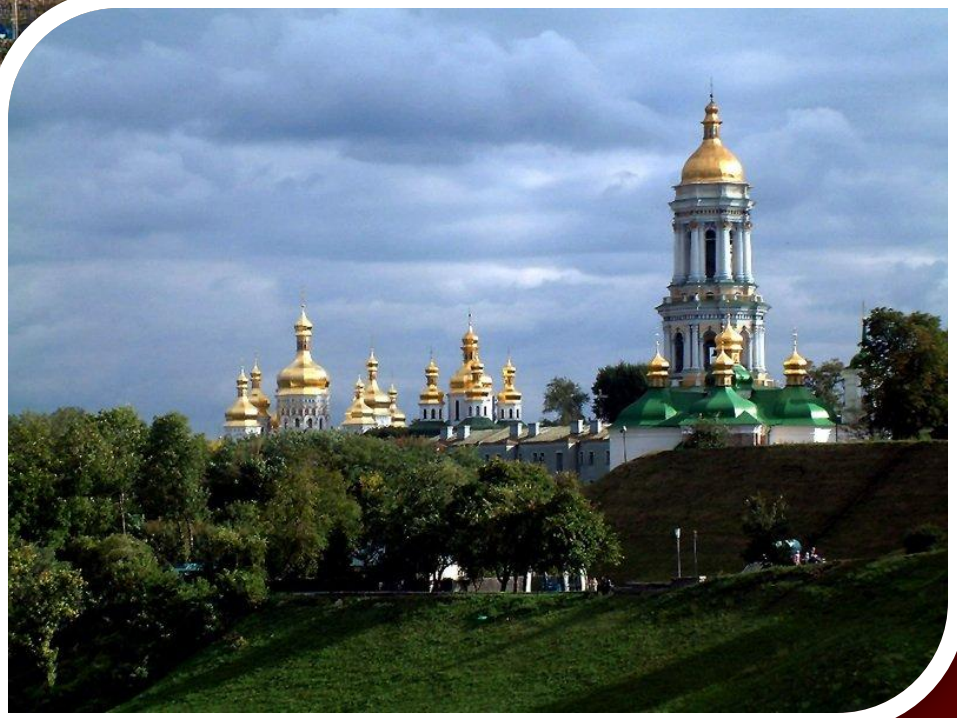

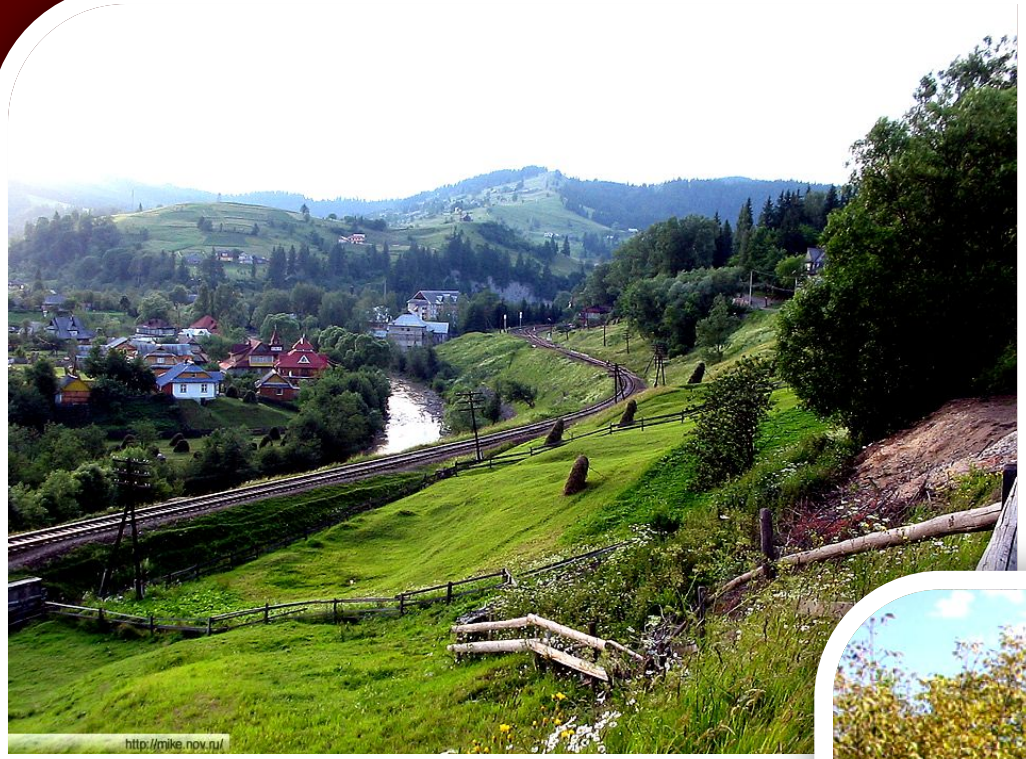

Карпаты

Музей «Пирогово»

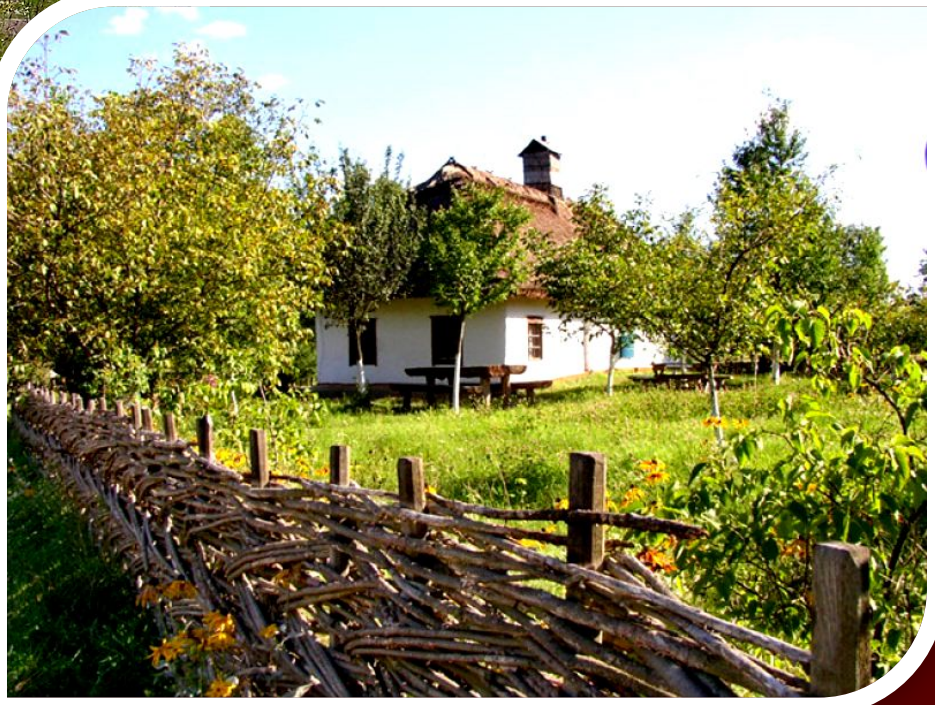

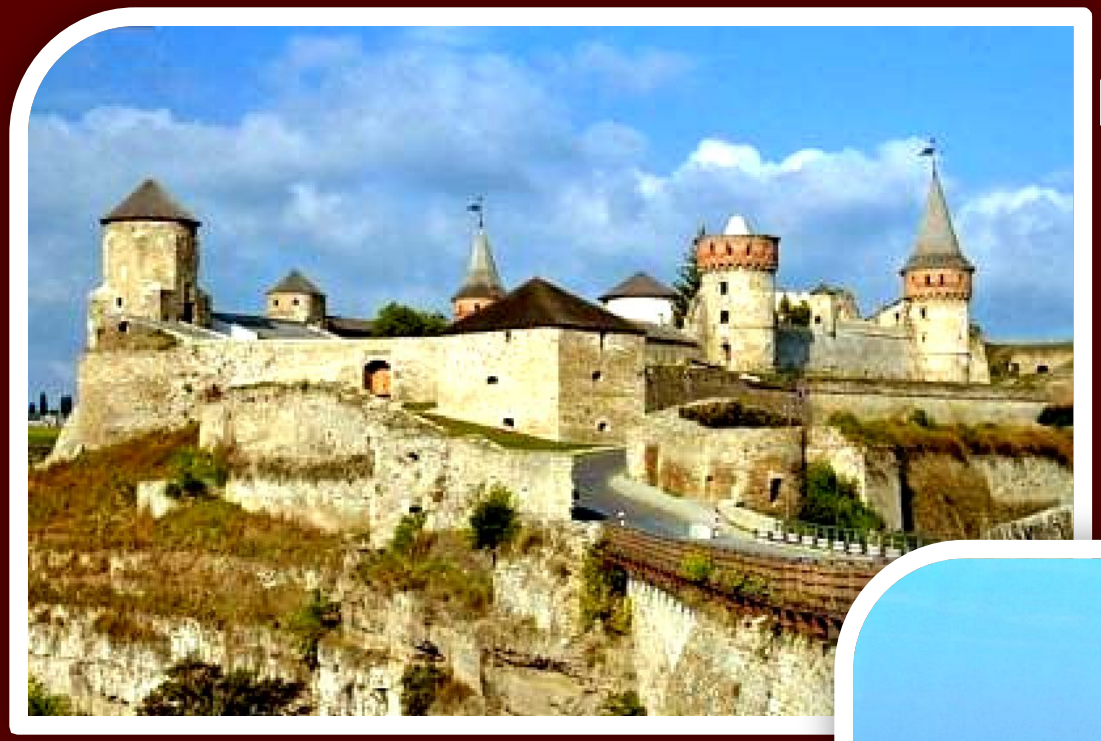

Каменец-Подольский

Херсонес

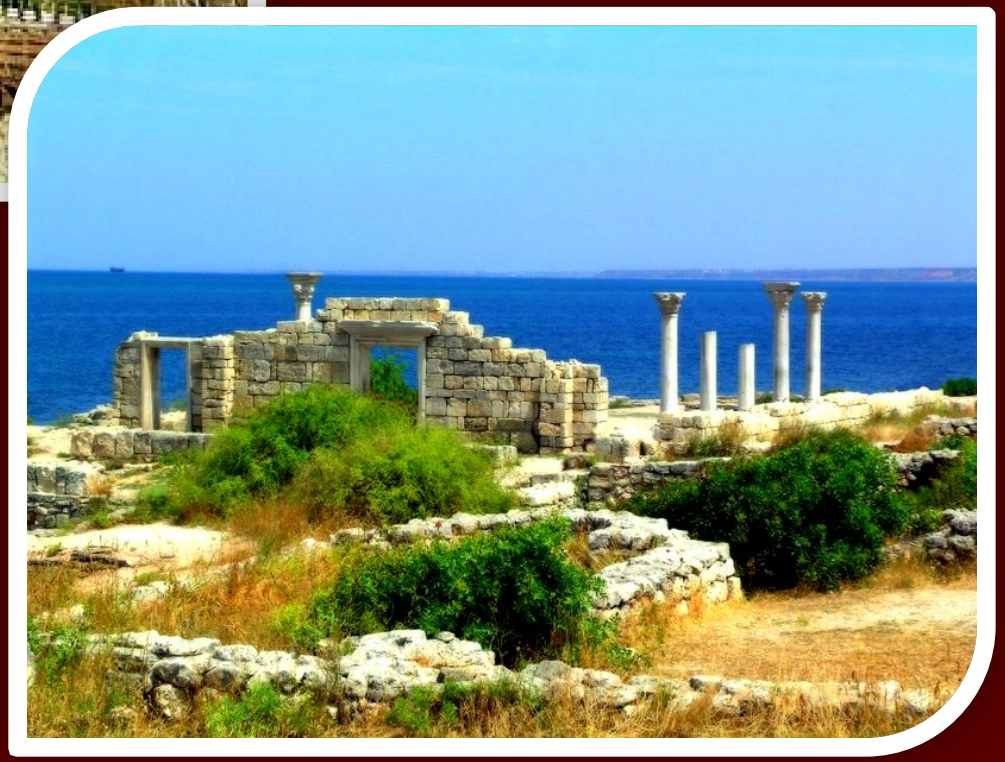

Беларусь

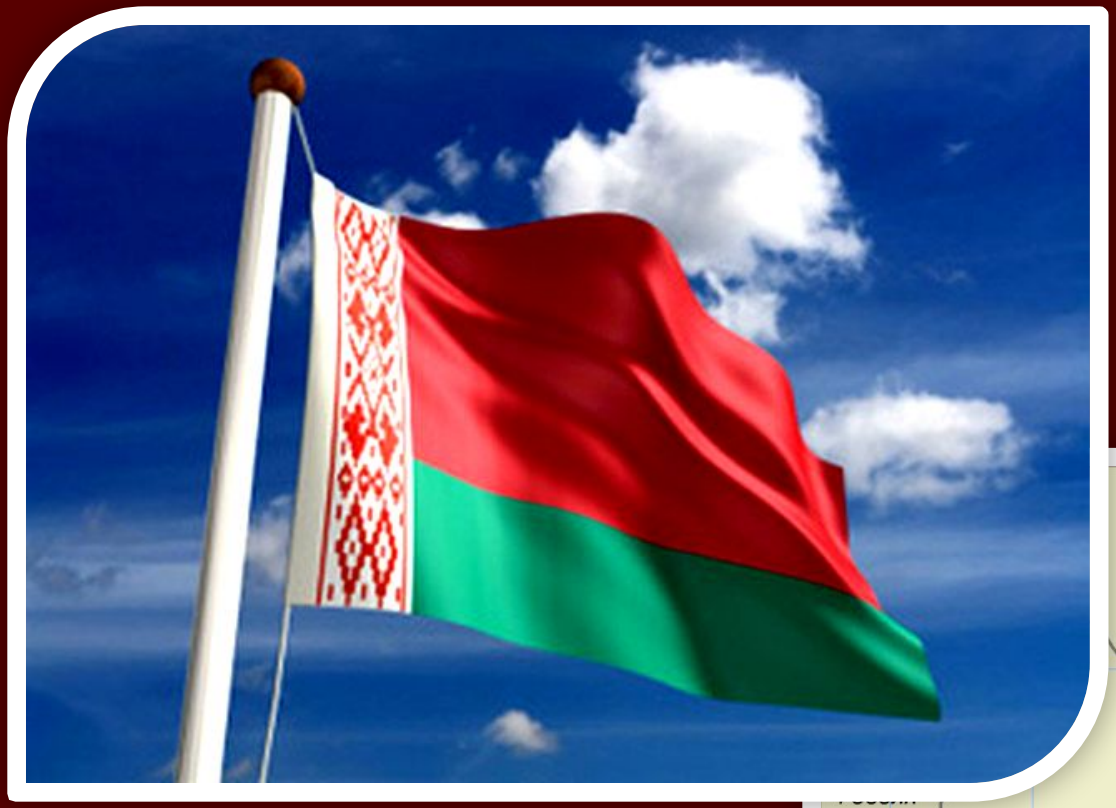

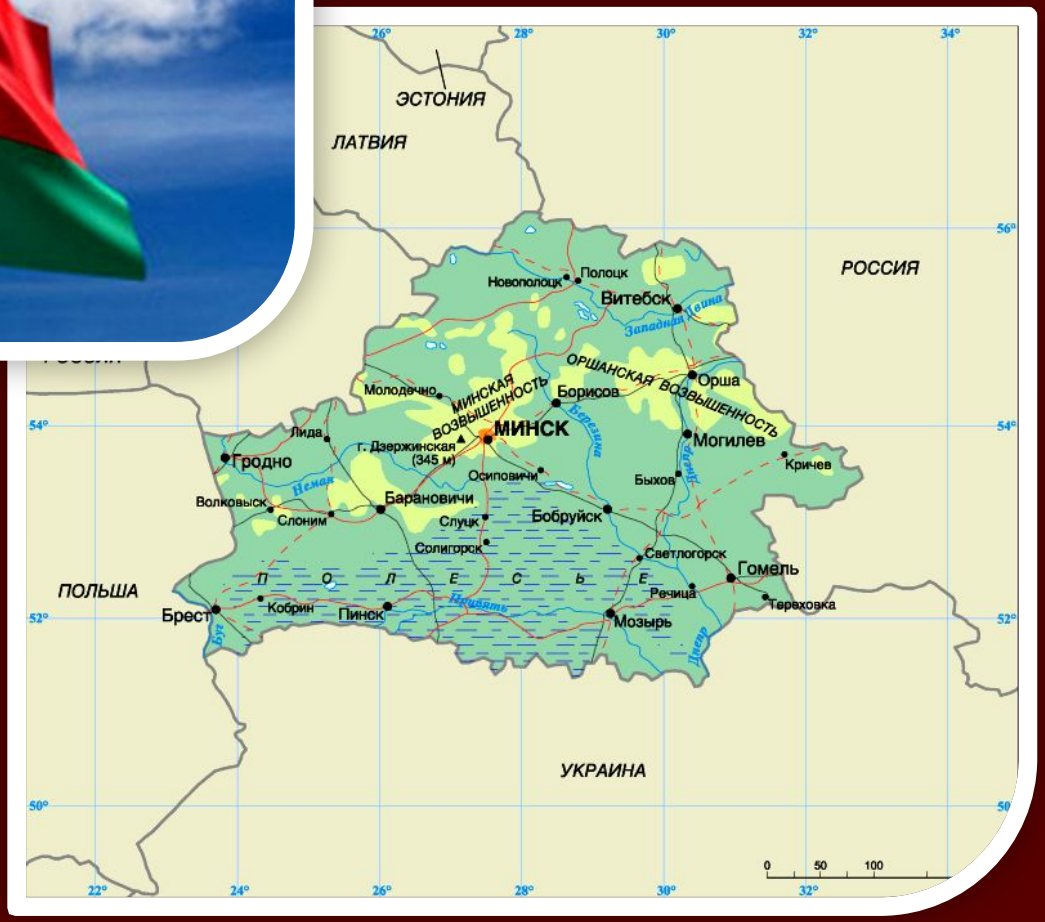
ЭСТОНИЯ
ЛАТВИЯ
РОССИЯ
ПОЛЬША
УКРАИНА
Новополоцк
Полоцк
Витебск
Западная Двина
ОРШАНСКАЯ ВОЗВЫШЕННОСТЬ
Орша
Молодечно
МИНСКАЯ ВОЗВЫШЕННОСТЬ
Борисов
Березина
МИНСК
Могилев
Лида
г. Дзержинская (345 м)
Гродно
Неман
Осиповичи
Быхов
Днепр
Кричев
Волковыск
Барановичи
Слоним
Слуцк
Бобруйск
Солигорск
Светлогорск
Гомель
П О Л Е С Ь
Е
Речица
Тереховка
Брест
Кобрин
Пинск
Припять
Мозырь
Буг
Сож
0 50 100

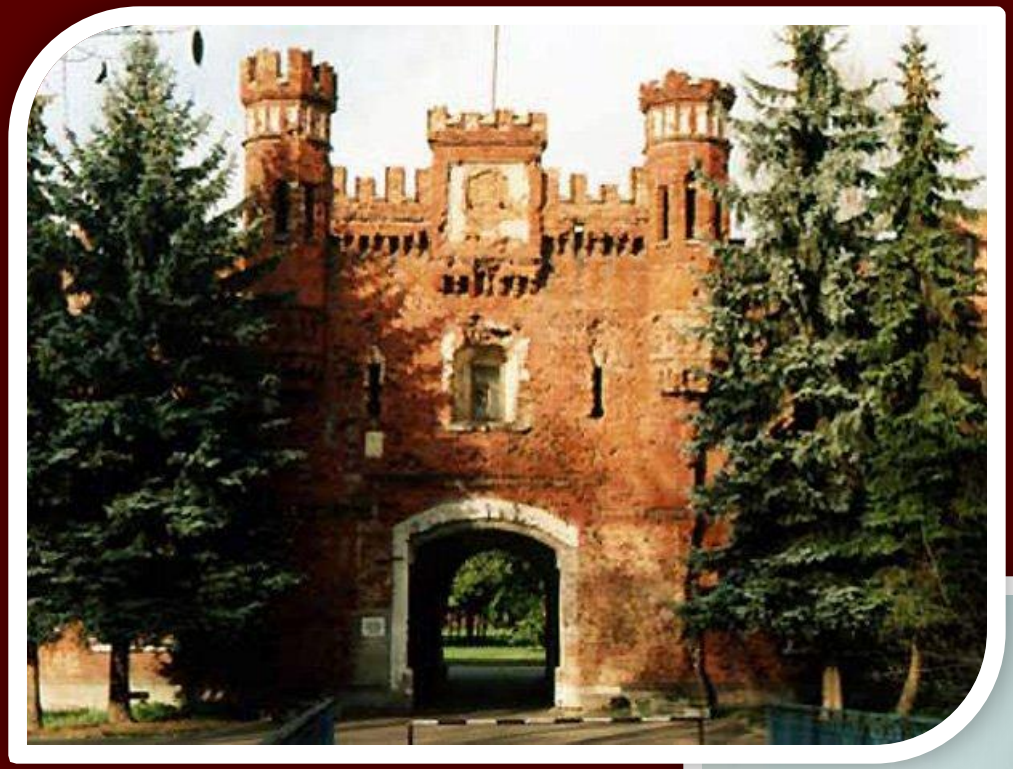

Брестская крепость

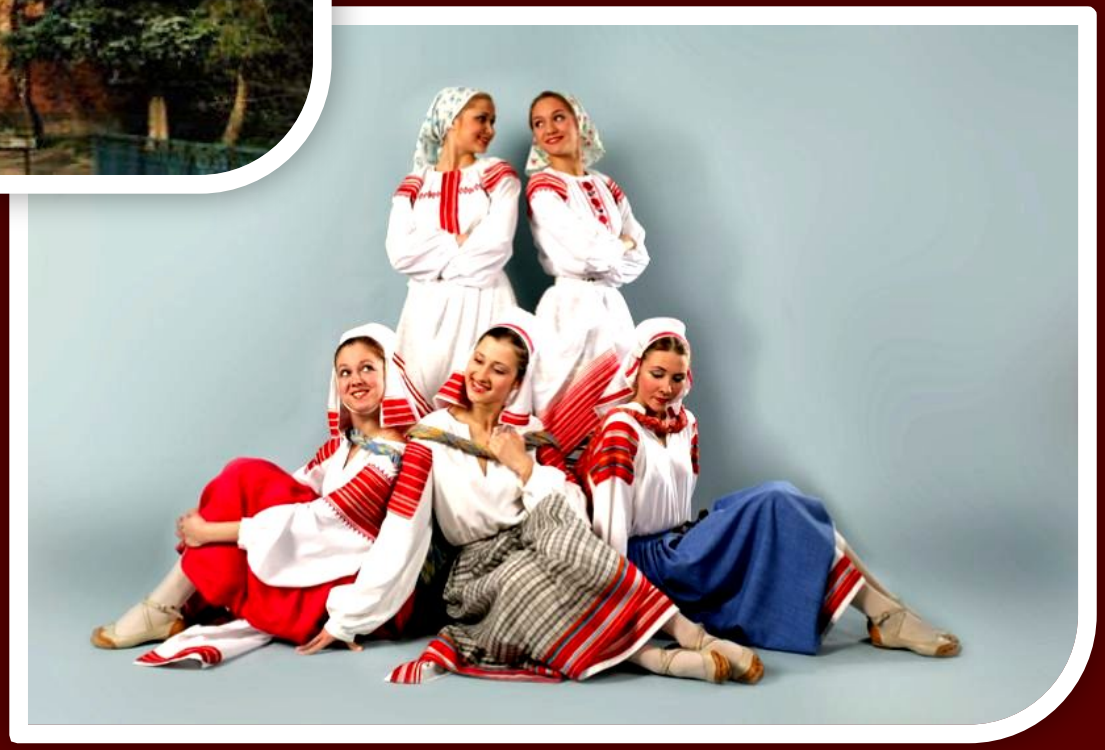

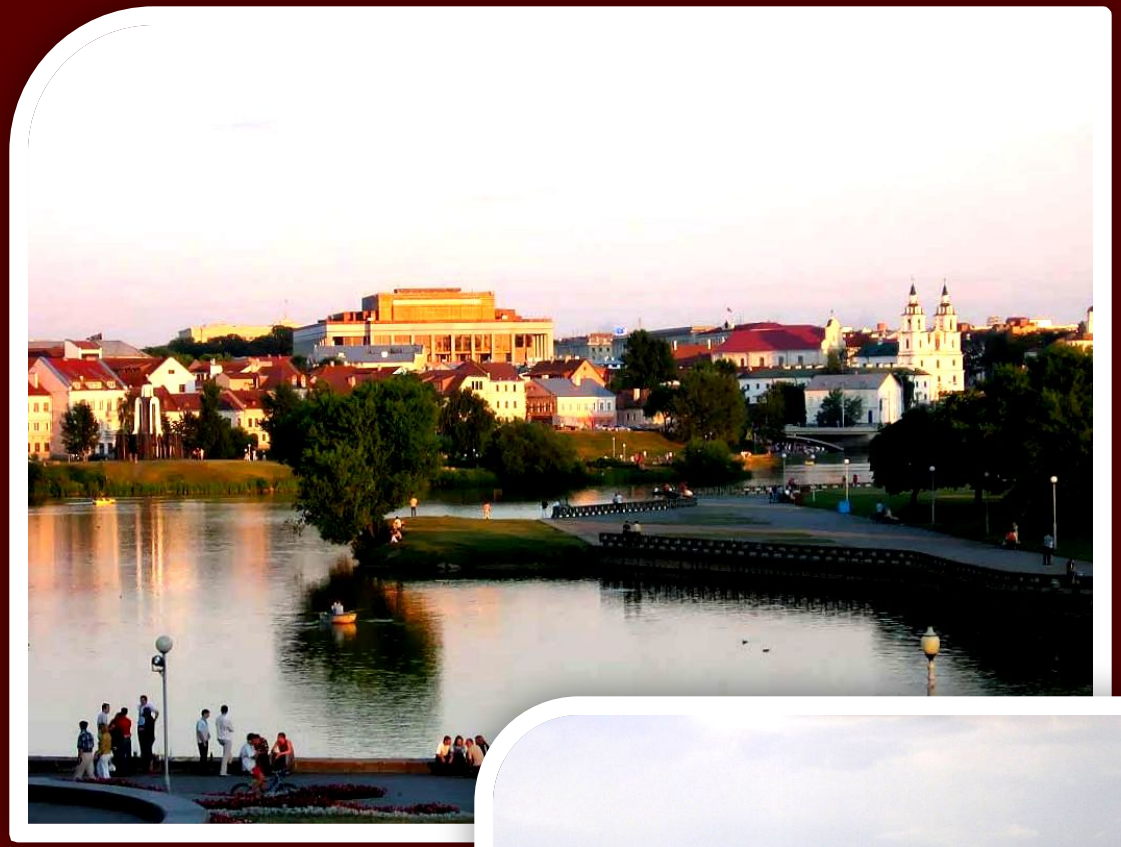

Минск

Гродно

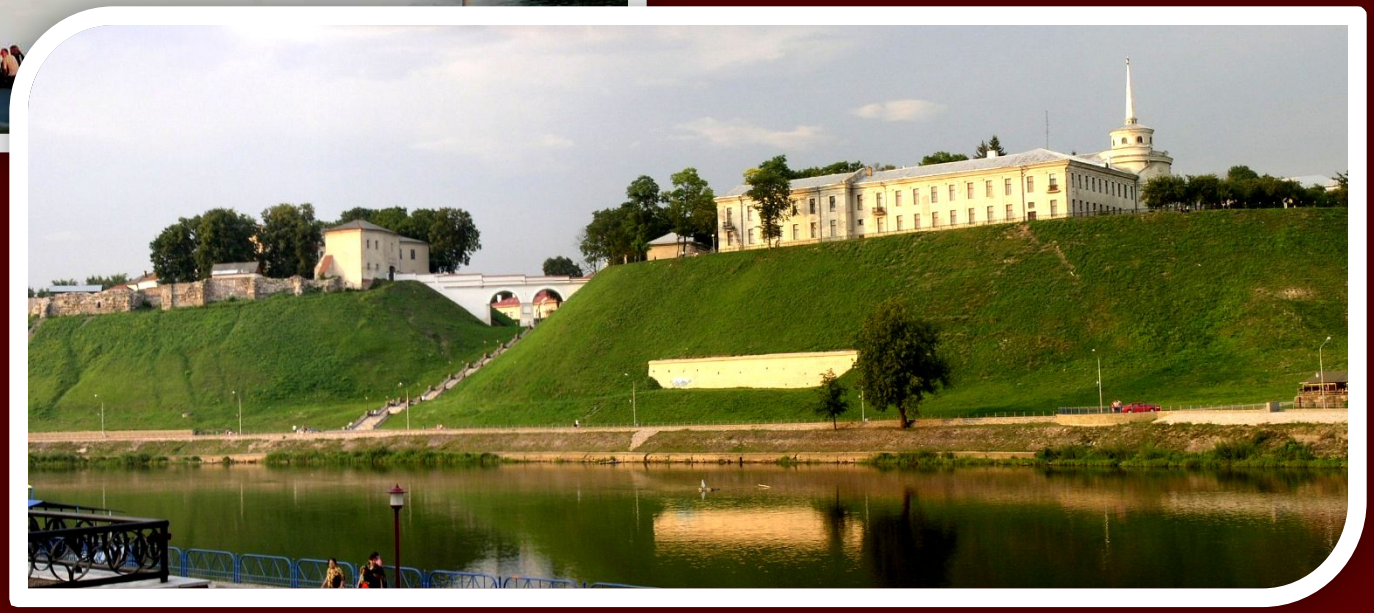

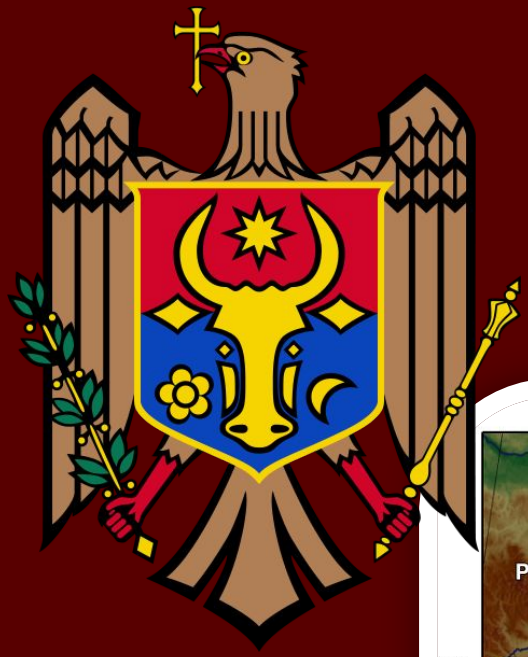

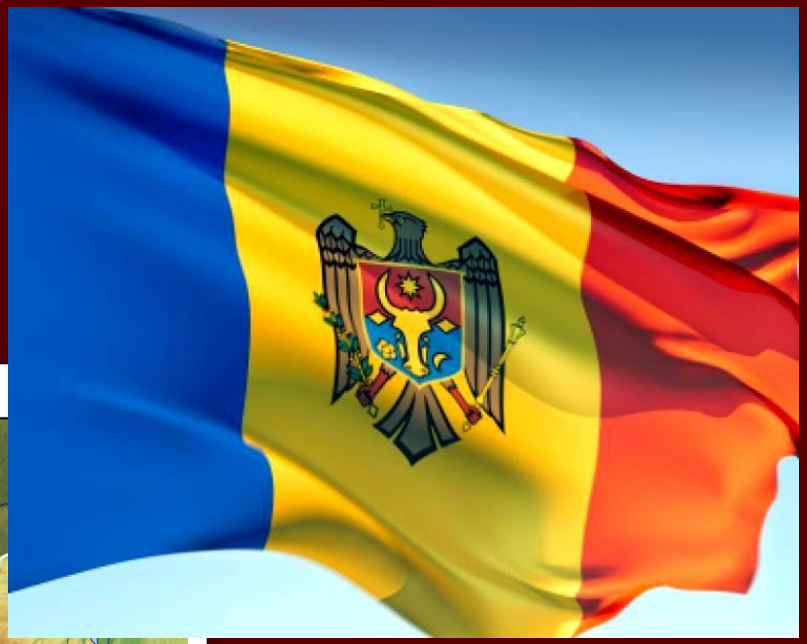

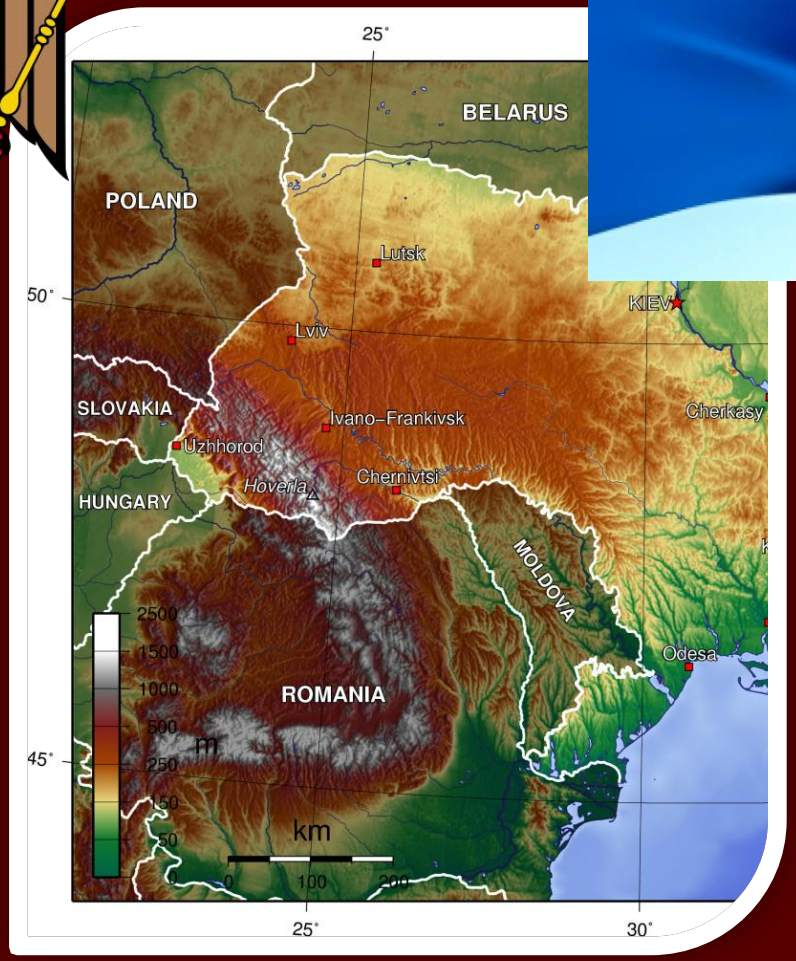
25°
BELARUS
POLAND
Lutsk
50°
KIEV
Lviv
SLOVAKIA
Ivano–Frankivsk
Cherkasy
Uzhhorod
Hoverla
Chernivtsi
HUNGARY
MOLDOVA
2500
1500
1000
500
250
150
50
m
Odesa
ROMANIA
45°
km
0
100
200
25°
30°

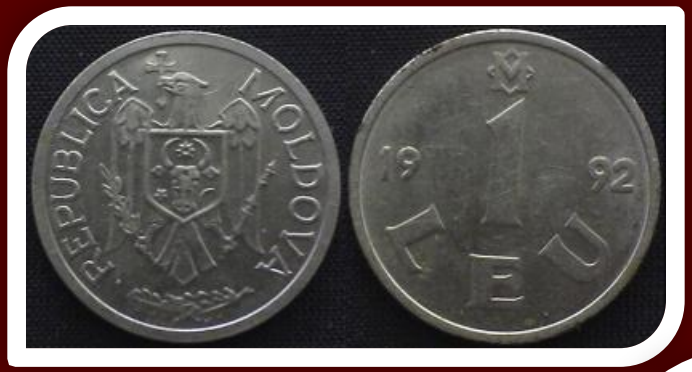

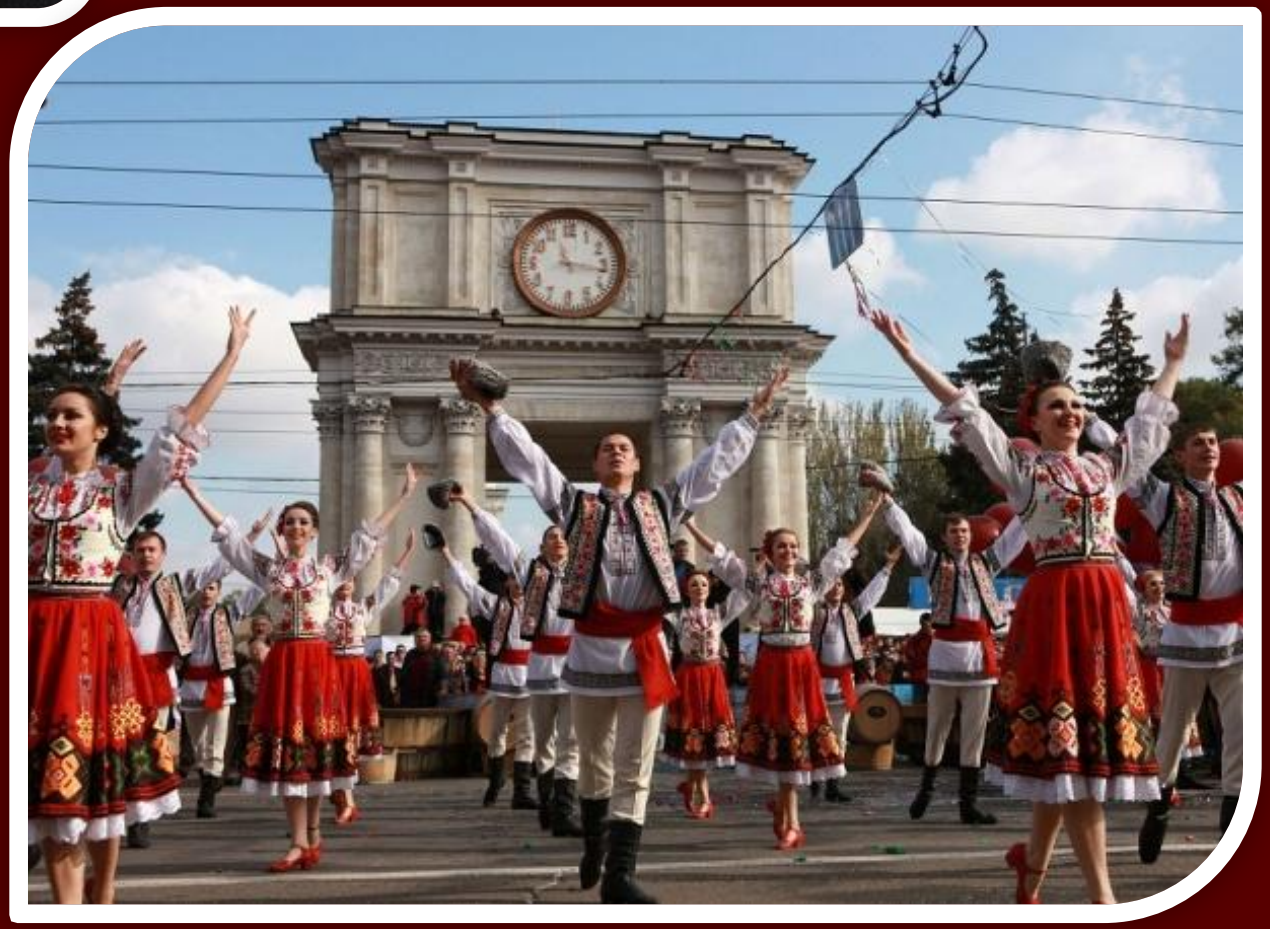

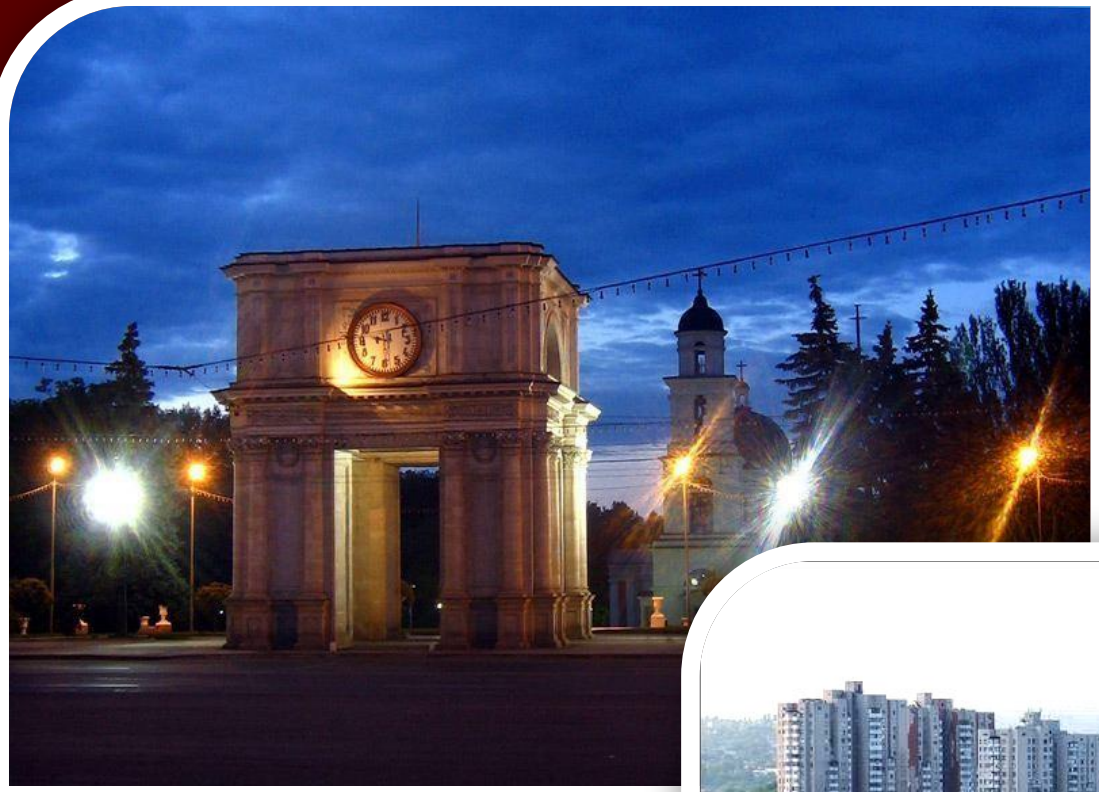

REPUBLICA MOLDOVA
1
19 92
LEU

Кишинёв

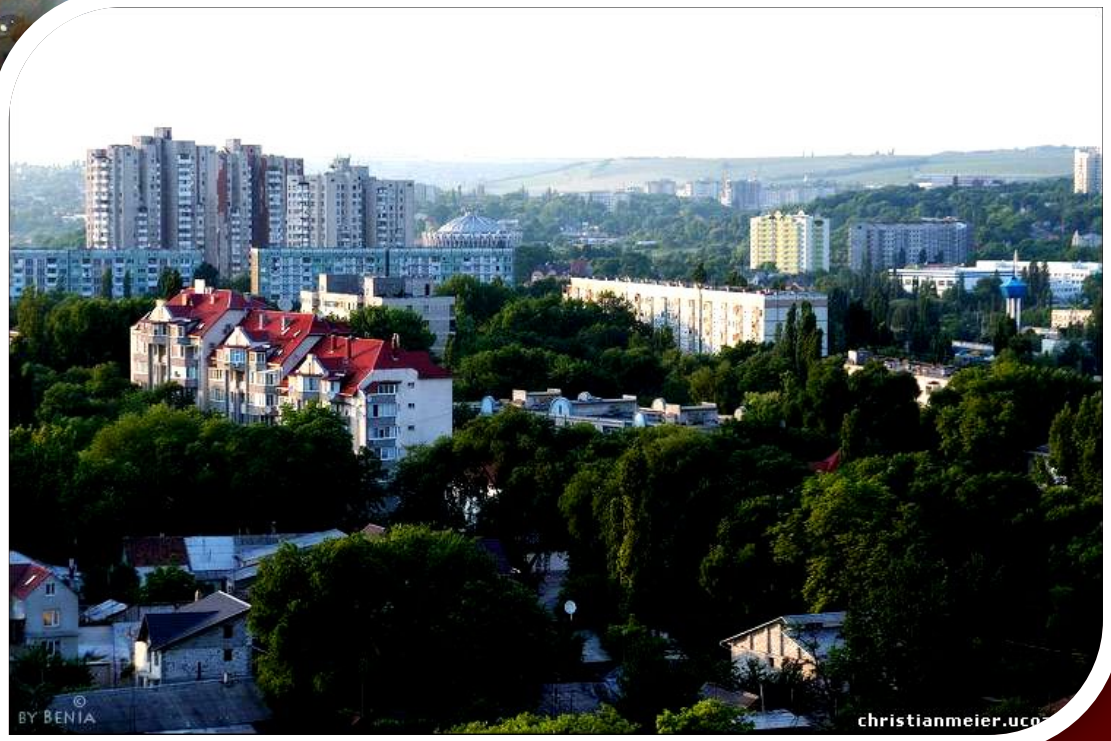

РАБОТАЕМ С УЧЕБНИКОМ (§ 25) И КАРТОЙ

1. Используя политическую и физическую карты зарубежной Европы, сравните географическое положение Белоруссии, Украины и Молдавии. Заполните таблицу:

План сравнения	Белоруссия	Украина	Молдавия
В какой части Евразии расположена?			
В каких широтах расположена?			
Имеет ли выход к морям?			
С какими странами граничит?			

2. Сделайте вывод о благоприятности географического положения каждой из стран.

http://www.estemb.dk/est/uudised/aid-1725
http://verysite.ucoz.ru/forum/...
http://www.zagranitsa.info/art...
http://www.openexpo.ru/firm/42...
http://gidtravel.com/country/l...
http://www.rostblog.ru/blog/20...
http://www.gusev-online.ru/for...http://bus-lviv.com.ua/ru/Наши-услуги/travel-to-ukraine-ru.h...
http://www.rosfoto.ru/shop/pho...
http://indiatrek.blogsport.de/...

Д/з: §24,25; нанести на к/к номенклатуру по Европе.

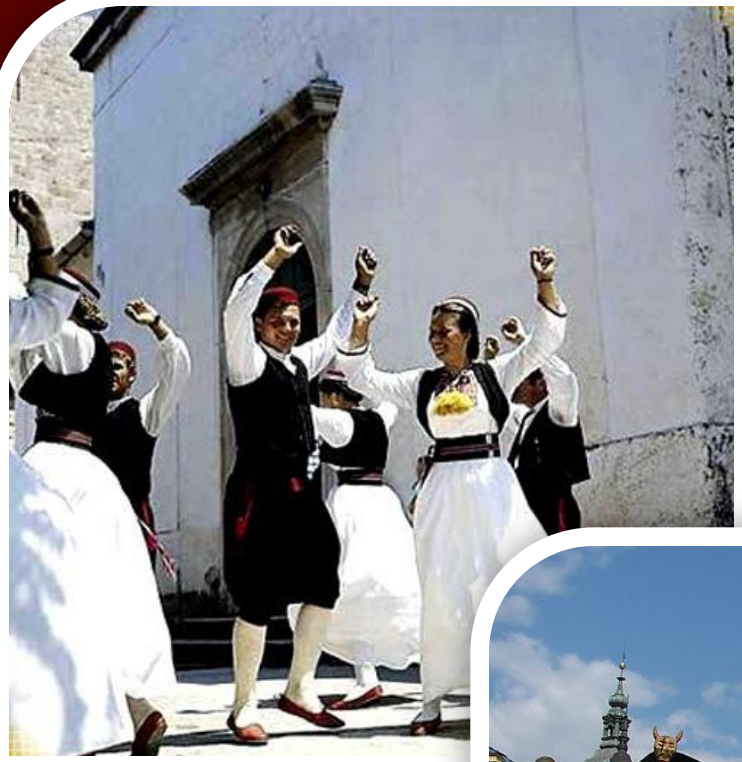

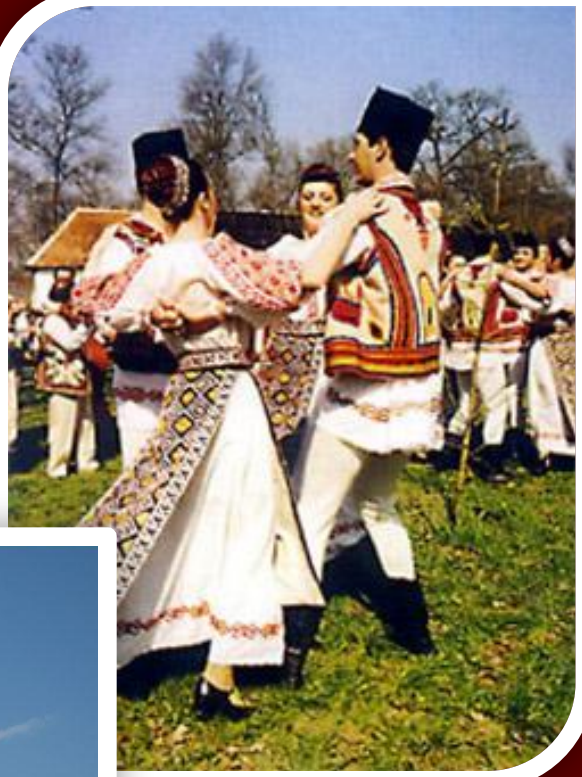

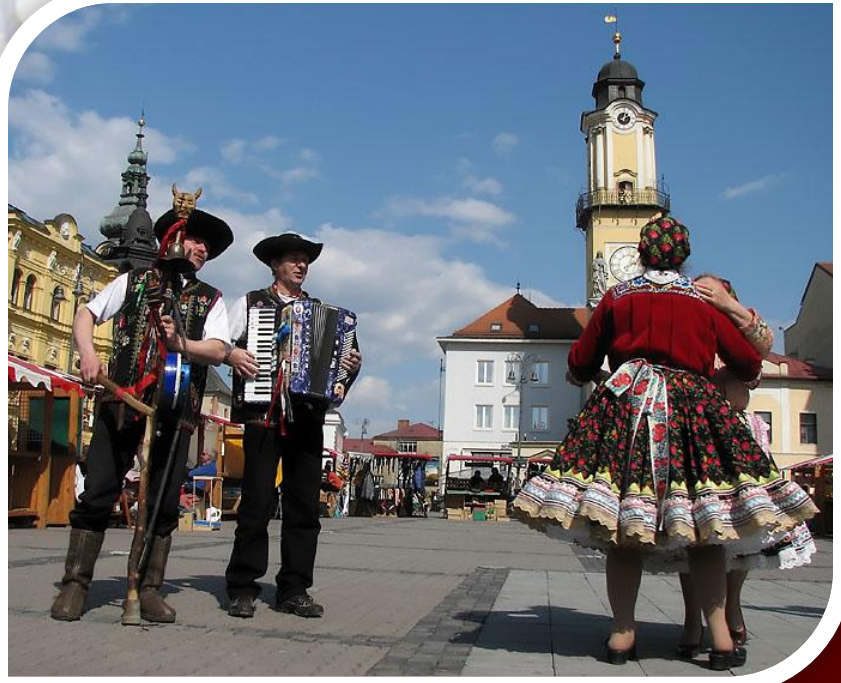

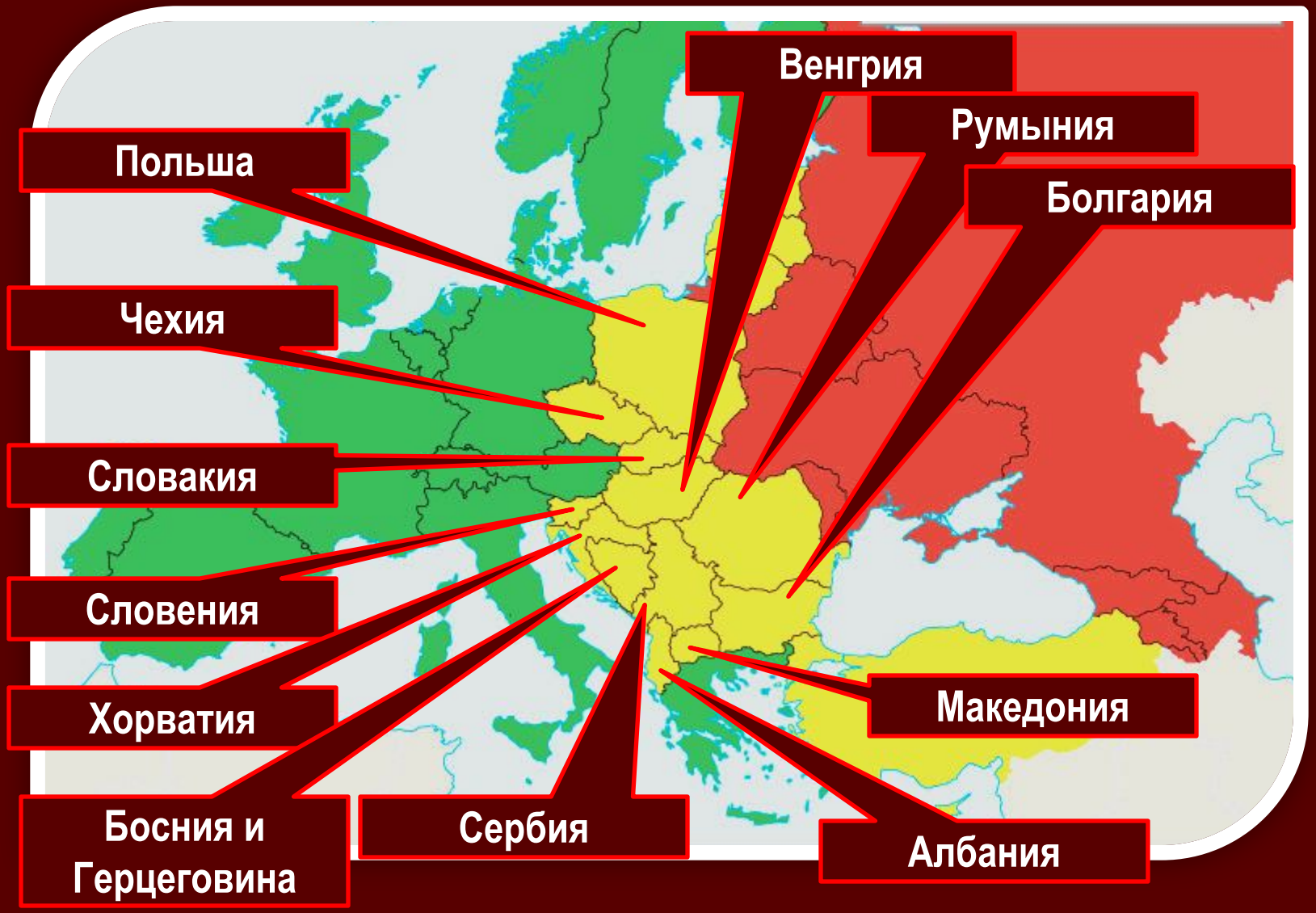
Венгрия
Румыния
Болгария
Польша
Чехия
Словакия
Словения
Хорватия
Босния и Герцеговина
Сербия
Македония
Албания