Число и цифра 2

Продолжи фразу

Если сосна выше берёзы, то берёза…

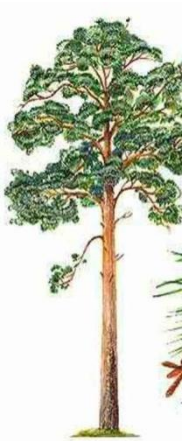

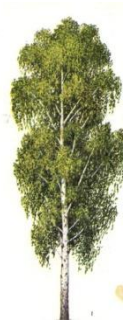

Если ствол дуба толще ствола осины, то ствол осины…

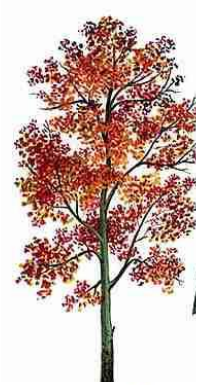

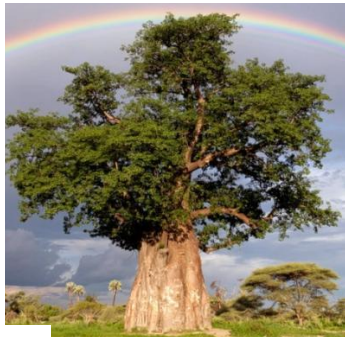

Если куст ниже дерева, то дерево

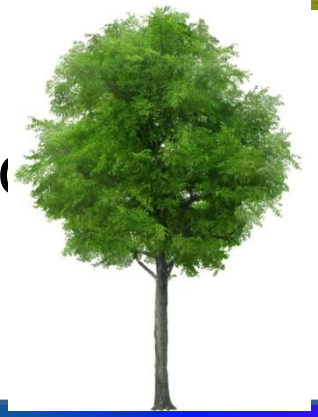

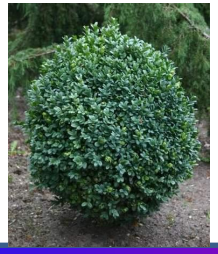

Сравни

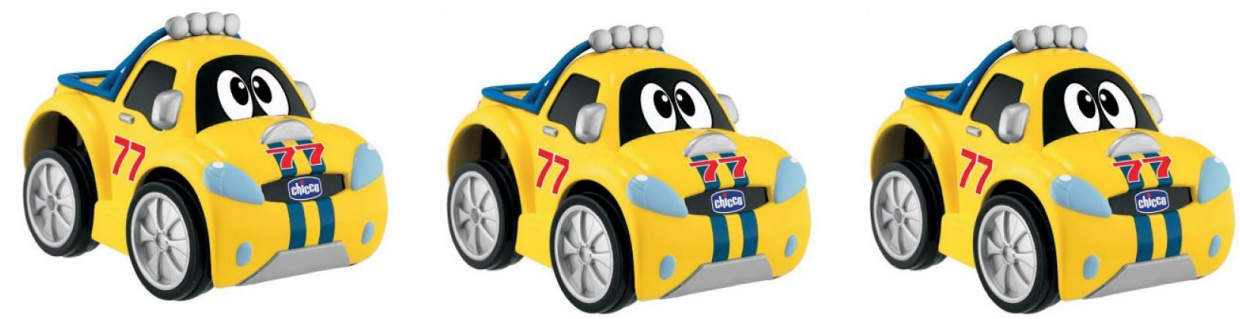

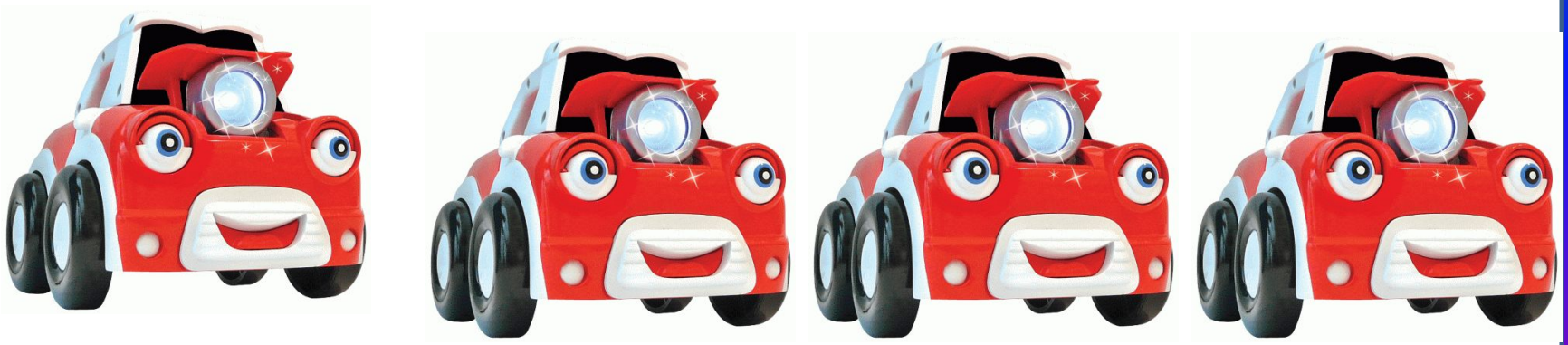

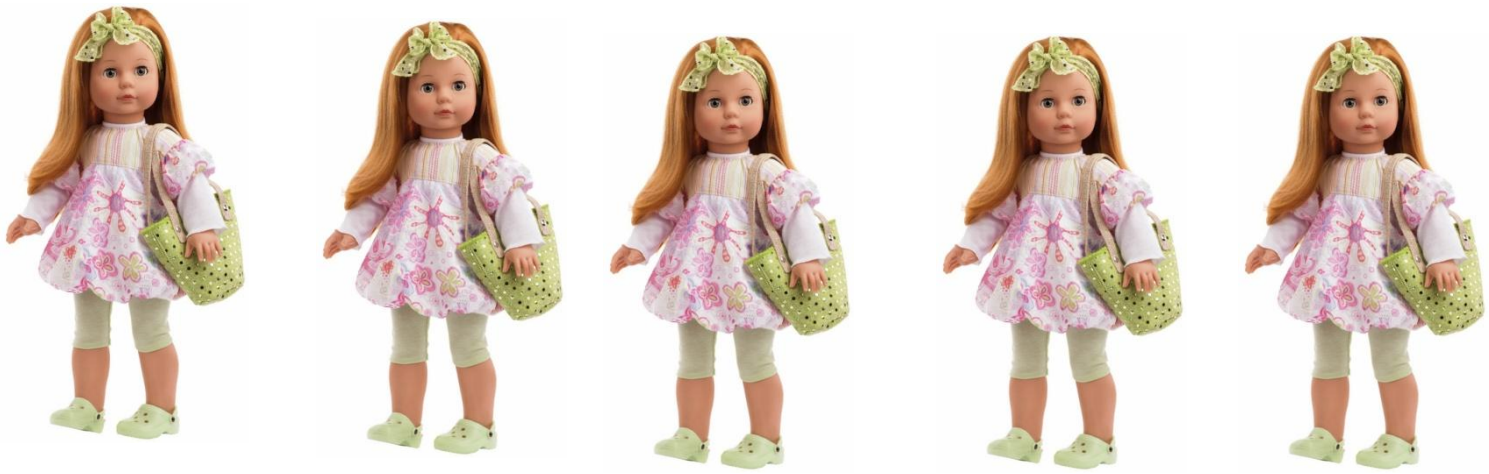

У Кати было 3 куклы. Стало на 2 больше. Сколько стало?

5

Назови фигуры в ряду, продолжи ряд

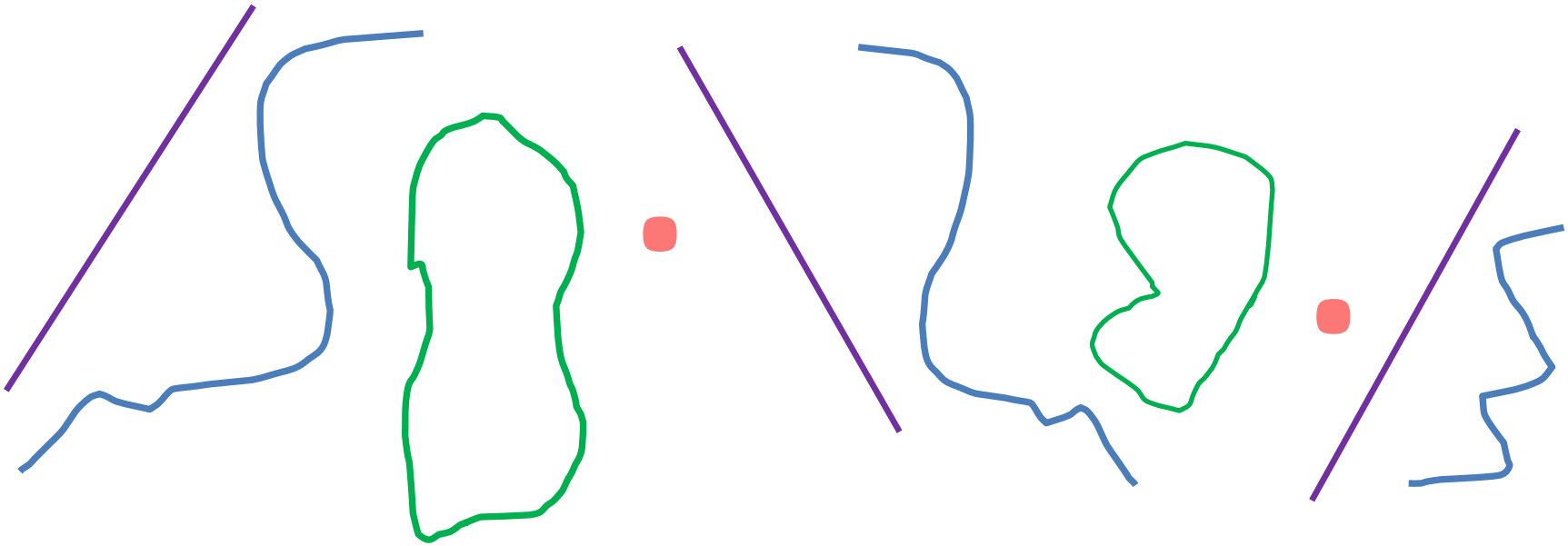

Сколько прямых можно провести , чтобы на них стояли обе точки?

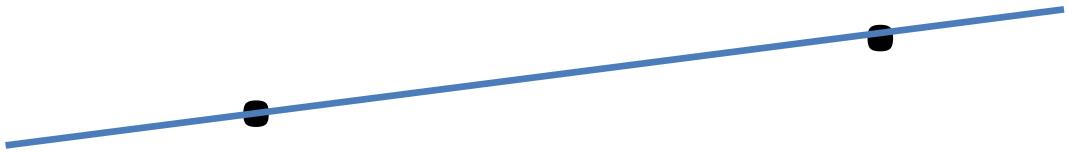

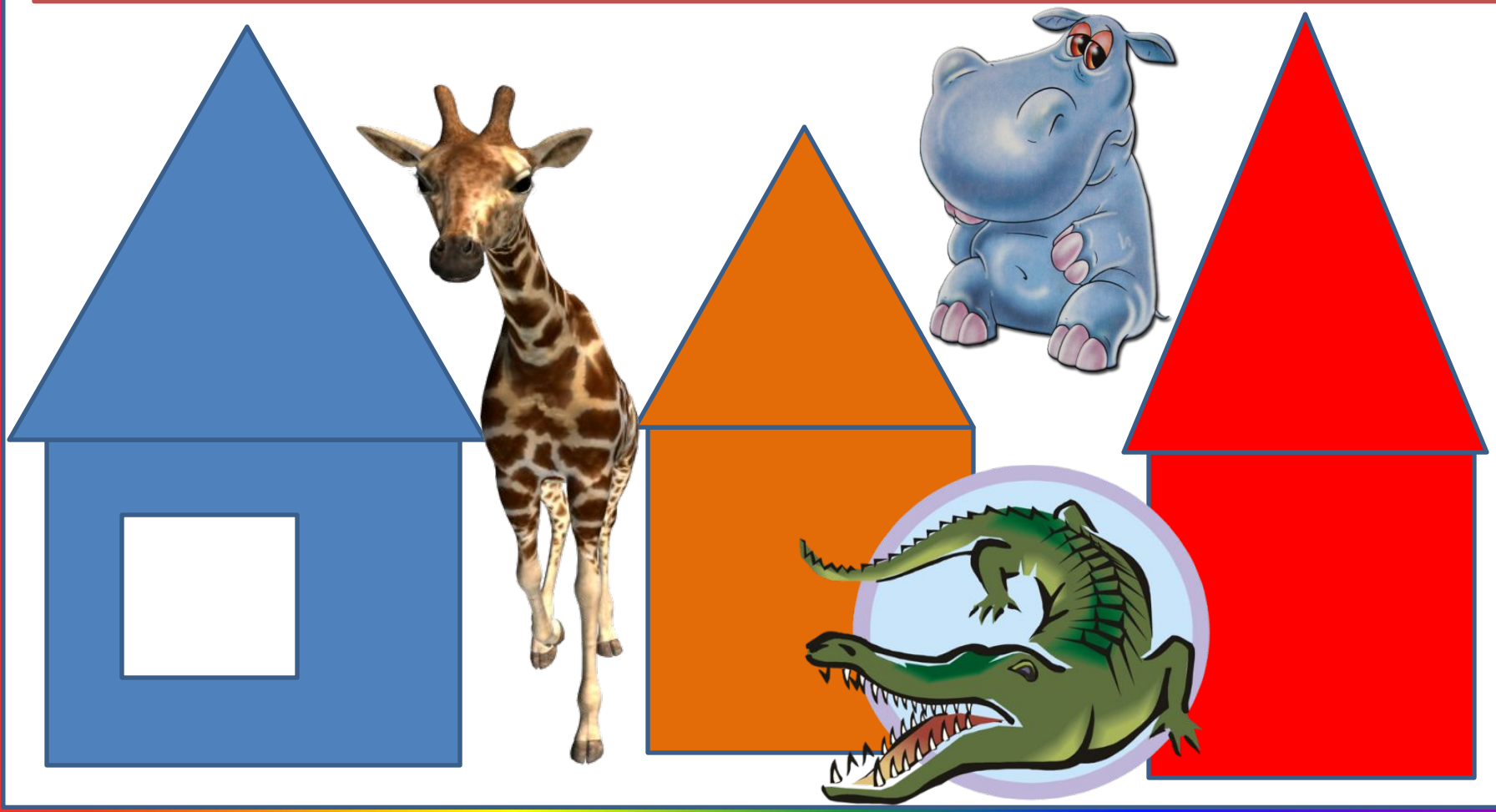

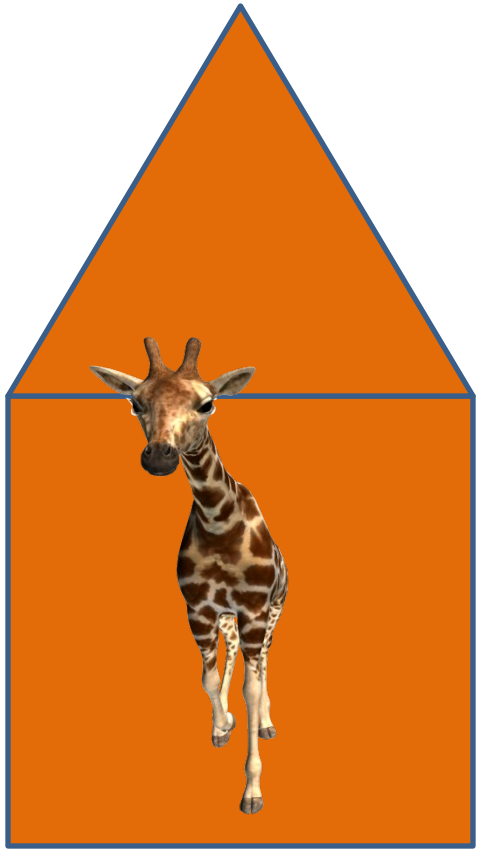

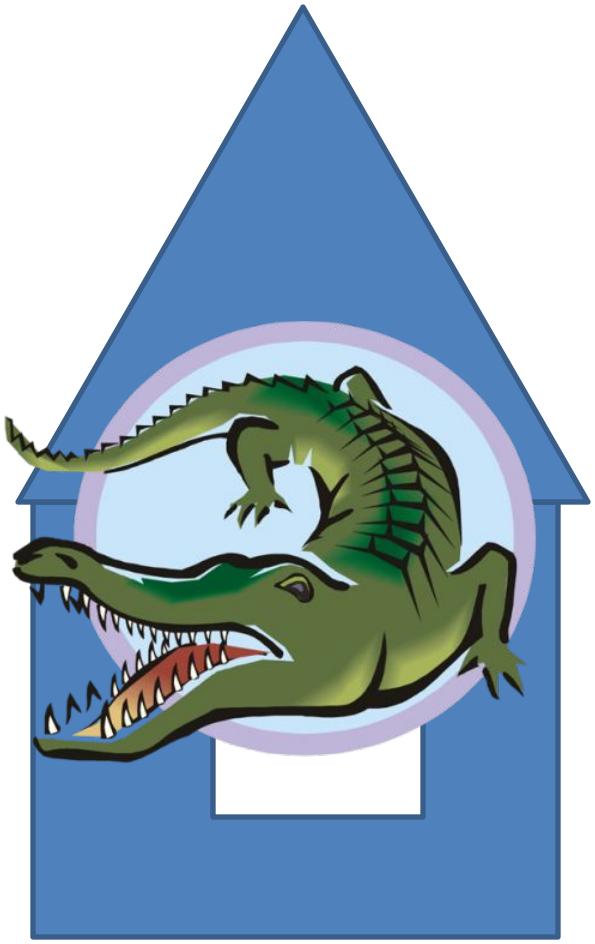

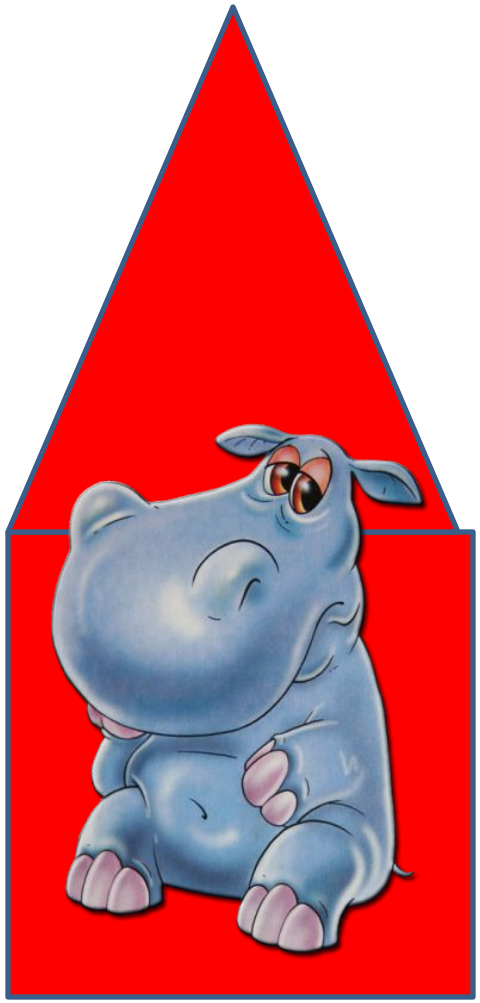

Жираф, крокодил и бегемот жили в разных домиках. Жираф жил не в красном и не в синем домике. Крокодил жил не в красном и не в оранжевом домике. Догадайся, в каких домиках жили звери?

Чего у человека по 2 ?

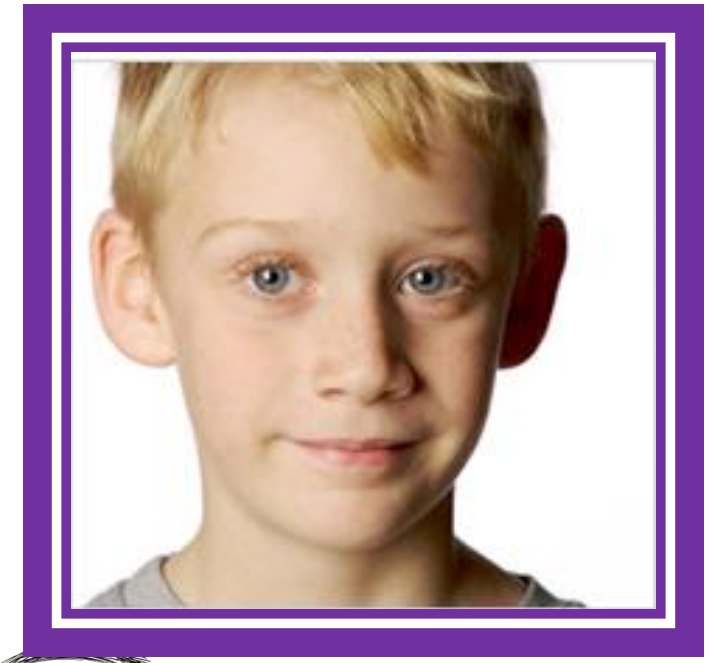

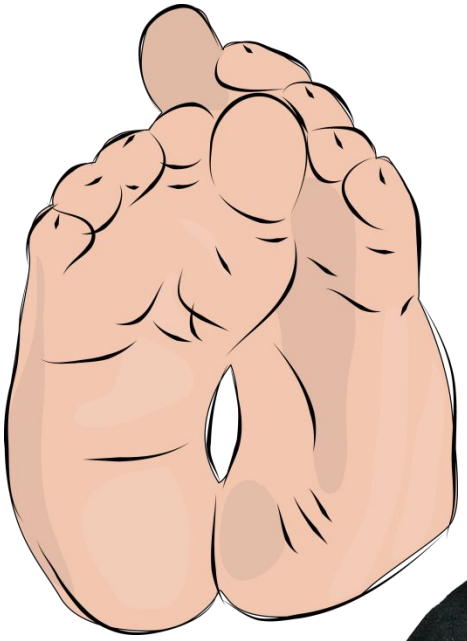

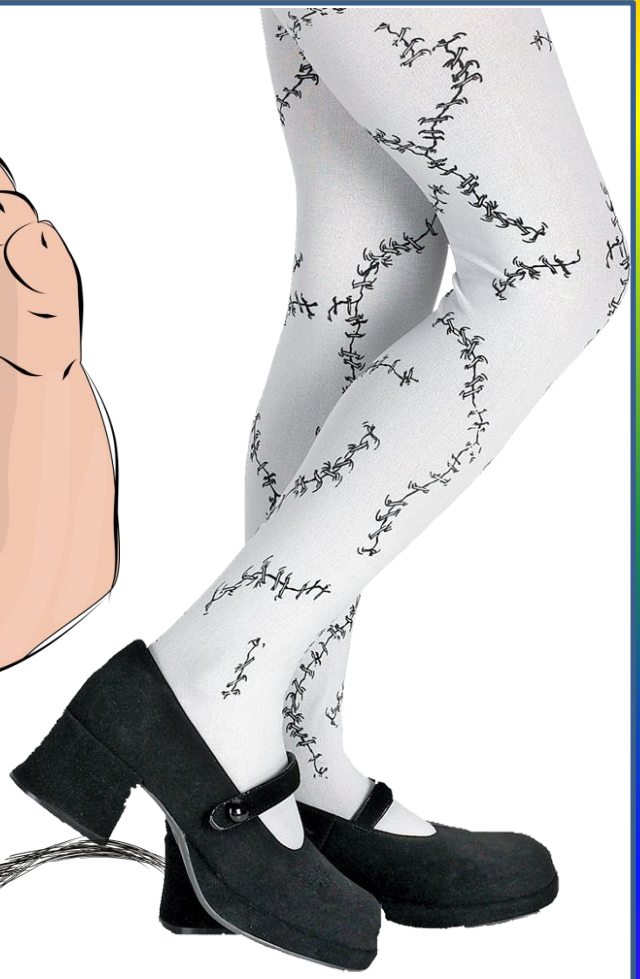

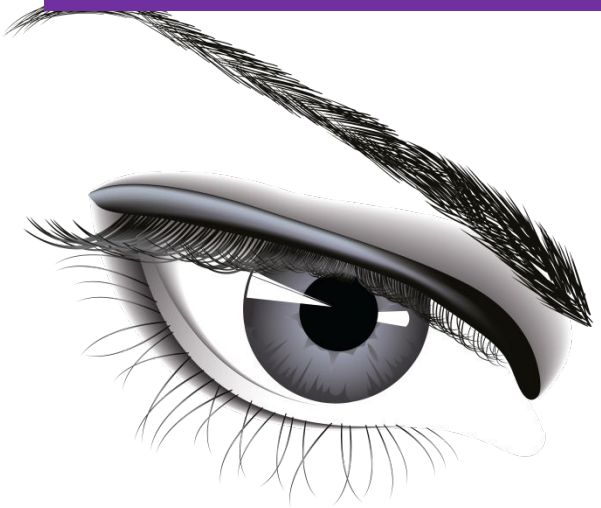

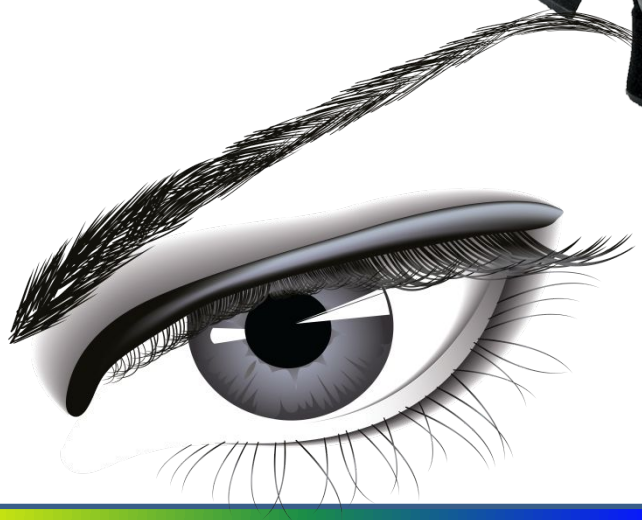

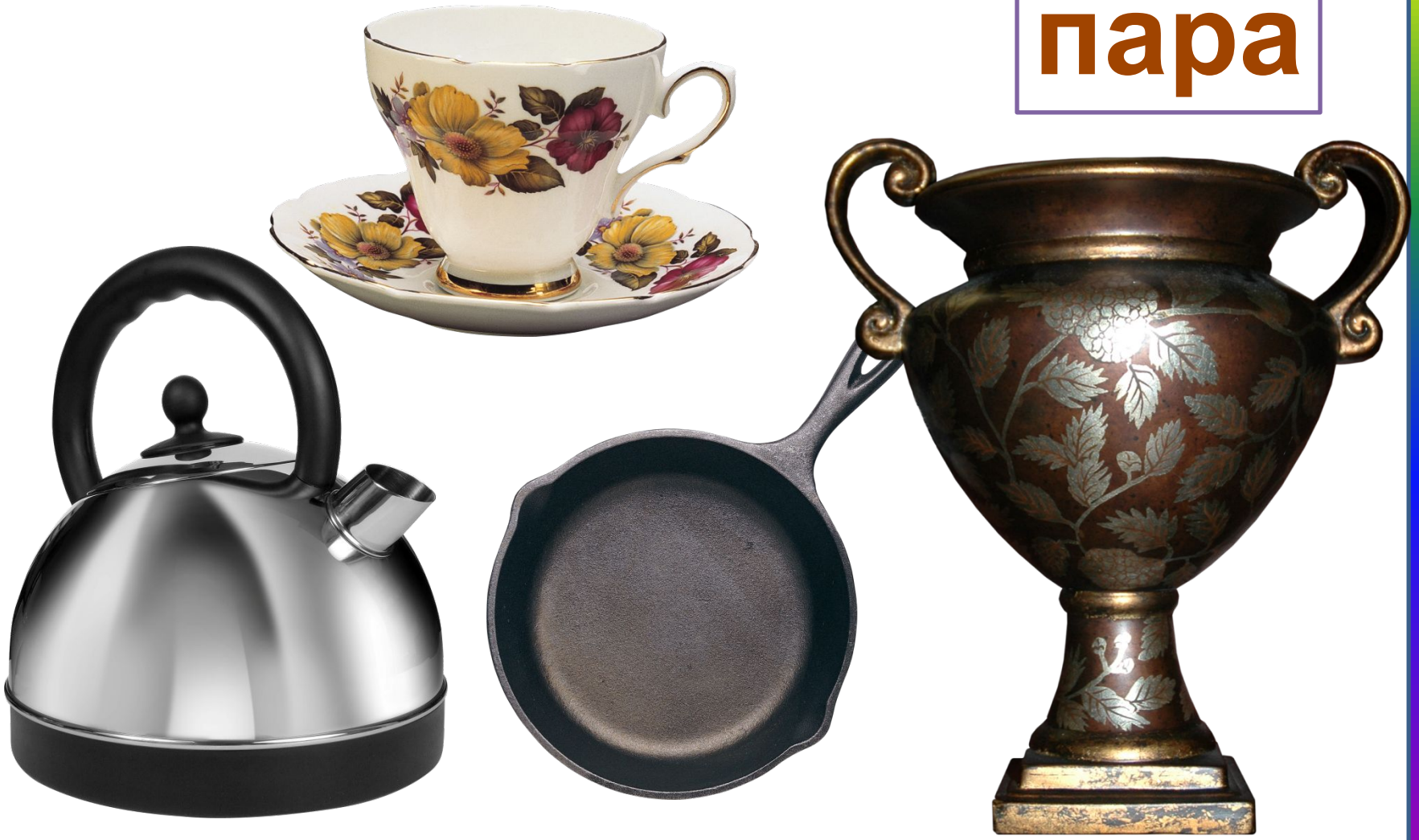

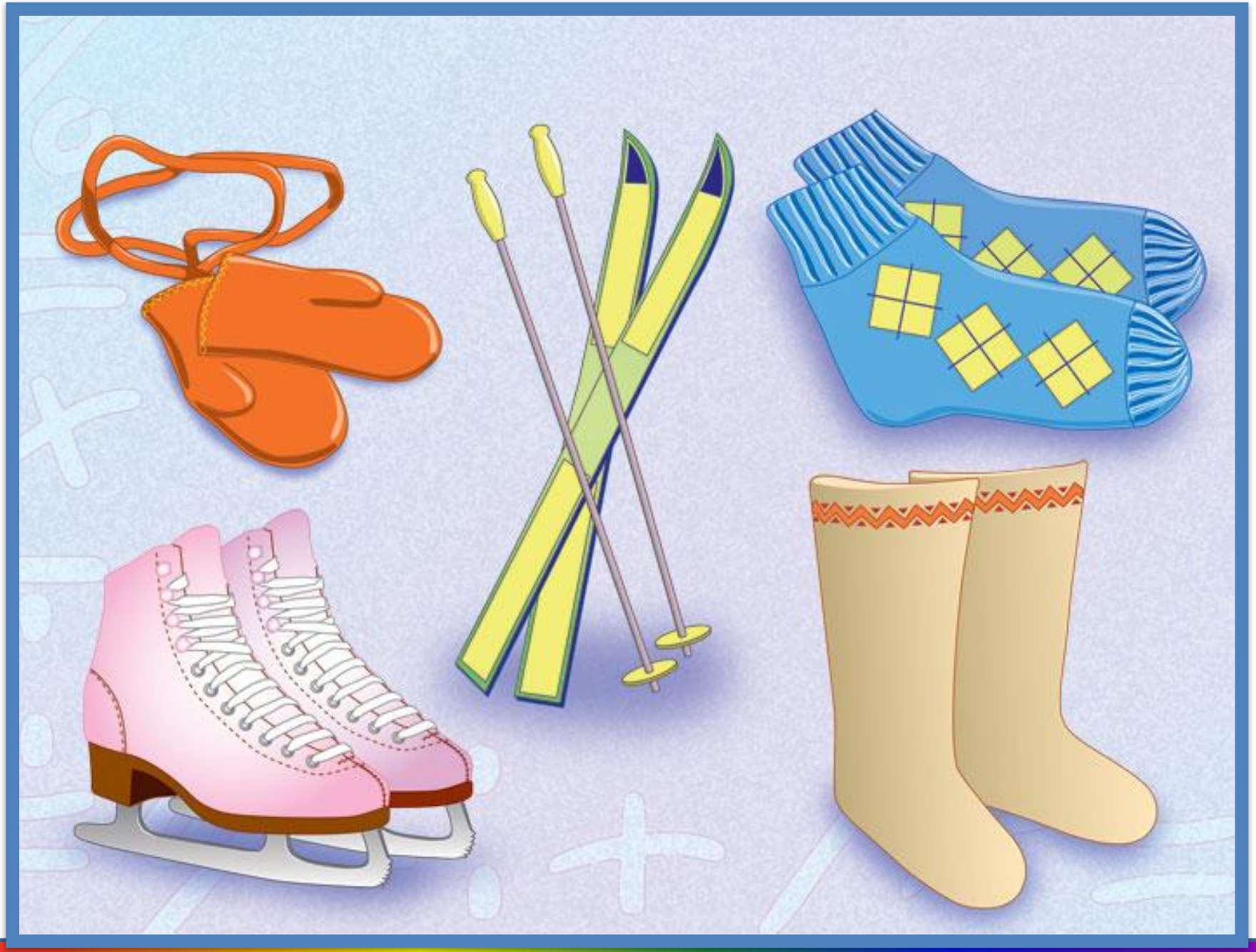

Как называют число 2 когда покупают две одинаковые вещи? О каких предметах можно сказать «один»?

пара

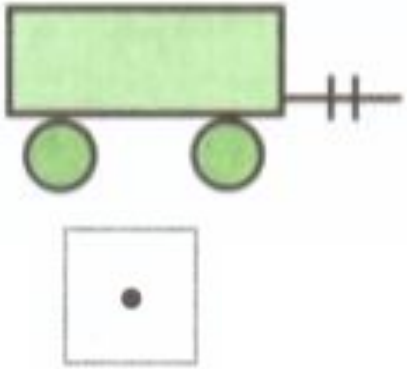

Сколько вагонов было?

Сколько вагонов стало?

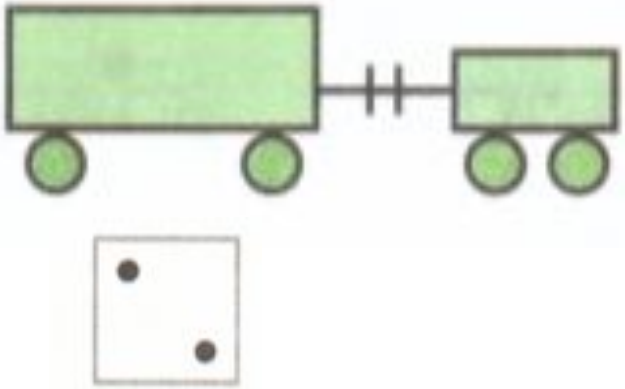

Число два записывают знаком — цифрой 2.

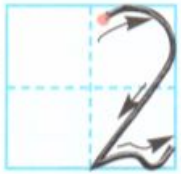

цифра два

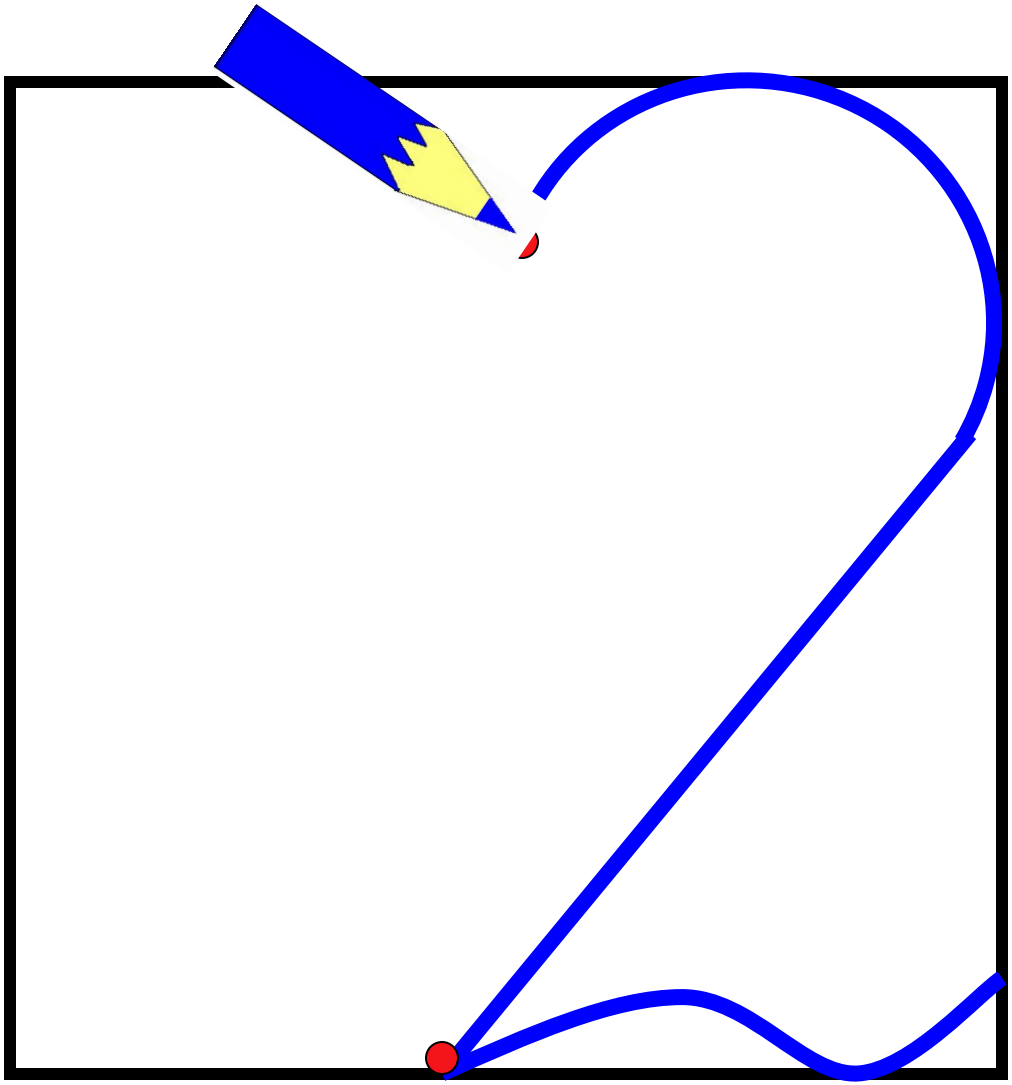

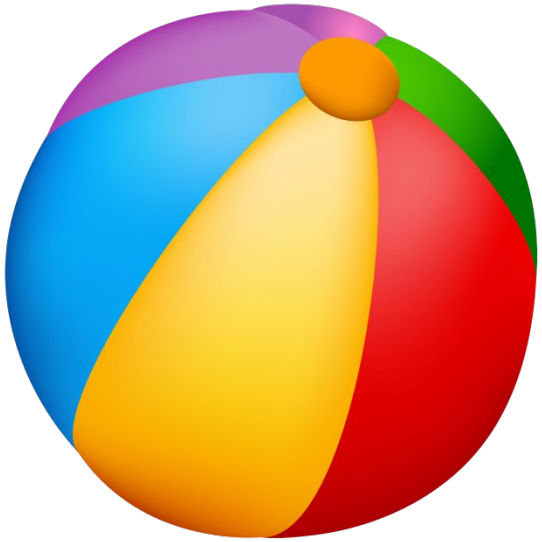

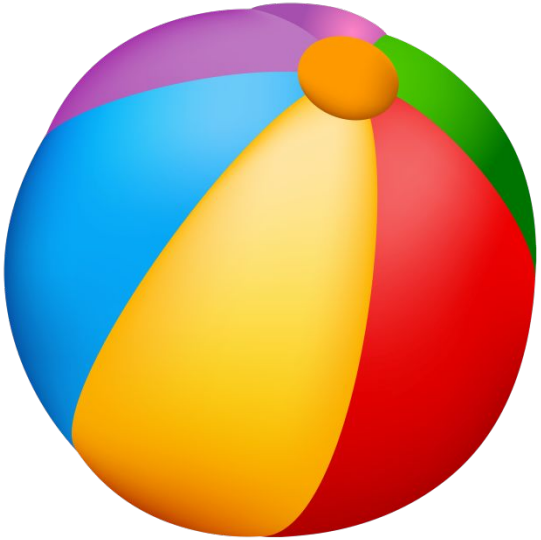

Два – похожа на гусёнка
С длинным клювом, шеей тонкой.

С.Я. Маршак

РАБОТА В ТЕТРАДИ

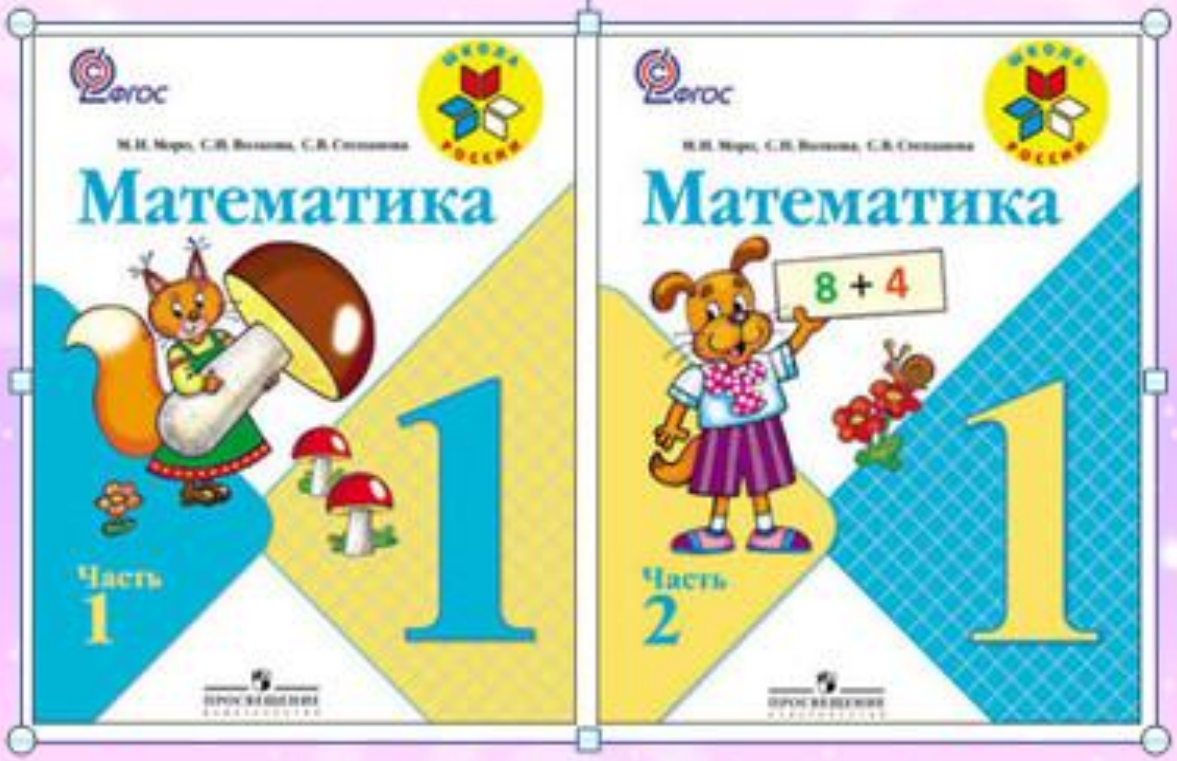

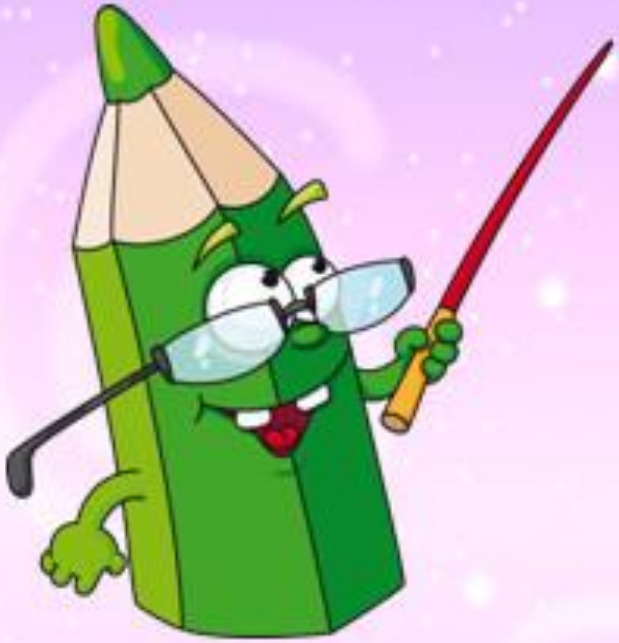

Один или два? Раскрась нужную карточку.

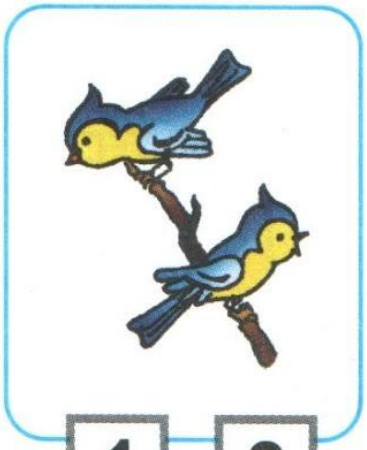

1 2

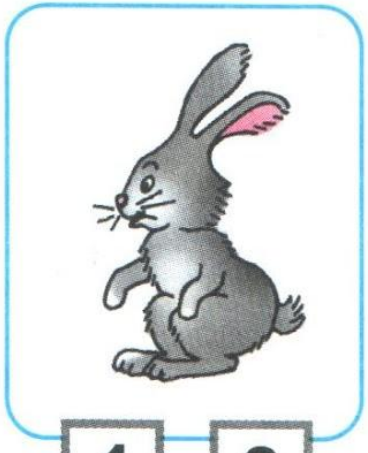

1 2

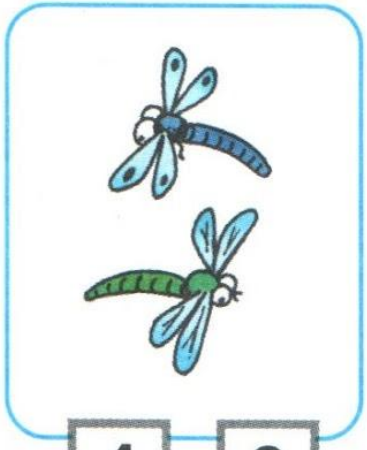

1 2

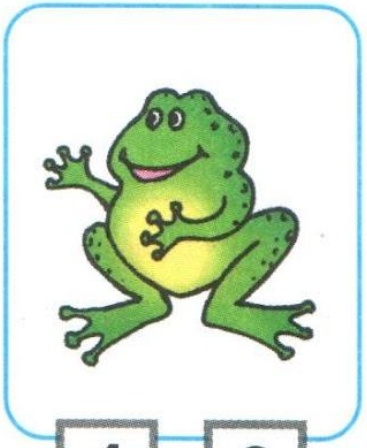

1 2

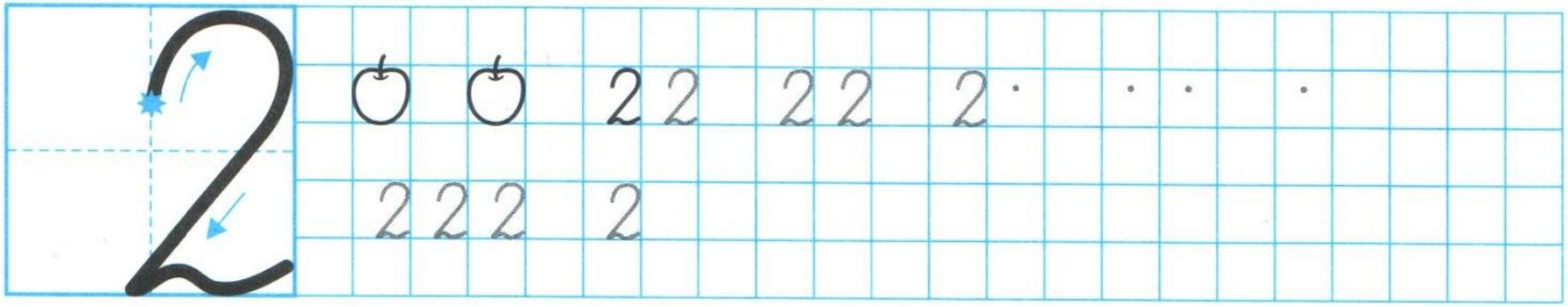

Физминутка

Королёва Ирина Николаевна
Учитель начальных классов
МКОУ СОШ №2
г.Нефтекумск

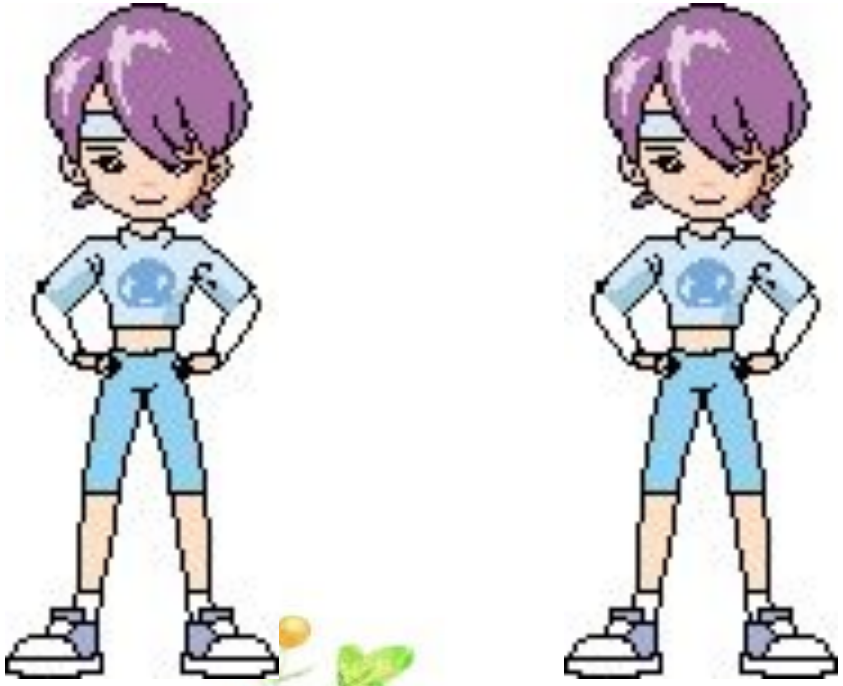

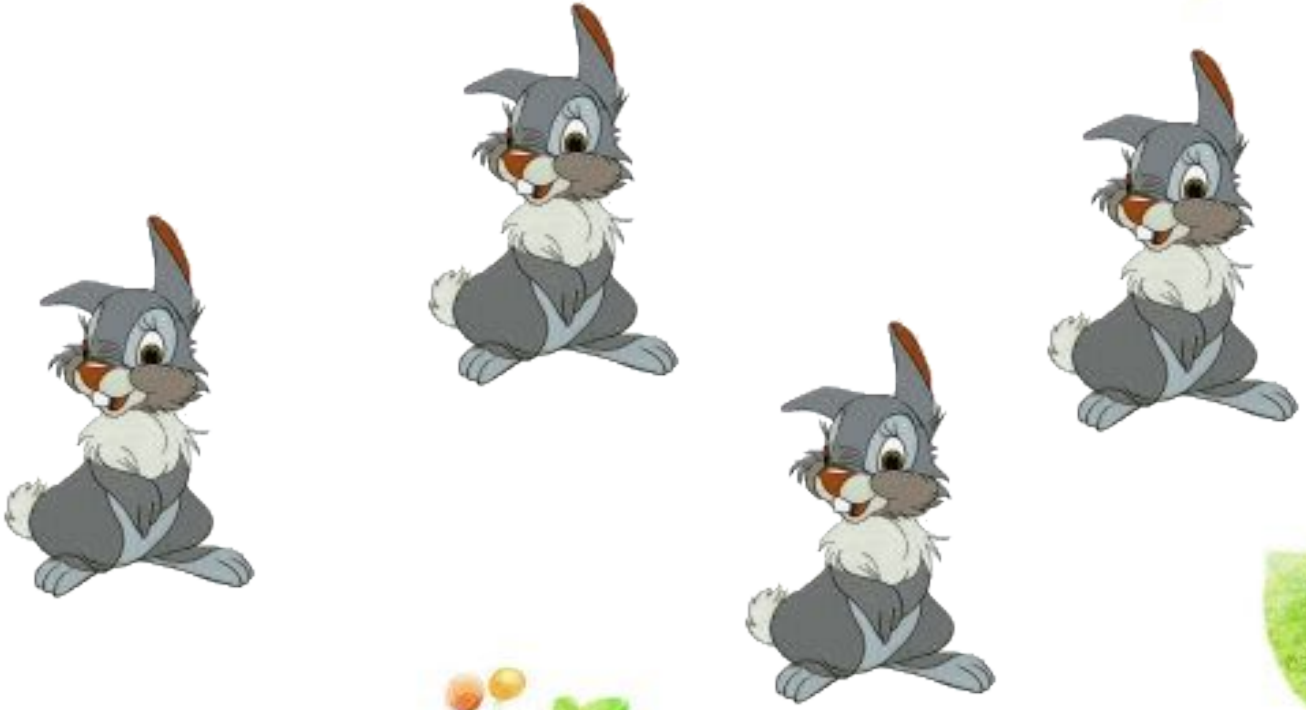

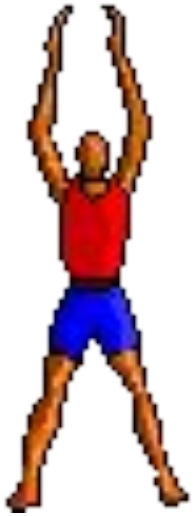

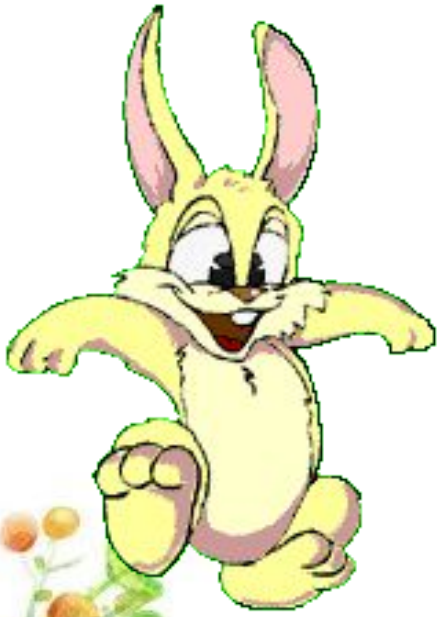

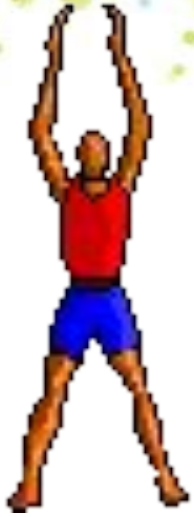

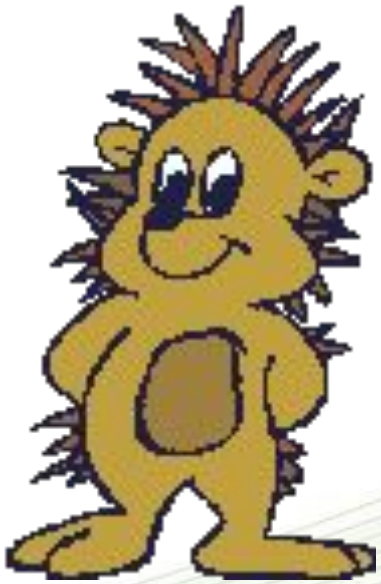

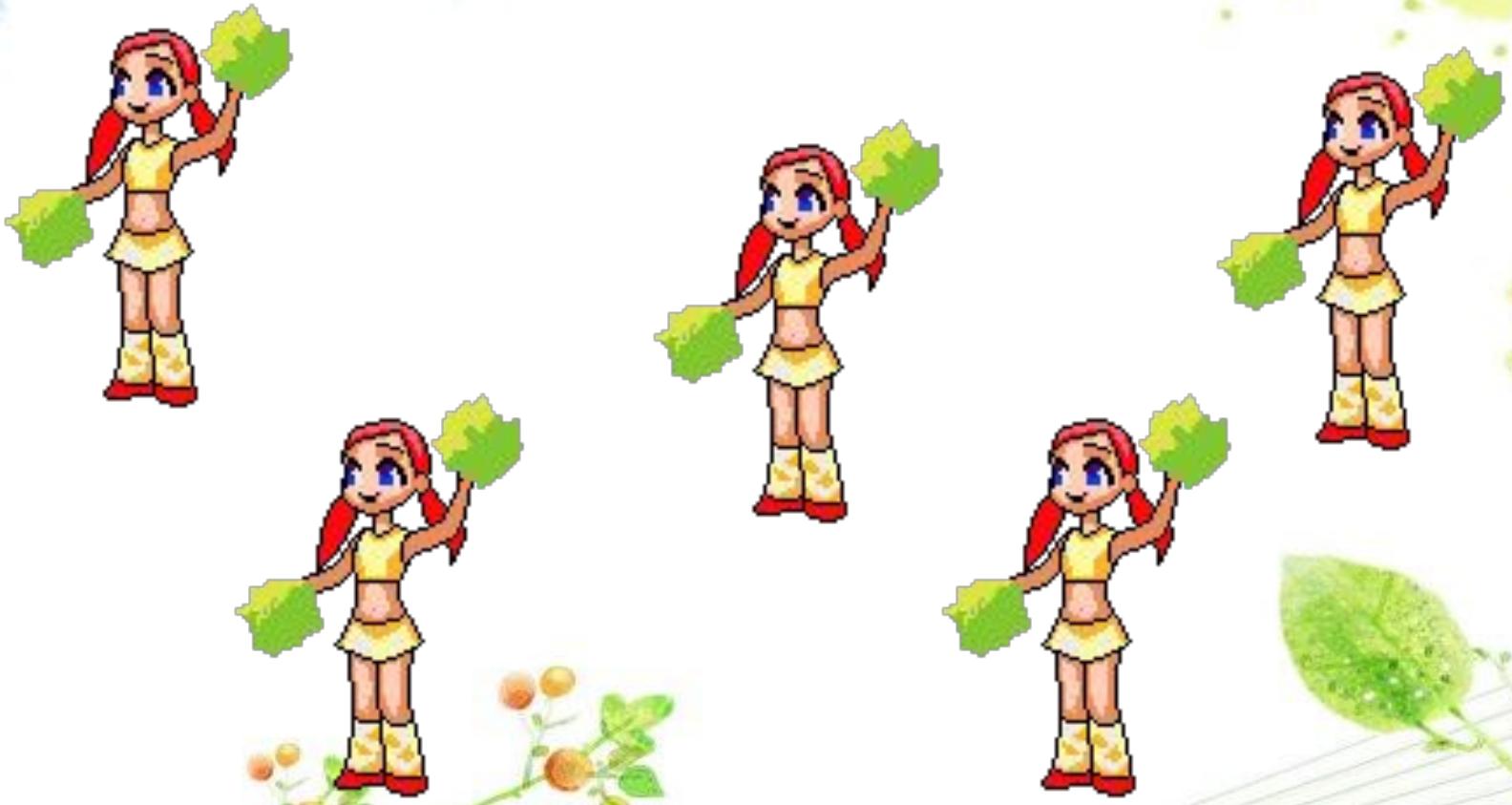

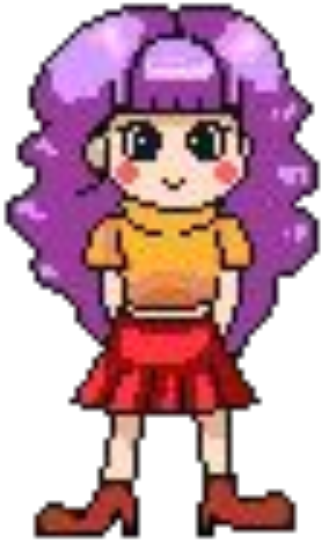

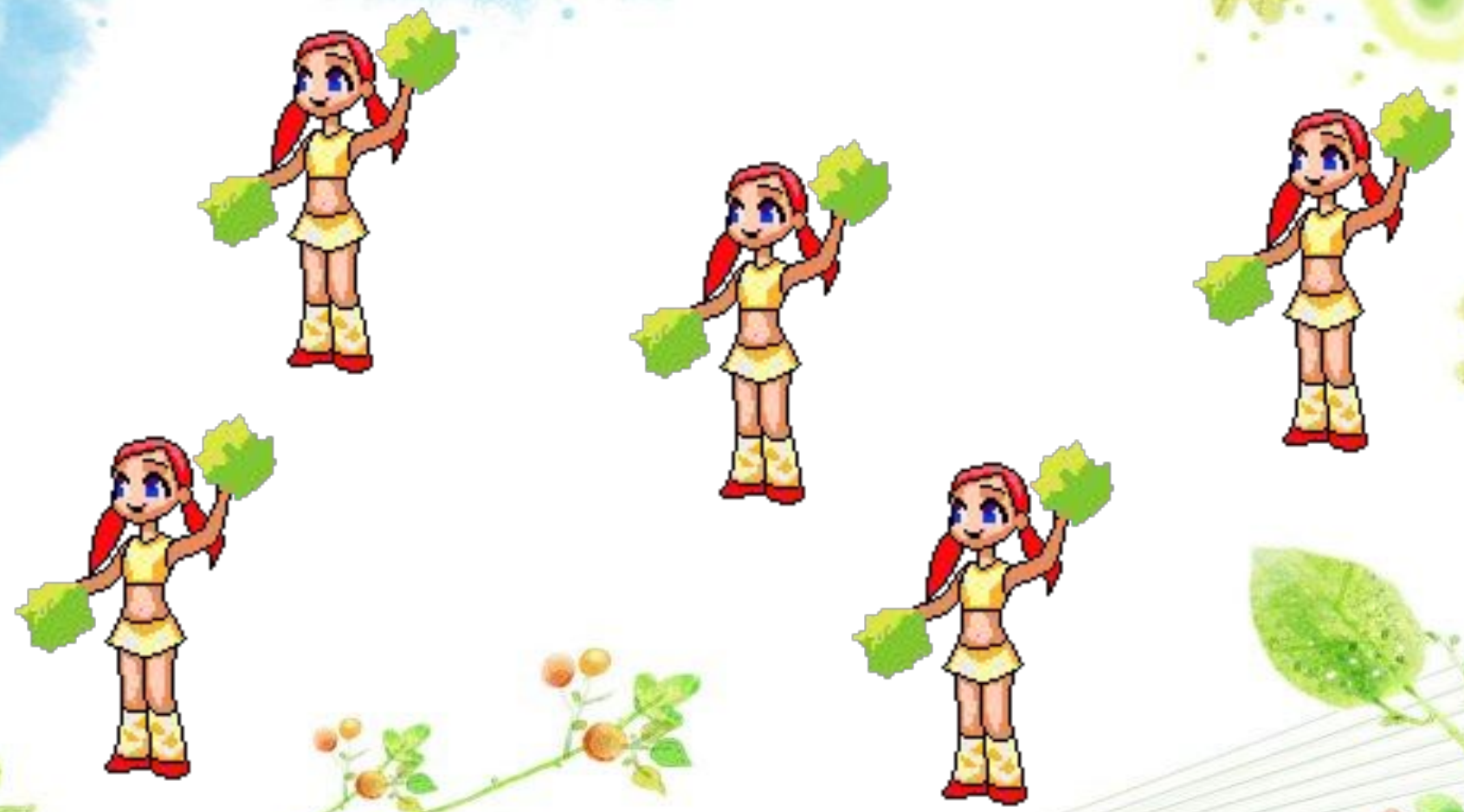

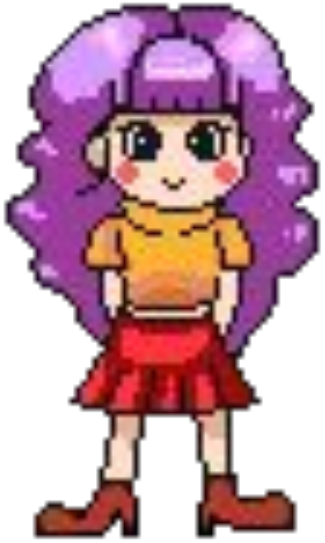

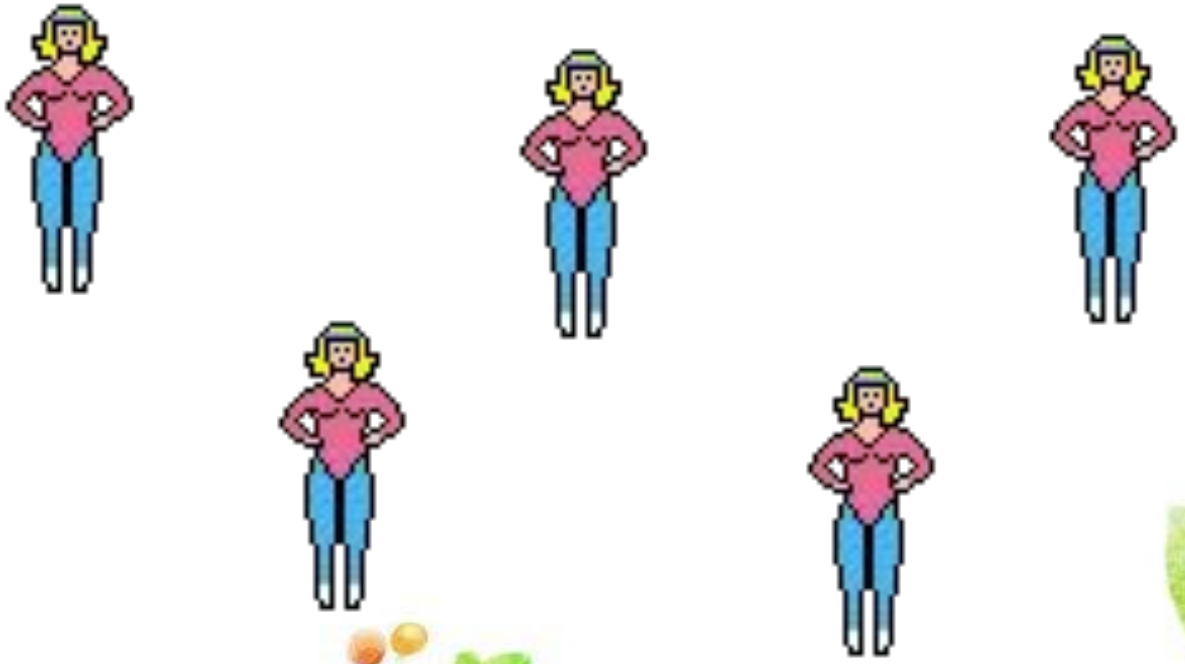

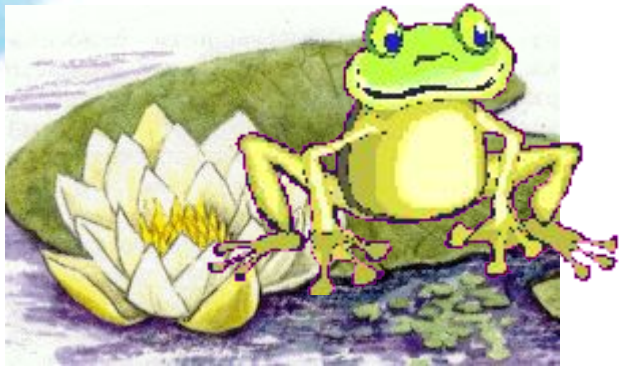

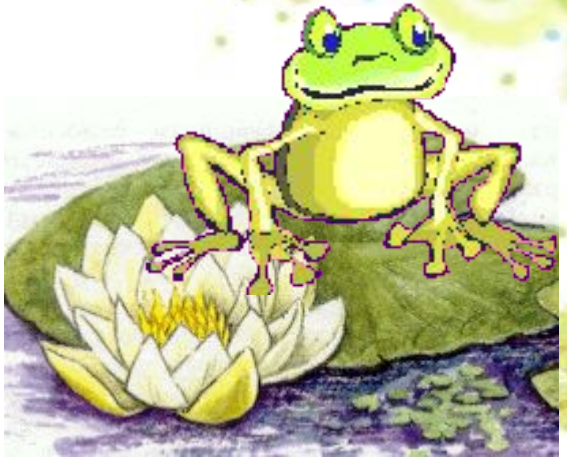

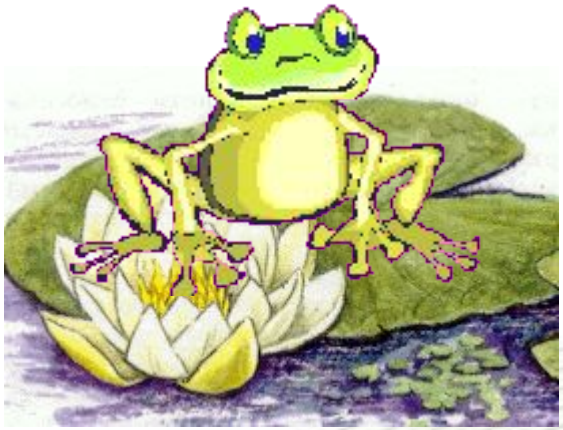

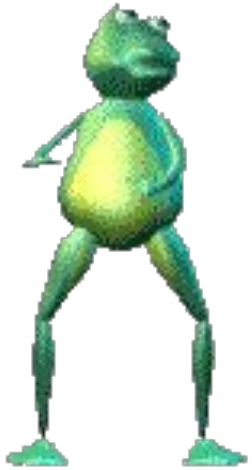

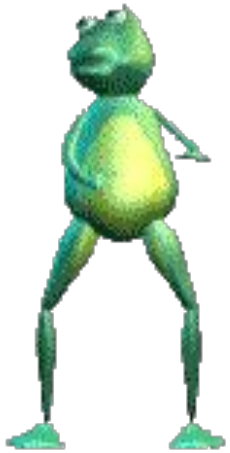

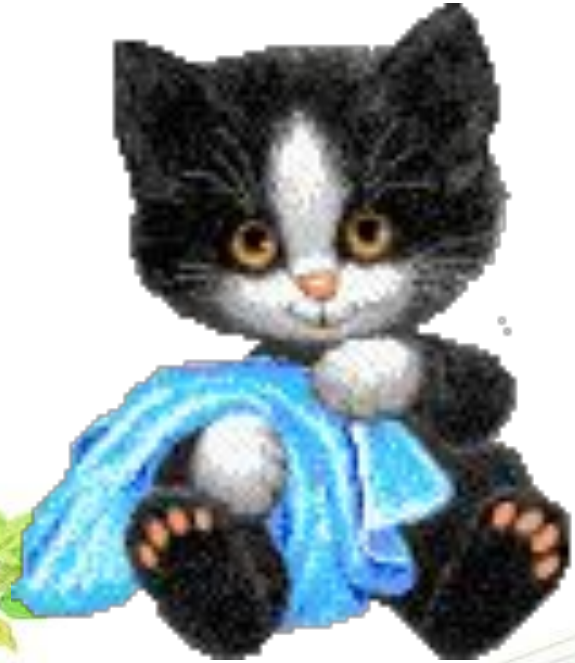

تمرین

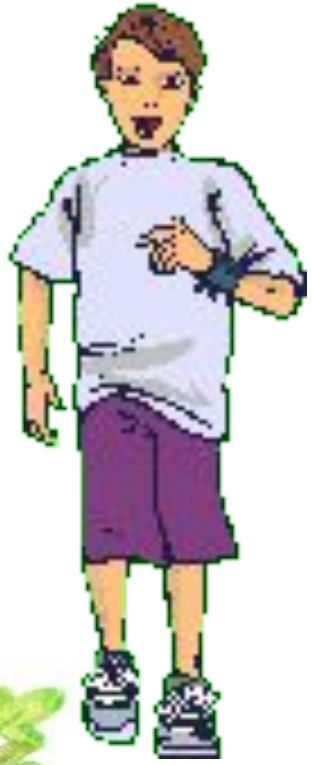

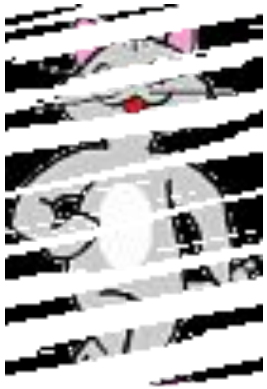

Молодцы!

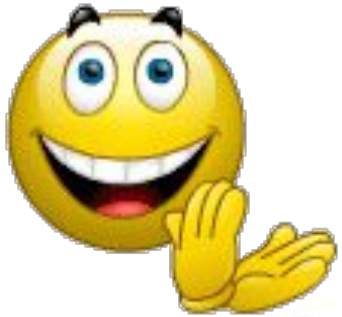

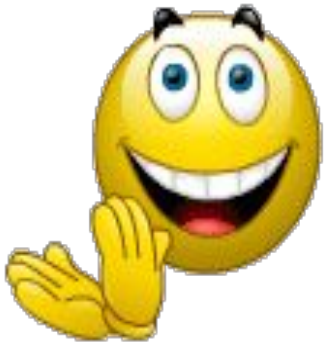

РАБОТА ПО УЧЕБНИКУ

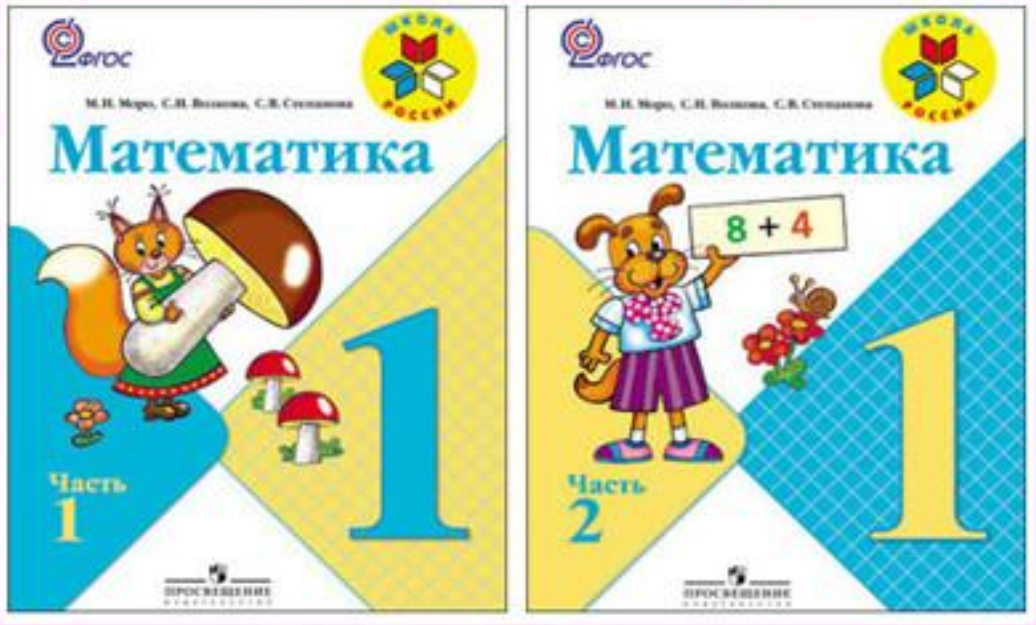

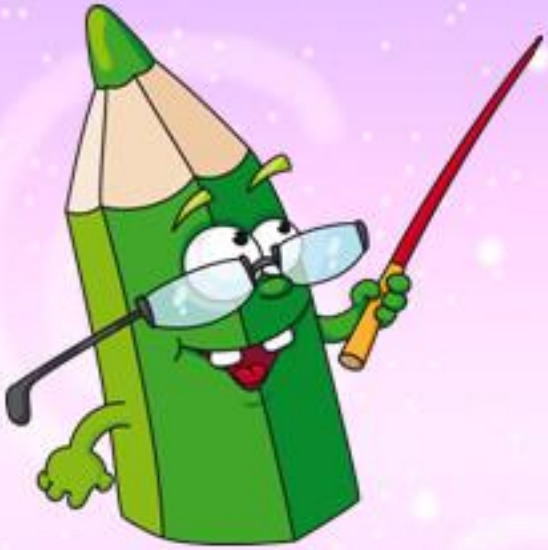

Стр. 24 - 25

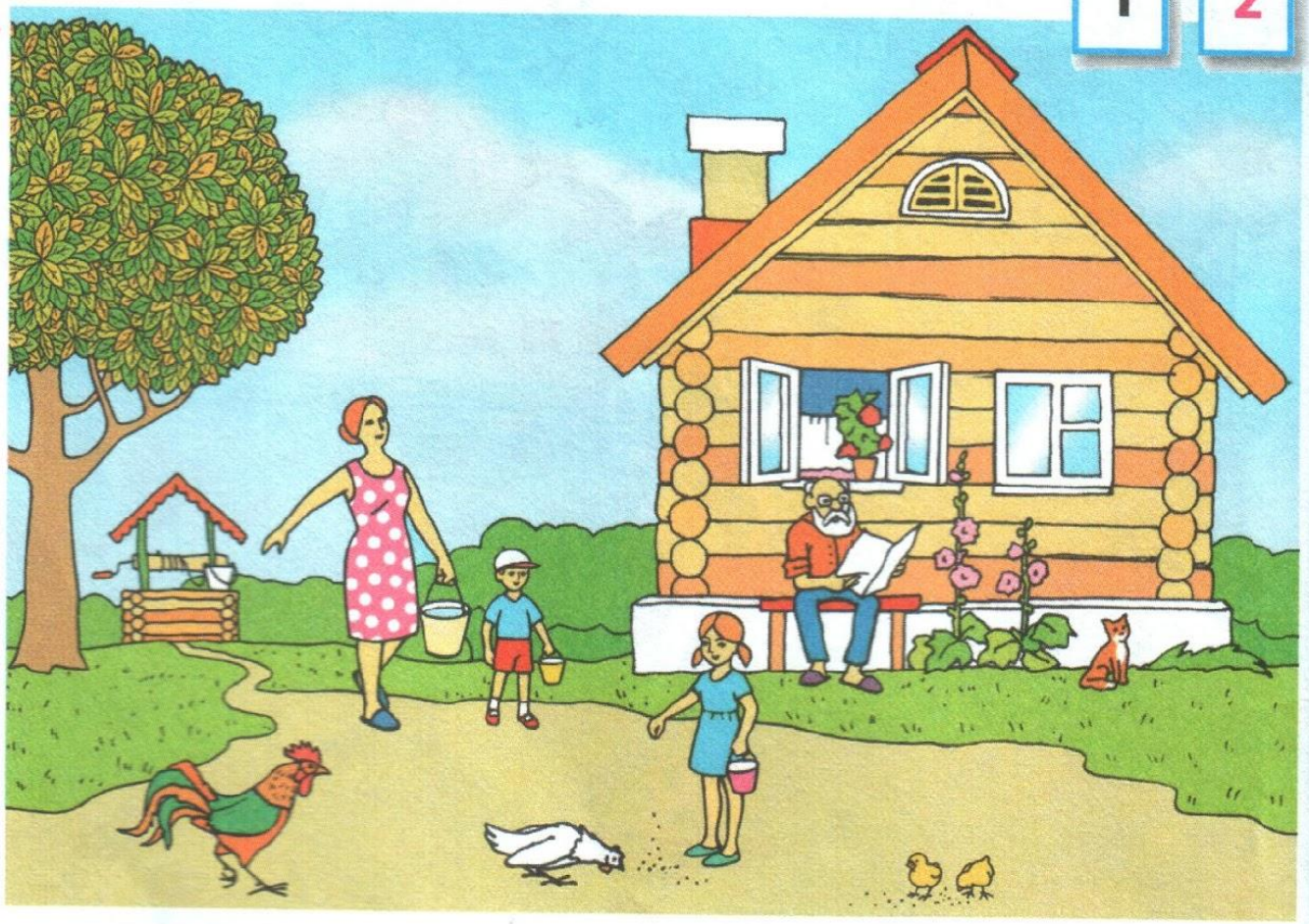

Узнаем, как получить число 2.

1 2

Составь рассказ по рисунку. Используй слова: *один, одна, одно, два, две, двое.*

Сколько нарисовано пар ботинок? носков?

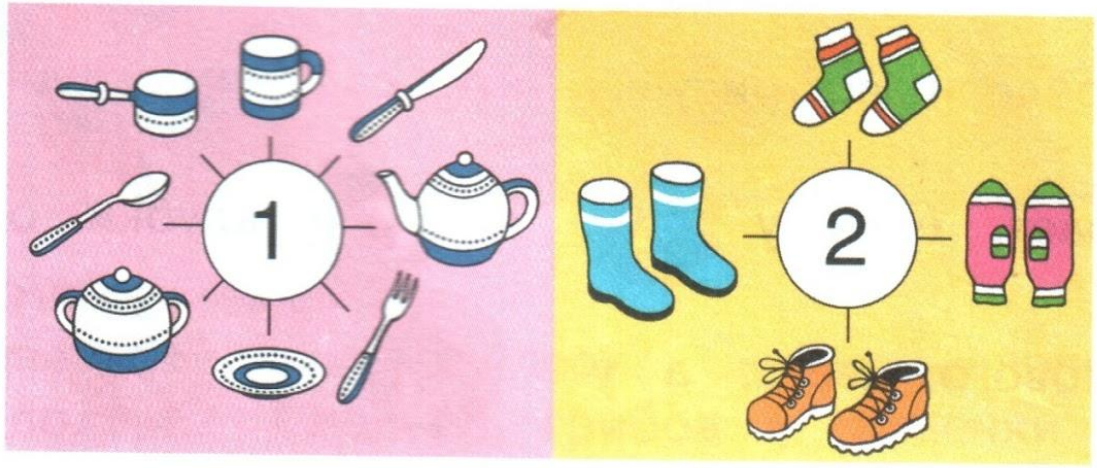

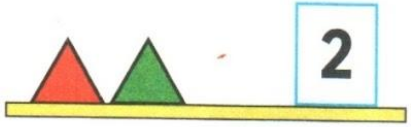

1 да 1 — это 2.

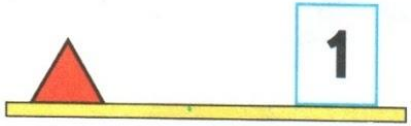

2 без одного — это 1.

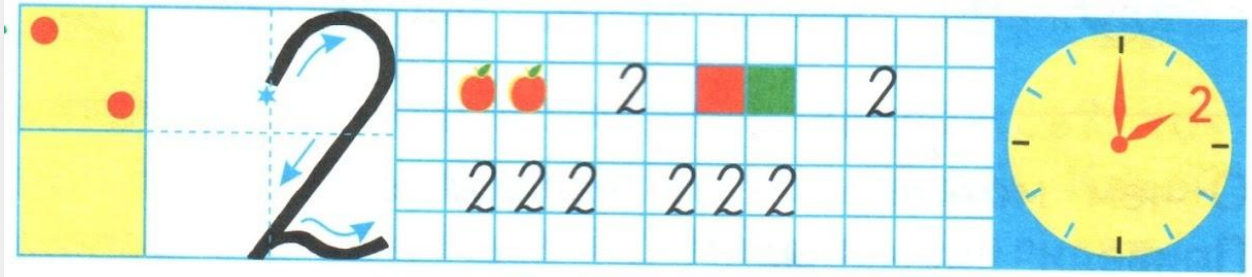

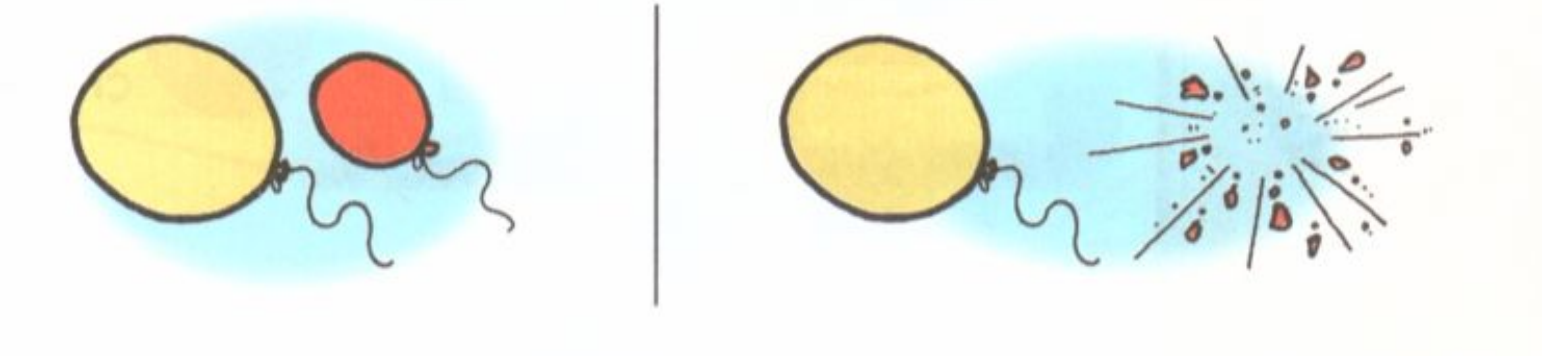

5 Сколько шаров было? Сколько стало?

1 + 1 = 2

2 – 1 = 1

Сколько было? | Что изменилось? | Сколько стало?

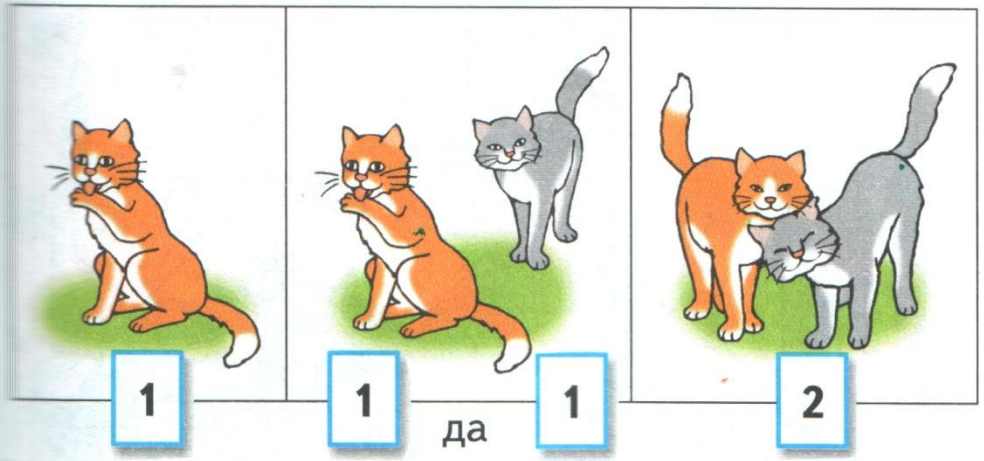

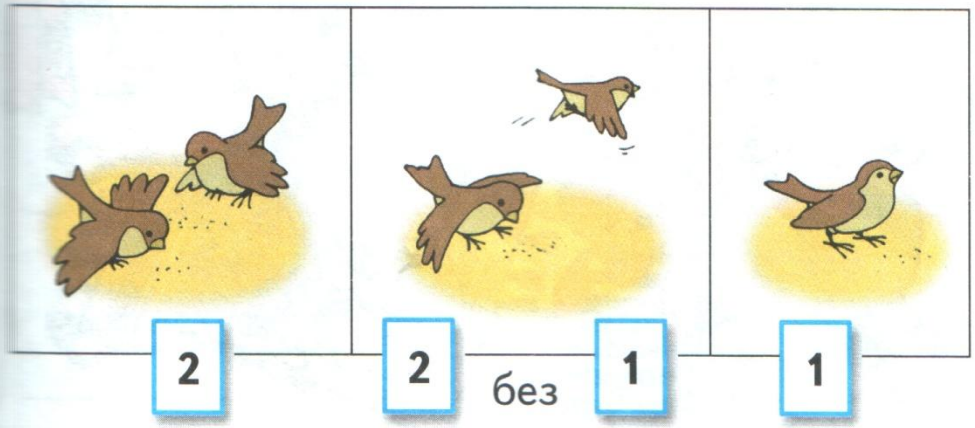

Определи, каким кусочком нужно продолжить бусы. Найди два способа.

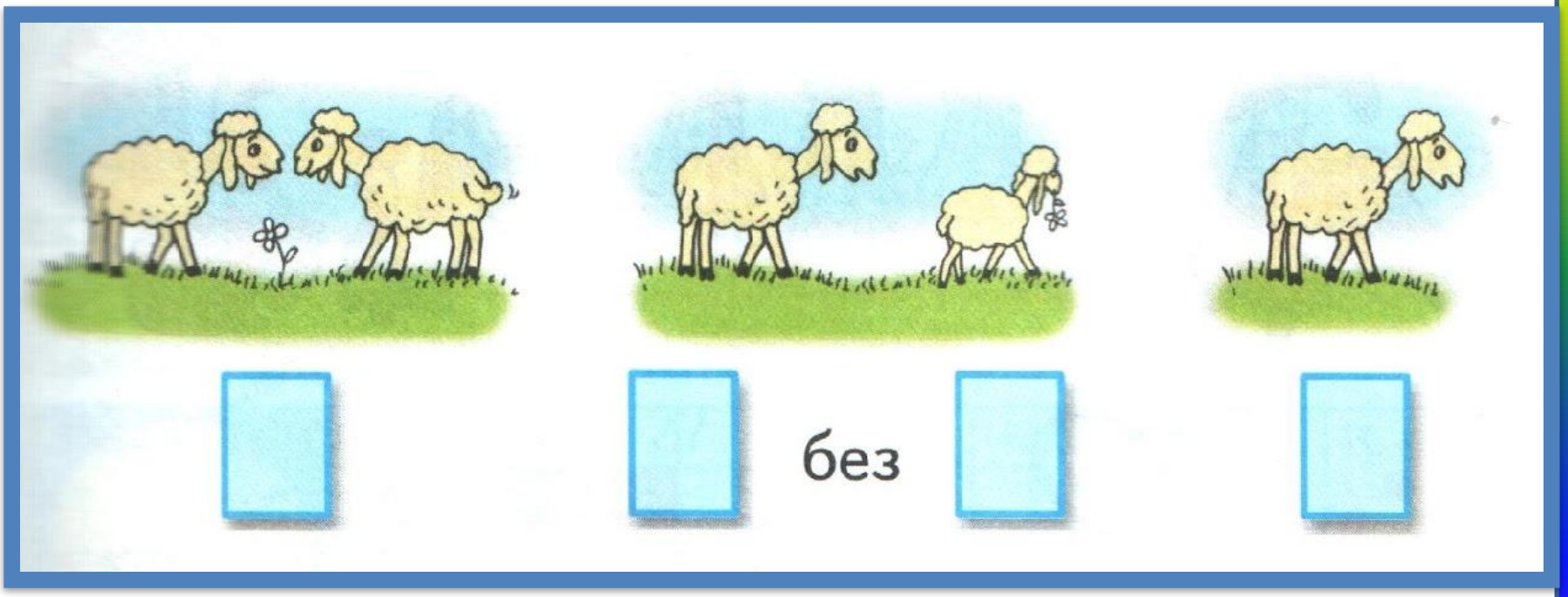
без

ИСТОЧНИКИ

http://barbusak.ucoz.ru/news/animashki_na_prozrachnom_fone_50_sht/2011-08-15-472

http://animoving.ru/?option=com_hello&dir=obich/obsport/obgimnastics/&page=6

http://priroda.inc.ru/animation/ejik/ejik1.shtml

http://www.liveinternet.ru/users/valensia1953/rubric/2066888/

http://tinaword.livejournal.com/294493.html

http://blogs.privet.ru/community/Cultural_groups/79492090