График линейной функции.

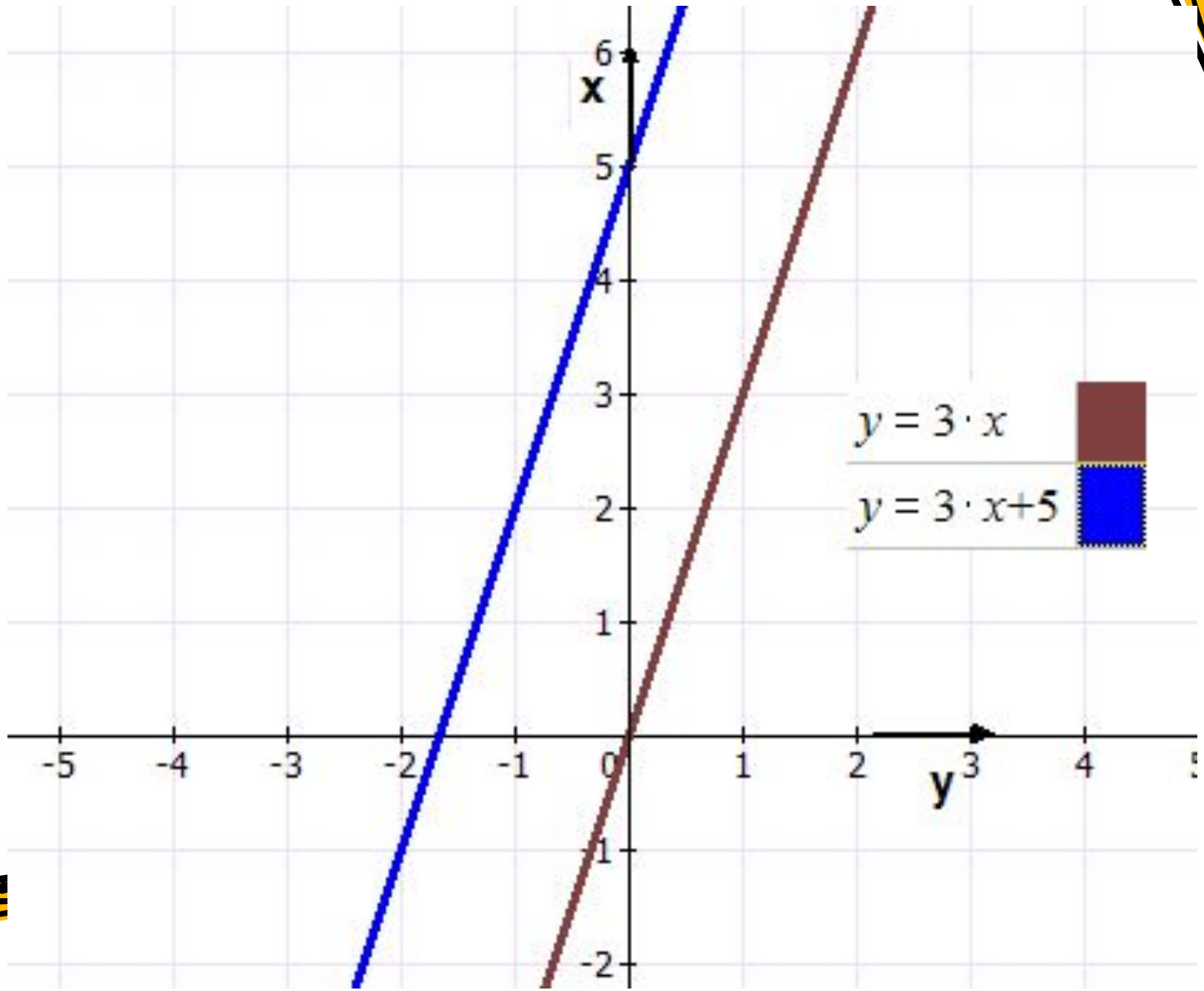

Над нами пролетают два спутника.

Один из них летит по пути, описываемому функцией

$y = kx + 5$, k-число,

а другой функцией

$y = 3x$.

$y = kx + 5$, k-число,

$y = 3x$.

- Как называются функции, описывающие их путь? Почему?
- Что является графиками этих функций и как их построить?
- Как зависит график функции $y=kx+b$ от значения k?
- При каком k спутники избегут столкновения? Почему?

x
y
6
5
4
3
2
1
-1
-2
-5
-4
-3
-2
-1
0
1
2
3
4
$y = 3 \cdot x$
$y = 3 \cdot x+5$

Цель урока

корректировка, закрепление и обобщение знаний

по теме

«График линейной функции»

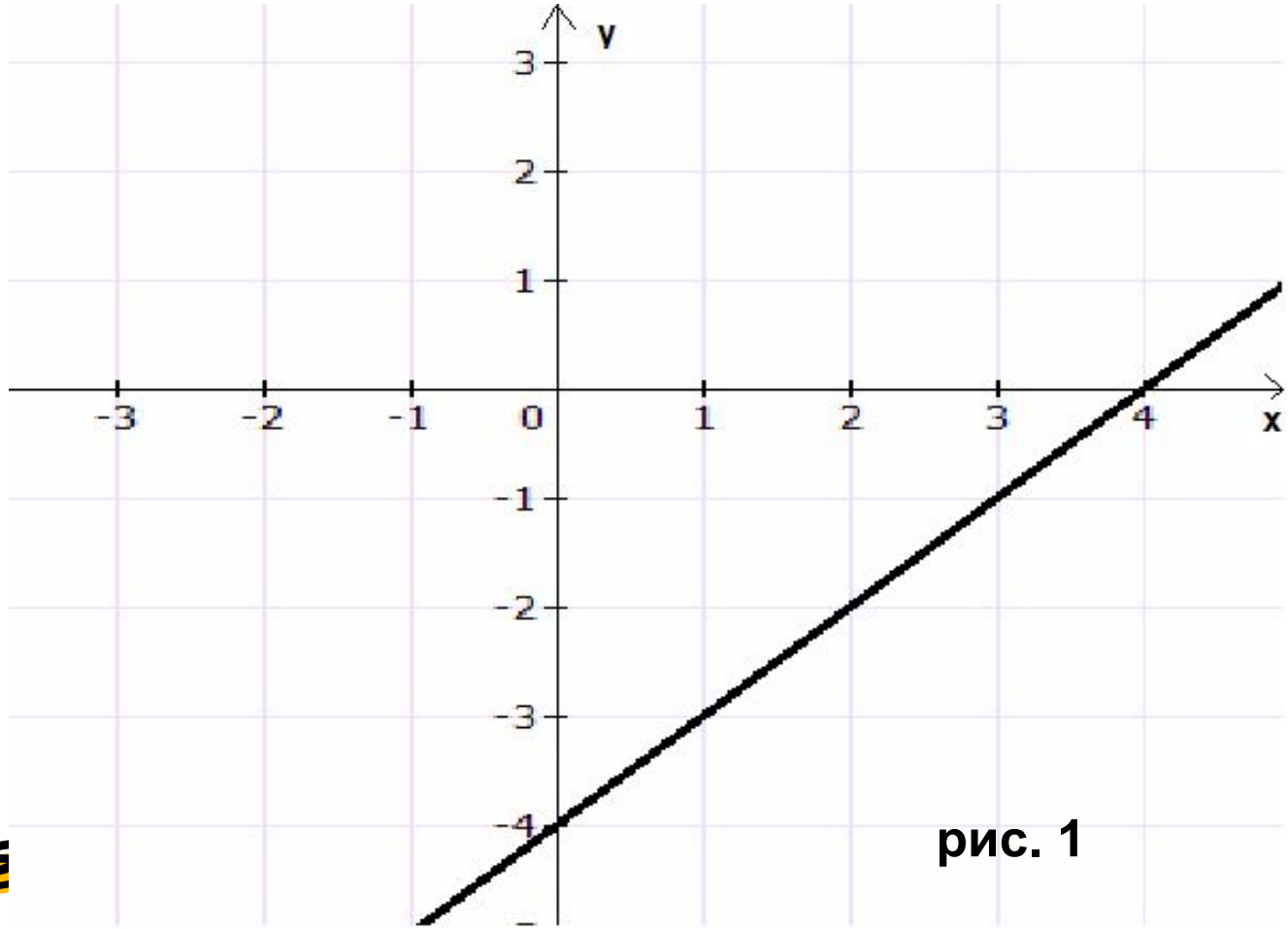

рис. 1

Ученик допустил ошибки при построении графиков функций

$y = \frac{1}{4}x$ (рис. 8),

$y = -3x$ (рис. 9),

$y = 2x + 4$ (рис. 10)

Докажите, что графики построены неверно (попробуйте решить задачу, не прибегая к вычислениям и к построению прямых)

$$y = \frac{1}{4}x$$

y = -3x

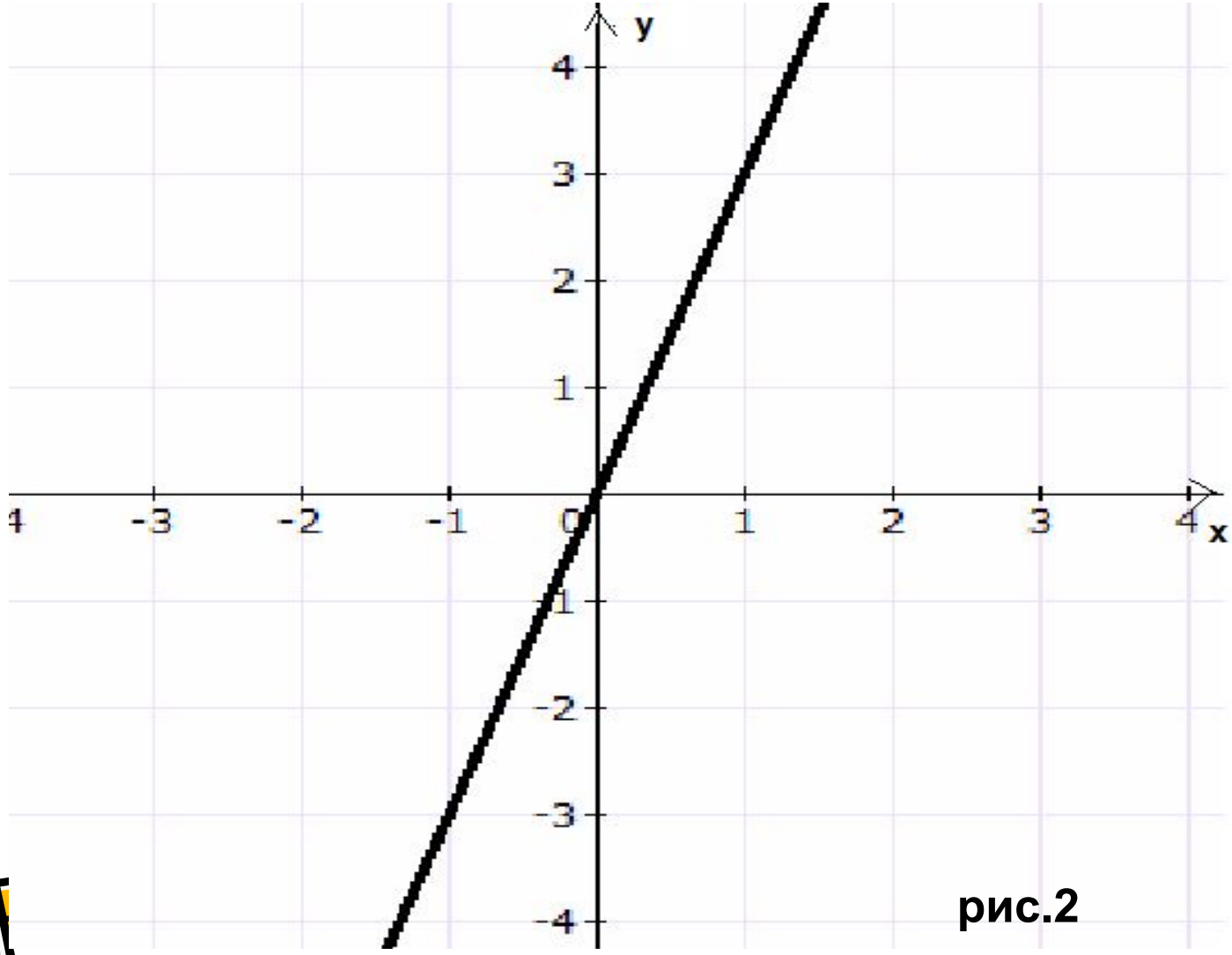

рис.2

y = 2x + 4

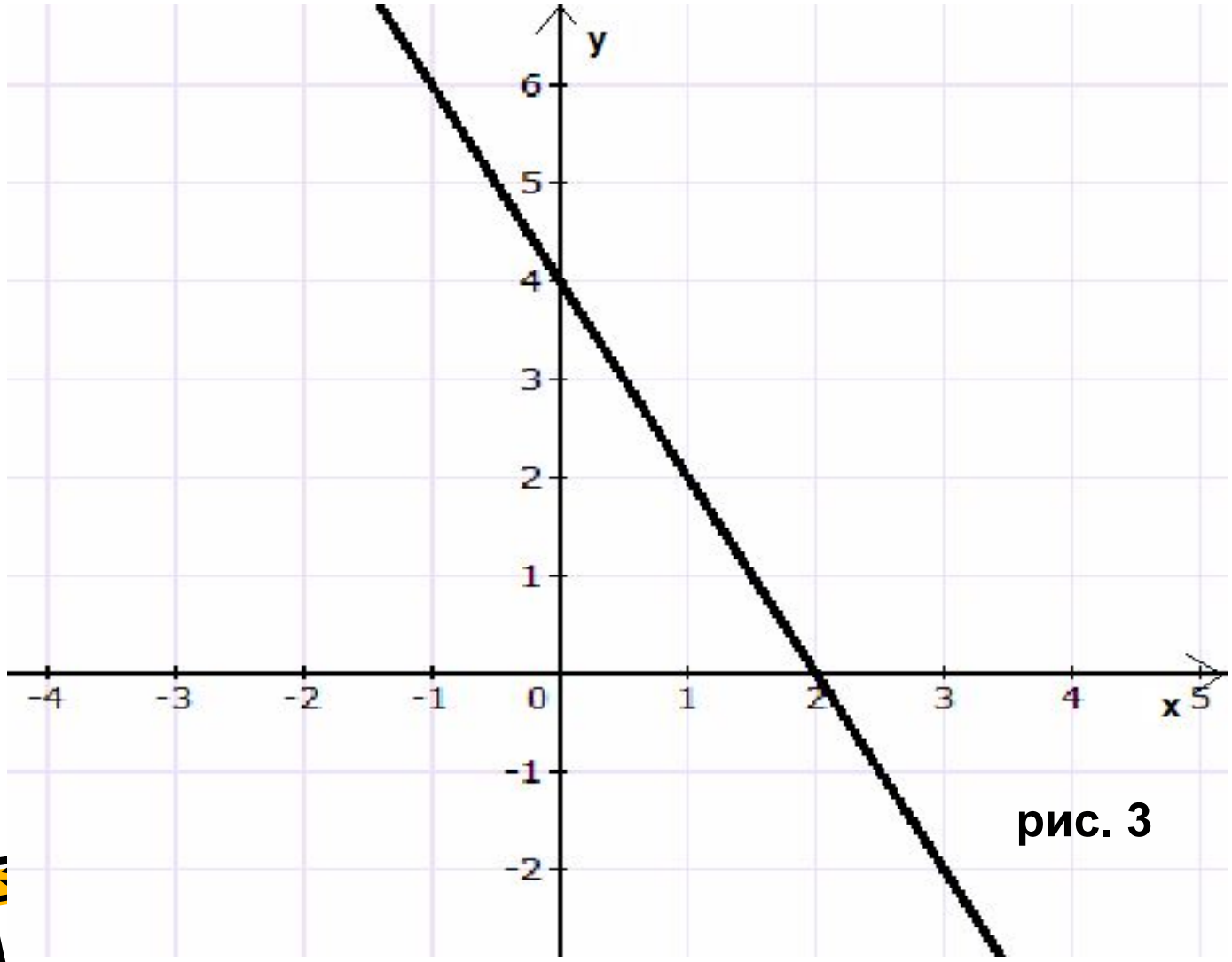

рис. 3

Функция	Промежуток	
$y = x$	$0 \le x \le 3$	<table><tr><td>x</td><td>0</td><td>3</td></tr><tr><td>y</td><td></td><td></td></tr></table>
$y = 2x + 4$	$0 \le y \le 1$	<table><tr><td>x</td><td>0</td><td>1</td></tr><tr><td>y</td><td></td><td></td></tr></table>
$y = 6$	$1 \le x \le 3$	
$x = 3$	$3 \le y \le 6$	

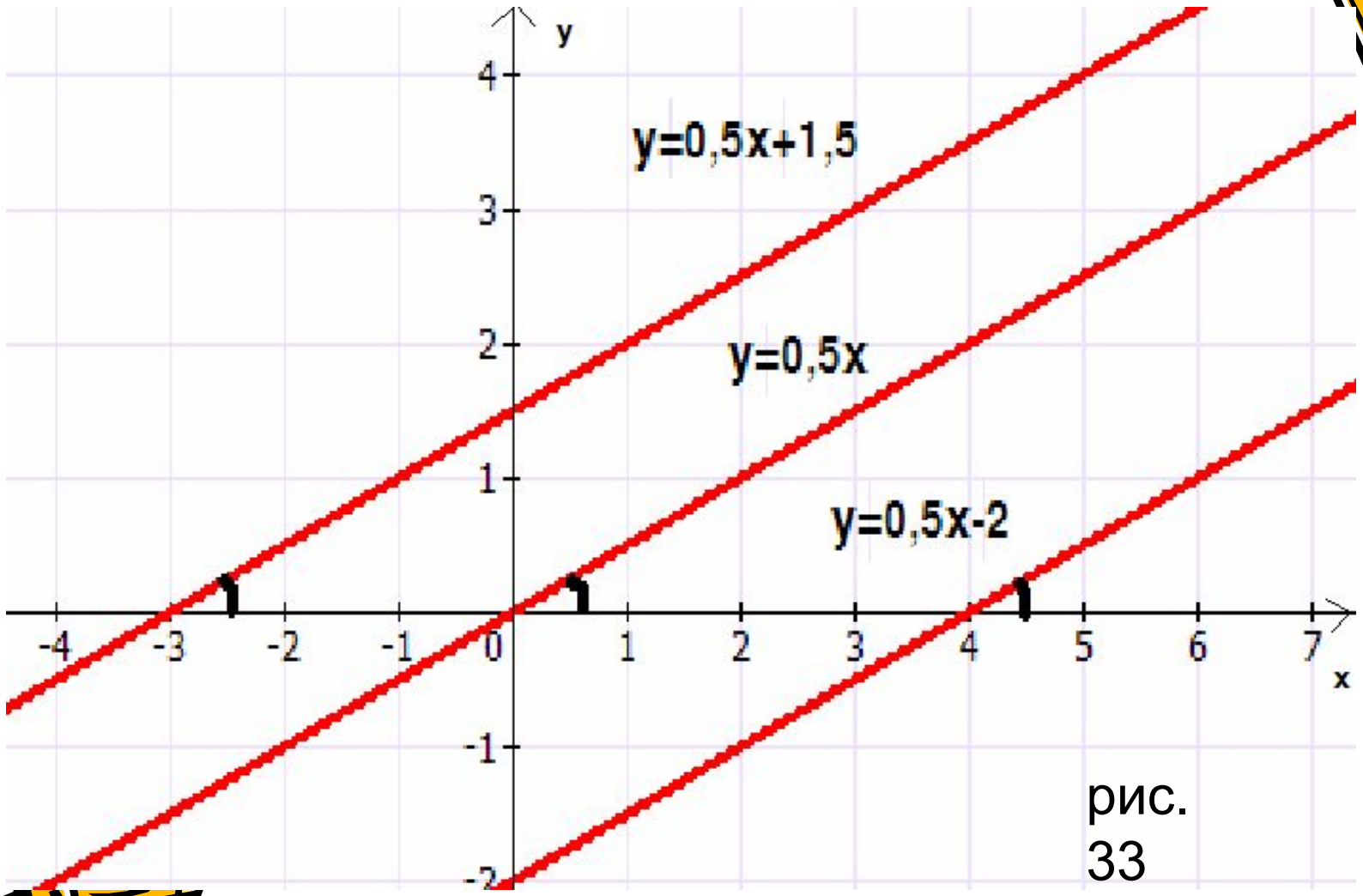

рис. 33

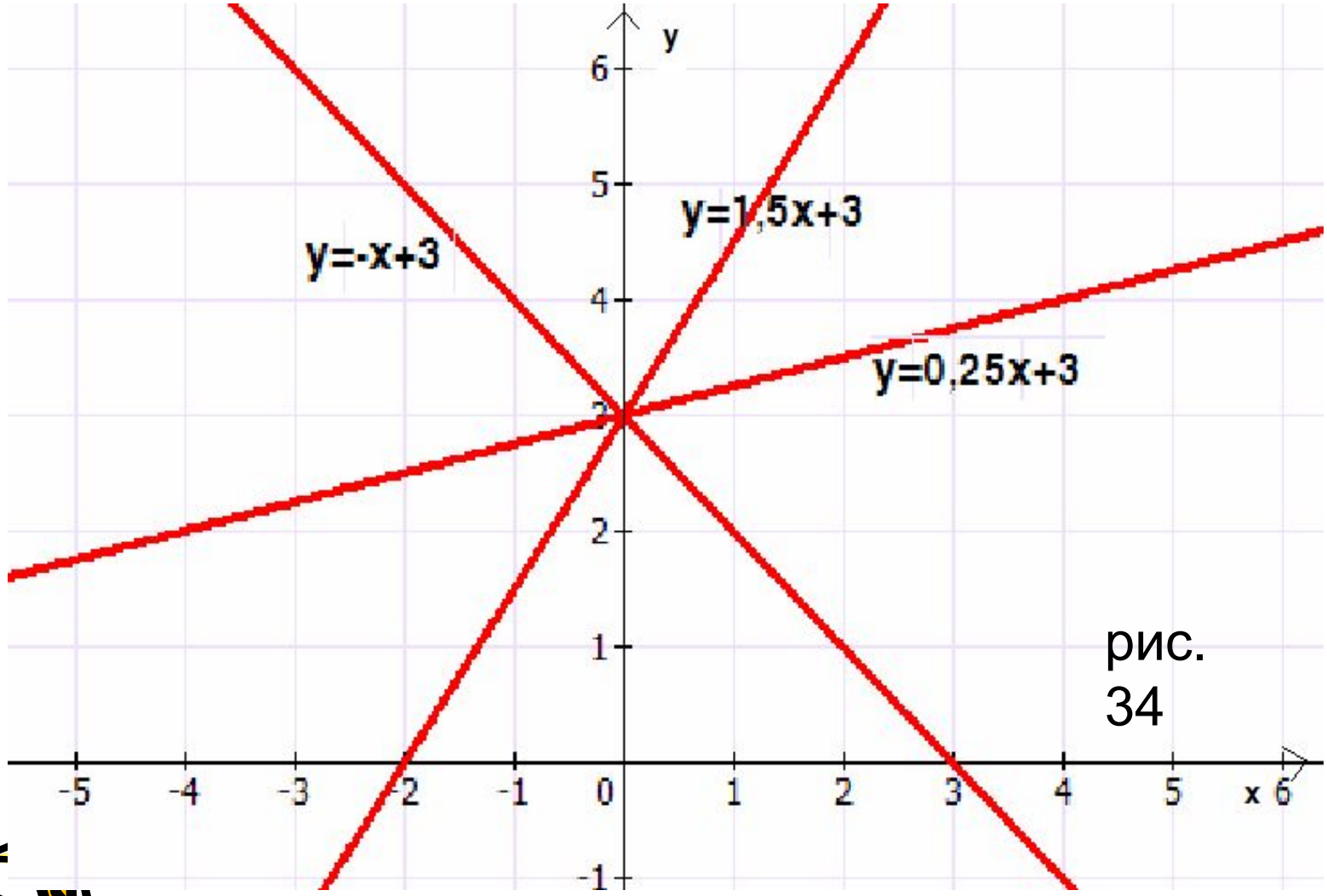

рис. 34

Решить уравнения (устно)

$$0{,}5x+7=0{,}5x+6$$

$$3x-7=-8x-7$$

Таблица ответов

Ответ	Буква
8	М
16	Б
7	К
-5	Е
6	Л
-3	Н
1	И
-9	О
11	У
2	Й
4	Р
-1	Ц

Домашнее задание

- Найти графики линейных функций, а также линейную зависимость одной переменной от другой вокруг себя.
- Поработать с презентацией.

Примерная тема для проектной работы

- Линейная зависимость в пословицах и поговорках.

(Например,

Чем дальше в лес, тем больше дров)

БОНУС

Музыка - это математика чувств,
а математика – музыка разума

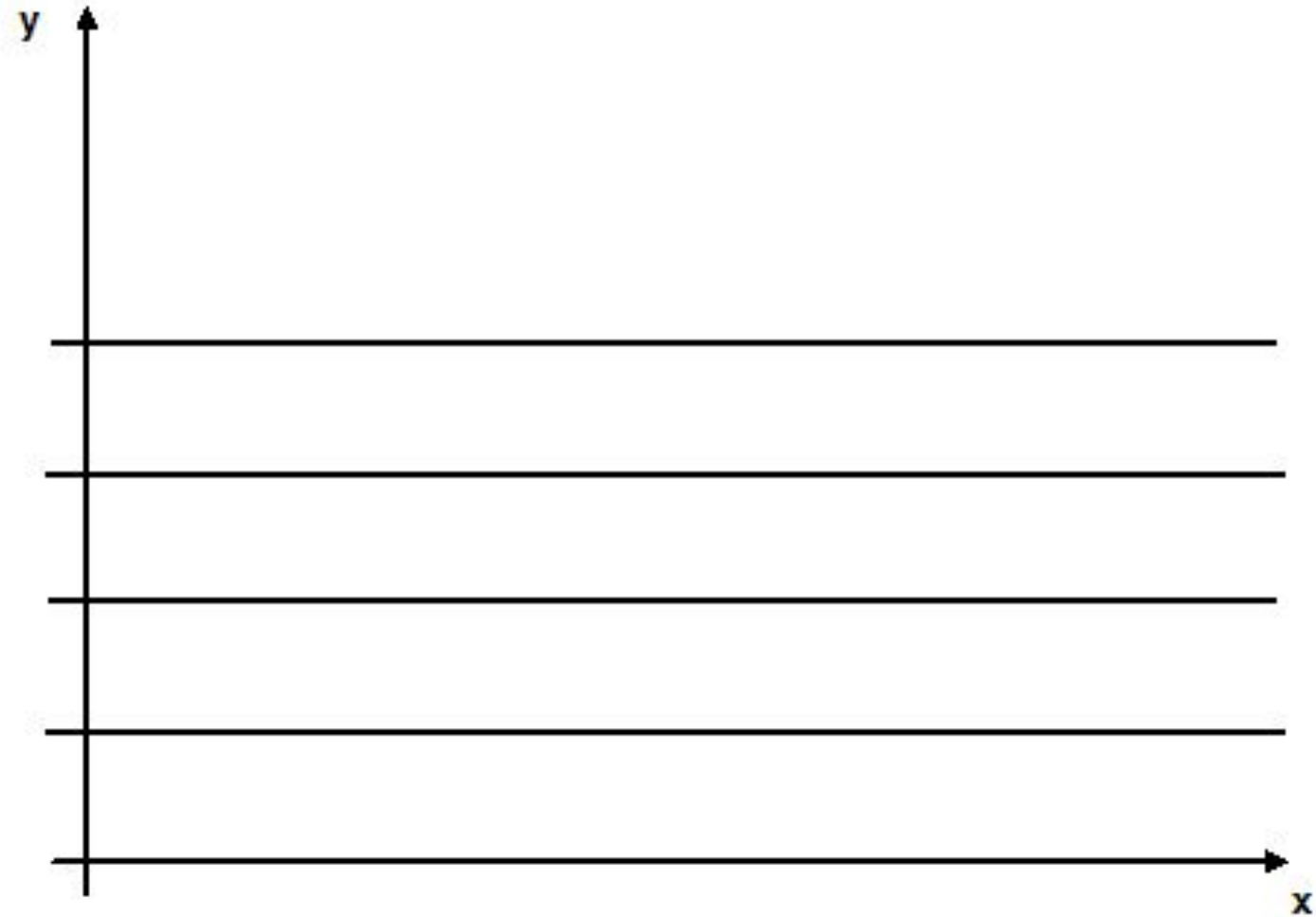
y
x

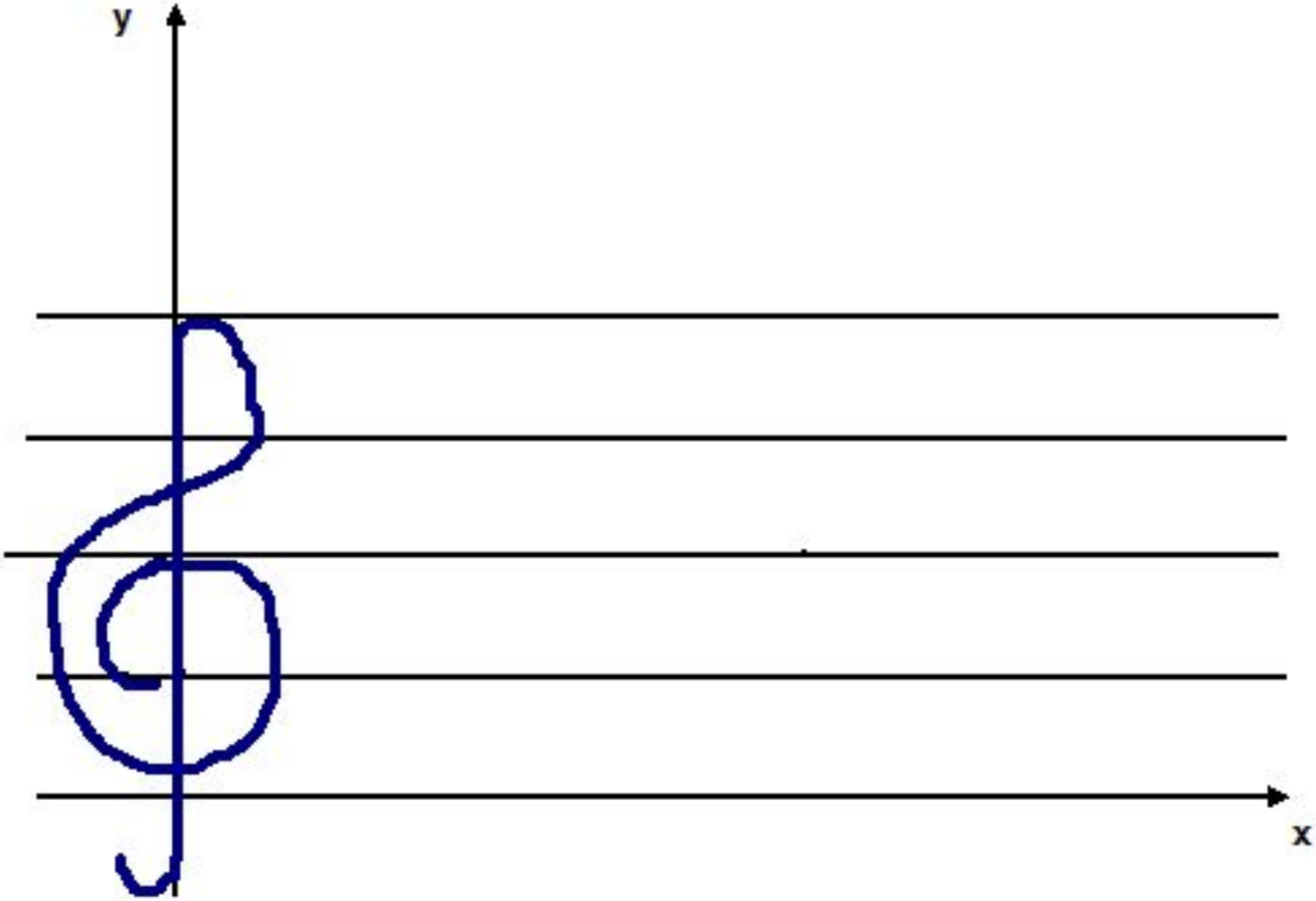
y
x

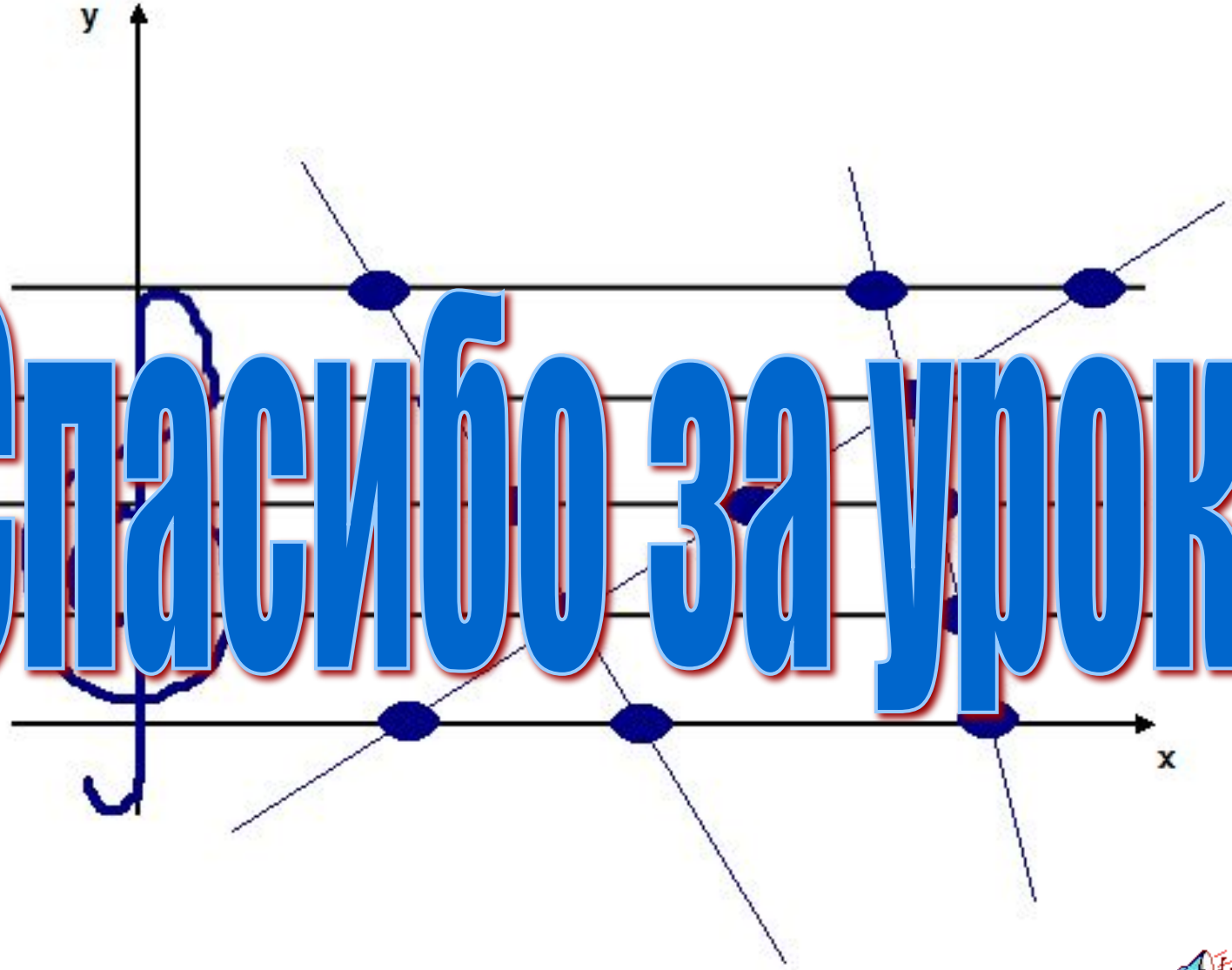

Спасибо за урок