04.09.14.

Классная работа

Глава «Четырехугольники»

Многоугольники

Определение

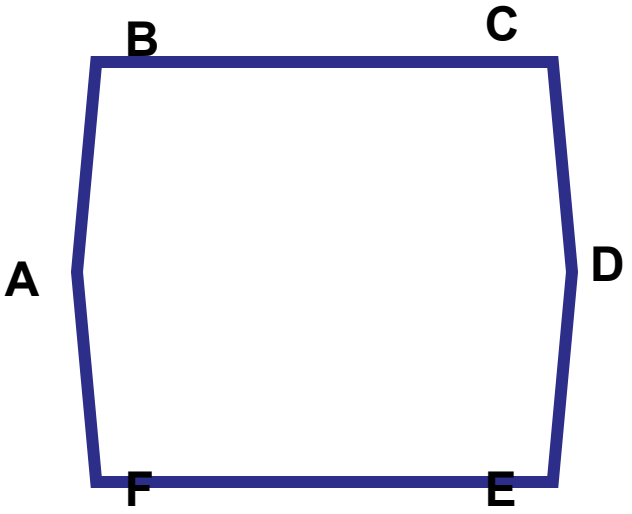

Фигура, составленная из смежных отрезков, не лежащих на одной прямой, и несмежных, не имеющих общих точек, называется **многоугольником**

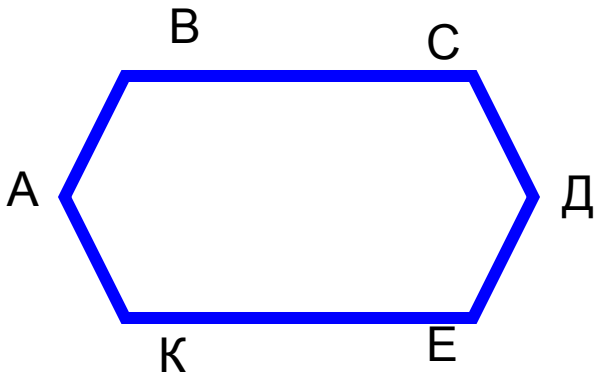

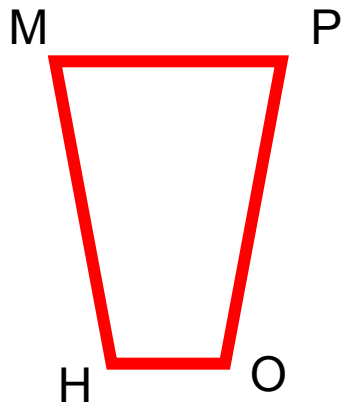

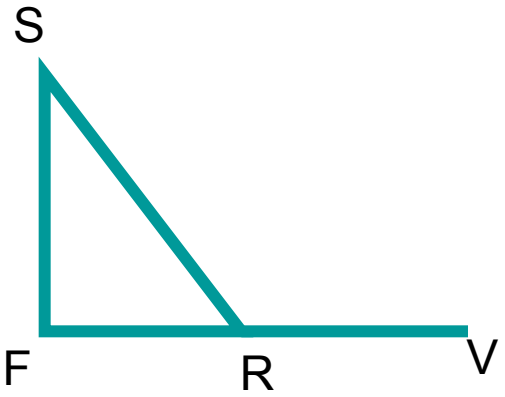

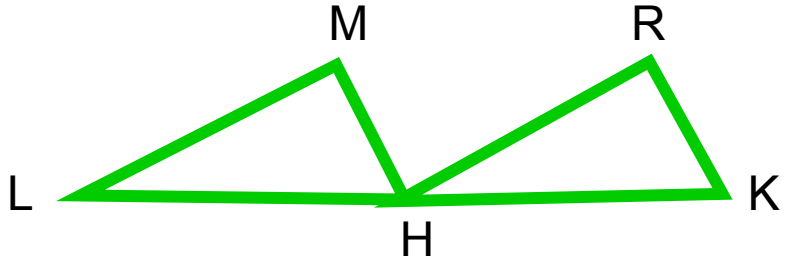

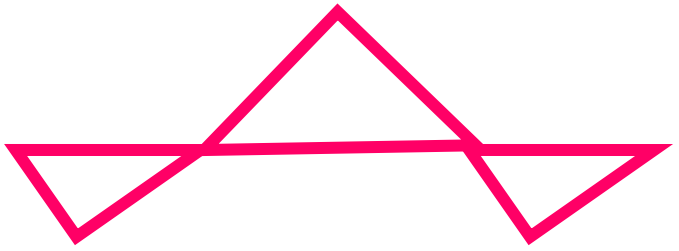

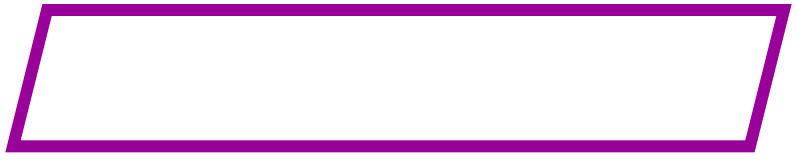

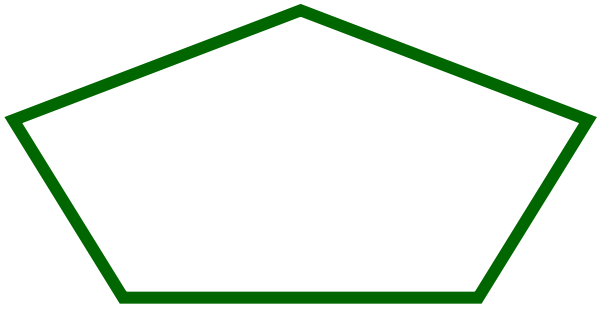

Назовите многоугольники на рисунке.
Объясните свой выбор.

Элементы многоугольника

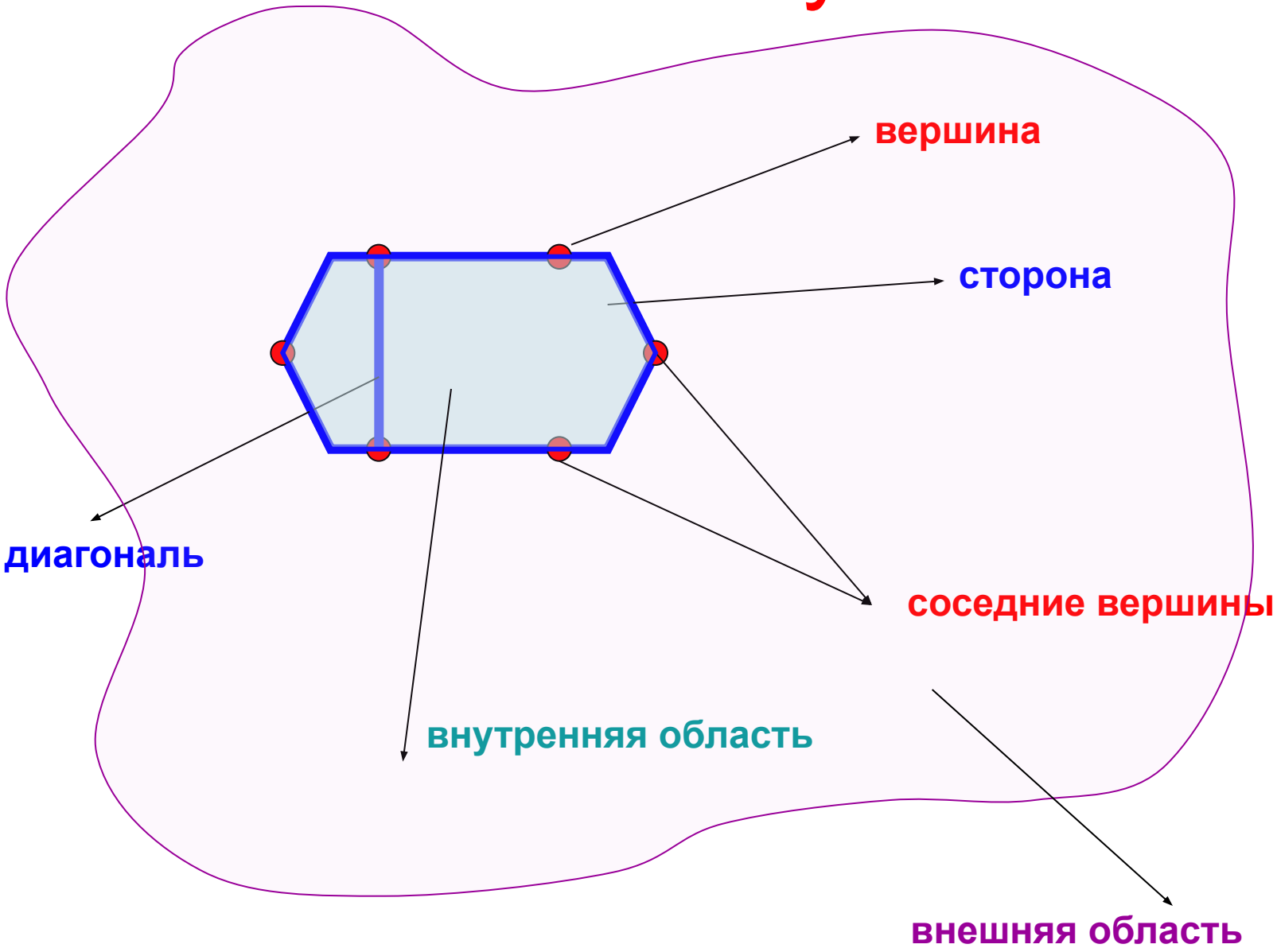

ВЫПУКЛЫЕ МНОГОУГОЛЬНИКИ

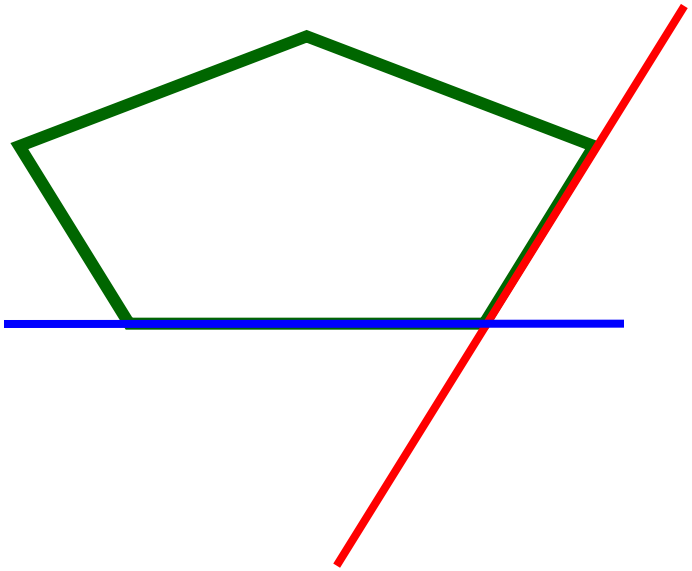

Многоугольник называется выпуклым, если он лежит по одну сторону от каждой прямой, проходящей через его две соседние вершины

Выпуклый

Невыпуклый

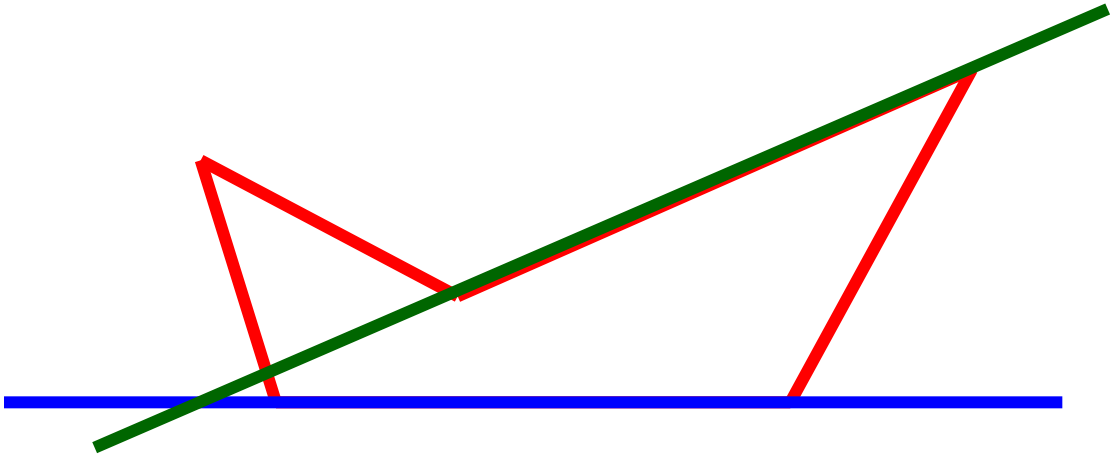

ВЫПУКЛЫЕ МНОГОУГОЛЬНИКИ

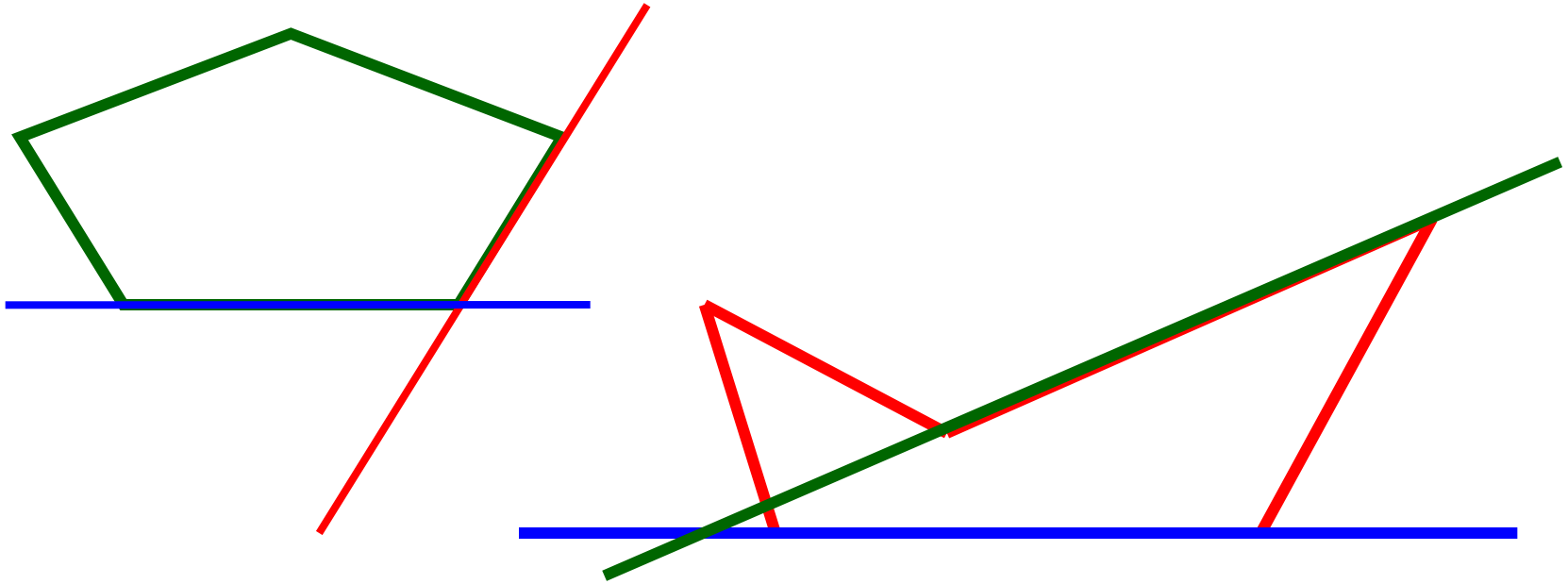

Сумма углов выпуклого многоугольника равна

$$(n - 2) \cdot 180^0$$

Работа на уроке

По вариантам

I вариант пятиугольник

IIвариант семиугольник

Записать в тетради:

а) вершины;

б) стороны;

в) диагонали.

Найти сумму углов.

Работа на уроке

№ 364(в),

№ 365 (в)

Домашнее задание

П.п. 39-41 (изучить),

вопрос 1-5, стр. 114, (знать ответы)

№ 364(а, б),

№ 365 (а, б, г),

№ 368