Четвёртый
лишний

Три картинки напоминают названия базовых форм оригами. Напиши в тестовом задании, какая картинка четвёртая лишняя, то есть не является базовой формой.

<u>Подсказка</u>

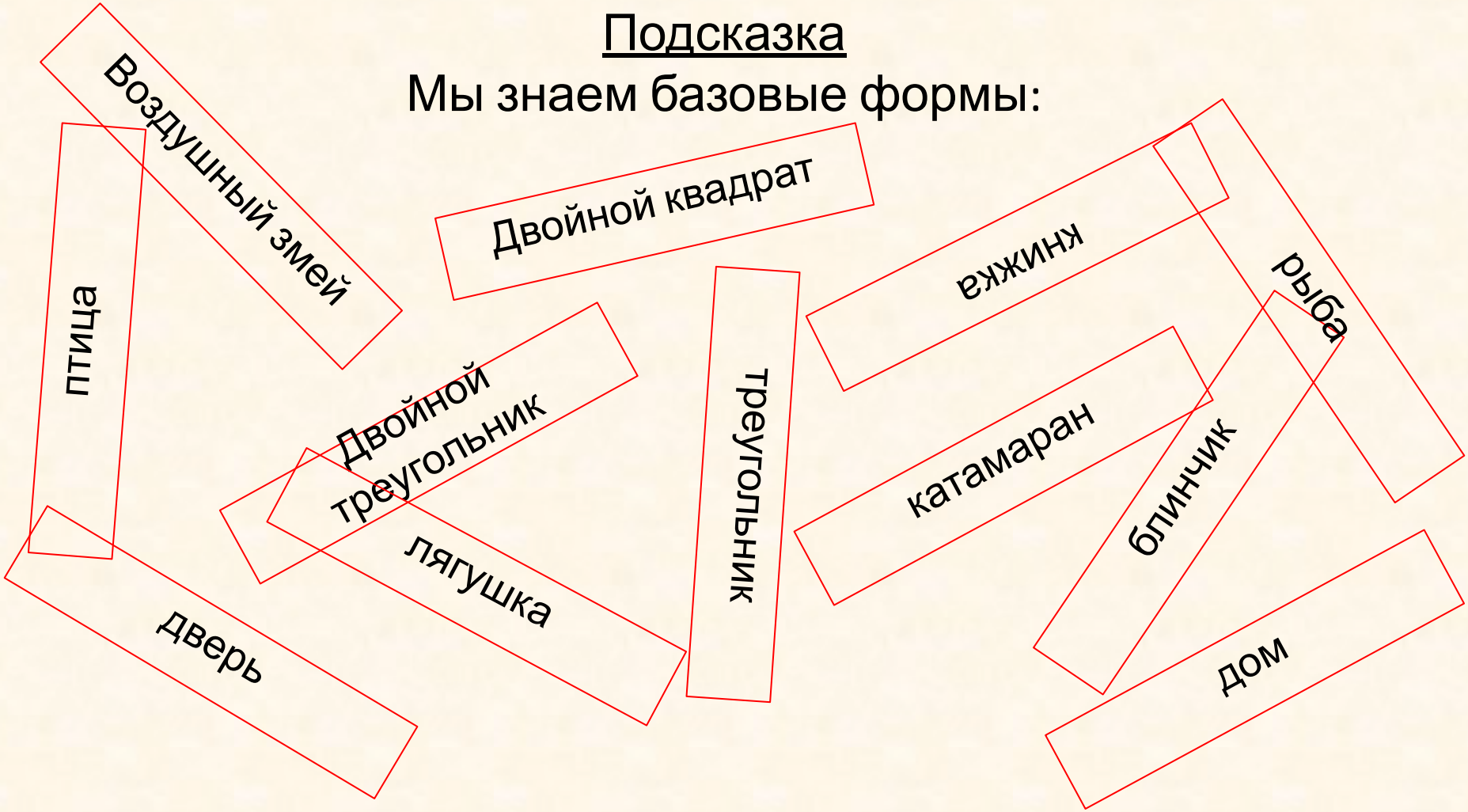

Мы знаем базовые формы:

Слайд 3

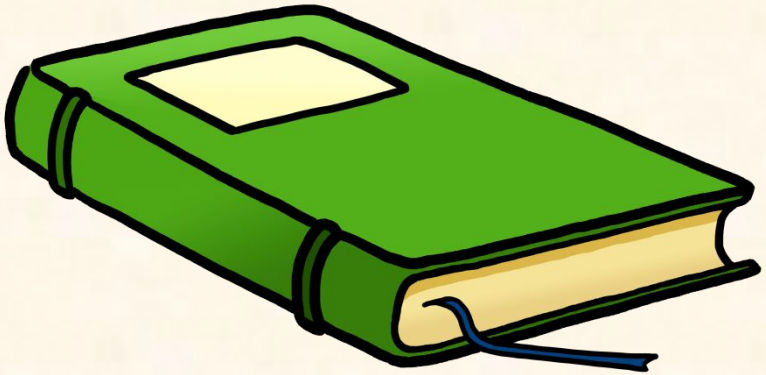

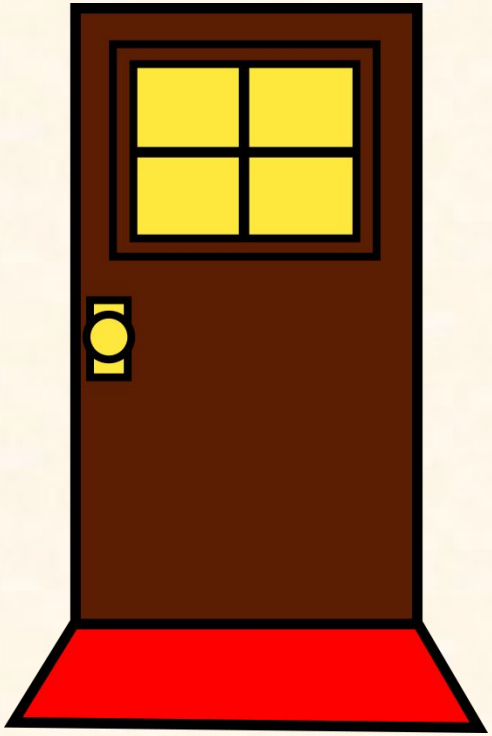

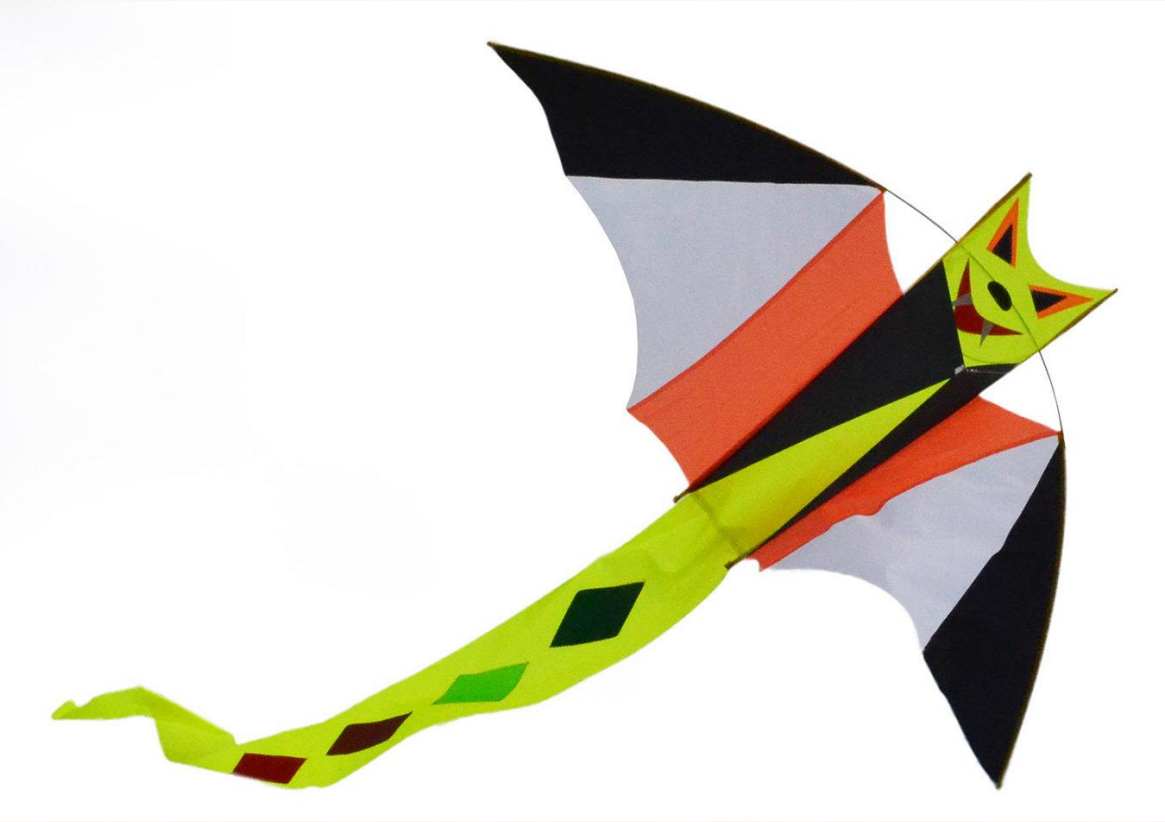

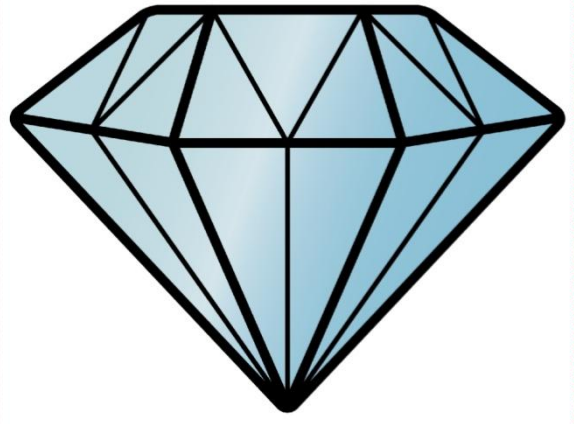

Слайд 4

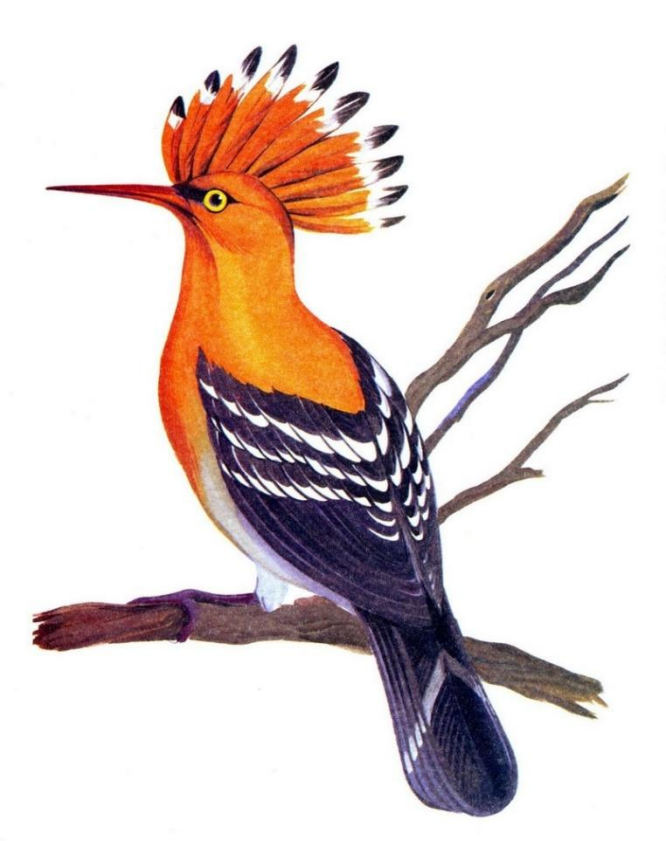

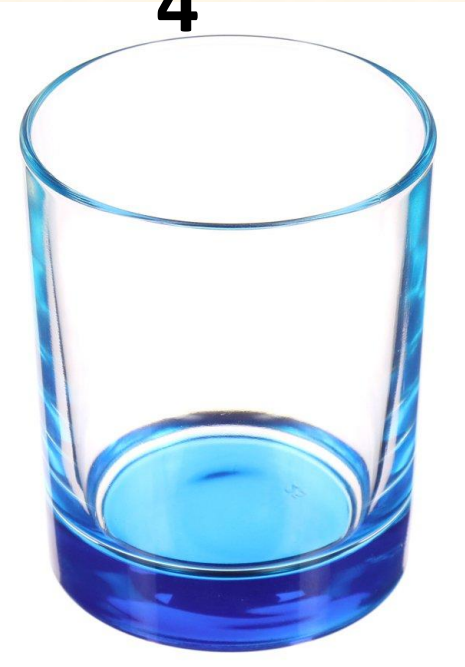

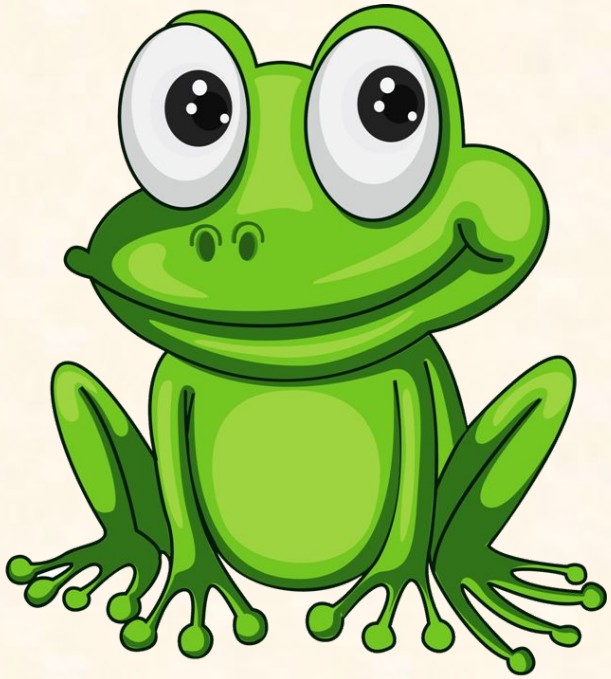

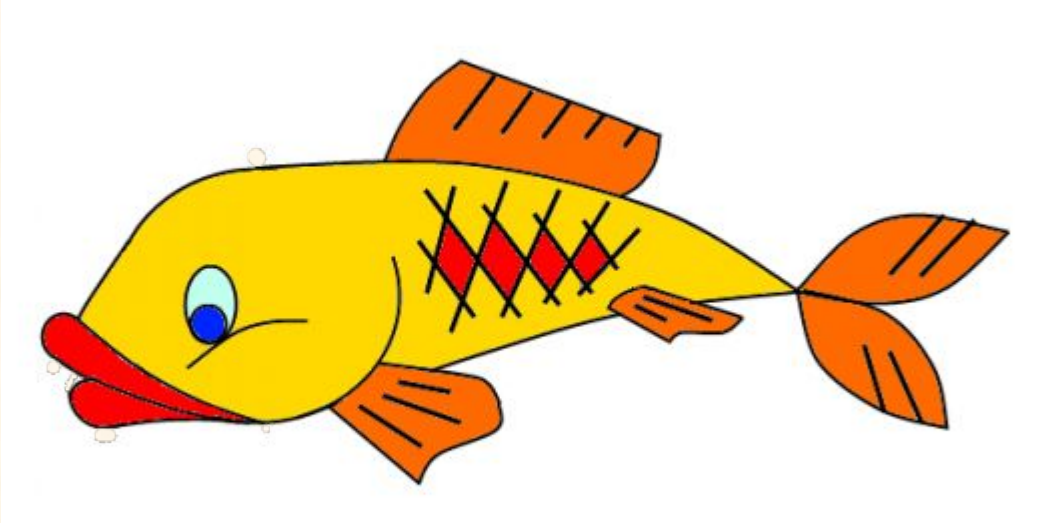

Слайд 5

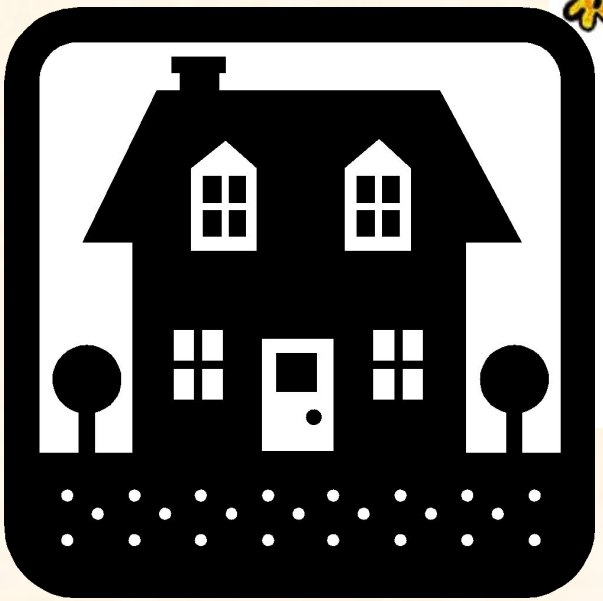

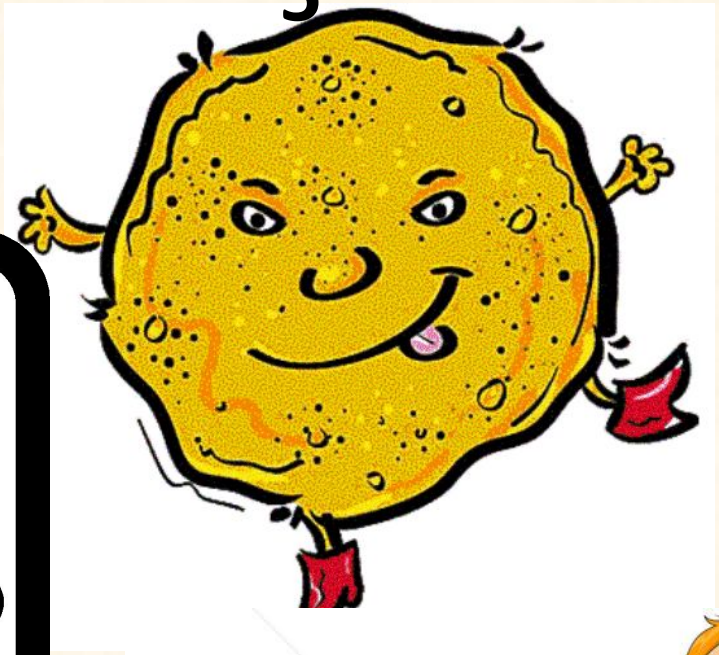

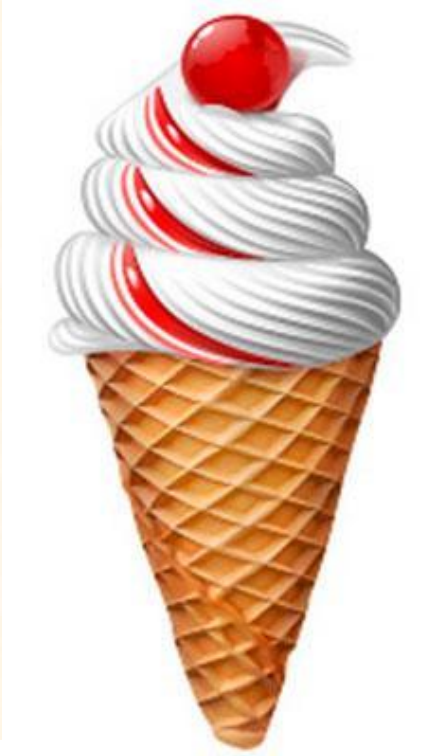

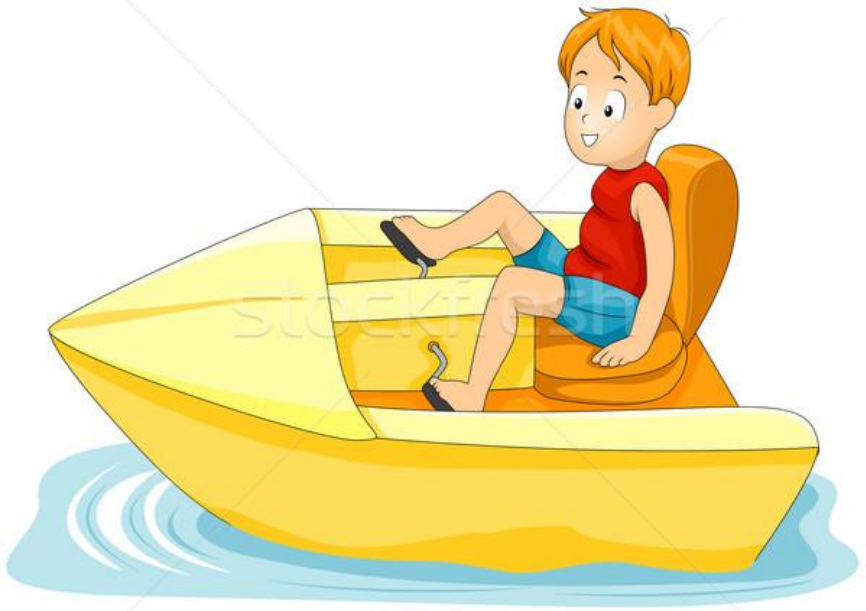

Слайд 6

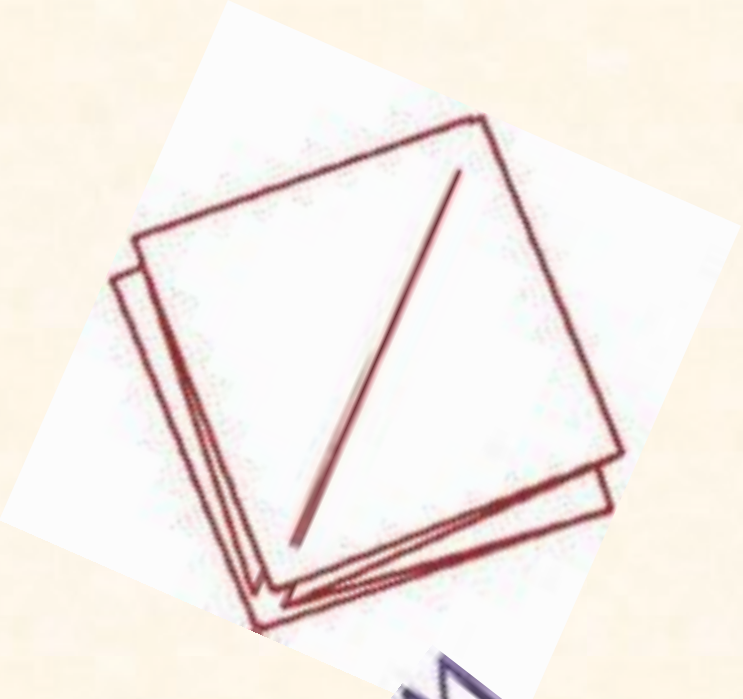

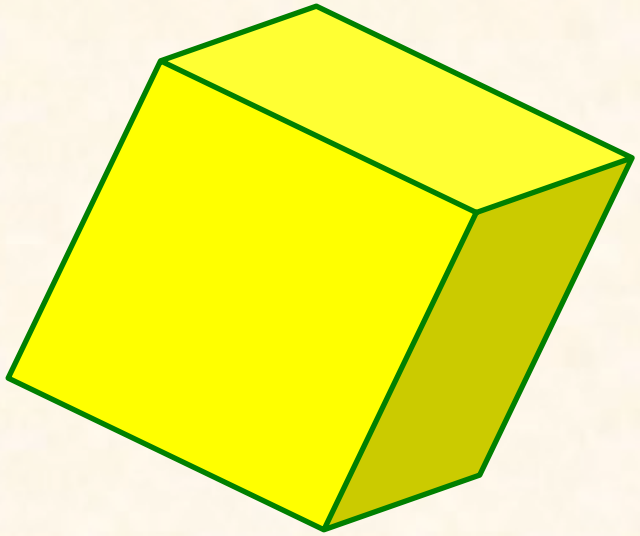

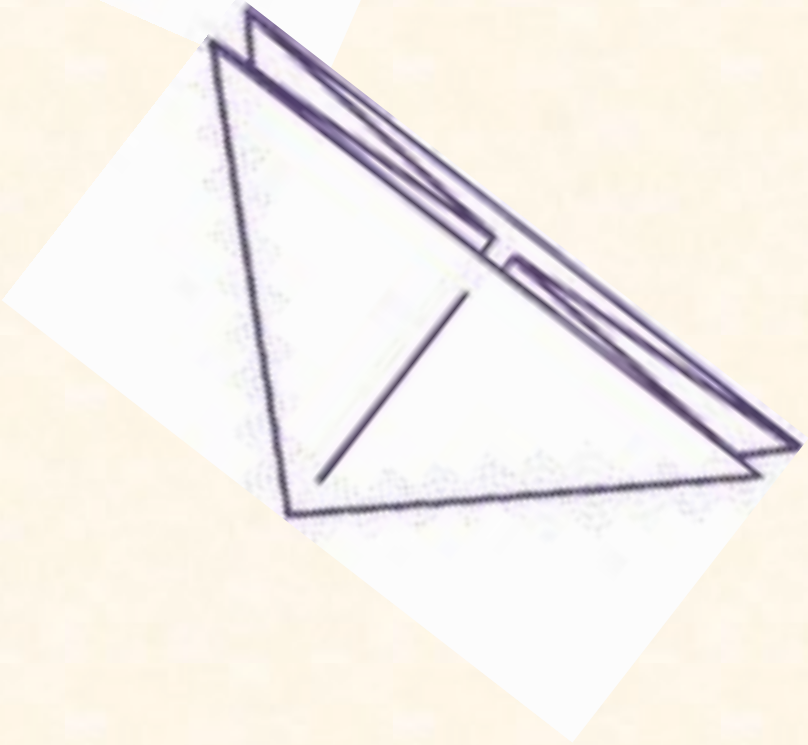

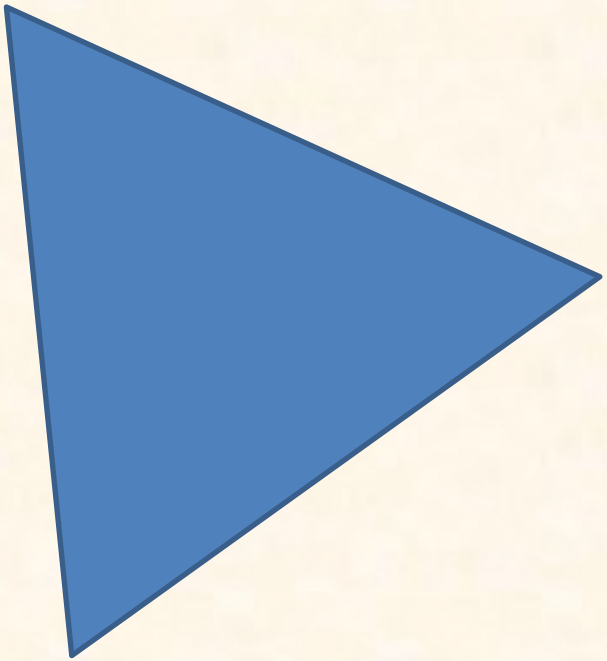

Слайд 7

Найди лишнее слово

Катамаран

кусудама

сюрикен

Кокошник

Слайд 8

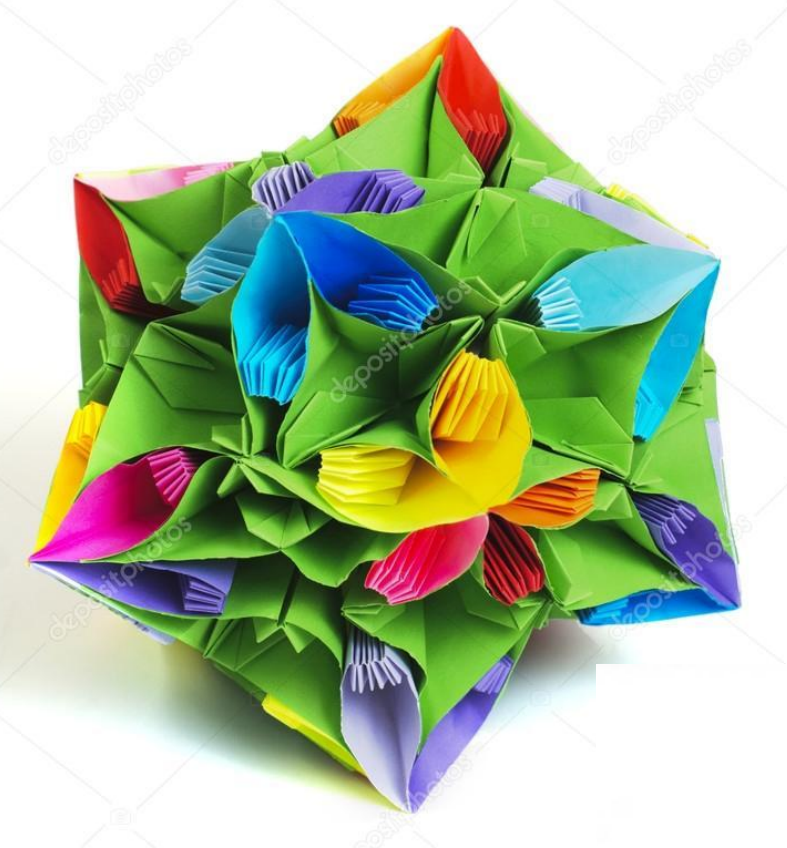

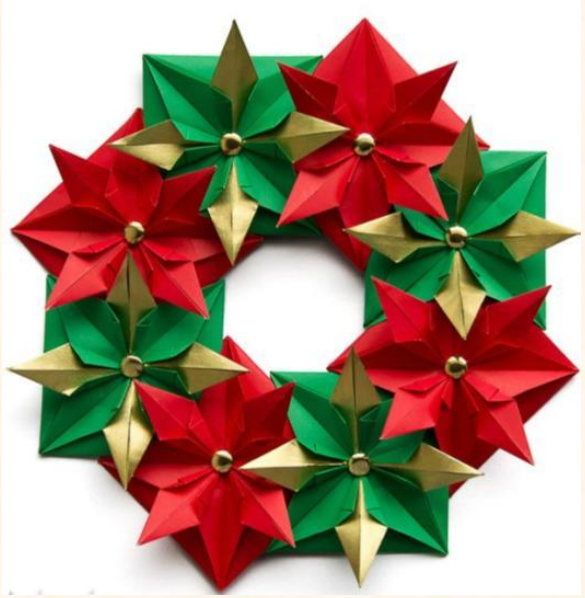

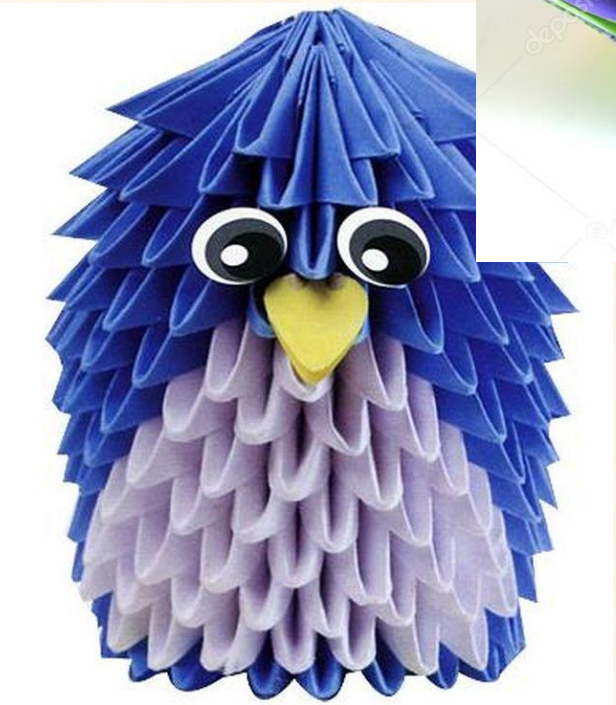

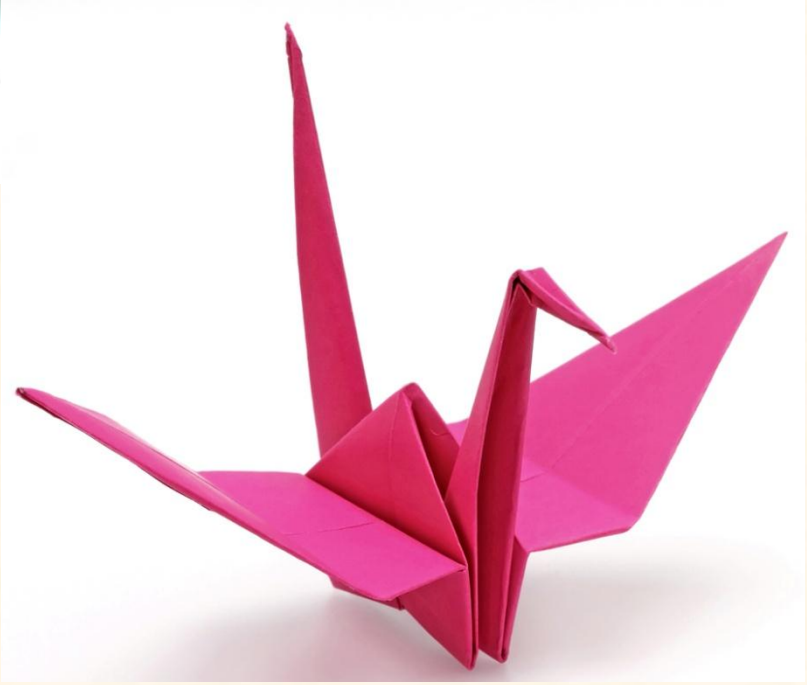

Слайд 9

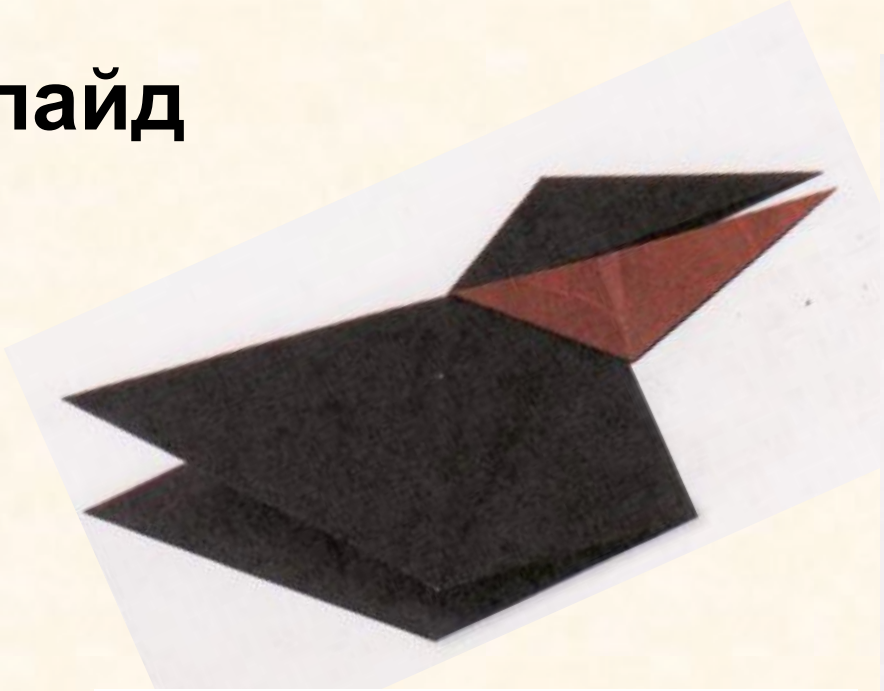

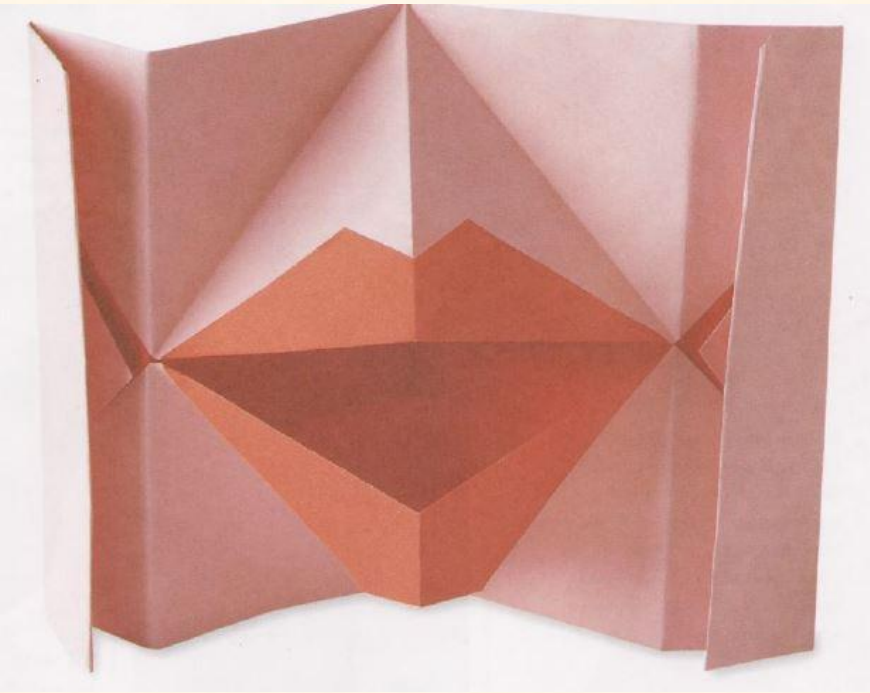

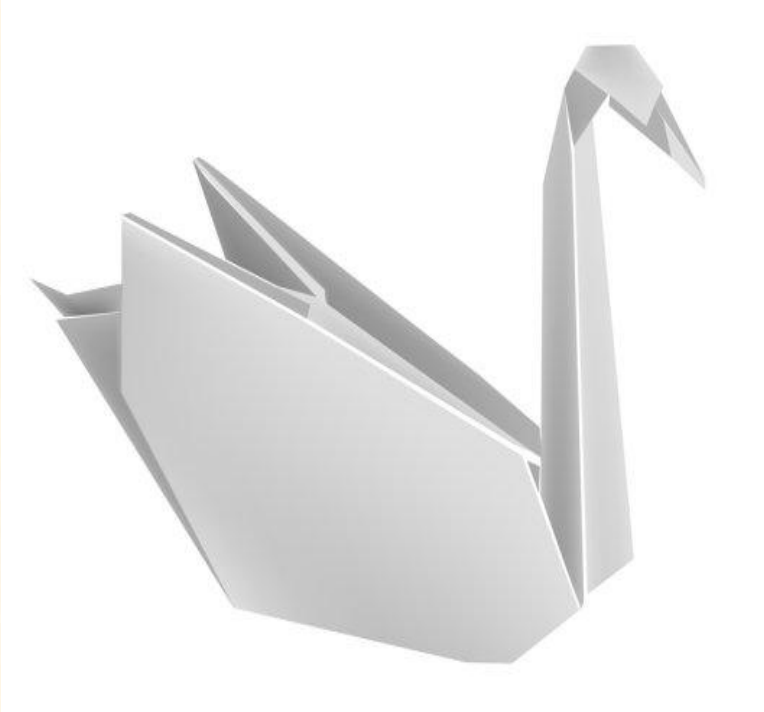

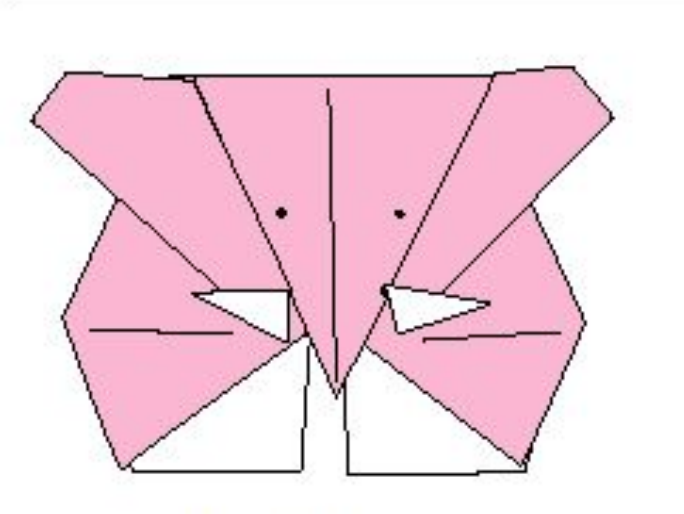