Тольяттинский Государственный университет

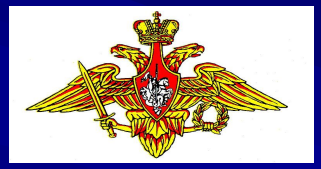

Учебный военный центр

Цикл стрельбы и управления огнем артиллерии

Тема № 5.

Определение установок для стрельбы способом полной подготовки.

Занятие № 2

Прибор управления огнем.

1. Прибор управления огнем, его назначение, устройство и подготовка к работе.

Прибор управления огнем (ПУО) - предназначен для механизации вычислений при определении установок для стрельбы артиллерийской батареи и дивизиона.

Модификации приборов управления огнем:

- ПУО-9;
- ПУО-9м (модернизированный);
- ПУО-9У (унифицированный).

Позволяют работать в 3-х масштабах: 1:25000, 1:50000, 1:100000.

Общий вид и комплектация ПУО-9У:

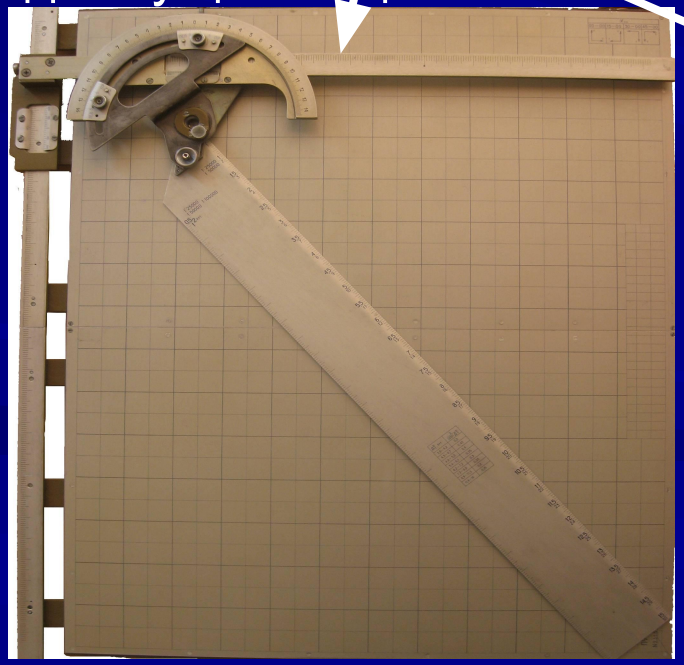

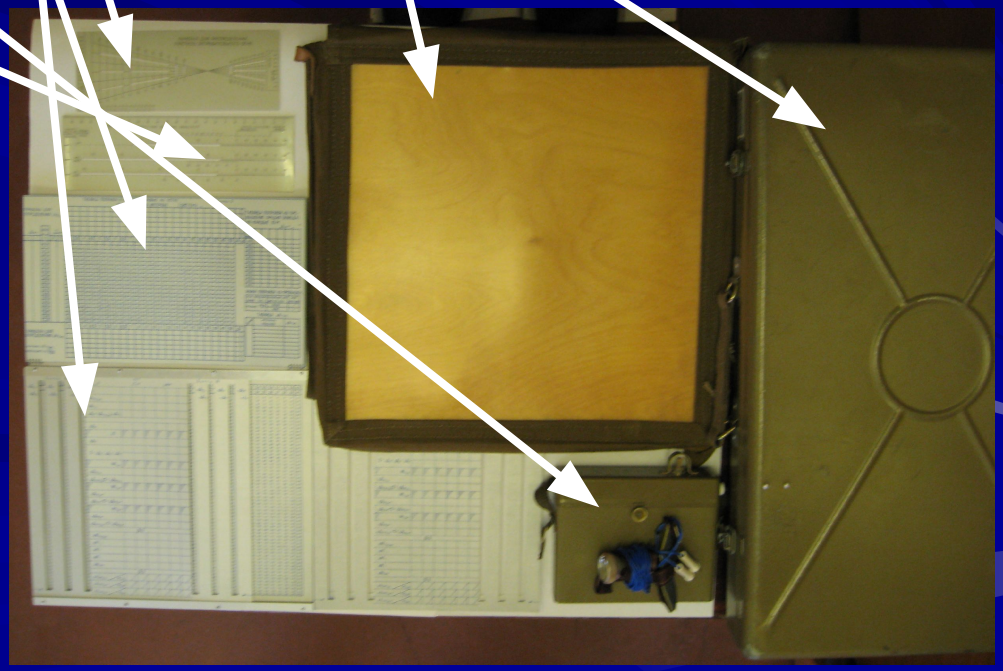

1. Прибор управления огнем ПУО-9У.
2. Футляр для укладки приборaю.
3. Планшет для карты (из фанеры 40 х 40 см. в брезентовом чехле).
4. Артиллерийский поправочник унифицированный АП-У.
5. Осветитель.
6. Комплект таблиц записи со специализированными бланками и графиками .
7. Линейка для распределения участков заградительного огня.
8. Линейка курсовая для нанесения точки встречи при стрельбе по движущимся целям.

Устройство ПУО-9У:

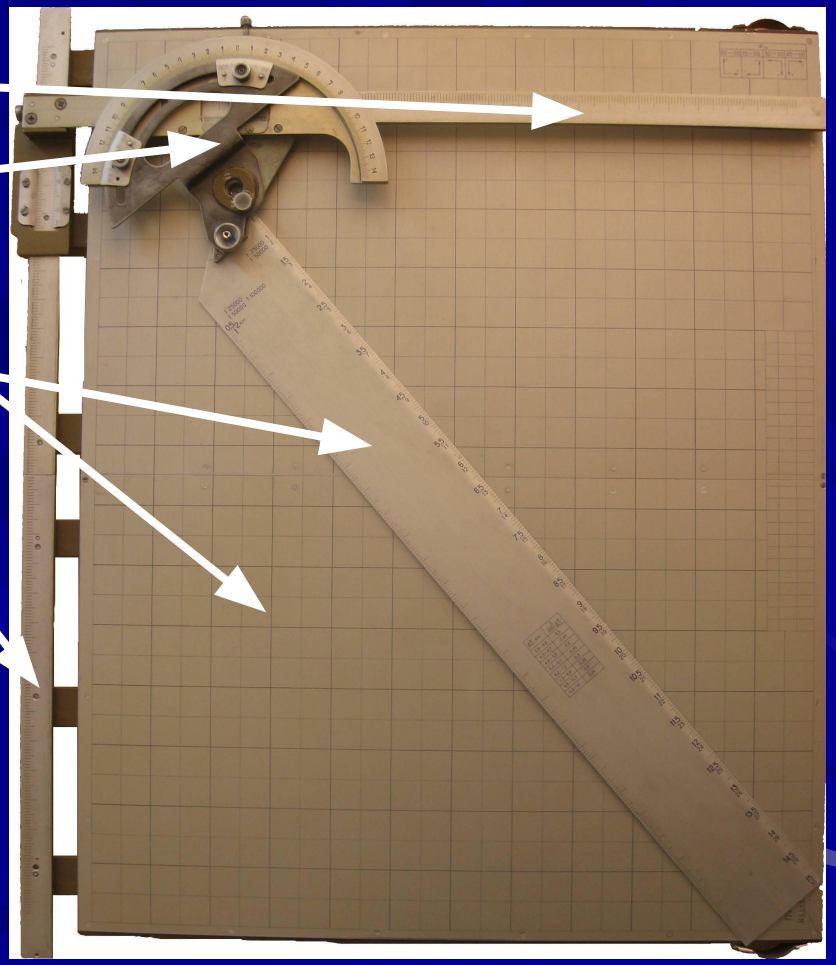

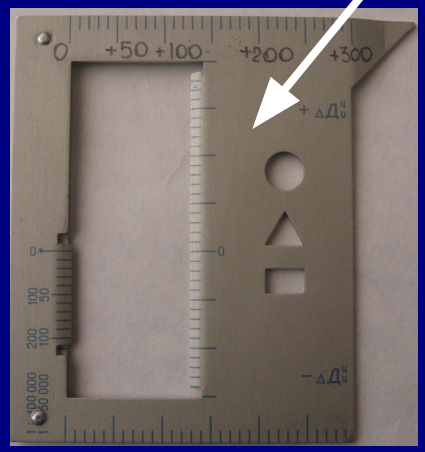

1. Планшет.
2. Координатор.
3. Угломерный узел.
4. Линейка дальностей.
5. Съемный движок.

1. Планшет

- Складной.
- На нем крепятся основные узлы прибора.
- На планшете имеются три бланка:
  Б-1 - для записи координат элементов боевого порядка,
  Б-2 - для записи координат целей,
  Б-3 - для записи топографических и исчисленных данных.

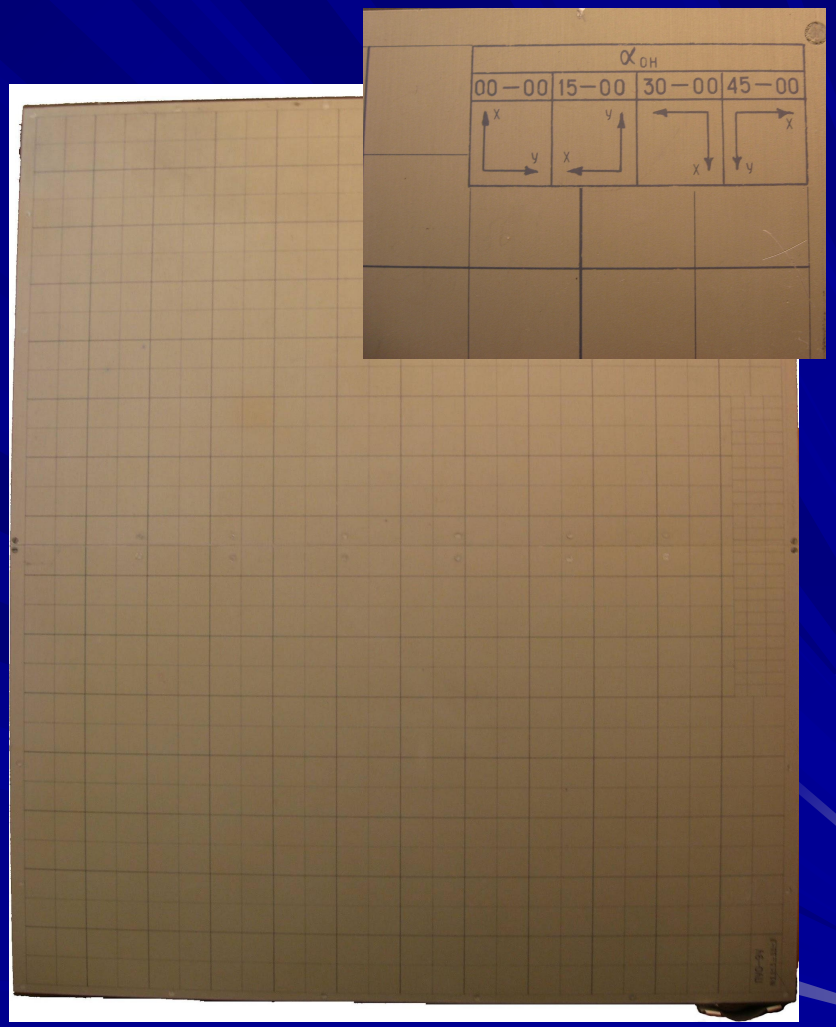

- Схема координатных осей и дирекционных углов четвертей

2.

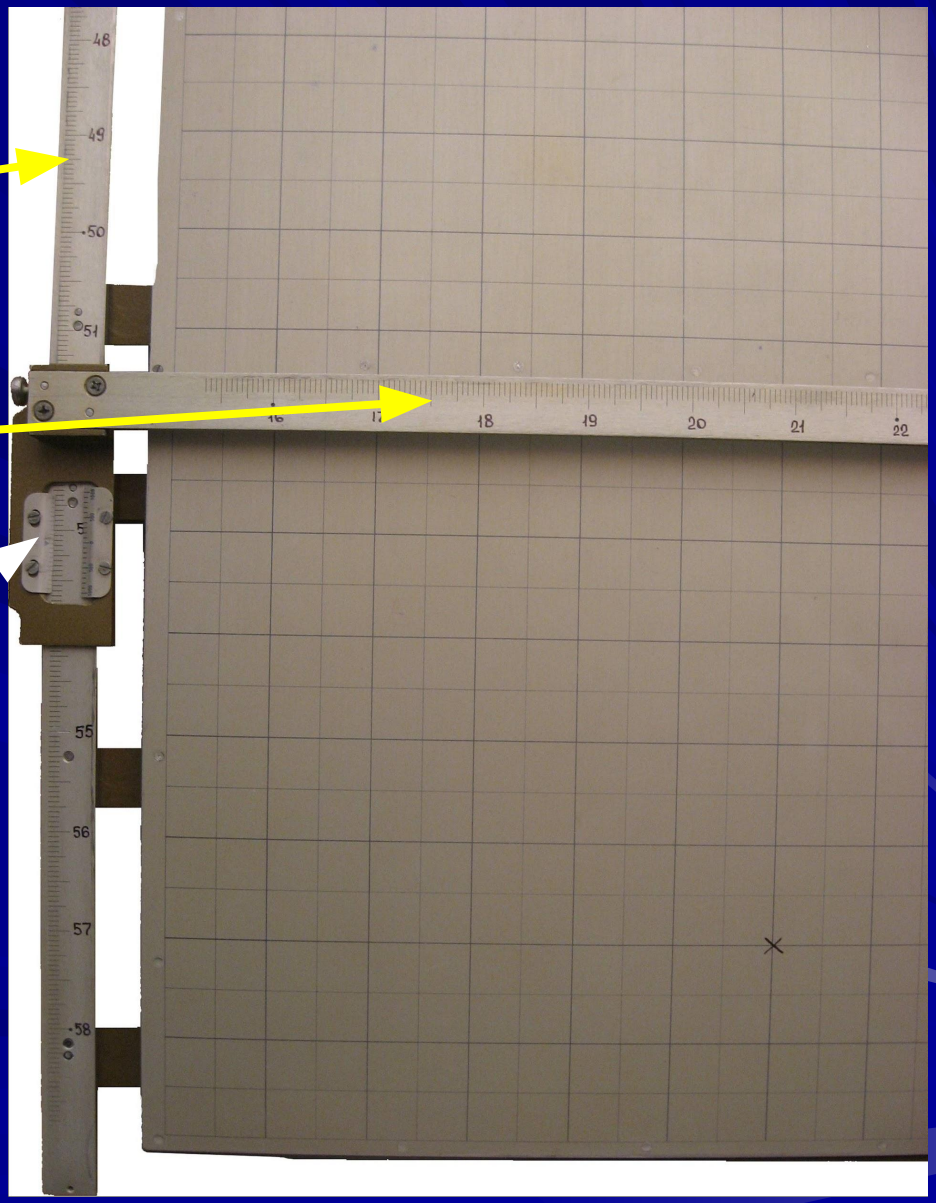

Координатор

Состоит из 2-х взаимно перпендикулярных линеек:

-Вертикальная линейка неподвижная, по ней перемещается каретка с горизонтальной линейкой.

- По горизонтальной линейке перемещается каретка с угломерным узлом.

На каретках имеются нониусы, которые позволяют устанавливать (считывать) координаты точки с точностью 5,10 и 20 м. в зависимости от выбранного масштаба. Каретки снабжены стопорным винтом.

3.

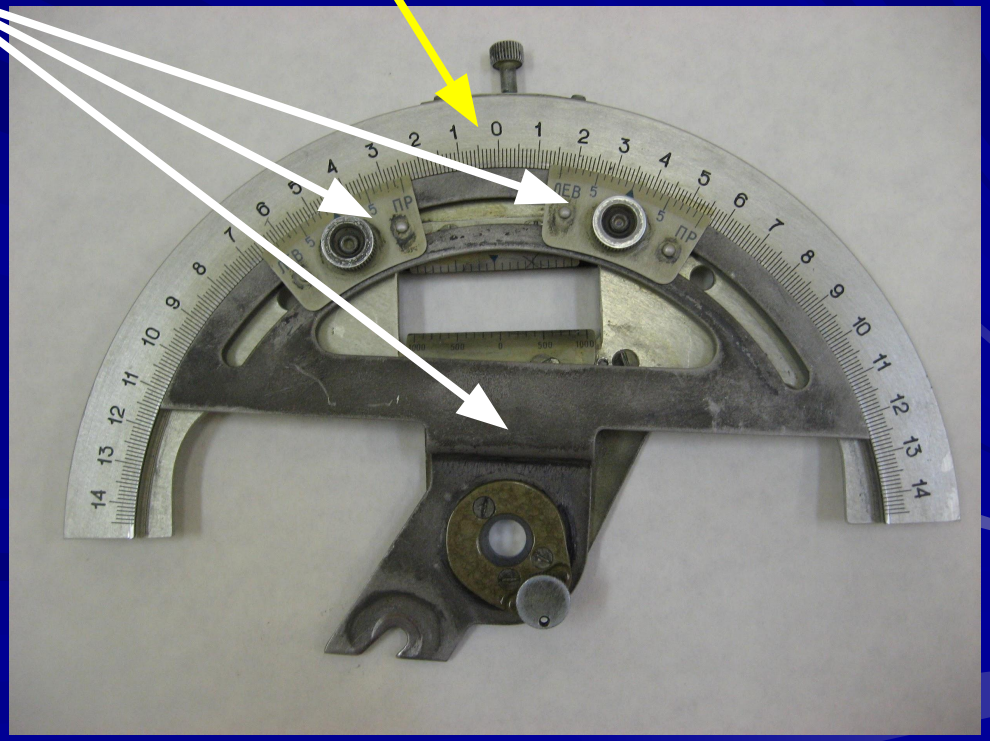

Угломерный узел

- неподвижный угломерный сектор. На котором нанесена шкала больших делений через 1-00 и малых делений - через 0-10. Шкала оцифрована от 0-00 влево и вправо до 14-00.

- подвижный угломерный сектор. На котором имеются два угломерных нониуса, которые позволяют устанавливать (считывать) углы по шкале неподвижного сектора с точностью до 0-01.

4.

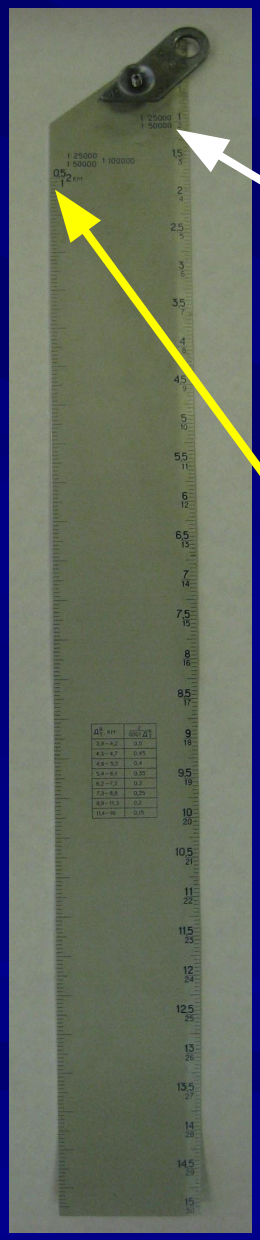

Линейка дальностей.

На правом срезе линейки (рабочий срез) шкала оцифрована в км, в масштабах 1:25000, 1:50000.

Левая шкала имеет оцифровку только первого большого деления шкалы в трех масштабах (0,5 км - 1:25000, 1 км - 1:50000, 2 км - 1:100000).

5.

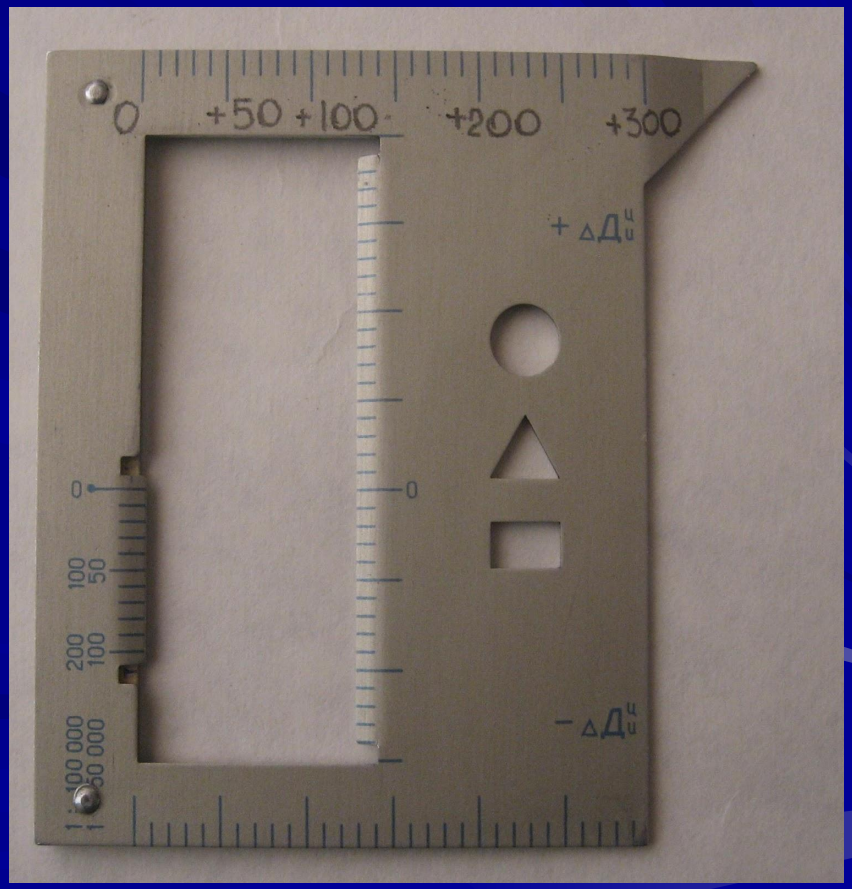

Съемный движок.

Имеет вертикальные и горизонтальные шкалы поправок дальности, планшет условных обозначений КНП, ОП и групповой цели.

Подготовка ПУО-9У к работе:

- перевод прибора из походного в рабочее положение;
- ориентирование линеек координатора;
- оцифровка угломерного сектора;
- нанесение на поле планшета точек ОП, КНП, РЛС, пунктов СН;
- оцифровку съемного движка и построение на линейке дальностей графика рассчитанных поправок (ГРП).

Пример №1. 2-я абатр 122 мм Г Д-30 развернута в боевой порядок в готовности к выполнению огневых задач.

КНП X = 18600, У = 50700, $\alpha_{он}$ = 47-00

ОП X = 21940, У = 57380, $h_б$ = 186 м.

Исполнить: Нанести боевой порядок на ПУО и быть в готовности к определению установок для стрельбы.

Порядок работы:

1. Перевод прибора ПУО-9У из походного в рабочее положение:
   - вынуть прибор из футляра;
   - развернуть планшет и зафиксировать его замками;
   - уложить прибор на поверхность стола так, чтобы вертикальная линейка координатора была слева;
   - вынуть из футляра линейку дальности и закрепить ее на угломерном узле.

2.

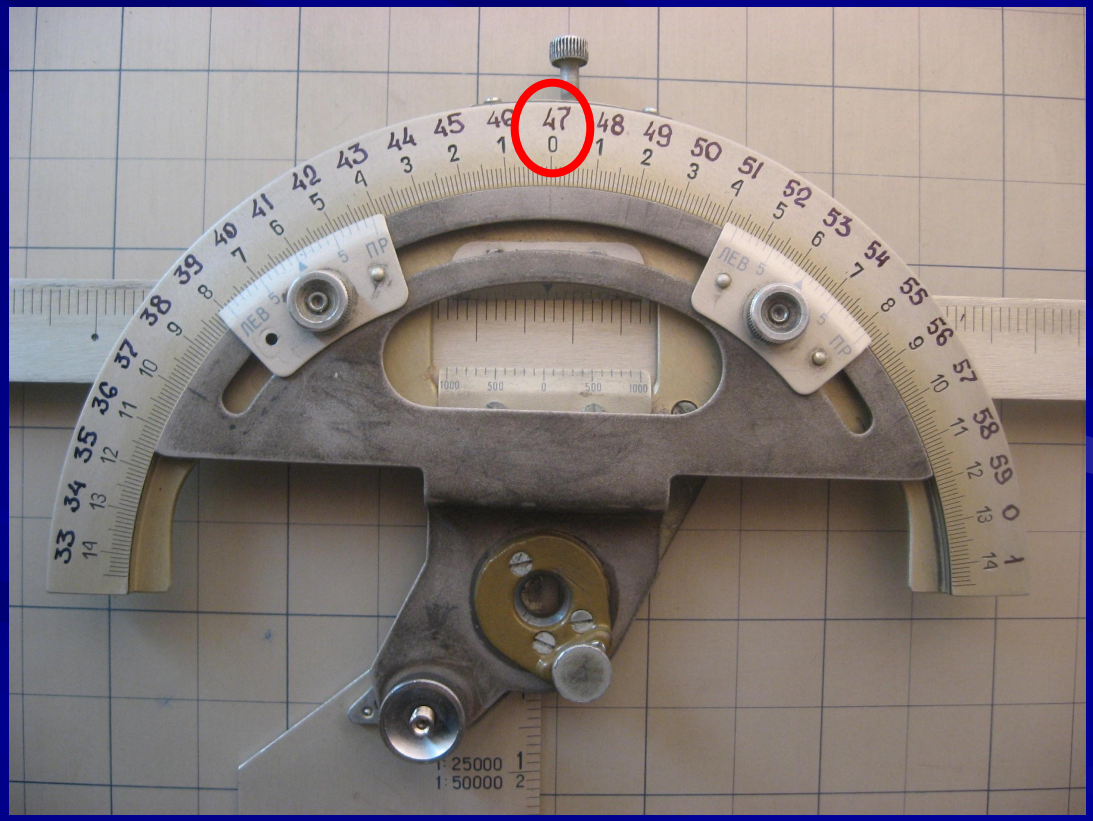

Оцифровка шкалы угломерного сектора:

Над делением угломерной шкалы, обозначенным нулем надписывают значение $\alpha_{он}$ = 47-00 (47).

Начиная от этого деления, оцифровывают большие деления угломерной шкалы, вправо - по возрастанию, влево - по убыванию.

3.

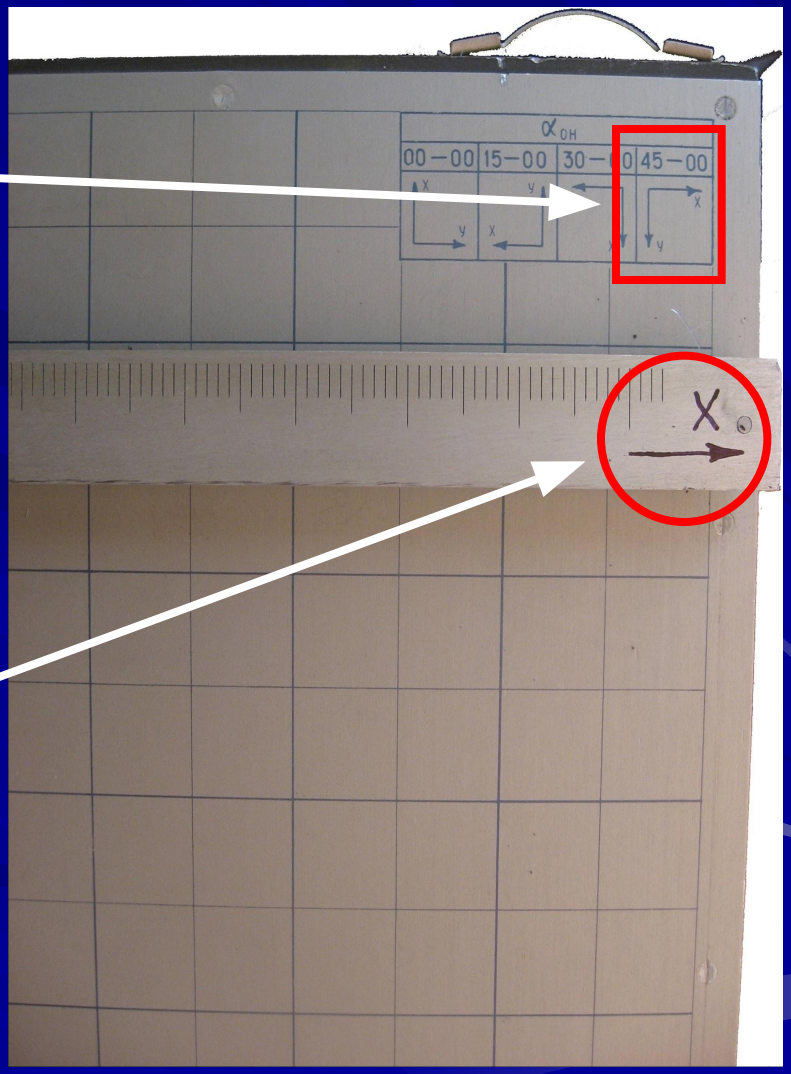

Ориентирование линеек координатора:

- Для ориентирования линеек координатора находят на схемах значение дирекционного угла, близкое к значению $\alpha_{он}$ = 47-00 => 45-00

- На концах линеек координатора наносят карандашом обозначение координатных осей и стрелками указывают направления, в котором должна возрастать оцифровка шкал линеек координатора.

4.

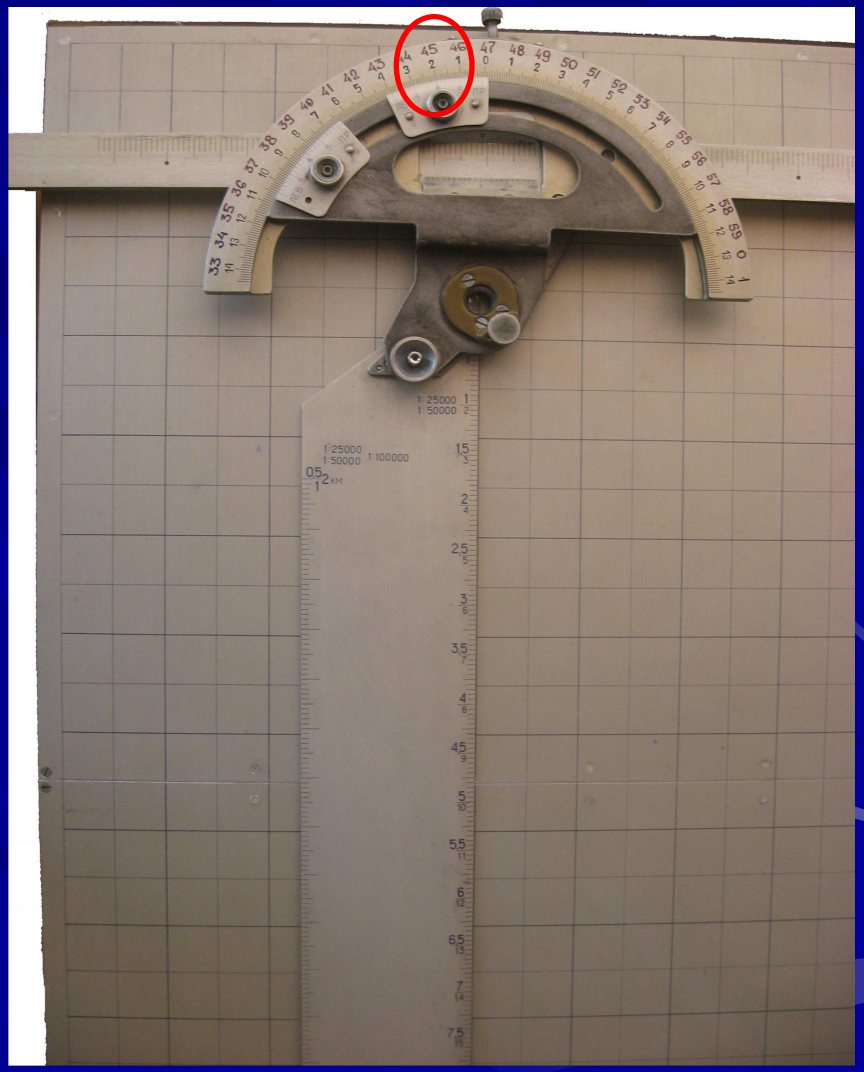

Ориентирование линейки дальностей:

1. Линейку устанавливают строго вертикально.

2. Перемещают правый или левый угломерный нониус так, чтобы его нулевое деление совместилось с большим делением шкалы угломерного сектора, соответствующий дирекционному углу выбранной четверти (0-00, 15-00, 30-00, 45-00), а затем фиксируют этот нониус на подвижном секторе с помощью зажимного винта и отмечают его буквой "О" (основной).

5.

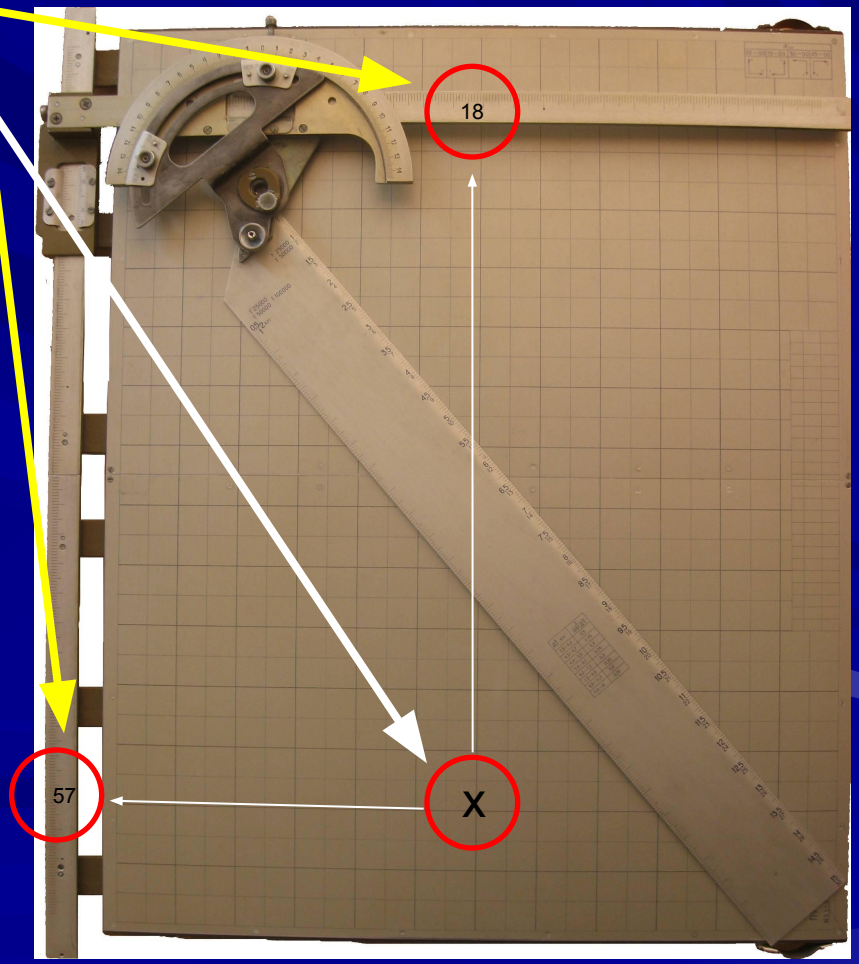

Оцифровка шкал линеек координатора:

- Обозначают примерно в нижней части и в центре планшета координатора ОП.

- Против района ОП возле больших делений шкал линеек координатора подписывают цифры, отвечающие значениям целых километров координат. Слева У ОП, сверху Х КНП (57, 18).

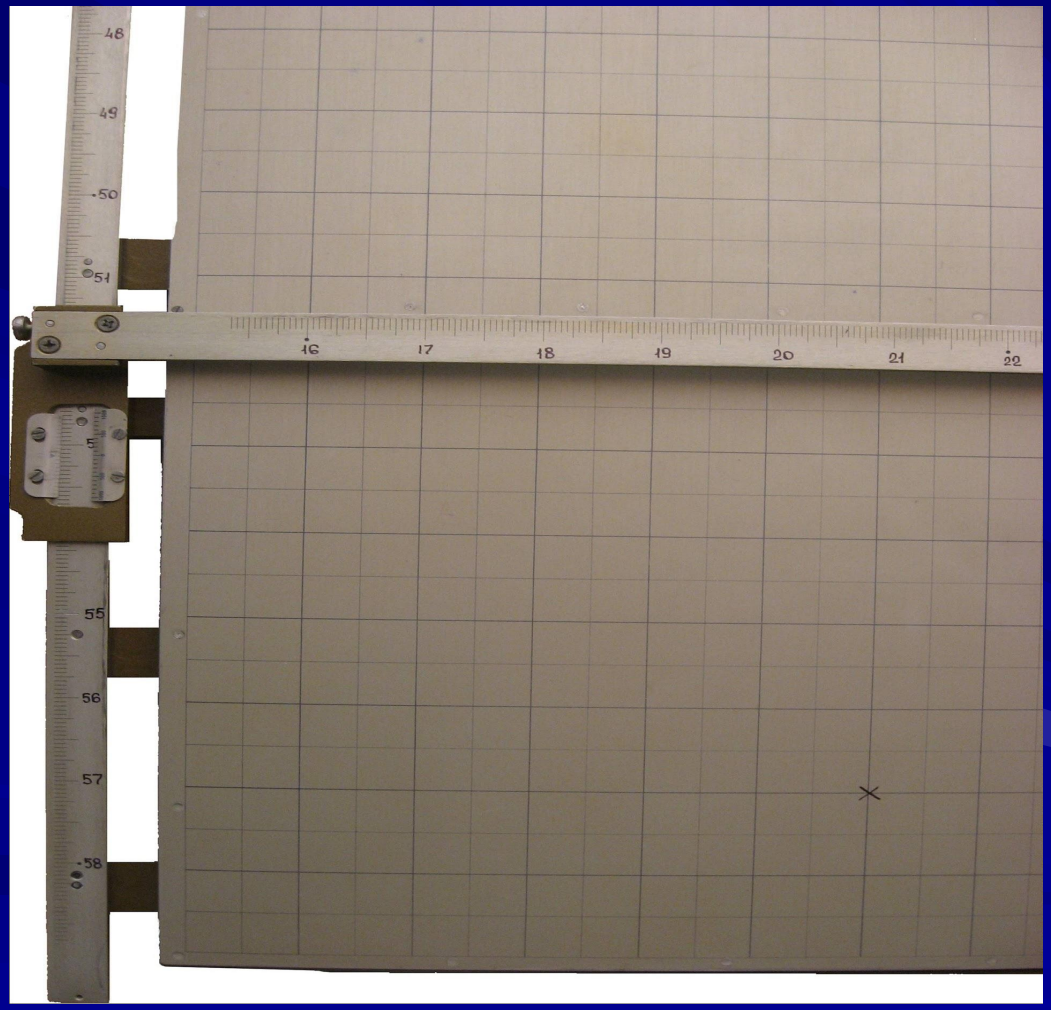

В зависимости от масштаба и направления возрастания координат производят оцифровку шкал линеек координатора (для масштаба 1:25 000 через одно большое деление).

6. Нанесение точки на планшет

- Нанесение точки ОП по прямоугольным координатам

Хб = 21940, Уб = 57380

1.

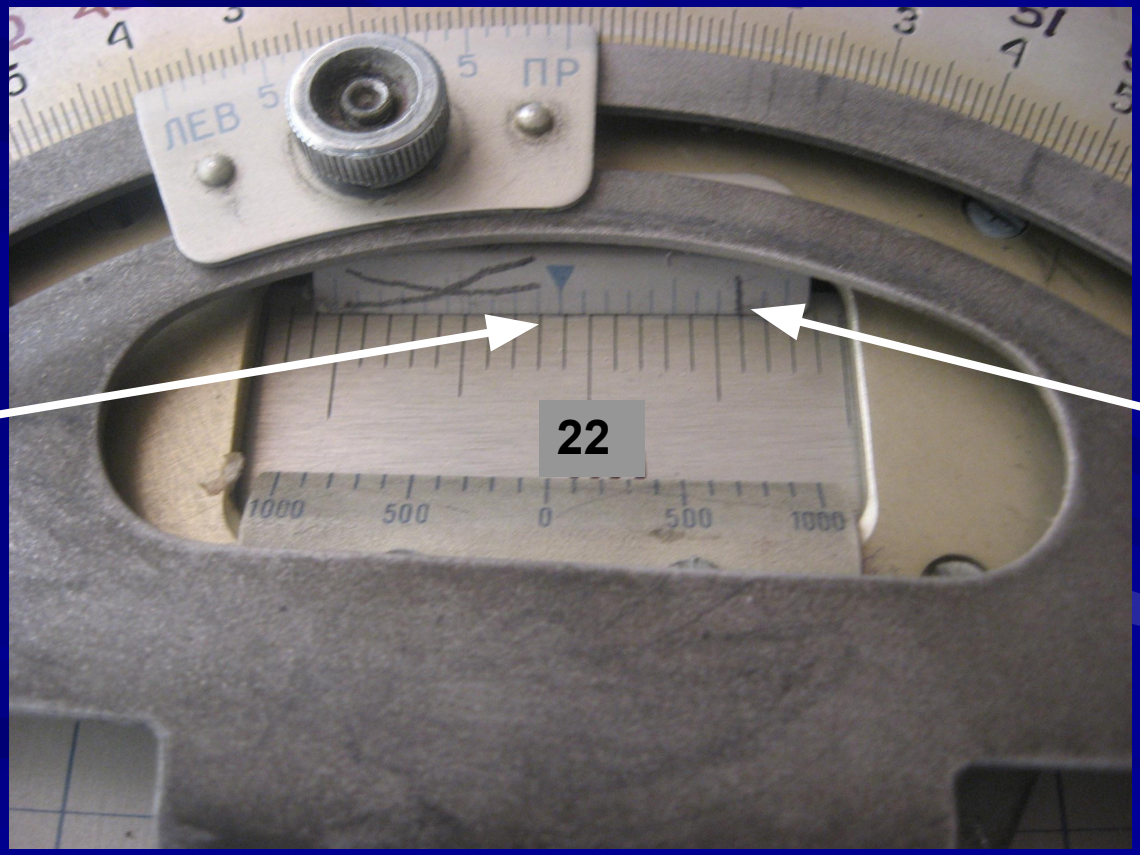

Передвигают каретку линейки с координатами Х до совмещения нониуса этой каретки с координатой $X_б$ = 21940

21900

40 : 5 = 8

2. Передвигают другую каретку до совмещения ее нониуса со значением координаты $У_б$ = 57380.

57350

30 : 5 = 6

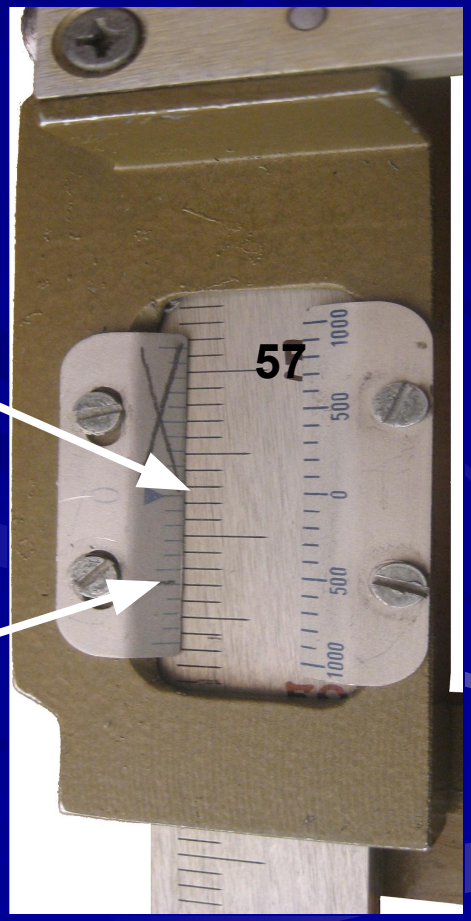

3.

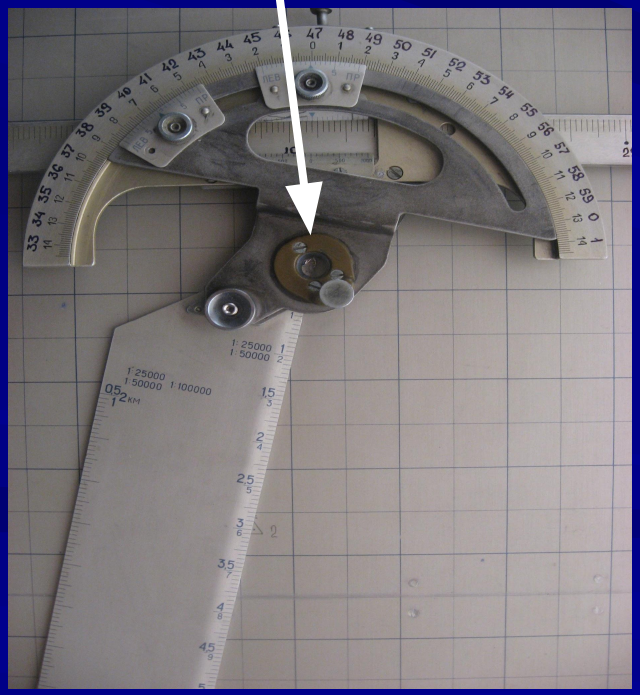

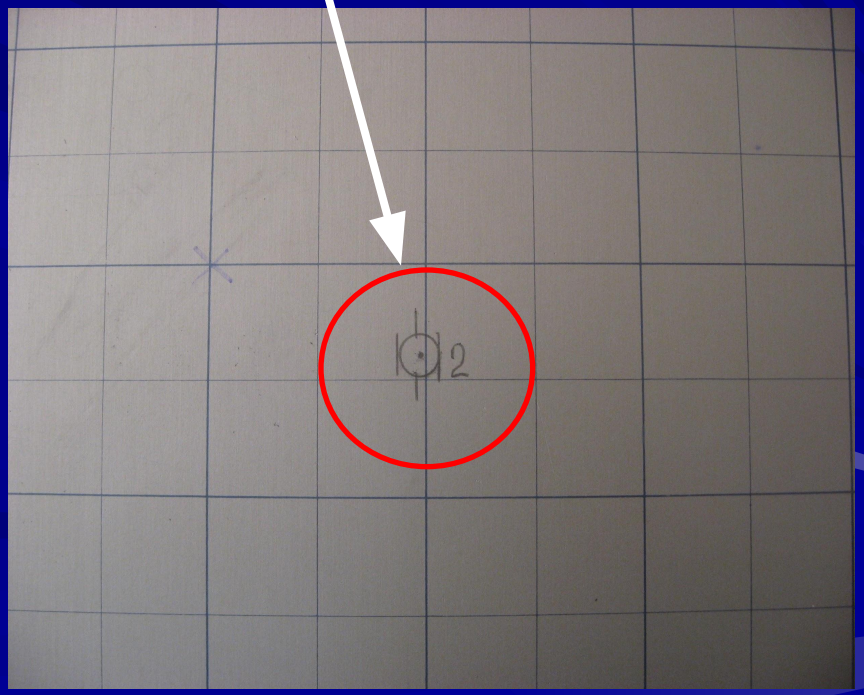

В центре угломерного узла наносят точку на планшет и обозначают условным знаком точку ОП.

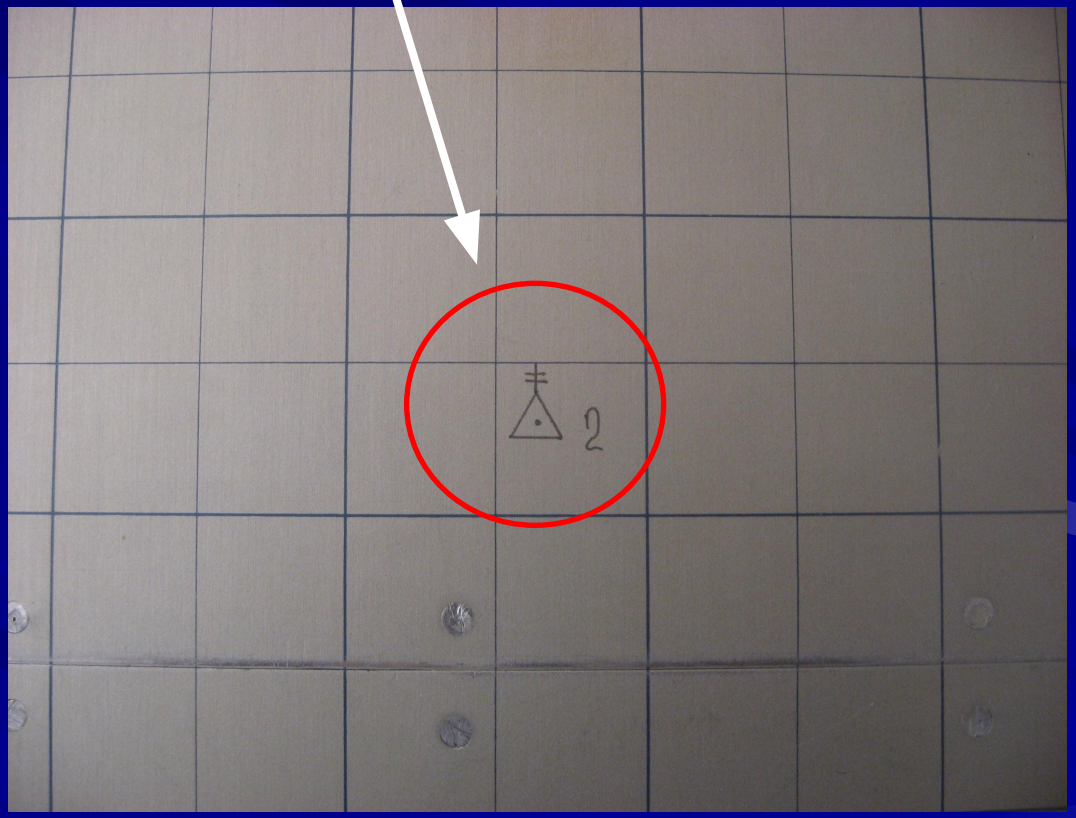

- Нанесение точки КНП по прямоугольным координатам X = 18600 У = 50700 производят аналогично точке ОП и обозначают условным знаком.

«Контроль -1»

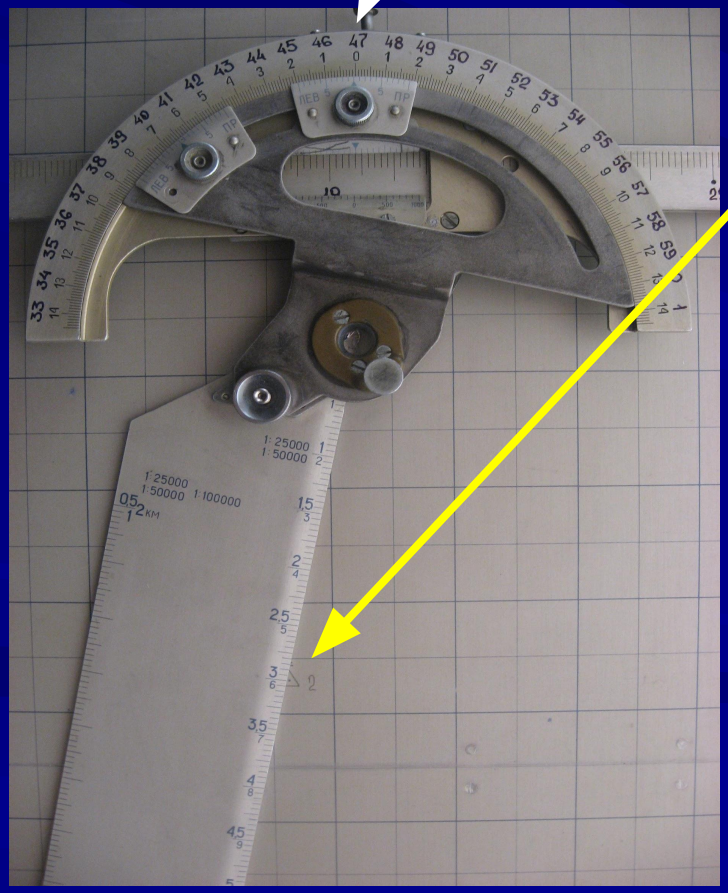

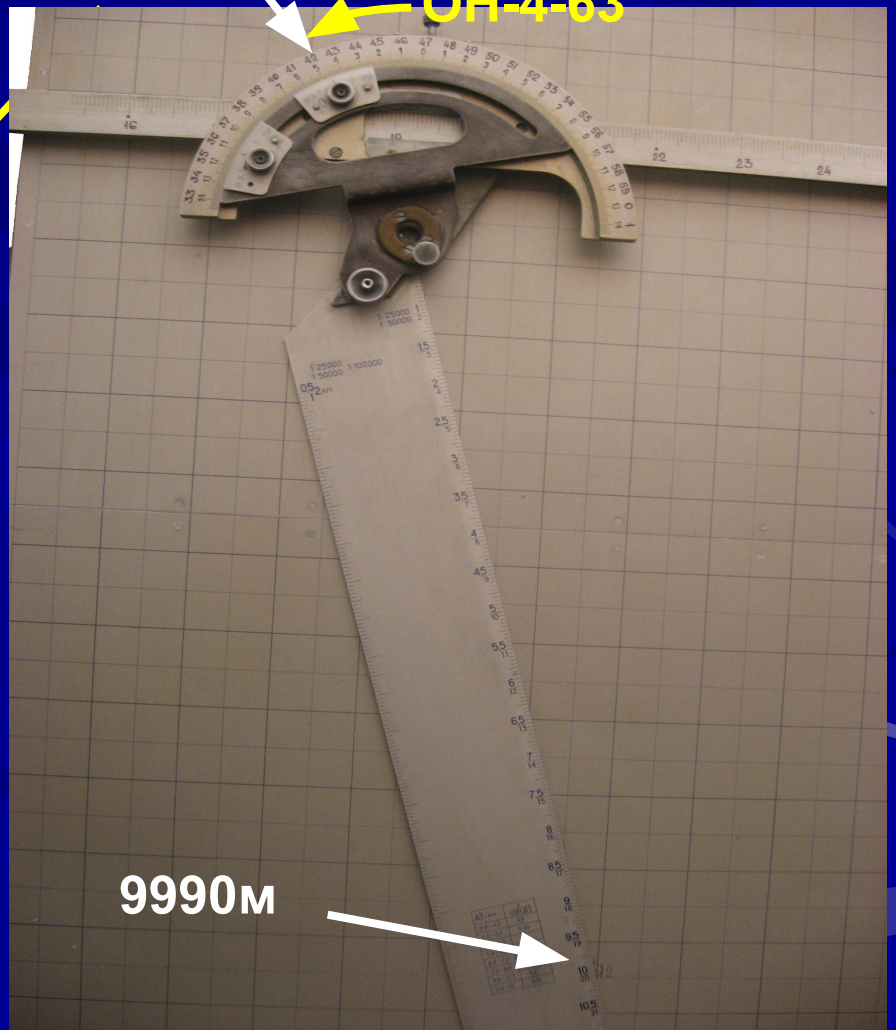

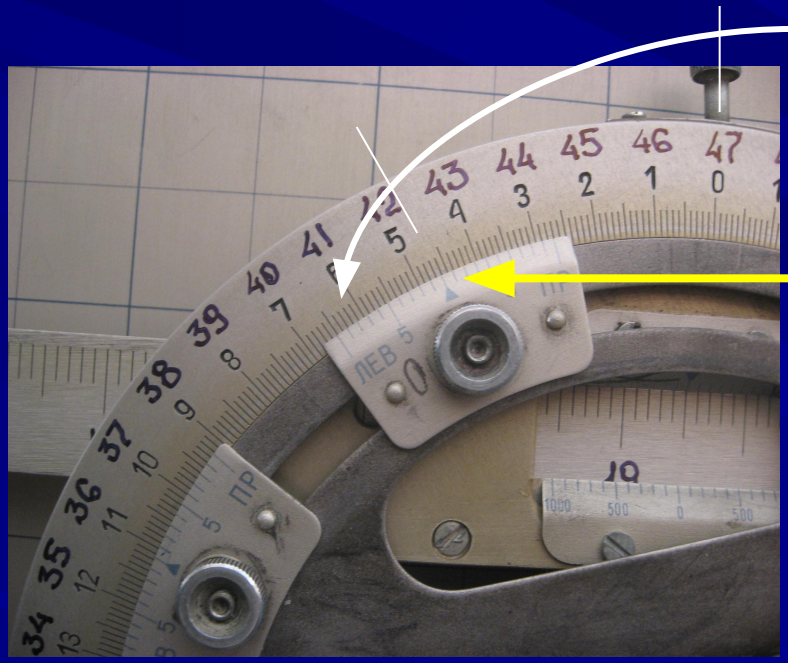

- Поворотом линейки дальностей совмещают основной нониус с $\alpha_{ОН}$ = 47-00.
- Поворотом линейки дальностей совместить ее рабочий срез с точкой ОП. На линейке дальностей считывают Дт = 9990 м, и напротив основного угломерного нониуса считывают ∂т = ОН – 4-63.
- На линейке дальностей отметку 3 км (большая цифра 3) перемещая каретки совмещают с точкой КНП.

$\partial\tau$ = ОН – 4-63

2. Определение топографических данных на ПУО-9У

Пример №2. **В условиях Примера №1 дано:**
Цель 110-я, пехота. Хц = 19250, Уц = 46900, h = 193 м.
Определить: $Д_т^ц$, $\partial_т^ц$, $\varepsilon_ц$, Дк, ПС.

Порядок работы:

1. Наносят цель на планшет условным знаком ⊡ **110**

2. Установить угломерный узел на точку цели.

3. Совместить рабочий срез линейки дальностей с точкой ОП и по шкале соответствующего масштаба, считывают $Д_т^ц$ = 10820.

4. Используя угломерный нониус считывают с угломерного сектора топографический доворот $\partial_т^ц$ = ОН - 4-40.

5. Ставят второй угломерный нониус напротив любого большого деления угломерной шкалы.

6. Не сбивая центральный узел с точки цели, совмещают рабочий срез линейки с точкой КНП и определяют **Дк = 3855**, а против второго угломерного нониуса считывают **ПС = 4-00**.

7. Рассчитывают угол места цели:

$$\varepsilon_{Ц} = \frac{\Delta hц}{0{,}001 \cdot Д_{Т}^{Ц}} \times 0{,}95 = \frac{+7}{10{,}8} = +0-01$$

Пример №3. **В условиях Примера №1 дано:**
Цель 111-я, арт. взв., $\alpha_ц$ = 47-63, Дк = 4300, $h_ц$ = 190 м.
Определить: $Д_т^ч$, $\partial_т^ч$, $\varepsilon_ц$, Дк, ПС.

Порядок работы:

1. Поворачивают линейку дальностей до совмещения угломерного нониуса с заданным значением $\alpha_ц$ = 47-63 и фиксируют линейку дальностей в установленном положении с помощью стопорного винта.

2. Передвигая каретки линеек координатора, добиваются совмещения с точкой КНП того деления шкалы на линейке дальностей, которое соответствует дальности до цели с КНП (Дк = 4300) и фиксируют каретки в установленном положении.

3. Наносят цель на планшет.

4. Не сбивая центральный узел с точки цели линейку дальностей совмещают с точкой ОП и определяют:
$Д_т^ч$ = 11035, $\partial_т^ч$ = ОН-3-90, ПС = 4-53, $\varepsilon_ц$ = +0-01.

Норматив №1. **Подготовка ПУО к работе.**

Условия выполнения:

- по заданному основному направлению и координатам (по 4-м точкам) нанести боевой порядок на ПУО.

Оценка по времени:

"отлично"	"хорошо"	"удовл."
3 мин.	3 мин. 20 с	4 мин.

При работе на ПУО ошибки не должны превышать: по направлению – 0-02 и по дальности – 10 м.

3. Построение графика рассчитанных поправок на линейке дальностей ПУО

Пример № 4. **В батарее для заряда второго рассчитаны поправки на отклонение условий стрельбы от табличных:**

$Д_о$	6000 м	8000 м	10000 м
Напр.	ОН	ОН	ОН
$\Delta Д_{сум}$	+80 м	+200 м	+280 м
$\Delta \partial_{сум}$	-0-03	-0-05	-0-07
$Д_{т\ ГРП}$	5920	7800	9720

Построить ГРП на линейке дальностей ПУО.

Порядок работы:

1.

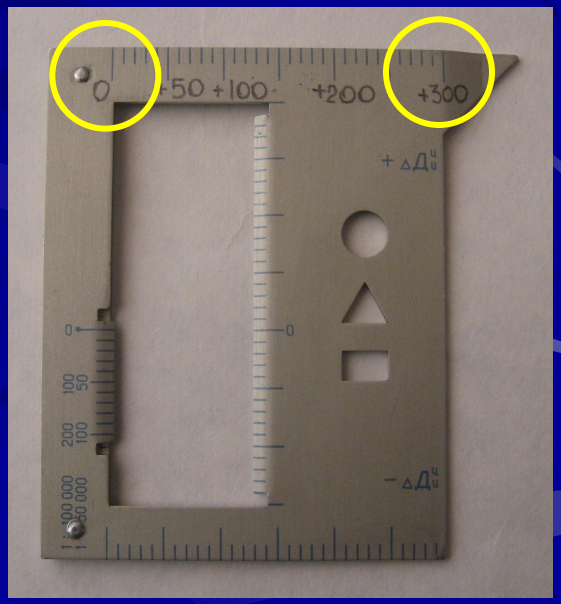

Оцифровка шкал съемного движка.

Правое большое деление шкалы у верхнего среза движка подписывают значение максимальной поправки (в нашем примере +300), остальные деления подписывают равномерно.

Левое большое деление шкалы у верхнего среза движка подписывают значение минимальной поправки (в нашем примере +80 округленной в меньшую сторону до целых сотен метров (в нашем примере 280 округляют до 300), остальные деления подписывают равномерно.

2. Построение графика рассчитанных поправок.

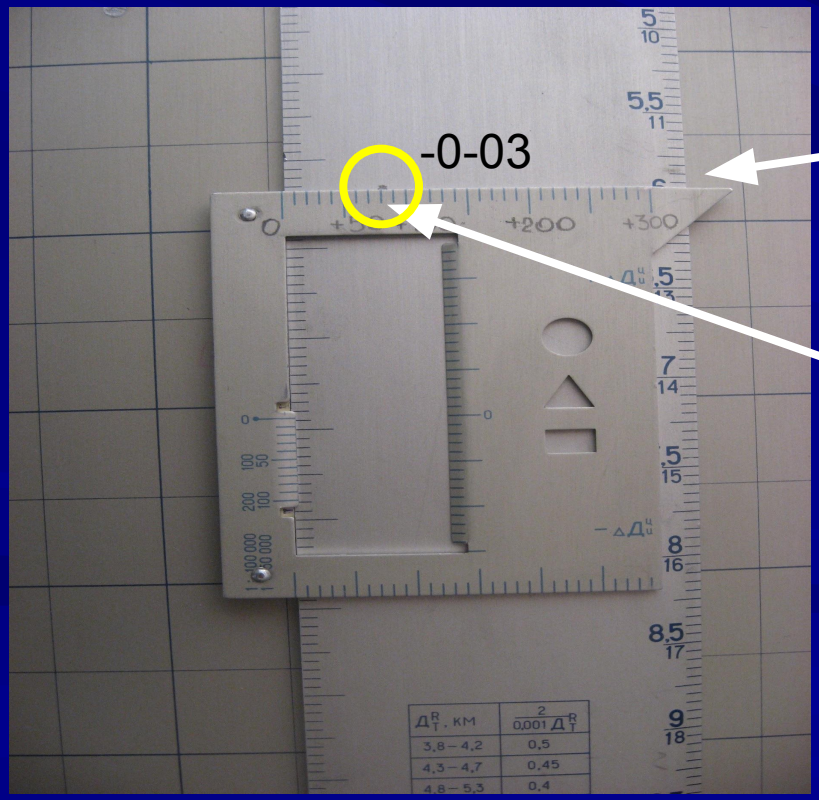

Совмещают нулевое деление или выступ движка с минимальной топографической дальностью (5920 м), и против соответствующего ей значение суммарной поправки дальности (+80 м) на линейке дальности ставят точку и справа риску и над ней записывают значение поправки направления (-0-03).

Аналогично наносят другие точки.

Нанесенные точки соединяют поочередно прямыми линиями, сверху графика надписывают - ОН.

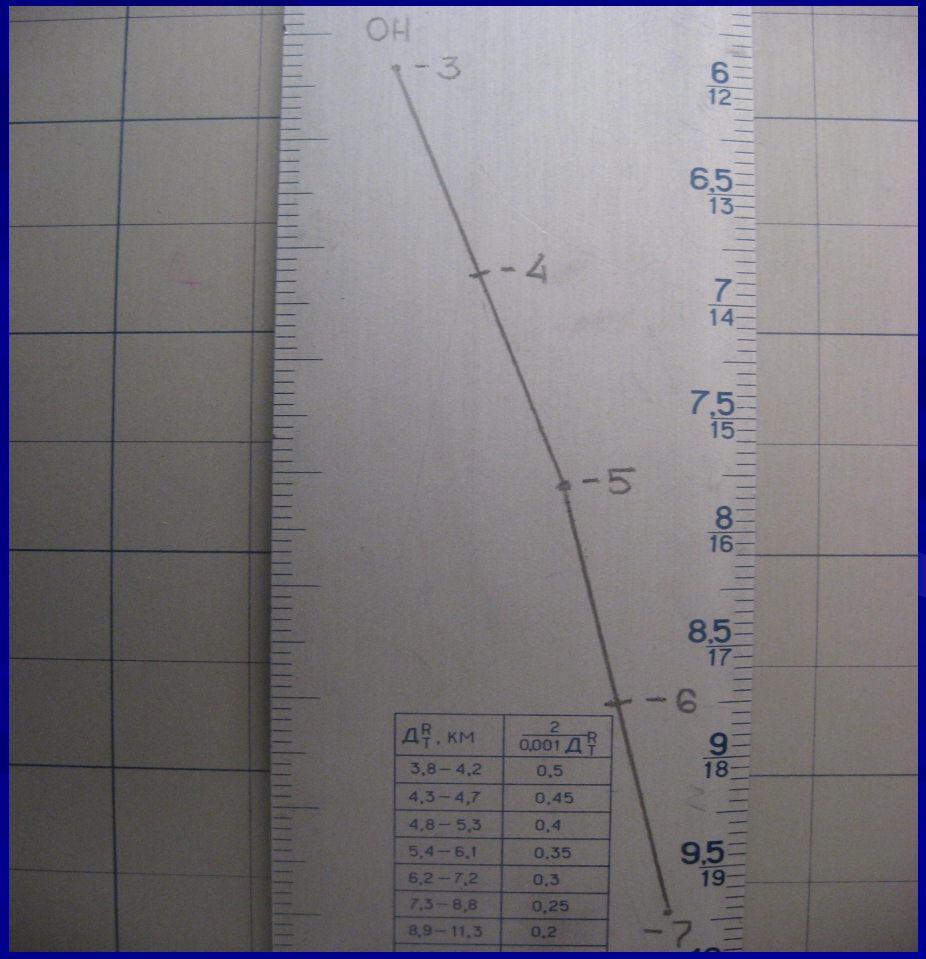

Расстояние между точками разбивают на равные отрезки, соответствующие одному делению угломера и оцифровывают их.

$Д_T^R$, км	$\frac{2}{0,001 Д_T^R}$
3,8 – 4,2	0,5
4,3 – 4,7	0,45
4,8 – 5,3	0,4
5,4 – 6,1	0,35
6,2 – 7,2	0,3
7,3 – 8,8	0,25
8,9 – 11,3	0,2

4. Определение исчисленных данных на ПУО-9У и порядок подачи команды командира батареи на поражение цели

Пример № 5.

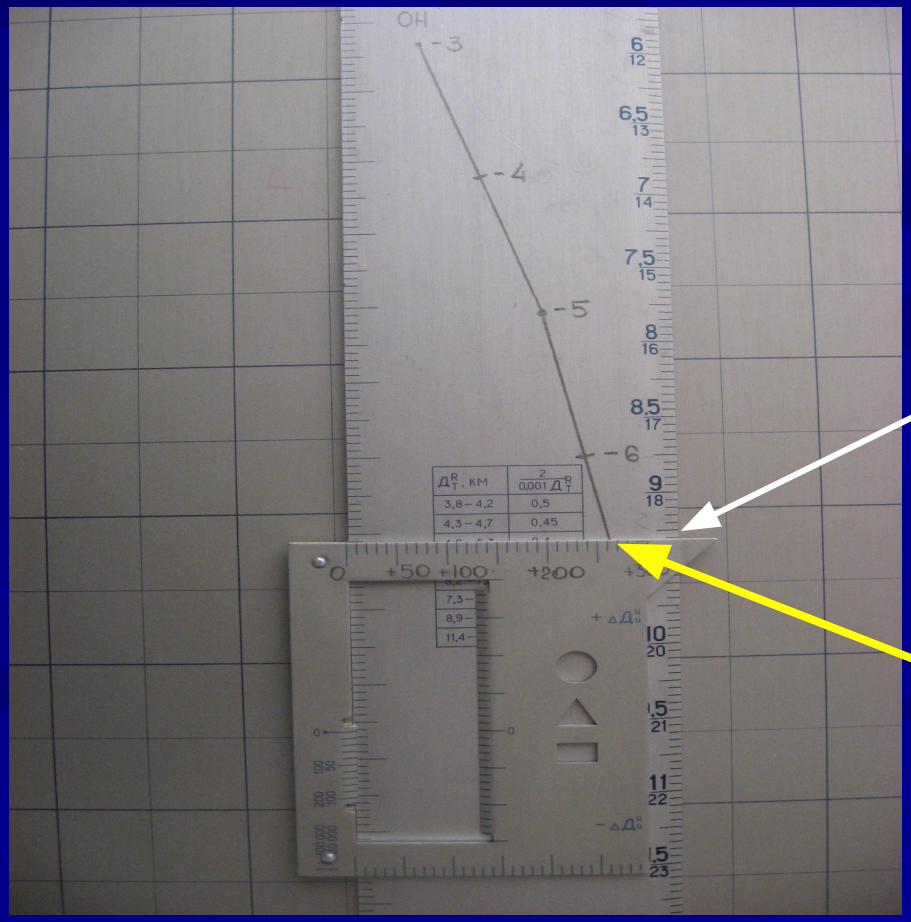

В условиях Примера № 1: Определить исчисленные установки по Цели 112-й, пехота, Хц = 21150, Уц = 48100, hц = 172 м, 200 на 120, расход 216 сн. и подать команду на ОП для открытия огня.

Порядок работы:

1. По прямоугольным координатам наносят точку цели на планшет.

2. Совмещают рабочий срез линейки дальностей с точкой ОП.

3. По рабочему срезу линейки дальностей против точки ОП определяют дальность до цели топографическую ($Д_т^ч$ = 9315).

4. Используя угломерный нониус считывают с угломерного сектора доворот до цели топографический ($\partial_т^ч$ = ОН-2-82).

5. Не сдвигая линейку дальностей накладывают на нее съемный движок и совмещают выступ движка с точкой ОП и против линии ГРП для ОН стрельбы по верхней шкале движка считывают значение исчисленной поправки дальности и направления ($\Delta Д_и^ч$ = +253 м, $\Delta \partial_и^ч$ = -0-06).

ОП,
$Д_т^ч$ = 9315

$\Delta Д_и^ч$ = +253 м
$\Delta \partial_и^ч$ = -0-06

6. Определяют: $Д_и^ц = Д_т^ц + (\pm\Delta Д_и^ц) = 9315 + 253 = 9568$ м

7. По таблице стрельбы определяют установку прицела по $Д_и^ц = 9568$ м, шкала тыс., для заряда второго ($П_{тыс} = 581$, $\Delta Хтыс = 7$).

8. Определяют: $$\varepsilon_Ц = \frac{\Delta hц}{0{,}001 \times Д_T^Ц} \times 0{,}95 = \frac{172-186}{9{,}315} \times 0{,}95 = -0-01$$

9. Рассчитывают исчисленный доворот от ОН стрельбы: $\partial_и^ц = \partial_т^ц + \Delta\partial_и^ц = -2\text{-}82 + (-0\text{-}06) = ОН\ -2\text{-}88$.

10. Рассчитывают установку уровня:
$Ур = 30\text{-}00 + \varepsilon_ц = 29\text{-}99$.

11. Определяют ск. прицела, веер, количество УУ и расход снарядов: $n_{уу} = 1$, т.к. $200 : 6 = 33{,}3$ м < 50 м

$$Iв = \frac{Фц(м)}{6 \times 0{,}001 Д_T^Ц} = \frac{200}{6 \times 9{,}315} = 0-03 \qquad \Delta П = \frac{1}{3} \times Гц : \Delta Хтыс = \frac{40}{7} \approx 6$$

$$N_{сн}^{ор.уст.} = \frac{N_{сн}^Ц}{6 \times 3 \times 1(2) УУ} = \frac{216}{18} = 12 сн$$

12. Команда на ОП: ***«Волга». Стой. Цель 112-я, пехота. ОФ. Заряд второй, шкала тысячных, прицел 581,ск. 6, уровень 29-99, ОН – 2-88, веер 0-03,по 12 сн. беглый. Огонь.»***

Норматив № 3а. **"Определение дирекционного угла и дальности стрельбы с одной ОП по одной цели на ПУО".**

Условия выполнения норматива:

Боевой порядок нанесен на ПУО. Время определяется с момента вручения координат цели до доклада "Готово" с записью данных.

	"отл."	"хор."	"удов."
Время:	**17 сек.**	**18 сек.**	**22 сек.**

Задание на самостоятельную работу:

Изучить:

1. ПС и УО - 96 г. ст. 65 - 67.
2. Учебник сержанта РВ и А (для начальников вычислительных команд), изд. 1990 г., с. 29-42,126-128.
3. Описание к ПУО-9У.