ЭЛЕКТРОННЫЕ ТАБЛИЦЫ

Повторение. 10 класс.

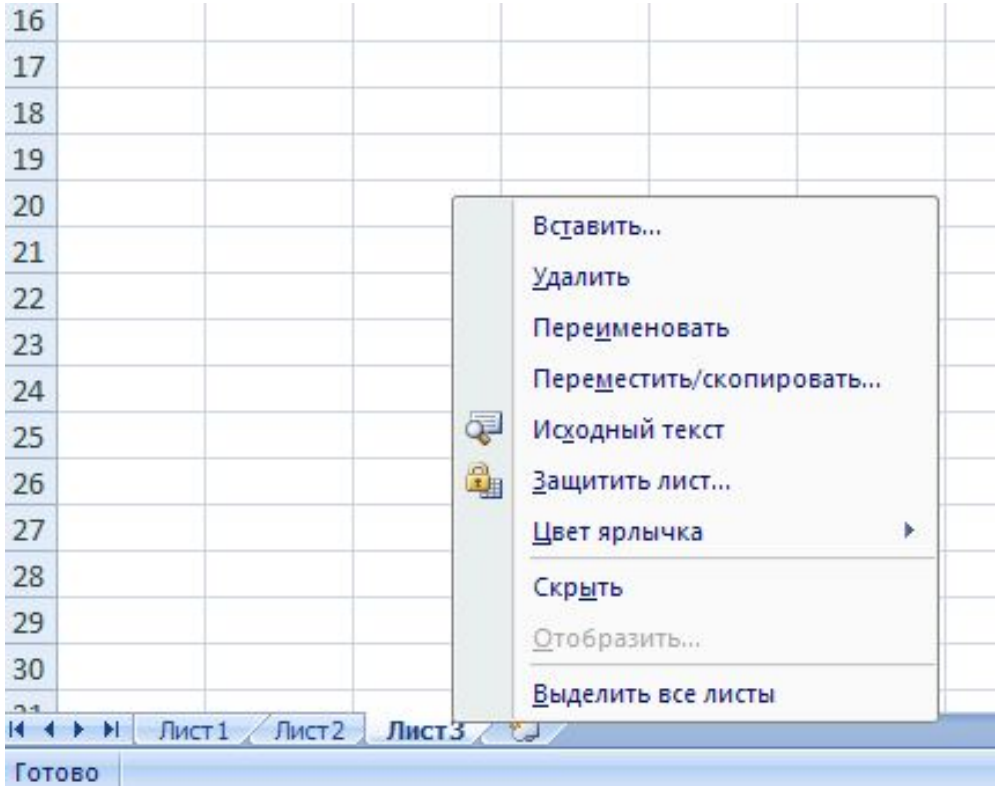

ПО УМОЛЧАНИЮ КНИГА В ЭЛЕКТРОННЫХ ТАБЛИЦАХ ИМЕЕТ 3 ЛИСТА. С ПОМОЩЬЮ НАЖАТИЯ НА ПРАВУЮ КНОПКУ МЫШИ МОЖНО ДОБАВИТЬ ИЛИ СОКРАТИТЬ КОЛИЧЕСТВО ЛИСТОВ, ПЕРЕИМЕНОВАТЬ ИХ ИЛИ ВЫПОЛНИТЬ ИНЫЕ ДЕЙСТВИЯ. УКАЗАТЕЛЕМ МЫШКИ МОЖНО ПЕРЕХОДИТЬ ОТ ОДНОГО ЛИСТА К ДРУГОМУ

Автор Флеонов В.В.

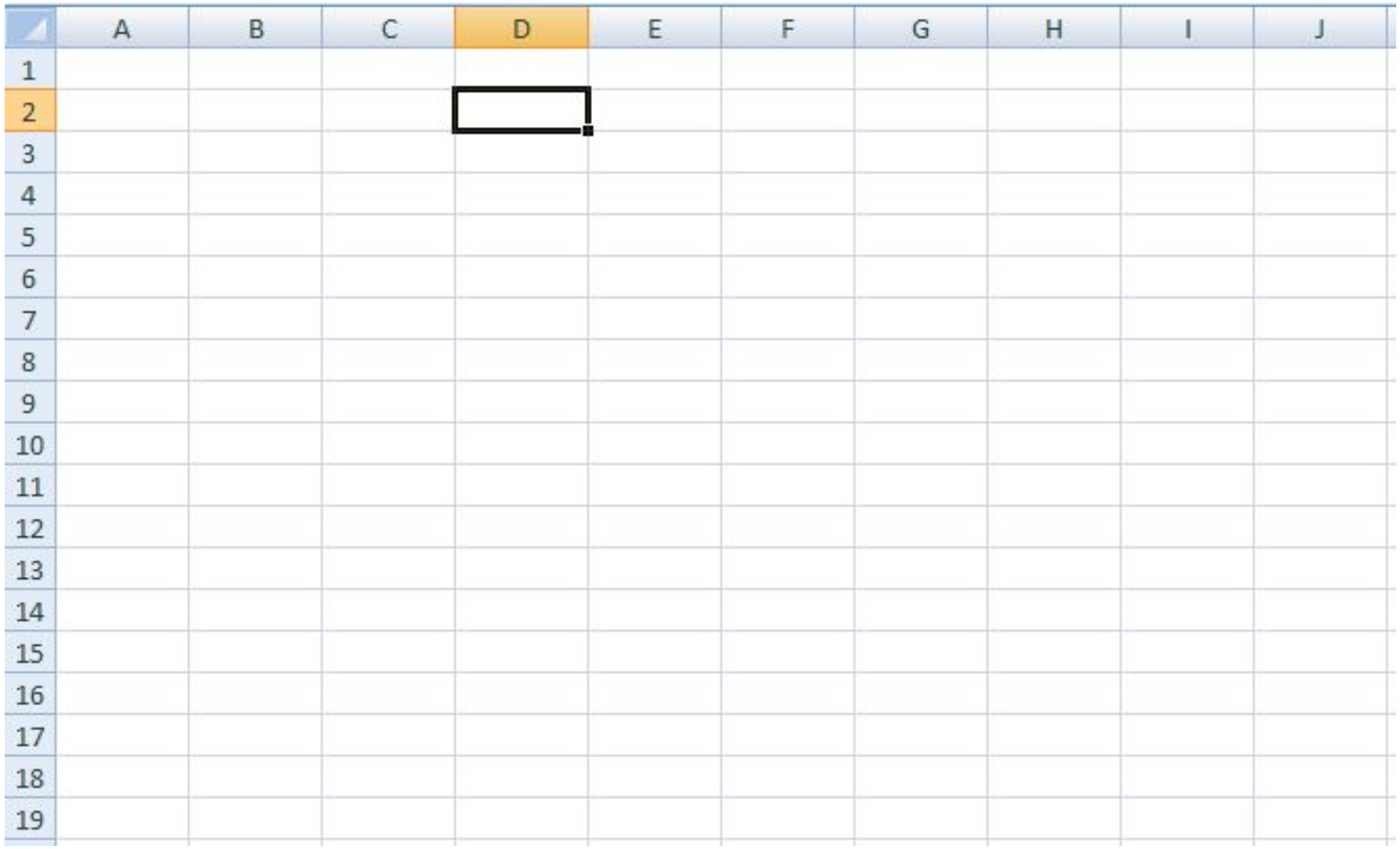

НА ПЕРЕСЕЧЕНИИ СТОЛБЦА И СТРОКИ НАХОДИТСЯ ЯЧЕЙКА, КОТОРАЯ ИМЕЕТ ИНДИВИДУАЛЬНЫЙ АДРЕС. ЯЧЕЙКА, В КОТОРОЙ ПРОИЗВОДЯТСЯ ДЕЙСТВИЯ ВЫДЕЛЯЕТСЯ РАМКОЙ. НАЗОВИТЕ АДРЕС ВЫДЕЛЕННОЙ ЯЧЕЙКИ

Автор Флеонов В.В.

МОЖНО ВЫДЕЛИТЬ ДИАПАЗОН ЯЧЕЕК, КОТОРЫЙ ЗАДАЕТСЯ АДРЕСАМИ ЯЧЕЕК ВЕРХНЕЙ И НИЖНЕЙ ГРАНИЦ ДИАПАЗОНА, НАПРИМЕР С2:С7 (СТРОКА ИЛИ СТОЛБЕЦ)

	A	B	C	D	E	F	G	H
1			Кол-во					
2		Январь	15					
3		Февраль	12					
4		Март	16					
5		Апрель	17					
6		Май	21					
7		Июнь	20					
8		Итого						
9								
10								
11								
12								
13								
14								
15								
16								

Автор Флеонов В.В.

ИЛИ ПРЯМОУГОЛЬНЫЙ ДИАПАЗОН B4:E6 И …

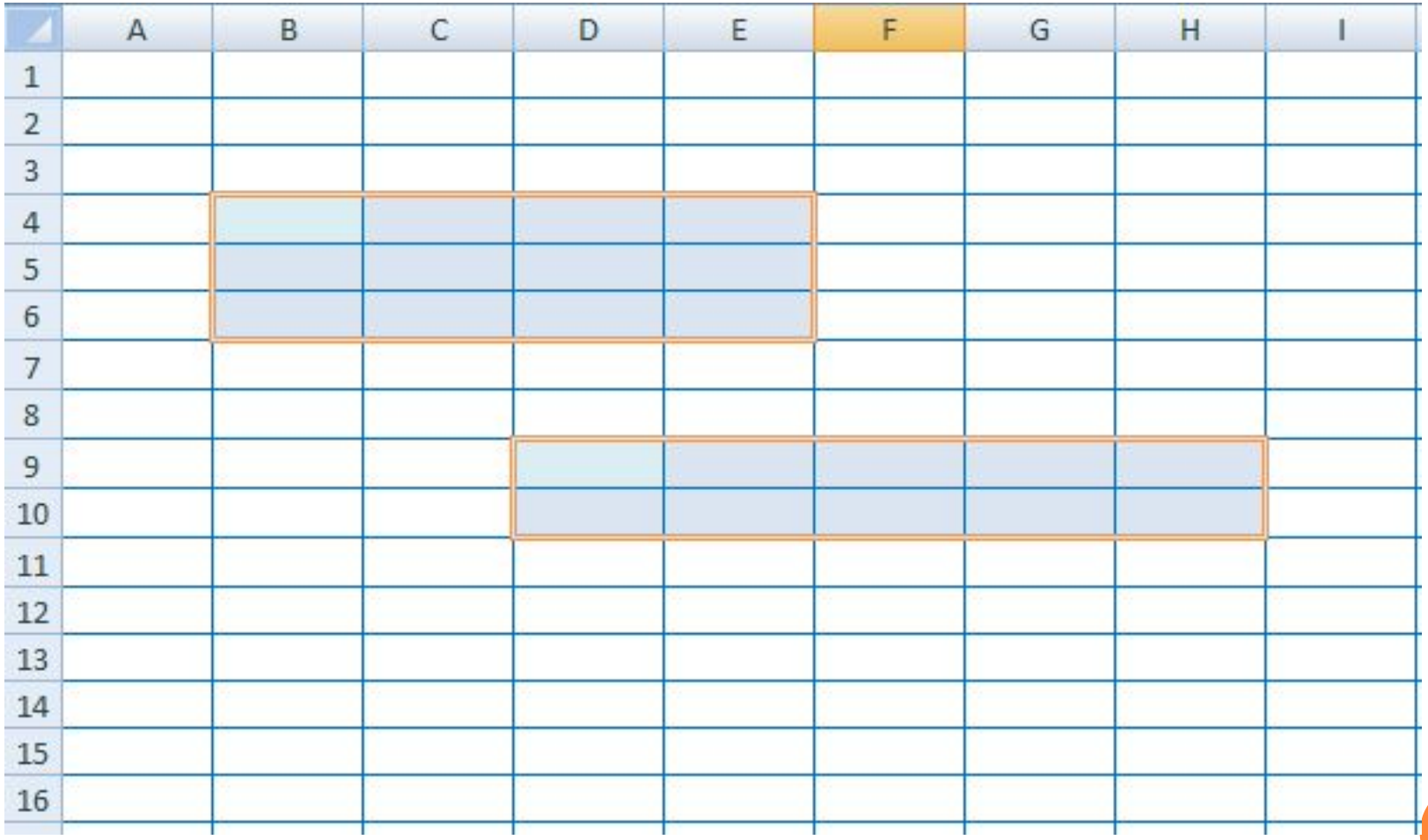

Автор Флеонов В.В.

ОСНОВНЫЕ ТИПЫ И ФОРМАТЫ ДАННЫХ.

- Типы данных
  - Числа
  - Текст
  - Формулы

- По умолчанию текст выравнивается в ячейке по левому краю, числа по правому. Формулы начинаются со знака равно (=):

	A	B
1		
2		
3		
4	Количество учеников	20
5		
6		=B4+1
7		

Автор Флеонов В.В.

НАЗОВИТЕ В КАКИХ ЯЧЕЙКАХ ПРЕДСТАВЛЕН ТЕКСТ, В КАКИХ ЧИСЛА И ФОРМУЛЫ

СУММ =C3+D3

	A	B	C	D	E	F
1						
2	№	Фамилия игрока	Голы	Передачи	Гол+пас	
3	1	Шипачев	13	25	=C3+D3	
4	=A3+1	Мортенссон	10	22	32	
5	3	Радулов	9	18	27	
6						
7						
8						
9						
10						

ЧИСЛА. ДЛЯ ИХ ПРЕДСТАВЛЕНИЯ МОГУТ ИСПОЛЬЗОВАТЬСЯ НЕСКОЛЬКО ТИПОВ ФОРМАТОВ:

Форматы числа

- Числовой
- Дробный
- Процентный
- Финансовый
- Денежный

Автор Флеонов В.В.

ОПРЕДЕЛИТЕ ФОРМАТЫ В КОТОРЫХ ЗАПИСАНЫ ЧИСЛА (ДРОБНЫЙ, ДЕНЕЖНЫЙ, ПРОЦЕНТНЫЙ И Т.П.)

F8 f_x =E8/$E$8

Штатное расписание по организации

№	Должность	Кол-во единиц	Оклад, руб.	Месячный фонд оплаты труда, руб.	Доля от общего фонда оплаты труда (в процентах)
1	Экономист	2	5 828,13	11 656,26р.	20,61%
2	Менеджер	4	4 629,56	18 518,24р.	32,74%
3	Юрисконсульт	2	6 318,37	12 636,74р.	22,34%
4	Сторож	3	4 581,82	13 745,46р.	24,30%
	ИТОГО			**56 556,70р.**	**100,00%**

Автор Флеонов В.В.

ФОРМАТ ДАННЫХ В ЯЧЕЙКАХ УСТАНАВЛИВАЕТСЯ С ПОМОЩЬЮ МЕНЮ «ФОРМАТ ЯЧЕЕК»

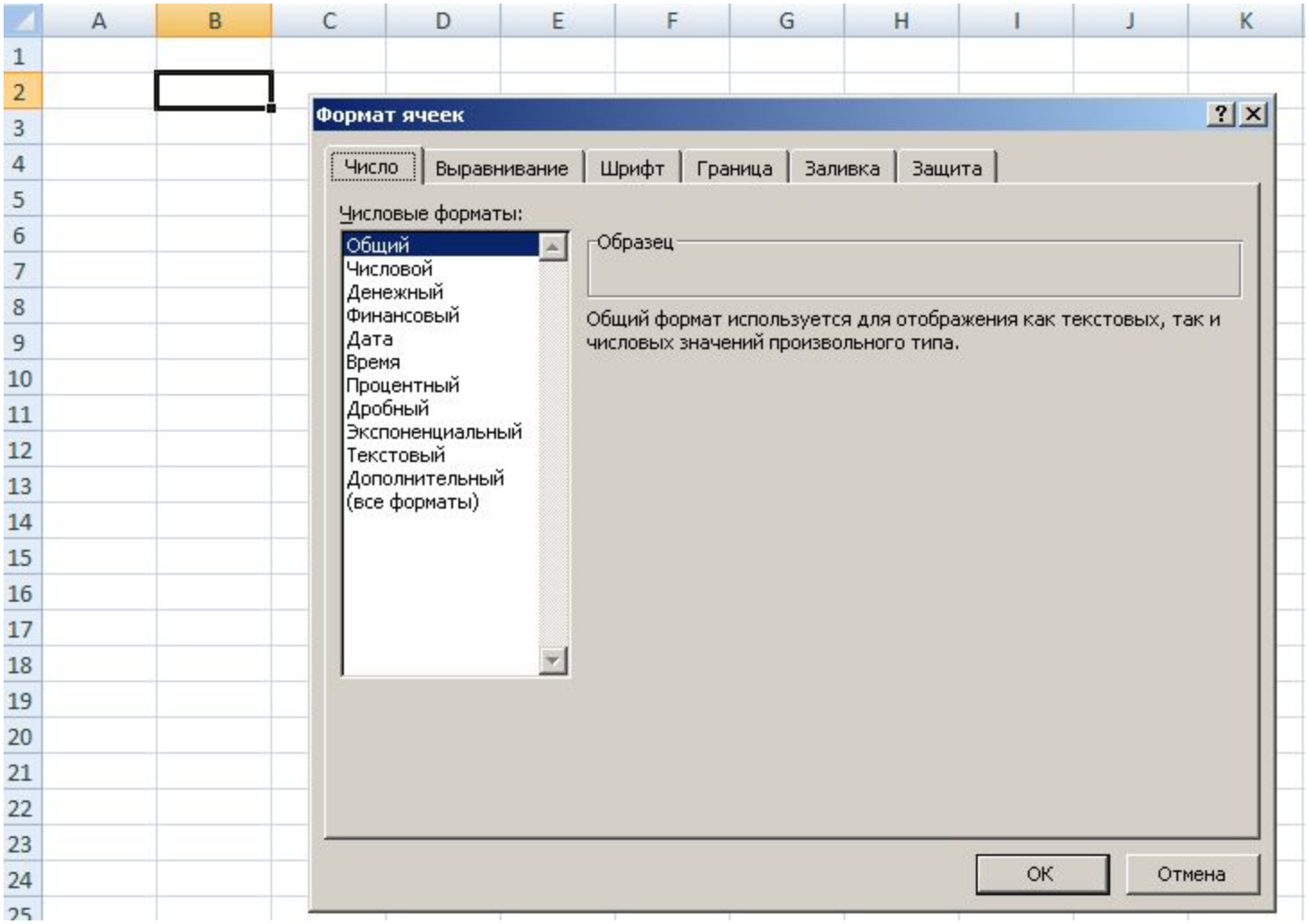

Автор Флеонов В.В.

ОТНОСИТЕЛЬНЫЕ ССЫЛКИ.

- При перемещении или копировании формулы, ссылки автоматически изменяются в зависимости от положения ячейки, в которую скопирована формула. Перемещая на один столбец, на одну букву смещаются и имена столбцов (аналогично и строки)

	A	B	C	D	E	F
1						
2		**Штатное расписание по организации**				
3	№	Должность	Кол-во единиц	Оклад, руб.	Месячный фонд оплаты труда, руб.	Доля от общего фонда оплаты труда (в процентах)
4	1	Экономист	2	5 828,13	=C4*D4	20,61%
5	2	Менеджер	4	4 629,56	18 518,24р.	32,74%
6	3	Юрисконсульт	2	6 318,37	12 636,74р.	22,34%
7	4	Сторож	3	4 581,82	13 745,46р.	24,30%
8		**ИТОГО**			**56 556,70р.**	**100,00%**
9						

Автор Флеонов В.В.

ОПРЕДЕЛИТЕ КАК БУДЕТ ВЫГЛЯДЕТЬ ФОРМУЛА, СКОПИРОВАННАЯ ИЗ ЯЧЕЙКИ B4, В ЯЧЕЙКАХ ГДЕ СТОЯТ ЗНАКИ ВОПРОСА

	A	B	C	D	E	F
1						
2						
3	?					
4	?	=B2+D3		?		
5		?				
6			?			
7						
8				?		
9						
10						
11						

Автор Флеонов В.В.

ЕСЛИ СКОПИРОВАТЬ ФОРМУЛУ ИЗ ЯЧЕЙКИ Е4, КАК ОНА БУДЕТ ВЫГЛЯДЕТЬ В ЯЧЕЙКЕ Е5, Е6?

	A	B	C	D	E	F
1						
2		**Штатное расписание по организации**				
3	№	Должность	Кол-во единиц	Оклад, руб.	Месячный фонд оплаты труда, руб.	Доля от общего фонда оплаты труда (в процентах)
4	1	Экономист	2	5 828,13	=C4*D4	
5	2	Менеджер	4	4 629,56		
6	3	Юрисконсульт	2	6 318,37		
7	4	Сторож	3	4 581,82		
8		**ИТОГО**			**11 656,26р.**	**100,00%**
9						

Автор Флеонов В.В.

АБСОЛЮТНЫЕ ССЫЛКИ

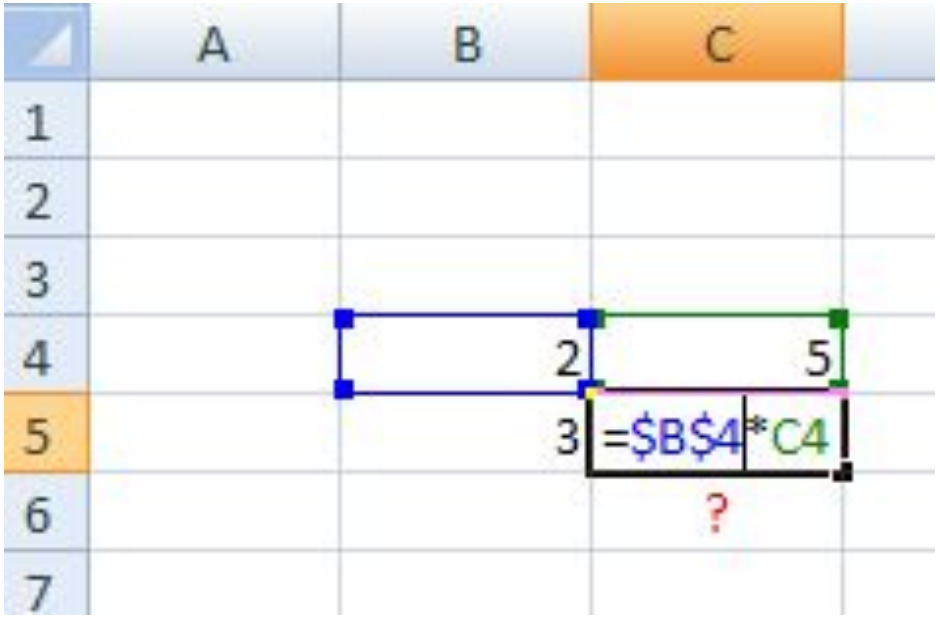

- В формулах используются для указания фиксированного адреса ячейки. Т.е. при перемещении или копировании формулы ссылки не меняются. Для записи используется знак $ (например, $C$2). При копировании формулы какое число получится в ячейке С6?

Автор Флеонов В.В.

СМЕШАННЫЕ ССЫЛКИ

- Когда координата столбца или строки строго не закреплена. Если знак стоит перед буквой ($C2) то фиксируется только столбец, если перед цифрой (D$1), то строка.

Автор Флеонов В.В.

КАК БУДЕТ ВЫГЛЯДЕТЬ ТЕПЕРЬ ФОРМУЛА, СКОПИРОВАННАЯ ИЗ ЯЧЕЙКИ B4, В ЯЧЕЙКАХ ГДЕ СТОЯТ ЗНАКИ ВОПРОСА

	A	B	C	D	E	F
1						
2						
3	?					
4	?	=$B2+D$3		?		
5		?				
6			?			
7						
8				?		
9						
10						

Автор Флеонов В.В.

ЕСЛИ ПРОТЯНУТЬ ИЛИ СКОПИРОВАТЬ СОДЕРЖИМОЕ ВЫДЕЛЕННОЙ ЯЧЕЙКИ ВНИЗ НА ЧЕТЫРЕ СТРОКИ, ТО КАКОЕ ЧИСЛО МЫ УВИДИМ В F8?

	A	B	C	D	E	F
1						
2		**Штатное расписание по организации**				
3	№	Должность	Кол-во единиц	Оклад, руб.	Месячный фонд оплаты труда, руб.	Доля от общего фонда оплаты труда (в процентах)
4	1	Экономист	2	5 828,13	11 656,26р.	=E4/$E$8
5	2	Менеджер	4	4 629,56	18 518,24р.	
6	3	Юрисконсульт	2	6 318,37	12 636,74р.	
7	4	Сторож	3	4 581,82	13 745,46р.	
8		**ИТОГО**			**56 556,70р.**	
9						
10						
11						

Автор Флеонов В.В.

АВТОЗАПОЛНЕНИЕ:

	A	B	C	D
1				
2		январь		
3				

	A	B	C	D	E	F	G
1							
2		январь	февраль	март	апрель	май	
3							

	A	B	C
1			
2			
3			
4		2	5
5			=$B$4*C4
6			
7			
8			

	A
1	
2	
3	1
4	2
5	
6	
7	
8	

	A
1	
2	
3	1
4	2
5	3
6	4
7	5
8	6
9	

	A	B	C
1			
2			
3			
4		2	5
5			10
6			20
7			40
8			80
9			160
10			

Автор Флеонов В.В.

Используемые источники:

- Электронные таблицы (компьютерное приложение)
- Угринович Н.Д. «Информатика и ИКТ». Учебник для 10 класса, М. - 2009