Информатика

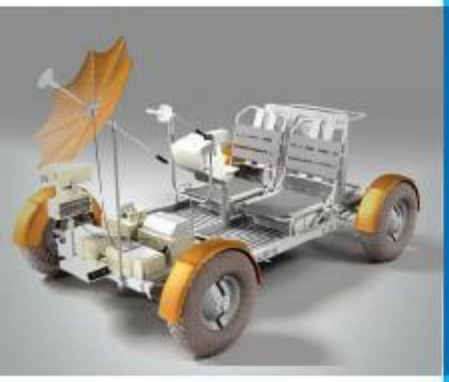

СРЕДСТВА АНАЛИЗА И ВИЗУАЛИЗАЦИИ ДАННЫХ

ОБРАБОТКА ЧИСЛОВОЙ ИНФОРМАЦИИ В ЭЛЕКТРОННЫХ ТАБЛИЦАХ

9 класс

ИЗДАТЕЛЬСТВО БИНОМ

Ключевые слова

- сортировка
- поиск (фильтрация)
- диаграмма
- график
- круговая диаграмма
- гистограмма (столбчатая диаграмма)
- ярусная диаграмма
- ряды данных
- категории

Основные способы выполнения сортировки

Данные	По возрастанию	По убыванию
Текст	От «А»до «Z», от «А» до «Я»	От «Z» до «А», от «Я» до «А»
Числа	От наименьших к наибольшим	От наибольших к наименьшим
Дата и время	От старых к новым	От новых к старым

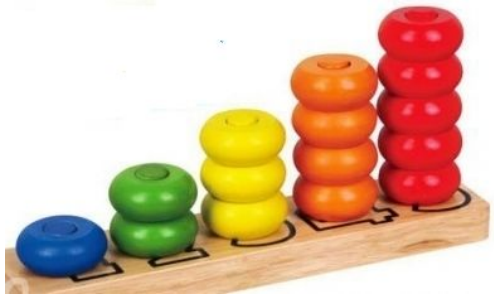

Результатом сортировки является удобная для восприятия форма представления данных, что позволяет быстрее находить необходимую информацию.

Сортировка и поиск данных

Пример 1.

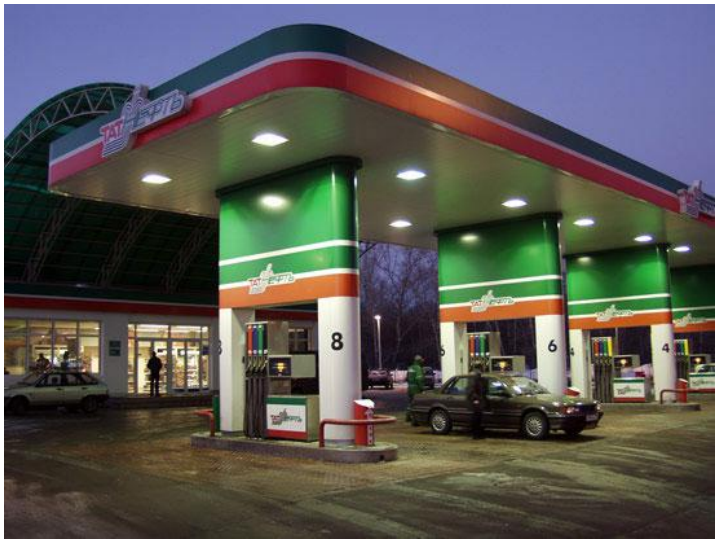

В электронную таблицу занесены данные о ценах на бензин трёх марок (92, 95, 98) на заправочных станциях некоторого региона. Каждой заправке присвоен уникальный номер; всего имеются сведения о 1000 заправочных станций.

	A	B	C
1	*№ станции*	*Марка бензина*	*Цена, руб*
2	1	92	22,65
3	2	98	25,9
4	3	92	23,5
5	4	95	24,7
6			

Сколько заправочных станций региона продают бензин марки 92 по максимальной цене?

Сортировка и поиск данных

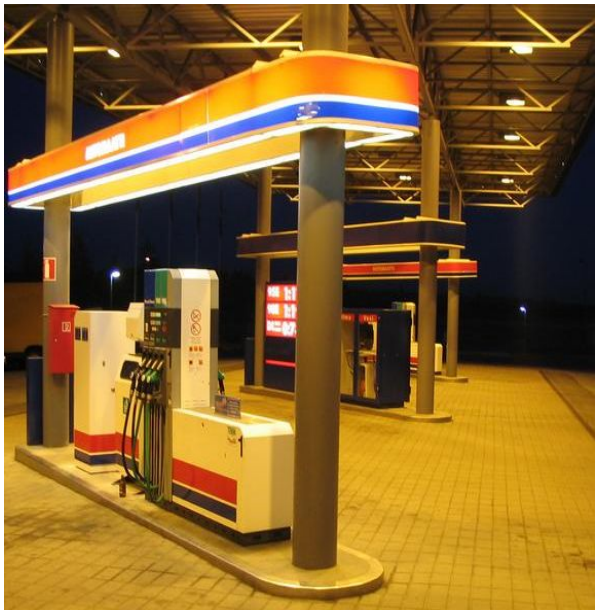

Узнаем максимальную цену на бензин марки 92.

Для этого отсортируем таблицу:

1) ***по возрастанию*** по марке бензина;

2) при равных значениях марки бензина - **по убыванию** цены бензина.

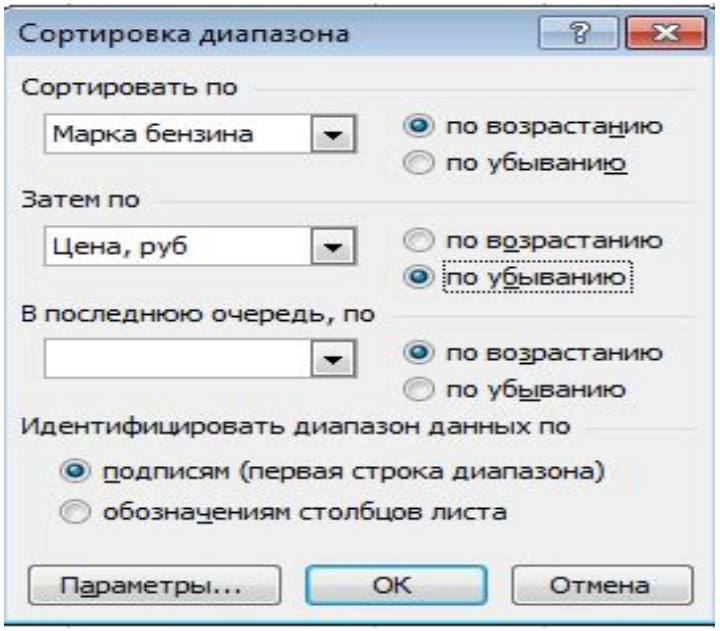

Excel

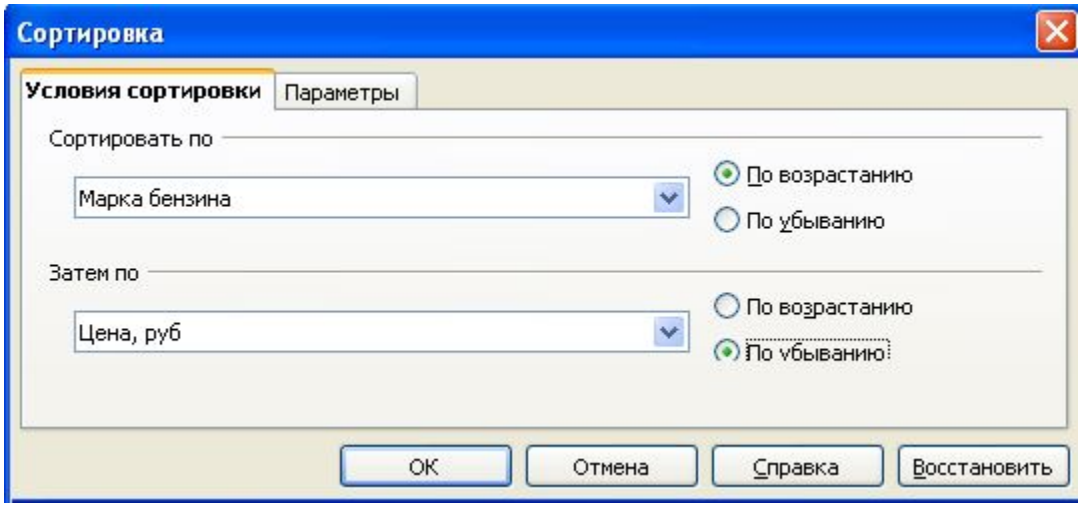

OpenOffice.org.Calc

Сортировка и поиск данных

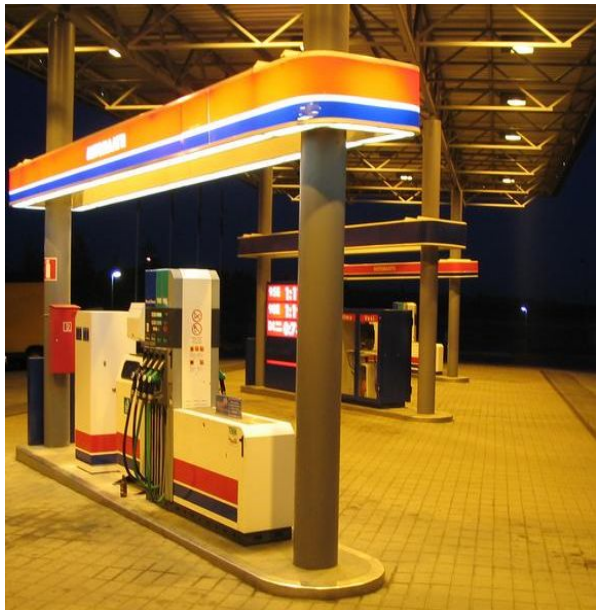

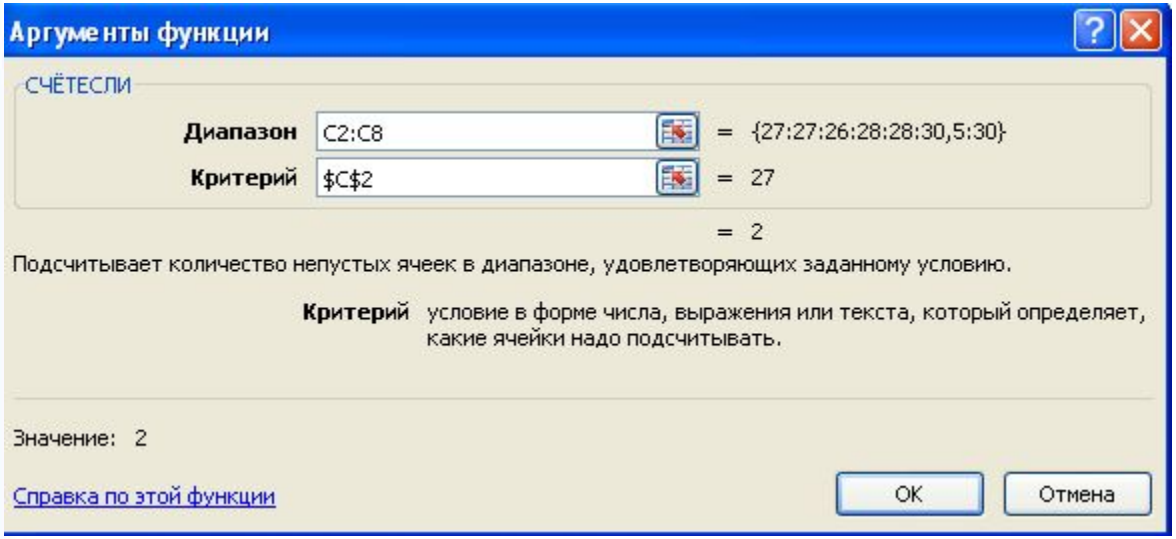

Применим к диапазону ячеек с ценами на бензин марки **92** функцию **СЧЁТЕСЛИ** и с её помощью определим число заправочных станций, продающих бензин по максимальной цене.

Поиск данных

Поиск данных в электронных таблицах осуществляется с помощью фильтров, которые «не пропускают» на экран записи, не удовлетворяющие условиям поиска.

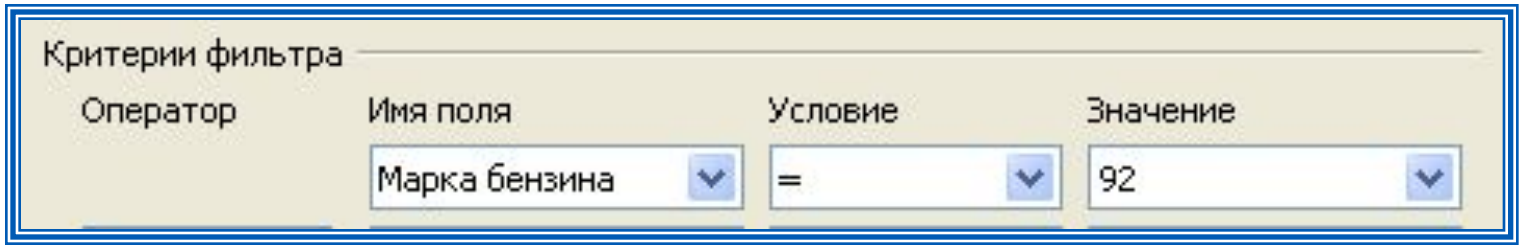

Пример. Фильтр для поля «Марка бензина», состоящий из условия «=» со значением «92»:

Результат фильтрации:

	A	B	C
1	№ станции	Марка бензина	Цена, руб
2	1	92	22,65
3	3	92	23,5

OpenOffice.org.Calc

Визуализация данных

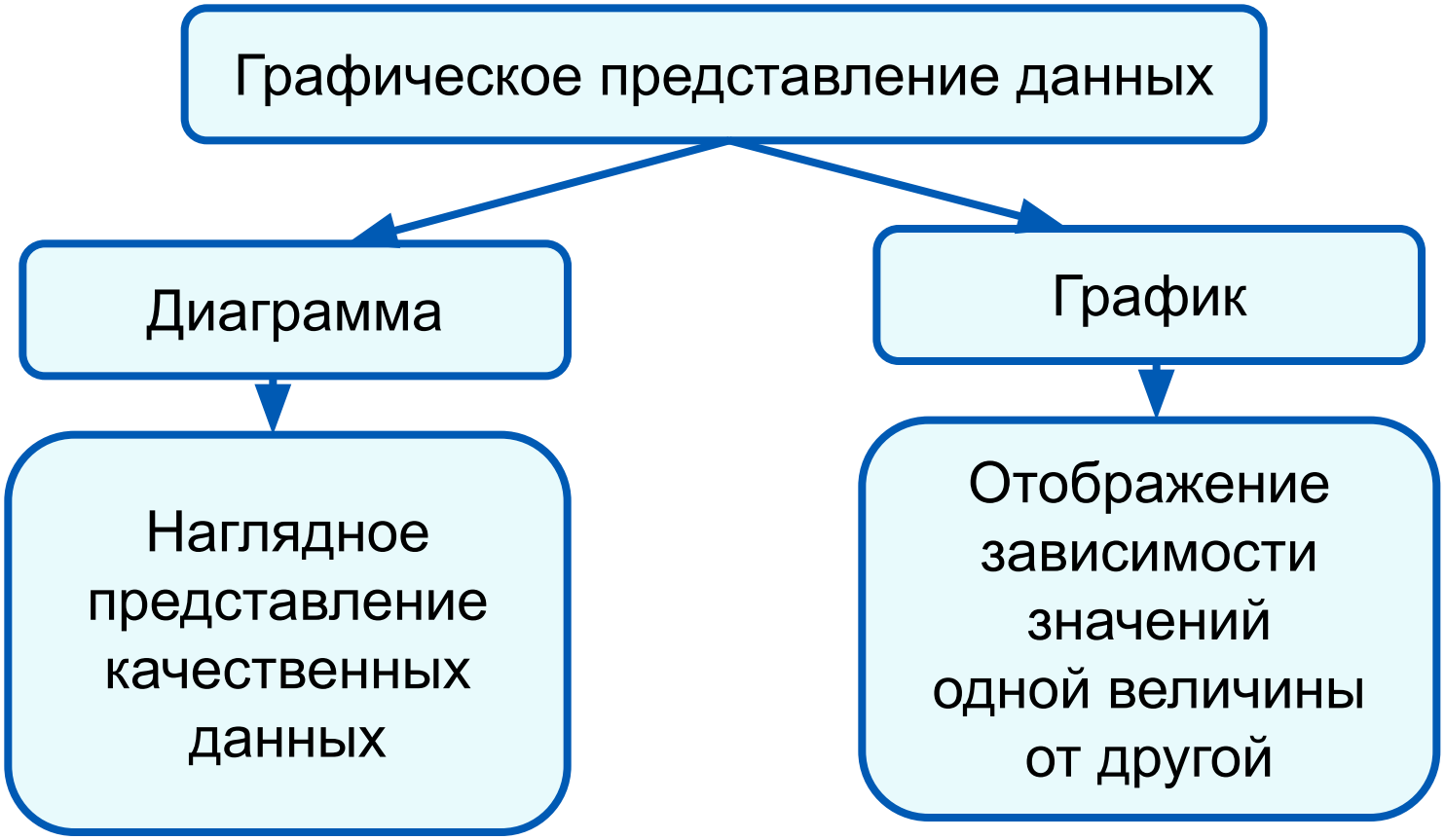

Построение графиков

Графики используются для отображения зависимости значений одной величины (функции) от другой (аргумента); графики позволяют отслеживать динамику изменения данных.

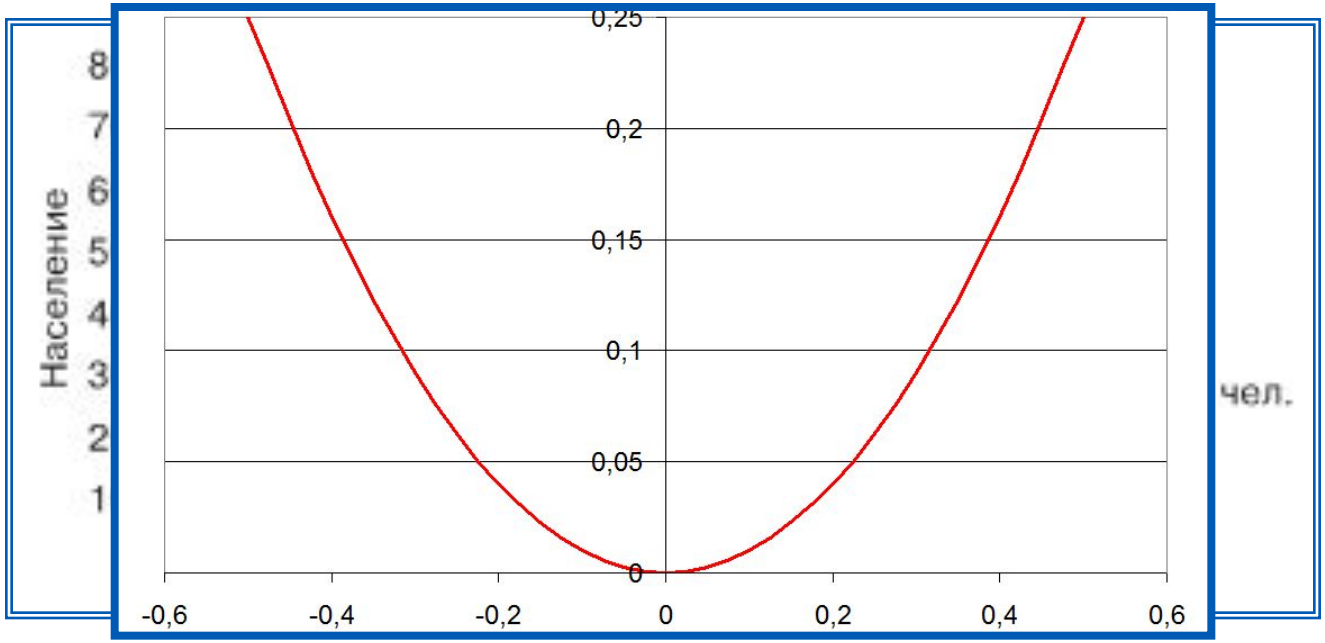

Чтобы построить график функции $y=x^2$ нужно

Пример графика в электронных таблицах

Структура диаграммы

Ряд данных - это множество значений, которые необходимо отобразить на диаграмме.

Диаграммы позволяют визуально сопоставить значения одного или нескольких рядов данных.

Наборы соответствующих друг другу значений из разных рядов называются ***категориями***.

Диаграммы строят в прямоугольной системе координат, где вдоль оси X подписываются названия категорий, а по оси Y отмечаются значения рядов данных.

- Заголовок
- Легенда
- Оси категорий и значений и их названия
- Изображения данных

Круговые диаграммы

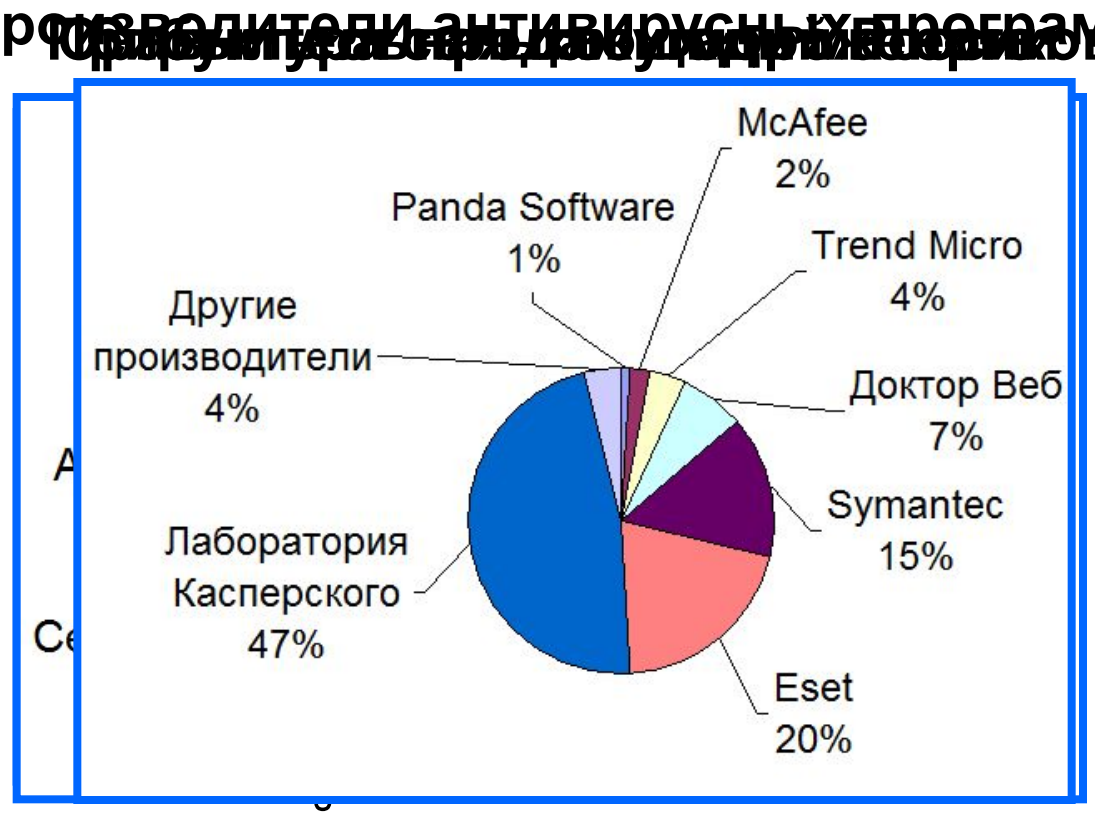

Круговые диаграммы используются для отображения величин (размеров) частей некоторого целого; в них каждая часть целого представляется как сектор круга, угловой размер которого прямо пропорционален величине (размеру) части.

Пример круговой диаграммы в электронных таблицах

Столбчатые диаграмм

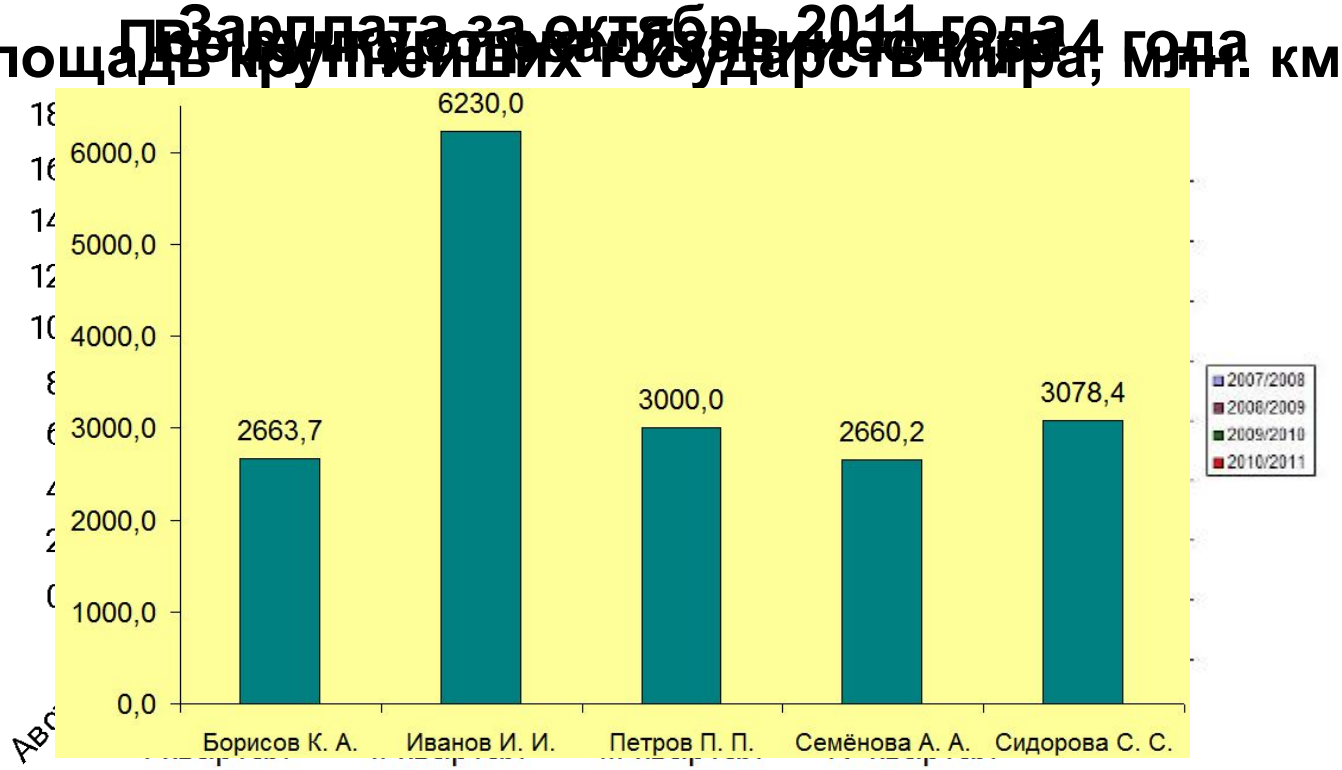

Гистограммы (***столбчатые диаграммы***) используются для сравнения нескольких величин; в них величины отображаются в виде вертикальных или горизонтальных столбцов. Высоты (длины) столбцов соответствуют отображаемым значениям величин.

Пример столбчатой диаграммы

Ярусные диаграммы

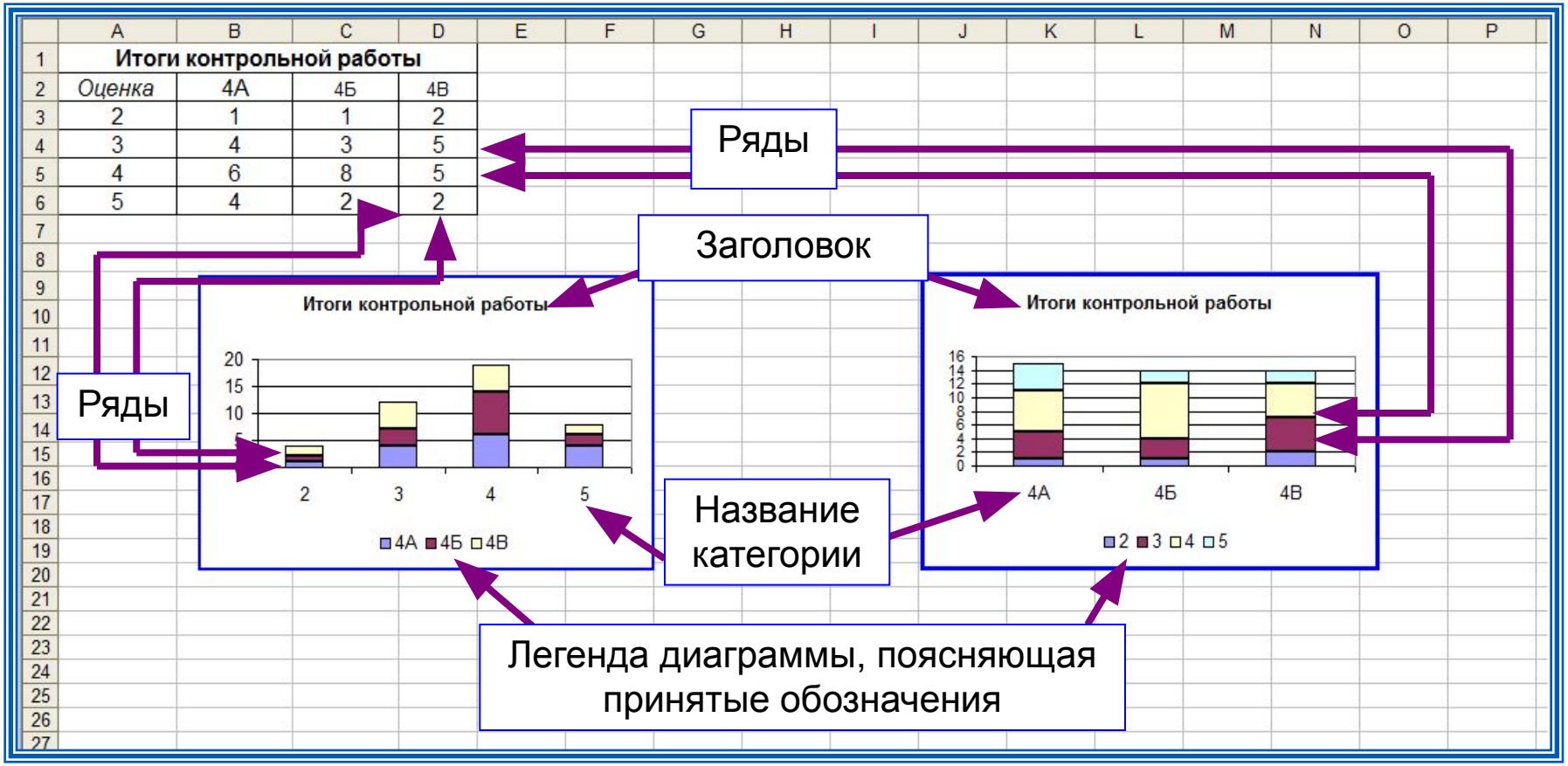

Ярусные диаграммы (гистограмма с накоплением) дают представление о вкладе каждой из нескольких величин в общую сумму; в них значения нескольких величин изображаются объединёнными в одном столбце.

Пример ярусной диаграммы в электронных таблицах

Построение диаграмм

В электронных таблицах диаграммы строятся под управлением Мастера диаграмм, в котором предусмотрены следующие основные шаги:

1) Выбор типа диаграмм

2) Выбор данных, на основе которых строится диаграмма

3) Настройка элементов оформления диаграммы

4) Размещение диаграммы

Диаграммы в электронных таблицах сохраняют свою зависимость от данных, на основе которых они построены: при изменении данных соответствующие изменения происходят в диаграмме автоматически.

Построение диаграмм

<u>Пример 2.</u> Дан фрагмент электронной таблицы в режиме отображения формул:

	A	B
1	1	2
2	=B1-A1	=2*B1
3	=(A2+B1+B2)/B4	1
4	=B2/B1+B3	7
5		

После выполнения вычислений по значениям ячеек диапазона A1:A4 была построена диаграмма. Требуется найти получившуюся диаграмму среди приведённых ниже образцов

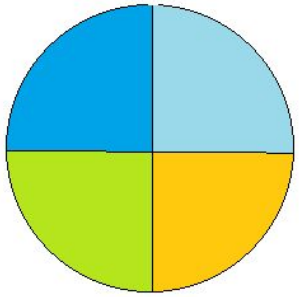

а)

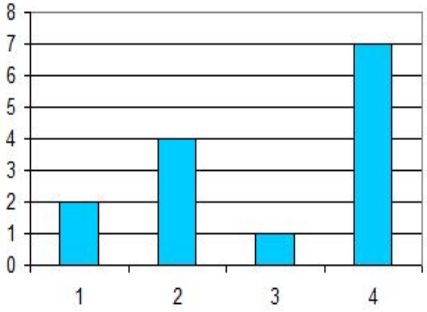

б)

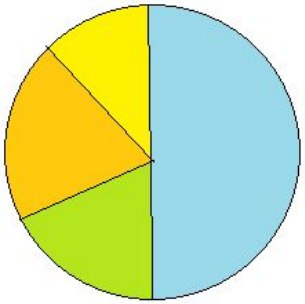

в)

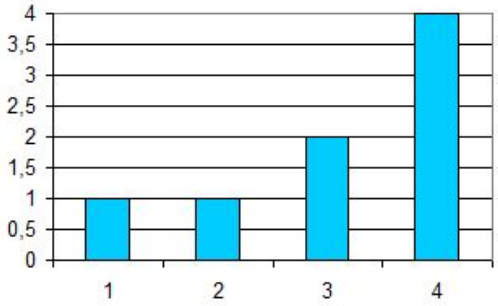

г)

Построение диаграмм

После вычислений по формулам в ячейках таблицы будут следующие значения:

	A	B
1	1	2
2	1	4
3	1	1
4	3	7
5		

Диапазон A1:A4 содержит три одинаковых значения - три единицы; четвёртое значение - это 3, что равно сумме трёх других значений. На диаграмме значениям диапазона A1:A4 должны соответствовать три равных по площади столбца или сектора, а также столбец или сектор, площадь которого равна сумме площадей трёх других столбцов или секторов. Таким условиям соответствует только диаграмма **в**).

Самое главное

С помощью ***сортировки*** данные можно расположить ***по возрастанию*** или ***по убыванию*** содержимого ячеек.

Поиск данных в электронных таблицах осуществляется с помощью фильтров, которые «не пропускают» на экран записи, не удовлетворяющие условиям поиска.

Диаграмма - средство наглядного графического представления количественных данных. Диаграммы помогают анализировать данные, проводить их сравнение и выявлять скрытые в последовательностях чисел закономерности.

Электронные таблицы позволяют создавать диаграммы нескольких типов, основными из которых являются: ***график, круговая диаграмма и гистограмма***.

Вопросы и задания

Дан фрагмент электронной таблицы в режиме отображения формул:

	A	B	C	D
1	3	=A1+1	1	
2	=B1-A1	=A1-A2*2	=A1+B2	=B1/2

После выполнения вычислений по значениям ячеек диапазона A2:D2 была построена диаграмма.

Укажите получившуюся диаграмму:

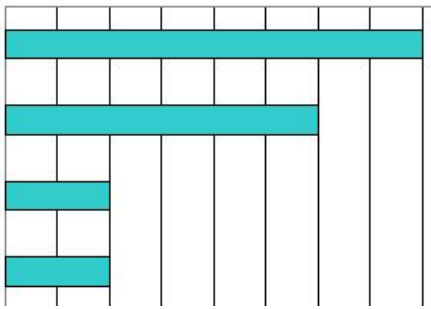

а)

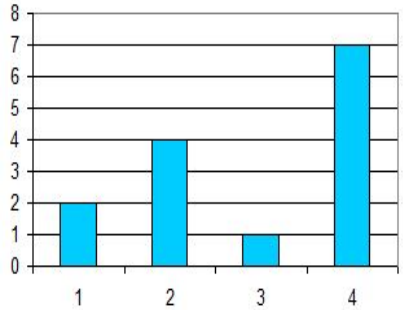

б)

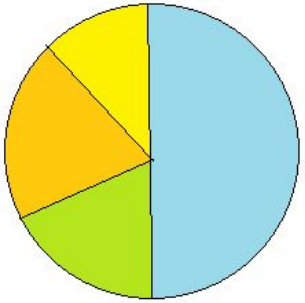

в)

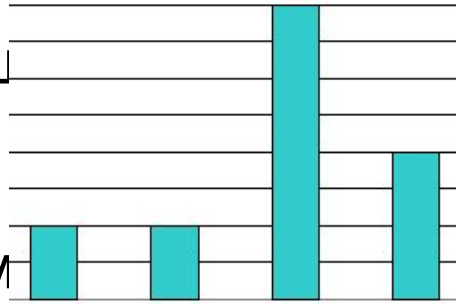

г)

Обоснуйте выбор типа диаграммы для представления:

а) результатов контрольной работы по математике в 9А и 9Б классах;

б) результатов контрольной работы по математике в 9А и 9Б классах;

в) динамики изменения температуры в течение месяца;

промышленного производства.

В зимней спартакиаде принимают участие лыжники (Л), биатлонисты (Б), конькобежцы (К) и хоккеисты (Х). Спортсмены имеют разный уровень мастерства: каждый имеет либо II, либо I разряд, или является мастером спорта (М).

На диаграмме 1 представлено количество спортсменов по видам спорта, а на диаграмме 2 — соотношение спортсменов с различным уровнем мастерства.

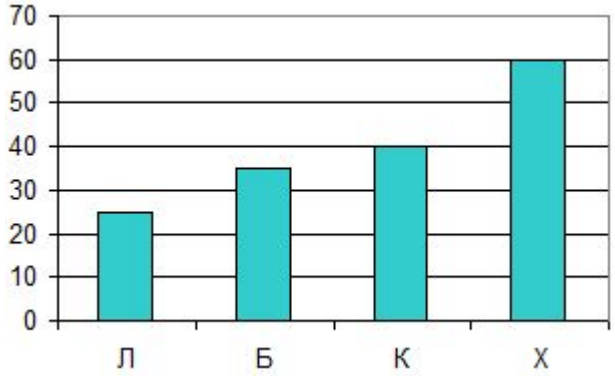

Диаграмма 1

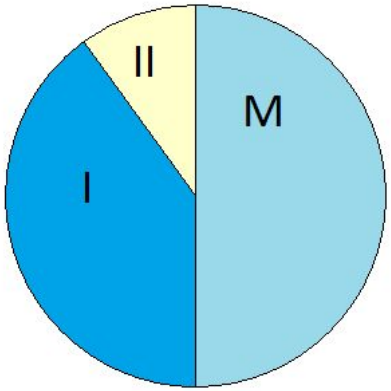

Диаграмма 2

Какое из следующих утверждений истинно?

а) Все спортсмены, имеющие I разряд, могут являться конькобежцами.

б) Все мастера спорта могут быть хоккеистами.

в) Все биатлонисты могут иметь II разряд.

г) Все спортсмены, имеющие I разряд, могут являться хоккеистами.

Тренировочный тест

Ôàéë "SWF"

Итоговый тест

Ôàéë "SWF"

Опорный конспект

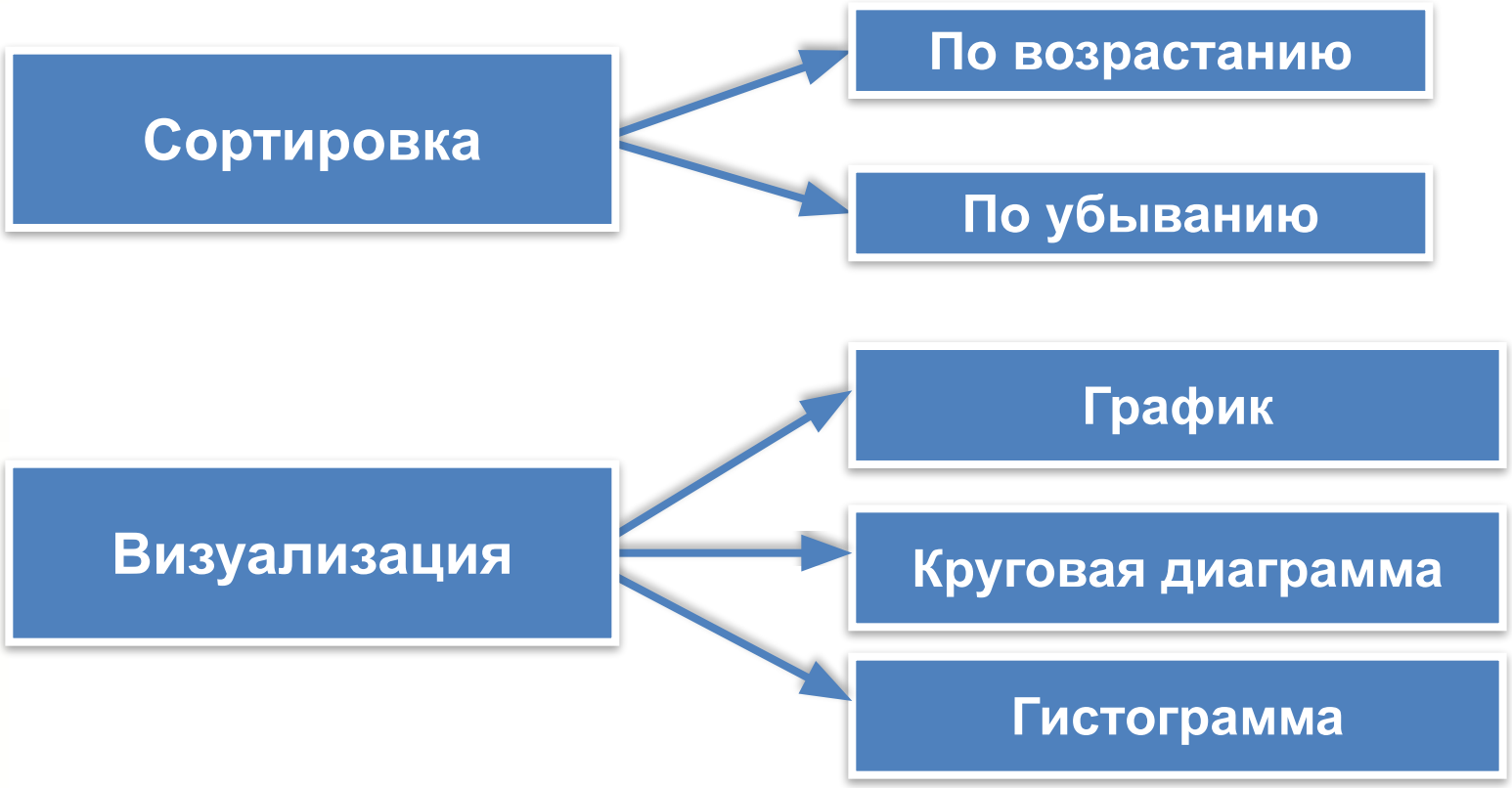

Выполнить анализ и визуализацию данных в таблице позволяют сортировка, поиск и графическое отображение.

В электронных таблицах диаграммы строятся под управлением Мастера диаграмм.