05.12.2008г.

# Тема урока:
# Раскрытие скобок.

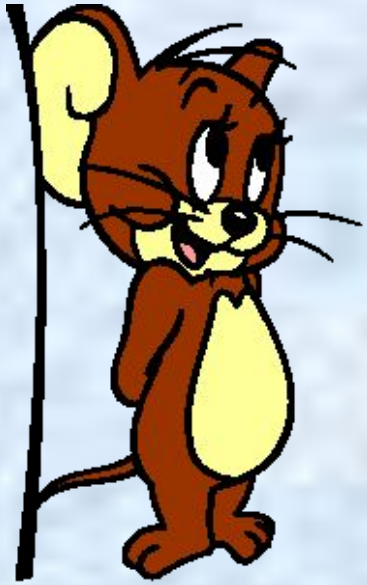

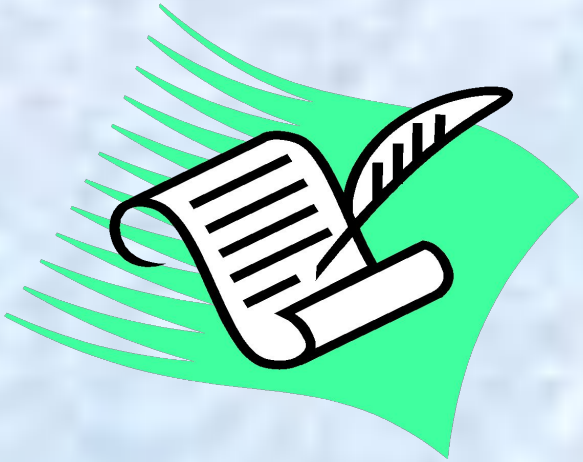

# Выполните дей ствия:

1. $-70 : 10 = -7$
2. $60 : (-2) = -30$
3. $-160 + 40 = -120$
4. $-300 : (-100) = 3$
5. $(-90) + (-909) = -999$
6. $-150 + 400 = 250$
7. $-90 + 125 = 35$
8. $(-400) + (-111) = -511$

# Выполните умножение:

1) $0{,}3 \cdot (-0{,}5) \cdot 2 \cdot (-1) = 0{,}3$

2) $0{,}25 \cdot (-1) \cdot (-6{,}3) \cdot (-4) = -6{,}3$

3) $(-2{,}5) \cdot (0{,}4) \cdot 50 \cdot (-0{,}02) = 1$

$$+(a - в + c)$$

- Если перед скобками стоит знак +, это значит, что все слагаемые в скобках надо умножить на 1, т.е., РАСКРЫВАЯ СКОБКИ , ОСТАВИТЬ ИХ БЕЗ ИЗМЕНЕНИЯ

$$+1\cdot(a - в + c)$$

$$-(a - в + c)$$

- Если перед скобками стоит знак -, это значит, что все слагаемые в скобках надо умножить на - 1, т.е., РАСКРЫВАЯ СКОБКИ , ИЗМЕНИТЬ ЗНАКИ СЛАГАЕМЫХ НА ПРОТИВОПОЛОЖНЫЕ.

$$-1 \cdot (a - в + c)$$

# Продолжить запись:

$$+1\cdot(a - в + c) =$$

$$= \ldots$$

# Продолжить запись:

$$-1\cdot(a - в + c) =$$

$$= \ldots$$

# Раскройте скобки:

1. $-41(2 - xy - y) =$
2. $71(a + в - c) =$
3. $-(-20 + a - 3в) =$
4. $22(в - 100 - 4a) =$
5. $-33(2x - xy + 3y) =$
6. $18(-a + в + c) =$
7. $-(65 + a - 98в) =$
8. $31(в - 2c - 3a) =$

# Раскрой скобки:

**1 вариант**

1. $-4(5 - x - 6y) =$
2. $81(a + в - c) =$
3. $-(25 + a - 4в) =$
4. $11(-в - 5 - 6a) =$
5. $-9(8 + x - 4y) =$
6. $18(-a - в + c) =$
7. $-(5 - a + 54в) =$
8. $100(в + 9 - 3a) =$

**2 вариант**

1. $-3(z + xy - 6y) =$
2. $-1(a + в - c) =$
3. $2(21 - a - 66в) =$
4. $10(-c - 49 + 3a) =$
5. $-6(9 - a - 5в) =$
6. $57(-a + в - c) =$
7. $-(85 - a - 404в) =$
8. $51(в - 10 + a) =$

# Заполнить таблицу, если **y = - 3 + x**

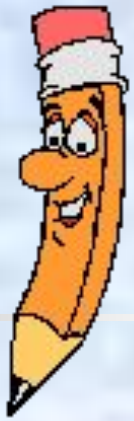

| **x** | **- 5** | **- 3** | **- 1** | **0** | **2** | **3** | **6** |
|---|---|---|---|---|---|---|---|
| **y** | | | | | | | |

Отметьте на координатной плоскости точки с координатами (x;y), взятыми из полученной таблицы.

# Заполнить таблицу, если **y = - 3 + x**

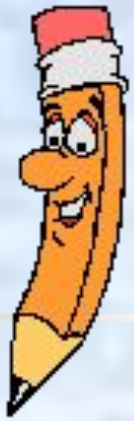

| | | | | | | | |
|---|---|---|---|---|---|---|---|
| **x** | **- 5** | **- 3** | **- 1** | **0** | **2** | **3** | **6** |
| **y** | **- 8** | **- 6** | **- 4** | **- 3** | **-1** | **0** | **3** |

Отметьте на координатной плоскости точки с координатами (x;y), взятыми из полученной таблицы.

# Заполнить таблицу, если **y = - x + 7**

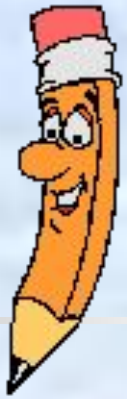

| x | - 2 | - 1 | 0 | 1 | 2 | 3 | 4 |
|---|---|---|---|---|---|---|---|
| y | | | | | | | |

Отметьте на координатной плоскости точки с координатами (x;y), взятыми из полученной таблицы.

# Заполнить таблицу, если **y = - x + 7**

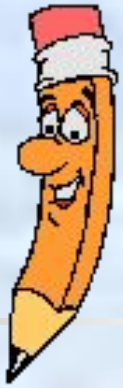

| x | - 2 | - 1 | 0 | 1 | 2 | 3 | 4 |
|---|---|---|---|---|---|---|---|
| y | 9 | 8 | 7 | 6 | 5 | 4 | 3 |

Отметьте на координатной плоскости точки с координатами (x;y), взятыми из полученной таблицы.

# Работа по учебнику:

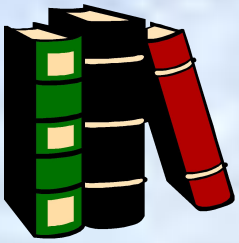

- Стр. 121 №528
  №529
  №530
  №531
  №532
  №533

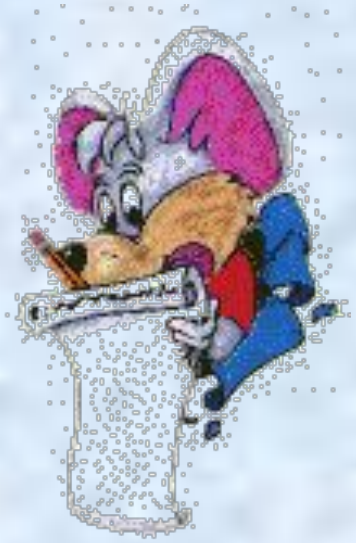

# ДОМА:

- Стр. 120 №521;
  №526

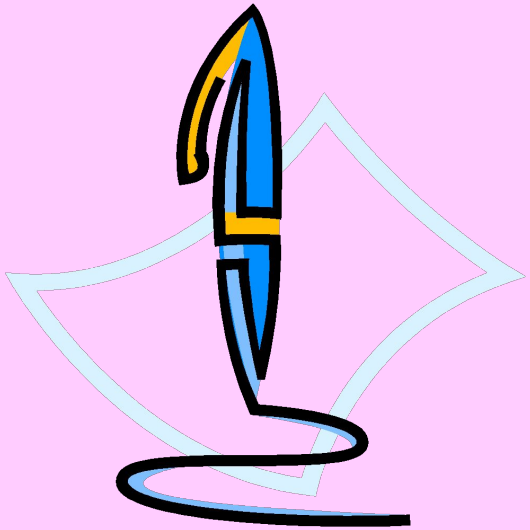