Подготовка к экзамену

Тема: Измерение объема информации

Множество символов, используемых при записи текста, называется алфавитом.

Полное количество символов в алфавите называется мощностью (размером) алфавита.

Мощность компьютерного алфавита 256 символов.
Для кодирования одного символа необходимо _____

$\log_2 256 = 8$ бит

Для кодирования символов некоторого алфавита выделено 6 битов.
Мощность этого алфавита равна _____

$2^6 = 64$ символа

Тема: Измерение объема информации

С Объем сообщения составил 2 Мбайта. На одной странице помещается 32 строки по 128 символов в каждой. Число страниц, которое занимает сообщение, равно 512. Алфавит, с помощью которого записано сообщение, содержит _____ символов.

Решение:

Общее число символов: $128 \times 32 \times 512 = 2^7 \times 2^5 \times 2^9 = 2^{21}$

Объем сообщения в битах $2 \times 2^{10} \times 2^{10} \times 2^3 = 2^{24}$

Значит один символ кодируется $2^{24} / 2^{21} = 2^3 = 8$ битами

Таким количеством битов можно закодировать 2^8 различных символов

Ответ: 256

Тема: Измерение объема информации

Качество компьютерного звука определяется частотой дискретизации и разрядностью аудиоадаптера.

Частота дискретизации – это количество измерений входного сигнала за 1 секунду (Гц).

Разрядность (глубина кодирования звука) – число бит в регистре аудиоадаптера.

Информационный объем звукового файла в битах

$$D = V \times i \times t \times k,$$

где V – частота дискретизации в Гц,

i – разрядность аудиоадаптера в битах,

t – длительность звучания в сек

k – количество дорожек (1 для моно; 2 для стерео).

Тема: Измерение объема информации

C При переводе в дискретную форму аналогового сигнала длительностью 4 минуты 16 секунд использовались частота дискретизации v = 64 Гц и 32 уровня дискретизации. Размер полученного кода в Кбайтах равен ____.

Решение:

Время перводится в секунды $4 \times 60 + 16 = 256$

Чтобы обеспечить 32 уровня дискретизации необходим аудиоадаптер с разрядностью 5 битов ($\log_2 32$).

Размер кода равен $5 \times 64 \times 256 = 5 \times 2^6 \times 2^8 = 5 \times 2^{14}$ бит

Перевод в Кбайты: $5 \times 2^{14} / 2^3 / 2^{10} = 10$ Кбайт

Ответ: 10

Тема: Измерение объема информации

Пиксель – наименьший элемент изображения на экране (точка на экране).

Растр – прямоугольная сетка пикселей на экране.

Разрешающая способность монитора – M × N, где N – число строк сетки растра, M – число точек в строке.

Битовая глубина цвета (k) – количество битов выделенных на кодирование цвета одной точки.
Число цветов, воспроизводимых на экране монитора $N = 2^k$.

Объем памяти, необходимой для хранения растрового изображения определяется умножением количества точек (пикселей), составляющих изображение, на информационный объем одной точки.

Тема: Измерение объема информации

С Изображение на экране содержит 256 × 256 точек. Каждая точка может иметь один из 256 оттенков цвета. Минимальный объем памяти, необходимый для хранения этого изображения в Кбайтах равен ____.

Решение:
Для хранения 256 оттенков цвета необходимо 8 бит ($\log_2 256$)
Объем изображения в битах равен $8 \times 256 \times 256 = 2^{19}$
Перевод в Кбайты: $2^{19} / 2^3 / 2^{10} = 64$ Кбайт

Ответ: 64

Тема Кодирование информации

А В кодировке Unicode на каждый символ отводится два байта. Определите информационный объем следующего сообщения

«длина строки из двадцати трех символов – 48 байт»

1) 96 бит 2) 46 байт 3) 96 байт 4) 48 байт

Ответ: 3

Тема Системы счисления

С Число $1BE6{,}12_{(16)}$ в десятичной системе счисления равно _____

(ответ округлить до двух знаков после запятой, в качестве разделителя использовать запятую)

Решение:

$$1\cdot 16^3 + 11\cdot 16^2 + 14\cdot 16^1 + 6\cdot 16^0 + 1\cdot 16^{-1} + 2\cdot 16^{-2} = 7142{,}07$$

Ответ: 7142,07

Тема Системы счисления

C Число $121{,}510_{10}$ в двоичной системе счисления равно

121 div 2 = 60 (1)
60 div 2 = 30 (0)
30 div 2 = 15 (0)
15 div 2 = 7 (1)
7 div 2 = 3 (1)
3 div 2 = 1 (1)
1 div 2 = 0 (1)

0,51 × 2 = 1,02 (1)
0,02 × 2 = 0,04 (0)

Ответ: 1111001,1

Тема Системы счисления

Для перевода целого двоичного числа в восьмеричное (шестнадцатеричное) необходимо разбить его справа налево на группы по 3 (4) цифры – двоичные триады (тетрады), а затем каждой группе поставить в соответствие ее восьмеричный (шестнадцатеричный) эквивалент.

Например,

11011001(2) = 011 011 001(2) = 331(8)

1100011011001(2) = 1 1000 1101 1001(2) = 18D9(16)

Тема Системы счисления

Перевод восьмеричных (шестнадцатеричных) чисел в двоичные.

Каждая цифра числа заменяется соответствующей тройкой (четверкой) двоичных цифр.

A1F(16) = 1010 0001 1111(2)

127(8) = 001 010 111(2)

Тема Системы счисления

A Расположите числа

A = 341(9) B = 13B(16) C = 2002(3)

в порядке возрастания

1) A, B, C 2) B, C, A 3) C, A, B

4) C, B, A 5) A, C, B

Решение:

Ответ: (3)

A = 341(9) = $3 \times 9^2 + 4 \times 9 + 1 = 243 + 36 + 1 = 280(10)$

B = 13B(16) = $1 \times 16^2 + 3 \times 16 + 11 = 256 + 48 + 1 = 315(10)$

C = 2002(3) = $2 \times 3^3 + 2 = 56(10)$

Тема Представление чисел в компьютере

Целые со знаком:

1. Старший бит выделен для обозначения знака числа:
   0 – соответствует знаку '+' ;
   1 – соответствует знаку '-' .
   Остальные биты – для значения числа.
2. Положительные значения хранятся в прямом коде.
3. Отрицательные значения – в дополнительном коде.

Если для хранения числа выделено *n* бит (8,16,32, …) и старший бит используется для знака, тогда

Минимальное значение числа = (-2^{n-1})

Максимальное значение числа = $+(2^{n-1} - 1)$

Количество различных чисел = 2^{n}

Тема Представление чисел в компьютере

Правило получения дополнительного кода:

- Десятичное число записывается в прямом коде.
  В старшем бите записывается 1, если число отрицательное, 0 – если положительное.
- Все разряды прямого кода кроме знакового (старшего бита) инвертируются – получается обратный код.
- К младшему разряду обратного кода прибавляется единица по правилам сложения двоичных чисел – получается дополнительный код.

Тема Представление чисел в компьютере

Примеры представления однобайтовых целых чисел со знаком (8 бит).

Число	Прямой код	Обратный код	Дополнительный код
12	0 000 1100	0 000 1100	0 000 1100
-12	1 000 1100	1 111 0011	1 111 0100
121	0 111 1001	0 111 1001	0 111 1001
-121	1 111 1001	1 000 0110	1 000 0111

Тема Представление чисел в компьютере

С Десятичное представление целого числа со знаком с обратным кодом 11001111 имеет вид

1 1001111 – обратный код

1 0110000 – прямой код

$110000_2 = 1\times2^5 + 1\times2^4 = 48_{10}$

Ответ: -48

Тема Логические основы ЭВМ

А Логической функции $F(A,B,C) = A \wedge (B \vee C)$ соответствует таблица истинности

A	B	C	F
0	0	0	0
0	0	1	0
0	1	0	0
0	1	1	0
1	0	0	0
1	0	1	1
1	1	0	1
1	1	1	1

1)

A	B	C	F
0	0	0	0
0	0	1	1
0	1	0	1
0	1	1	1
1	0	0	0
1	0	1	0
1	1	0	0
1	1	1	1

2)

A	B	C	F
0	0	0	0
0	0	1	0
0	1	0	0
0	1	1	0
1	0	0	1
1	0	1	0
1	1	0	0
1	1	1	0

3)

A	B	C	F
0	0	0	1
0	0	1	1
0	1	0	1
0	1	1	1
1	0	0	1
1	0	1	0
1	1	0	0
1	1	1	0

4)

Ответ: 1

Тема Классификация ПО

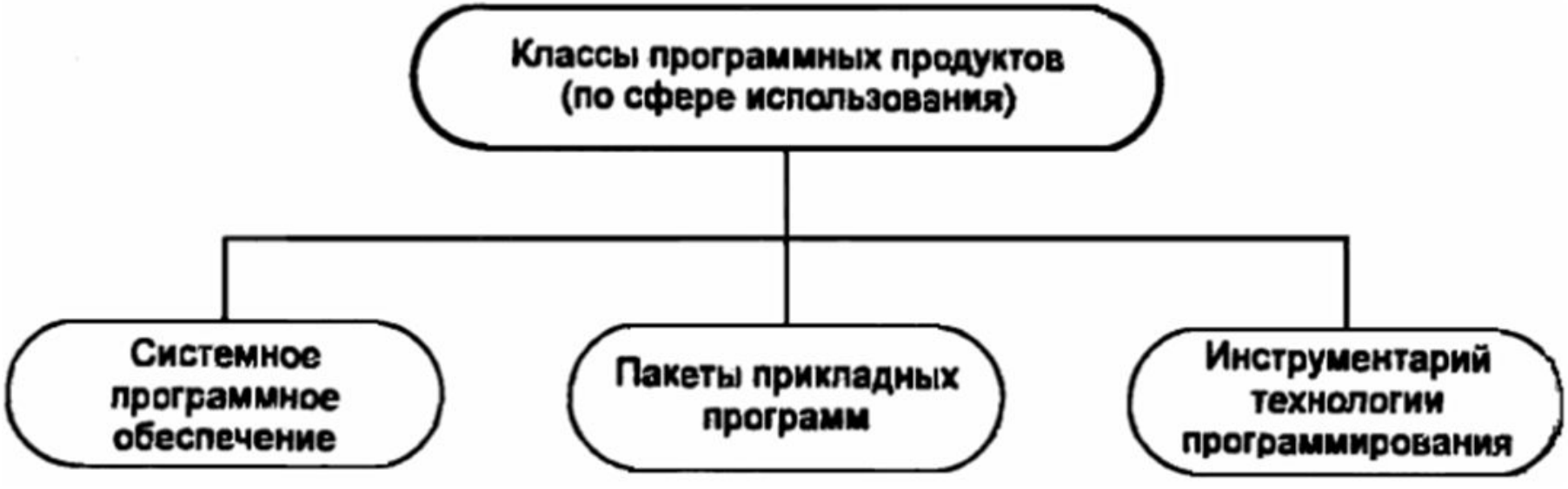

Тема Классификация ПО

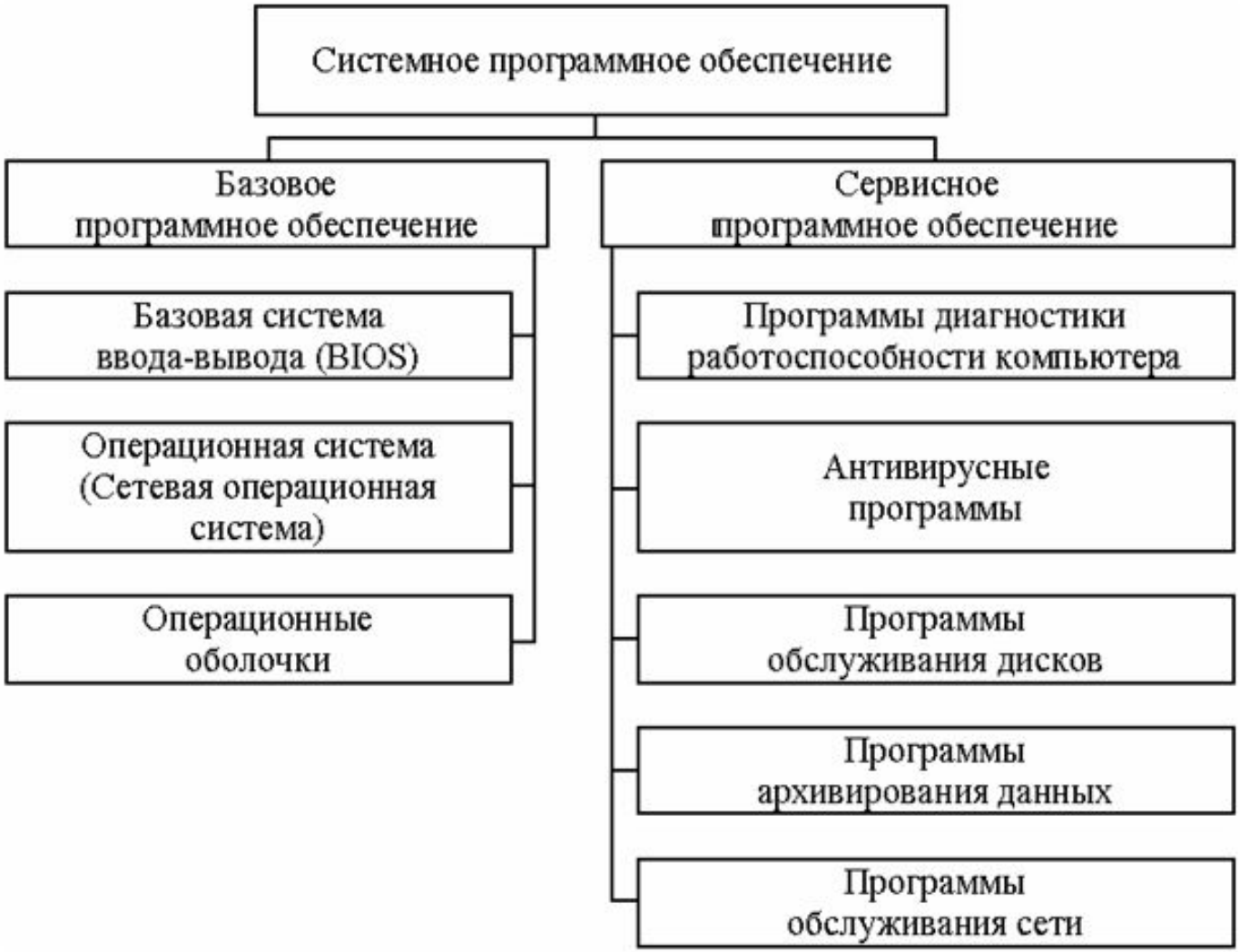

Тема Классификация ПО

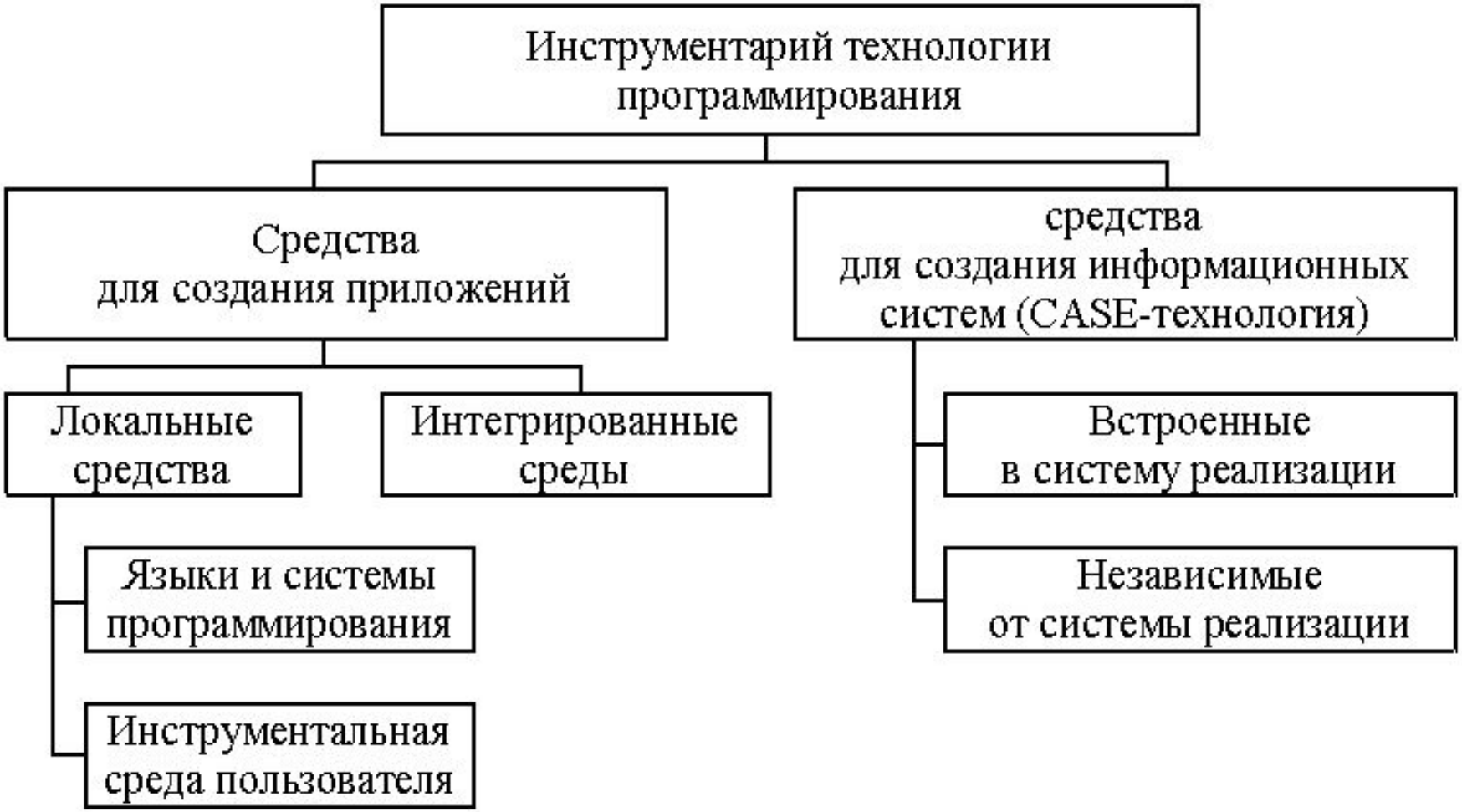

Тема Классификация ПО

В К системному программному обеспечению относятся

1) Утилиты
2) Системы мультимедиа
3) Экспертные системы
4) Среды быстрого проектирования
5) Антивирусные программы

Ответ: 1,5

Тема Электронные таблицы

C Представлен фрагмент электронной таблицы в режиме отображения формул.

	A	B	C	D	E
1	3	3	-4	=СУММ($A$1:C1)	
2	-2	-1	2		
3	3	-2	1		
4	-4	1	2		=МИН(D1:D4)

После копирования формулы из D1 в диапазон ячеек D2:D4 значение в ячейке E4 будет равно _____.

	A	B	C	D	E
1	3	3	-4	2	
2	-2	-1	2	1	
3	3	-2	1	=СУММ($A$1:C3)	
4	-4	1	2	2	1
5					

Ответ: 1

Тема Электронные таблицы

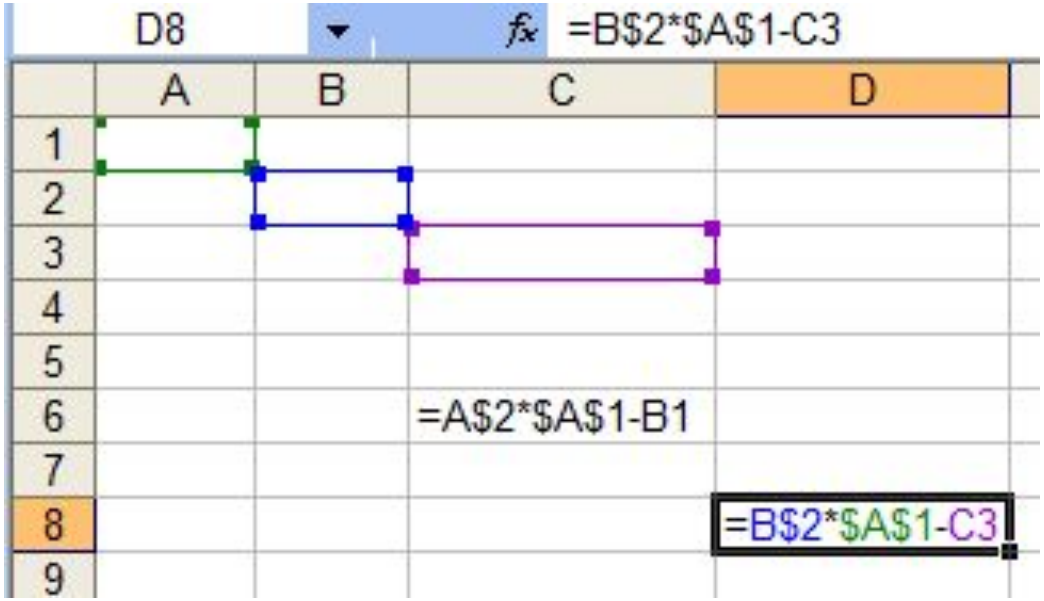

А В электронной таблице ячейка С6, содержащая формулу =A$2*$A$1-B1, была скопирована в ячейку D8. Ячейка D8 содержит формулу:

1) =B$2*$A$1-C3
2) =B$4*$A$1-C3
3) =B$4*$B$3-C3
4) =B$2*$A$1-B1
5) =A$2*$A$1-B1

Ответ: 1

Тема Электронные таблицы

А Во фрагменте электронной таблицы

	А
1	12
2	13
3	10
4	2
5	3
6	36

в ячейке А6 находится формула:

1) СУММ(А1:А5)
2) СУММ(А1; А5)
3) ПРОИЗВЕД(А1; А5)
4) СРЗНАЧ(А1:А5)
5) СУММЕСЛИ(А1:А5; "<5"; А1:А5)

Ответ: 3

Тема Электронные таблицы

C Представлен фрагмент электронной таблицы в режиме отображения формул.

	A	B
1	4	=ЕСЛИ(И(A1<8; A1>3);"да";"нет")
2	3	
3	8	
4	10	
5	4	
6	1	
7	2	
8		=СЧЁТЕСЛИ(B1:B7; "=да")

Значение в ячейке B8 после копирования формулы из B1 в B2:B7 будет равно _____.

Ответ: 2

Тема Электронные таблицы

С Представлен фрагмент электронной таблицы в режиме отображения формул

	A	B	C
1	*Группа*	*Кол-во*	*Аудитория*
2	МС-1	8	=ЕСЛИ(B2<=$B$10; 1; ЕСЛИ(B2<=$B$11; 2; 0))
3	МС-2	16	
4	МС-3	21	
5	МС-4	23	
6	МС-5	33	
7	МС-6	18	
8			=СЧЁТЕСЛИ(C2:C7;"=1")
9	***Аудитория***	*Кол-во*	
10	1	20	
11	2	30	

После копирования формулы из С2 в диапазон ячеек С3:С7 значение в ячейке С8 будет равно _____.

Ответ: 3

Тема Электронные таблицы

А Дан фрагмент электронной таблицы.

Книга1

	A	B	C	D
1	1	1	2	1
2	1	1	1	1
3	1	1	1	1
4		1	1	1
5			1	1
6	1	1	1	
7				=СУММ(A1:C3 B3:D5;C3)
8				

	A	B	C	D	E
1	1	1	2	1	
2	1	1	1	1	
3	1	1	1	1	
4		1	1	1	
5			1	1	
6	1	1	1		
7				=СУММ(A1:C3 B3:D5;C3)	
8					

Значение в ячейке D7 равно

1) 5 2) 4 3) 19 4) 16 5) 3

Ответ: 5

А После применения к списку в электронной таблице

	A	B	C	D	E
1	Студент	Математика	Информатика	Физика	
2	А	3	3	3	
3	Б	4	3	4	
4	В	4	5	4	
5	Г	4	3	4	
6	Д	3	4	4	
7	Е	5	4	5	
8					

расширенного фильтра

	F	G	H
1	Математика	Информатика	
2	>4		
3		>3	
4			

	A	B	C	D	E	F
1		М	И	Ф		
4	В	4	5	4		
6	Д	3	4	4		
7	Е	5	4	5		
8						

в результирующий список попадут студенты ...

1) В, Д, Е
2) только Е
3) Б, В, Г, Е
4) А,Б,В,Г,Д,Е

Ответ: 1

Тема БД

Терминология реляционных БД

Сущность
Отношение
Атрибут
Кортеж
Домен
Мощность отношения
Степень отношения

Таблица
Столбец (поле)
Строка (запись)
Тип данных
Число строк
Число столбцов

Установить соответствие между терминами

Операции реляционной алгебры

Различают две группы операций реляционной алгебры

Теоретико-множественные операции	Специальные реляционные операции
объединение	выборка
пересечение	проекция
вычитание	соединение
декартово произведение	деление

Тема БД. Объединение

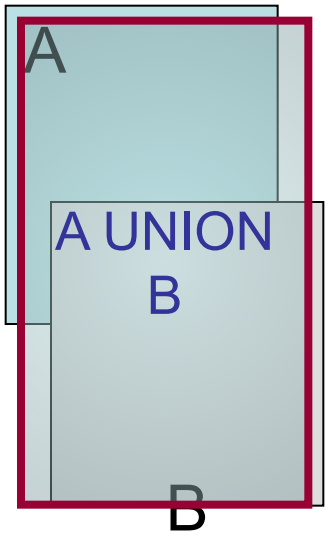

Объединением двух совместимых по типу отношений A и B называется отношение с тем же заголовком, что и у отношений A и B, и телом, состоящим из кортежей, принадлежащих или A, или B, или обоим вместе.

Синтаксис: A UNION B

Если некоторый кортеж входит и в отношение A, и в отношение B, то в объединение он входит один раз

Тема БД. Объединение

УГАТУ

A		
x	y	z
x_1	y_1	z_1
x_2	y_2	z_2
x_3	y_3	z_4

B		
x	y	z
x_1	y_1	z_1
x_2	y_3	z_3
x_4	y_3	z_4

A UNION *B*		
x	y	z
x_1	y_1	z_1
x_2	y_2	z_2
x_3	y_3	z_4
x_2	y_3	z_3
x_4	y_3	z_4

Пусть даны два отношения А и В с информацией о сотрудниках. Объединение отношений А и В будет иметь вид

Отношение *A*		
Таб.н.	ФИО	Оклад
1	Иванов	1000
2	Петров	2000
3	Сидоров	3000

Отношение *B*		
Таб.н.	ФИО	Оклад
1	Иванов	1000
2	Пушкин	2500
4	Сидоров	3000

A UNION *B*		
Таб.н.	ФИО	Оклад
1	Иванов	1000
2	Петров	2000
3	Сидоров	3000
2	Пушкин	2500
4	Сидоров	3000

Тема БД. Пересечение

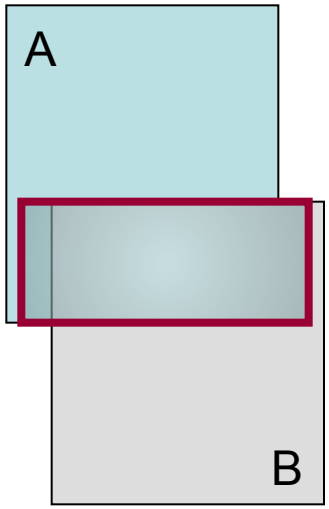

Пересечением двух совместимых по типу отношений A и B называется отношение с тем же заголовком, что и у отношений A и B , и телом, состоящим из кортежей, принадлежащих одновременно обоим отношениям A и B.

Синтаксис: A INTERSECT B

Тема БД. Пересечение

Пример. Для тех же отношений А и В, что и в предыдущем примере пересечение имеет вид

Отношение *A*		
Таб.н.	ФИО	Оклад
1	Иванов	1000
2	Петров	2000
3	Сидоров	3000

Отношение *B*		
Таб.н.	ФИО	Оклад
1	Иванов	1000
2	Пушкин	2500
4	Сидоров	3000

A INTERSECT *B*		
Таб.н.	ФИО	Оклад
1	Иванов	1000

Тема БД. Вычитание

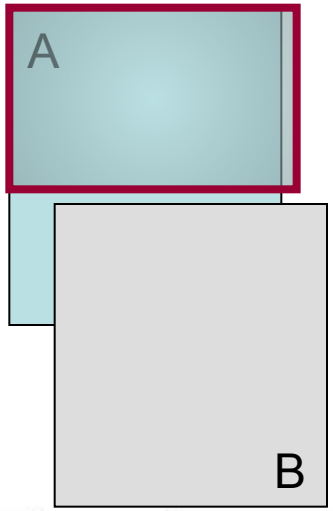

Вычитанием двух совместимых по типу отношений A и B называется отношение с тем же заголовком, что и у отношений A и B , и телом, состоящим из кортежей, принадлежащих отношению A и не принадлежащих отношению B .

Синтаксис: A MINUS B

A		
x	y	z
x_1	y_1	z_1
x_2	y_2	z_2
x_3	y_3	z_4

B		
x	y	z
x_1	y_1	z_1
x_2	y_3	z_3
x_4	y_3	z_4

A MINUS *B*		
x	y	z
x_2	y_2	z_2
x_3	y_3	z_4

Тема БД. Вычитание

Пример. Для отношений *A* и *B* «Сотрудники», вычитание имеет вид:

Отношение *A*		
Таб.н.	ФИО	Оклад
1	Иванов	1000
2	Петров	2000
3	Сидоров	3000

Отношение *B*		
Таб.н.	ФИО	Оклад
1	Иванов	1000
2	Пушкин	2500
4	Сидоров	3000

A MINUS *B*		
Таб.н.	ФИО	Оклад
2	Петров	2000
3	Сидоров	3000

Тема БД. Декартово произведение

Декартовым произведением двух отношений A и B называется отношение, заголовок которого является сцеплением заголовков отношений A и B, а тело состоит из кортежей, являющихся всеми возможными сцеплениями кортежей отношений A и B.

Синтаксис: A TIMES B.

A	
x	y
x_1	y_1
x_2	y_2
x_3	y_3

B	
a	c
a_1	c_1
a_2	c_2
a_3	c_3

A TIMES B			
x	y	a	c
x_1	y_1	a_1	c_1
x_1	y_1	a_2	c_2
x_1	y_1	a_3	c_3
x_2	y_2	a_1	c_1
x_2	y_2	a_2	c_2
x_2	y_2	a_3	c_3
x_3	y_3	a_1	c_1
x_3	y_3	a_2	c_2
x_3	y_3	a_3	c_3

Декартово произведение

УГАТУ

A Поставщики	
Ном. пост.	Наименов. пост.
1	Иванов
2	Петров
3	Сидоров

B Детали	
Ном. дет.	Наименов. дет.
1	Болт
2	Гайка
3	Винт

A TIMES *B*			
Ном. пост.	Наименов. пост.	Ном. дет.	Наименов. дет.
1	Иванов	1	Болт
1	Иванов	2	Гайка
1	Иванов	3	Винт
2	Петров	1	Болт
2	Петров	2	Гайка
2	Петров	3	Винт
3	Сидоров	1	Болт
3	Сидоров	2	Гайка
3	Сидоров	3	Винт

Тема БД. Выборка

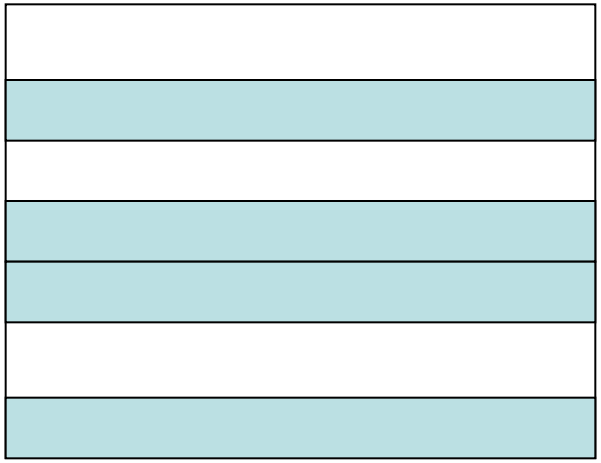

Выборкой на отношении **A** с условием **c** называется отношение с тем же заголовком, и телом, состоящем из кортежей, значения атрибутов которых при подстановке в условие **c** дают значение ИСТИНА.

В логическое выражение **c** могут входить атрибуты отношения **A** и (или) скалярные выражения. В простейшем случае в условие **c** входит один из операторов сравнения (<,>,= и т.д.), а в качестве операндов могут быть либо два атрибута (X, Y), которые сравниваются, либо один атрибут X, который сравнивается с каким-либо значением, принадлежащим тому же домену, что и атрибут X.

Синтаксис: $A \quad WHERE\ c$

Тема БД. Выборка

Пример. Пусть дано отношение А с информацией о сотрудниках

Табельный номер	Фамилия	Зарплата
1	Иванов	1000
2	Петров	2000
3	Сидоров	3000

Результат выборки Зарплата < 3000 будет иметь вид:

Табельный номер	Фамилия	Зарплата
1	Иванов	1000
2	Петров	2000

Тема БД. Проекция

УГАТУ

Проекция возвращает отношение, содержащие все кортежи заданного отношения после исключения из него некоторых атрибутов

A	B	C	D	E	G
a1	b1	c2	d2	e1	g1
a1	b1	c2	d2	e2	g1
a2	b2	c1	d2	e2	g2
a3	b3	c1	d1	e3	g1

A	C	D	G
a1	c2	d2	g1
~~a1~~	~~c2~~	~~d2~~	~~g1~~
a2	c1	d2	g2
a3	c1	d1	g1

Синтаксис R [A,C,D,G]

Операция проекции дает "*вертикальный срез*" отношения, в котором удалены все возникшие при таком срезе дубликаты кортежей

Тема БД. Проекция

Пусть дано отношение «Преподаватели», с информацией о преподавателях и дисциплинах, которые они читают

Кафедра	**Преподаватель**	**Дисциплина**
Информатики	Иванов	Информатика
Информатики	Петров	Информатика
Физики	Иванов	Физика
Математики	Шакуров	математика
Математики	Ахметов	математика

Проекция Преподаватели [Дисциплина] будет иметь вид

Дисциплина
Информатика
Физика
математика

Тема БД

A К отношениям A и B был применен оператор реляционной алгебры

A

x	y	z
x_1	y_1	z_1
x_2	y_2	z_2
x_3	y_3	z_4

B

x	y	z
x_1	y_1	z_1
x_2	y_3	z_3
x_4	y_3	z_4

A ? B

x	y	z
x_1	y_1	z_1
x_2	y_2	z_2
x_3	y_3	z_4
x_2	y_3	z_3
x_4	y_3	z_4

1) пересечение
2) объединение
3) декартовое произведение
4) вычитание

Ответ: 2

Тема БД. Потенциальный ключ

Пусть дано отношение *R*. Подмножество атрибутов *K* отношения *R* будем называть ***потенциальным ключом***, если *K* обладает следующими свойствами:

1. ***Свойством уникальности*** - в отношении не может быть двух различных кортежей, с одинаковым значением атрибута *K*.
2. ***Свойством неизбыточности*** - никакое подмножество в *K* не обладает свойством уникальности.

Потенциальный ключ, состоящий из более чем одного атрибута, называется составным, а из одного – простым.

Тема БД. Первичный ключ

Отношение может иметь несколько потенциальных ключей.

Один из потенциальных ключей объявляется ***первичным (Primery Key***, PK)

остальные – ***альтернативными (AK)***.

Пример: дано отношение Студенты (Фамилия, Имя, отчество, дата рождения, пол, группа, номер студбилета, соцномер, номер паспорта)

Потенциальные ключи:

К1 - (Фамилия, Имя, отчество, дата рождения)	AK
К2 – (номер студенческого билета)	PK
К3 – (соцномер)	AK
К4 – (номер паспорта)	AK

Тема БД. Внешние ключи

Между отношениями Группы и Студенты установлена связь один ко многим

группа
БМС-112
БМС-113
ТМ-112
ВТ-112
ИС-107
ФК-123
М-112
ФК-124

группа	фамилия	имя	отчество
БМС-112	Иванов	Петр	Иванович
БМС-112	Кипарисова	Наталья	Геннадиевна
БМС-113	Шаймарданова	Гульназ	Маухитовна
ТМ-112	Губайдуллина	Лейсан	Альбертовна
ТМ-112	Первушина	Татьяна	Владимировна
ВТ-112	Кобзатова	Катя	Сергеевна

Отношение «Группы» называют ***родительским отношением***. Отношение, «Студенты» называется ***дочернем отношением***.

Атрибут «группа» является внешним ключом, определяющим, с какими кортежами родительского отношения связаны кортежи дочернего отношения.

Тема БД. Внешние ключи

УГАТУ

факультет
ФАП
ФАТС
ФИРТ
ИНЭК

специальность
220200
140100
140200
071800
010500
080100
080500

факультет	специальность
ФАП	220200
ФАТС	140100
ФАТС	140200
ФИРТ	071800
ФИРТ	220200
ФИРТ	010500
ИНЭК	080100
ИНЭК	080500

Тема БД

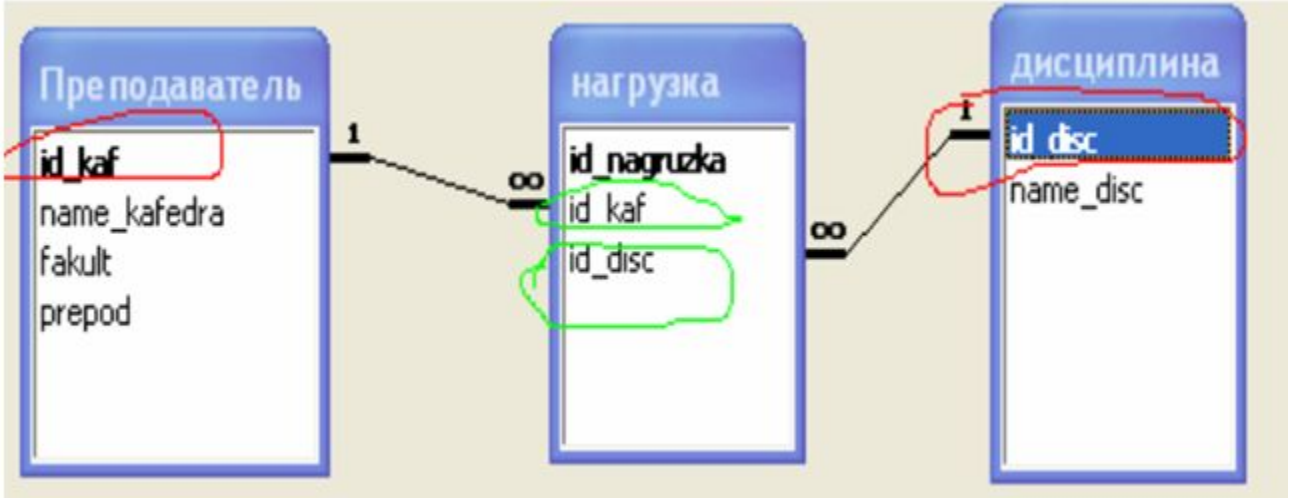

В Представлена реляционная база данных в виде схемы отношений

Потенциальный ключ
Первичный ключ
Составной ключ
Внешний ключ

Верными являются утверждения

1) Красным цветом отмечены внешние ключи

2) Зеленым цветом отмечены внешние ключи

3) Красным цветом отмечены первичные ключи

4) Значения атрибутов, отмеченных красным цветом, являются уникальными в отношении

5) Значения атрибутов, отмеченных зеленым цветом, являются уникальными в отношении

Ответ: 2,3,4

Тема БД

А Представлена таблица реляционной базы данных «Расписание уроков»

№	День	N_урока	Предмет	Класс
1	пн	4	матем	9а
2	пт	2	физика	10а
3	вт	4	литер	8б
4	вт	3	литер	8а
5	чт	4	физика	10б
6	пт	3	матем	8а
7	чт	2	химия	9а
8	пн	3	матем	10а
9	вт	1	химия	10б

Запросу, содержащему условие отбора (N_урока < 4 **and** День >= 'чт'), удовлетворяют только записи...

1) 6, 7 2) 2, 6, 7 3) 7 4) 2, 6

Ответ: 3

Тема БД

В Для базы данных «Детали»

Номер строки	Номер детали	Деталь	Вес	Материал
1	25	Гайка	13	Сталь
2	27	Гайка	18	Латунь
3	41	Шайба	17	Сталь
4	52	Болт	20	Чугун
5	53	Шайба	20	Алюминий

создан в конструкторе запрос

Поле:	Номер детали	Деталь	Вес
Имя таблицы:	Детали	Детали	Детали
Сортировка:			
Вывод на экран:	☑	☑	☑
Условие отбора:		Not ("Гайка") Or ("Шайба")	<20
или:			

Ответ: 3

Укажите номера строк таблицы, удовлетворяющие данному запросу.

Тема Сети

Базовые протоколы

Протокол	Уровень OSI
TCP	Транспортный
IP	Сетевой

Прикладные протоколы

Протокол	Служба (сервис)
http	Передача гипертекста (WWW)
ftp	Передача файлов (FTP)
imap,smtp,pop3	Передача электронной почты (передача, доставка – POP) E-mail
nntp	Передача сообщений для телеконференций (UseNet)

Тема Сети

Сервис (служба)	Назначение
WWW	Передача гипертекста
FTP	Передача файлов
E-mail	Передача электронной почты
UseNet	Организация телеконференций
Telnet	Взаимодействие с удаленным компьютером
MailList	Организация списков рассылки
ICQ	Определение IP-адреса партнера для контакта
IRC	Организация прямого общения в реальном времени
BBS	Организация электронных досок объявлений

Тема Сети

IP-адрес можно записать как двоичными числами («родная» форма IP-адреса, применяемая в компьютере), так и десятичными числами (для удобства запоминания адреса человеком).

Двоично-точечная нотация. IP-адрес – это 32-битное двоичное число, которое представлено 4 группами по 8 бит разделенных пробелами:

xxxxxxxx xxxxxxxx xxxxxxxx xxxxxxxx

Десятично-точечная нотация. IP-адреса представляются в форме четырех десятичных чисел, разделенных точкой, значение каждого числа лежит в диапазоне 0 – 255.

Двоично-точечная нотация	Десятично-точечная нотация
11000000 10101000 00000000 11100001	192.168.0.225

Тема Сети

Класс IP-адреса определяется по значению первого октета и показывает, какие из 32 битов представляют идентификатор сети по умолчанию.

Определено пять классов адресов, из которых для адресации TCP/IP-узлов используются только классы A, B и C.

Класс	Значение W	Значения первых битов	Идентификатор сети	Идентификатор узла	Кол-во сетей в классе	Кол-во узлов в сети (по умолчанию)
A	1-127	0	W	X.Y.Z	126	16777214
B	128-191	10	W.X	Y.Z	16384	65534
C	192-223	110	W.X.Y	Z	2097152	254

Класс IP-адреса также определяет максимально возможное количество узлов в сети:

$$N = 2^n - 2,$$

N - максимально возможное число узлов в сети;

n - количество битов в идентификаторе узла

Маска подсети

Маска подсети – это 32-битный адрес, представляющий собой последовательность битов со значением 1, который определяет, какая часть IP-адреса узла относится к адресу сети, а какая часть IP-адреса определяет адрес самого узла в подсети.

В маске подсети старшие биты, отведенные в IP-адресе узла для адреса сети, имеют значение 1, младшие биты, отведенные в IP-адресе узла для адреса узла в подсети, имеют значение 0.

Например, для узла сети класса C, с IP-адресом 192.168.1.15, маска подсети по умолчанию 255.255.255.0 (11111111 11111111 11111111 00000000).

По маске подсети можно определить, в какой сети находится приемник пакета – локальной или внешней.

Тема Сети

C Укажите какие значения из представленных в таблице **не могут быть** маской подсети.

1	255.255.255.126
2	255.255.230.0
3	255.255.255.128
4	255.255.255.240

Запишите последовательно их номера, например, 134

128	64	32	16	8	4	2	1
1	1	1	0	0	0	0	0
1	0	1	0	0	0	0	0

128 + 64 + 32 = 224

128 + 32 = 160

Ответ: 12

Тема Технологии программирования

Алгоритмические (процедурные) языки	ФОРТРАН, АЛГОЛ, КОБОЛ, PL/I, БЕЙСИК, Паскаль, Ада, С
Декларативные (описательные) языки программирования	Функциональные языки – LISP Логические языки – Prolog
Объектно-ориентированные языки программирования	Object Pascal, C++ , Java, Smalltalk, VB
Языки создания сценариев (программирование для Интернета)	HTML, Perl, Tcl/Tk, VRML, Ява-скрипт, VB-скрипт
Языки программирования баз данных	структурированный язык запросов SQL, различные СУБД
Языки моделирования	CASE-системы, UML язык графического моделирования

Тема Технологии программирования

A Укажите соответствие между названием языка программирования и его типом

A. BASIC	1. Объектно-ориентированный язык
B. Visual Basic	2. Процедурный язык
C. PROLOG	3. Язык создания сценария
D. HTML	4. Логический язык

1) A – 2, B – 1, C – 4, D – 3
2) A – 1, B – 2, C – 3, D – 4
3) A – 3, B – 1, C – 4, D – 2
4) A – 2, B – 4, C – 1, D – 3

Ответ: 1

Тема Технологии программирования

Исходный текст программы

Машинный код

Транслятор

Компилятор

Интерпретатор

Объектный код программы

Исполняемый код программы

Текстовый редактор

Редактор связей

Библиотеки стандартных подпрограмм

Тема Технологии программирования

Основные понятия ООП:

- Объект
- Класс
- Свойство
- Метод
- Событие

Принципы ООП:

- инкапсуляция
- полиморфизм
- наследование

Тема Технологии программирования

А Установите правильное соответствие между названиями принципов объектно-ориентированного программирования и их описаниями

А. Инкапсуляция	1. Характеристики одного объекта могут передаваться другому объекту
В. Полиморфизм	2. Механизм скрытия всех внутренних деталей объекта, не влияющих на его поведение
С. Наследование	3. Возможность использования одних и тех методов для объектов разных классов

1) А – 2, В – 3, С – 1
2) А – 1, В – 3, С – 2
3) А – 3, В – 2, С – 1
4) А – 2, В – 1, С – 3

Ответ: 1

Тема Технологии программирования

А В объектно-ориентированном программировании формат программного кода, задающий установку свойства объекта, имеет вид

1) <свойство> . <объект> := <значение>
2) <объект> . <свойство> := <значение>
3) <свойство> := <объект> . <значение>
4) <объект> . <значение> := <свойство>

Ответ: 2

Тема Алгоритмизация и программирование

В Укажите все возможные варианты описания переменных, используемых в следующем фрагменте программы:

```
…
    s := 0;
For i := 10 downto 1 do
      begin
        a :=  i / 2;
        s := s + a;
  end;
…
```

1) Var i, s, a : integer;
2) Var i : integer; a, s : real;
3) Var i , a, s : real;
4) Var i, a : integer; s : real;
5) Var i, s : integer; a : real;

Ответ: 2

Тема Алгоритмизация и программирование

В Выражению $S = \frac{|X|}{ABC}$ соответствует оператор присваивания

1) S := X / A * B * C;
2) S := Abs(X) / A / B / C;
3) S := abs(X) / (A * B * C);
4) S := Abs(X) / (A / B / C);
5) S := Mod(X) / A / B / C;

Ответ: 2, 3

C После выполнения фрагмента программы

```
x := -1; y := 1; z := 0;
If x < 0 Then
    If y > 0 Then z := y + 1 Else z := y + 2;
If z <> 0 Then  z := z + 1;
```

значение переменной z стало равно _____.

Ответ: 3

Тема Алгоритмизация и программирование

A Значение переменной d после выполнения фрагмента программы

```
k := 5;
case k mod 12 of
7:  d := k;
5:  d := 2*k-1;
9..11:  d := k mod 12 ;
   elsed := k div 12 ;
end;
```

равно

1) 0 2) 5/12 3) 0.4 4) 5 5) 9

Ответ: 5

Тема Алгоритмизация и программирование

C После выполнения фрагмента программы

```
k := 0;
For i := 1 To 5 do
    For j := 1 To i do
        k := k + 1;
```

значение переменной k стало равно _____.

Ответ: 15

i	j	k
		0
1	1	1
2	1	2
	2	3
3	1	4
	2	5
	3	6

…

Тема Алгоритмизация и программирование

C В результате работы алгоритма

```
Edit1.text:='';
k:=1;
Edit1.text:=Edit1.text+inttostr(k+1)+' ';
For k := 2 To 6 Do
Begin
  Edit1.text:=Edit1.text+inttostr(k)+' ';
  If k < 3 Then
   begin
    Edit1.text:=Edit1.text+inttostr(k)+' ';
    Edit1.text:=Edit1.text+inttostr(k+1)+' '
   end
  else
   Edit1.text:=Edit1.text+inttostr(k-1)+' ';
End;
```

в текстовое окно Edit будет выведено ____ чисел.

Ответ: 12

C В представленном фрагменте программы

```
N := 16;
while N <> 0 do
  if  N mod 3 = 0 then N := N  div 3
                  else N := N-1;
```

условный оператор выполняется _____ раз

N mod 3 = 0	N
	16
-	15
+	5
-	4
-	3
+	1
-	0

Ответ: 6

Тема Алгоритмизация и программирование

C После выполнения фрагмента программы

```
x := 11;
Repeat
   x := x + 1;
   If x >= 20 Then break Else x := x + 1;
Until x > 15;
```

значение переменной x стало равно _____.

Ответ: 17

Тема Алгоритмизация и программирование

A Данный алгоритм

```
S := 1;
For J := 1 To 6  do
begin
    A[J] := S + J;
    S := A[J];
end;
```

формирует массив A: array [1..6] of integer; следующего вида:

1) (2, 3, 5, 8, 12, 17)
2) (2, 4, 7, 11, 16, 22)
3) (2, 3, 3, 3, 3, 3)
4) (2, 3, 4, 5, 6, 7)
5) (2, 3, 5, 8, 13, 21)

J	A[J]	S
		1
1	2	2
2	4	4
3	7	7
4	11	11
5	16	16
6	22	22

Ответ: 2

Тема Алгоритмизация и программирование

C Дан фрагмент программы, обрабатывающий массив A, который описан как A: array[1..10] of integer;

```
Y:=A[1];
For k:= 1 To 10 Do
   If A[k] > Y Then Y:=A[k];
```

Значения элементов массива: (2, 12, 0, -3, 10, -3, -5, 7, 21, 0).
После окончания работы значение переменной Y равно ___.

Ответ: 21

Тема Алгоритмизация и программирование

C Дан фрагмент программы

```
Y := 20;
For N := 1 to 4 do
 begin
   X := 0;
   For M := 1 to 4 do
       X := X +A [ N, M ];
   if x < Y then Y := X;
 end;
edit1.Text:=inttostr(y);
```

в котором обрабатывается массив целых чисел A[1..4, 1..4]:

$$\begin{pmatrix} 4 & 4 & 3 & 5 \\ 2 & 1 & 2 & 4 \\ 4 & 1 & 2 & 0 \\ 1 & 8 & 0 & 7 \end{pmatrix}$$

После окончания работы значение переменной Y равно ___.

Ответ: 7

Тема Алгоритмизация и программирование

А После выполнения фрагмента программы

```
S := 'fbh chb hjk i';
insert(copy(s,5,3),s,pos(copy(s,length(s),1),s));
```

переменная S примет значение

1) 'fbh chb chb hjk i'
2) 'fbh chbchb u hjk i'
3) 'fbh chb hjk chbi'
4) 'fbh chb hjk chb i'
5) 'fbh chb hjk ichb '

copy(s,5,3) = 'chb'

copy(s,length(s),1) = 'i'

pos(copy(s,length(s),1),s) = 13

Ответ: 3

Тема Алгоритмизация и программирование

AssignFile(F,’N_1’)

Reset(F)

Rewrite(F)

Append(F)

Write(F, N_1, N_2)

Readln(F, N_1)

WriteLN(F)

CloseFile(F)

Тема Алгоритмизация и программирование

А Укажите соответствие между названием процедуры работы с текстовыми файлами и ее назначением (`Var F : TextFile;`)

A. `AssignFile(F,'N_1')`	1. Записывает в файл значение переменной `N_1`
B. `Write(F, N_1)`	2. Устанавливает соответствие между файловой переменной и именем файла на диске
C. `Readln(F, N_1)`	3. Открывает файл для дозаписи
D. `Append(F)`	4. Считывает из файла значение в переменную `N_1` и переходит к новой строке

1) A – 2, B – 1, C – 4, D – 3
2) A – 1, B – 2, C – 3, D – 4
3) A – 3, B – 1, C – 4, D – 2
4) A – 2, B – 4, C – 1, D – 3

Ответ: 1

Тема Алгоритмизация и программирование

C Представлена процедура

```
procedure  CH(N  : integer ; var S : integer);
begin
S := 8;
while  N  div 10 <> 0    do
   begin
      N := N div 10;
      S := S + N mod 10;
   end;
end;
```

15

После выполнения в основной программе операторов

```
a := 347;
CH(a, x);
x := a  + x;
```

значение переменной x равно

Ответ: 362

Тема Алгоритмизация и программирование

В В программе описаны переменные и процедура

var a, b, c, d : integer ; z, v : real;
procedure A1(u, v : integer; var x, y : real);

Из представленных операторов вызова процедур

1) A1(a, b, z, v);
2) A1(b +1, c * 5, z + 1, v);
3) A1(5, z, d, v);
4) A1(5 * d, 7 – v, z, v);
5) A1 (7, 15, u, 4);

допустимо использовать

Ответ: 1

Тема Алгоритмизация и программирование

A Дан код программы

Ответ: 5

```
var
  Form1: TForm1;
  var Y : integer;
implementation
{$R *.dfm}

function f(a, b : integer) : integer;
begin
      f := ( a * 5  div  b);
      b := b + 2;
end;

procedure TForm1.Button1Click(Sender: TObject);
var   a, b: integer;
begin
a := 7; b := 4;
Y := f(b, a) - b;
end;
```

Результат работы функции = 2

После выполнения событийной процедуры переменная Y примет значение

1) 3 2) 2 3) 4 4) –7 5) –2

Тема Алгоритмизация и программирование

C Задана функция пользователя

```
Function F(n:byte):byte;
begin
 if (n = 0) then F:=1
            else F:=n*F(n-1);
end;
```

Значение f(3) равно

3*F(2) ↓	↑ 6
2*F(1)	2
1*F(0)	1

Ответ: 6

Тема Моделирование

C В клинике работает доктор, который осматривает одного пациента 15 минут. Если за время работы пришло 5 пациентов с интервалом 6 минут, то максимальное время ожидания в очереди составит _____ минут

Ответ: 36

А В соответствии с правилами авиационных пассажирских перевозок регистрация на рейс начинается за 1 час 30 минут до вылета и заканчивается за 40 минут до вылета. При регистрации для каждого рейса выделяется отдельная регистрационная стойка. По расписанию на текущий день запланировано четыре полета

Рейс	*Пункт назначения*	*Время вылета*
645	Москва	8.00
841	Анапа	8.40
915	Новосибирск	9.20
308	Воркута	10.00

Максимальное количество регистрационных стоек, которые будут одновременно открыты на текущий день, равно

1) 4
2) 1
3) 3
4) 2

Ответ: 4

Тема Архитектура ЭВМ

Принципы фон Неймана

Системная шина

Архитектуры

- конвейерная
- векторная
- матричная
- кластерная

Тема Архитектура ЭВМ

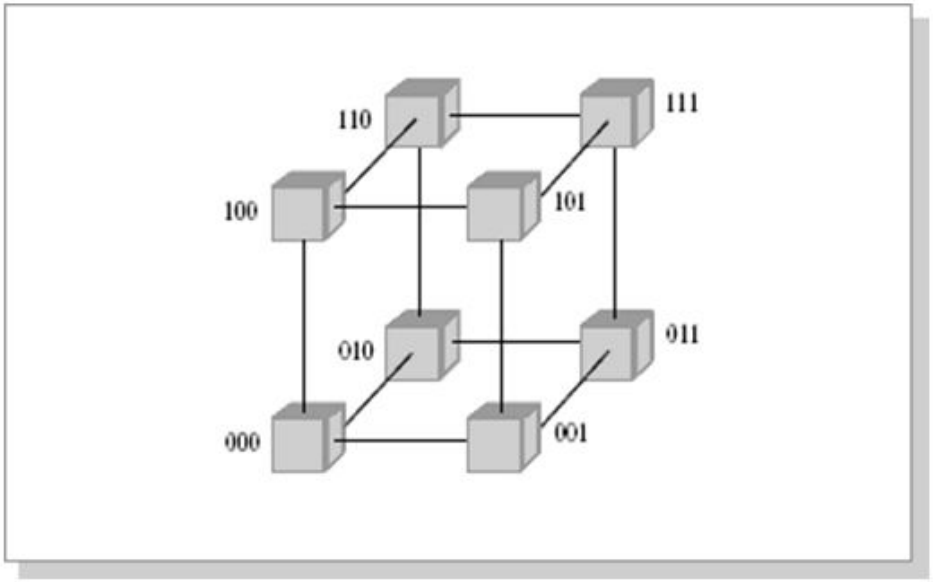

А На рисунке представлена _____ архитектура компьютера

1) конвейерная
2) векторная
3) матричная
4) кластерная

Ответ: 4

Тема Файловая структура

А Каталог содержит файлы

а) z1.pas
б) z21.pas
в) z4.p
г) z33.p
д) zad.pas
е) zom.pp

При выделении файлов с использованием маски z??.p* список всех выделенных файлов:

1) а, б, д 2) а,б,д,е 3) б,г,д,е 4) б,д,е 5) в,г,е

Ответ: 3

Экзамен по информатике

Шкала перевода баллов в оценки

Оценка	Диапазон баллов
Отлично	79 – 100
Хорошо	62 – 78
Удовлетворительно	43 – 61
Неудовлетворительно	0 – 42

Желаем успешно сдать экзамен!!!!

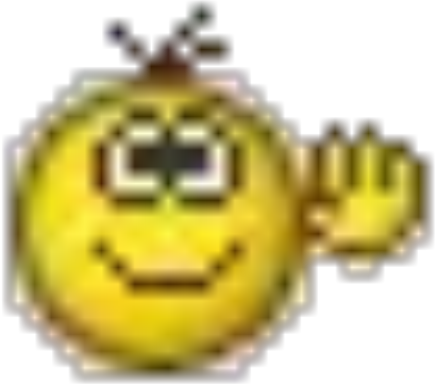