БИХРОМАТИЧЕСКИЕ ГРАФЫ

Лекция 3

Обозначения и определения

- X – множество вершин неориентированного графа G(X,*U*);
- $X' \subset X$ - «левое» подмножество вершин;
- $X'' \subset X$ - «правое» подмножество вершин (X’+X”=X);
- ***U*** – множество ребер графа G(X,*U*);
- r(i,j) – вес ребра $(i, j) \in U$.
- **Содержательная постановка задачи о максимальном паросочетании:** На множестве ребер ***U*** графа G(X,*U*) выделить подмножество $U' \subset U$, такое, что:

  - существует не более одного ребра, принадлежащего ***U’*** и инцидентного одной вершине подмножества X’;
  - существует не более одного ребра принадлежащего ***U’*** и , инцидентного одной вершине подмножества X”;
  - мощность множества ***U’*** максимальна.

ОПРЕДЕЛЕНИЕ ПАРОСОЧЕТАНИЯ

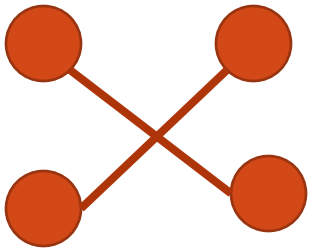

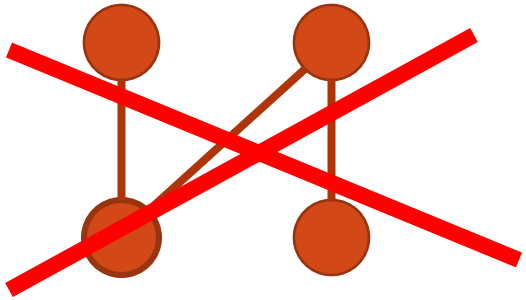

- Подмножество *U’* ребер называется ***паросочетанием***, если любые два ребра из него не имеют общей вершины.

Формальная постановка задачи поиска максимального паросочетания

$$\begin{cases} \sum_{i=1}^{n} \sum_{j=1}^{n} y(i,j) \to \max; \quad \text{- целевая функция ;} \\ \sum_{i=1}^{n} y(i,j) \le 1, \quad j = 1,2,\ldots,n; \\ \sum_{j=1}^{n} y(i,j) \le 1, \quad i = 1,2,\ldots,n; \\ y(i,j) = 1,0; \quad i = 1,2,\ldots,n; \quad j = 1,2,\ldots,n, \end{cases}$$

где: $\begin{cases} y(i,j) = 1 \Rightarrow (i,j) \in U'; \\ y(i,j) = 0 \Rightarrow (i,j) \notin U'. \end{cases}$

САМОСТОЯТЕЛЬНО

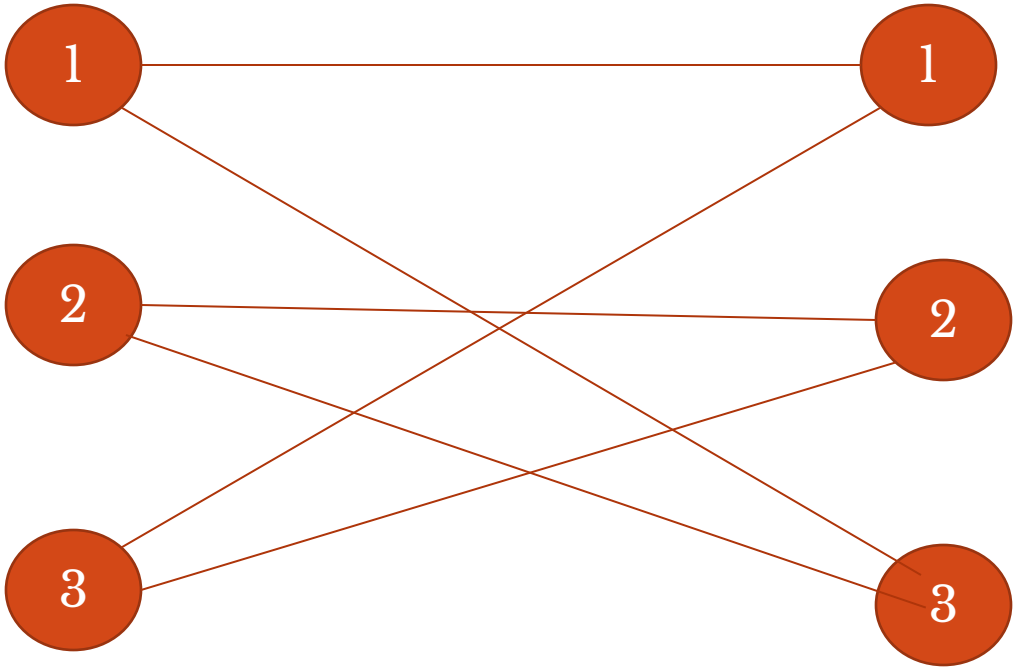

- Выделить на двудольном графе G(X,U) максимальное паросочетание :

Задача о назначениях –минимизация затрат

Заданы n работ и n рабочих, причем известна стоимость r(i, j) выполнения i-м рабочим j-й работы. Требуется распределить работы между рабочими т.о., чтобы:

1. Все работы были выполнены;

2. Все рабочие были заняты;

3. Суммарные задачи на выполнение всего цикла работ были минимальны.

ГРАФИЧЕСКАЯ ИЛЛЮСТРАЦИЯ

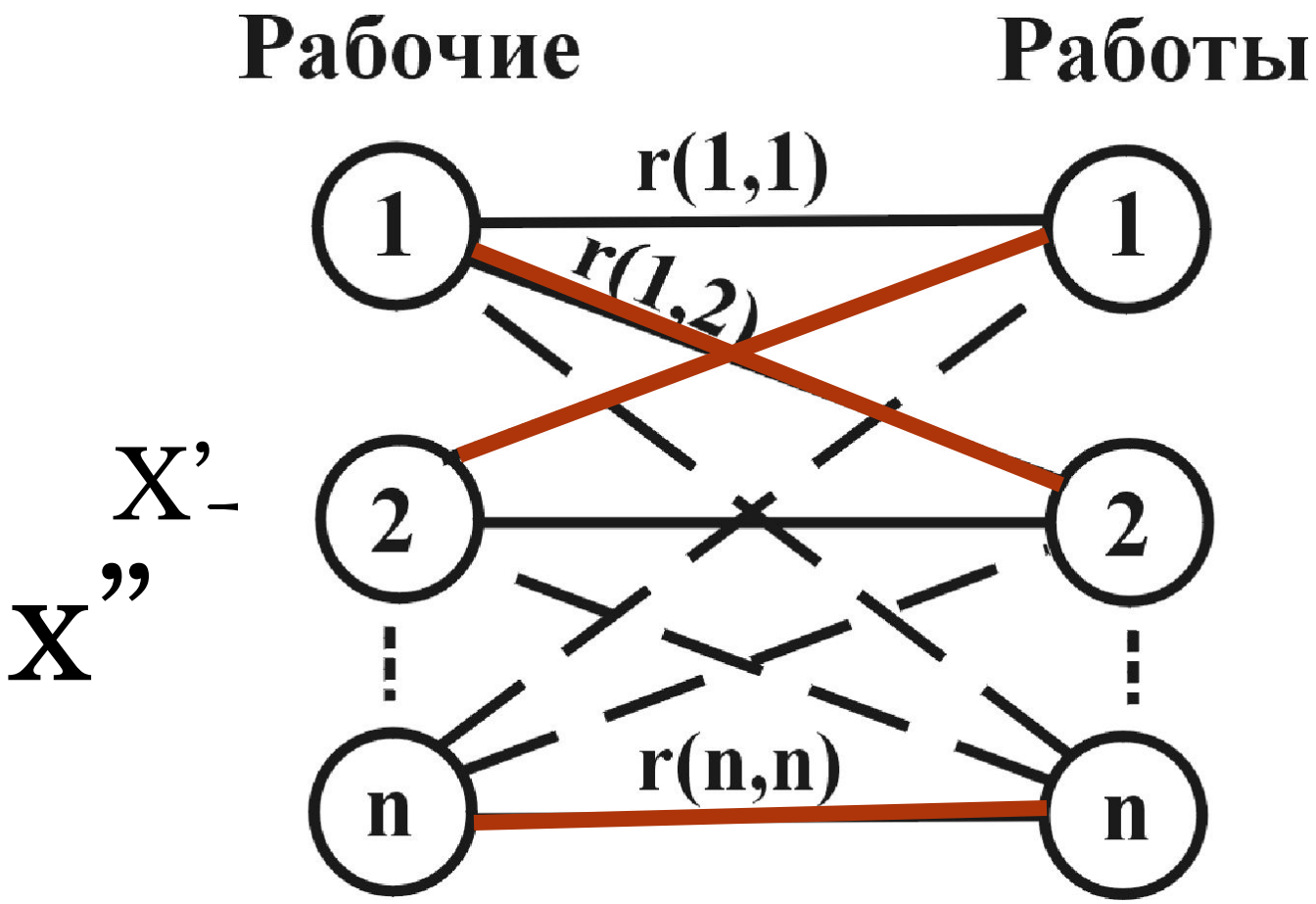

Формальная постановка задачи минимизации затрат

$$\begin{cases} \sum_{i=1}^{n} \sum_{j=1}^{n} r(i,j)\, y(i,j) \to \min; & \text{- целевая функция - минимизация затрат;} \\ \sum_{i=1}^{n} y(i,j) = 1, \quad j = 1,2,\ldots,n; & \text{- условие выполнения всех работ;} \\ \sum_{j=1}^{n} y(i,j) = 1, \quad i = 1,2,\ldots,n; & \text{- условие загруженности всех рабочих;} \\ y(i,j) = 1,0; \quad i = 1,2,\ldots,n; \quad j = 1,2,\ldots,n & \text{– дискретность переменных} \end{cases}$$

Примечание: если i-й рабочий не может делать j-ю работу, то ***r(i,j)***$=\infty$

Форма представления исходных данных (пример для случая n=3)

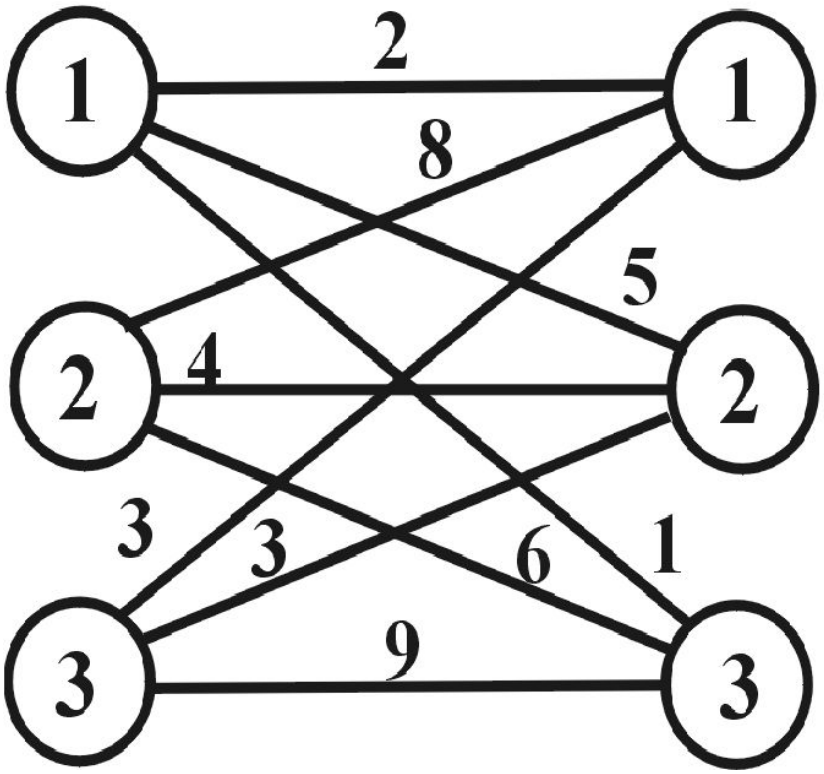

	1	2	3
1	2	5	1
2	8	4	6
3	3	3	9

Алгоритм поиска решения задачи

- **Шаг 1.** i = 1
- **Шаг 2.** В i – ой строке матрицы M выбирается элемент, вес которого равен Q = min M(i,j) и уменьшаем вес каждого элемента этой строки на Q.
- **Шаг 3.** i = i + 1
- **Шаг 4.** Если i>n, то перейти к **Шагу 5**, нет к **Шагу 2.**
- **Шаг 5.** j = 1
- **Шаг 6.** В j –ом столбце матрицы M выбирается элемент, вес которого равен D = min M(i,j).
- **Шаг 7.** Вес каждого элемента j –го столбца уменьшается на величину D.

Алгоритм поиска решения задачи (продолжение)

- **Шаг 8.** j=j+1.
- **Шаг 9.** Если j>n, то перейти к **Шагу 10**, нет - к **Шагу 6.**
- **Шаг 10.** Нули матрицы вычеркиваются **минимальным** числом линий L, проводимых по строкам и столбцам матрицы.
- **Шаг 11.** Если L = n, то перейти к **Шагу 14,** в противном случае – к **Шагу 12.**
- **Шаг 12.** На множестве **неперечеркнутых** элементов матрицы M выбирается тот, вес которого **минимален** и равен W.
- **Шаг 13**. Вес **неперечеркнутых** элементов матрицы **уменьшаем** на W, а **перечеркнутых дважды – увеличиваем** на W. Перейти к **Шагу 8.**
- **Шаг 14.** Конец алгоритма. На множестве нулей полученной матрицы есть оптимальное назначение.

Пример (n=5)

	1	2	3	4	5
1	1	4	6	9	5
2	2	5	7	6	9
3	3	10	13	7	8
4	4	11	9	11	12
5	7	8	10	8	9

Рис. 1

1	4	6	9	5
2	5	7	6	9
3	10	13	7	8
4	11	9	11	12
7	8	10	8	9

Рис. 2

$Q_1 = 1$

$Q_2 = 2$

$Q_3 = 3$

$Q_4 = 4$

$Q_5 = 7$

0	3	5	8	4
0	3	5	4	7
0	7	10	4	5
0	7	5	7	8
0	1	3	1	2
0	1	3	1	2

Рис. 3

0	2	2	7	2
0	2	2	3	5
0	6	7	3	3
0	6	2	6	6
0	0	0	0	0

Рис. 4

L = 2

W = 2

0	0	0	5	0
0	0	0	1	3
0	4	5	1	1
0	4	0	4	4
2	0	0	0	0

Рис. 5

L = 5

1	4	6	9	5
2	5	7	6	9
3	10	13	7	8
4	11	9	11	12
7	8	10	8	9

Рис. 6

$$R = 5 + 5 + 3 + 9 + 8 = 30$$

РЕШИТЬ САМОСТОЯТЕЛЬНО

3	7	5	9	3	7	12
8	2	12	31	7	8	9
9	14	1	3	2	4	6
6	∞	15	8	6	7	16
11	3	9	7	8	10	11
4	14	∞	6	∞	9	5
5	6	7	10	9	4	∞

Задания к контрольной работе:

Решить задачу о назначениях, заданную матрицей М:

№1

15	16	10	12	16	13
14	17	20	15	∞	8
11	10	19	14	7	∞
13	14	13	12	19	9
15	10	17	20	13	12
12	18	10	9	15	14

№2

8	12	11	12	16	13
15	14	10	14	∞	8
12	20	13	12	7	11
10	24	13	18	10	9
17	∞	17	9	13	14
11	8	10	19	15	16

Задания к контрольной работе:

Решить задачу о назначениях, заданную матрицей М:

№3

7	7	11	2	16	3
17	3	8	14	20	8
10	8	7	3	17	10
12	4	3	9	8	9
6	8	7	10	12	14
13	8	11	9	5	3

№4

9	15	11	12	16	13
5	12	10	4	∞	19
10	∞	6	4	17	12
2	14	3	18	7	18
15	10	18	16	11	5
3	18	14	19	15	12

Задания к контрольной работе:

Решить задачу о назначениях, заданную матрицей М:

№5

1	0	10	2	6	3
0	9	0	4	0	8
10	0	2	13	7	0
2	4	13	8	0	9
6	0	7	0	3	15
3	8	0	9	15	7

№6

6	5	1	12	6	13
5	5	0	4	0	8
1	0	3	3	7	4
12	4	3	9	0	9
6	0	7	0	2	5
13	8	4	9	5	7

Задания к контрольной работе:

Решить задачу о назначениях, заданную матрицей М:

№7

9	25	11	22	16	3
15	8	20	14	0	8
10	10	17	13	9	10
12	14	3	6	20	9
6	0	7	18	15	5
13	8	17	19	15	4

№8

13	20	12	12	14	13
10	22	10	24	∞	8
11	20	12	∞	7	20
9	14	3	4	20	19
18	∞	∞	10	35	15
7	18	30	19	15	10

Задания к контрольной работе:

Решить задачу о назначениях, заданную матрицей М :

№9

10	12	11	2	16	13
13	11	0	14	0	8
12	0	12	13	17	0
12	4	7	13	10	9
17	0	16	11	14	15
14	18	0	9	12	13

№10

10	15	11	12	16	14
5	7	10	14	10	15
21	10	8	3	7	11
22	9	13	9	19	9
26	0	17	20	11	12
10	25	10	9	2	12

Задания к контрольной работе:

Решить задачу о назначениях, заданную матрицей М :

№11

21	15	22	33	16	23
25	24	10	24	0	28
21	20	20	33	27	20
32	24	23	20	30	29
26	30	27	10	30	25
33	28	40	29	35	40

№12

18	3	10	12	6	9
13	10	10	4	10	8
10	20	7	3	7	10
2	4	3	2	30	6
6	10	7	10	9	5
0	8	20	6	5	4

Задания к контрольной работе:

Решить задачу о назначениях, заданную матрицей М :

№13

9	10	11	12	16	13
0	3	5	4	10	8
1	0	8	3	7	0
2	14	3	4	10	11
6	7	17	9	7	15
3	18	0	10	5	5

№14

30	35	31	32	36	43
25	40	40	34	30	38
40	30	20	33	37	20
22	34	33	25	10	39
36	10	37	30	32	35
33	38	20	39	45	37

Задания к контрольной работе:

Решить задачу о назначениях, заданную матрицей М :

№15

12	13	11	20	16	14
14	10	10	14	12	17
10	20	19	13	17	9
11	14	13	11	17	19
15	20	18	14	18	12
13	15	10	17	16	13

№16

19	15	21	22	26	23
15	20	9	4	7	8
25	10	30	13	41	20
22	14	3	14	12	19
26	9	45	6	32	35
23	18	10	19	30	20

Задания к контрольной работе:

Решить задачу о назначениях, заданную матрицей М:

№17

15	14	11	12	10	13
4	16	0	14	0	18
13	0	15	13	12	11
22	4	3	17	0	14
10	7	9	0	13	25
14	28	0	12	5	8

№18

10	25	0	12	16	0
5	8	0	5	0	4
0	0	6	3	7	0
12	14	3	2	0	19
9	0	47	0	10	15
0	14	0	9	15	11

Задания к контрольной работе:

Решить задачу о назначениях, заданную матрицей М :

№19

40	45	51	42	36	33
45	30	0	34	0	38
51	0	35	43	27	0
42	34	43	49	0	39
36	0	27	0	40	35
33	38	0	39	35	37

№20

10	1	17	12	4	13
12	7	0	5	0	18
11	0	8	13	6	0
12	4	3	9	0	2
14	0	16	0	17	14
13	8	0	12	4	15

Задания к контрольной работе:

Решить задачу о назначениях, заданную матрицей М :

№21

6	5	1	12	6	3
5	2	0	4	0	4
11	0	8	3	17	0
2	14	3	9	20	5
6	0	7	0	4	5
3	14	10	5	15	2

№22

10	8	9	22	12	9
18	20	0	14	0	8
19	0	10	23	27	0
12	4	23	8	0	9
2	0	27	0	6	15
3	17	0	19	15	17

Задания к контрольной работе:

Решить задачу о назначениях, заданную матрицей М:

№23

9	5	1	2	6	4
5	2	0	14	0	5
1	0	8	3	7	10
2	4	3	10	0	7
6	0	6	0	12	5
3	4	0	5	5	7

№24

11	15	11	2	6	3
5	10	17	4	9	4
1	10	2	3	7	20
2	14	13	8	12	25
6	10	4	10	9	8
7	14	10	5	5	3