Адресация в сети Интернет

Определение:

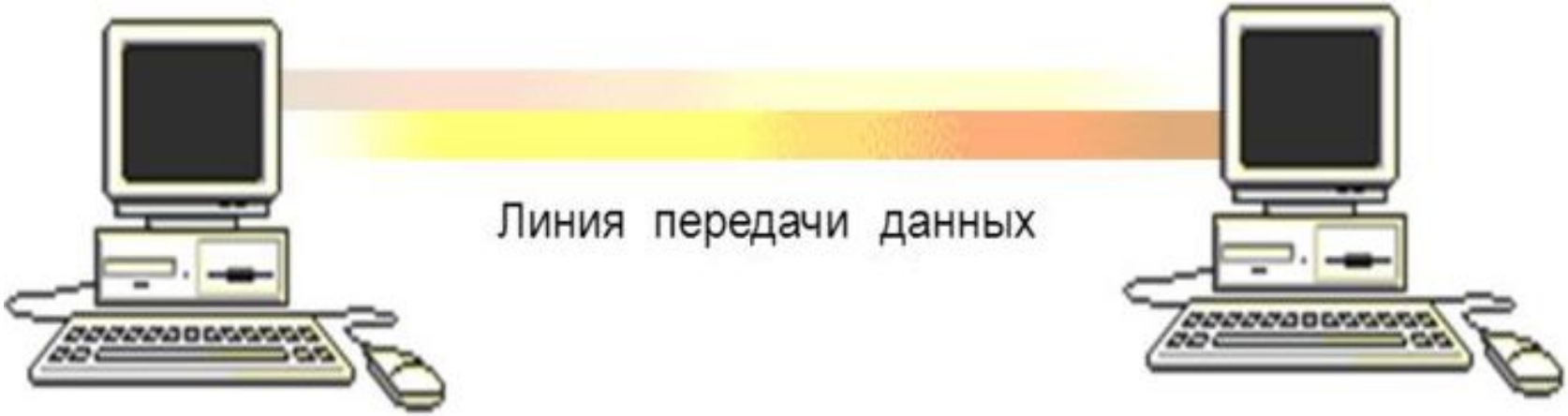

Компьютерной сетью называют два и более компьютеров, соединенных линиями передачи информации.

Интернет -

Это глобальная компьютерная сеть, объединяющая многие *локальные*, *региональные* (в пределах одного региона) и *корпоративные* (отдельные организации – военные, банковские и т.д., могут размещаться в разных странах и городах) сети и включающая сотни миллионов компьютеров.

В каждой локальной или корпоративной сети обычно имеется, по крайней мере, один компьютер, который имеет постоянное подключение к Интернету с помощью линии связи с высокой пропускной способностью (сервер Интернета)

Протокол -

Это правила передачи информации в сети.

Интернет объединяет сети, работающие по разным правилам (протоколам). Для согласования этих правил и перехода от одного протокола к другому (в разных сетях) служат специальные устройства – ***шлюзы***.

Типы протоколов

- **Базовый** (TCP/IP), отвечающий за физическую пересылку электронных сообщений. Были предложены в 1974 г. Робертом Кэном, одним из основных разработчиков ARPANET, и ученым-компьютерщиком Винтоном Серфом.
- **Прикладные**, отвечающие за работу специализированных служб Internet (http – протокол передачи гипертекстовых сообщений, ftp – протокол передачи файлов, telnet – протокол удаленного доступа и пр.)

Адресация в Интернете

Каждый компьютер в сети имеет свой уникальный (32-битный в двоичной системе) IP-адрес, состоящий из 4 байтов (четырех десятичных чисел в интервале от 0 до 255, разделенных точками).

Пример: *128.250.33.199*

Адрес компьютера пользователя

Адреса сетей и подсетей

Различных IP-адресов может быть 2^{32}= 4 294 967 296

IP адрес

- IP адрес состоит из 4-х чисел, разделенных точками, каждое из этих чисел находится в интервале от 0 до 255.
- Общий вид:
- XXX.XXX.XXX.XXX
- Пример: 192.167.58.240

Пример

- *Петя записал IP-адрес школьного сервера на листке бумаги и положил его в карман куртки. Петина мама случайно постирала куртку вместе с запиской. После стирки Петя обнаружил в кармане четыре обрывка с фрагментами IP-адреса. Эти фрагменты обозначены буквами А, Б, В и Г. Восстановите IP-адрес. В ответе укажите последовательность букв, обозначающих фрагменты, в порядке, соответствующем IP-адресу.*

.64	3.13	3.133	20
А	Б	В	Г

- **Решение:**
- 1) каждое из 4-х чисел в IP-адресе должно быть в интервале от 0 до 255
- 2) поэтому сразу определяем, что фрагмент А (.64) – самый последний, так как в противном случае одно из чисел получается больше 255 (643 или 6420)
- 3) фрагмент Г (число 20) может быть только первым, поскольку варианты 3.1320 и 3.13320 дают число, большее 255
- 4) из фрагментов Б и В первым должен быть Б, иначе получим 3.1333.13 (1333 > 255)
- 5) таким образом, верный ответ **203.133.133.64 – ГБВА.**

Проверь себя:

- Петя записал IP-адрес школьного сервера на листке бумаги и положил его в карман куртки. Петина мама случайно постирала куртку вместе с запиской. После стирки Петя обнаружил в кармане четыре обрывка с фрагментами IP-адреса. Эти фрагменты обозначены буквами А, Б, В и Г. Восстановите IP-адрес. В ответе укажите последовательность букв, обозначающих фрагменты, в порядке, соответствующем IP-адресу.

3.212	21	2.12	.42
А	Б	В	Г

212.123.212.42

ОТВЕТ: БВАГ

Проверь себя:

- Петя записал IP-адрес школьного сервера на листке бумаги и положил его в карман куртки. Петина мама случайно постирала куртку вместе с запиской. После стирки Петя обнаружил в кармане четыре обрывка с фрагментами IP-адреса. Эти фрагменты обозначены буквами А, Б, В и Г. Восстановите IP-адрес. В ответе укажите последовательность букв, обозначающих фрагменты, в порядке, соответствующем IP-адресу.

2.19	.50	5.162	22
А	Б	В	Г

222.195.162.50

ОТВЕТ: ГАВБ

Проверь себя:

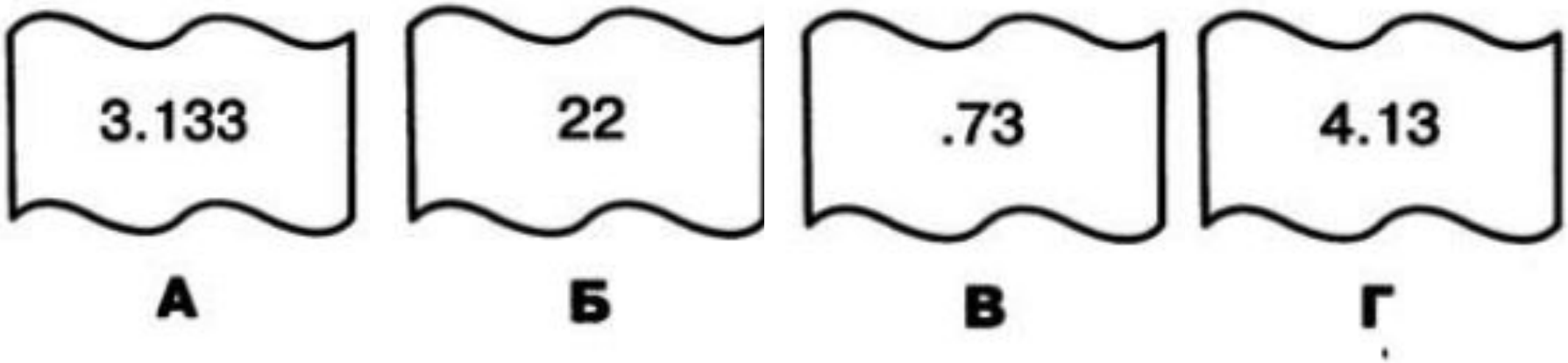

ОТВЕТ: БГАВ

Доменная система имен

- Ставит в соответствие числовому IP-адресу компьютера уникальное доменное имя.
- Доменная система имеет иерархическую структуру. Домены верхнего уровня – географические (двухбуквенные – каждой стране соответствует двухбуквенный код) и административные (трехбуквенные).

Имена доменов верхнего уровня

Административные	Тип организации	Географические	Страна
com	Коммерческая	**ca**	Канада
edu	Образовательная	**ge**	Германия
gov	Правительственная США	**jp**	Япония
int	Международная	**ru**	Россия
mil	Военная США	**su**	Бывший СССР
net	Компьютерная сеть	**uk**	Англия/Ирландия
org	Некоммерческая	**us**	США

Пример доменного имени

- moon.math.msu.ru

Домен верхнего уровня

Имя компьютера пользователя

ru - Россия
msu – Московский университет
math – кафедра математики
moon – реальный компьютер, за которым числится данное доменное имя.

В имени компьютера может быть любое количество доменов, но, как правило, 2 – 4.
Выдачей IP-адресов и доменных имен занимается муждународный сетевой информационный центр InterNIC.

Адрес в сети Интернет

Схема адреса файла в сети Интернет:
Протокол://Сервер/Файл

Если файл находиться не в корневой папке сервера, а во вложенной папке, то адрес файла будет выглядеть так:
Протокол://Сервер/Папка/Файл

Пример

Доступ к файлу rus.doc, находящемуся на сервере obr.org, осуществляется по протоколу https.
Фрагменты адреса файла закодированы цифрами от 1 до 7.
Запишите в ответе последовательность этих цифр, кодирующую адрес указанного файла в сети Интернет.

1) obr.
2) /
3) org
4) ://
5) doc
6) rus.
7) https

Решение:

1.Адрес файла: **Протокол://Сервер/Файл**

https ://obr.org /rus.doc

1.Заменяем фрагменты цифровым кодом: 7413265

Ответ: 7413265

Пример

- *Доступ к файлу* **htm.net**, *находящемуся на сервере* **com.edu**, *осуществляется по протоколу* **ftp**. *В таблице фрагменты адреса файла закодированы буквами от А до Ж. Запишите последовательность этих букв, кодирующую адрес указанного файла в сети Интернет.*

А	Б	В	Г	Д	Е	Ж
/	com	.edu	://	.net	htm	ftp

- **Решение:**
- 1) адрес файла начинается с протокола, после этого ставятся знаки «**://**», имя сервера, каталог и имя файла **Протокол://Сервер/Файл**
- 2) каталог здесь не указан, поэтому сразу получаем: **ftp://com.edu/htm.net**
- 3) такой адрес можно собрать из приведенных в таблице «кусков»: **ftp://com.edu/htm.net**
- 4) таким образом, верный ответ – ЖГБВАЕД.

Доступ к файлу referat.rtf, находящемуся на сервере rtf.org, осуществляется по протоколу https. Запишите (без пробелов) адрес указанного файла в Интернет.

Решение:

Схема адреса файла в сети Интернет:
Протокол://Сервер/Файл

Адрес файла: https ://rtf.org /referat.rtf

Ответ:
https://rtf.org/referat.rtf

Файл pig.pdf был выложен в Интернете по адресу http://mypigs.ru/pig.pdf.
Потом его переместили в каталог work на сайте presentation.edu, доступ к которому осуществляется по протоколу ftp. Имя файла не изменилось. Укажите новый адрес файла.

Протокол://Сервер/Папка/Файл

Решение:

1. Исходный адрес файла: http://mypigs.ru/pig.pdf
2. В новом адресе файла изменился протокол, сервер и добавилась папка.
3. Новый адрес файла: ftp://presentation.edu/work/pig.pdf

Ответ:

ftp://presentation.edu/work/pig.pdf

Файл dog.pptx был выложен в Интернете по адресу ftp://mydogs.ru/dog.pptx.
Потом его переместили в каталог work на сайте presentation.edu, доступ к которому осуществляется по протоколу http. Имя файла не изменилось. Укажите новый адрес файла.

Протокол://Сервер/Папка/Файл

Решение:

1. Исходный адрес файла: ftp://mydogs.ru/dog.pptx
2. В новом адресе файла изменился протокол, сервер и добавилась папка.
3. Новый адрес файла: http://presentation.edu/work/dog.pptx

Ответ:
http://presentation.edu/work/dog.pptx

Файл winter.jpg был выложен в Интернете по адресу ftp://weather.info/winter.jpg.
Потом на сайте создали подкаталог foto, а в нём – подкаталог 2019, и файл переместили в подкаталог – 2019. Укажите новый адрес указанного файла.

Протокол://Сервер/Папка/Файл

Решение:

1. Исходный адрес файла: ftp://weather.info/winter.jpg
2. В новом адресе файла добавилось два подкаталога foto и 2019.
3. Новый адрес файла: ftp://weather.info/foto/2019/winter.jpg

Ответ: ftp://weather.info/foto/2019/winter.jpg

Файл may.jpeg был выложен в Интернете по адресу http://spring.info/may.jpeg.
Потом на этом сайте создали подкаталог months и файл переместили в этот подкаталог. Укажите новый адрес указанного файла.

Протокол://Сервер/Папка/Файл

Решение:

1. Исходный адрес файла: http://spring.info/may.jpeg
2. В новом адресе файла добавился один подкаталог months.
3. Новый адрес файла: http://spring.info/months/may.jpeg

Ответ: http://spring.info/months/may.jpeg

Пример

- На сервере **GorodN.ru** находится почтовый ящик **wait_for_mail**. Фрагменты адреса электронной почты закодированы буквами от А до Е. Запишите последовательность букв, кодирующую этот адрес.

А) GorodN

Б) mail

В) for_

Г) .ru

Д) wait_

Е) @

Решение. Напомним, как формируется почтовый адрес в сети Интернет. Сначала указывается имя почтового ящика, потом «@», затем сервер, на котором находится почтовый ящик. Таким образом, искомый адрес будет следующим: **wait_for_mail@GorodN.ru**.

- **Ответ: ДВБЕАГ.**

Самостоятельная работа

- Выполненную самостоятельную работу отправить учителю.
- Первый вариант выполняют те, у кого в **фамилии** нечетное количество букв, второй – четное количество букв