СРЕДА ПРОГРАММИРОВАНИЯ КУМИР

исполнитель Робот

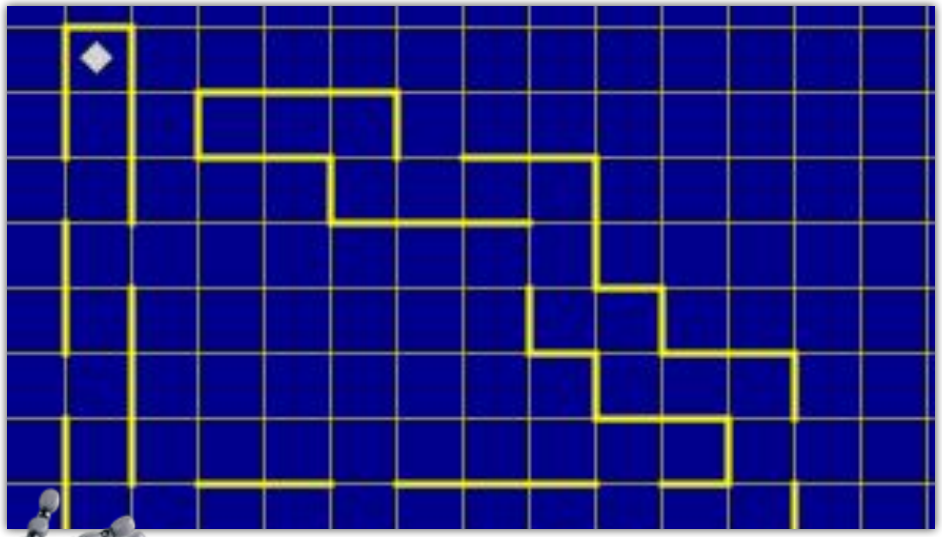

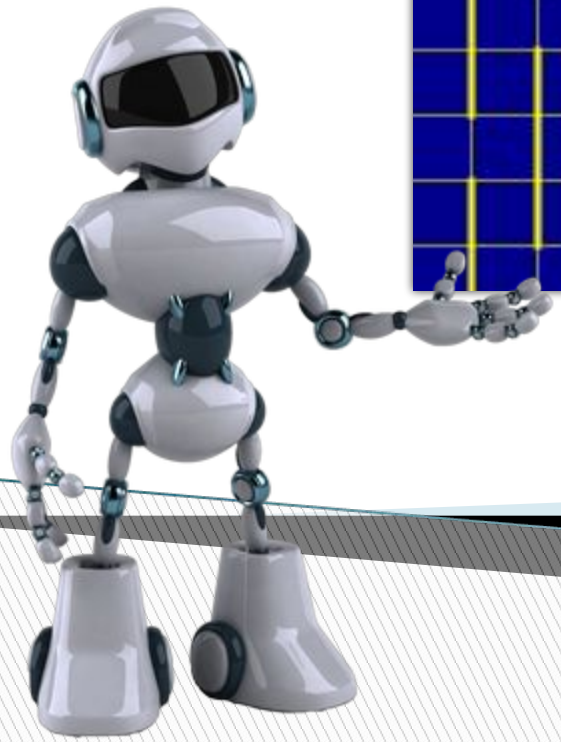

подготовила: учитель информатики
Филиппова Л.А

Среда исполнителя Робот

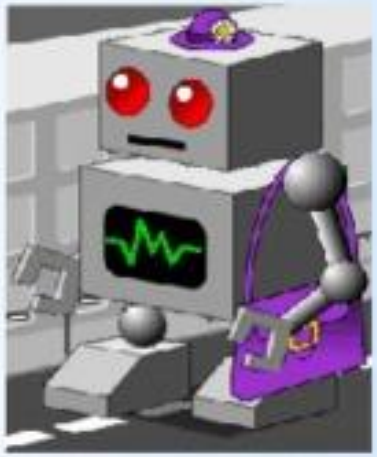

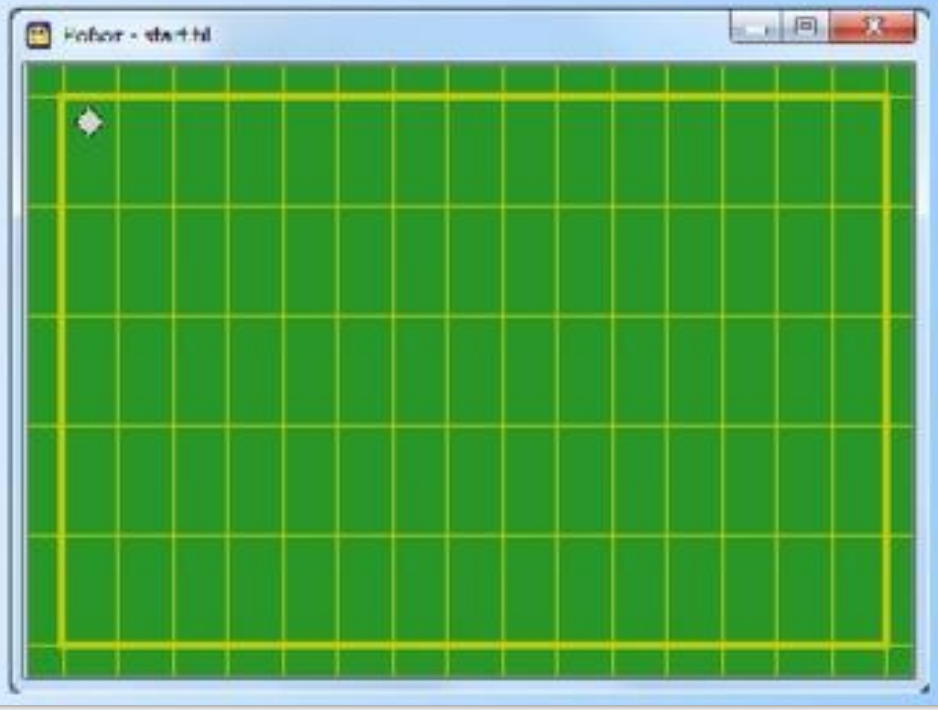

Исполнитель **Робот** «живёт» на клетчатом поле и умеет перемещаться в разных направлениях, а также закрашивать клетки. Стандартный размер поля 10 х 15 клеток (10 клеток в высоту, 15 в ширину). Изначально **Робот** находится в верхней левой клетке (это стартовая обстановка – хранится в файле start.fil)

Робот-> Сменить стартовую обстановку

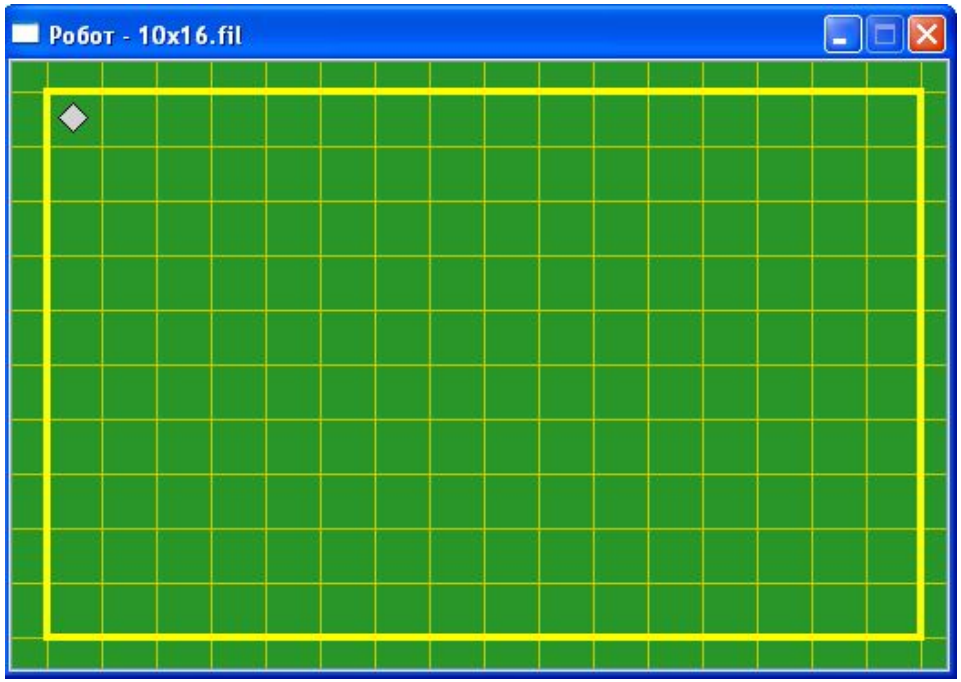

- Файл со стандартной обстановкой входит в поставку Кумира (10x16.fil). Стандартной обстановкой является пустая обстановка максимально допустимого размера 10*16 с Роботом в левом верхнем углу.

Инструменты->Редактировать стартовую обстановку

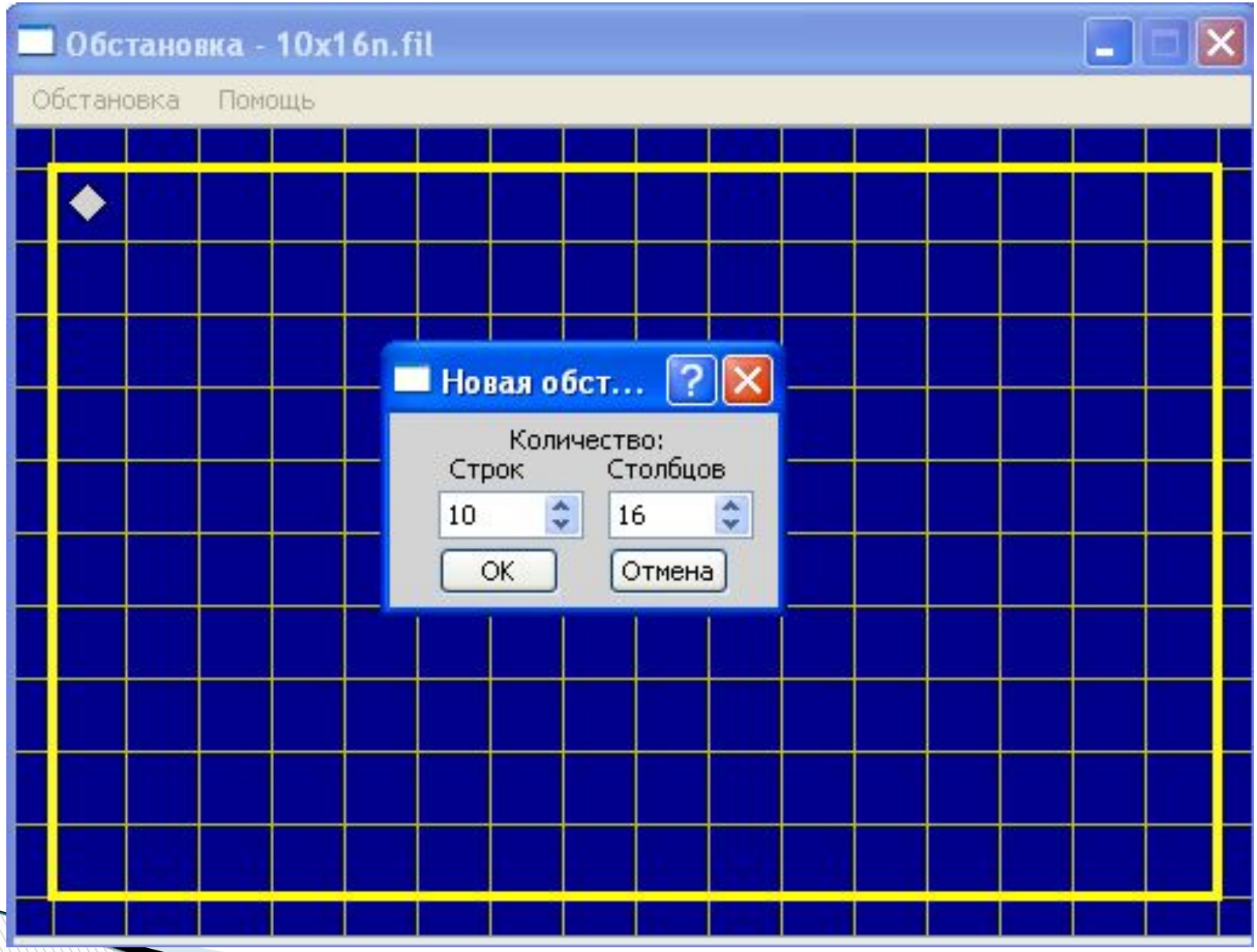

Поставить/убрать стену — щелкнуть по границе между клетками.

- Закрасить/сделать чистой клетку — щелкнуть по клетке.
- Переместить Робота — тащить мышью.
- Изменить размеры обстановки — команда «Новая обстановка» меню «Обстановка»

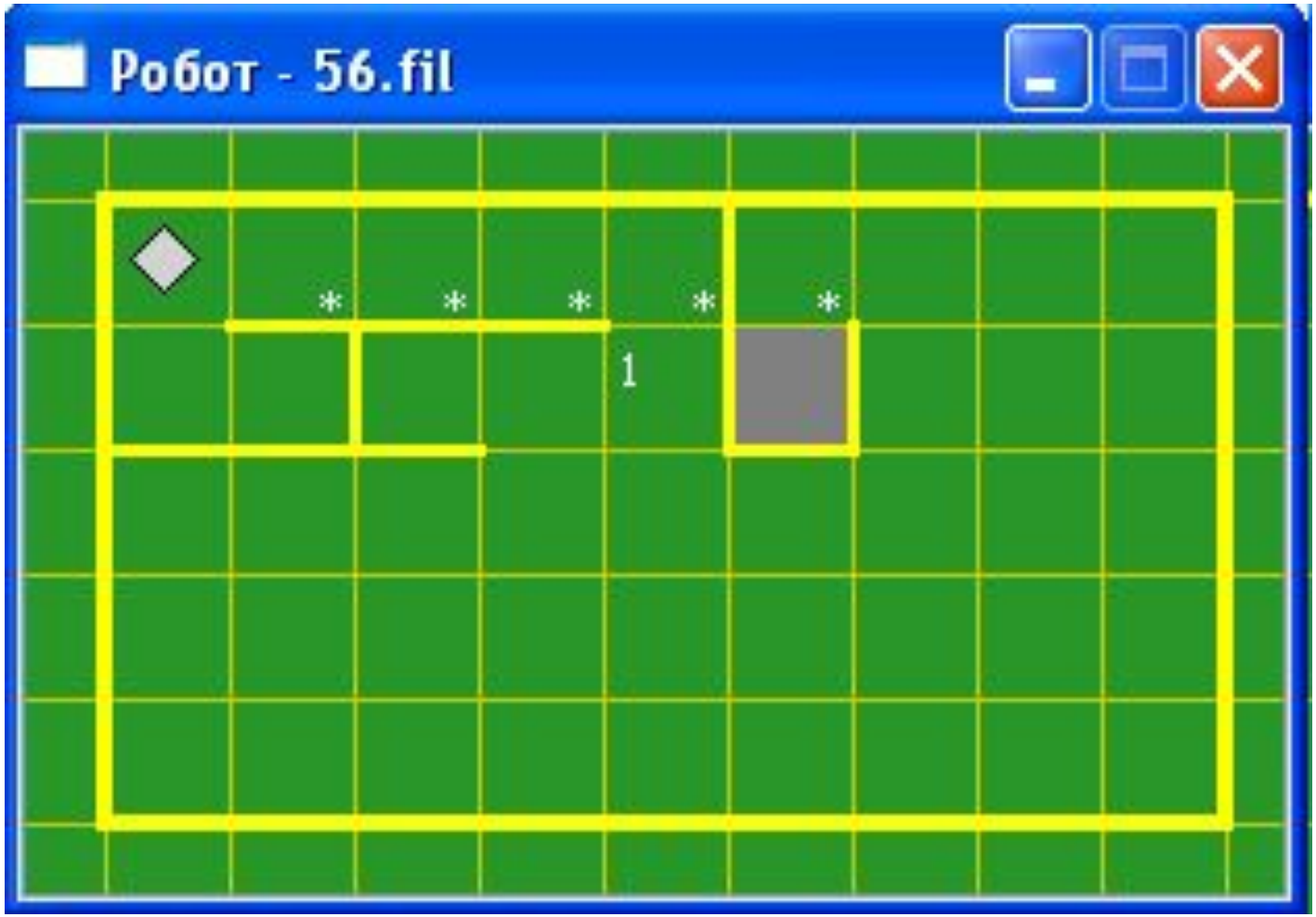

Обстановка - 10x16n.fil
Обстановка
Помощь
Новая обст...
Количество:
Строк
Столбцов
10
16
OK
Отмена

Робот - 56.fil
1

Описание алгоритма

Алгоритм на языке КуМир записывается так:

алг тип_алгоритма имя_алгоритма (описание_параметров)

- **дано** условие_применимости_алгоритма
- **надо** цель_выполнения_алгоритма

нач

- последовательность команд

кон

Описание алгоритма состоит из:

- **заголовка** (часть до служебного слова нач)
- **тела алгоритма** (часть между словами нач и кон)

Система команд исполнителя «Робот» включает:

Кумир-программа, управляющая Роботом, должна начинаться со строки **использовать**

Робот

- 5 команд, вызывающих действия Робота (влево, вправо, вверх, вниз, закрасить)
- 10 команд проверки условий:
- 8 команд вида [слева/справа/снизу/сверху] [стена/свободно]
- 2 команды вида клетка [закрашена/чистая]

Пример:

использовать Робот

алг

нач

- вправо
- вниз
- влево
- вверх
- закрасить

кон

Команды циклических алгоритмов

нц число повторений **раз**

· тело цикла (последовательность команд)

кц

нц пока условие

· тело цикла (последовательность команд)

кц

нц для i от i1 до i2

· тело цикла (последовательность команд)

кц

Задача 1

На поле Робота нет стен и закрашенных клеток. Сколько клеток будет закрашено после выполнения следующих команд:

- закрасить
- вправо
- вверх
- закрасить
- вправо
- закрасить
- вверх
- закрасить
- закрасить
- вправо

- закрасить
- вправо
- закрасить
- закрасить
- вправо
- вправо
- закрасить
- закрасить
- закрасить
- вправо

Задача 4

- Петя составил алгоритм, а Коля стер в нем одну команду:

алг прогулка
дано | на поле Робота стен нет
надо | Робот погулял и вернулся в исходное положение
нач
| вверх
| вправо
| ???
| вниз
| влево
| влево
кон
Какую команду стер Коля?

Задача 5 - 6

- Петя составил алгоритм, при выполнении которого Робот вернулся в исходное положение. Коля стер одну из команд. При выполнении Колиного алгоритма Робот также вернулся в исходное положение. Какую команду стер Коля?

- Петя составил алгоритм, переводящий Робота из клетки А в клетку Б с закрашиванием каких-то клеток. Что должен сделать Коля с этим алгоритмом, чтобы получить алгоритм, переводящий Робота из Б в А и закрашивающий те же клетки.

Цикл N раз

Используется, когда некоторую последовательность команд нужно выполнить несколько раз подряд

нц *число повторений* **раз**

| *тело цикла*

кц

Число повторений – целое число

Пример использования цикла

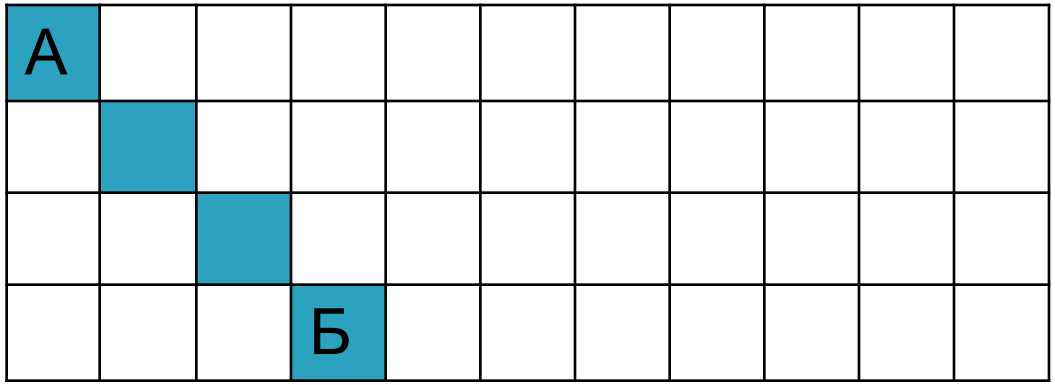

алг диагональ
дано | **на поле Робота стен нет**
надо | **Робот закрасил 4 клетки по диагонали**
нач
| **нц 3 раз**
| | **закрасить; вправо; вниз;**
| **кц**
| **закрасить**
кон

Пример

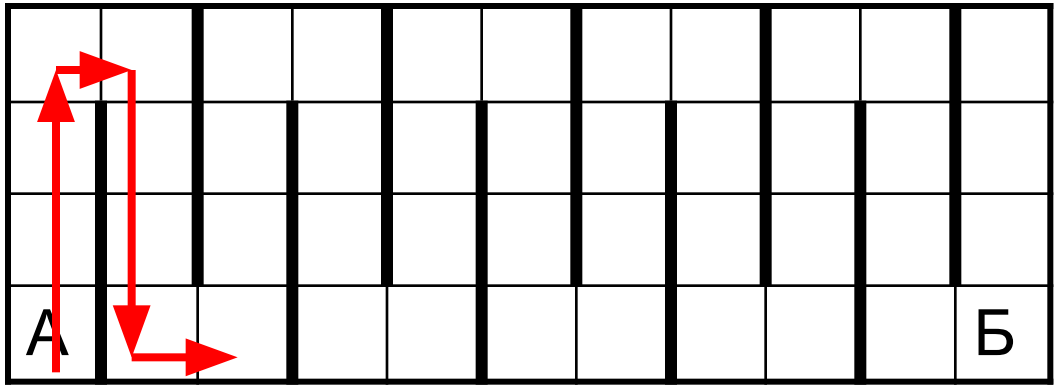

```
алг лабиринт
   дано |Робот в клетке А
   надо |Робот в клетке Б
нач
| нц 5 раз
| | вверх; вверх; вверх
| | вправо
| |  вниз; вниз; вниз
| |  вправо
| кц
кон
```

Нарисуем треугольник

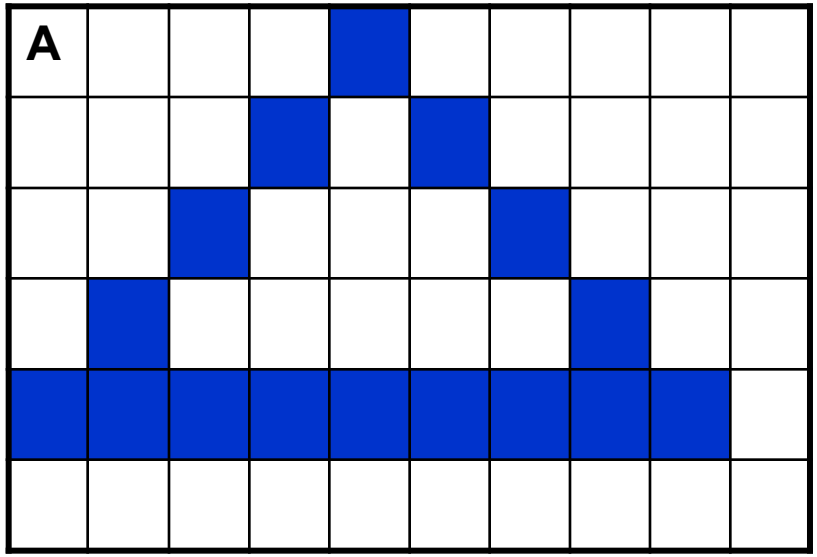

```
алг треугольник
нач
| нц 4 раз
| | вправо
| кц
| нц 4 раз
| | закрасить; вправо; вниз
| кц
| нц 8 раз
| | закрасить; влево
| кц
| нц 4 раз
| | закрасить; вправо; вверх
| кц
кон
```

Еще один пример

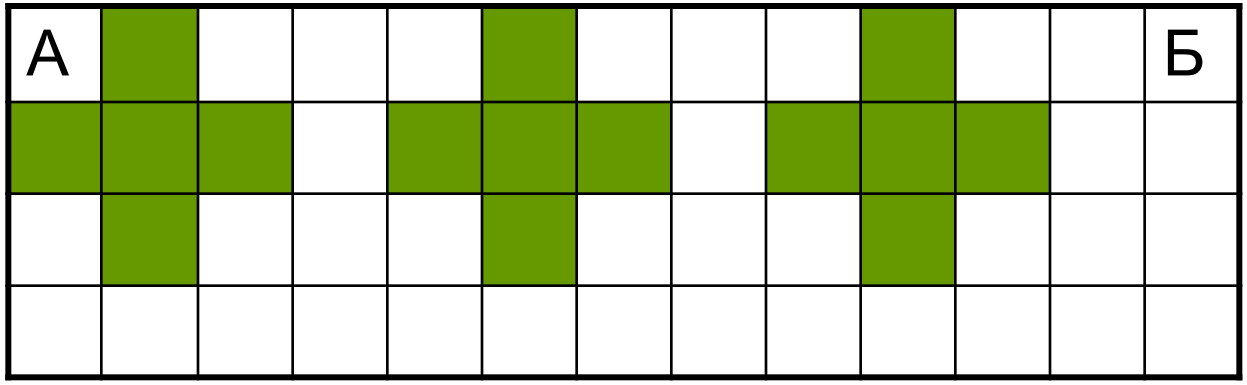

<u>алг</u> рисунок
<u>нач</u>
| <u>нц</u> 3 раз
| | вправо; закрасить
| | вниз; закрасить;
| | вниз; закрасить
| | влево; вверх; закрасить
| | вправо; вправо; закрасить
| | вправо; вправо; вверх
| <u>кц</u>
<u>кон</u>

рисуем плюс

переходим к следующему

Домашнее задание

Придумать 2 фигуры и запрограммировать их рисование Роботом с использованием цикла N раз (проверить в программе и перенести в тетрадь