Шаблон тренажера

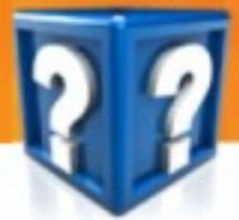

7 – 8 клас

9 – 10 клас

11 – 12 клас

Розпо[illegible] роботу

Рівень 1

Рівень 2

Рівень 3

шаблон создания тестов в PowerPoint

Результат теста

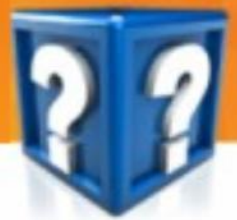

Правильно: 2

Помилки: 8

Бали: 2

Час: 0 хв. 5 сек.

Завдання 1

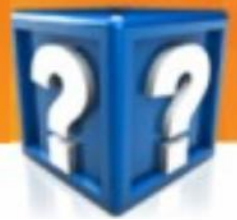

Знайти діаметр кола, якщо його радіус дорівнює 10 см

20 см

10 см

5 см

20 мм

Завдання 2

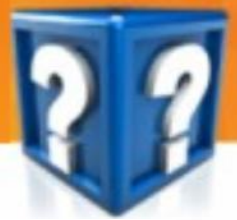

Риска дробу означає дію:

- віднімання
- множення
- ділення
- додавання

Завдання 3

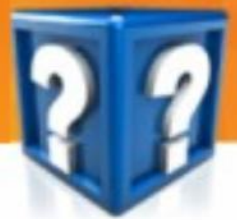

Звичайний дріб записують з використанням:

- двокрапки
- риски дробу
- коми
- крапки

Завдання 4

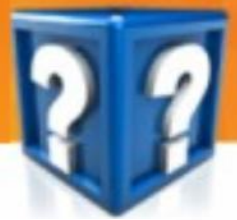

Звичайний дріб записують з використанням:

- риски дробу
- чисельник
- знаменник

Завдання 5

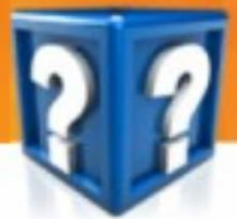

Позначення і одиниця вимірювання тиску

- p, м
- p, Н
- B, Па
- p, Па

Завдання 6

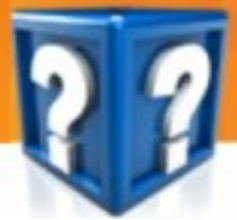

Вказати всі натуральні числа, які розташовані між числами 1,5 і 7,7

0;1;2;3;4;5;6;7

1;2;3;4;5;6;

1;2;3;4;5;6;7

2;3;4;5;6;7

Завдання 7

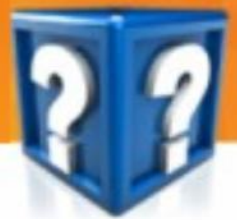

Який шлях пройде людина рухаючись із швидкістю 2 м/с протягом 20 с?

- 40 м
- 20 м
- 10 м
- 50 м

Завдання 8

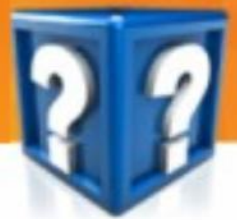

Ділити не можна на число:

один

нуль

десять

сто

Завдання 9

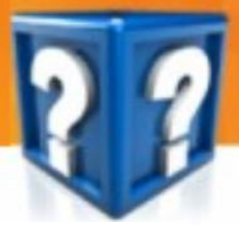

Знайдіть корінь рівняння $7 \cdot \chi = 105$

100

7

15

5

Завдання 10

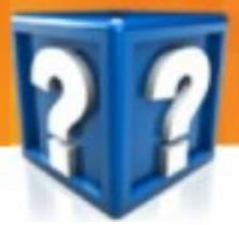

Обчислити 5 кг – 2 400 г

2 600 г

1 600 г

3 600 г

600 г

Завдання 11

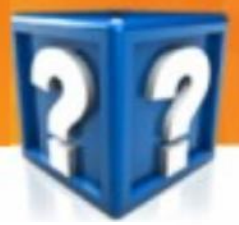

Вибрати фізичне тіло

- електричний струм
- вода
- скло
- стіл

Завдання 12

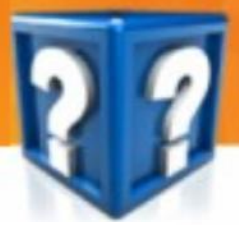

Обчислити: 357 : 17

23

22

21

25

Завдання 13

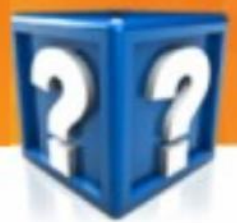

Обчислити: 3 м 25 см – 1 м 20 см

2 м 25 см

2 м 15 см

1 м 5 см

2 м 5 см

Завдання 14

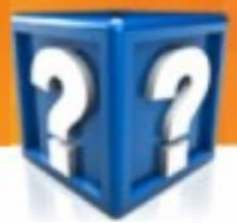

Обчислити: $12 \cdot 31$

372

472

272

352

Завдання 1

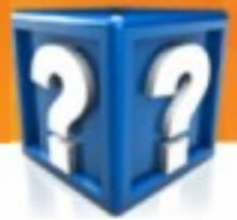

Чому дорівнює сума суміжних кутів?

90°

180°

100°

360°

Завдання 2

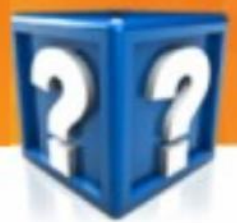

Знайти значення виразу (741 – k) + m, якщо k = 441, m = 25

225

325

425

525

Завдання 3

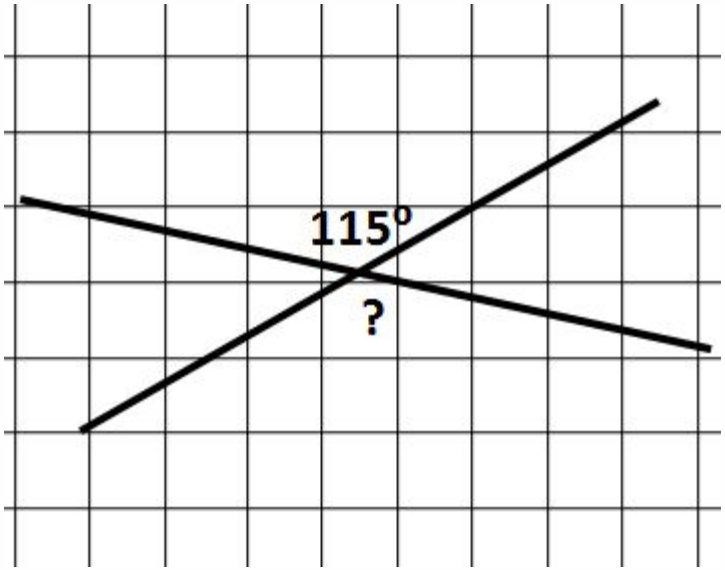

Знайти градусну міру невідомого кута.

120º

20º

75º

115º

Завдання 4

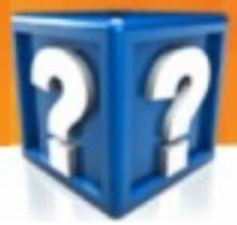

Розв’язати рівняння 137 – (χ – 26) = 69

37

94

49

44

Завдання 5

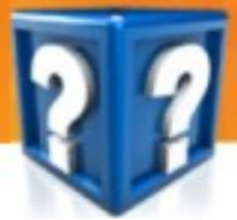

Яка сила тяжіння діє на тіло масою 400 г? (g = 10 Н/кг)

4 Н

4 000 Н

400 Н

40 Н

Завдання 6

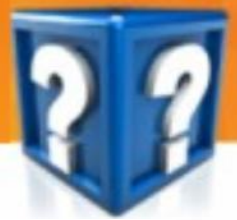

Обчислити : $8^2 – 3^2 \cdot 2^3$

3

8

-8

-4

Завдання 7

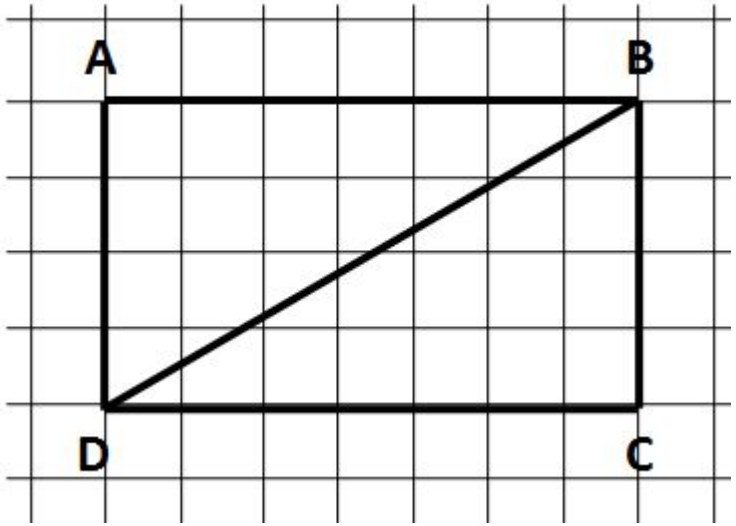

Назвіть діагональ прямокутника

BD

AB

CD

BC

Завдання 8

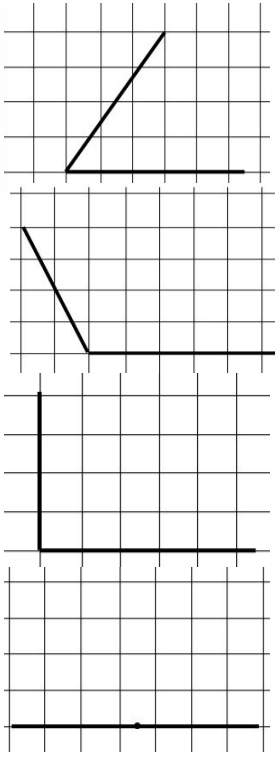

Який з кутів є гострим

Завдання 9

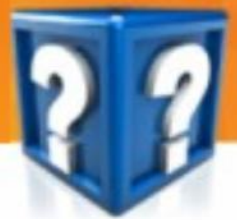

Автобус проїхав 300 м за 15 с. Яка швидкість автобуса?

15 м/с

10 м/с

20 м/с

25 м/с

Завдання 10

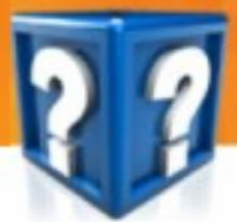

Яку роботу виконує сила 70 Н при переміщенні тіла на 10 м?

700 Дж

700 Вт

7 Вт

7 Дж

Завдання 1

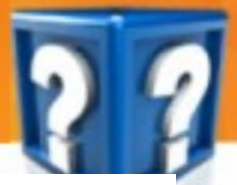

М’яч масою 400 г летить на висоті 10 м із швидкістю 5м/с. Знайти повну механічну енергію м’яча.
($g = 10$ м/с^2)

450 Дж

45 Дж

4,5 Дж

0,45 Дж

Завдання 2

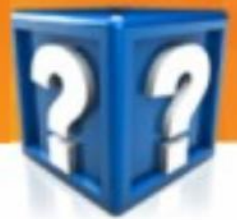

Знайти корені рівняння. $3\chi^2 - 7\chi + 4 = 0$

4/3; 1

43; 1

4/3; 11

4/3; 2

Завдання 3

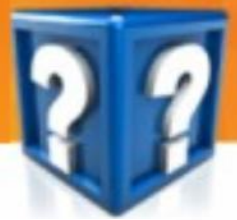

Знайти більшу діагональ ромба, якщо сторона ромба та його менша діагональ дорівнюють відповідно 5м, 6м

4 м

8 м

6 м

11 м

Завдання 4

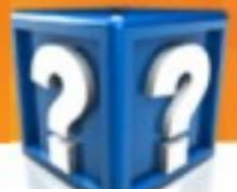

Яка сила змушує тіло масою 7 кг рухатися з прискоренням 2 м/с^2

7 Н

2 Н

14 Н

3,5 Н

Завдання 5

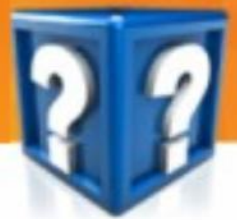

Знайти кут А трикутника АВС, якщо ∟С = 81°; ∟ В = 25°;

34°

74°

54°

64°

Завдання 6

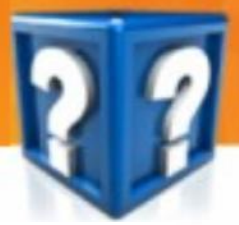

Сторони прямокутника рівні 24 см і 12 см. Знайти периметр прямокутника.

372 см

72 см

36 см

12 см

Завдання 7

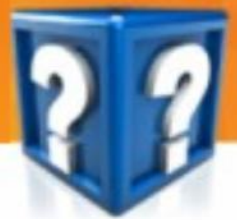

Знайти гіпотенузу прямокутного трикутника, якщо його катети рівні 3 см і 4 см

7 см

5 см

1 см

10 см

Завдання 8

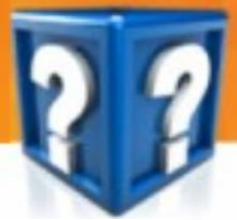

Чому дорівнює сума суміжних кутів?

90°

180°

100°

360°

Завдання 9

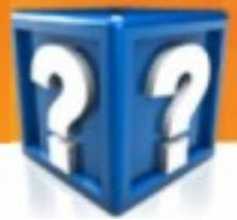

Яка сила діє на тіло занурене у воду?

Архімеда

Тертя

Пружності

Доцентрова

Завдання 10

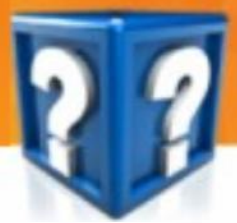

Найбільш поширений у природі оптичний прилад

- телескоп
- око
- фотокамера
- мікроскоп