Содержание

- Параллельный перенос вдоль оси Параллельный перенос вдоль оси OY
- Параллельный перенос вдоль оси OX
- Растяжение (сжатие) в Растяжение (сжатие) в k Растяжение (сжатие) в k раз вдоль оси Растяжение (сжатие) в k раз вдоль оси OY
- Растяжение (сжатие) в Растяжение (сжатие) в k Растяжение (сжатие) в k раз вдоль оси Растяжение (сжатие) в k раз вдоль оси ОРастяжение (сжатие) в k раз вдоль оси OX
- Симметричное отображение отно

Математика

Параллельный перенос вдоль оси OY

$y=f(x) \rightarrow y=f(x)+a$

$(x_0;y_0) \rightarrow (x_0;y_0+a)$

содержание

Для построения графика функции y=f(x)+a необходимо график функции y=f(x) перенести вдоль оси OY на вектор (0;a)

Математика

$y=\sin x$ $y=\sin x+2$

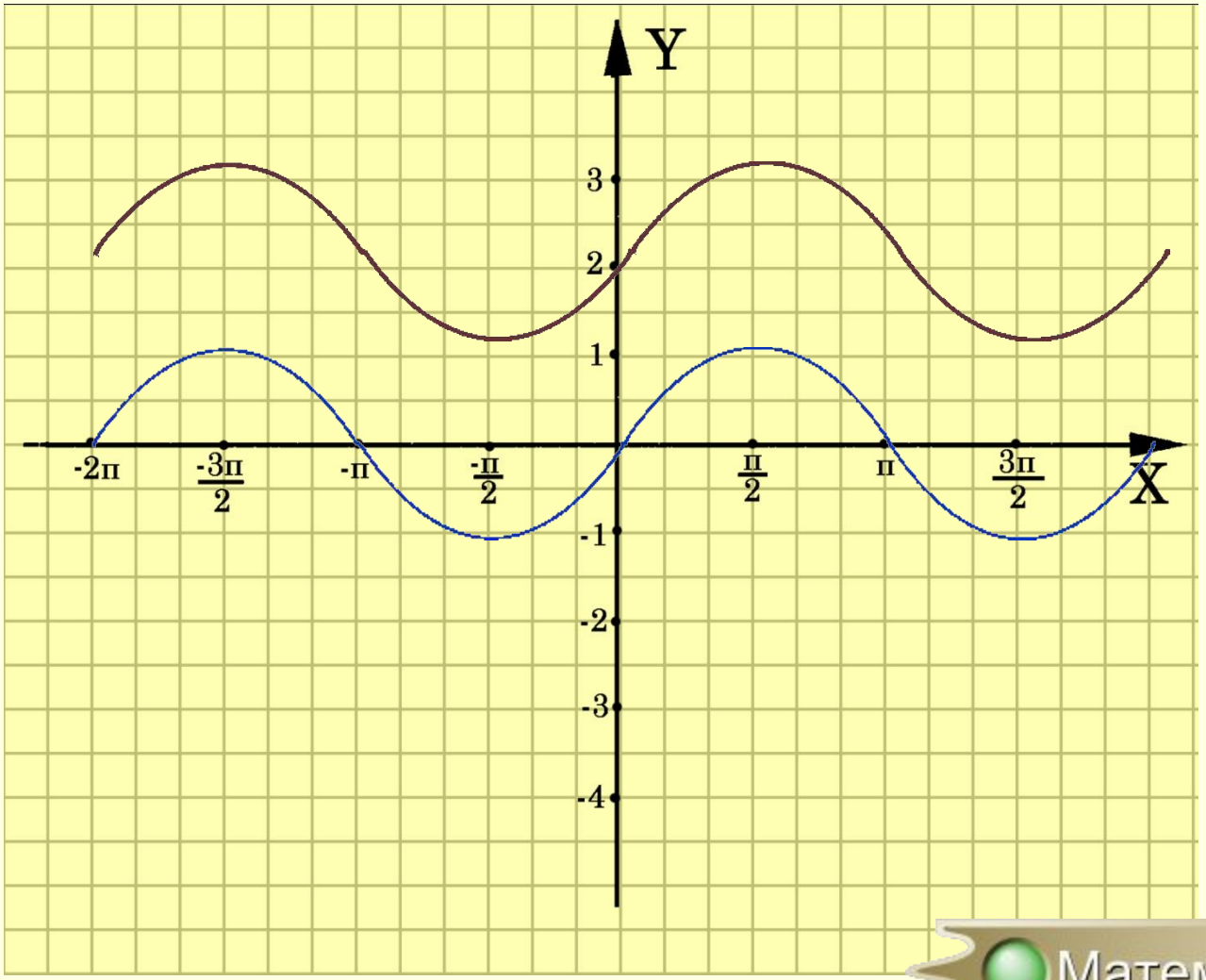

содержание

Математика

Параллельный перенос вдоль оси ОХ

$y=f(x) \rightarrow y=f(x-a)$

$(x_0;y_0) \rightarrow (x_0+a;y_0)$

содержание

Для построения графика функции y=f(x-a) необходимо график функции y=f(x) перенести вдоль оси ОХ на вектор (0;a)

Математика

y=sinx *y=sin(x-a)*

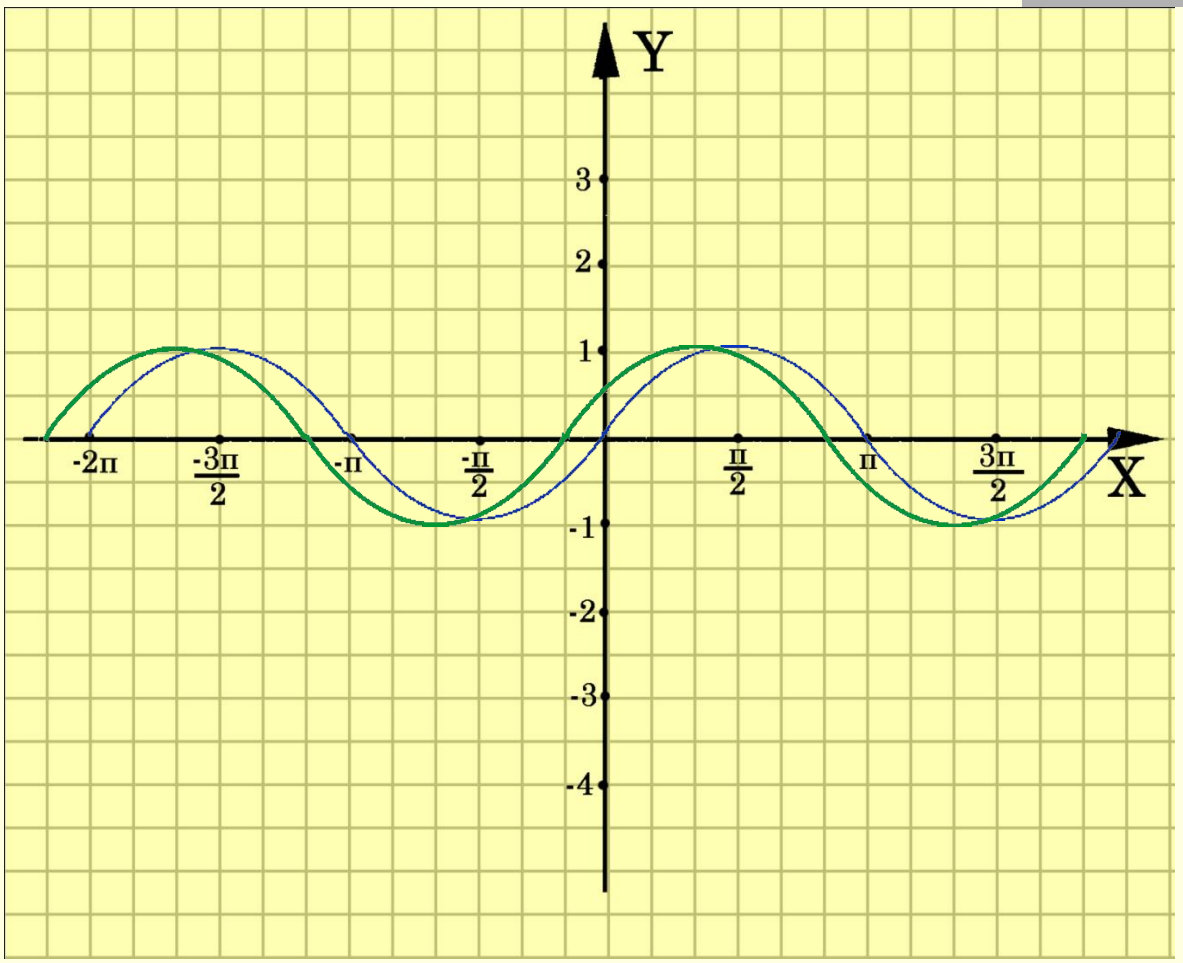

содержание

Математика

Растяжение (сжатие) в k раз вдоль оси OY

$y=f(x) \rightarrow y=kf(x)$, где $k>0$

$(x_0;y_0) \rightarrow (x_0;ky_0)$

содержание

Для построения графика функции y=kf(x) необходимо график функции y=f(x) растянуть в k раз вдоль оси OY для k >1 или сжать в 1/k развдоль оси OY для k<1

Математика

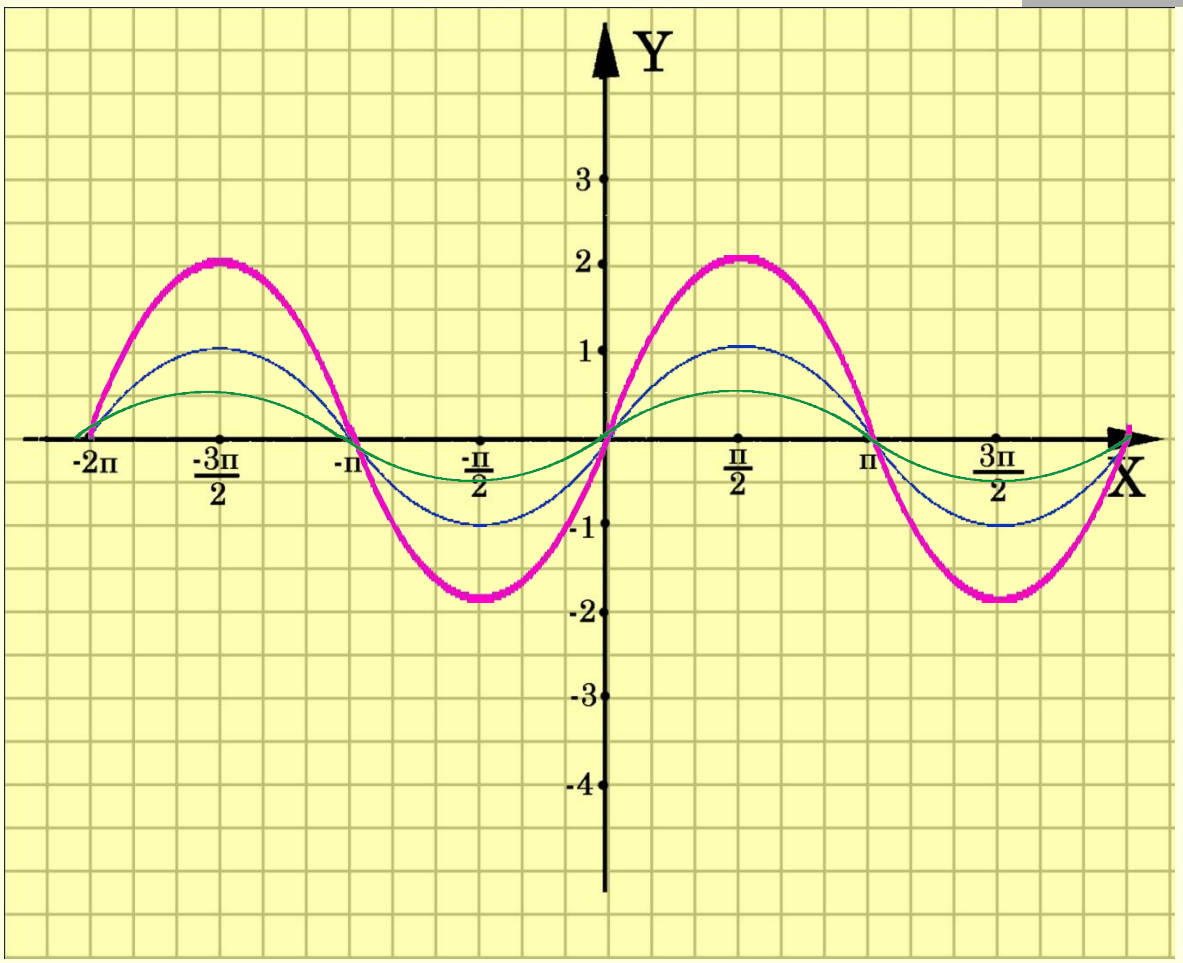

y=sinx ***y=2sinx*** ***y=1/2sinx***

содержание

Математика

Растяжение (сжатие) в k раз вдоль оси OX

$y=f(x) \rightarrow y=f(kx)$, где $k>0$

$(x_0;y_0) \rightarrow (\frac{1}{k}x_0;y_0)$

содержание

Для построения графика функции $y=f(kx)$ необходимо график функции $y=f(x)$ сжать в k раз вдоль оси OX для $k>1$ или растянуть в $1/k$ раз вдоль оси OX для $k<1$

Математика

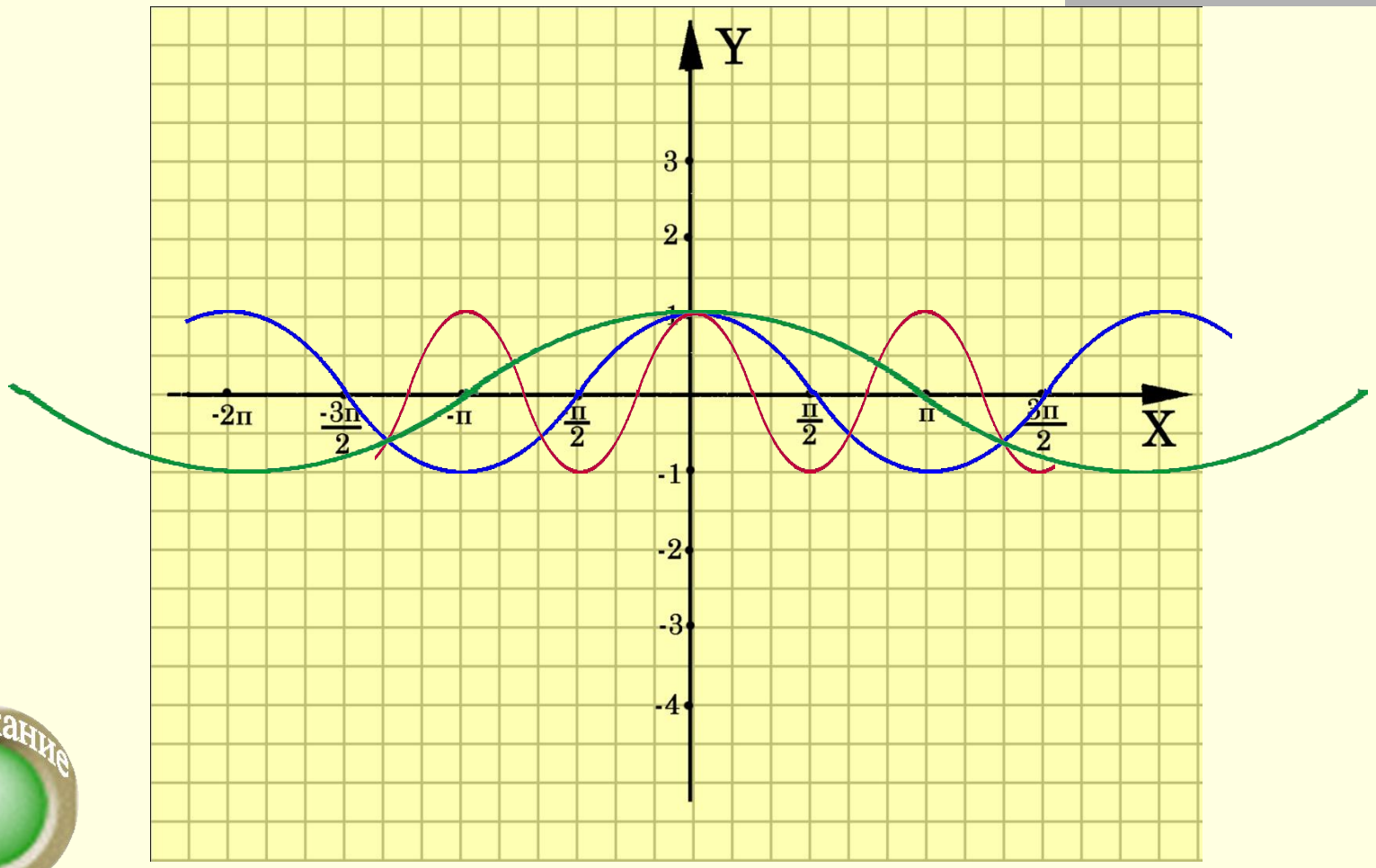

y=cosx *y=cos2x* *y=cos(1/2x)*

содержание

Математика

Симметричное отображение относительно оси OY

$y=f(x) \rightarrow y=-f(x)$

$(x_0;y_0) \rightarrow (x_0;-y_0)$

Для построения графика функции y=-f(x) необходимо график функции y=f(x)симметрично отобразить относительно оси OX

содержание

Математика

y=cosx

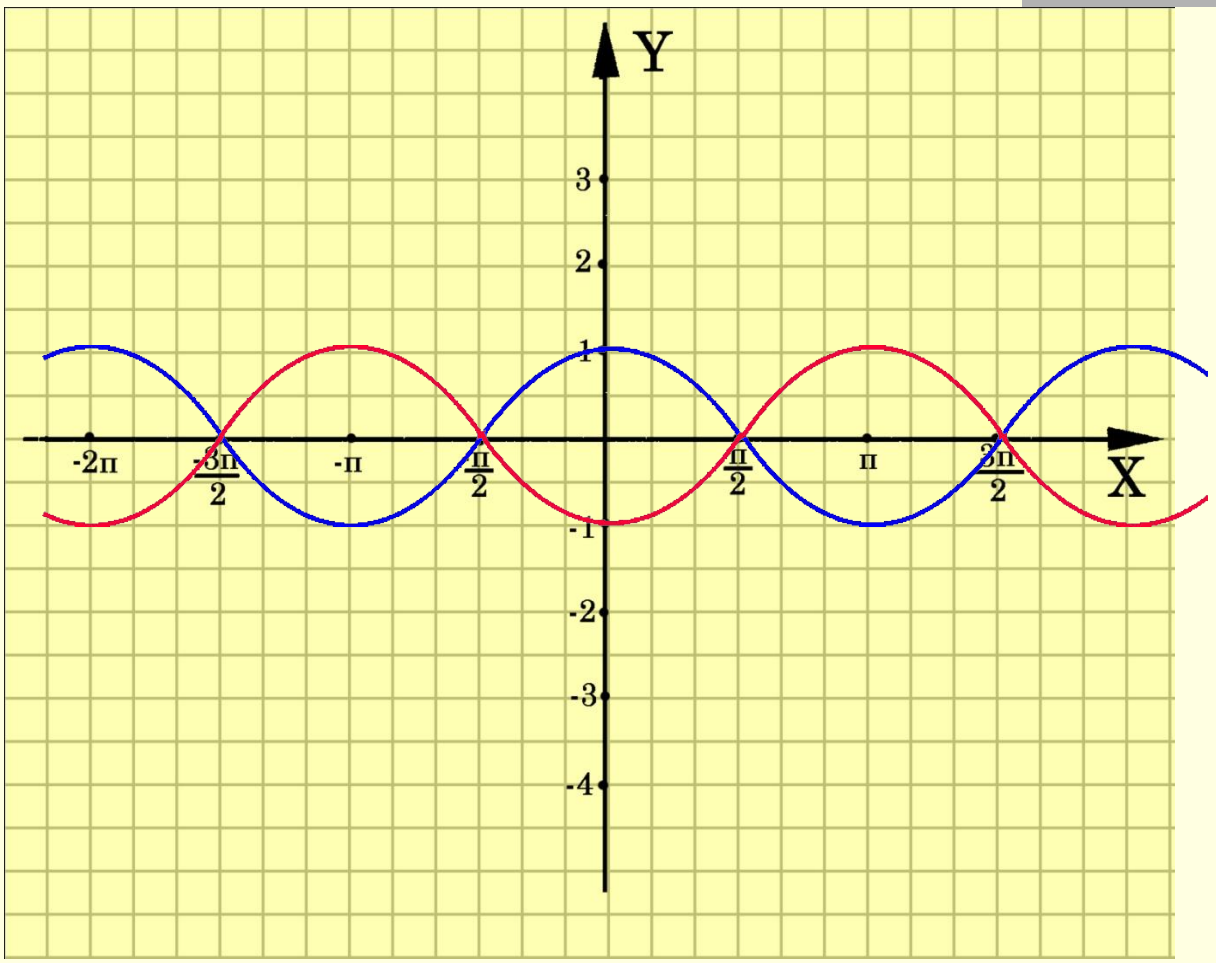

y=-cosx

содержание

Математика

Симметричное отображение относительно оси OX

$y=f(x) \rightarrow y=f(-x)$

$(x_0;y_0) \rightarrow (-x_0;y_0)$

Для построения графика функции y=f(-x) необходимо график функции y=f(x) симметрично отобразить относительно оси OY

содержание

Математика

y=tgx

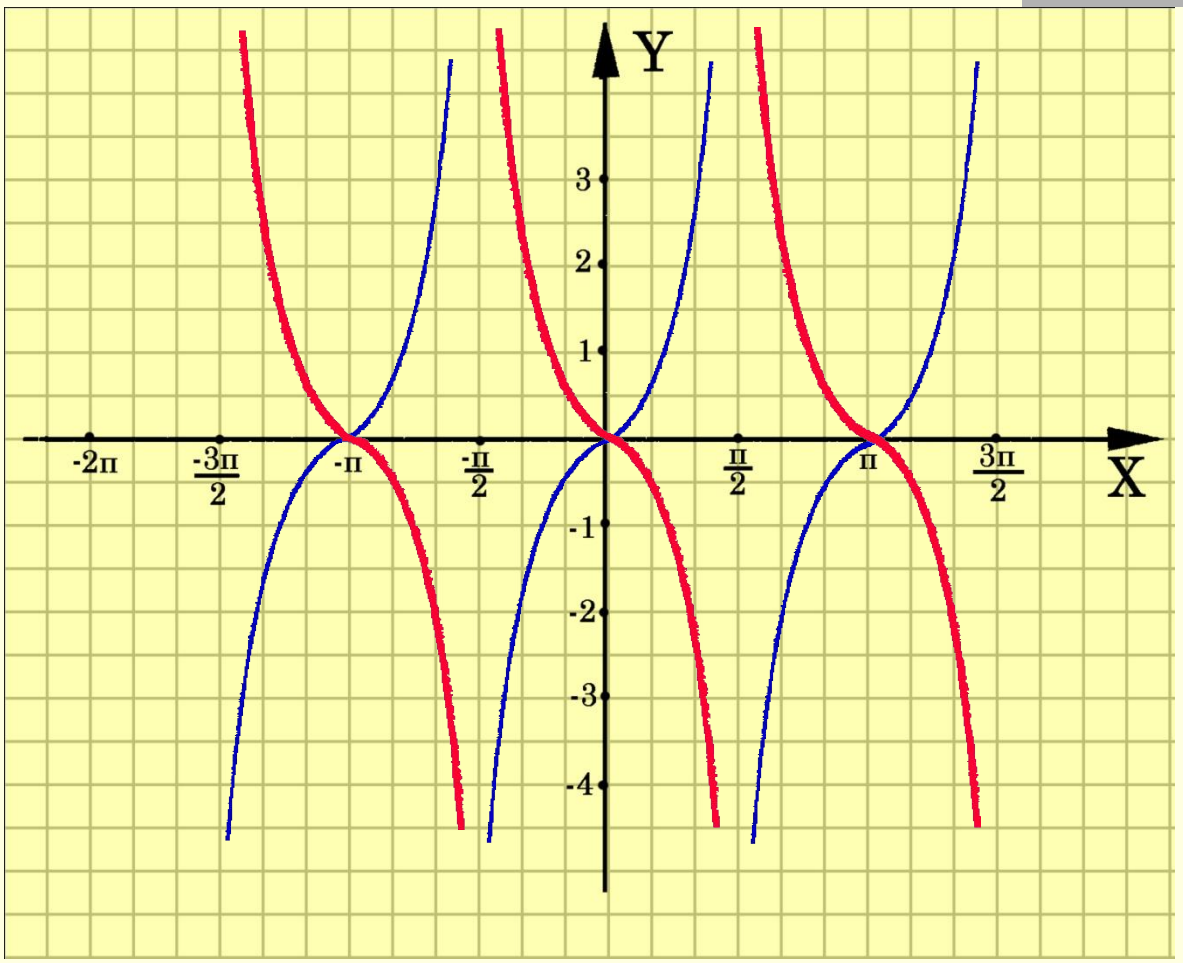

y=tg(-x)

содержание

Математика

Построение графика $y=|f(x)|$

$$y=|f(x)|=\begin{cases} f(x), \text{ если } x \geq 0 \\ -f(x), \text{ если } x < 0 \end{cases}$$

содержание

Для построения графика функции y=|f(x)| необходимо часть графика функции y=f(x), лежащую выше оси OX, оставить неизменной, а часть графика y=f(x), лежащую ниже оси OX, симметрично отобразить относительно оси OX

Математика

$y=\cos x$ $y=|\cos x|$

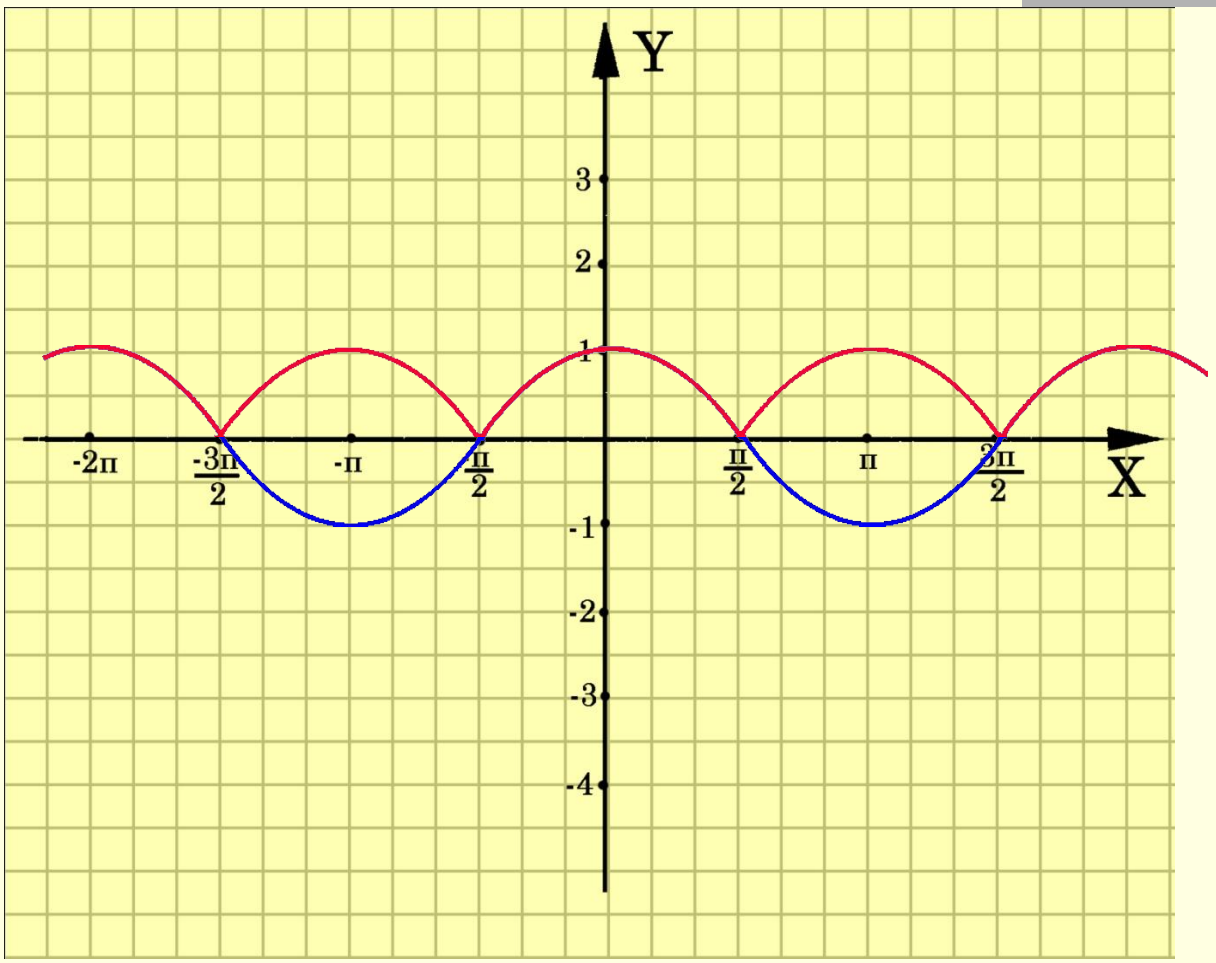

содержание

Математика

Построение графика $y=f(|x|)$

$$y=f(|x|)=\begin{cases} f(x), \text{ если } x \geq 0 \\ f(-x), \text{ если } x<0 \end{cases}$$

содержание

Для построения графика функции $y=|f(x)|$ необходимо часть графика функции $y=f(x)$, лежащую правее оси OY, оставить неизменной, а часть графика $y=f(x)$, лежащую левее оси OY, симметрично отобразить относительно оси OY

Математика

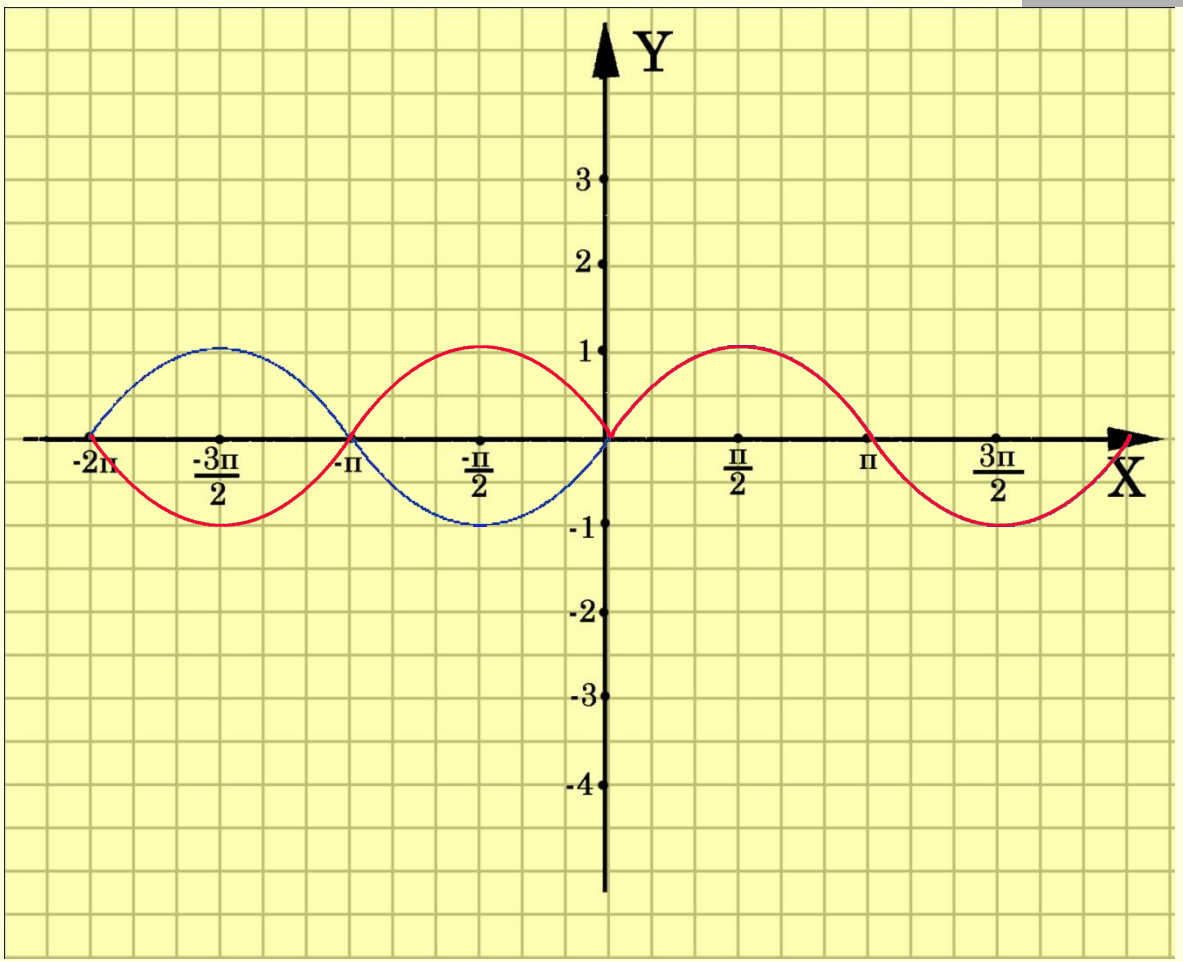

$y=\sin x$ $y=\sin|x|$

содержание

Математика

Проверь себя.
График какой функции изображен на рисунке?

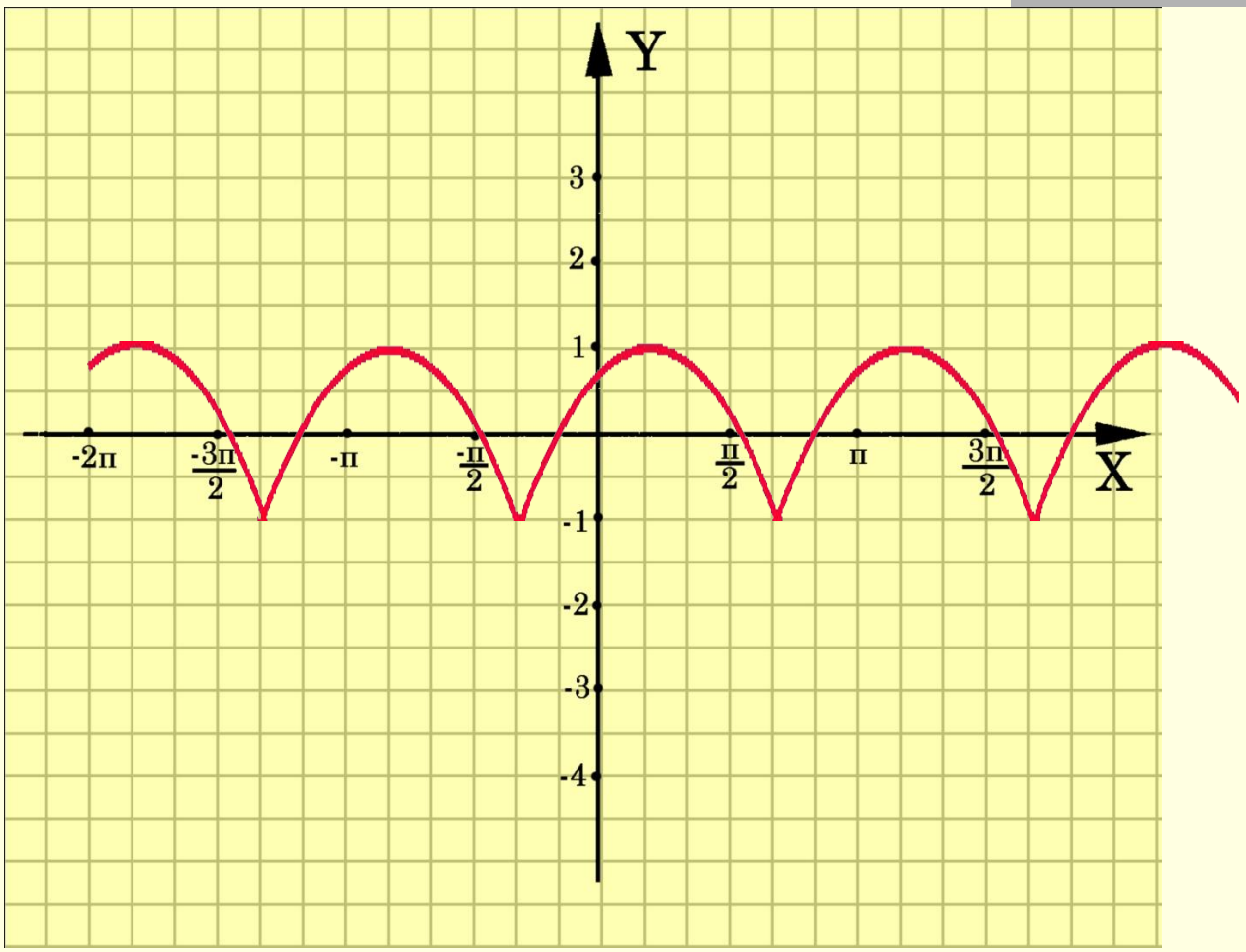

содержание

Математика

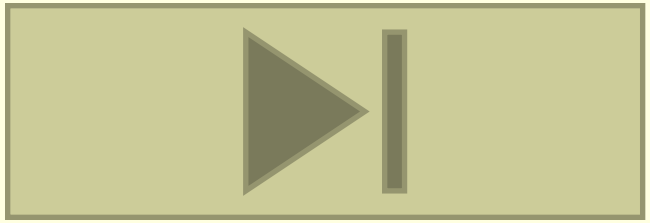