2 ОСНОВЫ ПРОЕКТИРОВАНИЯ СХЕМ АВТОМАТИКИ

2.1 Алгебра логики

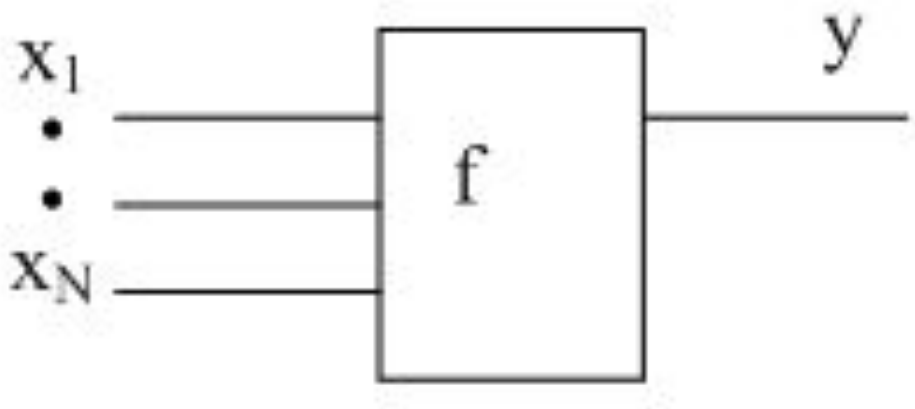

Рисунок 10 – Схемное представление *n*-разрядной логической функции

К логическим функциям одной переменной относятся:

1)

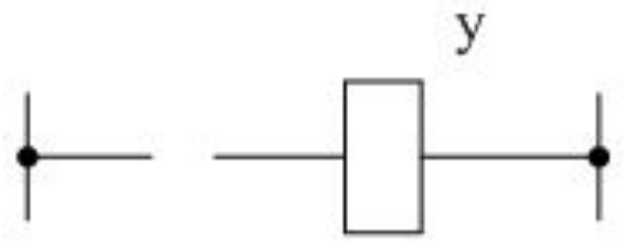

Рисунок 11 – Релейно-контакторная схема

Нулевая (цепь оборвана): *y = 0.*

Таблица 2 – Таблица истинности

x	y
0	0
1	0

2)

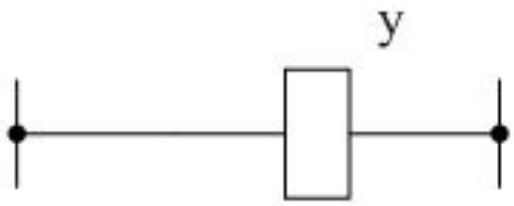

Рисунок 12 – Релейно-контакторная схема

Единичная (короткозамкнутая цепь): *y = 1.*

Таблица 3 – Таблица истинности

x	y
0	1
1	1

3)

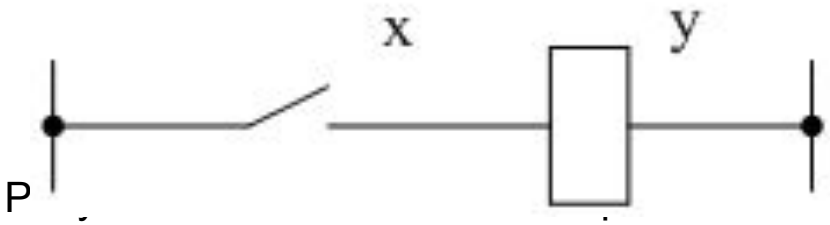

Повторение: *y=x.*

Таблица 4 – Таблица истинности

x	y
0	0
1	1

4)

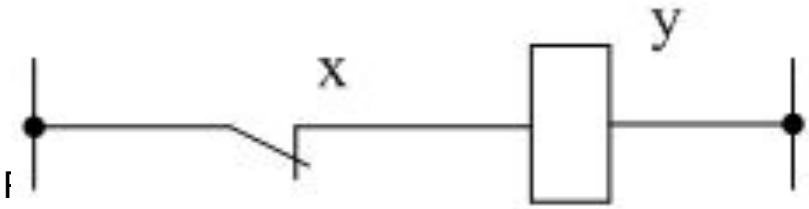

Инверсия:

Таблица 5 – Таблица истинности

x	y
0	1
1	0

К логическим функциям двух переменных относятся функции вида

$$y=f(x1,x2)$$

Таблица 6 – Логические функции двух переменных

Функция	x_1	1	0	1	0	Обозначение
	x_2	1	1	0	0	
1) Нулевая	y	0	0	0	0	y=0 – обрыв цепи
2) Единичная	y	1	1	1	1	y=1
3) Повторение x_1	y	1	0	1	0	$y=x_1$ 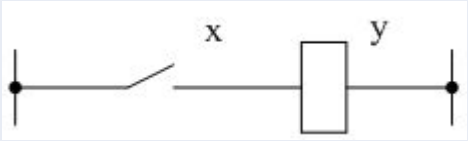
4) Инверсия x_1	y	0	1	0	1	$y=\overline{x_1}$ 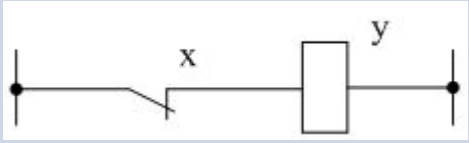
5) Повторение x_2	y	1	1	0	0	$y = x_2$ $y=\overline{x_2}$
6) Инверсия x_2	y	0	0	1	1	
7) Функция «И» («AND»)	y	1	0	0	0	$y=x_1\cdot x_2$ ($\vee$,&) – логическая конъюнкция. 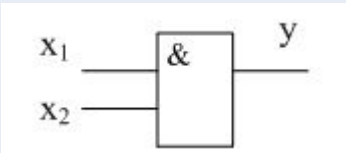 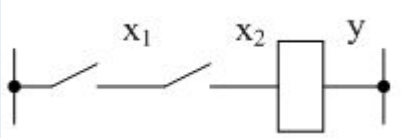

Функция	x_1	1	0	1	0	Обозначение
	x_2	1	1	0	0	$y=\overline{x_1 \cdot x_2}$ 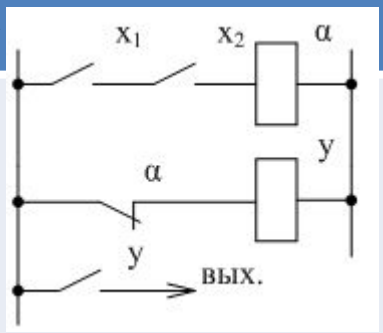
8) Функция «И-НЕ» («NAND»)	y	0	1	1	1	$y=\overline{x_1} \cdot x_2$
9) Запрет x_1	y	0	1	0	0	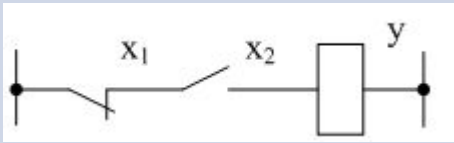 $y=x_1 \cdot \overline{x_2}$
10) Запрет x_2	y	0	0	1	0	$y=x_1+x_2 (y=x_1 \vee x_2)$
11) Функция ИЛИ» («OR»)	y	1	1	1	0	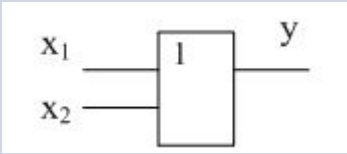 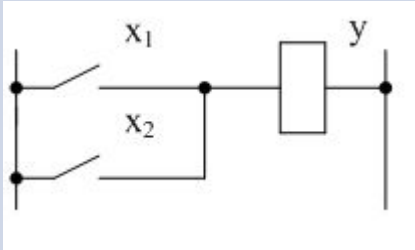 $y=\overline{x_1+x_2}$
12) Функция «ИЛИ-НЕ» («NOR»)	y	0	0	0	1	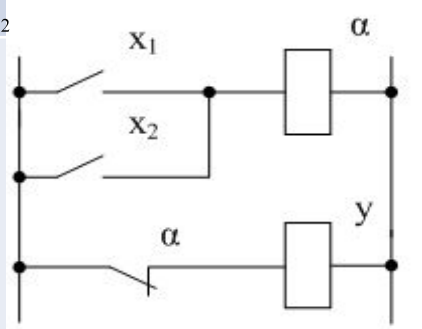 $y=x_1+\overline{x_2}$
13) Импликация x_1	y	1	0	1	1	

Функция	x_1	1	0	1	0	Обозначение
	x_2	1	1	0	0	
14) Импликация x_2	y	1	1	0	1	$y = \overline{x_1} + x_2$
15) Равнозначность	y	1	0	0	1	$y = x_1 \cdot x_2 + \overline{x_1} \cdot \overline{x_2}$ $x_1 \equiv x_2$ 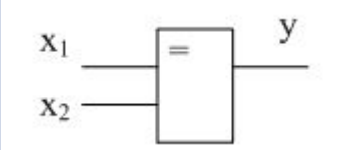
16) Неравнозначность (EXOR)	y	0	1	1	0	$y = x_1 \cdot \overline{x_2} + \overline{x_1} \cdot x_2$ $x_1 \not\equiv x_2$ 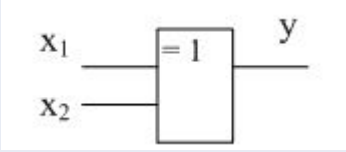

2.2 Основные законы алгебры логики

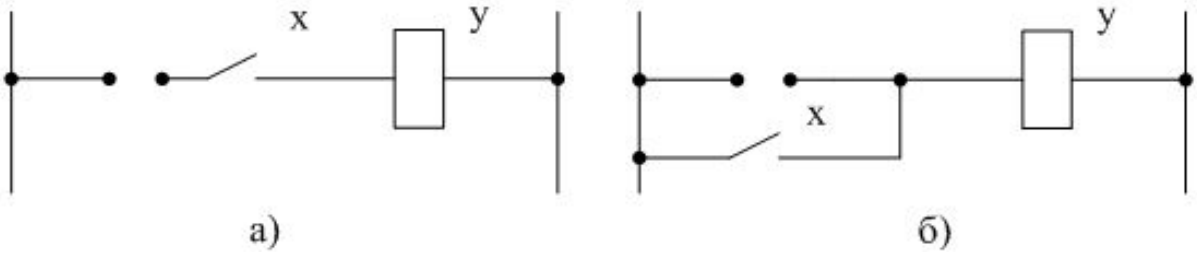

Рисунок 15 – Релейно-контакторные схемы

Закон нулевого множества.

а) Функция «И».

$$0 \cdot x = 0$$

б) Функция «ИЛИ».

$$0 + x = x$$

2)

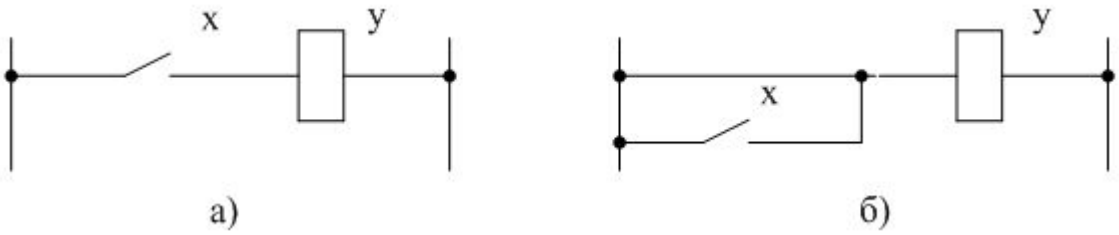

Рисунок 16 – Релейно-контакторная схема

Закон универсального множества.

а) Функция «И».

$$1 \cdot x = x$$

б) Функция «ИЛИ».

$$1 + x = 1$$

3)

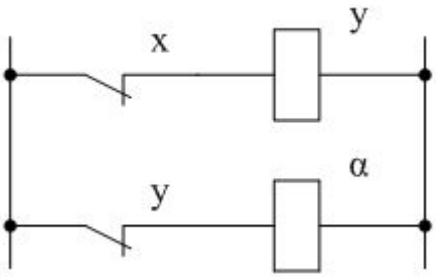

Рисунок 17 – Релейно-контакторная схема

Закон двойной инверсии.

$$\overline{\overline{x}} = x$$

4)

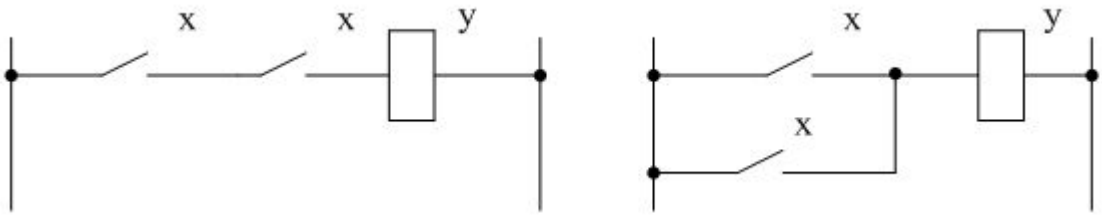

Рисунок 18 – Релейно-контакторные схемы

Закон повторения.

а) Функция «И».

$$x \cdot x = x$$

б) Функция «ИЛИ».

$$x + x = x$$

5)

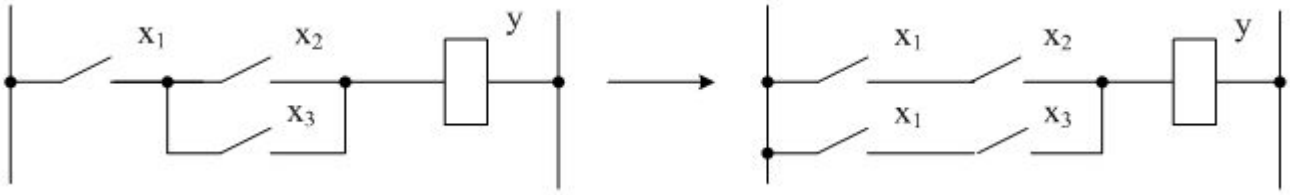

Распределительный закон.

$$x_1 \cdot (x_2 + x_3) = x_1 \cdot x_2 + x_1 \cdot x_3$$

6. Закон поглощения.

$$x_1 \cdot (x_1 + x_2) = x_1,$$

$$x_1 \cdot x_1 + x_1 \cdot x_2 = x_1 + x_1 \cdot x_2 = x_1 \cdot (1 + x_2) = x_1$$

7. Закон склеивания.

$$x_1 \cdot x_2 + x_1 \cdot \overline{x_2} = x_1,$$

$$(x_1 + x_2) \cdot (x_1 + \overline{x_2}) = x_1$$

2.3 Синтез таблицы истинности и нормальные формы записи

Пример – Требуется синтезировать схему, предотвращающую пуск двигателя при определенных условиях.

A = 1 – дверь закрыта;

A = 0 – дверь открыта;

B = 1 – перегрузка;

B = 0 – нет перегрузки;

C = 1 – кнопка нажата;

C = 0 – кнопка не нажата.

Таблица 7 – Таблица истинности

A	B	C	y
0	0	0	0
0	0	1	0
0	1	0	0
0	1	1	0
1	0	0	0
1	0	1	1
1	1	0	0
1	1	1	0

1) Совершенная, дизъюнктивная, нормальная форма (СДНФ).

$$y = \underbrace{A \cdot B}_{m_0} + \underbrace{\overline{A} \cdot \overline{B}}_{m_3}$$

Таблица 8 – Таблица истинности

DEC	A	B	A·B	$\overline{A}\cdot B$	$A\cdot\overline{B}$	$\overline{A}\cdot\overline{B}$	y
0	0	0	0	0	0	1	1
1	0	1	0	1	0	0	0
2	1	0	0	0	1	0	0
3	1	1	1	0	0	0	1

$$y = A \cdot B \cdot 1 + \overline{A} \cdot B \cdot 0 + A \cdot \overline{B} \cdot 0 + \overline{A} \cdot \overline{B} \cdot 1 = A \cdot B + \overline{A} \cdot \overline{B}$$

$$y = \sum_{0}^{i} m_i x \cdot f(x)$$

Таблица 9 – Таблица истинности

x_1	x_2	x_3	y
0	0	0	1
0	0	1	1
0	1	0	0
0	1	1	1
1	0	0	1
1	0	1	1
1	1	0	0
1	1	1	1

$$y = \overline{x_1} \cdot \overline{x_2} \cdot \overline{x_3} + \overline{x_1} \cdot \overline{x_2} \cdot x_3 + \overline{x_1} \cdot x_2 \cdot x_3 + x_1 \cdot \overline{x_2} \cdot \overline{x_3} + x_1 \cdot \overline{x_2} \cdot x_3 +$$
$$+ x_1 \cdot x_2 \cdot x_3,$$

2) Совершенная, конъюнктивная, нормальная форма (СКНФ).

$$y = \underbrace{(A+B)}_{M_0} \cdot \underbrace{(\overline{A}+\overline{B})}_{M_3}$$

$$y = (A+B+0)\cdot(\overline{A}+B+1)\cdot(A+\overline{B}+1)\cdot(\overline{A}+\overline{B}+0) = (A+B)\cdot(\overline{A}+\overline{B})$$

Таблица 10 – Таблица истинности

A	B	y	DEC
0	0	0	0
0	1	1	1
1	0	1	2
1	1	0	3

Пример – СКНФ.

Таблица 11 – Таблица истинности

x_1	x_2	x_3	y
0	0	0	1
0	0	1	1
0	1	0	0
0	1	1	1
1	0	0	1
1	0	1	1
1	1	0	0
1	1	1	1

$$y = \underbrace{(x_1+\overline{x_2}+x_3)}_{M_2}\cdot\underbrace{(\overline{x_1}+\overline{x_2}+x_3)}_{M_6}$$

2.4 Способы минимизации логических уравнений

$$y = x_0 \cdot \overline{x_1} \cdot x_2 \cdot x_3 + x_0 \cdot x_1 \cdot x_2 \cdot x_3 + x_0 \cdot x_1 \cdot \overline{x_2} \cdot x_3 +$$
$$+ \overline{x_0} \cdot x_1 \cdot x_2 \cdot x_3 + \overline{x_0} \cdot x_1 \cdot \overline{x_2} \cdot x_3 =$$
$$= x_0 \cdot x_2 \cdot x_3 + x_0 \cdot x_1 \cdot x_3 + \overline{x_0} \cdot x_1 \cdot x_3 =$$
$$= x_0 \cdot x_2 \cdot x_3 + x_1 \cdot x_3 = x_3 \cdot (x_0 \cdot x_2 + x_1)$$

Пример – Минимизация при помощи карты Карно.

$$y = \overline{x_1} \cdot x_2 + x_1 \cdot \overline{x_2} + x_1 \cdot x_2$$

Таблица 12 – Таблица истинности

x_1	x_2	y	Dec
0	0	0	0
0	1	1	1
1	0	1	2
1	1	1	3

Сконструируем диаграмму так, чтобы при переходе от одного поля к другому изменялась только одна переменная.

00	01
10	11

m_0	m_1
m_2	m_3

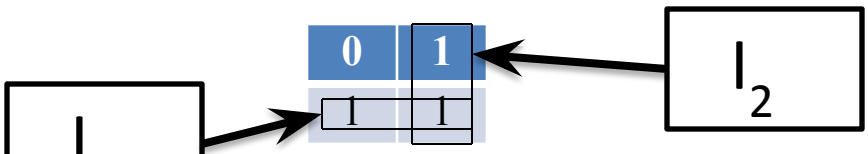

Рисунок 21

Подставим в поля значения *y* как показано на рисунке 21.

$$I_1 = m_2 + m_3 = x_1 \cdot \overline{x_2} + x_1 \cdot x_2 = x_1$$

$$I_2 = m_1 + m_3 = \overline{x_1} \cdot x_2 + x_1 \cdot x_2 = x_2$$

$$y = I_1 + I_2 = x_1 + x_2$$

Карта Карно для трех переменных:

$$y = \overline{x_1} \cdot x_2 \cdot \overline{x_3} + \overline{x_1} \cdot x_2 \cdot x_3 + x_1 \cdot x_2 \cdot \overline{x_3} + x_1 \cdot x_2 \cdot x_3$$

	$\overline{x_2} \cdot \overline{x_3}$	$\overline{x_2} \cdot x_3$	$x_2 \cdot x_3$	$x_2 \cdot \overline{x_3}$
$\overline{x_1}$			1	1
x_1			1	1

I

Необходимо убрать те переменные, которые в зоне импликанта меняют свое значение.

$$y=x_2.$$

Этот метод работает, когда в каждое слагаемое входят все переменные.

Пример – Построение карты Карно для трех переменных.

$$y = x_1 \cdot x_2 \cdot x_3 + x_1 \cdot x_3 + x_1 \cdot \overline{x_3} \cdot \overline{x_2} + \overline{x_1} \cdot \overline{x_2}$$

Таблица 13 – Таблица истинности

x_1	x_2	x_3	y
0	0	0	1
0	0	1	1
0	1	0	0
0	1	1	0
1	0	0	1
1	0	1	1
1	1	0	0
1	1	1	1

$$y = \overline{x_1} \cdot \overline{x_2} \cdot \overline{x_3} + \overline{x_1} \cdot \overline{x_2} \cdot x_3 + x_1 \cdot \overline{x_2} \cdot \overline{x_3} + x_1 \cdot \overline{x_2} \cdot x_3 + x_1 \cdot x_2 \cdot x_3$$

	$\overline{x2} \cdot \overline{x3}$	$\overline{x2} \cdot x3$	$x2 \cdot x3$	$x2 \cdot \overline{x3}$
$\overline{x1}$	1	1		
$x1$	1	1	1	

I_1

I_2

$$y = \overline{x_2} + x_1 \cdot x_3$$

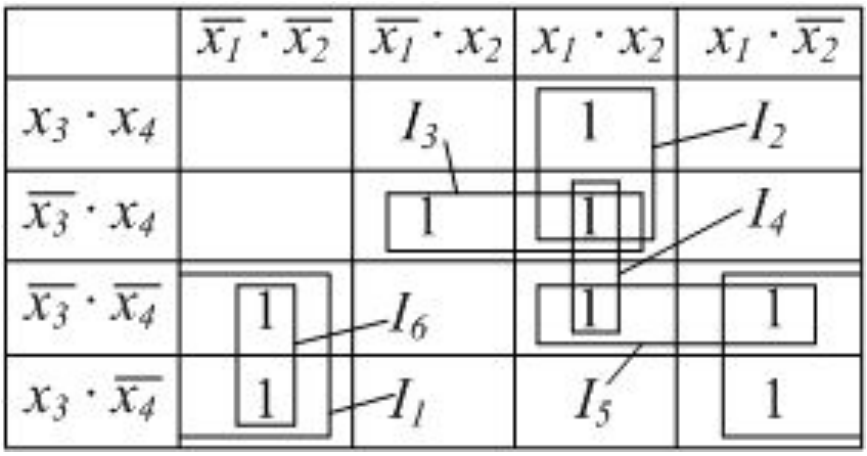

Карта Карно для четырех переменных:

$$y = \overline{x_1} \cdot \overline{x_2} \cdot \overline{x_3} \cdot \overline{x_4} + \overline{x_1} \cdot \overline{x_2} \cdot x_3 \cdot \overline{x_4} + \overline{x_1} \cdot x_2 \cdot \overline{x_3} \cdot x_4 +$$
$$+ x_1 \cdot \overline{x_2} \cdot \overline{x_3} \cdot \overline{x_4} + x_1 \cdot \overline{x_2} \cdot x_3 \cdot \overline{x_4} + x_1 \cdot x_2 \cdot \overline{x_3} \cdot \overline{x_4} +$$
$$+ x_1 \cdot x_2 \cdot \overline{x_3} \cdot x_4 + x_1 \cdot x_2 \cdot x_3 \cdot x_4.$$

Некоторые комментарии к использованию карт Карно:

1)

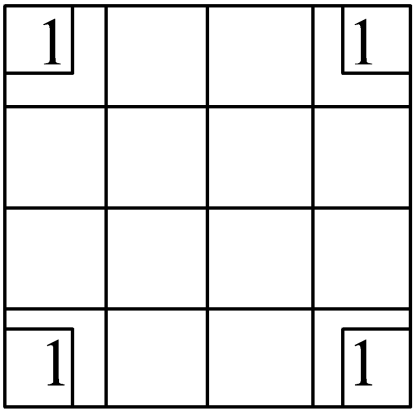

Рисунок 22

Края карты можно состыковывать как показано на рисунке 22.

2) Необходимо образовывать как можно большие области, тогда логика будет проще.

3)

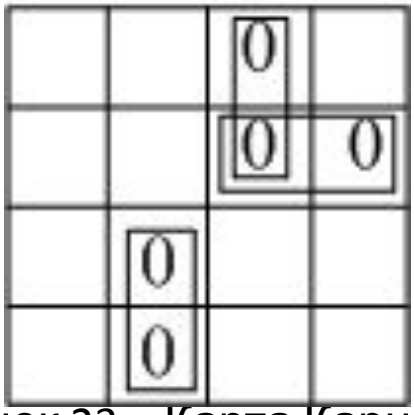

Рисунок 23 – Карта Карно для СКНФ

Методом карт Карно можно пользоваться для решения СКНФ,тогда в полях нужно указывать логический ноль как показано на рисунке 23.

2.5 Основные правила построения схем по уравнениям алгебры логики

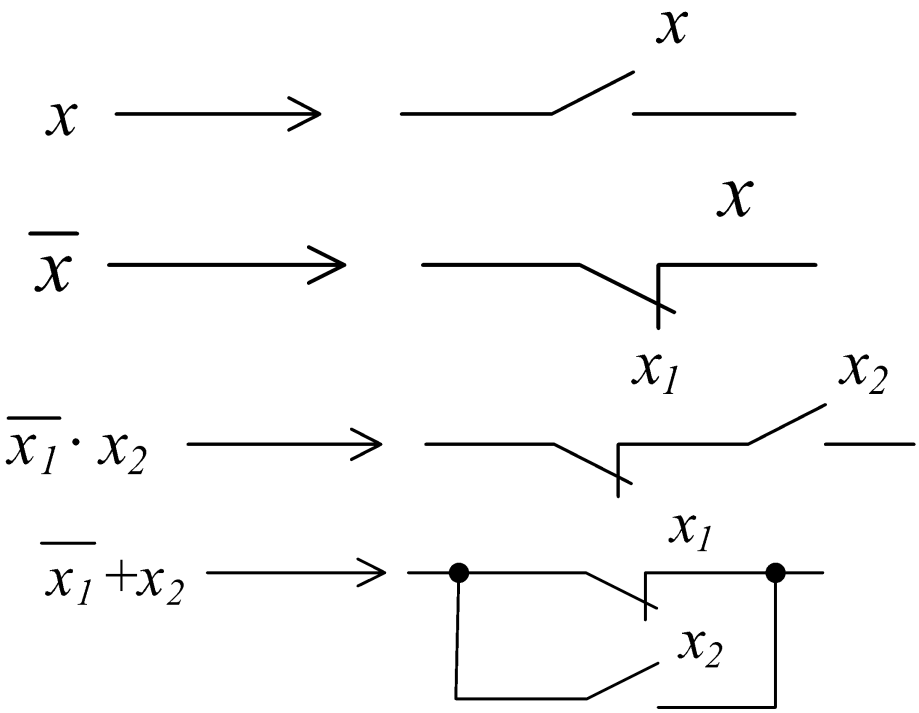

Рисунок 24 – Правила построения схем

Правила построения релейных схем:

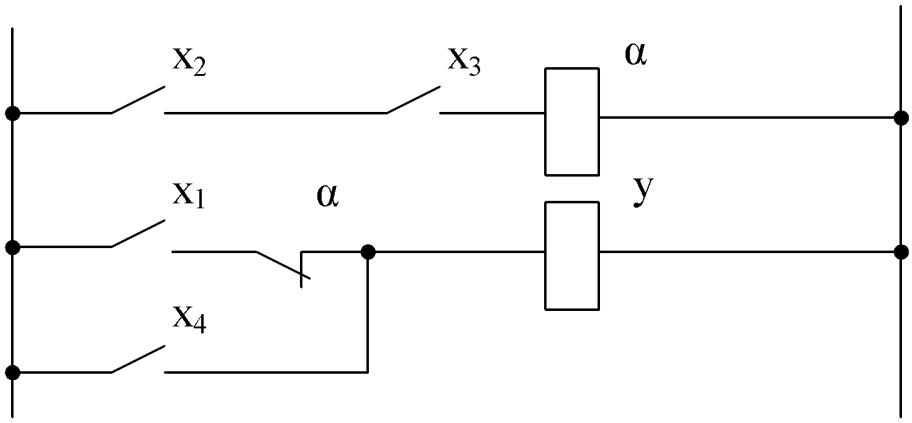

Рисунок 25 – Схема с использованием промежуточного реле

Комментарий ко второму правилу:

$$y = x_1 \cdot \overline{x_2 \cdot x_3} + x_4$$

$$\alpha = x_2 \cdot x_3 \Rightarrow y = x_1 \cdot \overline{\alpha} + x_4$$

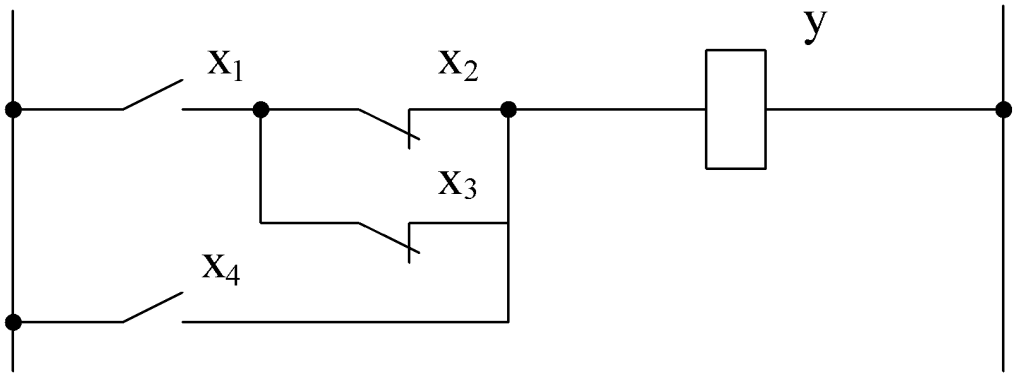

Рисунок 26 – Схема без использования промежуточного реле

$$\overline{x_2 \cdot x_3} = \overline{x_2} + \overline{x_3}$$

$$y = x_1 \cdot (\overline{x_2} + \overline{x_3}) + x_4$$

Правила построения бесконтактных схем:

1) Исходное логическое уравнение необходимо привести к виду, состоящему только из элементарных логических операций (“И”, “ИЛИ”, “НЕ”) и минимизировать.
2) Очень часто управляющая схема должна быть построена на основе элементарной базы одного типа (“И-НЕ”, “ИЛИ-НЕ”), тогда исходное уравнение необходимо преобразовать в уравнение, содержащее только это элемент.
3)

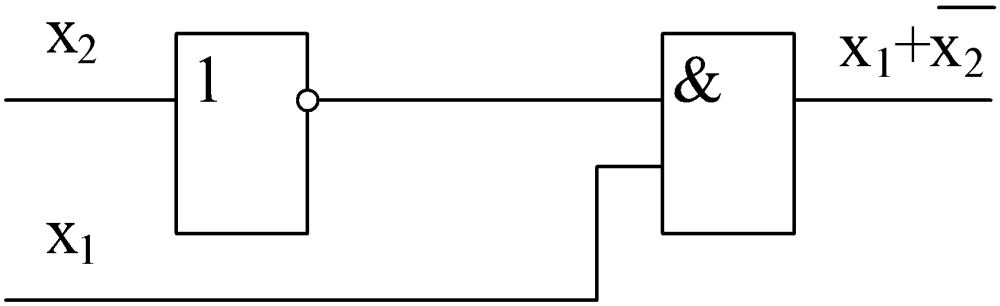

Рисунок 27 – Принципиальная схема

Каждой элементарной логической операции в уравнении в принципиальной схеме соответствует логический элемент, реализующий эту операцию.

4) При многократной входимости в уравнение элементарных логических функций друг в друга начертание схемы следует начинать от последней внутренней входимости и заканчивать – внешней.

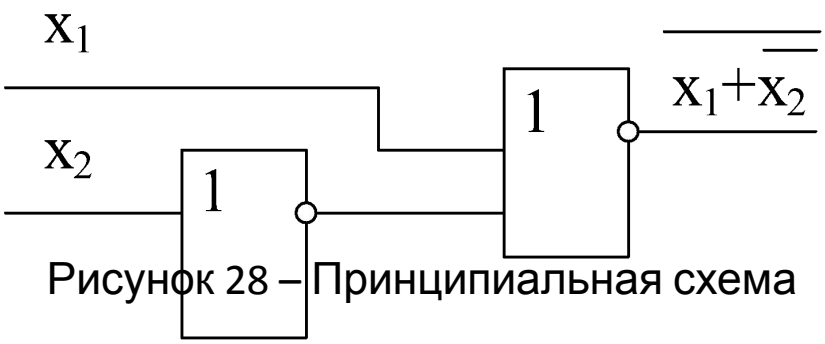

Рисунок 28 – Принципиальная схема

$$y = \overline{x_1 + \overline{x_2}}$$

Примеры

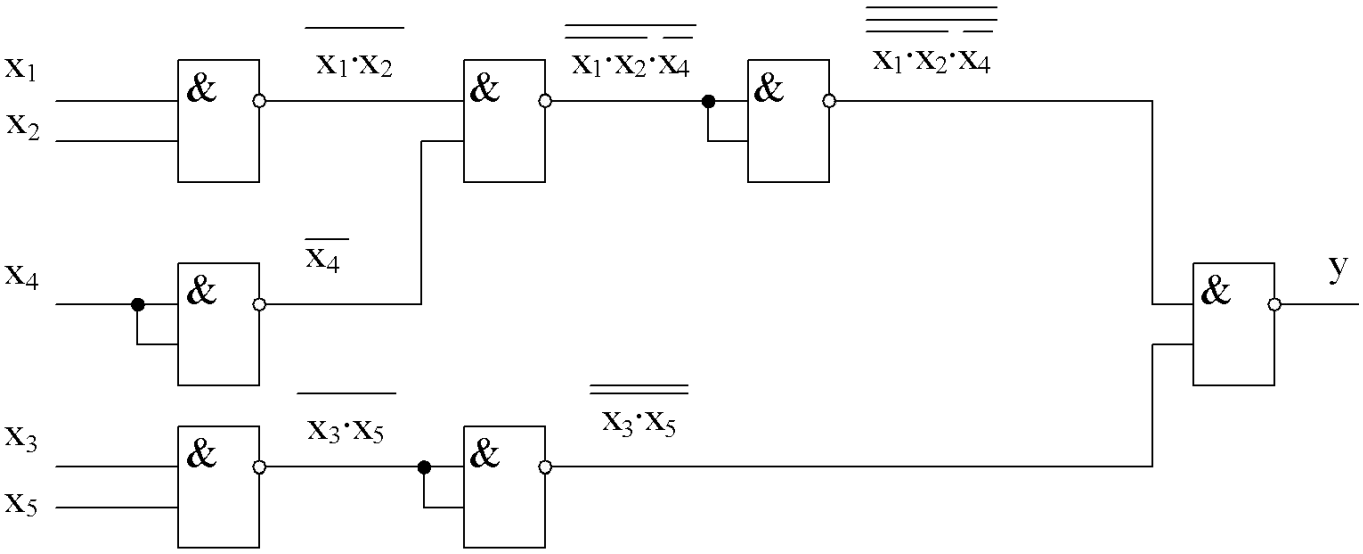

Рисунок 29 – Принципиальная схема

1 Дана функция

$$y = x_1 \cdot x_2 + \overline{x_3} + x_4 + \overline{x_5}$$

Необходимо реализовать схему на элементах “И-НЕ”

$$y = \overline{x_1 \cdot x_2}$$

Закон Де Моргана

$$y = \overline{\overline{(x_1 \cdot x_2 + x_4)}} + \overline{\overline{(\overline{x_3} + \overline{x_5})}},$$

$$y = \overline{\overline{x_1 \cdot x_2} \cdot \overline{x_4}} + \overline{\overline{\overline{x_3} \cdot \overline{x_5}}},$$

$$y = \overline{\overline{\overline{x_1 \cdot x_2} \cdot \overline{x_4}} \cdot x_3 \cdot x_5}.$$

Допустим имеются в наличии только элементы “2 И-НЕ” (двухвходовые элементы “И-НЕ”).

$$y = \overline{\overline{\overline{\overline{x_1 \cdot x_2} \cdot \overline{x_4}} \cdot \overline{\overline{x_3} \cdot \overline{x_5}}}}$$

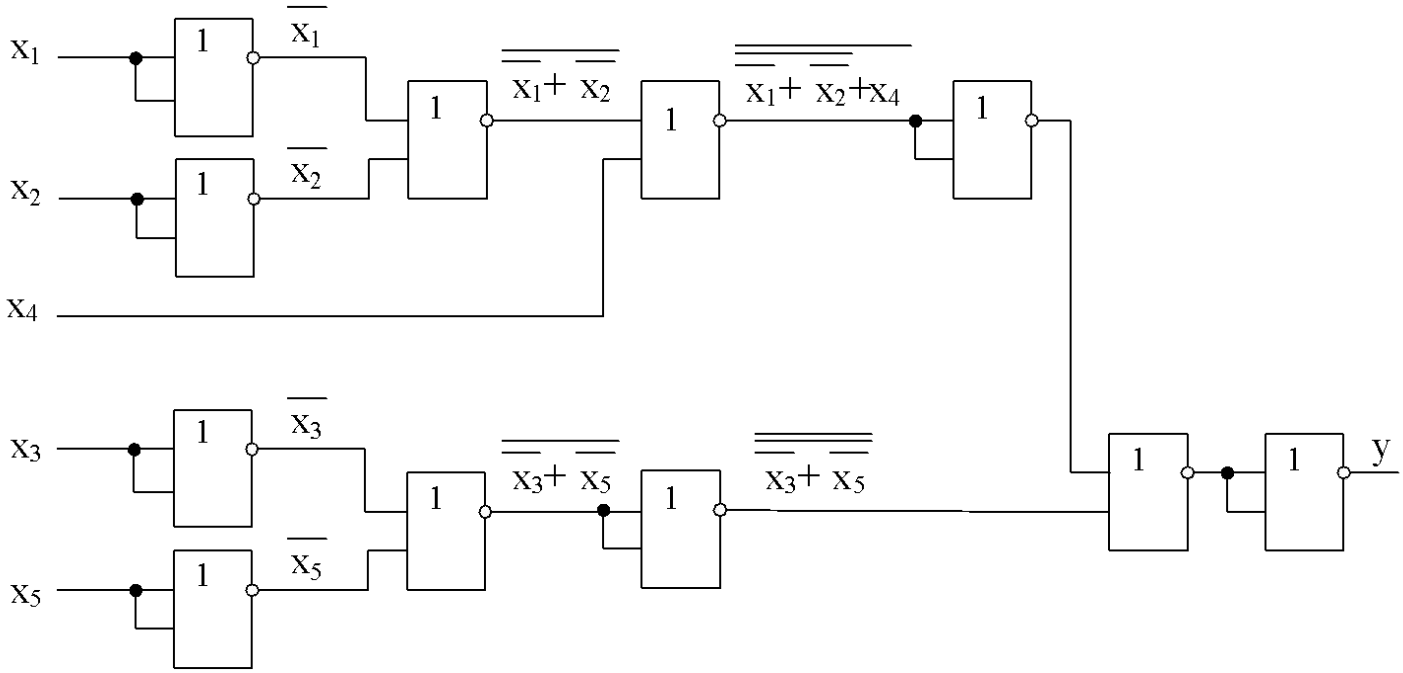

Рисунок 30 – Принципиальная схема

2 Дана функция

$$y = x_1 \cdot x_2 + \overline{x_3} + x_4 + \overline{x_5}$$

Реализовать схему на элементах «2ИЛИ-НЕ».

$$y = \overline{\overline{x_1 \cdot x_2}} + \overline{x_3} + x_4 + \overline{x_5},$$

$$y = \overline{\overline{x_1} + \overline{x_2}} + \overline{x_3} + x_4 + \overline{x_5},$$

$$y = \overline{\overline{\overline{\overline{x_1} + \overline{x_2}} + x_4 + \overline{\overline{x_3} + \overline{x_5}}}}.$$

2.

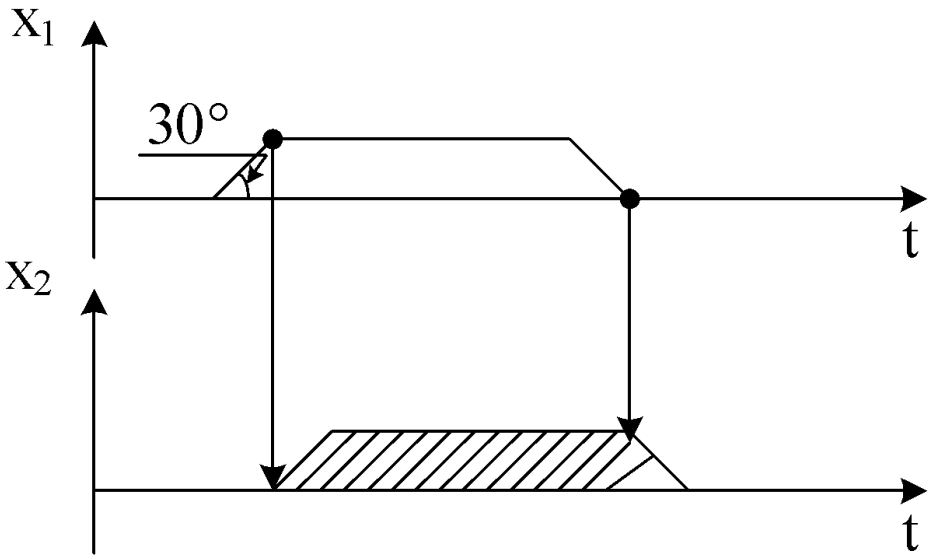

Рисунок 31 – Циклограмма

6 Графическая формулизация работы электроавтоматики

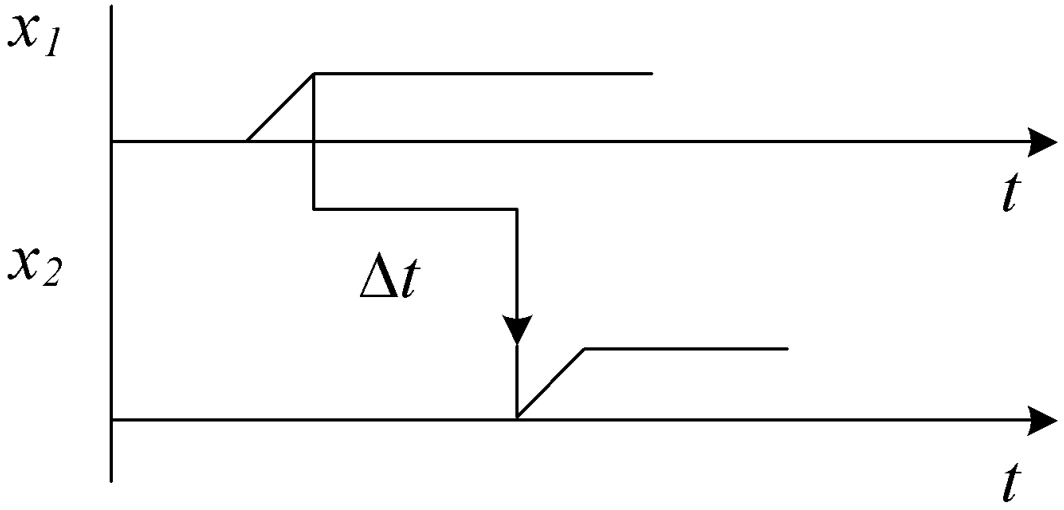

Рисунок 32 – Циклограмма с временной задержкой

Примеры

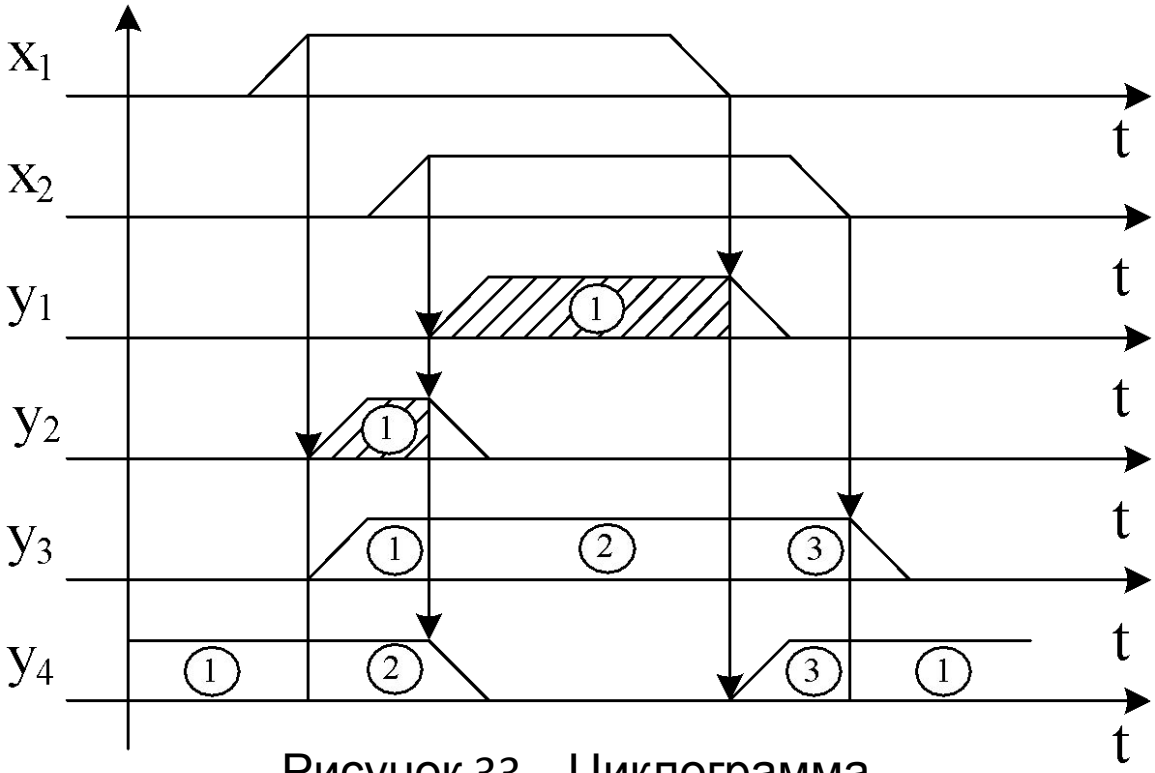

Рисунок 33 – Циклограмма

1 По циклограмме, представленной на рисунке 33 составить логические уравнения.

$$y_1 = x_1 \cdot x_2,$$

$$y_2 = x_1 \cdot \overline{x_2},$$

$$y_3 = x_1 \cdot \overline{x_2} + x_1 \cdot x_2 + \overline{x_1} \cdot x_2 = x_1 + x_2,$$

$$y_4 = \overline{x_1} \cdot \overline{x_2} + x_1 \cdot \overline{x_2} + \overline{x_1} \cdot x_2 = \overline{x_1} + \overline{x_2}.$$

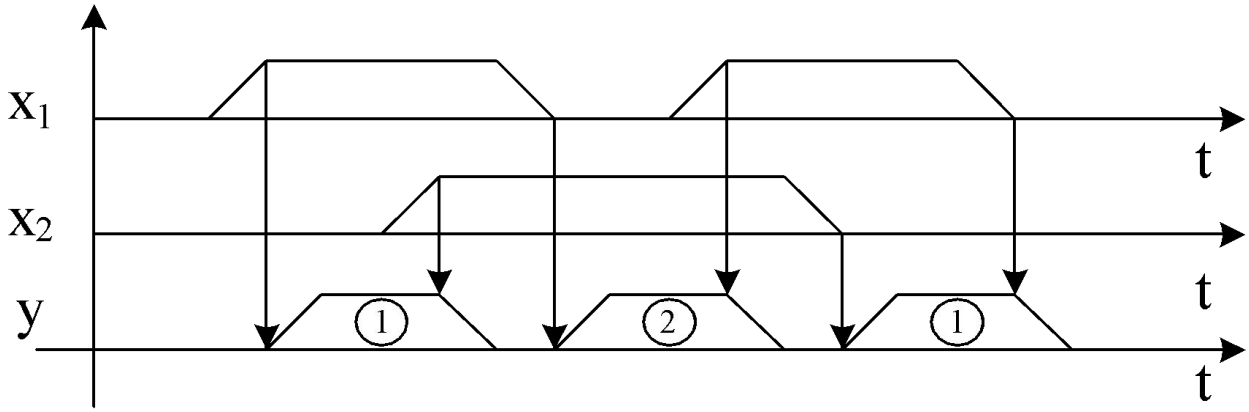

Рисунок 34 – Циклограмма

2 По циклограмме, представленной на рисунке 34 составить логическое уравнение.

$$y = x_1 \cdot \overline{x_2} + \overline{x_1} \cdot x_2 = x_1 \not\longleftrightarrow x_2 .$$

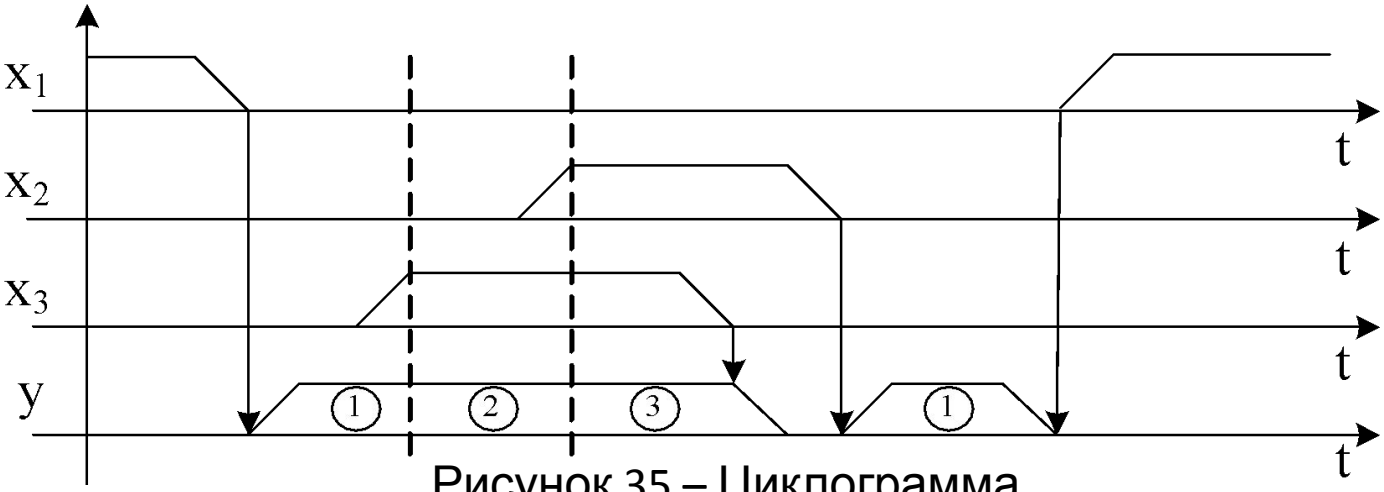

Рисунок 35 – Циклограмма

3 По циклограмме, представленной на рисунке 35 составить логическое уравнение.

$$y = \overline{x_1} \cdot \overline{x_2} \cdot \overline{x_3} + \overline{x_1} \cdot \overline{x_2} \cdot x_3 + \overline{x_1} \cdot x_2 \cdot x_3 = \overline{x_1} \cdot x_3 + \overline{x_1} \cdot \overline{x_2} = \overline{x_1} \cdot (x_3 + \overline{x_2})$$

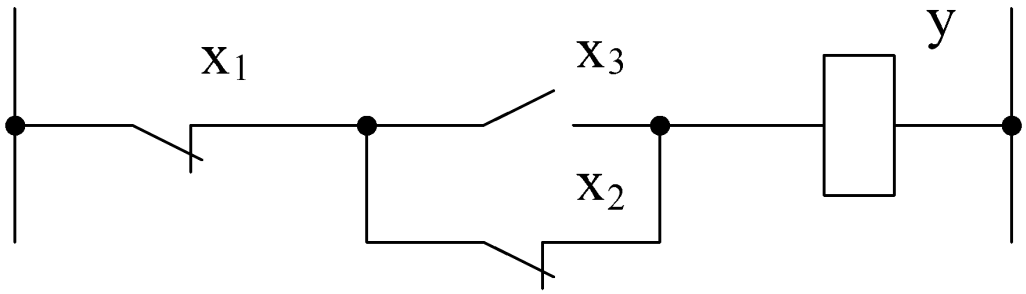

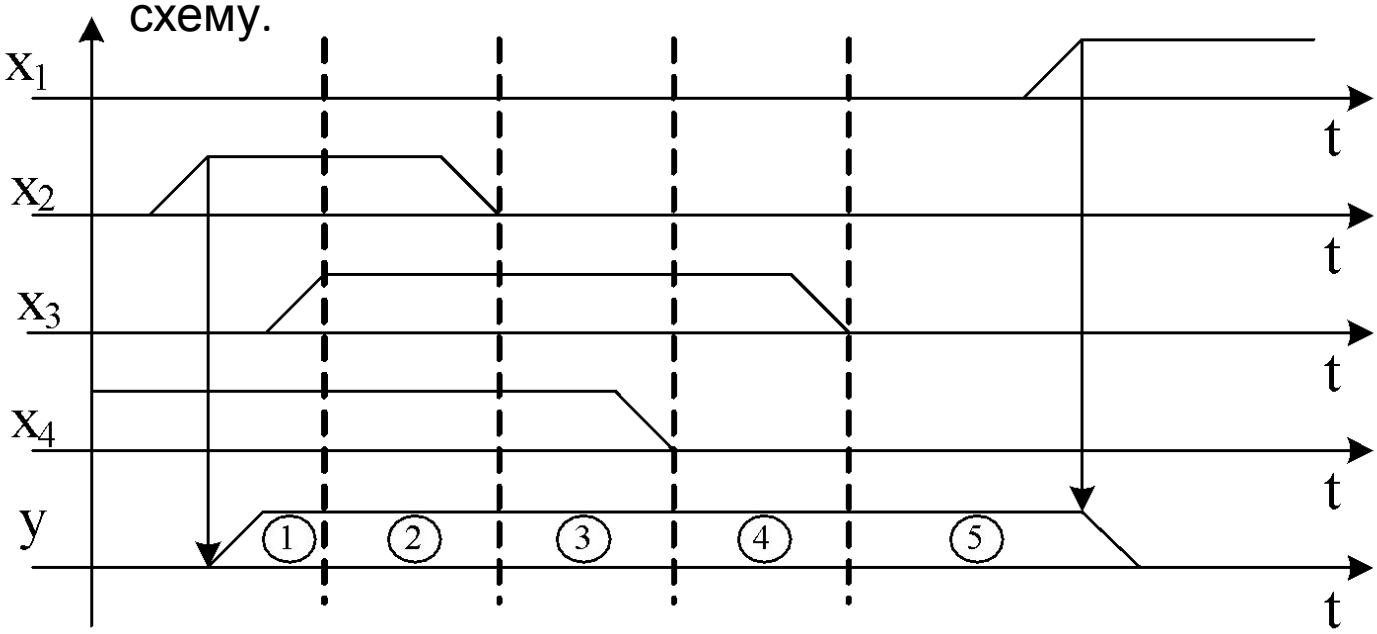

Рисунок 37 – Циклограмма

4 Решить циклограмму, построить уравнение, минимизировать, построить релейно-контакторную схему.

$$y = \overline{x_1} \cdot x_2 \cdot \overline{x_3} \cdot x_4 + x_1 \cdot x_2 \cdot x_3 \cdot x_4 + x_1 \cdot x_2 \cdot x_3 \cdot x_4 +$$

$$+ \overline{x_1} \cdot \overline{x_2} \cdot x_3 \cdot \overline{x_4} + \overline{x_1} \cdot \overline{x_2} \cdot \overline{x_3} \cdot \overline{x_4}.$$

	$\overline{x_3} \cdot x_4$	$x_3 \cdot x_4$	$x_3 \cdot \overline{x_4}$	$\overline{x_3} \cdot \overline{x_4}$
x_2	1 (1)	1 (2)		
$\overline{x_2}$		1 (3)	1 (4)	1 (5)

$$y = \overline{x_1} \cdot (x_2 \cdot x_4 + x_3 \cdot x_4 + \overline{x_2} \cdot \overline{x_4}).$$

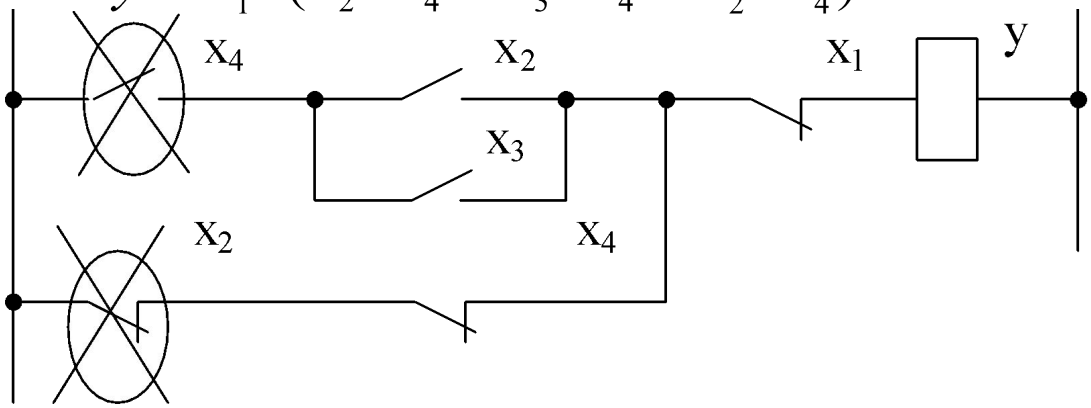

Примеры

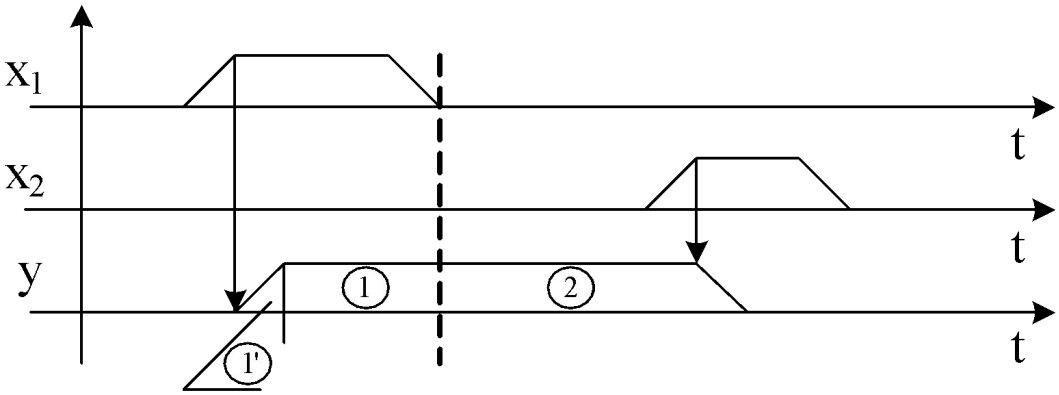

Рисунок 39 – Циклограмма

1 Решить циклограмму.

$$y = x_1 \cdot \overline{x_2} + \overline{x_1} \cdot \overline{x_2}.$$

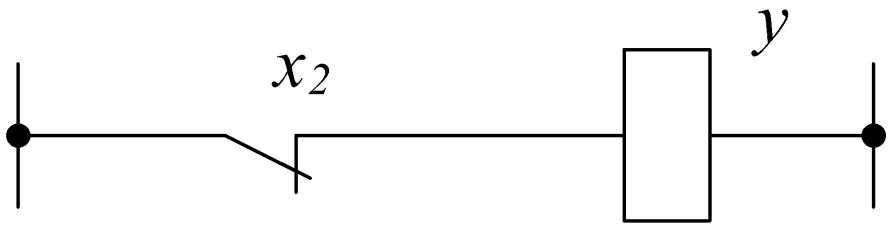

Рисунок 40 – Релейно-контакторная схема

$$y = x_1 \cdot \overline{x_2} + x_1 \cdot \overline{x_2} \cdot y + \overline{x_1} \cdot \overline{x_2} \cdot y = x_1 \cdot \overline{x_2} + \overline{x_2} \cdot y = \overline{x_2} \cdot (x_1 + y).$$

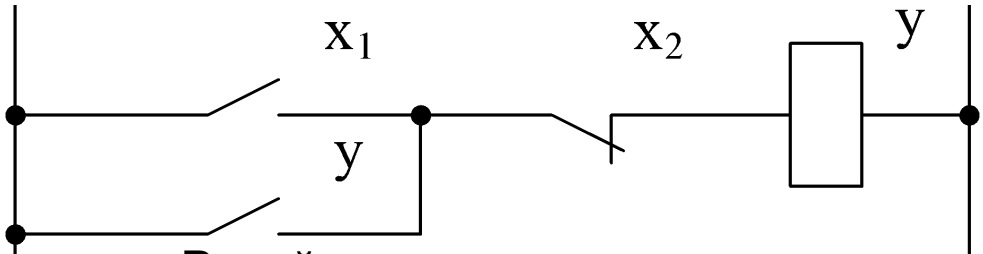

Рисунок 41 – Релейно-контакторная схема после введения в циклограмму дополнительной подзоны

$$y = (S + y) \cdot \overline{R}$$

$$y = (S + y) \cdot R$$

где *S – set* – установка;

R – Reset – сброс.

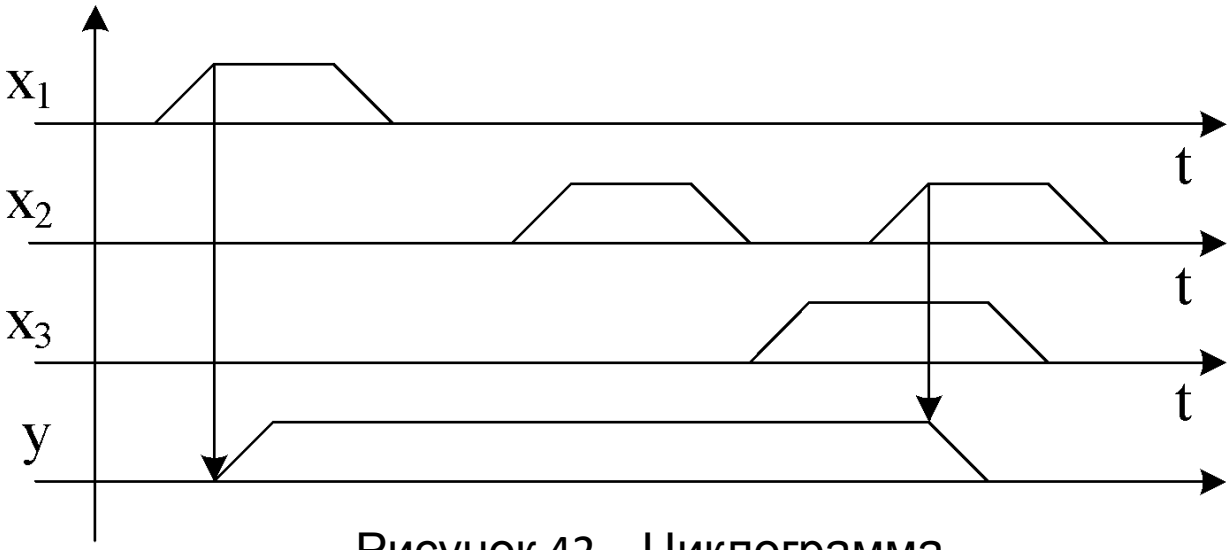

Рисунок 42 – Циклограмма

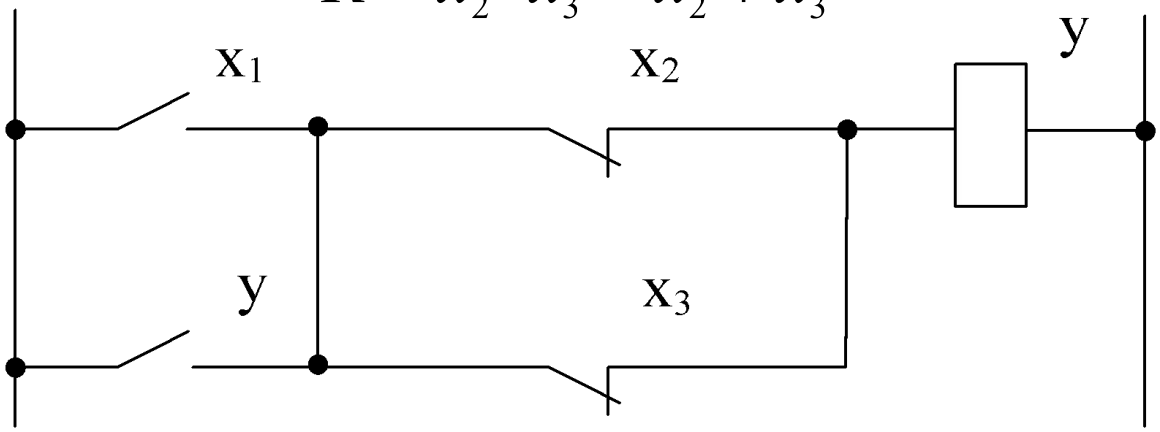

2 Решить циклограмму.

$$S = x_1,$$

$$R = x_2 \cdot x_3$$

$$y = (x_1 + y) \cdot (\overline{x_2} + \overline{x_3}),$$

$$\overline{R} = \overline{x_2 \cdot x_3} = \overline{x_2} + \overline{x_3}$$

В некоторых случаях для решения задач применяется введение промежуточного сигнала.

Примеры

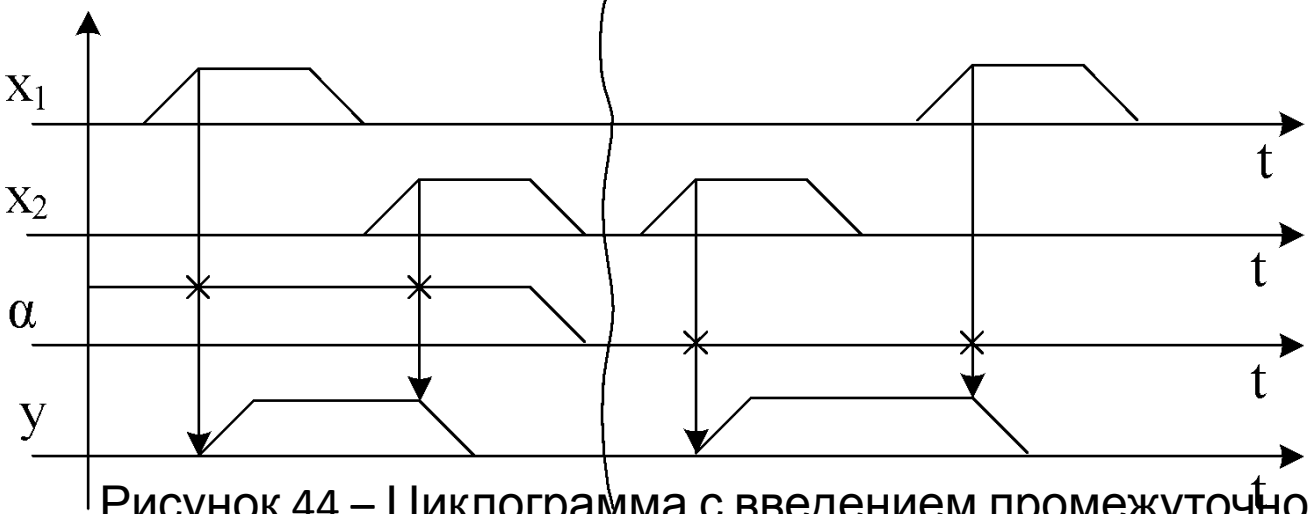

Рисунок 44 – Циклограмма с введением промежуточного сигнала

1 Решить циклограмму, изображенную на рисунке 44.

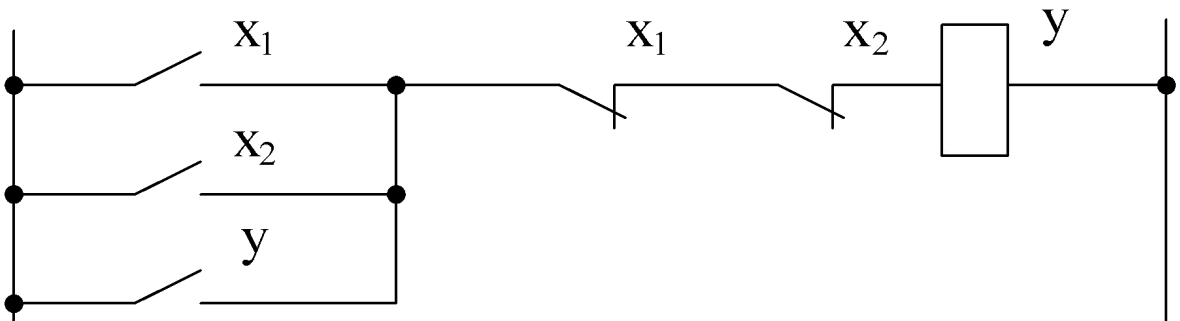

Рисунок 45 – Релейно-контакторная схема после введения промежуточного сигнала

$$S = x_1 + x_2,$$

$$R = x_2 + x_1$$

$$\overline{R} = \overline{x_1 + x_2} = \overline{x_1} \cdot \overline{x_2}$$

$$S = x_1 \cdot \alpha + x_2 \cdot \overline{\alpha},$$

$$R = x_1 \cdot \overline{\alpha} + x_2 \cdot \alpha,$$

$$\overline{R} = \overline{x_1 \cdot \overline{\alpha} + x_2 \cdot \alpha} = \overline{x_1 \cdot \overline{\alpha}} \cdot \overline{x_2 \cdot \alpha} = (\overline{x_1} + \alpha) \cdot (\overline{x_2} + \overline{\alpha}),$$

$$y = (x_1 \cdot \alpha + x_2 \cdot \overline{\alpha} + y) \cdot (\overline{x_1} + \alpha) \cdot (\overline{x_2} + \overline{\alpha}),$$

где α – промежуточный сигнал.

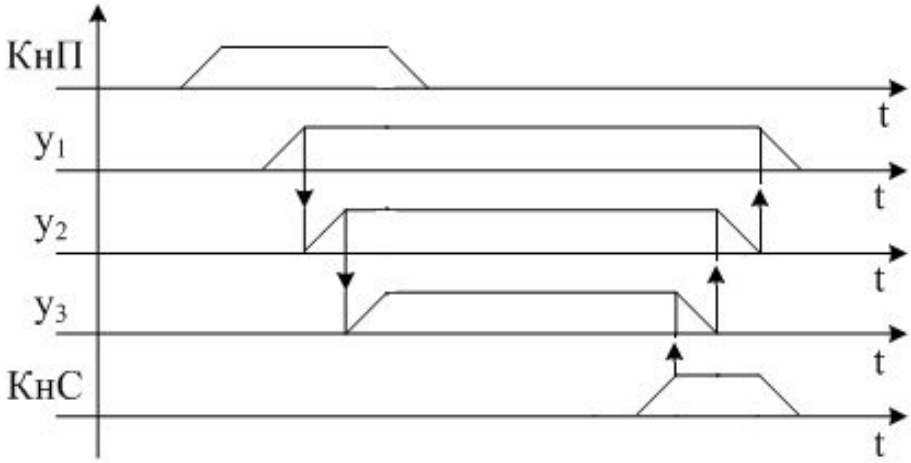

Рисунок 46 – Циклограмма

2 Создать схему, обеспечивающую прямую последовательность включения сигналов в начале цикла и обратную при его окончании.

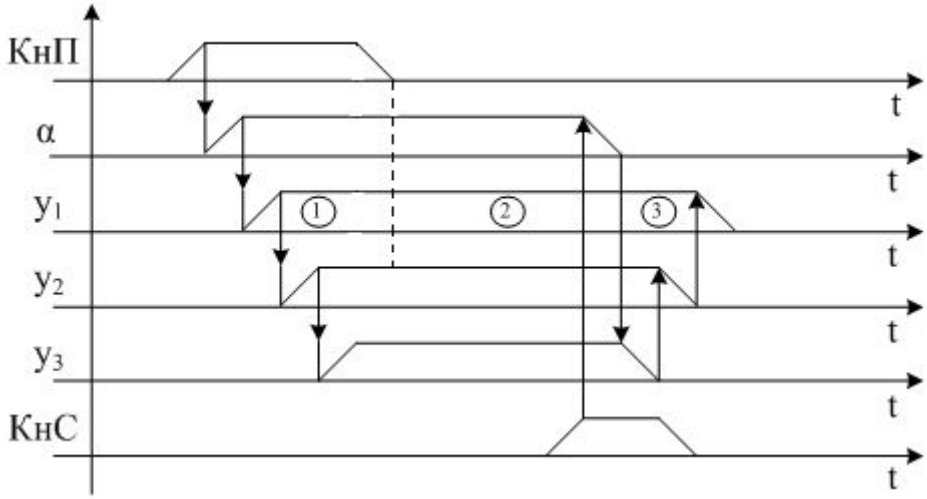

Рисунок 47 – Циклограмма с использованием промежуточного сигнала

$$\alpha = (КнП + \alpha) \cdot \overline{КнС}$$

$$y_1 = \alpha + y_2$$

$$y_2 = y_1 \cdot \alpha + y_3$$

$$y_3 = y_2 \cdot \alpha$$

где *КнП* – кнопка пуск,

КнС – кнопка стоп.

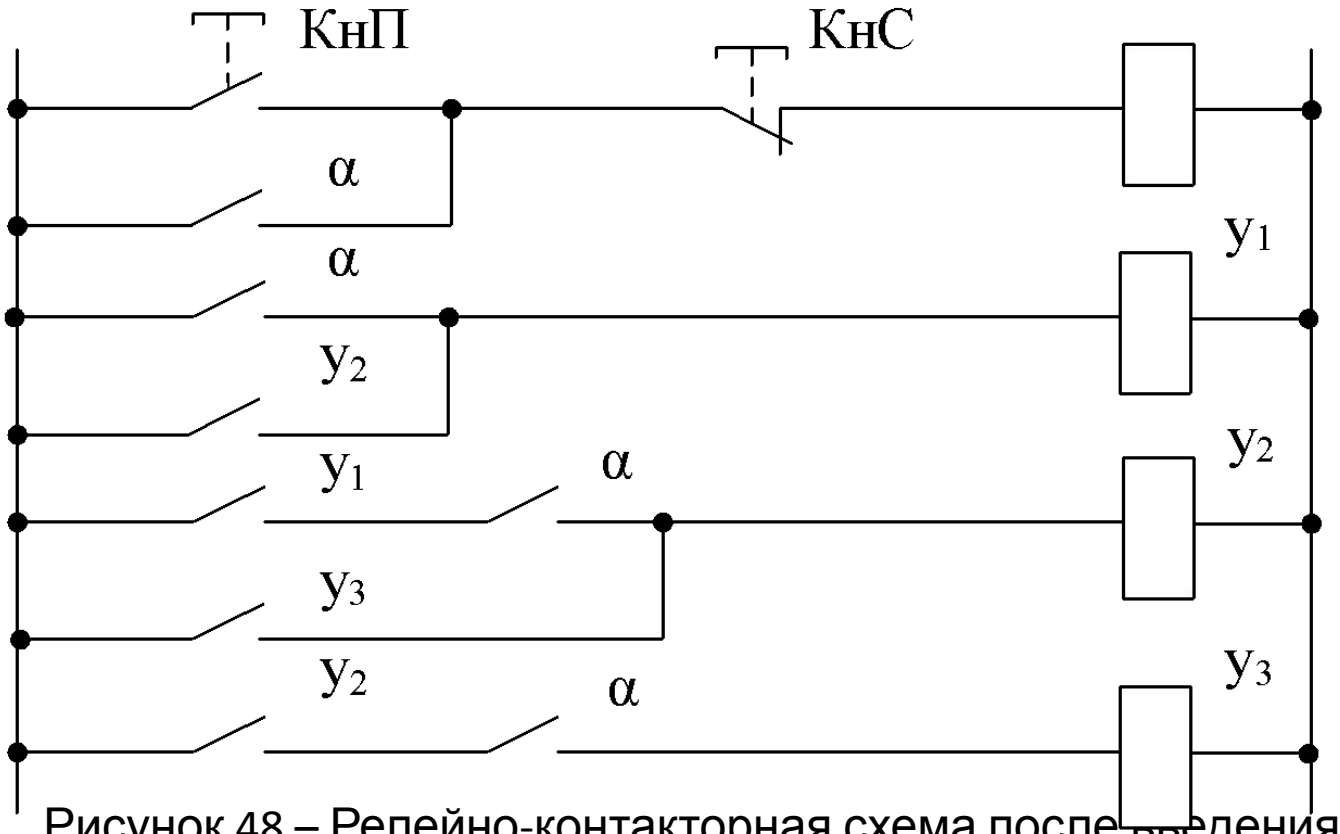

Рисунок 48 – Релейно-контакторная схема после введения в циклограмму промежуточного сигнала

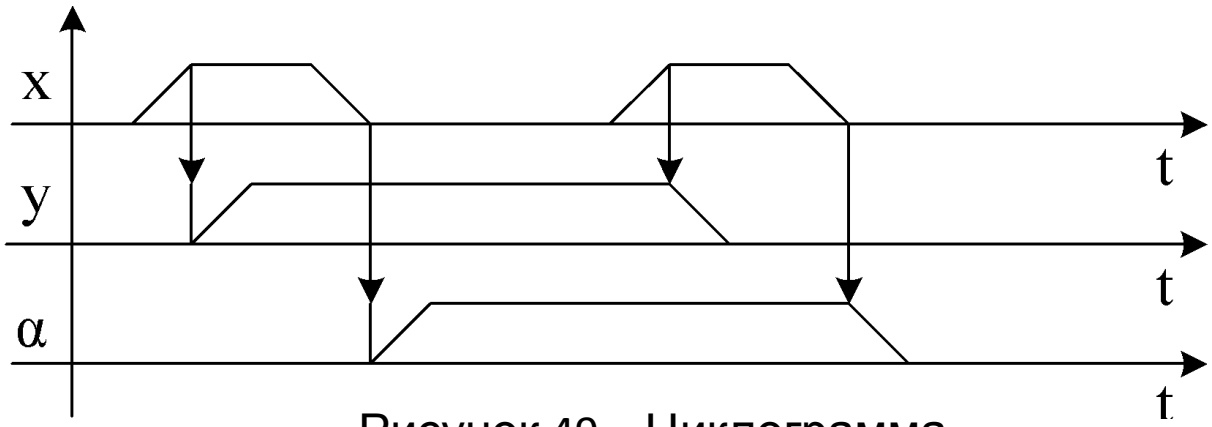

Рисунок 49 – Циклограмма

3 Счетная схема.

Для выходного сигнала *y* записываем следующие уравнения:

$$S = x \cdot \overline{\alpha}$$

$$R = x \cdot \alpha$$

$$\overline{R} = \overline{x \cdot \alpha} = \overline{x} + \overline{\alpha}$$

Для промежуточного сигнала *α* записываем следующие уравнения:

$$S = \overline{x} \cdot y$$

$$S = \overline{x} \cdot y$$

$$\overline{R} = \overline{\overline{x} \cdot \overline{y}} = x + y$$

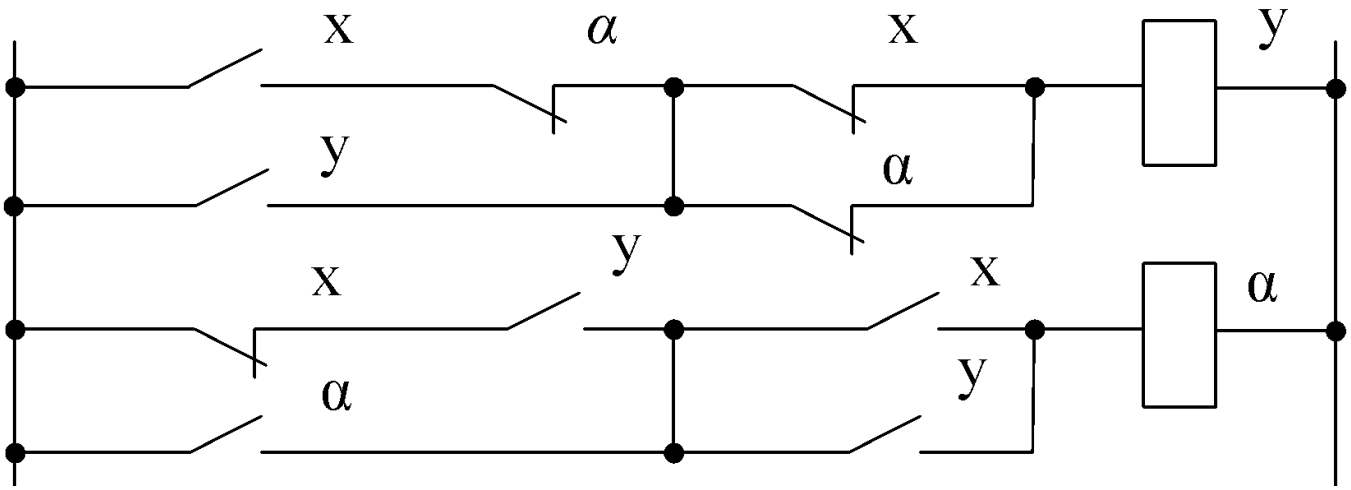

Рисунок 50 – Релейно-контакторная схема

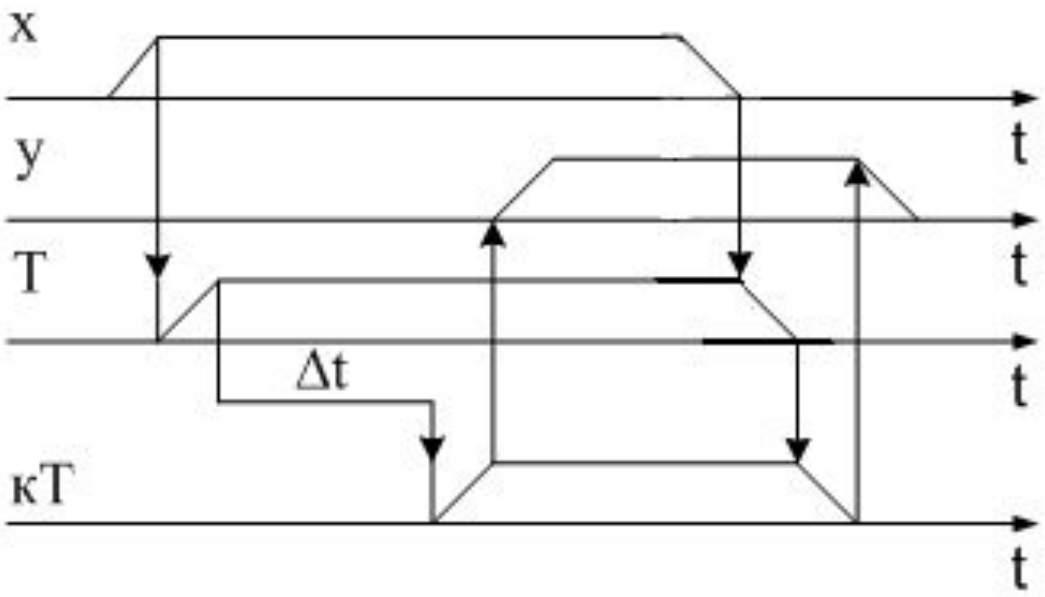

Рисунок 51 – Циклограмма с выдержкой времени при включении

$$T = x$$

$$y = кT,$$

где *T* – реле времени,

кT – кнопка с выдержкой времени.

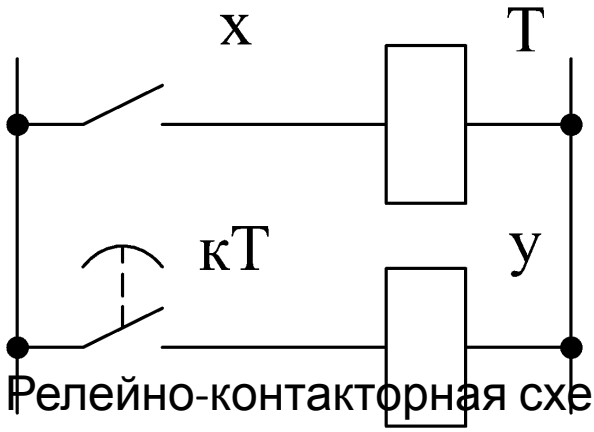

Рисунок 52 – Релейно-контакторная схема с выдержкой времени при включении

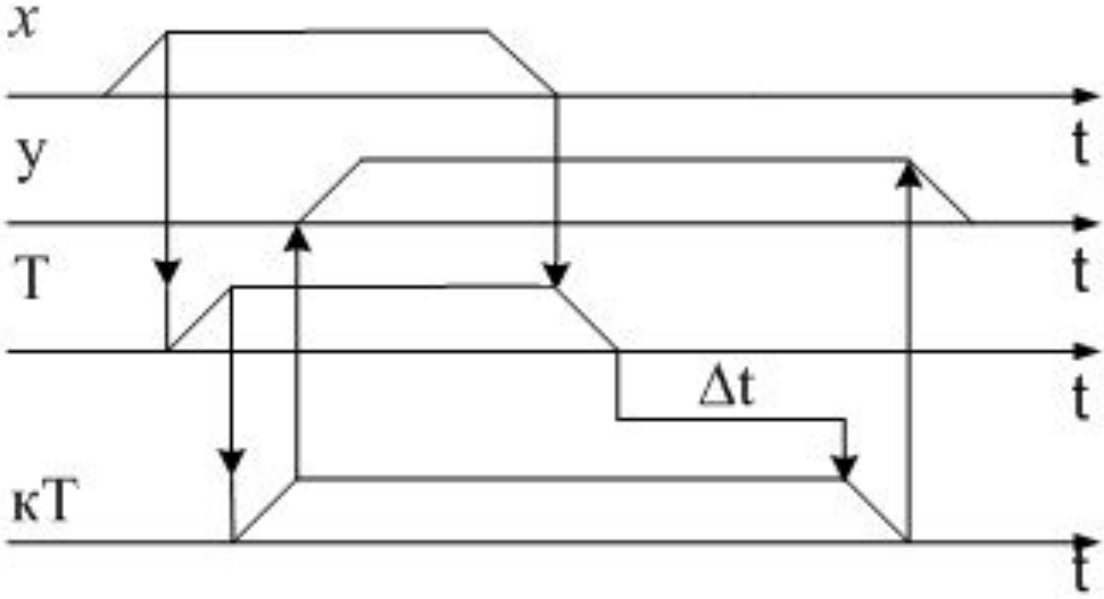

Рисунок 53 – Циклограмма с задержкой на выключение

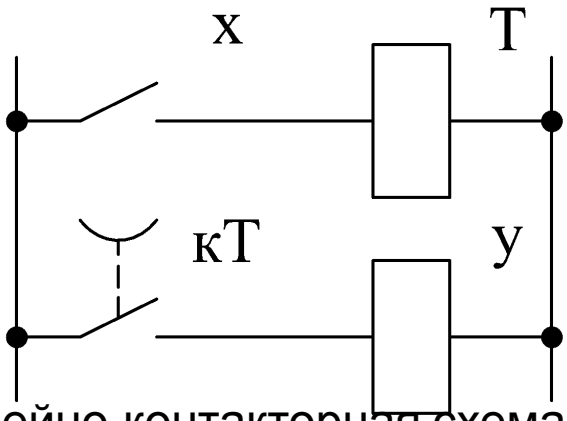

Рисунок 54 – Релейно-контакторная схема с задержкой на включение

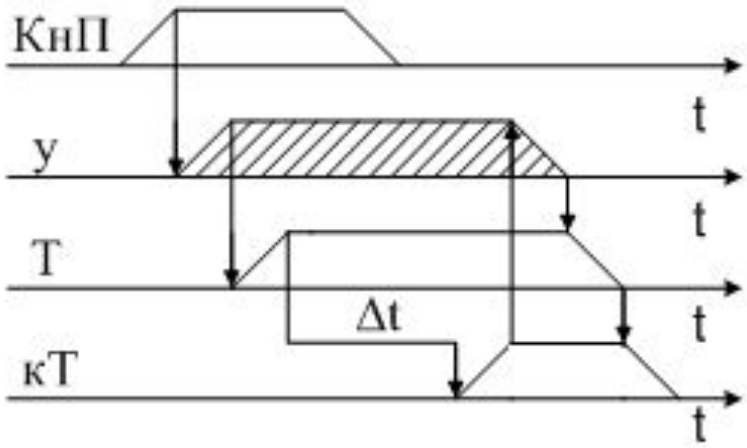

Рисунок 55 – Циклограмма одновибратора

$$y = (КнП + y) \cdot \overline{КТ}$$

Т=у

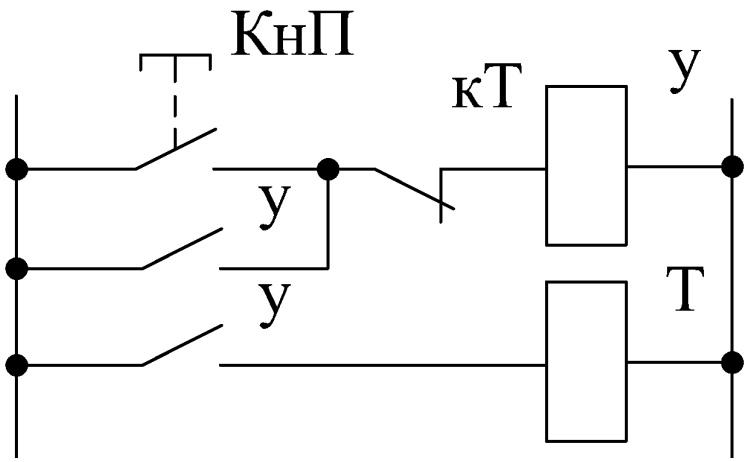

Рисунок 56 – Релейно-контакторная схема одновибратора

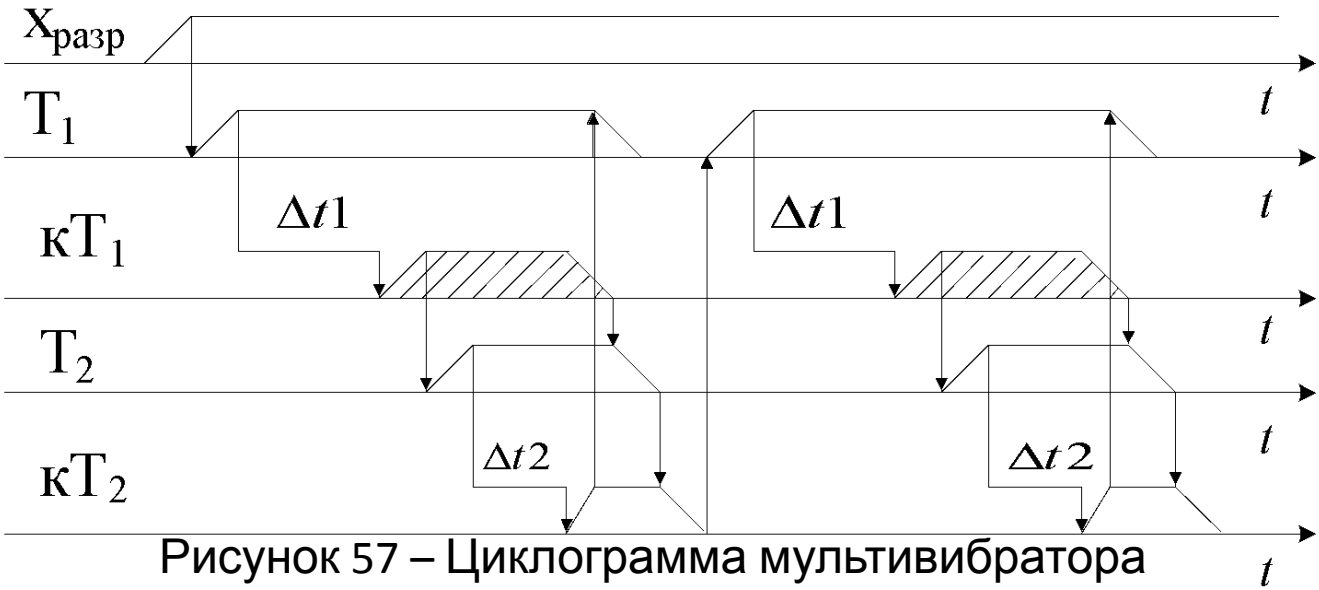

Рисунок 57 – Циклограмма мультивибратора

$$T1 = x_{разр} \cdot \overline{KT2}$$

$$T2 = x_{разр} \cdot KT1$$

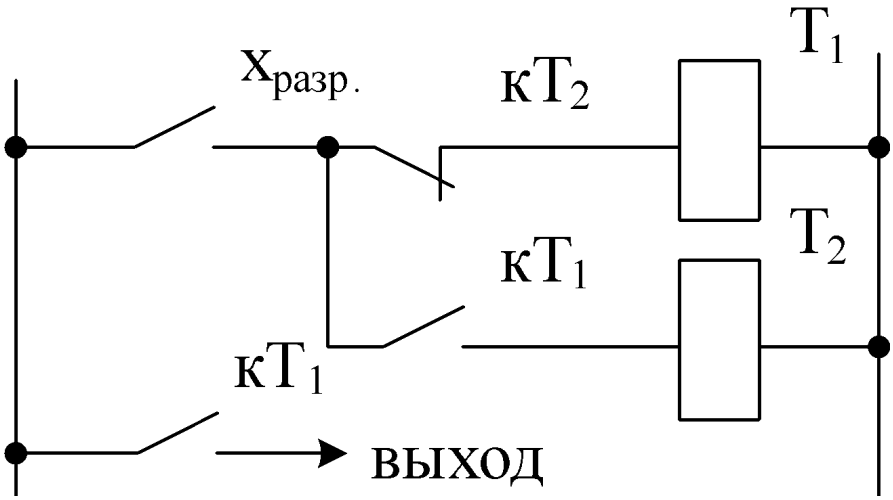

Рисунок 58 – Релейно-контакторная схема мультивибратора

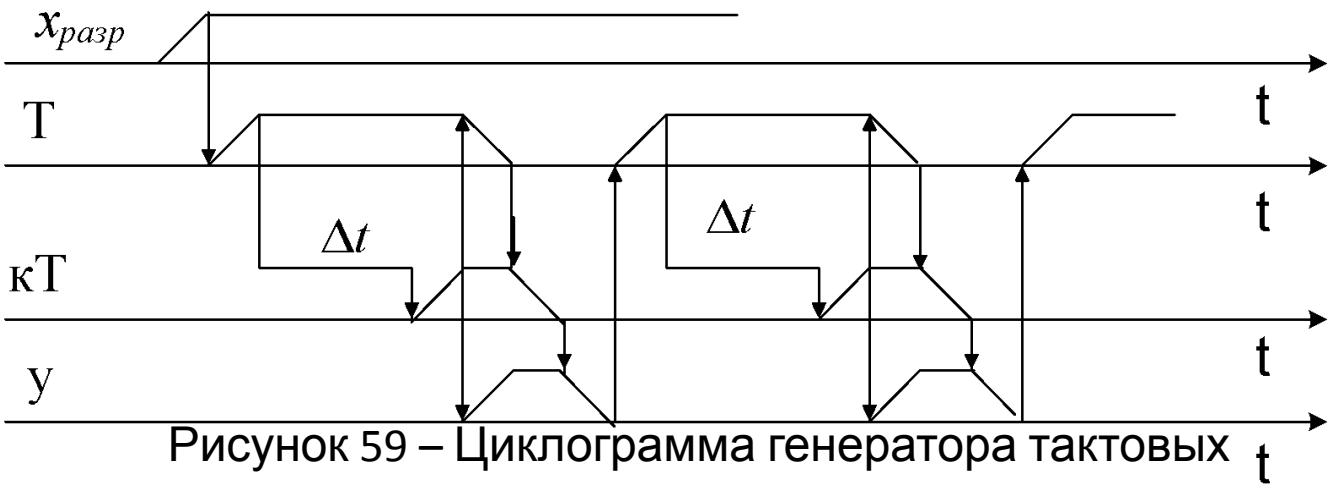

Рисунок 59 – Циклограмма генератора тактовых импульсов

2.7 Примеры проектирования дискретных устройств электроавтоматики

1)

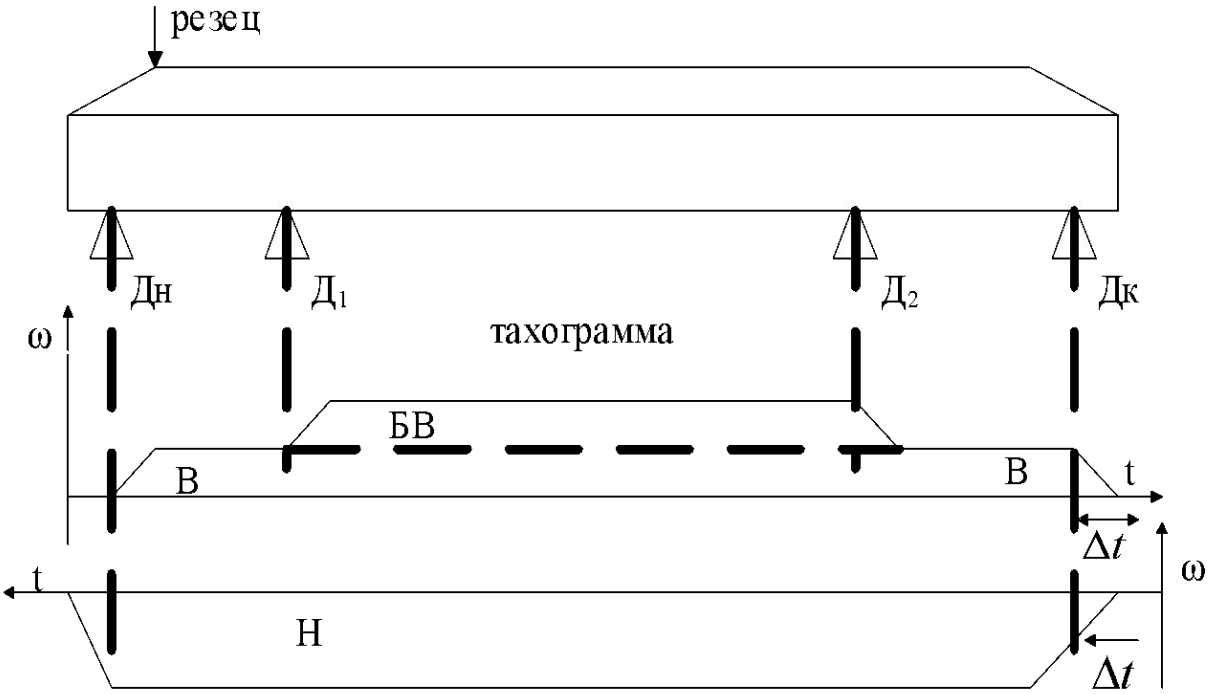

Рисунок 60 – Схема продольно-строгального станка

Продольно-строгальный станок.

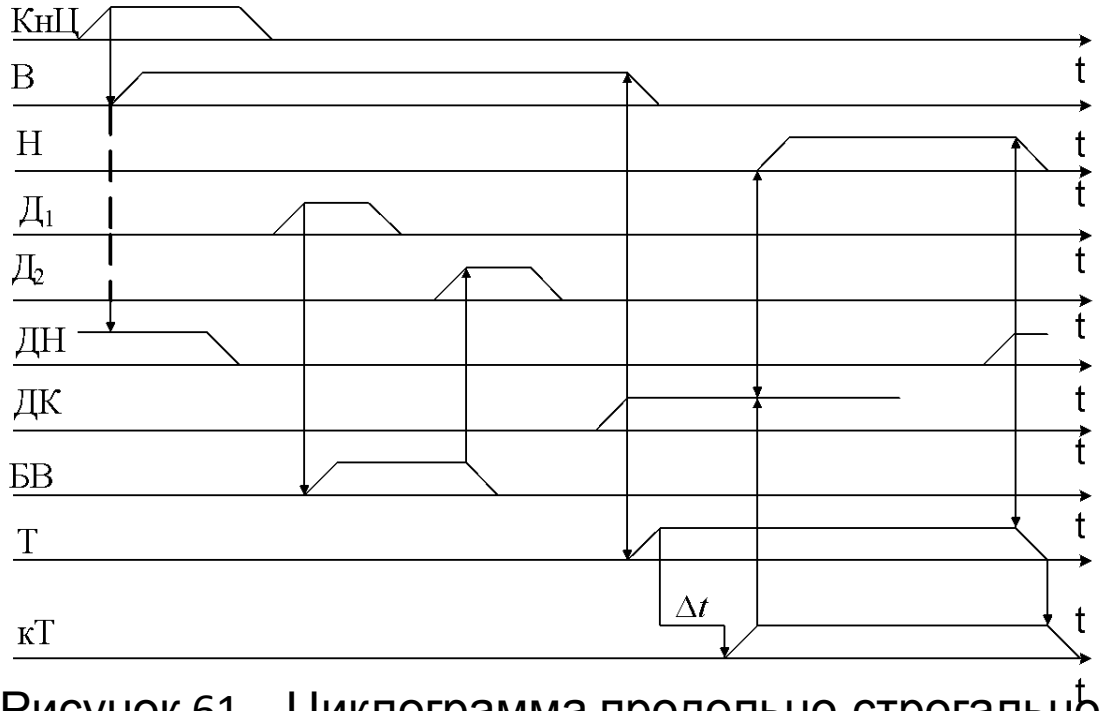

Рисунок 61 – Циклограмма продольно-строгального станка

$$В = (КнЦ \cdot ДН + В + РВ) \cdot \overline{ДК} \cdot \overline{КнС}$$

$$БВ = (Д_1 + БВ) \cdot \overline{Д_2} \cdot \overline{КнС}$$

$$Н = (КТ \cdot ДК + Н) \cdot ДН \cdot \overline{КнС}$$

$$Т = (ДК + Т) \cdot \overline{ДН}$$

$$БВ = (Д1 + БВ \cdot В) \cdot \overline{Д_2}$$

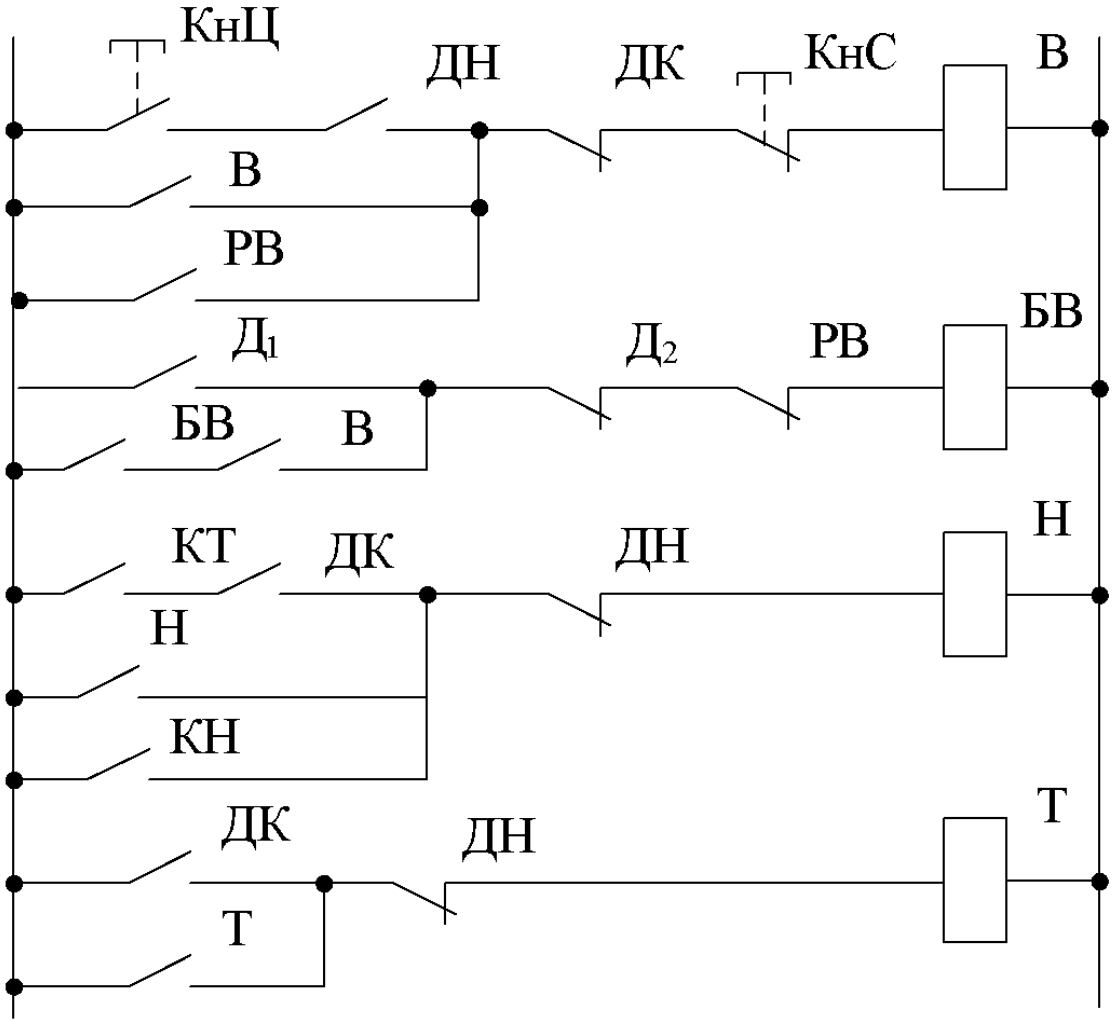

Рисунок 62 – Релейно-контакторная схема продольно – строгального станка

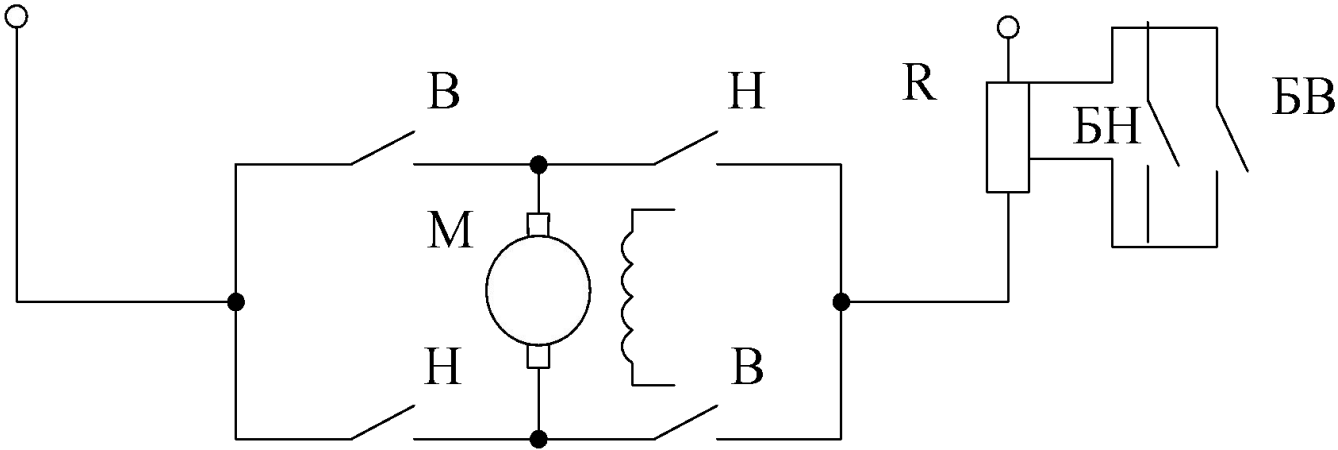

Рисунок 63

2) Автоматизация работы подъемника в горнодобывающей шахте

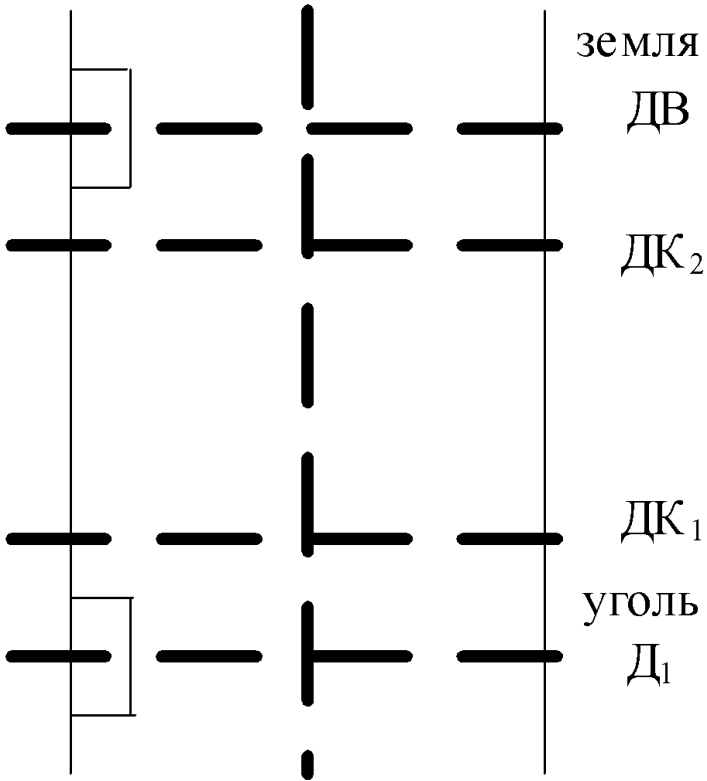

Рисунок 64 – Схема работы подъемника

$$ПкнВв = (КнВв \cdot ТнаОткр + ПкнВв) \cdot \overline{Дк_2}$$

$$ТнаЗакр = (ПкнВв + ТнаЗакр) \cdot Одв + (ПкнВн + ТнаЗакр) \cdot \overline{Одв}$$

$$МВв = ТнаЗакр \cdot \overline{ПДк_1} \cdot \overline{Дв} \cdot \overline{КнС} \cdot \overline{БВв} \cdot \overline{МВн} \cdot \overline{БВн}$$

$$БВв = ПДк1 \cdot \overline{КнС} \cdot \overline{БВн} \cdot МВн \cdot \overline{МВв}$$

$$ПДк_1 = (Дк_1 + ПДк_1) \cdot \overline{Дк_2}$$

$$ПДк_2 = (Дк_2 + ПДк_1) \cdot \overline{Дк_1}$$

$$ТнаОткр = Дв \cdot \overline{МВв} + Дн \cdot \overline{МВн} + КнС$$

$$ПКнВн = (КнВн \cdot КТнаО + ПКнВн) \cdot \overline{Дк_1}$$

$$Здв = ПКнВв + ПКнВн$$

$$Одв = ТнаО$$

$$БВн = ПДк_2 \cdot \overline{КнС} \cdot \overline{МВн} \cdot \overline{БВв} \cdot \overline{МВв}$$

$$МВн = ТнаЗ \cdot \overline{ПДк_2} \cdot \overline{Дн} \cdot \overline{КнС} \cdot \overline{БВн} \cdot \overline{БВв} \cdot \overline{МВв}$$

Рисунок 65 – Циклограмма работы продольно – строгального станка