ВСЕРОССИЙСКАЯ ИГРА-КОНКУРС ПО ИНФОРМАТИКЕ

ИНФОЗНАЙКА

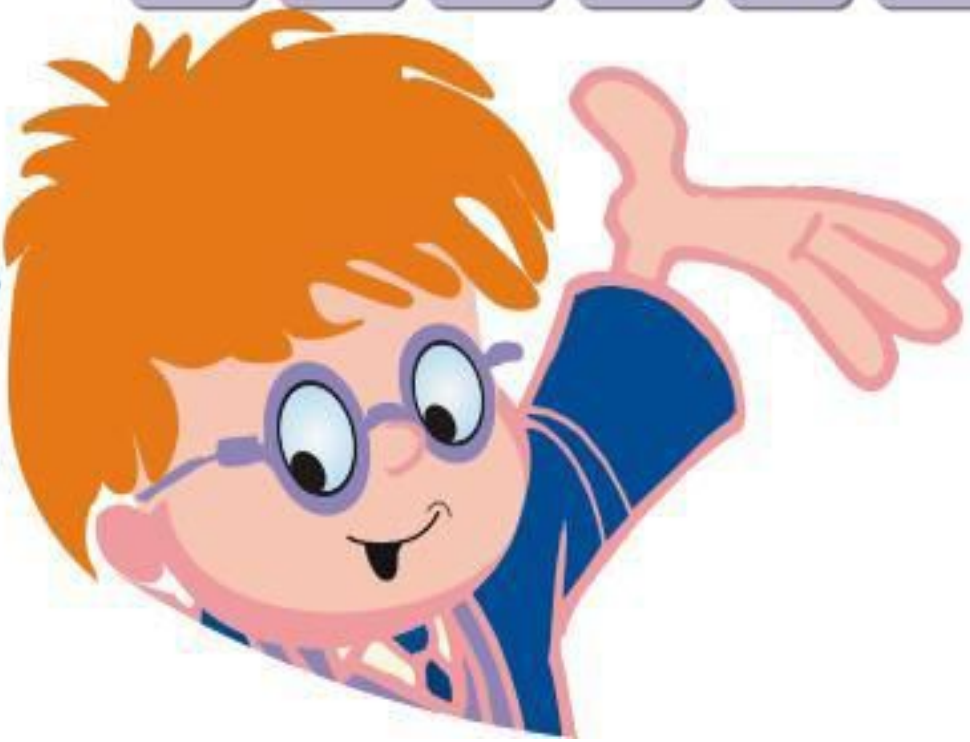

А1 (10). На рисунках изображено указательное устройство ввода информации об относительном перемещении для компьютера. Устройство аналогично мыши по принципу действия и по функциям. Устройство называется:

1) клавиатура,
2) мышь,
3) трекбол,
4) дигитайзер.

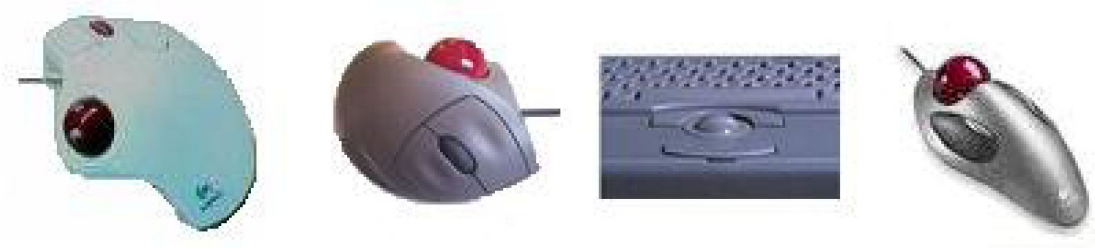

А2 (20). Фрагмент рабочего стола на компьютере изображен на рисунке. Какую программу пользователь использует для создания анимаций?

1) Total Commander XP,
2) Adobe Reader 7.0,
3) Macromedia Flash MX,
4) Effect Studio.

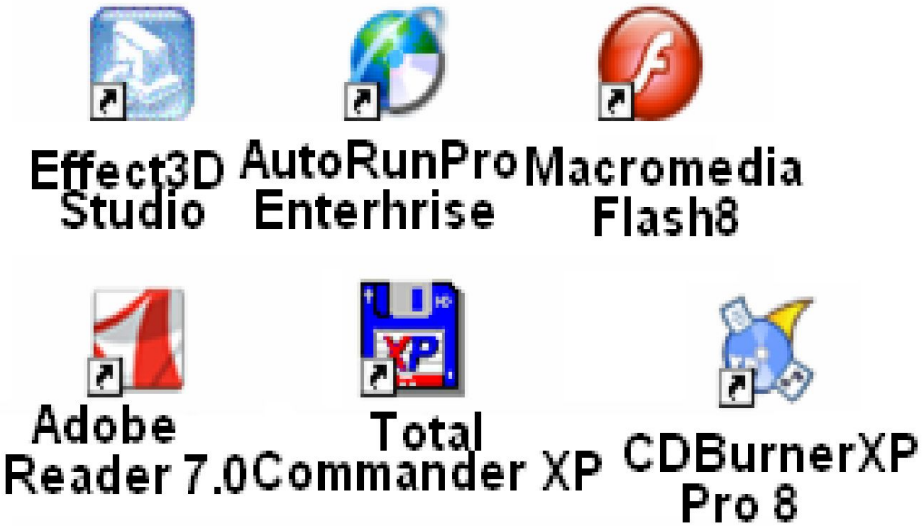

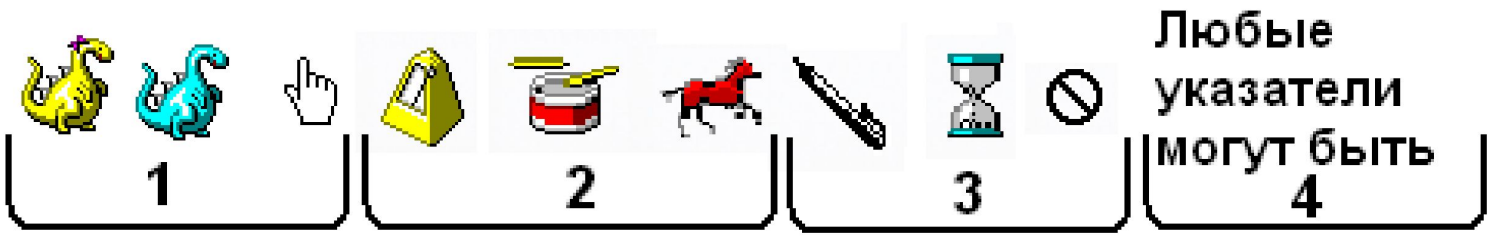

А3 (20). Ты, конечно, заметил, что курсор мыши часто меняется и принимает форму разных картинок. Из приведенных на рисунке картинок, какая группа содержит курсор, которого нет в Windows?

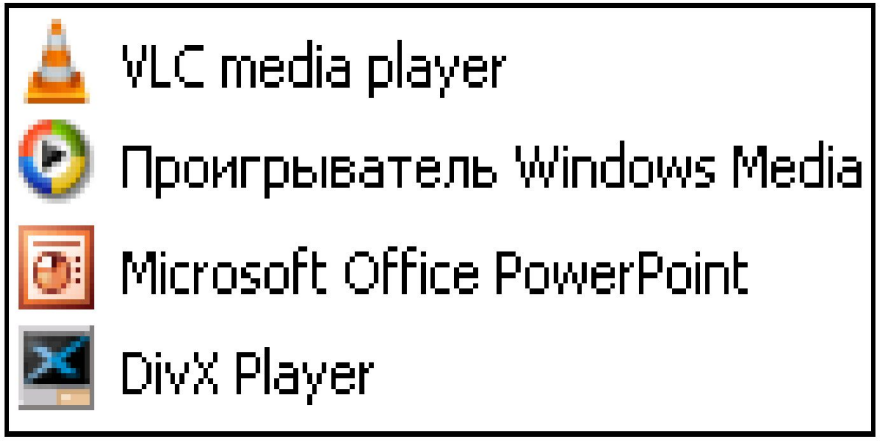

А4 (30). Инфознайка подготовил мультфильм в конструкторе мультфильмов. Чтобы показать его друзьям, он сохранил его в формате avi. Какая программа не сможет открыть файл для демонстрации мультфильма:

1) VLC media player,
2) Проигрыватель Windows Media,
3) Microsoft Office PowerPoint,
4) DivX Player.

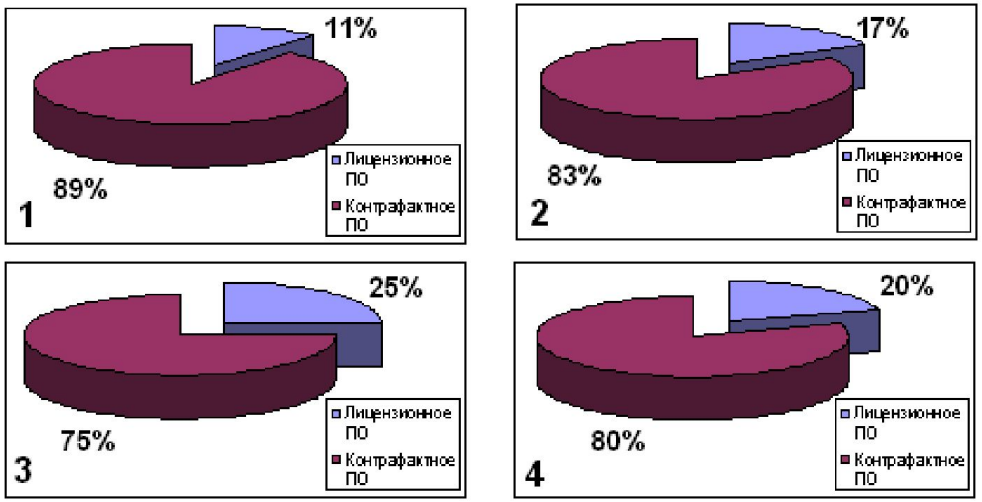

А5 (30). Известны следующие статистические данные: *Ежегодные потери правообладателей от продажи контрафактного программного обеспечения составляют миллиарды долл. В 2016 г в РФ продано 5 млн. экз. лицензионного программного обеспечения и 20 млн. экз. нелицензионного программного обеспечения.*

Какая диаграмма верно отображает приведенные данные?

А6 (30). Инфознайке понадобилось нарисовать печать. Какой программой ему лучше воспользоваться?

1) Corell Draw;
2) Word;
3) Paint;
4) PhotoShop.

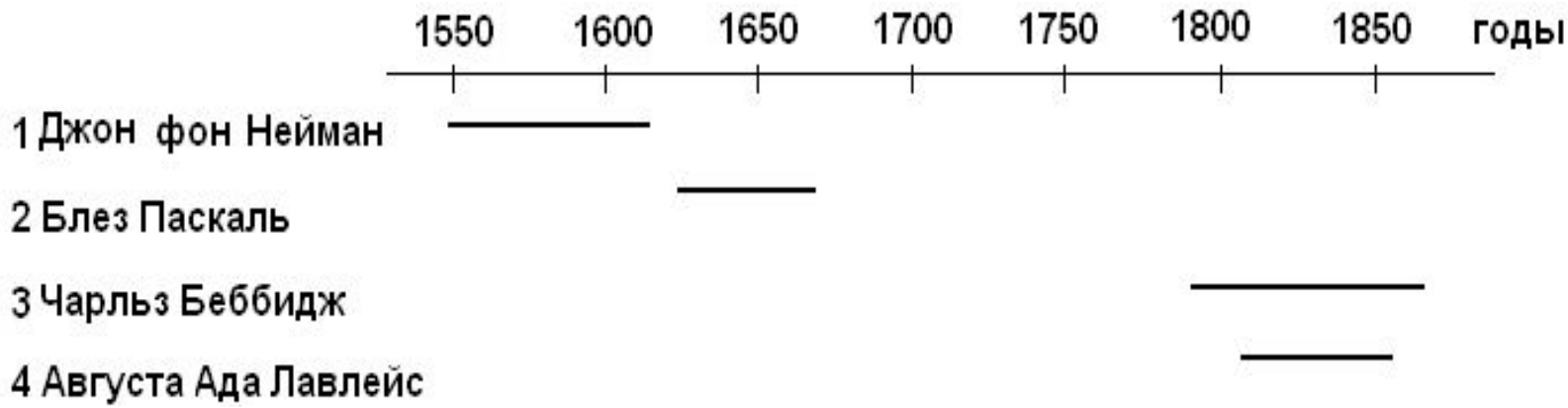

А7 (40). В диаграмме, отражающей годы жизни ученых, внесших заметный вклад в информатику, одна фамилия указана неверно. Чья?

А8 (50). Вычисли пример (числа записаны в различных системах счисления). $\mathbf{10010_2 + 206_7 + 701_8 + 152_{10}}$.

У тебя получилось в десятичной системе счисления:

1) 11069;
2) 723;
3) 786;
4) 764.

А9 (50). Существует большое количество разнообразных типов баз данных. Какой тип баз данных в этом списке указан неверно?

1) база данных показателей;
2) математическая;
3) демонстрационная;
4) лексикографическая.

А10 (50). Какое пересечение множеств соответствует логическому выражению $A \cap (\neg B \cap C)$?

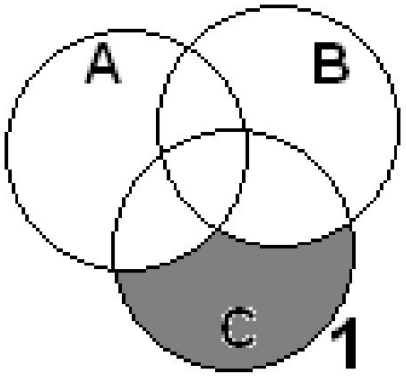

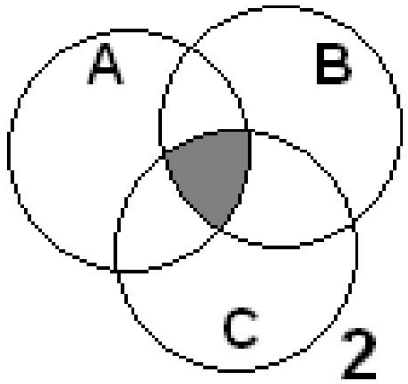

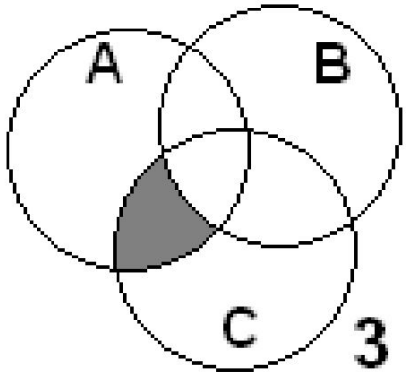

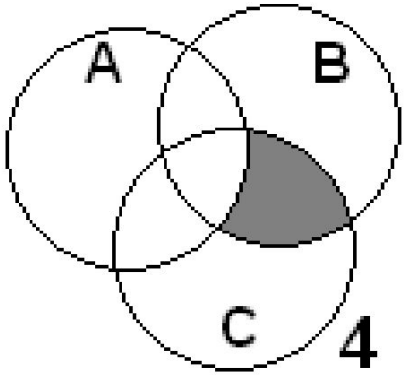

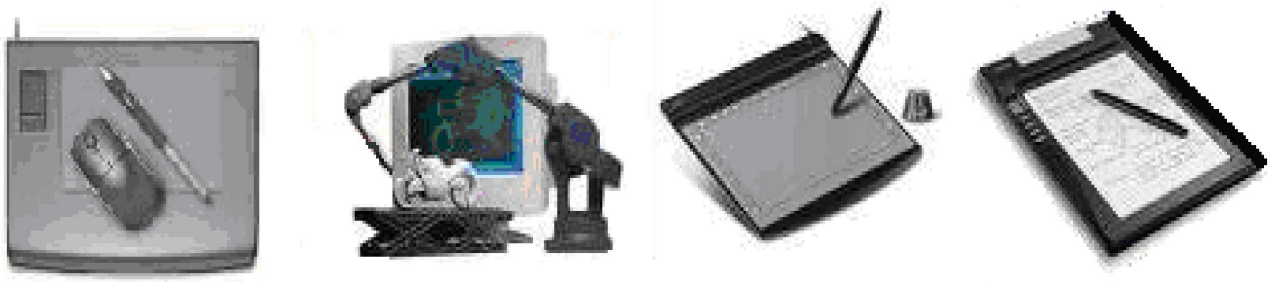

А11 (10). Устройства, изображенные на рисунке, называются…

1) трэкболл,
2) дигитайзер,
3) GPS-приемник,
4) джойстик.

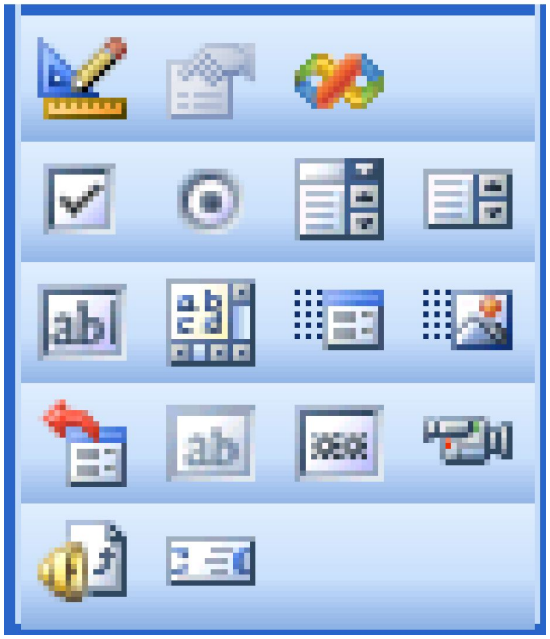

А12 (20). На рисунке представлена панель инструментов:

1) рецензирование;
2) настройка изображения;
3) Веб-компоненты;
4) Формы.

А13 (30). Для записи математических выражений и формул в текстовом редакторе Word надо воспользоваться вставкой объекта:

1) Acrobat Control for ActiveX;
2) Microsoft Equation 3.0;
3) RedWizCtrl;
4) Adobe Acrobat Document.

А14 (40). В системе Word файлы можно сохранять в разных форматах. На рисунке представлены ярлыки форматов Word и типы файлов. Установите между ними верное соответствие.

1) 1-д, 2-в, 3-а, 4-г, 5-б;
2) 1-г, 2-в, 3-б, 4-д, 5-а;
3) 1-в, 2-д, 3-г, 4-б, 5-а;
4) 1-г, 2-б, 3-в, 4-д, 5-а.

Ярлык		Тип файла	
1		а	текстовый документ
2		б	формат RTF
3		в	Документ XML
4		г	MHTML Document
5		д	Шаблон Microsoft Word

А15 (10). Какой раздел меню «Пуск» надо выбрать, чтобы установить дату и время на компьютере?

1 Панель управления

2 Выбор программ по умолчанию

3 Подключение

4 Принтеры и факсы

А16 (10). Все иконки, кроме одной, относятся к разделу меню Пуск-Все программы-Стандартные. Какой ярлычок лишний?

1 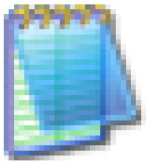

2 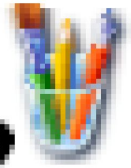

3 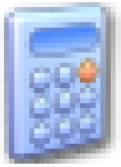

4 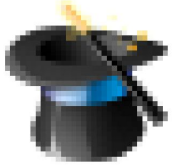

А17 (30). Одна иконка из изображенных на рисунке не является ярлычком программы Microsoft Office. Какая?

1 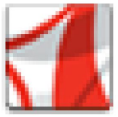 2 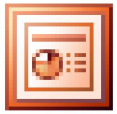 3 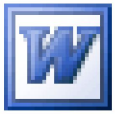 4 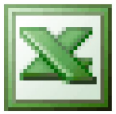

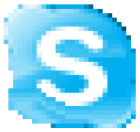

А18 (30). Skype – это

1) система поддержки видеообщения в сети;
2) почтовый сервер;
3) браузер;
4) система мультиконференций.

А19 (30). У Миши компьютер с эргономичной клавиатурой, у Кати компьютер с лазерной мышкой, у Оли к компьютеру есть колонки. Какой компьютер у Саши?

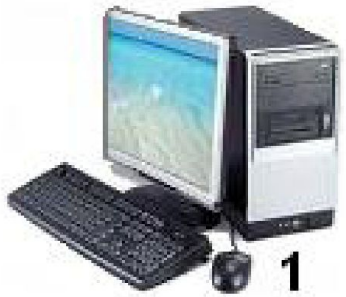
1

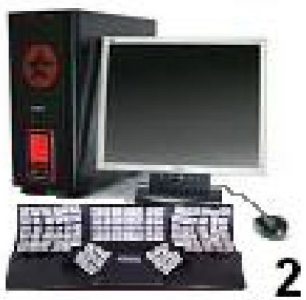
2

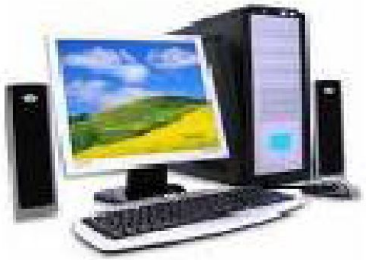
3

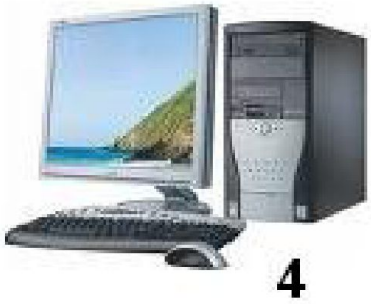
4

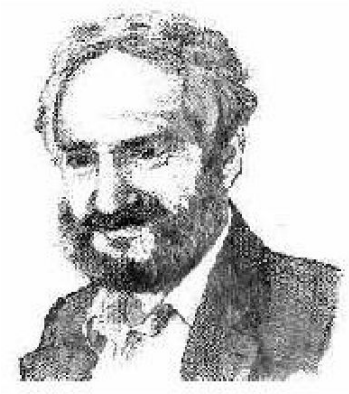

А20 (40). Ниже представлены портреты или фотографии ученых, чьи имена связаны с информатикой, но надписи под ними неверные, кроме одной. Какой?

1.Блез Паскаль

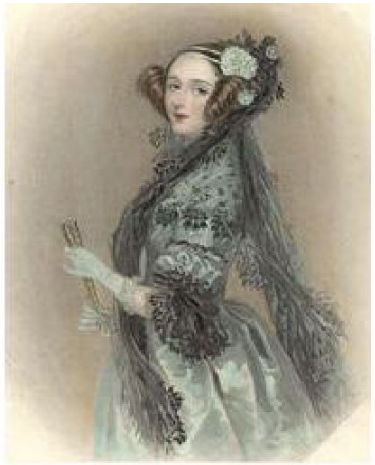

2.Мария Кюри

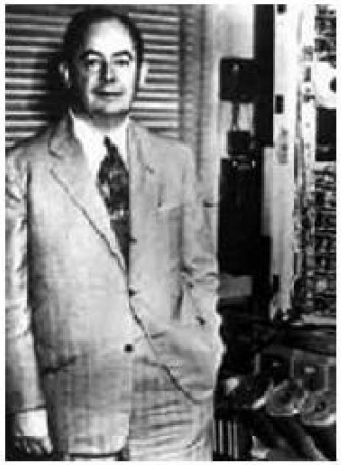

3.Джон фон Нейман

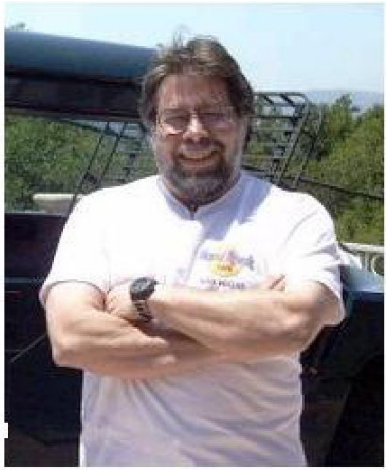

4.Чарльз Беббидж

А21 (10). Все ярлычки, кроме одного, относятся к одному типу программных продуктов. Какой ярлычок лишний?

1 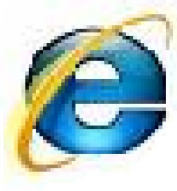

2 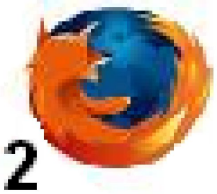

3 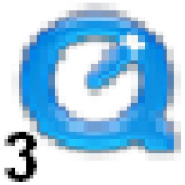

4 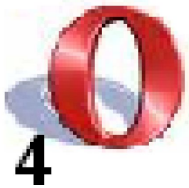

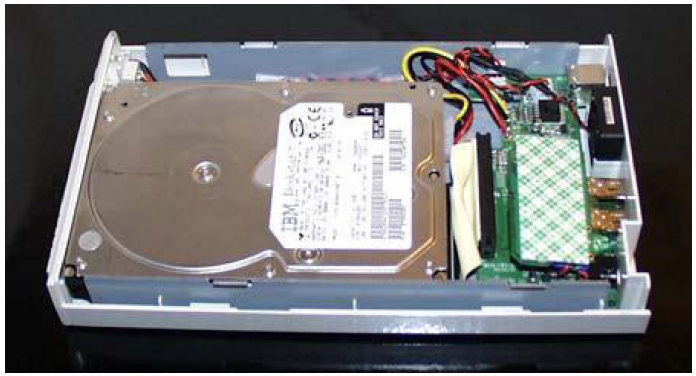

А22 (30). На рисунке изображена:
1) видеоплата;
2) винчестер;
3) материнская плата;
4) дисковод.

А23 (20). Они бывают: механические, оптические, лазерные, индукционные. Речь идет о:
1) компьютерной мыши; 2) принтере; 3) сканере; 4) мониторе.

А24 (20). Они бывают: на основе электронно-лучевой трубки, жидкокристаллические. Речь идет о:
1) компьютерной мыши; 2) принтере; 3) сканере; 4) мониторе.

А25 (20). Они бывают: матричные, струйные, лазерные. Речь идет о:
1) компьютерной мыши; 2) принтере; 3) сканере; 4) мониторе.

А26 (30 баллов) Определи, какое максимальное количество файлов размером 484582 б может разместиться на дискете объемом 1,44 Mb:

1) Четыре, 2) Два, 3) Три.

А27 (20 баллов) Графические файлы могут иметь все расширения, указанные в списке.

1) *.rtf, *.bmp, *.com
2) *.tif, *.zip, *.bmp
3) *.jpg, *.bmp, *.tif
4) *.rtf, *.bmp, *.jpg

А28 (40 баллов) Студент перед сдачей курсовой работы решил пронумеровать страницы, однако, увлекшись работой он пронумеровал страницы следующим образом: **1,2,3,4,5,6,7,10,11,12,13,14,15,16,17,20.** В какой системе считал страницы студент и сколько страниц в действительности содержит работа.

1. 16, 20
2. 8, 16
3. 10, 20
4. 10, 16