Решение задач части В демоверсии ЕГЭ-2013 по информатике

Учитель – Богачёва Г.В.
Лицей № 144 Санкт-Петербурга

Задача B1 из демоверсии 2013

У исполнителя Арифметик две команды, которым присвоены номера:

1. прибавь 2,

2. умножь на 3.

Первая из них увеличивает число на экране на 2, вторая утраивает его.

Например, 21211 – это программа

умножь на 3

прибавь 2

умножь на 3

прибавь 2

прибавь 2,

которая преобразует число 1 в число 19. Запишите порядок команд в программе преобразования числа 3 в число 69, содержащей не более 5 команд, указывая лишь номера команд. Если таких программ более одной, то запишите любую из них.

Задача В1 из демоверсии 2013

Решение:

Решаем задачу с конца.

69 на 3 делится, значит, последняя команда **2. умножь на 3.** 69/3= 23. 23 на 3 не делится, значит, предыдущая команда **1. прибавь 2.** Вычитаем 23-2= 21, делится на 3, значит, предыдущая команда **2. умножь на 3.** 21/3 = 7, на 3 не делится, значит, предыдущая команда **1. прибавь 2.** Вычитаем 7-2 = 5, на 3 не делится, значит, предыдущая команда **1. прибавь 2.** Вычитаем 5-2 = 3, это исходное число.

Выписываем номера команд в обратном порядке **11212**

Аналогично (демоверсия 2012)

У исполнителя Утроитель две команды, которым присвоены номера:

1. прибавь 1,

2. умножь на 3.

Первая из них увеличивает число на экране на 1, вторая – утраивает его. Запишите порядок команд в программе преобразования числа 1 в число 22, содержащей не более 5 команд, указывая лишь номера команд. (Например, **21211** – это программа

умножь на 3

прибавь 1

умножь на 3

прибавь 1

прибавь 1,

которая преобразует число 1 в 14.) (Если таких программ более одной, то запишите любую из них.)

Ответ: 12121.

Задача B2 из демоверсии 2013

Определите значение переменной c после выполнения следующего фрагмента программы (записанного ниже на разных языках программирования). Ответ запишите в виде целого числа.

Бейсик	Паскаль

a = 30
b = 14
a = a – 2 * b
IF a > b THEN
c = b + 2 * a
ELSE
c = b - 2 * a
ENDIF
	a := 30;
	b := 14;
	a := a – 2 * b;
	if a > b then
	c := b + 2 * a
	else
	c := b - 2 * a;

Си	**Алгоритмический**

a = 30;
b = 14;
a = a – 2 * b;
if (a > b)
c = b + 2 * a;
else
c = b - 2 * a;
	a := 30
	b := 14
	a := a – 2 * b
	если a > b
	то c := b + 2 * a
	иначе c := b - 2 * a
	все

Задача B2 из демоверсии 2013

Решение:

Трассируем программу:

Номер команды	a	b	c
1	30		
2	30	14	
3	2	14	
4 2<14	2	14	10

Ответ: 10

Аналогично (демоверсия 2012)

Определите, что будет напечатано в результате работы следующего фрагмента программы:

Бейсик	**Паскаль**

Dim k, s As Integer
s = 0
k = 0
While s < 1024
s = s + 10
k = k + 1
End While
Console.Write(k)
	Var k, s : integer;
	BEGIN
	s:=0;
	k:=0;
	while s<1024 do
	begin
	s:=s+10;
	k:=k+1;
	end;
	write (k);
	END.

Си	**Алгоритмический**

{
int k, s;
s = 0;
k = 0;
while (s<1024) {
s = s+10;
k = k+1;
}
printf("%d", k);
}
	нач
	цел *k, s*
	s:=0
	k:=0
	нц пока *s < 1024*
	s:=s+10; k:=k+1
	кц
	вывод *k*
	кон

Ответ: 103

Задача B3 из демоверсии 2013

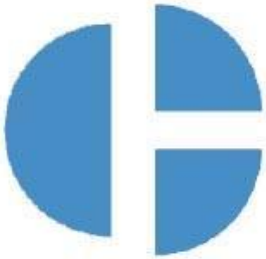

Дан фрагмент электронной таблицы:

	A	B	C
1	2	4	
2	= (B1 - A1) / 2	= 2 - A1/2	= (C1-A1)*2 - 4

Какое число должно быть записана в ячейке C1, чтобы построенная после выполнения вычислений диаграмма по значениям диапазона ячеек A2:C2 соответствовала рисунку:

Задача В3 из демоверсии 2013

Решение:

Рассчитываем А2 = 1; В2= 1.

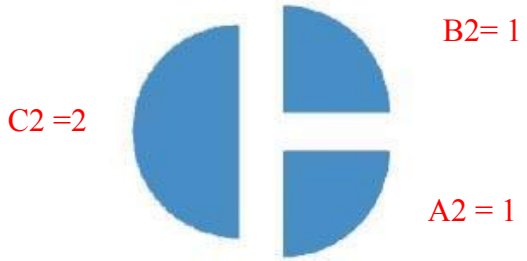

Анализируем диаграмму

Отсюда С2 = 2, значит (С1-А1)*2 - 4 =2; подставляем (С1- 2) *2 – 4 = 2, значит С1= 5

Ответ: 5

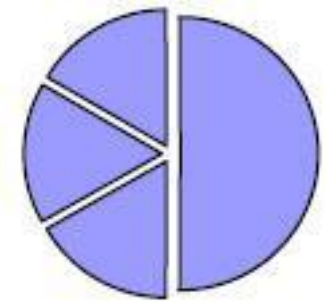

Аналогично (демоверсия 2012)
Дан фрагмент электронной таблицы:

	A	B	C	D
1	3		3	2
2	= (C1 + A1) / 2	= C1 - D1	= A1 - D1	= B1 / 2

Какое число должно быть записана в ячейке B1, чтобы построенная после выполнения вычислений диаграмма по значениям диапазона ячеек A2:D2 соответствовала рисунку:

Ответ: 2

Задача B4 из демоверсии 2013

Азбука Морзе позволяет кодировать символы для сообщений по радиосвязи, задавая комбинацию точек и тире. Сколько различных символов (цифр, букв, знаков пунктуации и т. д.) можно закодировать, используя код азбуки Морзе длиной **не менее четырёх** и **не более пяти** сигналов (точек и тире)?

Ответ: 48.

Решение:

Так как по условию задачи сигналов только 2 (точка и тире), то это – двоичная система счисления. Четыре сигнала – 2^4 =16, пять сигналов – 2^5 =32, всего можно закодировать 16+32=48 сигналов

Ответ: 48

Аналогично (демоверсия 2012)

Задача B5 из демоверсии 2013

Определите, что будет напечатано в результате выполнения программы (*записанной ниже на разных языках программирования*).

Бейсик	Паскаль

DIM N, S AS INTEGER
N = 0
S = 0
WHILE S <= 35
N = N + 1
S = S + 4
WEND
PRINT N
	var n, s: integer;
	begin
	n := 0;
	s := 0;
	while s <= 35 do
	begin
	n := n + 1;
	s := s + 4
	end;
	write(n)
	end.

Си	**Алгоритмический**

#include<stdio.h>
void main()
{
int n, s;
n = 0;
s = 0;
while (s <= 35)
{
n = n + 1;
s = s + 4;
}
printf("%d", n);
}
	алг
	нач
	цел n, s
	n := 0
	s := 0
	нц пока s <= 35
	n := n + 1
	s := s + 4
	кц
	вывод n
	кон

Задача B5 из демоверсии 2013

Решение:

	n	s
	0	0
s <= 35	1	4
s <= 35	2	8
s <= 35	3	12
s <= 35	4	16
s <= 35	5	20
s <= 35	6	24
s <= 35	7	28
s <= 35	8	32
s <= 35, нет	9	36

Можно проще, не трассировать, а рассчитать – за каждый цикл s увеличивается на 4, вспоминаем таблицу умножения, первое число, кратное 4 и больше, чем 35, это 36/4=9

Ответ: 9

Аналогично (демоверсия 2012)

Определите значение переменной ***c*** после выполнения следующего фрагмента программы (*записанного ниже на разных языках программирования*):

Бейсик	**Паскаль**

a = 40
b = 10
b = - a / 2 * b
If a < b Then
c = b - a
Else c = a - 2 * b
End If
	a := 40;
	b := 10;
	b := - a / 2 * b;
	if a < b then
	c := b - a
	else
	c := a - 2 * b;

Си	**Алгоритмический**

a = 40;
b = 10;
b = - a / 2 * b;
if (a < b)
c = b – a;
else
c = a - 2 * b;
	a := 40
	b := 10
	b := - a / 2 * b
	если a < b
	то c := b - a
	иначе c := a - 2 * b
	все

Ответ: 440

Задача B6 из демоверсии 2013

Алгоритм вычисления значения функции F(n), где n – натуральное число, задан следующими соотношениями:

F(1) = 1

F(n) = F(n–1) * n, при n >1

Чему равно значение функции F(5)?

В ответе запишите только натуральное число.

Решение:

F(1) = 1;

F(2) = F(1) * 2 =1*2=2;

F(3) = F(2) * 3 =2*3=6;

F(4) = F(3) * 4 =6*4=24;

F(5) = F(4) * 5 =24*5=120;

Ответ: 120

Задача B7 из демоверсии 2013

Запись десятичного числа в системах счисления с основаниями 3 и 5 в обоих случаях имеет последней цифрой 0. Какое минимальное натуральное десятичное число удовлетворяет этому требованию?

Решение:

Так как последняя цифра 0, то при переводе этого числа из 10 с.с. в 3 с.с. и 5 с.с. первый остаток от деления равен 0, т.е. число кратно 3 и 5. (Напоминаю правило перевода - при переводе из 10 с.с. в любую другую делим число (частное) последовательно на основание с.с. (в которую переводим) до тех пор, пока частное не окажется меньше основания с.с. Цифры получившегося числа – остатки от деления, записанные в обратном порядке.) Наименьшее натуральное десятичное число, которое без остатка делится на 3 и на 5, это 15.

Ответ: 15

Аналогично (демоверсия 2012)

Запись числа 67_{10} в системе счисления с основанием N оканчивается на 1 и содержит 4 цифры. Чему равно основание этой системы счисления N?

Ответ: 3

Задача B8 из демоверсии 2013

Ниже на четырёх языках записан алгоритм. Получив на вход число x, этот алгоритм печатает два числа: a и b. Укажите наименьшее из таких чисел x, при вводе которых алгоритм печатает сначала 2, а потом 21.

Бейсик	Паскаль

DIM X, A, B AS INTEGER
INPUT X
A=0: B=1
WHILE X > 0
A = A+1
B = B*(X MOD 10)
X = X \ 10
WEND
PRINT A
PRINT B
	var x, a, b: integer;
	begin
	readln(x);
	a:=0; b:=1;
	while x>0 do
	begin
	a:=a+1;
	b:=b*(x mod 10);
	x:= x div 10
	end;
	writeln(a); write(b);
	end.

Задача B8 из демоверсии 2013

Си	Алгоритмический

#include<stdio.h>
void main()
{
int x, a, b;
scanf("%d", &x);
a=0; b=1;
while (x>0){
a=a+1;
b=b*(x%10);
x= x/10;
}
printf("%d\n%d", a, b);
}
	алг
	нач
	цел x, a, b
	ввод x
	a:=0; b:=1
	нц пока x>0
	a:=a+1
	b:=b*mod(x,10)
	x:=div(x,10)
	кц
	вывод a, нс, b
	кон

Задача B8 из демоверсии 2013

Решение:

Анализируем алгоритм – на экран сначала выведется a = 2 (значит, команды в цикле будут повторены 2 раза), затем b = 21. Команда b := b*(x mod 10) находит произведение b и последней цифры числа x (mod – остаток от деления на 10). Команда x := x div 10 отбрасывает последнюю цифру от числа x (div – деление нацело). Так как цикл повторяется до тех пор, пока x > 0 (то есть выходим из цикла, как только x = 0) и мы знаем, что он будет повторён 2 раза (a = 2), то отсюда x – двузначное число. Множители числа 21 -3, 7. Наименьшее двузначное число, которое из них можно составить, 37.

Ответ: 37

Аналогично (демоверсия 2012)

Ниже на 4-х языках записан алгоритм. Получив на вход число *x,* этот алгоритм печатает два числа *L* и *M.* Укажите наибольшее из таких чисел *x*, при вводе которых алгоритм печатает сначала 3, а потом 7.

Бейсик	**Паскаль**

DIM X, L, M AS INTEGER
INPUT X
L=0: M=0
WHILE X > 0
L = L+1
IF M < (X MOD 10) THEN
M = X MOD 10
ENDIF
X = X \ 10
WEND
PRINT L
PRINT M
	var x, L, M: integer;
	begin
	readln(x);
	L := 0; M := 0;
	while x>0 do
	begin
	L := L+1;
	if M < (x mod 10) then
	begin
	M := x mod 10;
	end;
	x := x div 10;
	end;
	writeln(L); write(M);
	end.

Си	**Алгоритмический**

#include<stdio.h>
void main()
{
int x, L, M;
scanf("%d", &x);
L=0; M=0;
while (x>0){
L=L+1;
if M < x % 10 {
M = x % 10
}
x= x/10;
}
printf("%d\n%d", L, M);
}
	нач
	цел x, L, M
	ввод x
	L := 0; M := 0
	нц пока x>0
	L := L+1
	если M < mod(x,10)
	то
	M := mod(x,10)
	все
	x := div(x,10)
	кц
	вывод L, нс, M
	кон

Ответ: 777

Задача В9 из демоверсии 2013

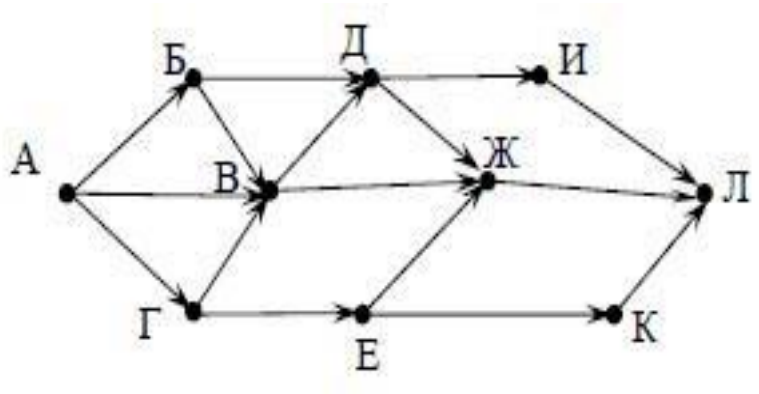

На рисунке – схема дорог, связывающих города А, Б, В, Г, Д, Е, Ж, И, К,Л. По каждой дороге можно двигаться только в одном направлении, указанном стрелкой. Сколько существует различных путей из города А в город Л?

Задача В9 из демоверсии 2013

Решение:

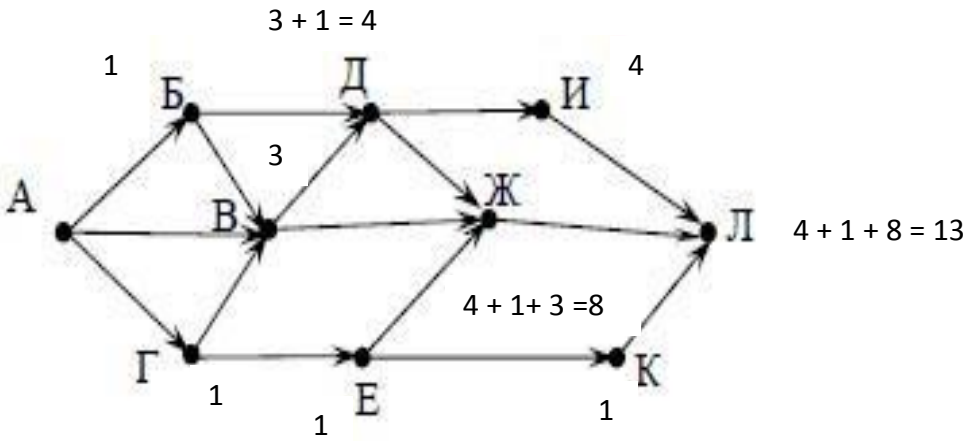

Цифры у каждой вершины показывают количество дорог, которые ведут к этой вершине. Подробнее: из А в Б ведёт одна дорога, пишем 1. Аналогично - из А-Г 1дорога, из А в В ведут 3 дороги, пишем 3. В пункт Д ведут одна дорога из Б + одна дорога из В, но, так как в В можно попасть тремя дорогами, значит, из А в Д можно проехать 1 + 3 = 4 дорогами.

Задача В9 из демоверсии 2013

Если между пунктами одна дорога, то цифра повторяет предыдущую, если дорог несколько, складываем количество дорог, ведущих в каждый предыдущий пункт. Например, из Д в И ведёт одна дорога, но, так как в Д можно попасть 4 путями, то и в И можно приехать 4 дорогами. В Ж можно попасть из Е (1 дорога), и из В (3 дороги), и из Д (4 дороги), значит, в Ж всего ведут 8 дорог. Продолжаем до пункта Л (К - 1дорога, Ж – 8 дорог, И - 4 дороги), всего 1 + 4 + 8 = 13 дорог.

Ответ : 13

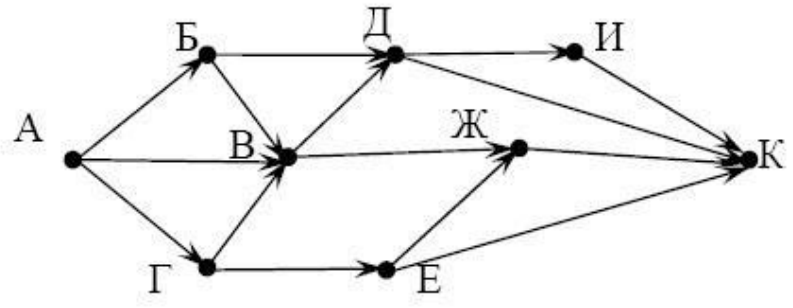

Аналогично (демоверсия 2012)

На рисунке – схема дорог, связывающих города А, Б, В, Г, Д, Е, Ж, И, К. По каждой дороге можно двигаться только в одном направлении, указанном стрелкой. Сколько существует различных путей из города А в город К?

Ответ: 13

Задача B10 из демоверсии 2013

Документ объёмом 20 Мбайт можно передать с одного компьютера на другой двумя способами.

А. Сжать архиватором, передать архив по каналу связи, распаковать.

Б. Передать по каналу связи без использования архиватора.

Какой способ быстрее и насколько, если:

средняя скорость передачи данных по каналу связи составляет 220 бит в секунду;

объём сжатого архиватором документа равен 20% исходного;

время, требуемое на сжатие документа, – 5 секунд, на распаковку – 1 секунда?

Задача В10 из демоверсии 2013

В ответе напишите букву А, если быстрее способ А, или Б, если быстрее способ Б. Сразу после буквы напишите число, обозначающее, на сколько секунд один способ быстрее другого. Так, например, если способ Б быстрее способа А на 23 секунды, в ответе нужно написать Б23.
Единиц измерения «секунд», «сек.», «с.» к ответу добавлять не нужно.

Решение:
Рассчитываем объем сжатого архиватором документа, решаем пропорцию:
20 Мб – 100%
x Мб – 20%
Отсюда
x= (20*20)/100 = 400/100= 4 Мб = 4* 2^{10} Кбайт = 4*2^{20} байт = 4*2^{23} бит

Задача В10 из демоверсии 2013

Рассчитываем время на передачу архива по каналу связи:
Решаем пропорцию
1 с – 2^{20} бит
х с – $4*2^{23}$ бит
х= $4*2^{23} / 2^{20} = 2^5$= 32 с
Добавляем время на сжатие документа и на распаковку, получаем, что при способе А требуется 32с + 5с +1с = 38 с.
Рассчитываем время передачи файла по каналу связи без сжатия (способ Б):
1 с – 2^{20} бит
х с – $20*2^{23}$ бит
Отсюда х= $20*2^{23} / 2^{20} = 20 * 2^3$=160 с
Разница 160 с – 38 с = 122 с

Ответ: А122

Аналогично (демоверсия 2012)

У Кати есть доступ в Интернет по высокоскоростному одностороннему радиоканалу, обеспечивающему скорость получения информации $\mathbf{2}^{20}$ бит в секунду. У Сергея нет скоростного доступа в Интернет, но есть возможность получать информацию от Кати по телефонному каналу со средней скоростью $\mathbf{2}^{13}$ бит в секунду. Сергей договорился с Катей, что она скачает для него данные объёмом 9 Мбайт по высокоскоростному каналу и ретранслирует их Сергею по низкоскоростному каналу. Компьютер Кати может начать ретрансляцию данных не раньше, чем им будут получены первые 1024 Кбайт этих данных. Каков минимально возможный промежуток времени (в секундах) с момента начала скачивания Катей данных до полного их получения Сергеем? В ответе укажите только число, слово «секунд» или букву «с» добавлять не нужно.

Ответ: 9224

Задача B11 из демоверсии 2013

В терминологии сетей TCP/IP маской сети называется двоичное число, определяющее, какая часть IP-адреса узла сети относится к адресу сети, а какая — к адресу самого узла в этой сети. Обычно маска записывается по тем же правилам, что и IP-адрес. Адрес сети получается в результате применения поразрядной конъюнкции к заданному IP-адресу узла и маске. По заданным IP-адресу узла и маске определите адрес сети.

IP –адрес узла: 217.19.128.131

Маска: 255.255.192.0

При записи ответа выберите из приведенных в таблице чисел четыре элемента IP-адреса и запишите в нужном порядке соответствующие им буквы, без использования точек.

A	B	C	D	E	F	G	H
0	16	19	64	128	131	192	217

Задача B11 из демоверсии 2013

Пример.
Пусть искомый IP-адрес 192.168.128.0, и дана таблица

A	B	C	D	E	F	G	H
128	168	255	8	127	0	17	192

В этом случае правильный ответ будет записан в виде: HBAF

Решение:

В маске 1 и 2 байт – максимальное число (2^8=256, возможные значения от 0 до 255), то есть в двоичном коде - все единицы. Так как A & 1 = A, то первые два байта маски сети совпадают с IP-адресом узла. Последний байт адреса сети будет равен 0, так как A & 0 = 0, а последний байт маски равен 0. Осталось найти 3 байт адреса сети. Переводим в 2 с.с. 3 байт из IP-адреса узла $128_{10}=200_8=10000000_2$. Переводим в 2 с.с. $192_{10}=300_8=11000000_2$. Поразрядная конъюнкция даёт $10\ 000\ 000_2= 200_8=128_{10}$.

Ответ: HCEA

Аналогично (демоверсия 2012)

В терминологии сетей TCP/IP маской сети называется двоичное число, определяющее, какая часть IP-адреса узла сети относится к адресу сети, а какая — к адресу самого узла в этой сети. Обычно маска записывается по тем же правилам, что и IP-адрес. Адрес сети получается в результате применения поразрядной конъюнкции к заданному IP-адресу узла и маске. По заданным IP-адресу узла и маске определите адрес сети.

IP –адрес узла: 217.233.232.3

Маска: 255.255.252.0

При записи ответа выберите из приведенных в таблице чисел четыре элемента IP-адреса и запишите в нужном порядке соответствующие им буквы. Точки писать не нужно.

A	B	C	D	E	F	G	H
0	3	217	233	232	244	252	255

Пример.

Пусть искомый IP-адрес 192.168.128.0, и дана таблица

A	B	C	D	E	F	G	H
128	168	255	8	127	0	17	192

В этом случае правильный ответ будет записан в виде: HBAF

Ответ: CDEA

Задача B12 из демоверсии 2013

В языке запросов поискового сервера для обозначения логической операции «ИЛИ» используется символ «|», а для логической операции «И» – символ «&». В таблице приведены запросы и количество найденных по ним страниц некоторого сегмента сети Интернет.

Запрос	Найдено страниц (в тысячах)
Фрегат | Эсминец	*3400*
Фрегат & Эсминец	900
Фрегат	2100

Какое количество страниц (в тысячах) будет найдено по запросу *Эсминец*?

Считается, что все запросы выполнялись практически одновременно, так что набор страниц, содержащих все искомые слова, не изменялся за время выполнения запросов.

Задача В12 из демоверсии 2013

Решение

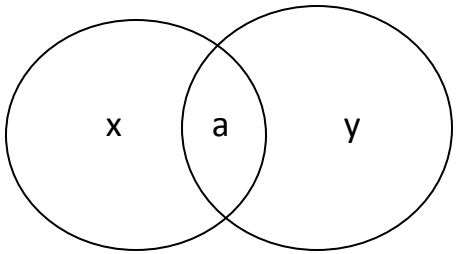

Вводим обозначения a = 900 (и фрегат, и эсминец одновременно – по определению конъюнкции)

x + a = 2100 (фрегат)

По условию задачи x + a + y = 3400 (по запросу «или фрегат, или эсминец, или то и другое одновременно» - по определению дизъюнкции)

Подставляем 2100 + y = 3400, y = 1300

Тогда эсминец

y + a = 1300 +900= 2200

Ответ: 2200

Аналогично (демоверсия 2012)

В языке запросов поискового сервера для обозначения логической операции «ИЛИ» используется символ «|», а для логической операции «И» – символ «&». В таблице приведены запросы и количество найденных по ним страниц некоторого сегмента сети Интернет.

Запрос	**Найдено страниц (в тысячах)**
Шахматы | Теннис	7770
Теннис	5500
Шахматы & Теннис	1000

Какое количество страниц (в тысячах) будет найдено по запросу *Шахматы*?

Считается, что все запросы выполнялись практически одновременно, так что набор страниц, содержащих все искомые слова, не изменялся за время выполнения запросов.

Ответ: 3270

Задача B13 из демоверсии 2013

У исполнителя Удвоитель две команды, которым присвоены номера:

1. прибавь 1,

2. умножь на 2.

Первая из них увеличивает на 1 число на экране, вторая удваивает его. Программа для Удвоителя – это последовательность команд. Сколько есть программ, которые число 3 преобразуют в число 23?

Решение:

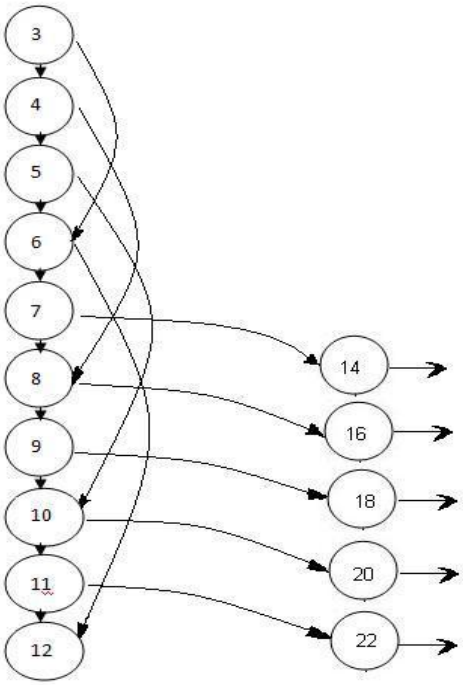

Задача B13 из демоверсии 2013

Нарисуем частичный граф для решения этой задачи от 3 до 11 (ясно, что начиная с 12, команду 2 применять нельзя – 12*2=24 >23). Используя граф, попробуем проверить следующие программы (* - обозначено любое кол-во команд 1). Каждую программу начинаем проверять с числа 3 (программы 7 и 8 могут быть выполнены только для 3), затем для 4 (* перед программой в этом случае равна одной команде 1), затем для 5 (* перед программой в этом случае равна двум командам 1), и так далее. По графу доводим до числа, удвоение которого приводит к превышению 23, считаем, что далее число 23 достигается повторением команды 1. Считаем количество таких программ, для удобства сводим в таблицу – это поможет не пропустить варианты программ (увеличивается кол-во команд 1 между двумя командами 2).

Задача B13 из демоверсии 2013

Номер	Программа	Число программ
1	*1 1 1 1* (все команды 1)	1
2	* 2* (с одной командой 2)	9
3	*2211*	3
4	*2121*	3
5	*2112*	2
6	*21112*	2
7	*211112*	1
8	*2111112*	1

Считаем общее кол-во 1+9+3+3+2+2+1+1=22 программы
Ответ: 22

Задача B14 из демоверсии 2013

Определите, какое число будет напечатано в результате выполнения следующего алгоритма (для Вашего удобства алгоритм представлен на четырех языках):

Бейсик	Паскаль

DIM A, B, T, M, R AS INTEGER
A = -20: B = 20
M = A: R = F(A)
FOR T = A TO B
IF F(T) < R THEN
M = T
R = F(T)
ENDIF
NEXT T
PRINT M
FUNCTION F(x)
F = 3*(x-8)*(x-8)
END FUNCTION
	Function F(x:integer):integer;
	begin
	F := 3*(x-8)*(x-8)
	end;
	begin
	a := -20; b := 20;
	M := a; R := F(a);
	for t := a to b do begin
	if (F(t)<R) then begin
	M := t;
	R := F(t)
	end
	end;
	write(M);
	end.

Задача B14 из демоверсии 2013

Си	Алгоритмический
#include<stdio.h>	нач
int F(int x)	цел a, b, t, R, M
{	a := -20; b := 20
return 3*(x-8)*(x-8);	M := a; R := F(a)
}	нц для t от a до b
void main()	если F(t)< R
{	то
int a, b, t, M, R;	M := t; R := F(t)
a = -20; b = 20;	все
M = a; R = F(a);	кц
for (t=a; t<=b; t++){	вывод M
if (F(t)<R) {	кон
M = t; R = F(t);	алг цел F(цел x)
}	нач
}	знач := 3*(x-8)*(x-8)
printf("%d", M);	кон
}	

Задача B14 из демоверсии 2013

Решение:

Анализируем алгоритм – аргумент функции меняется от – 20 до 20, в каждой точке с помощью функции определяется значение квадратичной функции (F:= 3*(x-8)*(x-8)), сравнивается с предыдущим значением функции и, если оно оказывается меньше предыдущего значения функции, то в R записывается текущее значение, а в M – значение аргумента. Значит, необходимо определить точку, в которой условие перестаёт выполняться, то есть следующее значение оказывается больше предыдущего. Функция – парабола (F:= 3*(x-8)*(x-8)), анализируем уравнение, минимальное значение при t=8.

Ответ: 8

Аналогично (демоверсия 2012)

Определите, какое число будет напечатано в результате выполнения следующего алгоритма (для Вашего удобства алгоритм представлен на четырех языках):

Бейсик	**Паскаль**

DIM A, B, T, M, R AS INTEGER
A = -20: B = 20
M = A: R = F(A)
FOR T = A TO B
IF F(T) < R THEN
M = T
R = F(T)
END IF
NEXT T
PRINT M
FUNCTION F (x)
F = 4 * (x - 1) * (x - 3)
END FUNCTION
	var a,b,t,M,R : integer;
	Function F(x:integer): integer;
	begin
	F := 4*(x-1)*(x-3);
	end;
	BEGIN
	a := -20; b := 20;
	M := a; R := F(a);
	for t := a to b do
	begin
	if (F(t) < R) then begin
	M := t;
	R := F(t);
	end;
	end;
	write (M);
	END.

Си	**Алгоритмический**
int F(int x)	нач
{	цел a, b, t, M, R
return 4*(x-1)*(x-3);	a := -20; b := 20
}	M := a; R:= F(a)
void main()	нц для t от a до b
{	если F(t)< R
int a, b, t, M, R;	то
a = -20; b = 20;	M := t; R := F(t)
M = a; R = F(a);	все
for (t=a; t<=b; t++){	кц
if (F(t)<R) {	вывод M
M = t; R = F(t);	кон
}	алг цел F(цел x)
}	нач
printf("%d", M);	знач := 4*(x-1)*(x-3)
}	кон

Ответ: 2

Задача B15 из демоверсии 2013

Сколько существует различных наборов значений логических переменных x1, x2, x3, x4, y1, y2 y3, y4, которые удовлетворяют всем перечисленным ниже условиям?

$(x1 \rightarrow x2) \wedge (x2 \rightarrow x3) \wedge (x3 \rightarrow x4) = 1$

$(\neg y1 \vee y2) \wedge (\neg y2 \vee y3) \wedge (\neg y3 \vee y4) = 1$

$(y1 \rightarrow x1) \wedge (y2 \rightarrow x2) \wedge (y3 \rightarrow x3) \wedge (y4 \rightarrow x4) = 1$

В ответе не нужно перечислять все различные наборы значений переменных x1, x2, x3, x4, y1, y2 y3, y4, при которых выполнена данная система равенств.

В качестве ответа Вам нужно указать количество таких наборов.

Задача B15 из демоверсии 2013

Решение:

Решаем первое уравнение – так как дана конъюнкция импликаций, то, по определению конъюнкции, каждая из этих импликаций должна быть равна 1. Но, если x1 = 1, тогда x2 тоже 1 (если из 1 следует 0, то импликация равна 0), x3 = 1 и x4 = 1. Первый набор – 1111. Если x1 = 0, то x2 может быть или 0, или 1. Второй набор – 0111. Третий – 0011, четвертый – 0001, пятый – 0000.

Переводим второе уравнение $(\neg y1 \vee y2) \wedge (\neg y2 \vee y3) \wedge (\neg y3 \vee y4) = (y1 \rightarrow y2) \wedge (y2 \rightarrow y3) \wedge (y3 \rightarrow y4)$. Рассуждая аналогично, получаем 5 наборов решений 2-го уравнения.

y1	y2	y3	y4
1	1	1	1
0	1	1	1
0	0	1	1
0	0	0	1
0	0	0	0

Задача B15 из демоверсии 2013

Анализируем 3-ие уравнение. Так как если из 1 следует 0, то импликация равна 0, то для каждого набора у-ков отмечаем соответствующее количество наборов х.

y1	y2	y3	y4	Наборы решений 1-го уравнения, не превращающие 3 уравнение в 0
1	1	1	1	1111 – 1 набор
0	1	1	1	1111, 0111 – 2 набора
0	0	1	1	1111, 0111, 0011 – 3 набора
0	0	0	1	1111, 0111, 0011, 0001 – 4 набора
0	0	0	0	1111, 0111, 0011, 0001, 0000 - 5 наборов

Складываем 1+2+3+4+5 = 15 наборов

Ответ: 15 наборов

Аналогично (демоверсия 2012)

Сколько различных решений имеет система уравнений

$((x1 \equiv x2) \vee (x3 \equiv x4)) \wedge (\neg(x1 \equiv x2) \vee \neg(x3 \equiv x4)) = 1$

$((x3 \equiv x4) \vee (x5 \equiv x6)) \wedge (\neg(x3 \equiv x4) \vee \neg(x5 \equiv x6)) = 1$

...

$((x7 \equiv x8) \vee (x9 \equiv x10)) \wedge (\neg(x7 \equiv x8) \vee \neg(x9 \equiv x10)) = 1$

где x1, x2, ..., x10 – логические переменные?

В ответе **не нужно перечислять все различные наборы значений x1, x2, ..., x10,** при которых выполнена данная система равенств. В качестве ответа вам нужно указать количество таких наборов.

Ответ: 64

Источники:

- Демоверсия ЕГЭ по информатике 2013 http://www.fipi.ru/view/sections/226/docs/627.html
- Демоверсия ЕГЭ по информатике 2012 http://egeigia.ru/all-ege/demoversii-ege/informatika/721-demo-ege-2012-informatika
- Блог http://galinabogacheva.livejournal.com/