Контрольное домашнее задание №1

Задача №4 «Построение линии пересечения цилиндра и конуса»

Задание и выбор варианта

- Построить горизонтальную, фронтальную и профильную проекции линии пересечения конуса и цилиндра Основание конуса параллельно горизонтальной плоскости проекций $П_1$. Основание цилиндра параллельно фронтальной плоскости проекций $П_2$.
- Номер задания выбирается по номеру зачетной книжки. Предположим две последние цифры номера зачетной книжки 85, следовательно, высоту, координаты центра и радиус основания конуса выбираем из пятой строки, а высоту, радиус и координаты центра основания цилиндра из восьмой строки (выбранные данные выделены в таблице №1 заливкой).

Таблица исходных данных

Координаты точек			Варианты									
			0	1	2	3	4	5	6	7	8	9
Цилиндр	O_1	X	**80**	**85**	**90**	**95**	**100**	**80**	**95**	**90**	**110**	**105**
		y	**5**	**0**	**10**	**5**	**0**	**10**	**5**	**0**	**10**	**5**
		Z	**45**	**50**	**55**	**50**	**60**	**65**	**70**	**65**	**60**	**55**
	Высота H		**55**	**60**	**65**	**70**	**62**	**55**	**60**	**65**	**70**	**58**
	Диаметр D		**80**	**90**	**86**	**94**	**100**	**104**	**110**	**100**	**90**	**80**
Конус	O_2	x	**60**	**65**	**70**	**75**	**60**	**65**	**80**	**65**	**70**	**72**
		y	**50**	**55**	**54**	**65**	**60**	**58**	**75**	**50**	**62**	**68**
		Z	**5**	**0**	**10**	**15**	**5**	**0**	**10**	**15**	**5**	**0**
	Высота H		**100**	**120**	**95**	**105**	**110**	**115**	**120**	**95**	**100**	**105**
	Диаметр D		**90**	**100**	**90**	**100**	**110**	**104**	**120**	**90**	**94**	**100**

Требования к оформлению задания

Задание выполняется в КОМПАС с распечаткой на цветном принтере. При этом должны соблюдаться следующие условия:

- Работа выполняется на листе чертежной бумаги формата А3 (297Х420) по ГОСТ 2.301 – 68 г, лист располагается горизонтально, выполняется основная надпись по ГОСТ 2.104 – 68 г (форма 1), линии на чертеже выполняются согласно ГОСТ 2.303 – 68, надписи на чертеже выполняются чертежным шрифтом по ГОСТ 2.304 – 81, тип А с наклоном. Исходные данные заносятся в таблицу.
- Видимые линии изображаются на чертеже сплошной основной линией, невидимые штриховой;
- Линии построения изображаются сплошной тонкой линией;
- Искомые линии изображаются основной линией;
- Поверхность цилиндра на горизонтальной проекции должна иметь цилиндрическую заливку, на фронтальной проекции плоскую заливку синего или зеленого цвета. Поверхность конуса на горизонтальной проекции имеет коническую заливку, на фронтальной проекции цилиндрическую заливку желтого или оранжевого цвета. Интенсивность заливки подбирается так, чтобы хорошо различались линии построения и считывались обозначения точек.

Способ секущих плоскостей. Цилиндр и конус.

Условия: ось цилиндра параллельна плоскости $П_1$ ($П_2$), ось конуса перпендикулярна плоскости $П_1$ ($П_2$) и оси поверхностей перпендикулярны

Алгоритм способа секущих плоскостей

- Выбирают вид вспомогательных секущих плоскостей;
- Рассекают поверхности вспомогательными плоскостями и строят линии сечения заданных поверхностей;
- Находят общие точки линий сечения поверхностей.

Фронтальная плоскость уровня

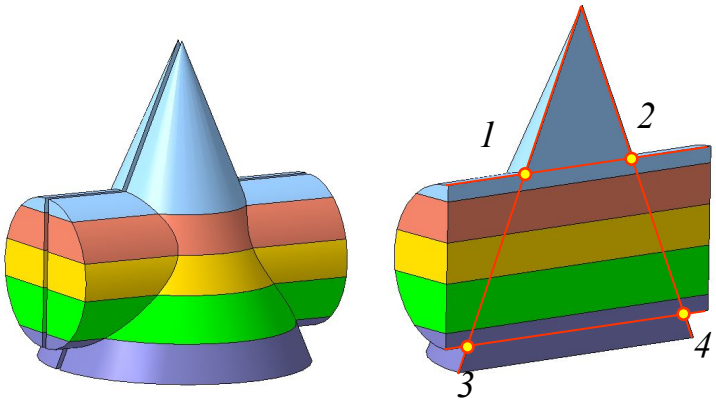

Горизонтальные плоскости уровня

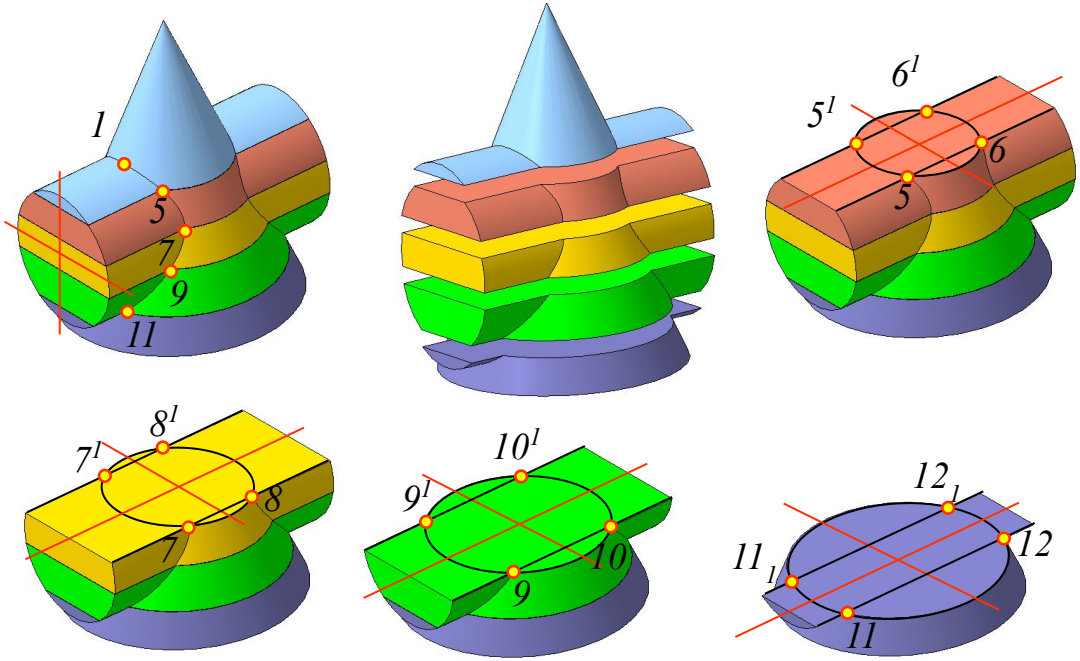

Способ секущих плоскостей. Цилиндр и конус

1, 2, 3 и 4 точки входа (выхода) очерковых образующих конуса в поверхность цилиндра.
5 и 6 точки входа очерковых образующих цилиндра в поверхность конуса.

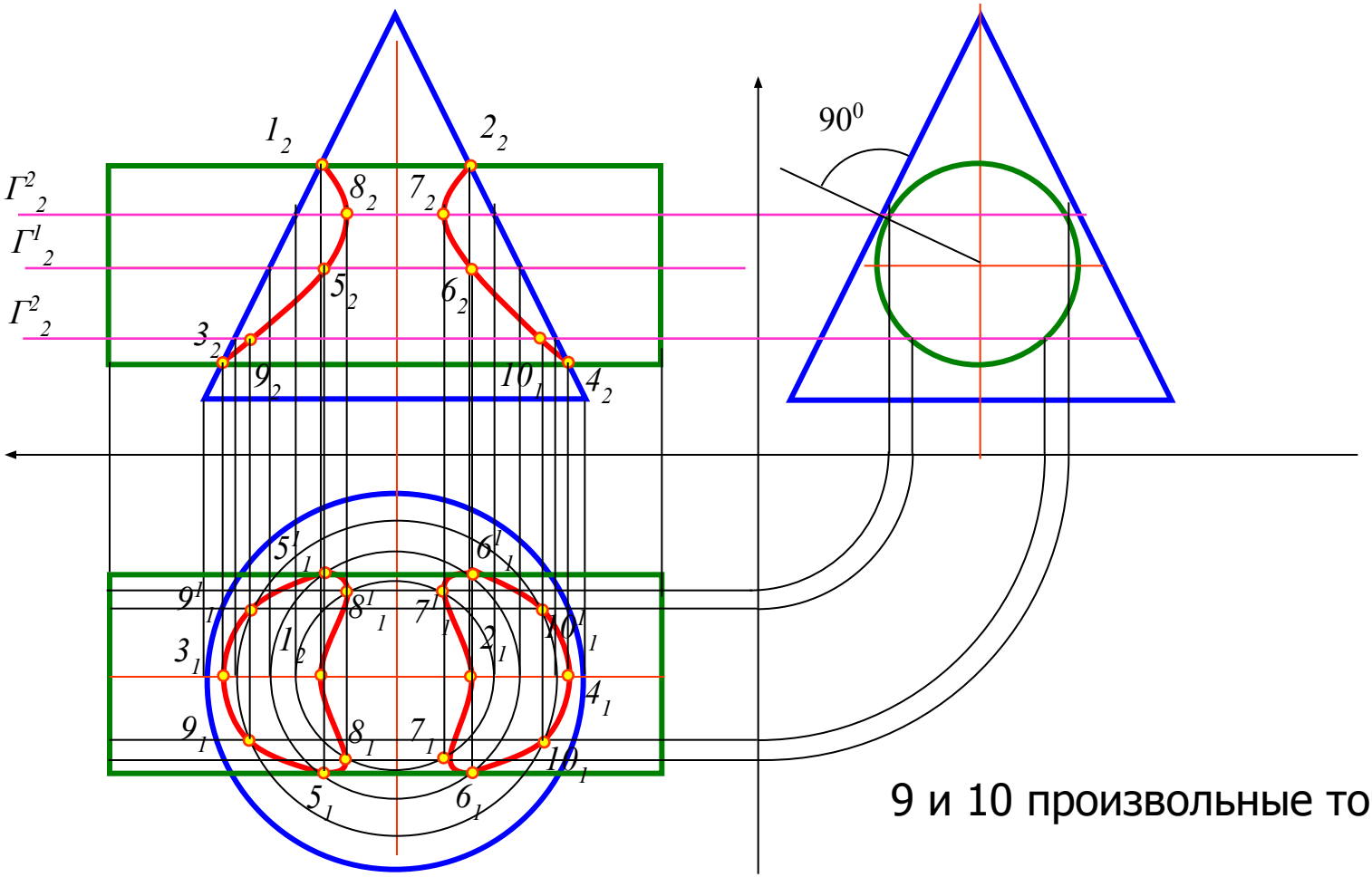

7 и 8 ближайшие точки к плоскости симметрии

9 и 10 произвольные точки

Влияние соотношения размеров поверхностей на линию пересечения

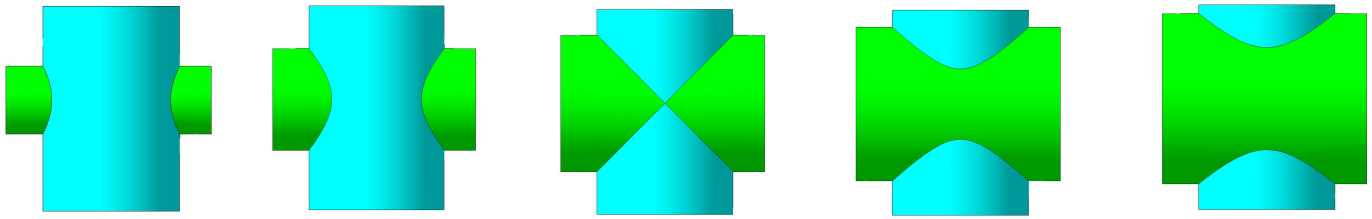

Пересечение двух цилиндров вращения

$d_1 > d_2$ $d_1 > d_2$ $d_1 = d_2$ $d_1 < d_2$ $d_1 < d_2$

d_1-диаметр вертикального цилиндра d_2-диаметр горизонтального цилиндра

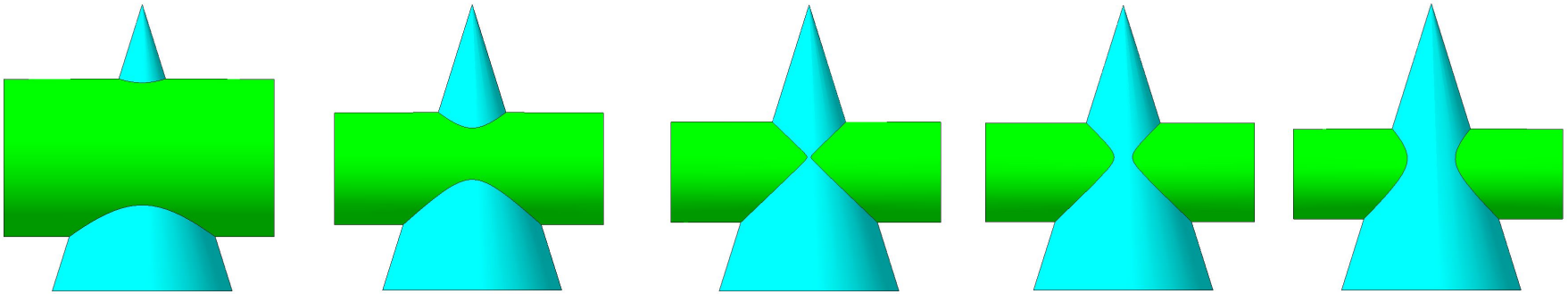

Пересечение цилиндра и конуса

Пересечение цилиндра и конуса. Этап 1.

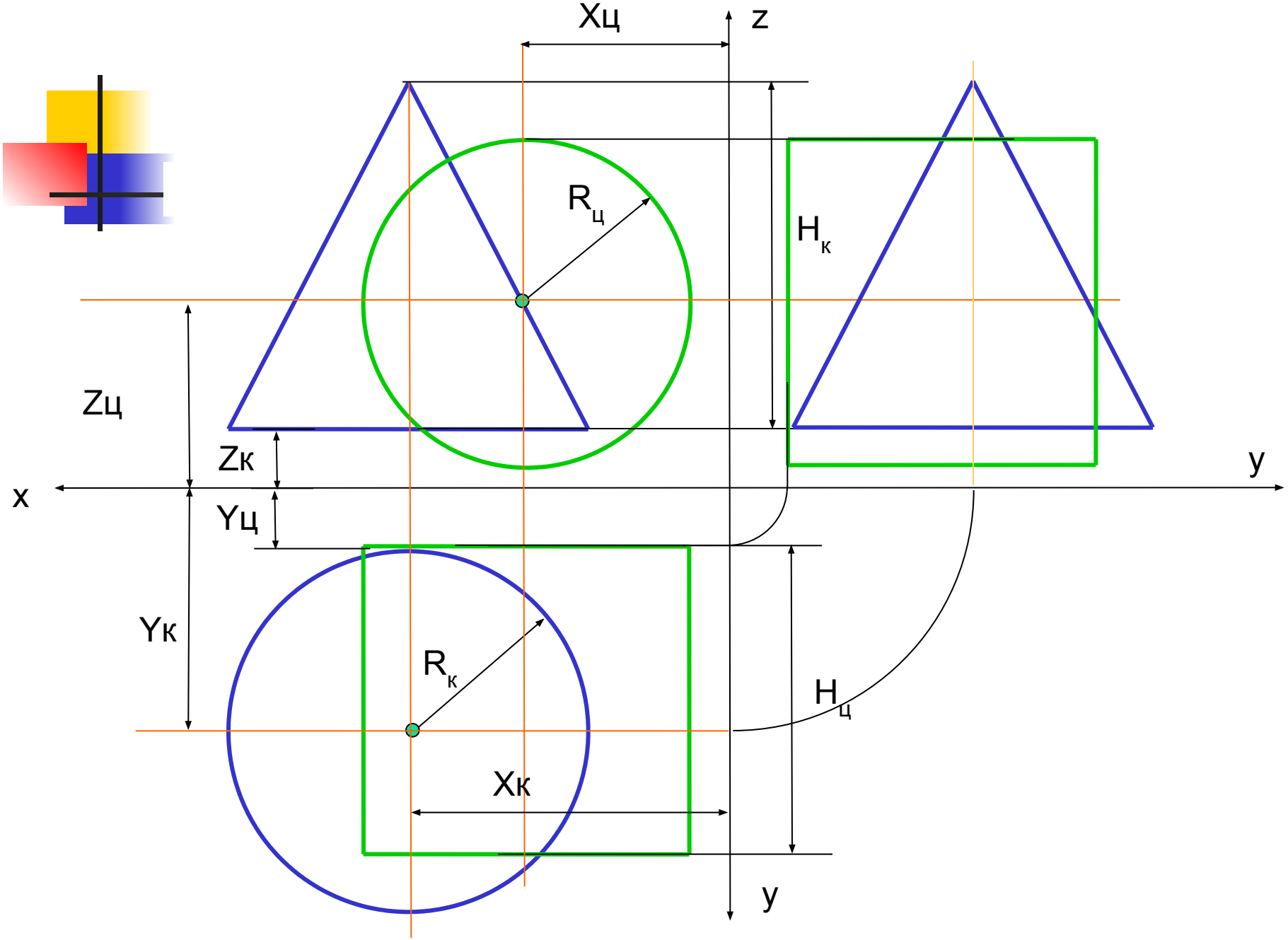

Построение горизонтальной проекции

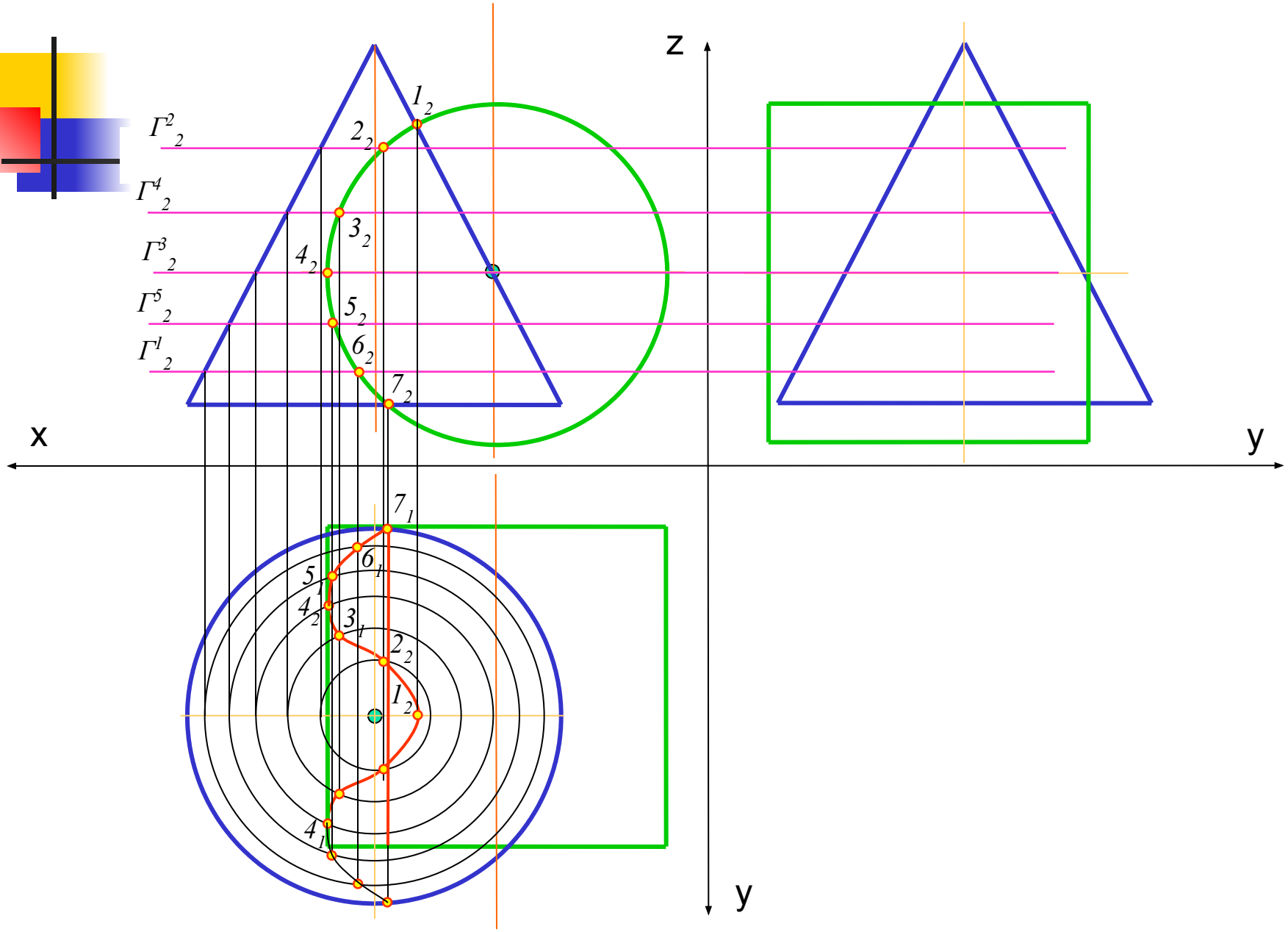

Построение профильной проекции

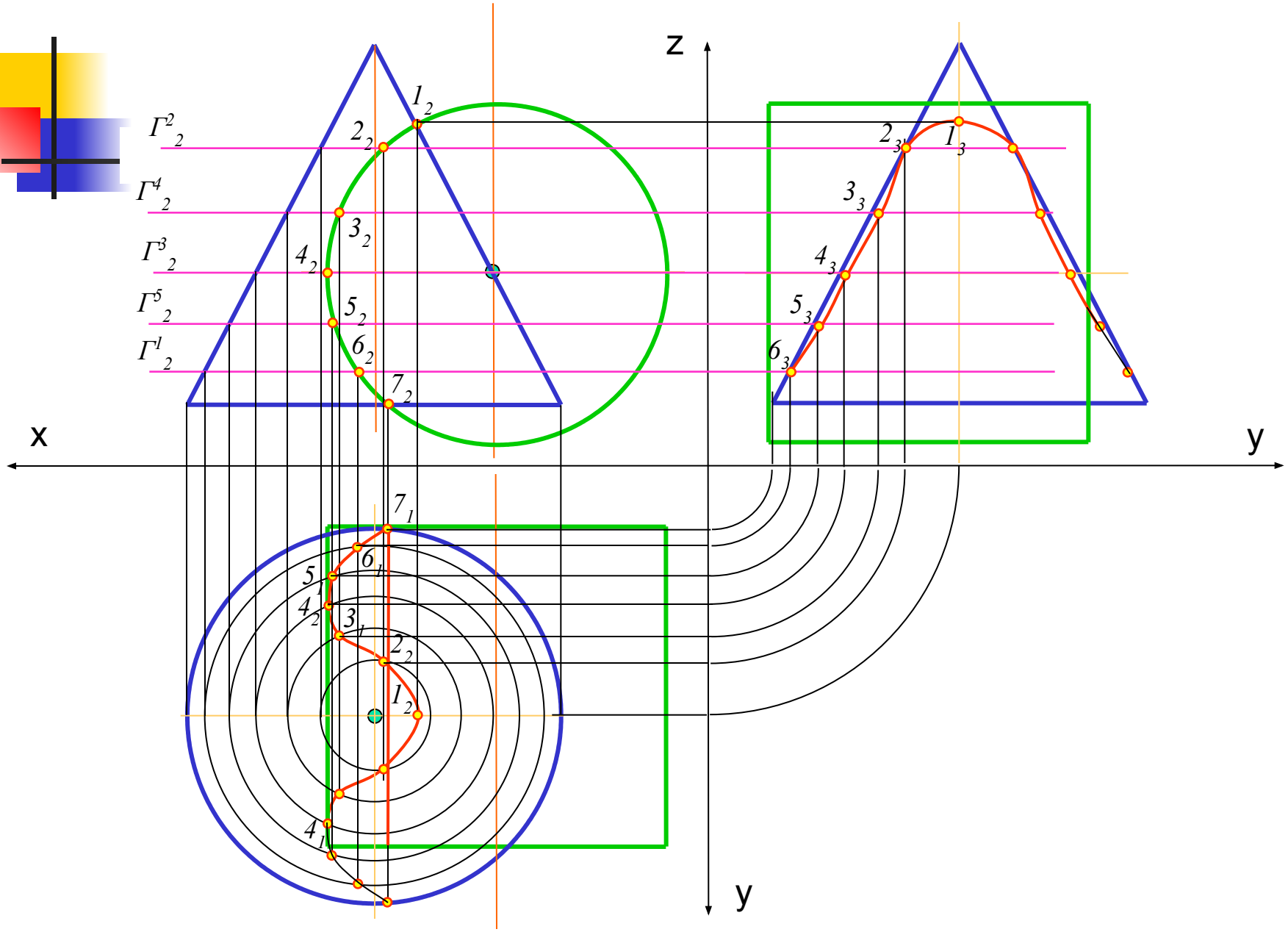

Построение фронтальной проекции

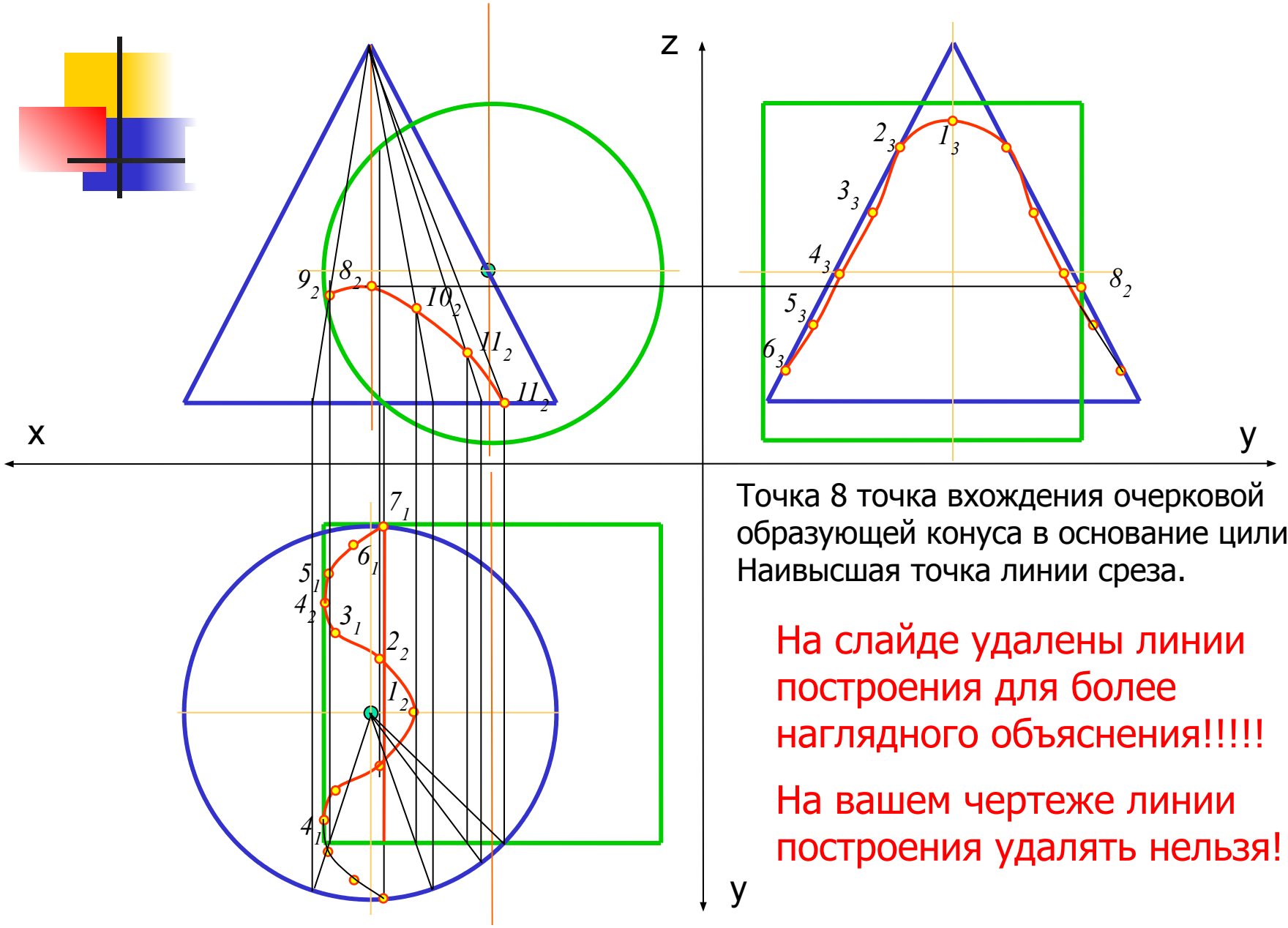

Точка 8 точка вхождения очерковой образующей конуса в основание цилиндра. Наивысшая точка линии среза.

На слайде удалены линии построения для более наглядного объяснения!!!!!

На вашем чертеже линии построения удалять нельзя!!!!

3D модель

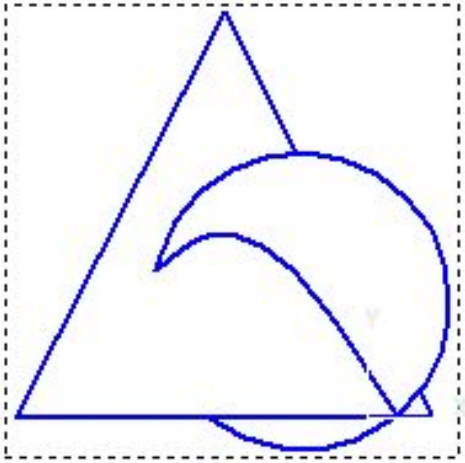

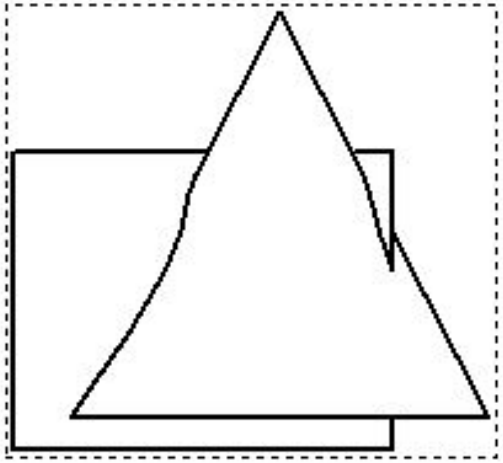

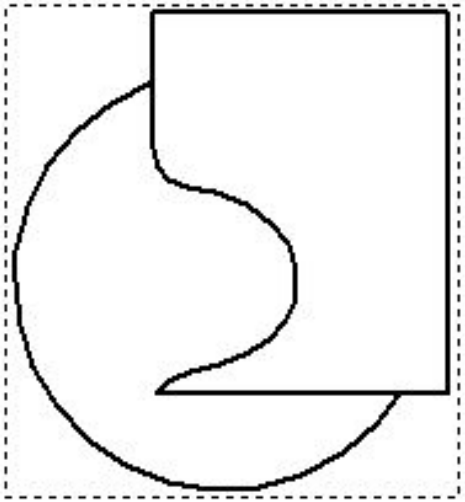

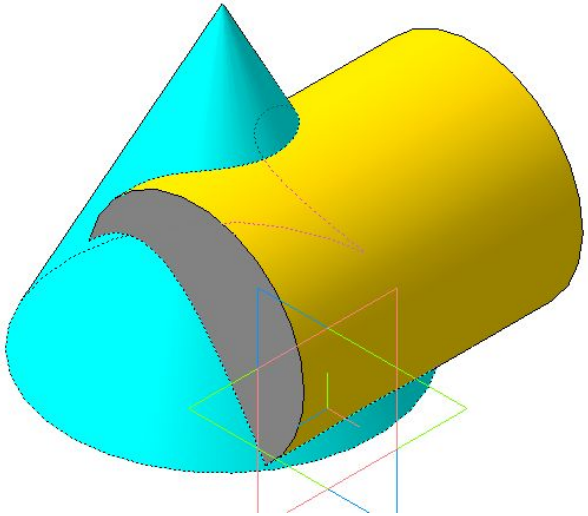

Пример выполнения

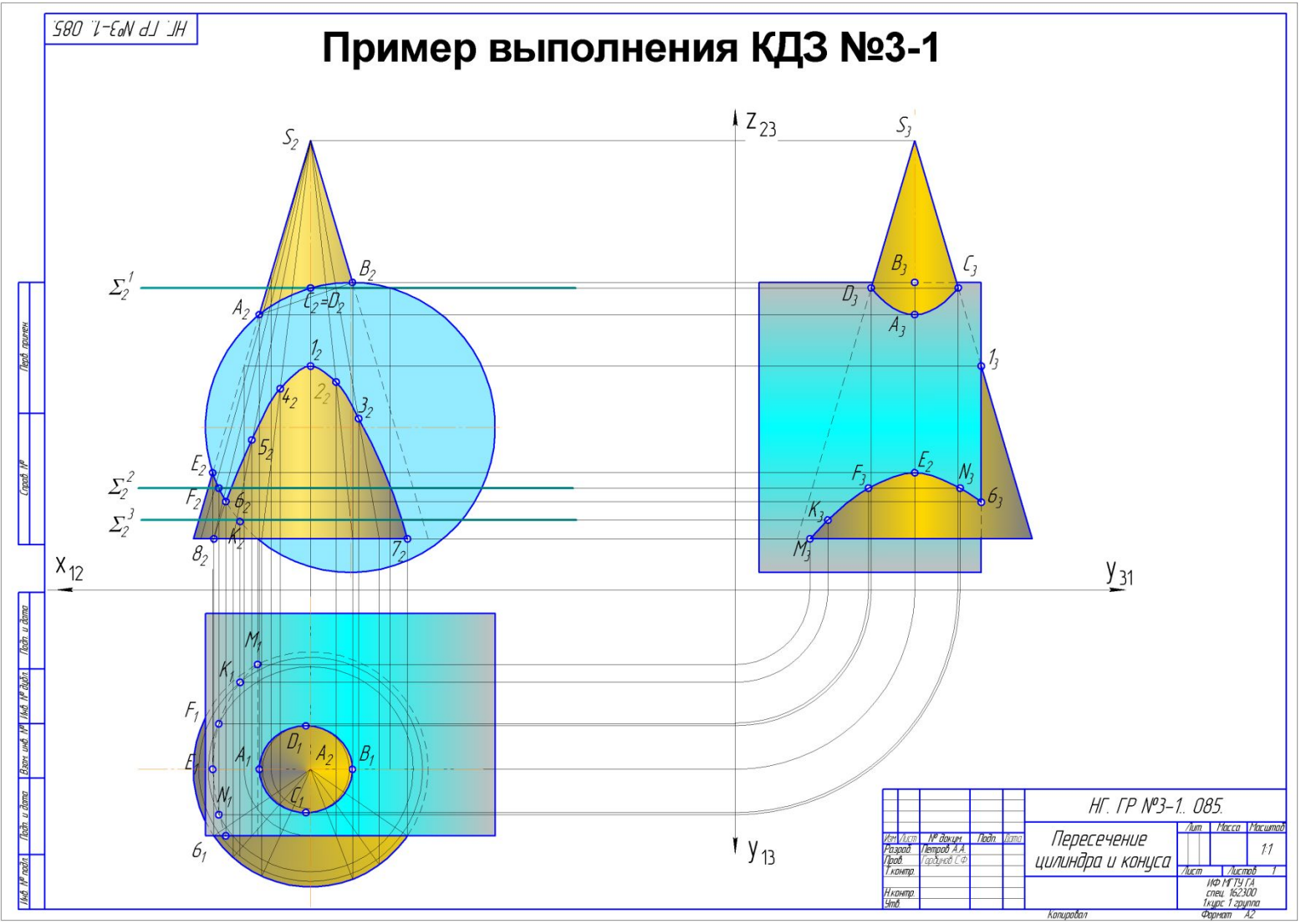