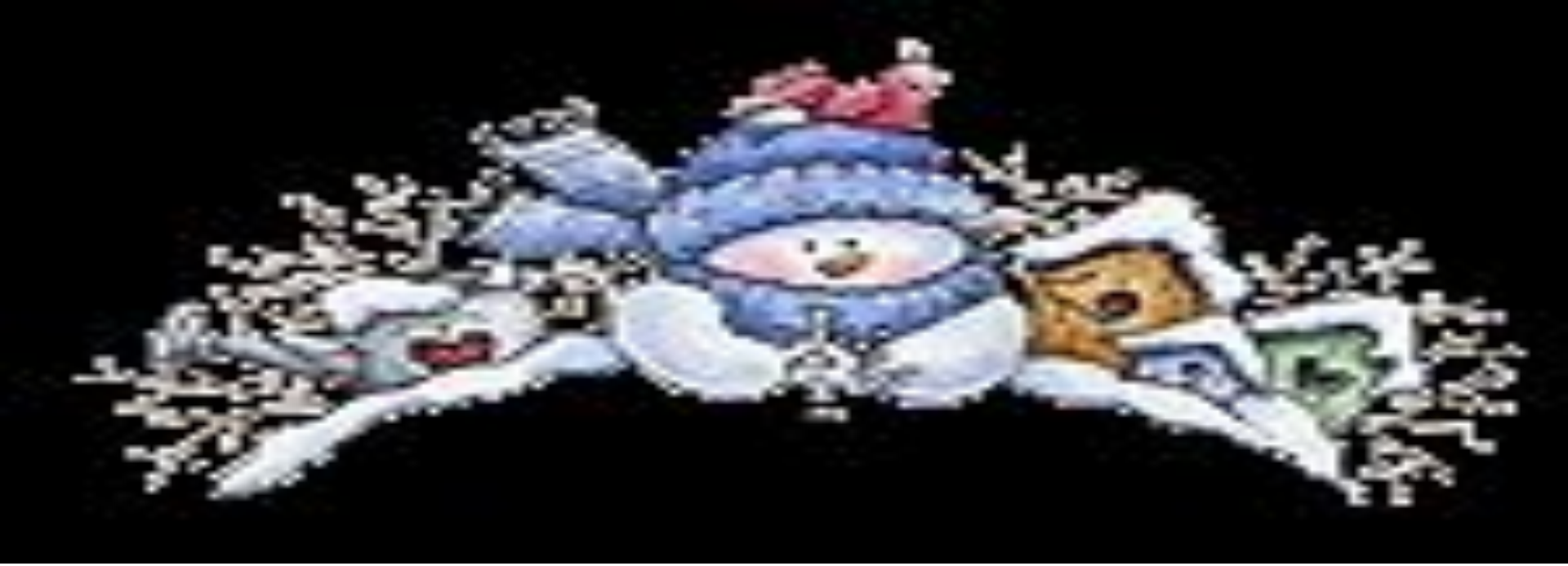

МАТЕМАТИЧЕСКИЙ ДИКТАНТ

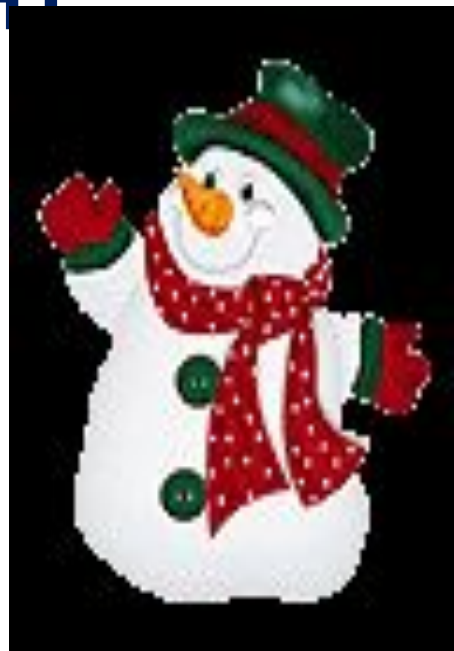

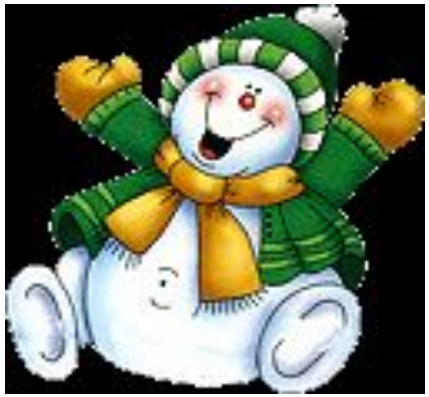

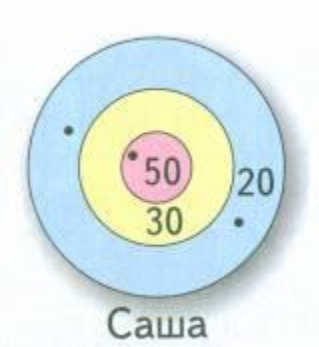

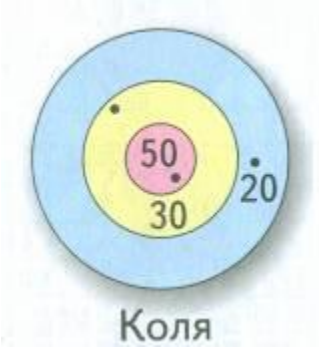

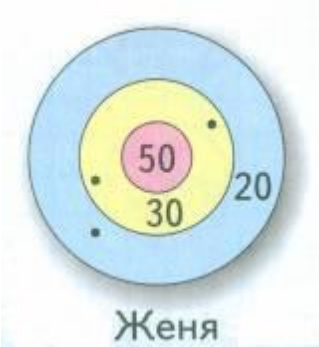

аша, Коля и Женя участвовали в ревнованиях по стрельбе. Кто из них набрал больше всего очков, и кто занял второе и третье места?

«Какое число пропущено?»

1 ВАРИАНТ

* + 15 = 20

15 – * = 8

2 ВАРИАНТ

* – 9 = 7

90 + * = 100

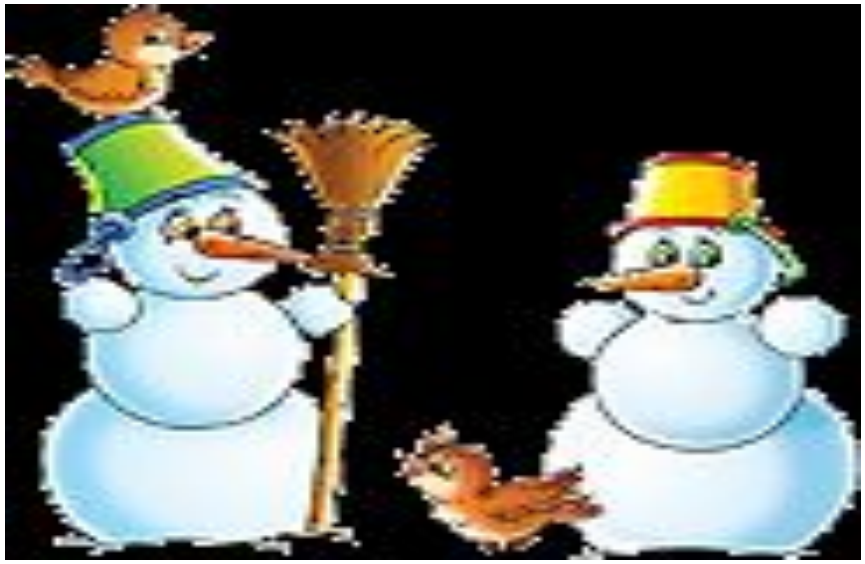

«Какое число пропущено?»

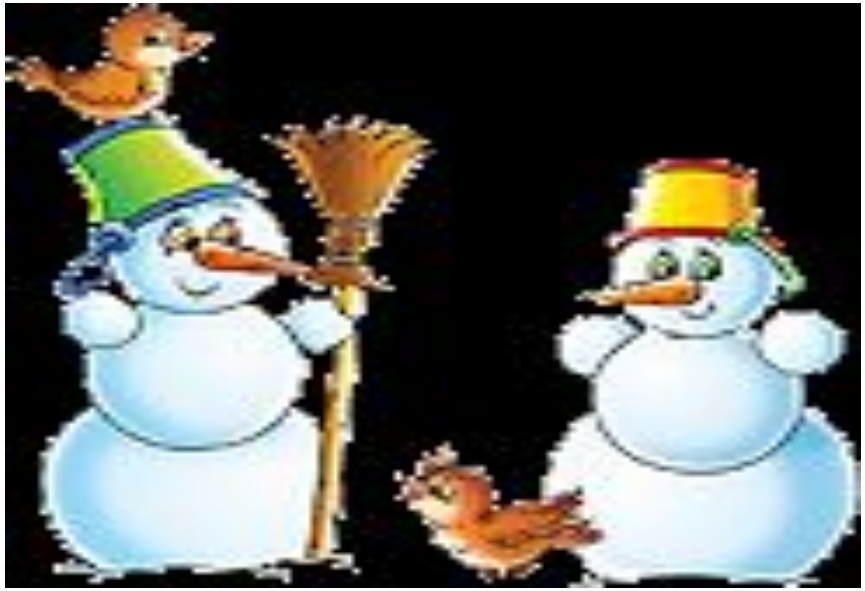

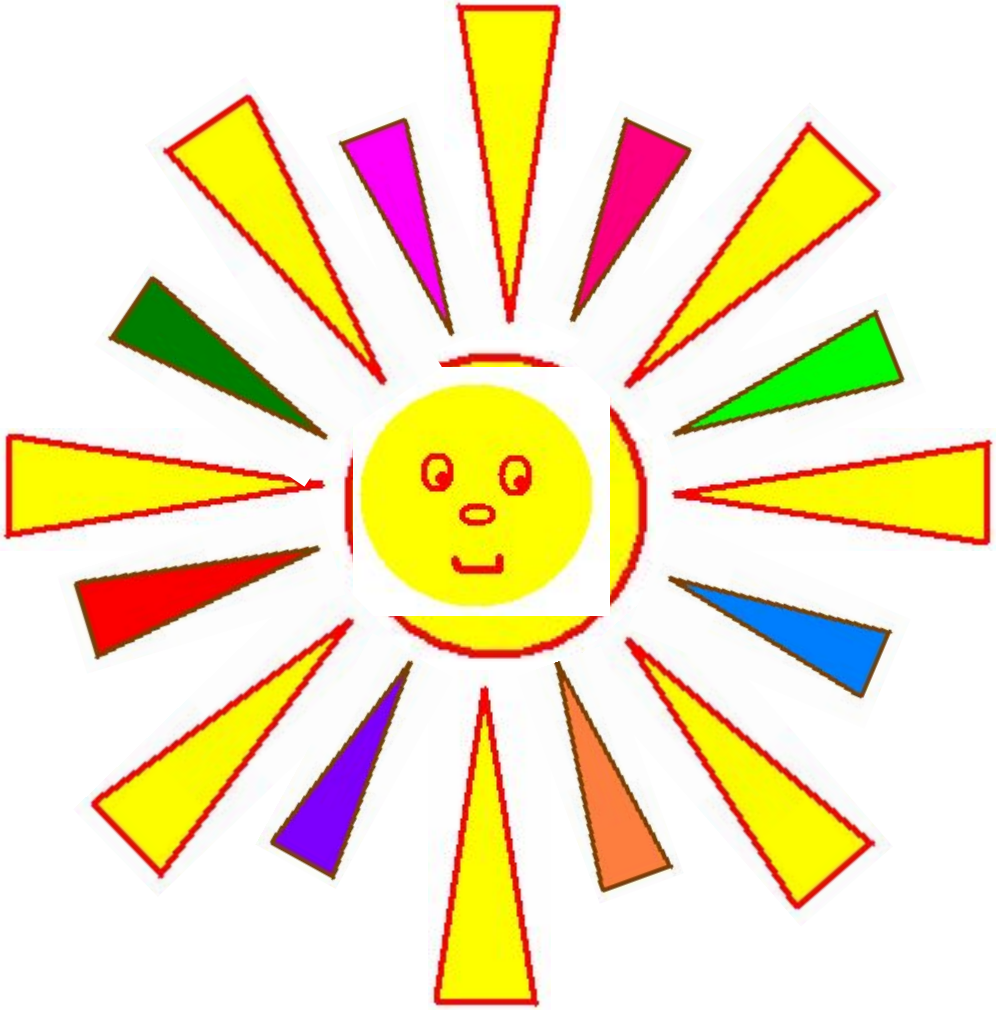

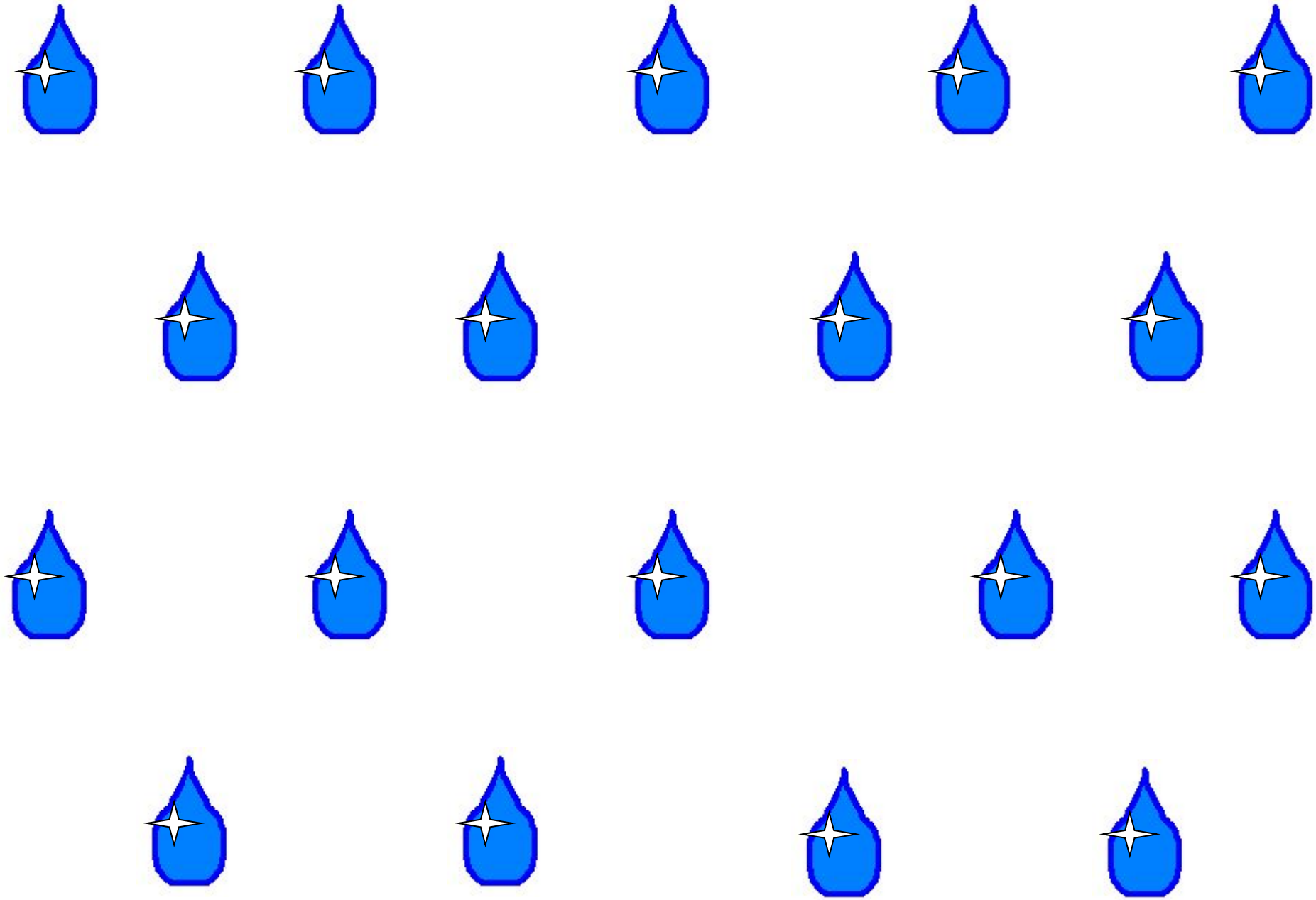

1 ВАРИАНТ

5 + 15 = 20

15 – 7 = 8

2 ВАРИАНТ

16 – 9 = 7

90 + 10 = 100

На прилавке в магазине можн встретить много разных товаров.

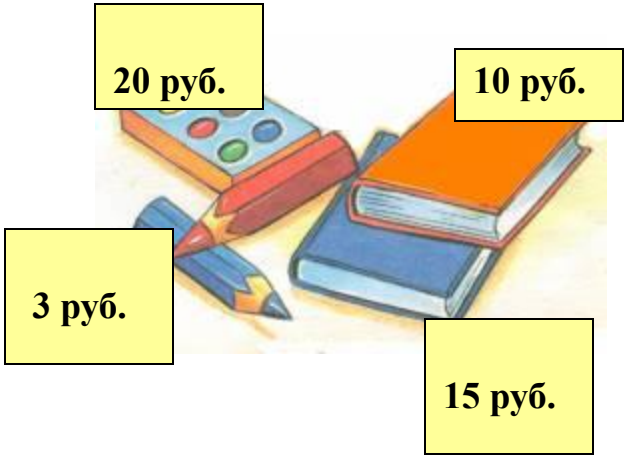

Но в кармане у тебя только 30 рублей. Что ты можешь купить в этом магазине на свои деньги? Сколько сдачи должен сдать тебе продавец.

По каким признакам можно разделить фигуры, изображённые на рисунке, на группы

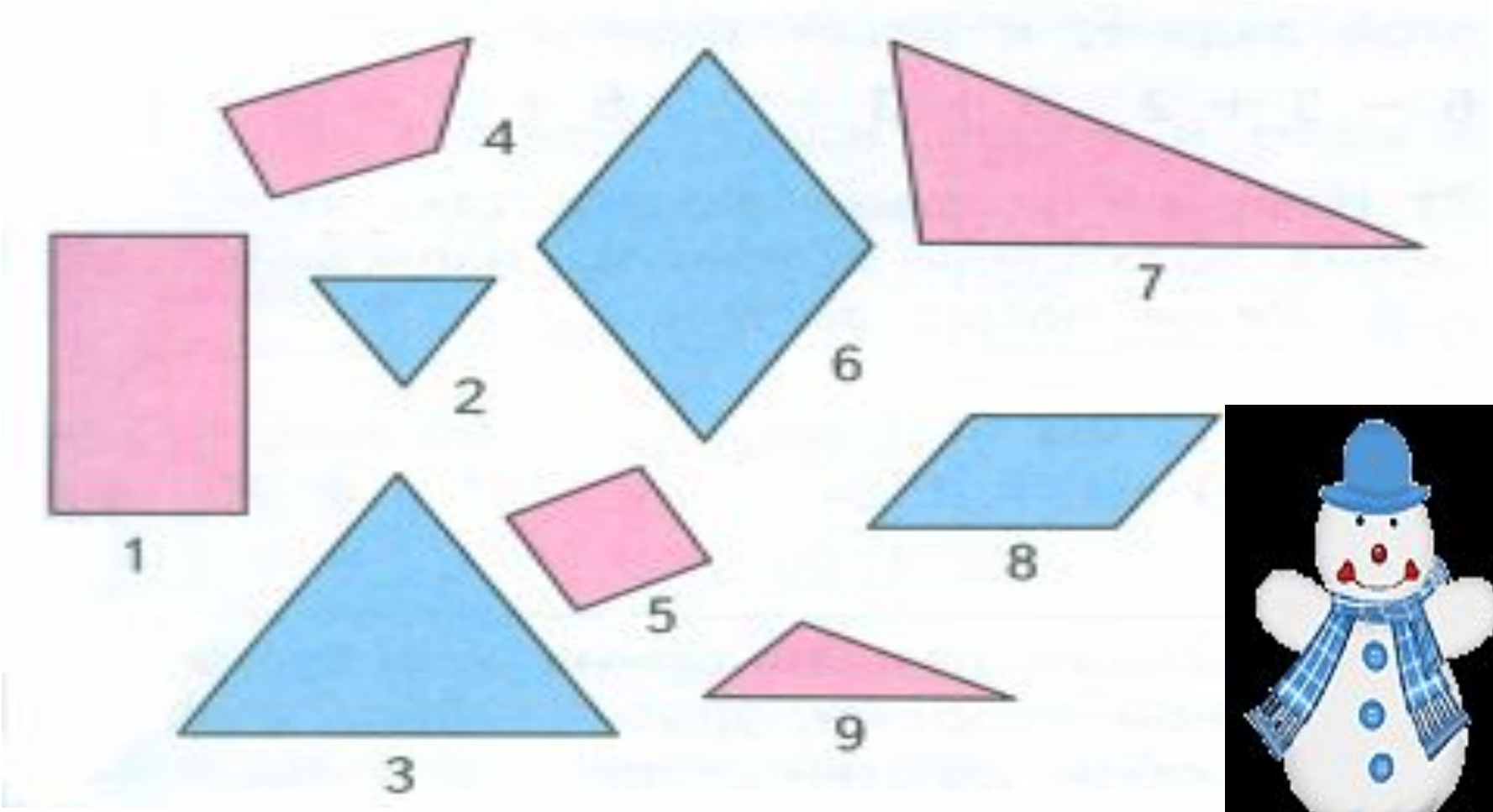

Определи, какая фигура пропущена?

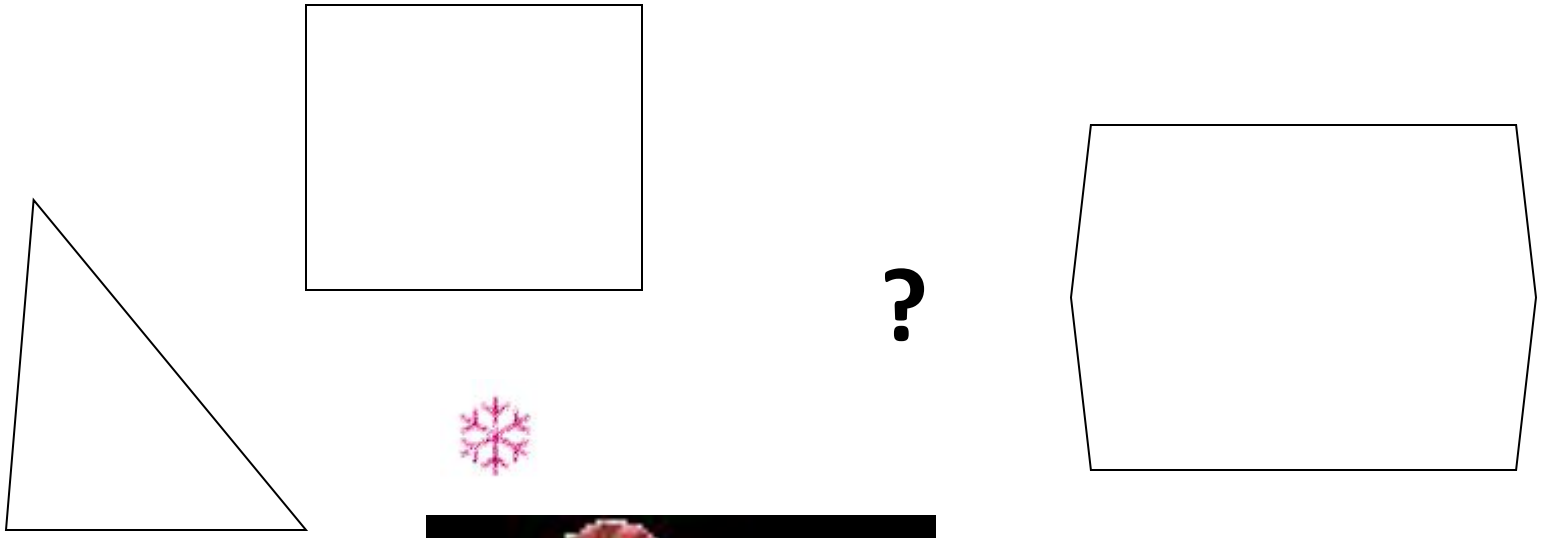

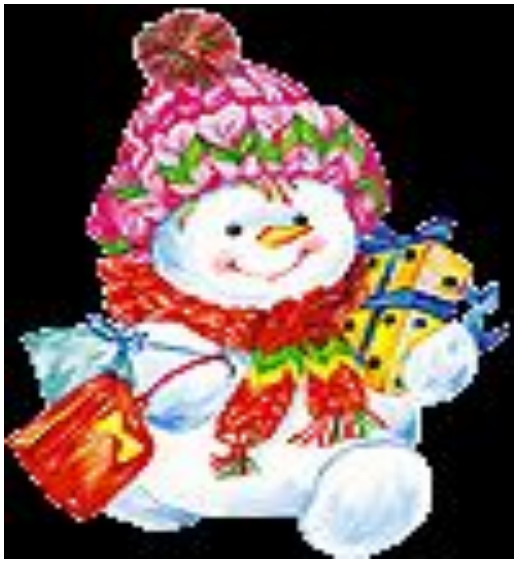

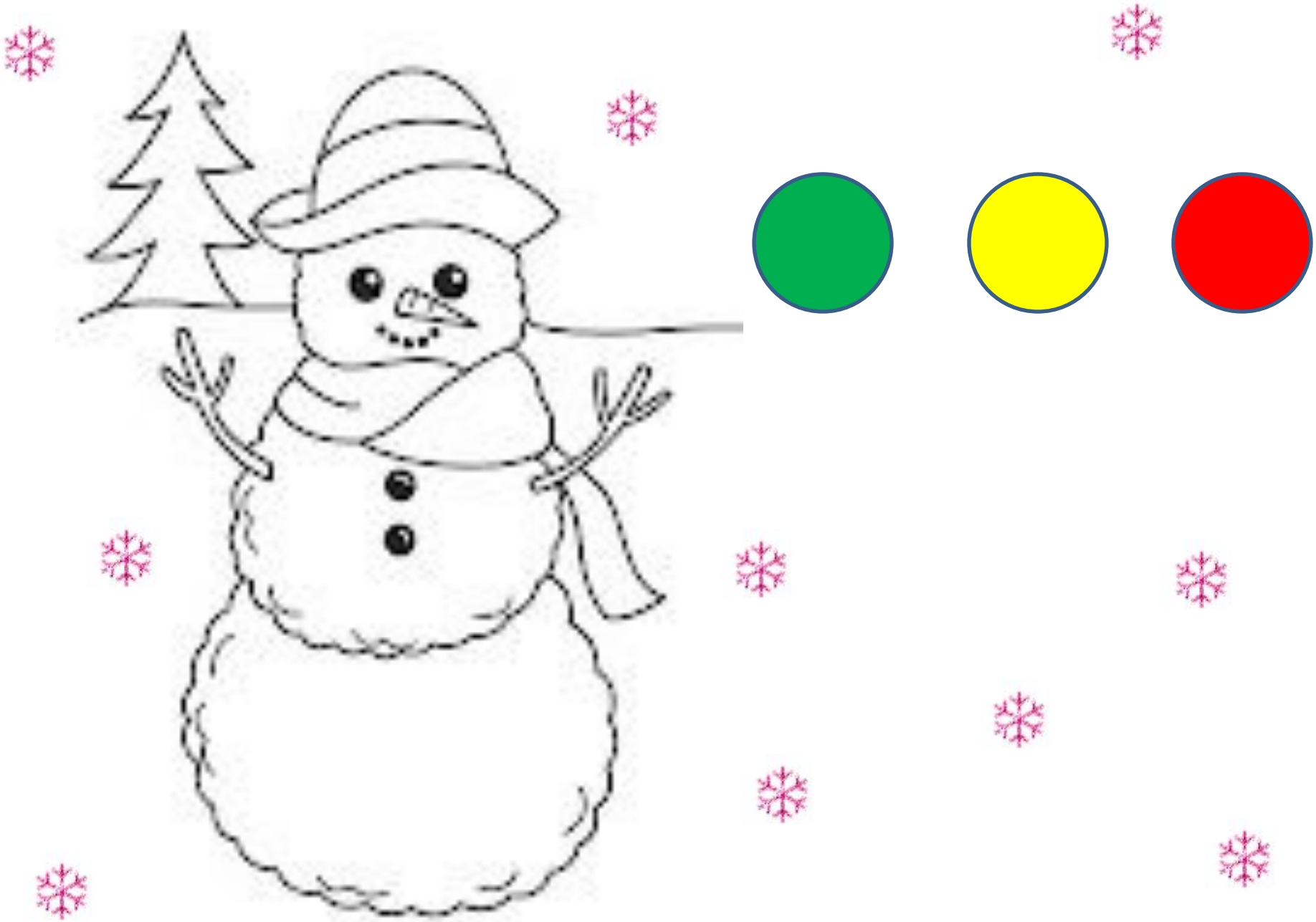