ГОСТ 2.305-2008
Изображения – виды, разрезы, сечения

4. Основные положения

- **4.2.** Изображения предметов на чертеже следует выполнять по методу прямоугольного проецирования. При этом предмет располагается между наблюдателем и соответствующей плоскостью проекций.

- **4.3.** За основные плоскости проекций принимают шесть граней куба; грани совмещают с плоскостью (*см. рис. п. 5.1.*). Грань 6 допускается располагать рядом с гранью 4.

- **4.4.** Изображение на фронтальной плоскости проекций принимается на чертеже в качестве главного. Предмет располагают относительно фронтальной плоскости проекций так, чтобы изображение на ней давало наиболее полное представление о форме и размерах предмета.

- **4.5.** В зависимости от содержания изображения разделяют на виды, разрезы, сечения.
- Масштаб изображений, расположенных в непосредственной проекционной связи друг с другом на основных плоскостях проекций, принимают за масштаб выполнения документа и записывают в основной надписи. Все иные изображения, выполненные на чертеже в ином масштабе, должны иметь о нем указания.
- **4.9.** Количество изображений (видов, разрезов, сечений) должно быть наименьшим, но обеспечивающим полное представление о предмете при применении установленных в соответствующих стандартах условных обозначений, знаков и надписей.

5. Виды

- **3.2.** ***вид предмета (вид)***: ортогональная проекция обращенной к наблюдателю видимой части поверхности предмета, расположенного между ним и плоскостью проецирования.

Образование основных видов

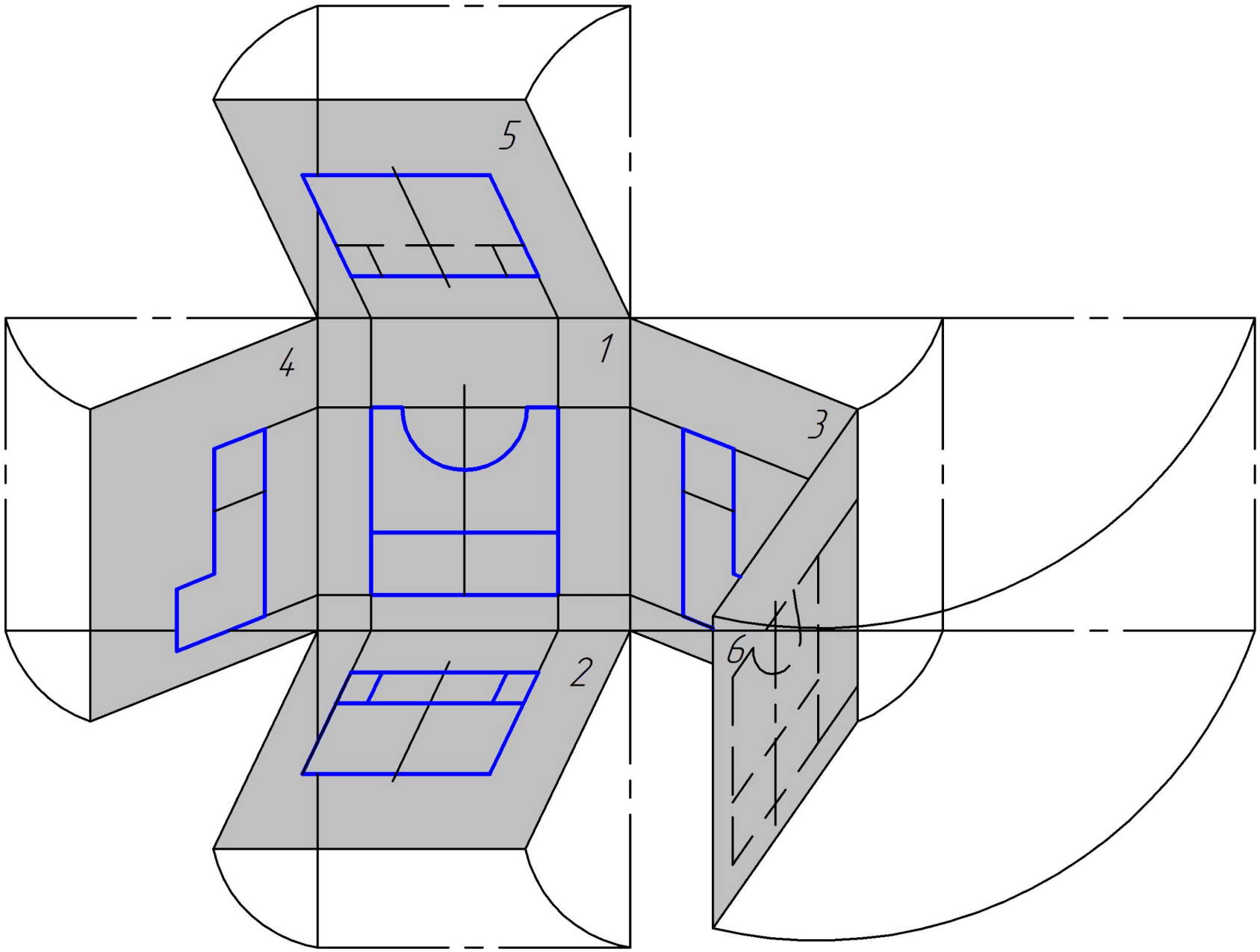

•**5.1.**

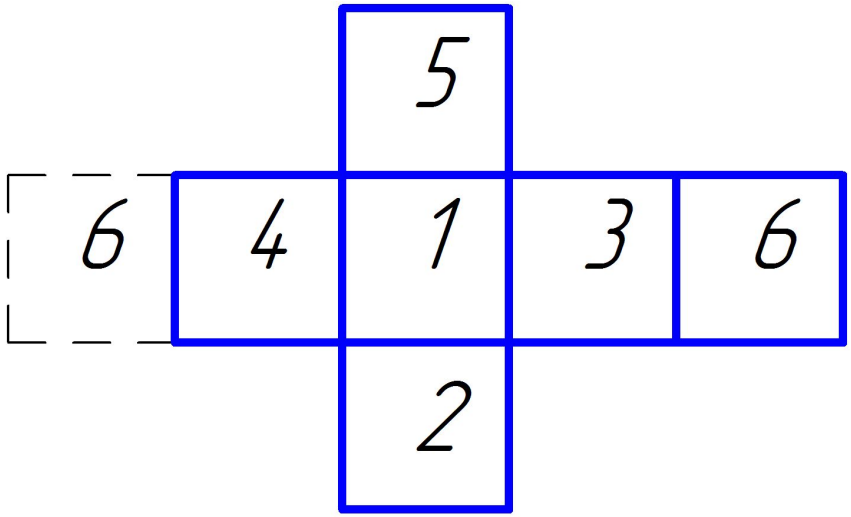

Устанавливаются следующие названия видов, получаемых на основных плоскостях проекций (**основные виды**):

- 1 – вид спереди (главный вид);
- 2 – вид сверху;
- 3 – вид слева;
- 4 – вид справа;
- 5 – вид снизу;
- 6 – вид сзади.

Названия видов на чертежах надписывать не следует, за исключением случая, предусмотренного в п. **5.2.**

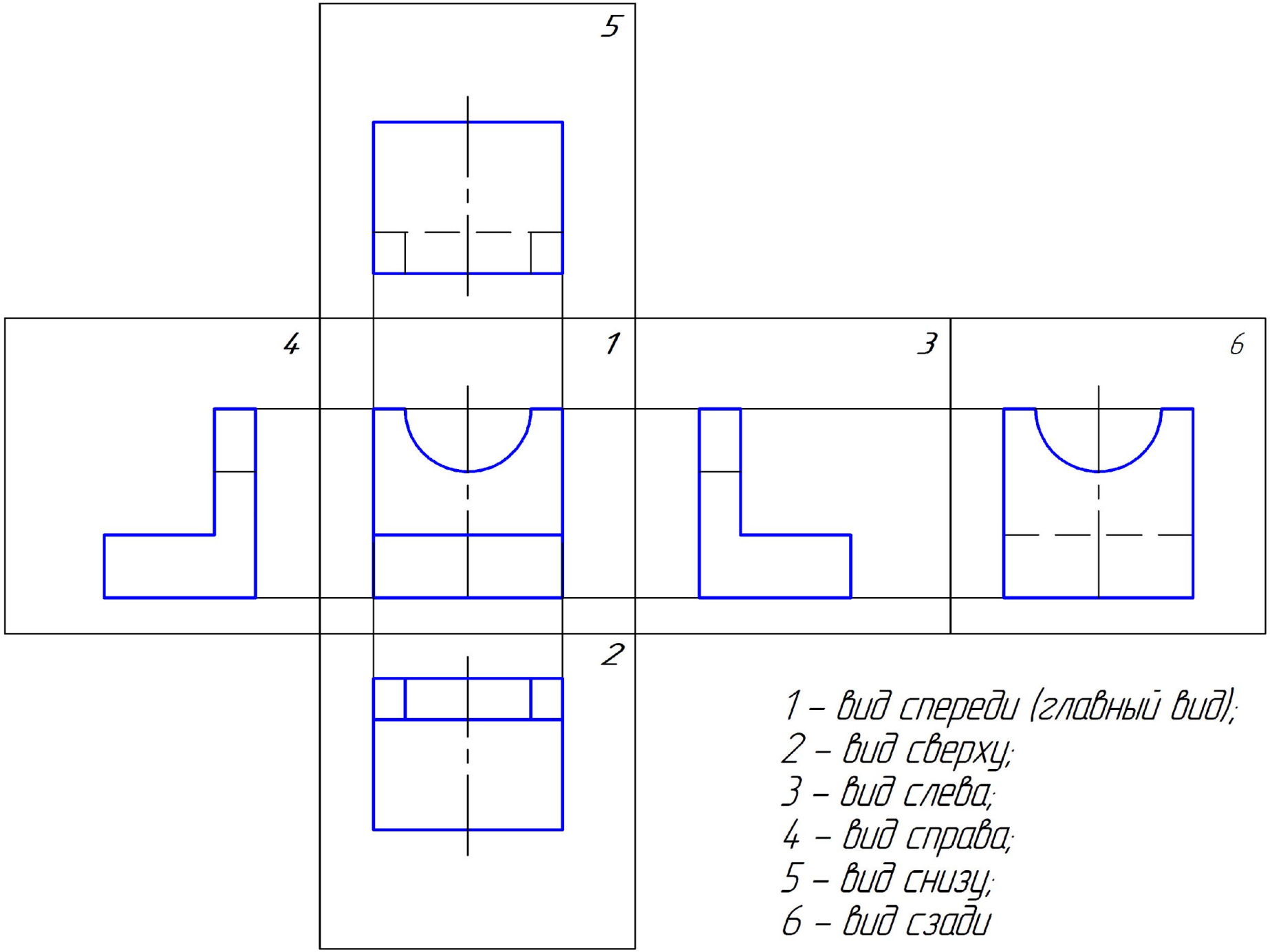

1 – вид спереди (главный вид);
2 – вид сверху;
3 – вид слева;
4 – вид справа;
5 – вид снизу;
6 – вид сзади

- **5.2.** Если виды сверху, слева, справа, снизу, сзади не находятся в непосредственной проекционной связи с главным изображением (видом или разрезом, изображенным на фронтальной плоскости проекции), то направление проецирования должно быть указано стрелкой около соответствующего изображения. Над стрелкой и над полученным изображением (видом) следует нанести одну и ту же прописную букву.

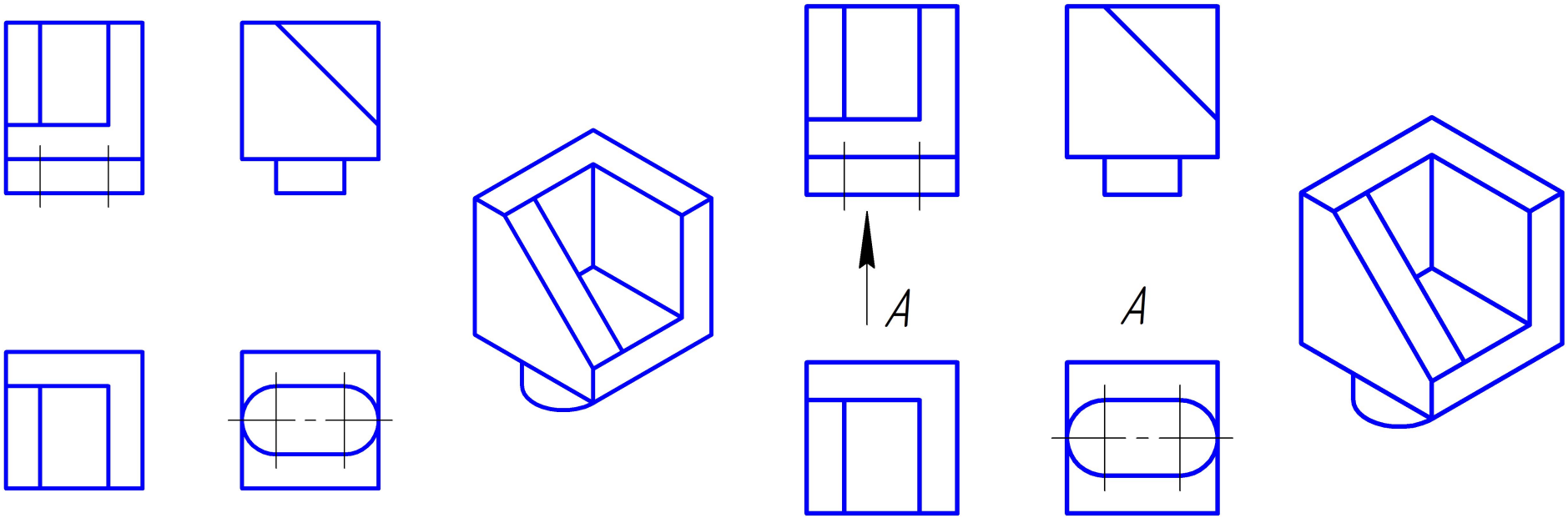

- **5.3.** при необходимости получения на чертеже наглядного изображения предмета применяют аксонометрические проекции.

- **5.4.** Если какую-либо часть предмета невозможно показать на перечисленных в *п. 5.1* видах без искажения формы и размеров, то применяют ***дополнительные виды***, получаемые на плоскостях, непараллельных основным плоскостям проекций.

- **3.7.**

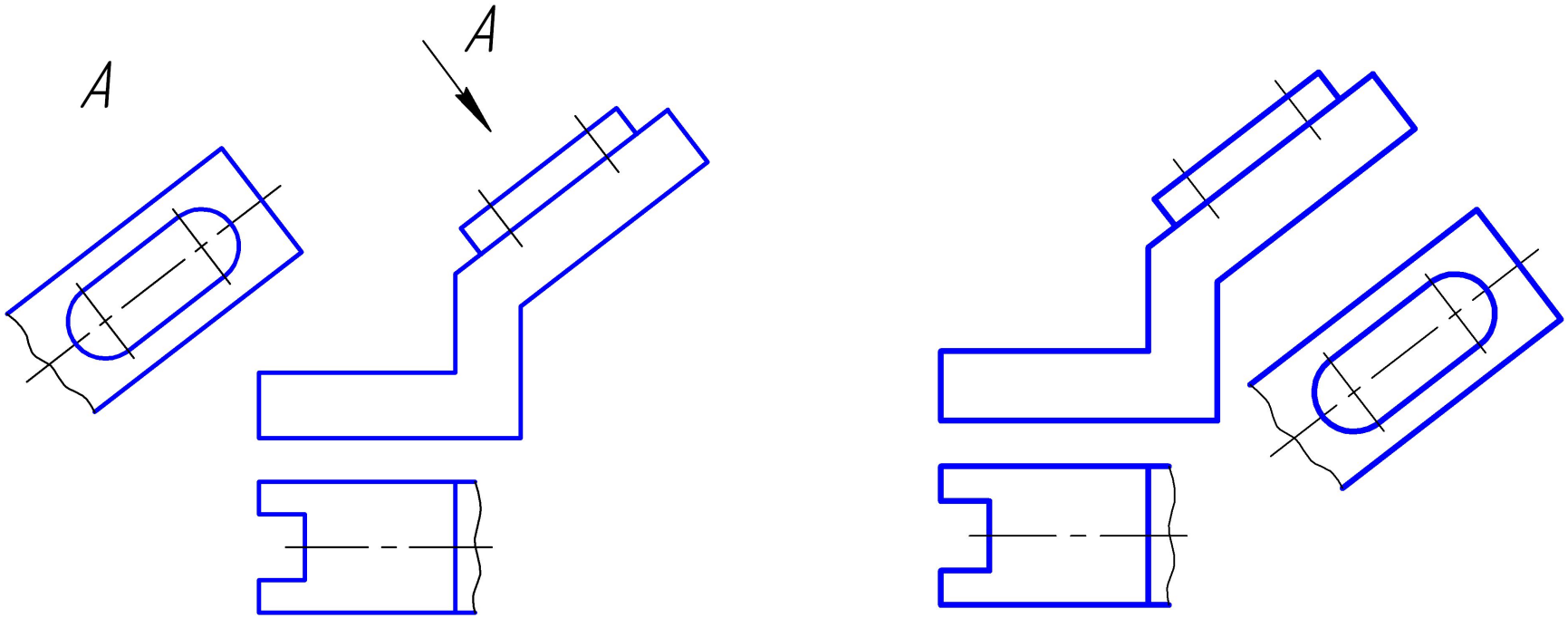

дополнительный вид предмета (дополнительный вид): Изображение предмета на плоскости, непараллельной ни одной из основных плоскостей проекций, применяемое для неискаженного изображения поверхности, если ее нельзя получить на основном виде.

- **5.5.** Дополнительный вид должен быть отмечен на чертеже прописной буквой, а у связанного с дополнительным видом изображения предмета должна быть поставлена стрелка, указывающая направление взгляда, с соответствующим буквенным обозначением.
- Когда дополнительный вид расположен в непосредственной проекционной связи с соответствующим изображением, стрелку и обозначение вида не наносят.

- **5.6.**

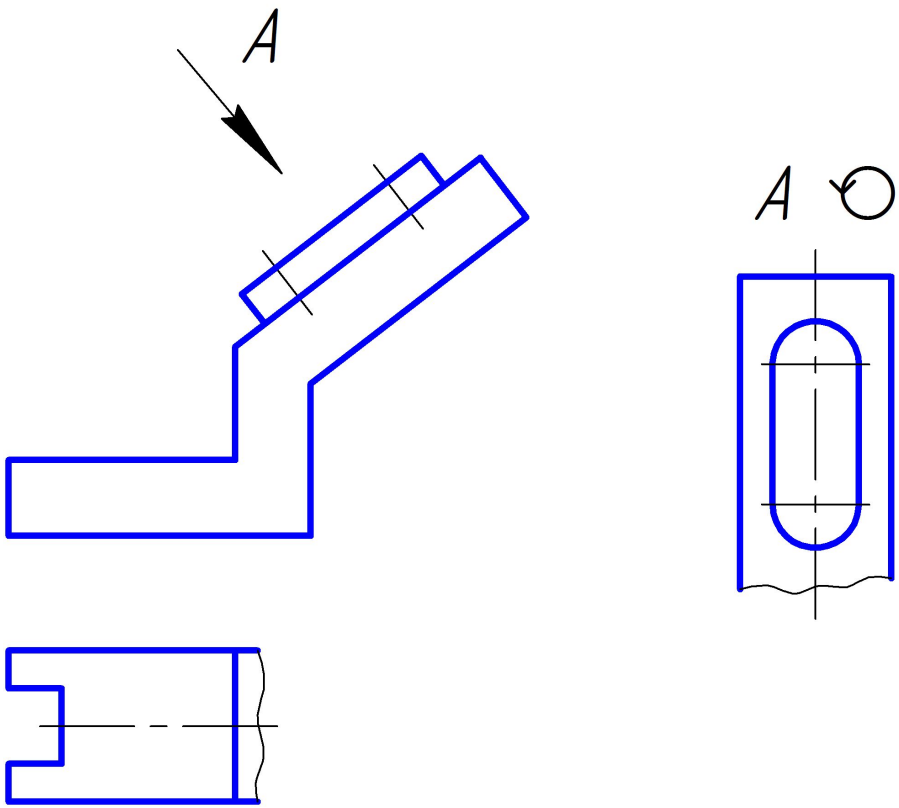

Дополнительный вид допускается повертывать, но с сохранением, как правило, положения, принятого для данного предмета на главном изображении, при этом обозначение вида должно быть дополнено условным графическим обозначением ⟲

- **3.9. местный вид предмета (местный вид):** Изображение отдельного, ограниченного участка поверхности предмета.
- **5.7.**

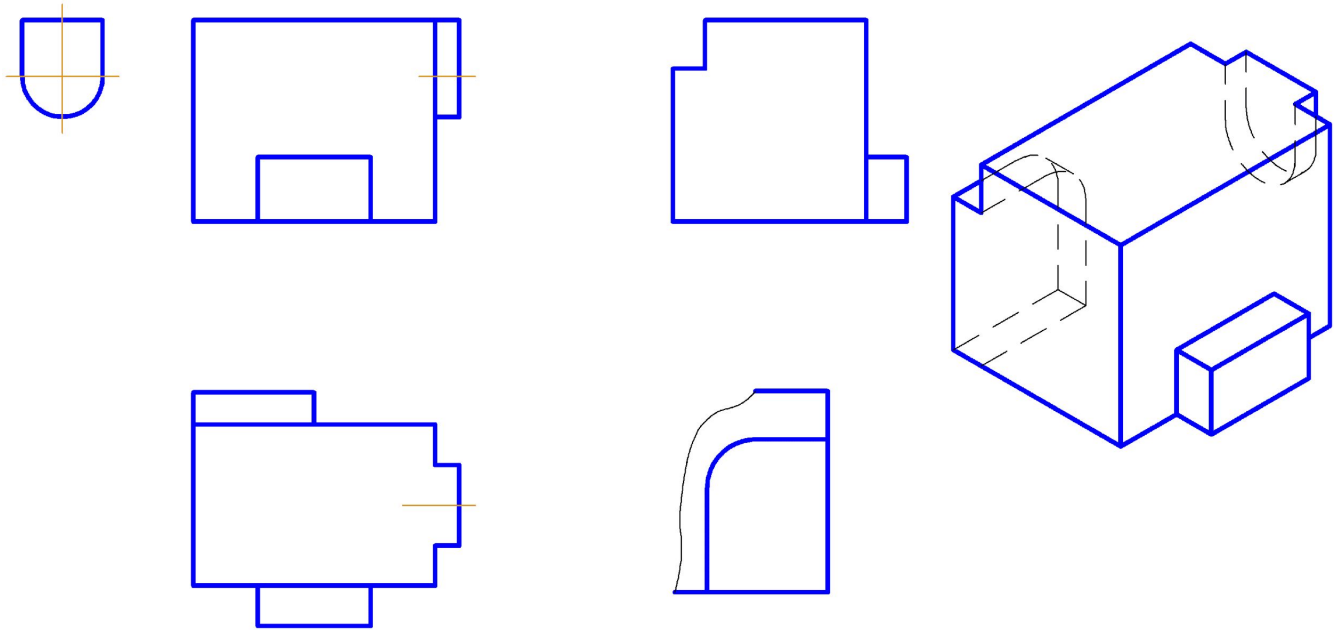

Местный вид может быть ограничен линией обрыва, по возможности в наименьшем размере, или не ограничен.
- Местный вид должен быть отмечен на чертеже подобно дополнительному виду.

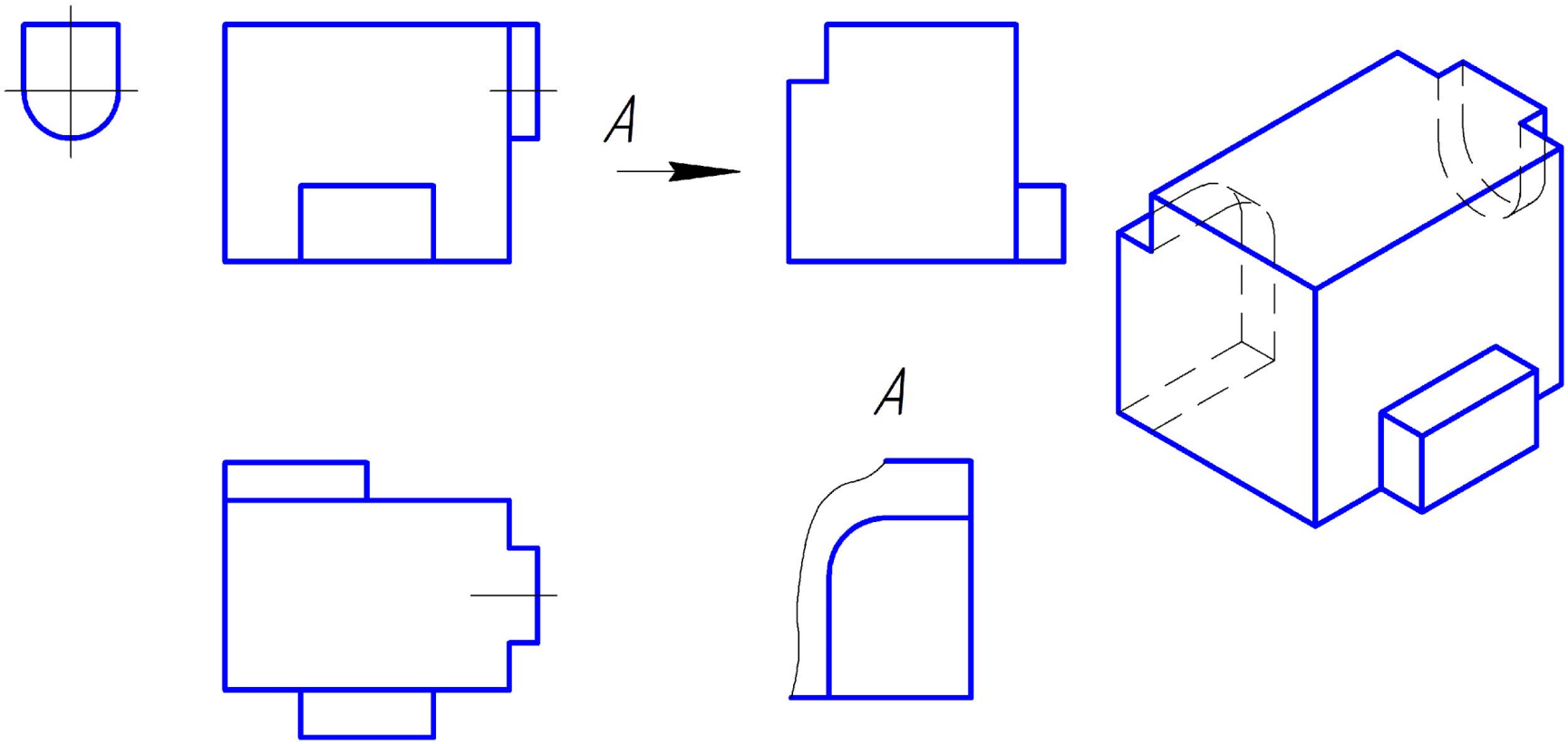
A
A

Задание.

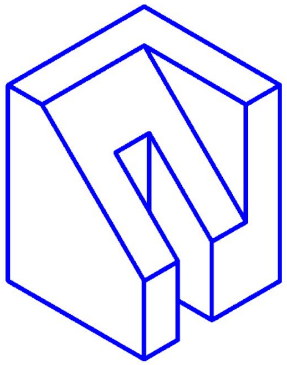

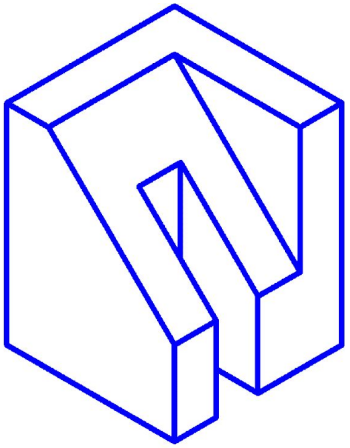

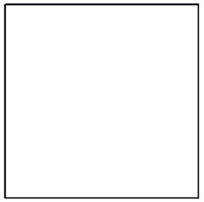

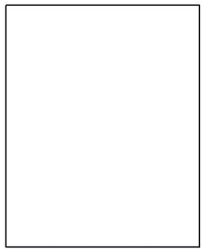

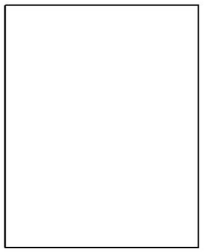

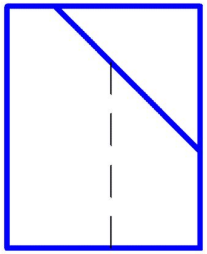

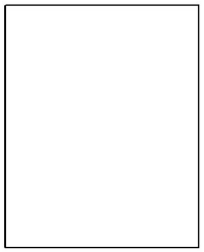

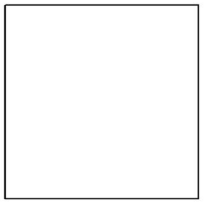

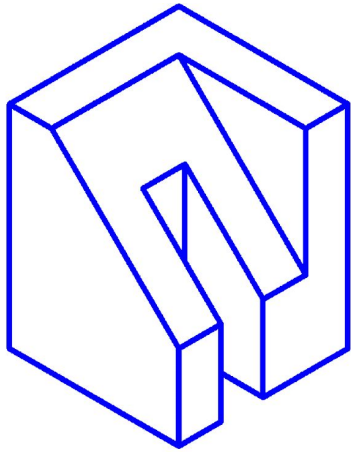

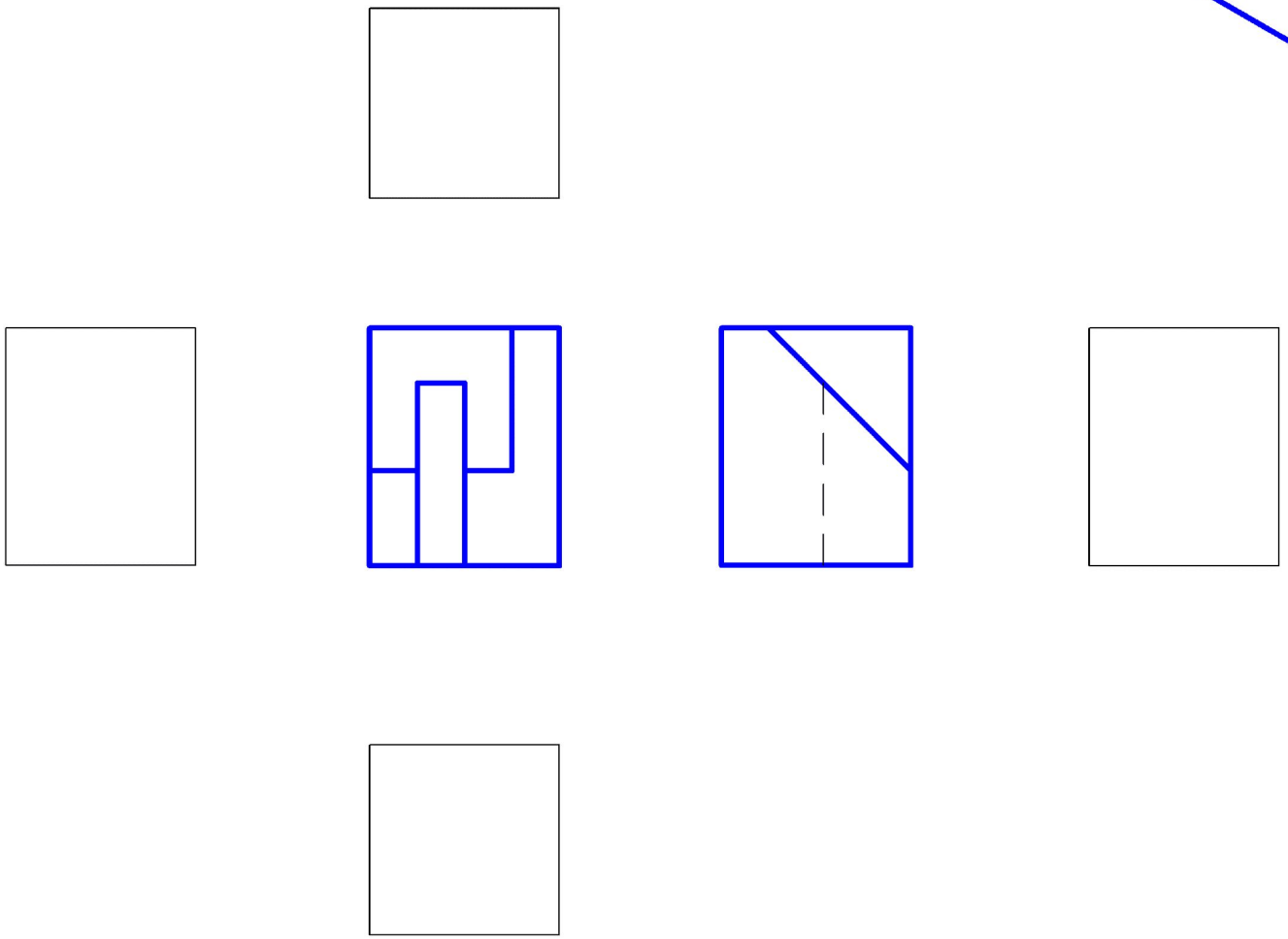

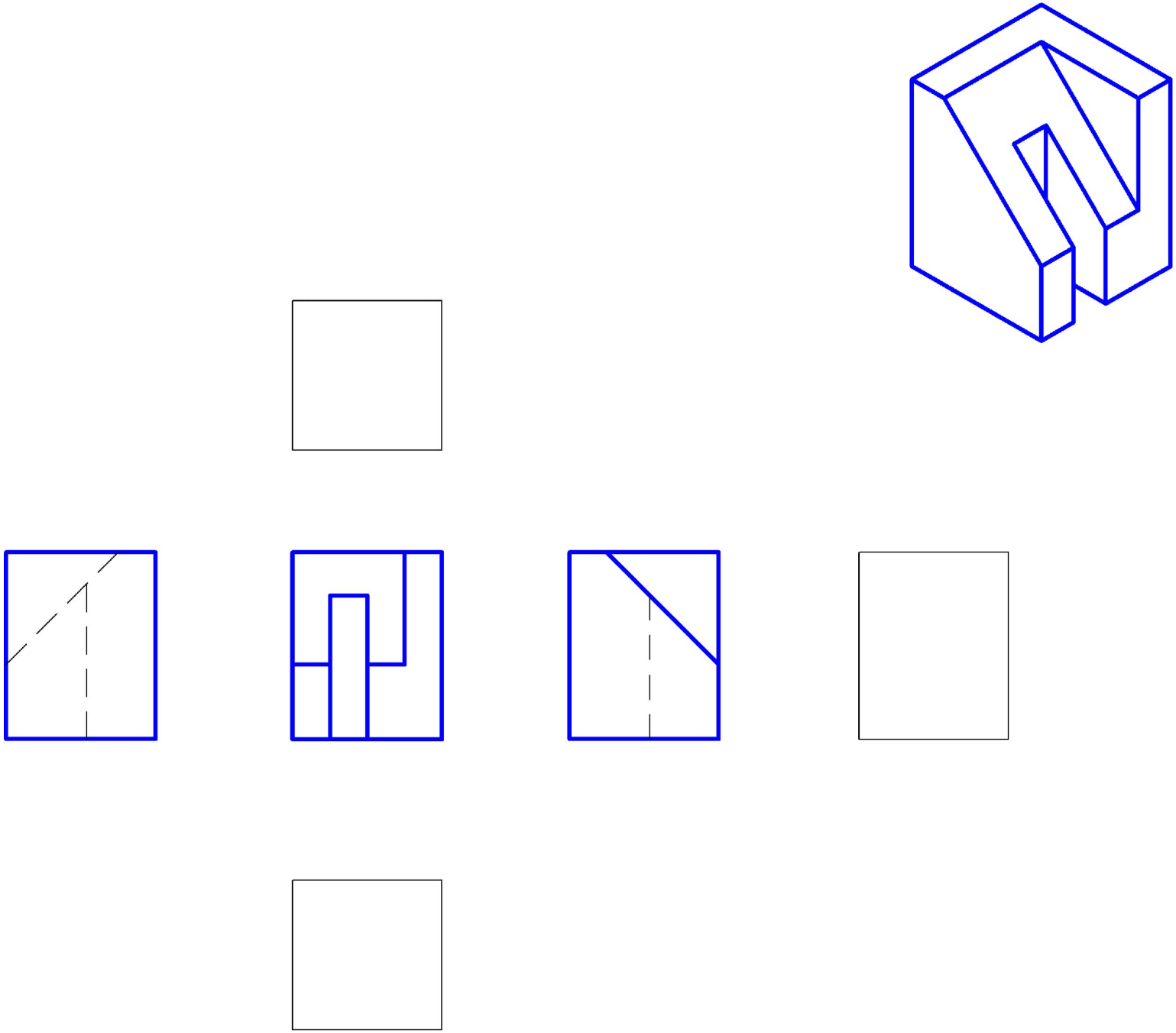

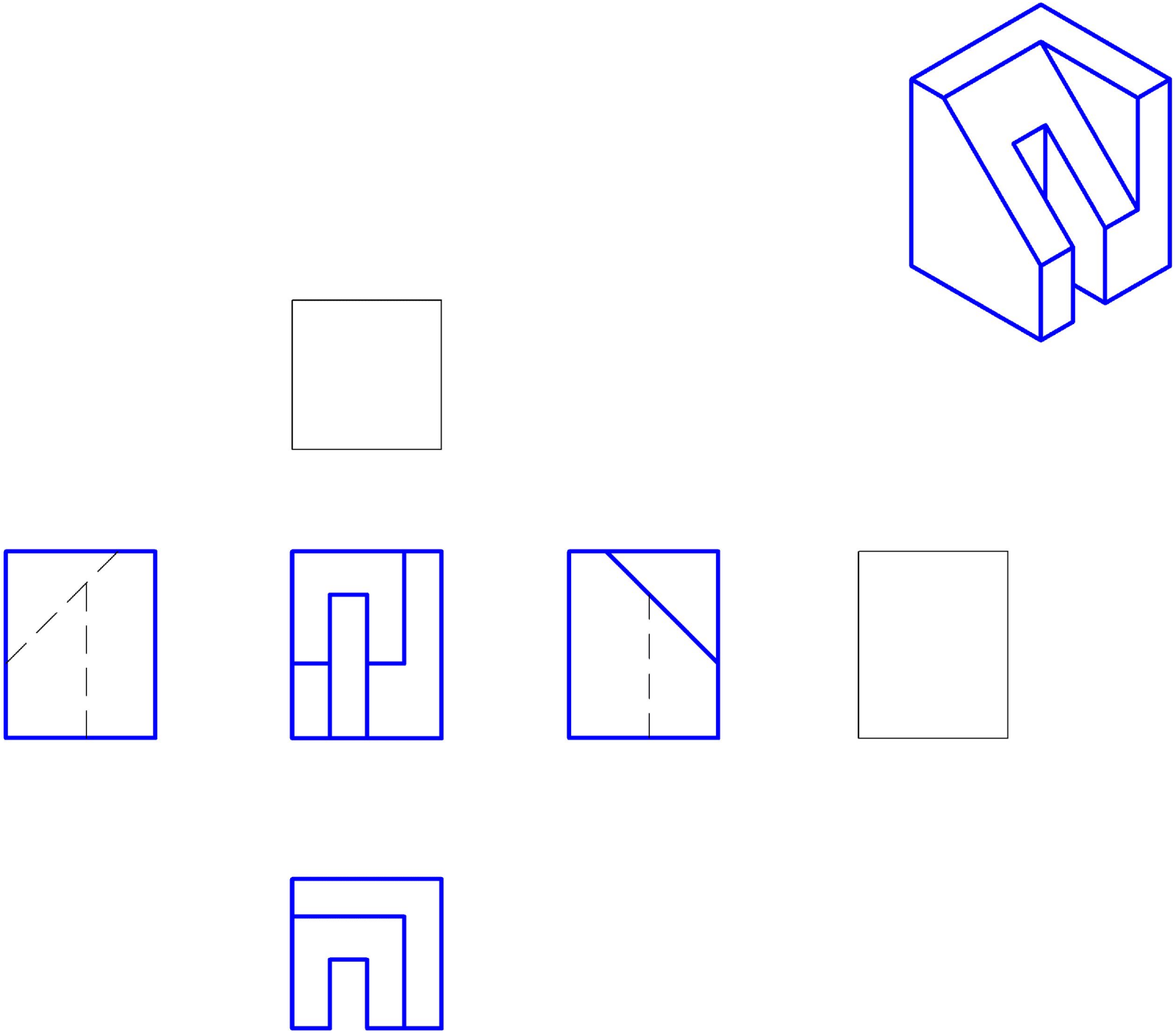

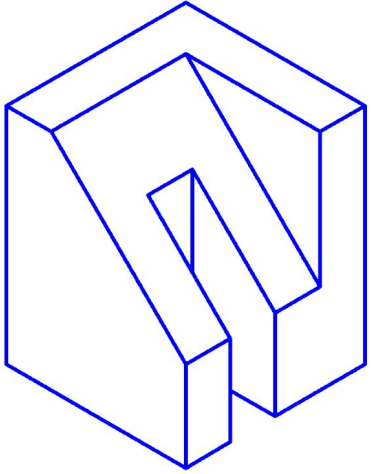

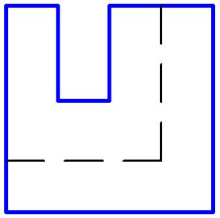

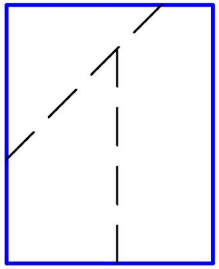

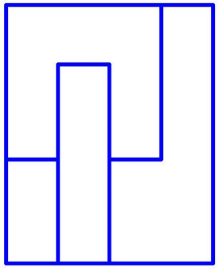

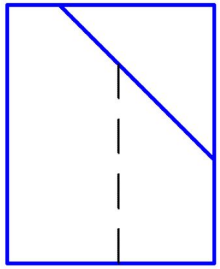

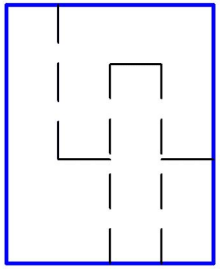

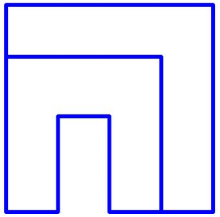

УКАЖИТЕ ИЗОБРАЖЕНИЯ НА КОТОРЫХ ВЫПОЛНЕНЫ:

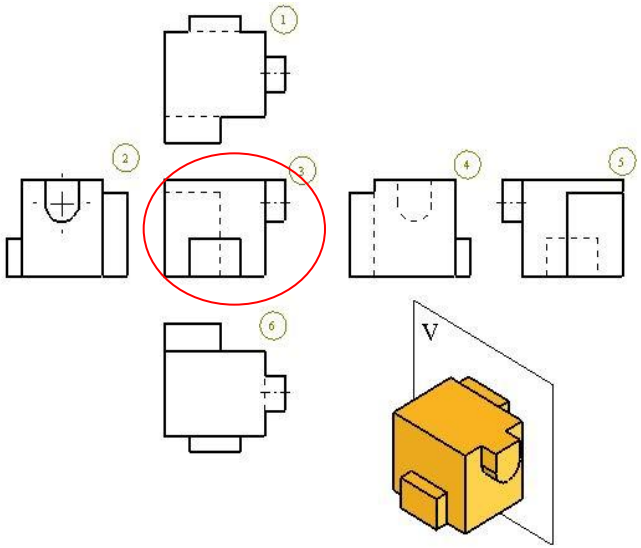

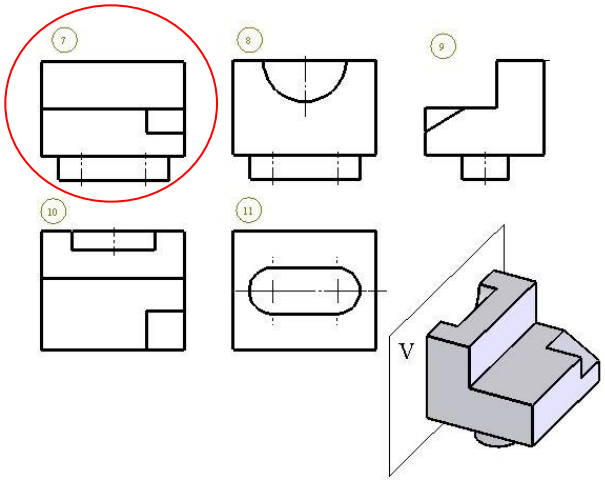

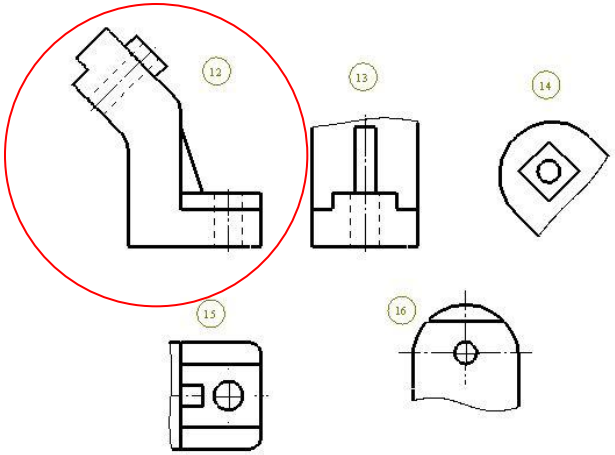

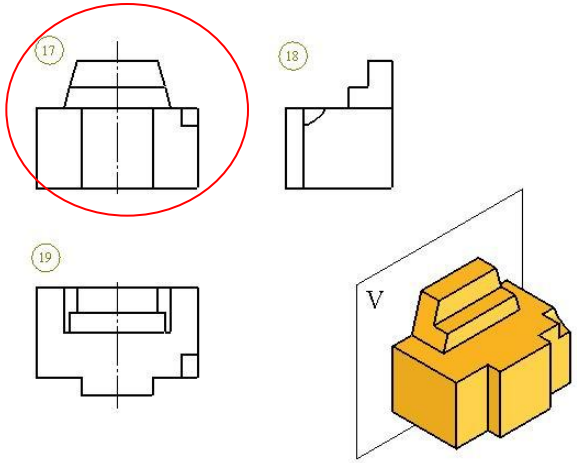

1 – главный вид
2 – вид сверху
3 – вид слева
4 – вид справа
5 – вид снизу
6 – вид сзади
7 – дополнительный вид
8 – вид, который должен быть отмечен на чертеже надписью "А"
9 – вид, который должен быть отмечен на чертеже надписью "А ↺"

вариант	номер вопроса								
	1	2	3	4	5	6	7	8	9
1	3,7,12,17								
Фамилия Иванов							Группа БТ13-01		

УКАЖИТЕ ИЗОБРАЖЕНИЯ НА КОТОРЫХ ВЫПОЛНЕНЫ:

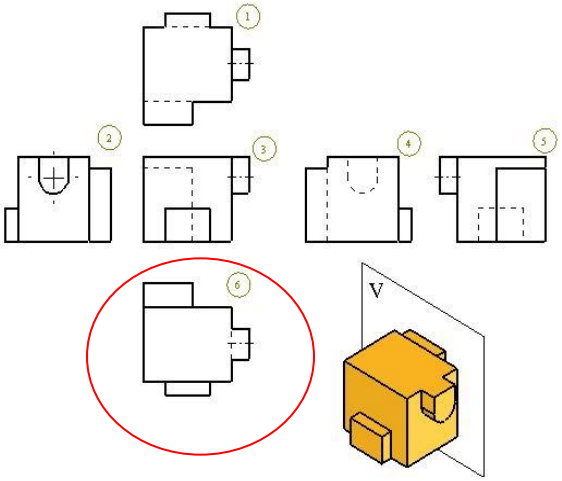

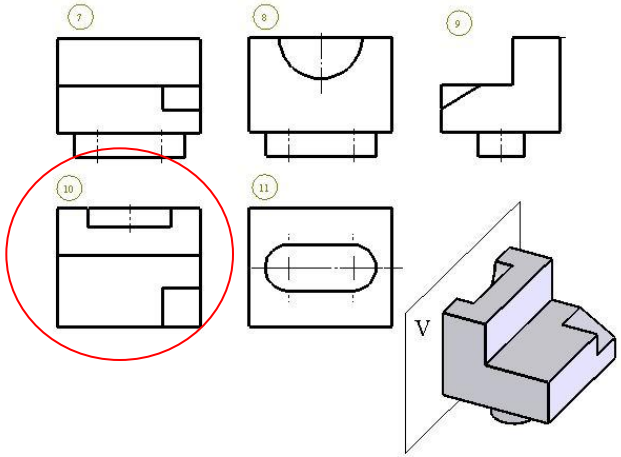

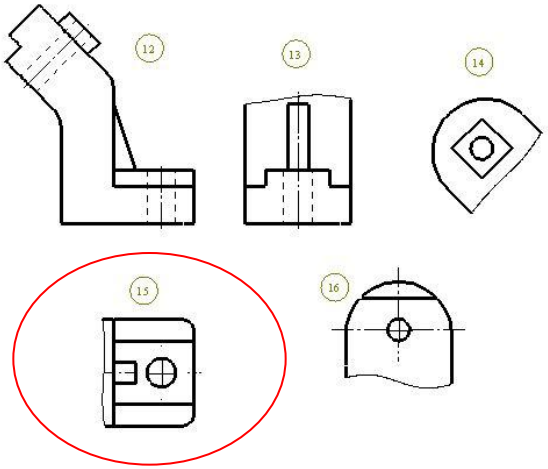

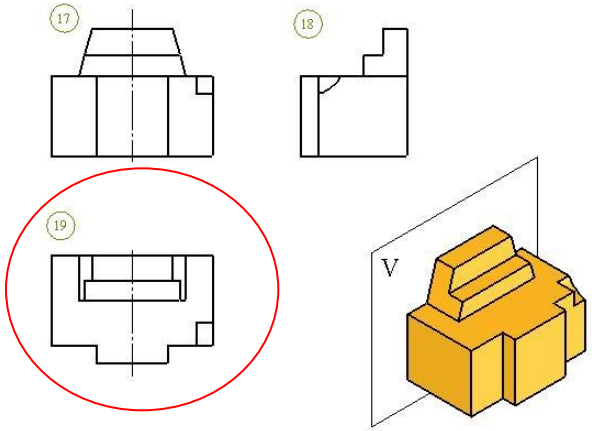

1 - главный вид
2 - вид сверху
3 - вид слева
4 - вид справа
5 - вид снизу
6 - вид сзади
7 - дополнительный вид
8 - вид, который должен быть отмечен на чертеже надписью "А"
9 - вид, который должен быть отмечен на чертеже надписью "А ↺"

вариант	номер вопроса								
	1	2	3	4	5	6	7	8	9
1	3, 7, 12, 17	6, 10, 15, 19							
Фамилия Иванов							Группа БТ13-01		

УКАЖИТЕ ИЗОБРАЖЕНИЯ НА КОТОРЫХ ВЫПОЛНЕНЫ:

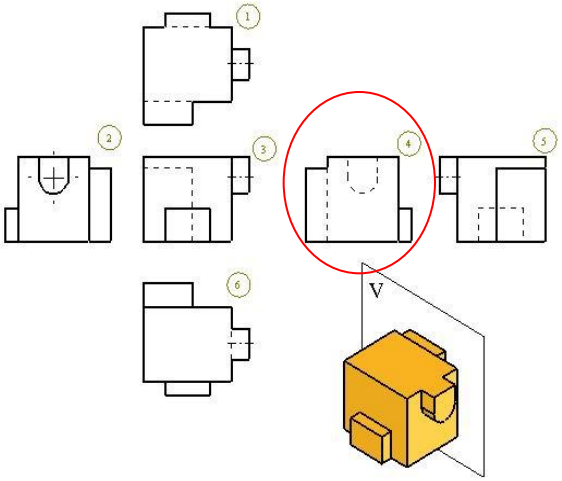

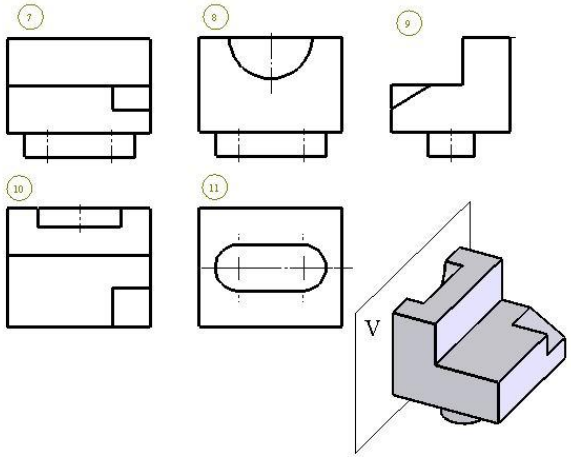

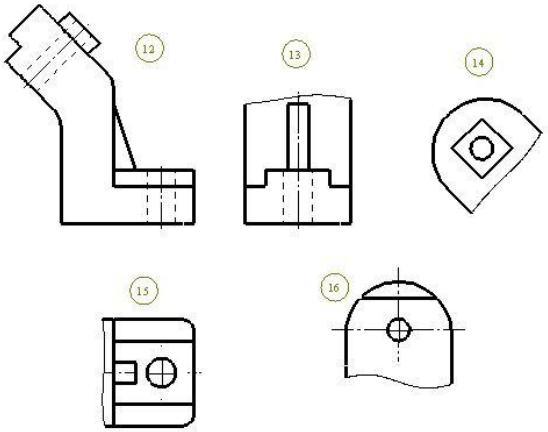

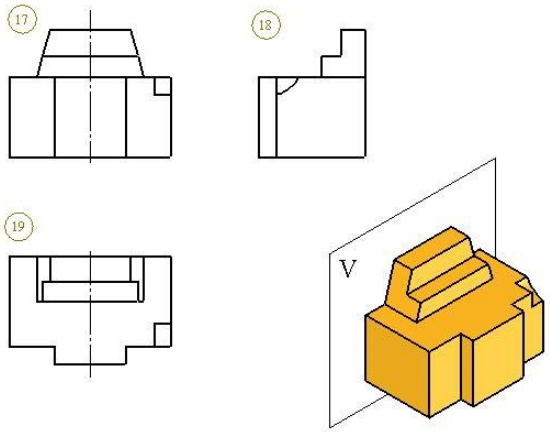

1 – главный вид
2 – вид сверху
3 – вид слева
4 – вид справа
5 – вид снизу
6 – вид сзади
7 – дополнительный вид
8 – вид, который должен быть отмечен на чертеже надписью "А"
9 – вид, который должен быть отмечен на чертеже надписью "А ⦶"

вариант	номер вопроса								
	1	2	3	4	5	6	7	8	9
1	3, 7, 12, 17	6, 10, 15, 19	4						
Фамилия Иванов							Группа БТ13-01		

УКАЖИТЕ ИЗОБРАЖЕНИЯ НА КОТОРЫХ ВЫПОЛНЕНЫ:

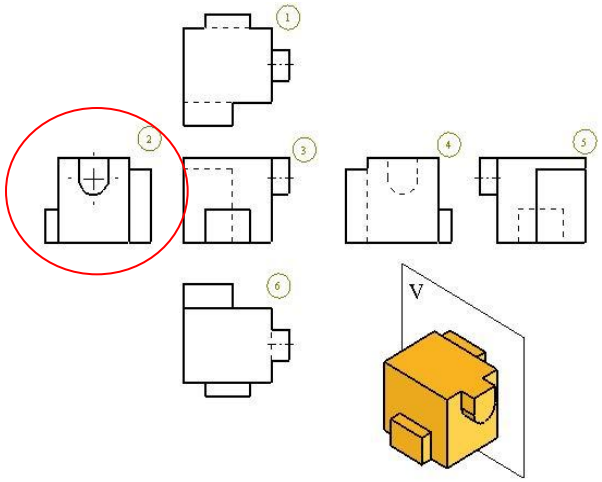

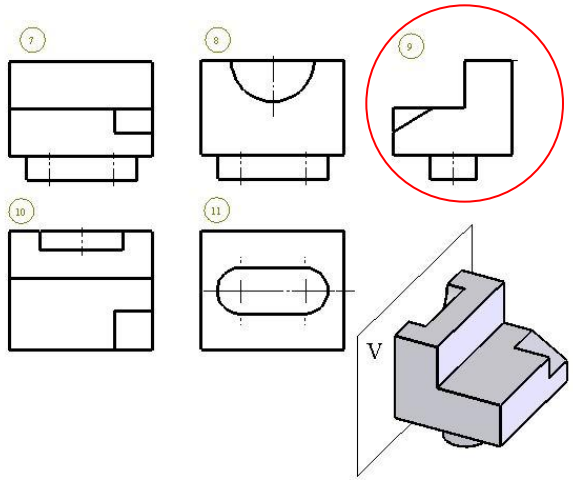

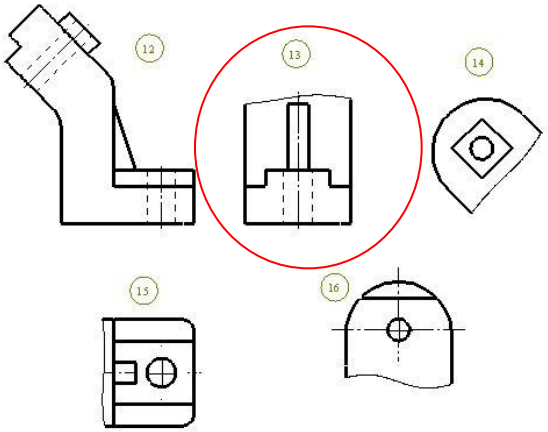

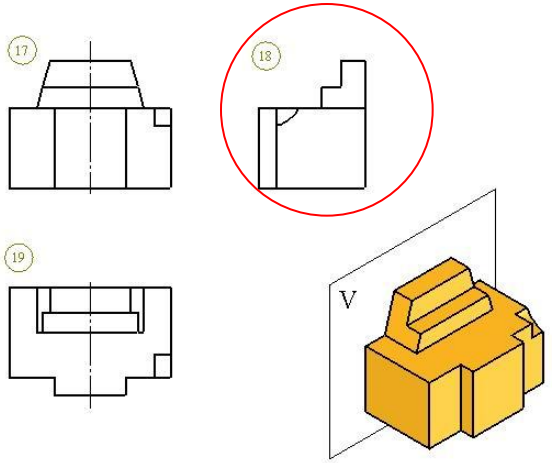

1 – главный вид
2 – вид сверху
3 – вид слева
4 – вид справа
5 – вид снизу
6 – вид сзади
7 – дополнительный вид
8 – вид, который должен быть отмечен на чертеже надписью "А"
9 – вид, который должен быть отмечен на чертеже надписью "А ⦶"

вариант	номер вопроса								
	1	2	3	4	5	6	7	8	9
1	3, 7, 12, 17	6, 10, 15, 19	4	2, 9, 13, 18					
Фамилия Иванов							Группа БТ13–01		

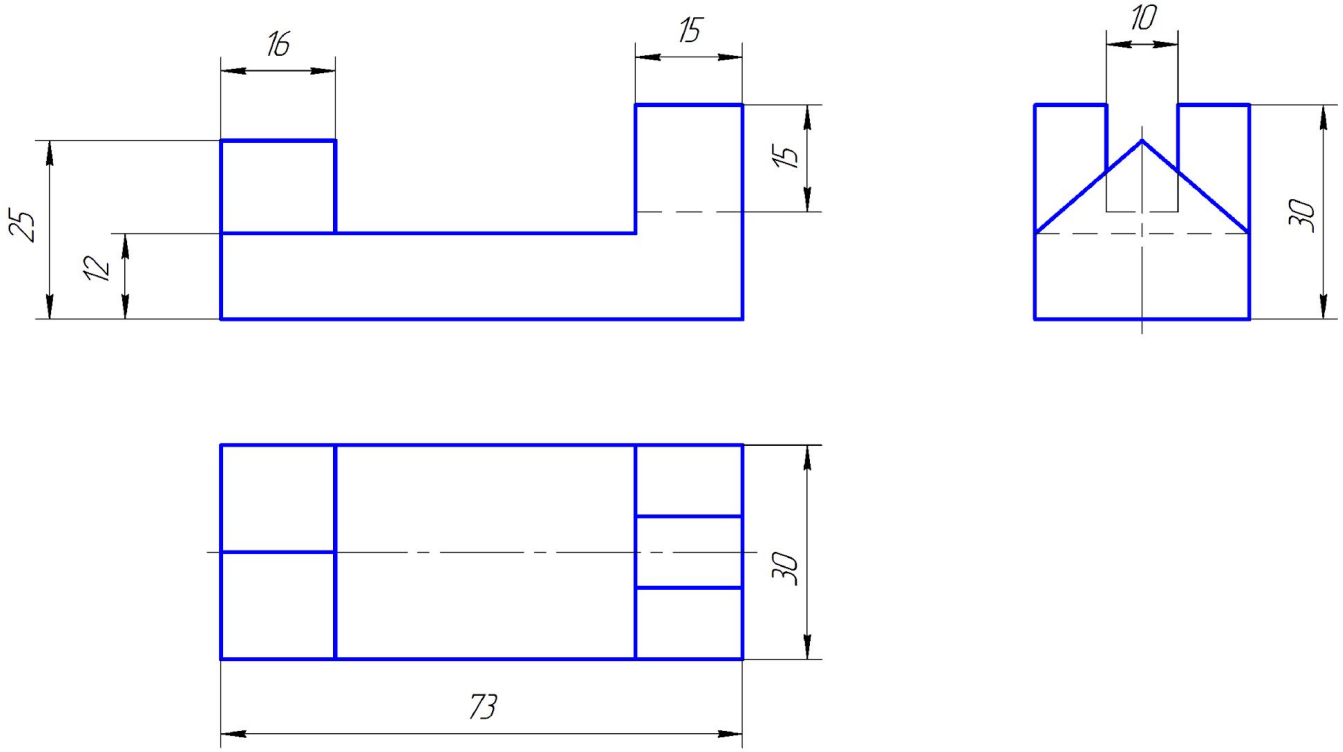

					ИГ.05.31.01		
Изм	Лист	№ документа	Подпись	Дата	Упор	Литер	Масса	Масштаб
Разраб.		Иванов И. И.					2:1
Проверил		Петров П. П.				Лист	Листов
Т. контр.							
Н. контр.					СибГАУ, А14-01		
Утв.							

6. Разрезы

- **3.20.** ***разрез предмета (разрез)*** – ортогональная проекция предмета, мысленно рассеченного полностью или частично одной или несколькими плоскостями для выявления его невидимых поверхностей.
- **4.7.** При выполнении разреза мысленное рассечение предмета относится только к данному разрезу и не влечет за собой изменения других изображений того же предмета. На разрезе показывают то, что получается в секущей плоскости и что расположено за ней.

•**6.1.** В зависимости от положения секущей плоскости относительно горизонтальной плоскости проекций разрезы разделяются на:

- **Горизонтальные (3.6)** – секущая плоскость параллельна горизонтальной плоскости проекций.

- **Вертикальные (3.1)** – секущая плоскость перпендикулярна к горизонтальной плоскости проекций.

- **Наклонные (3.11)** – секущая плоскость составляет с горизонтальной плоскостью проекций угол, отличный от прямого.

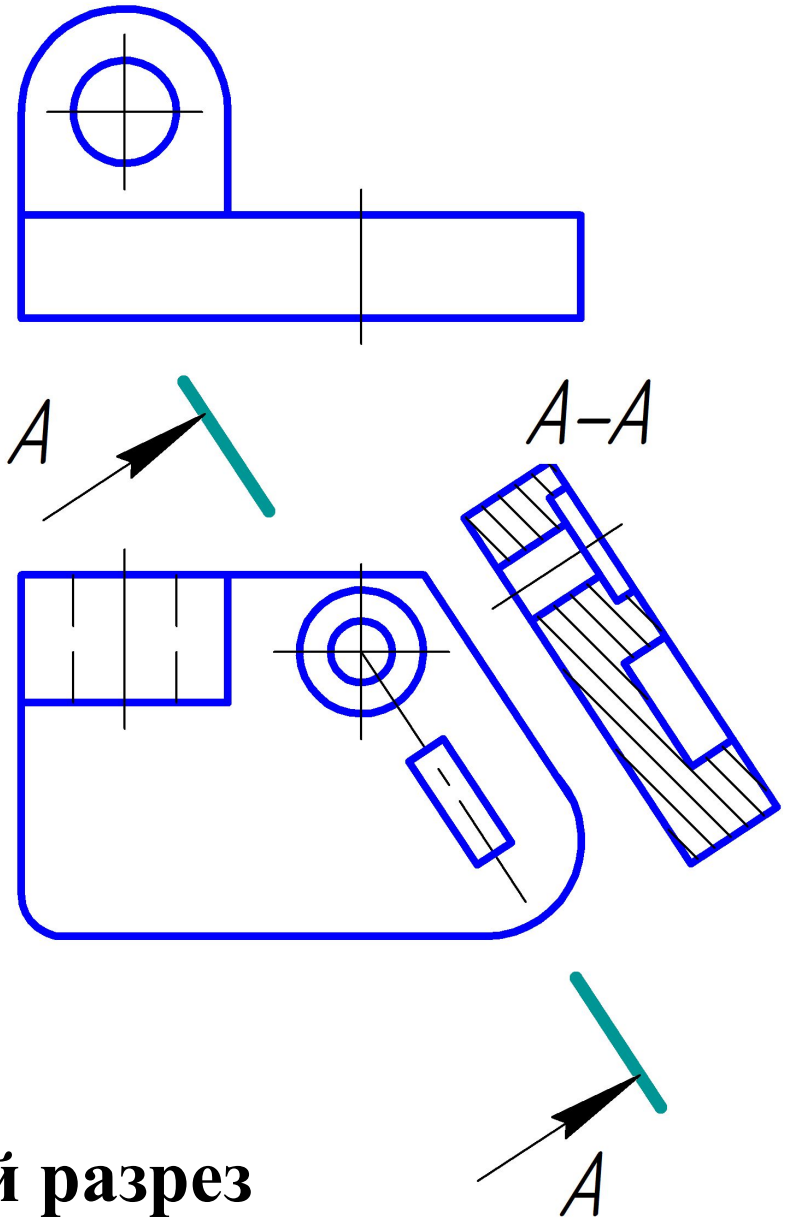

Задание. *Подписать названия разрезов в приведенных примерах:*

Вертикальный разрез

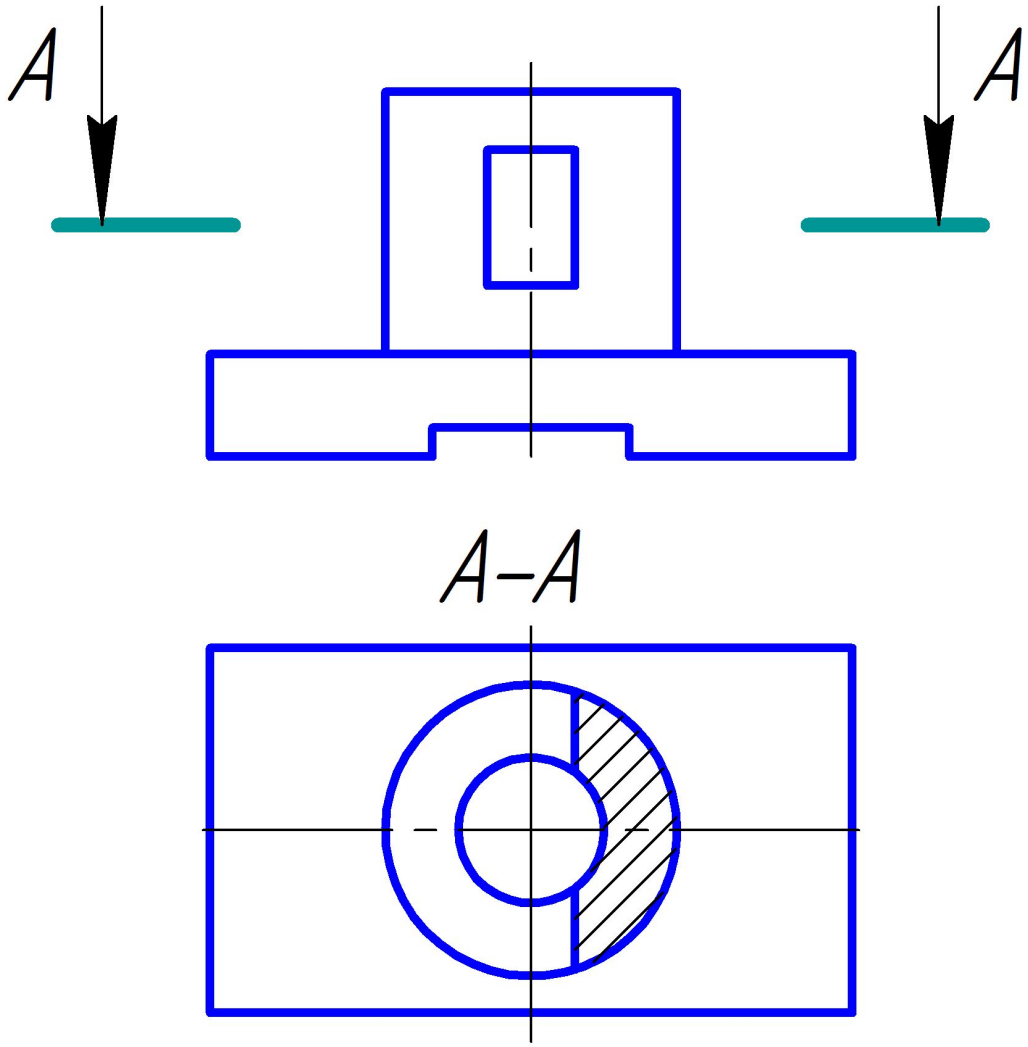

Задание. *Подписать названия разрезов в приведенных примерах:*

Горизонтальный разрез

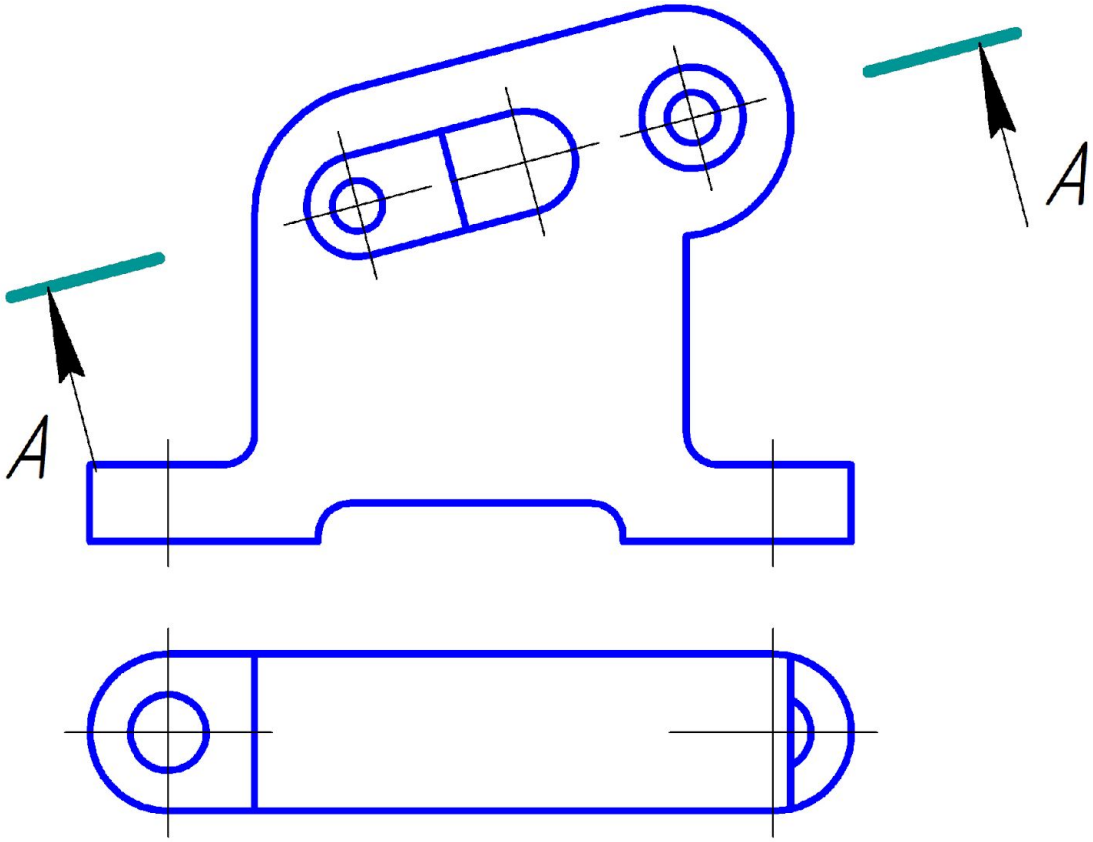

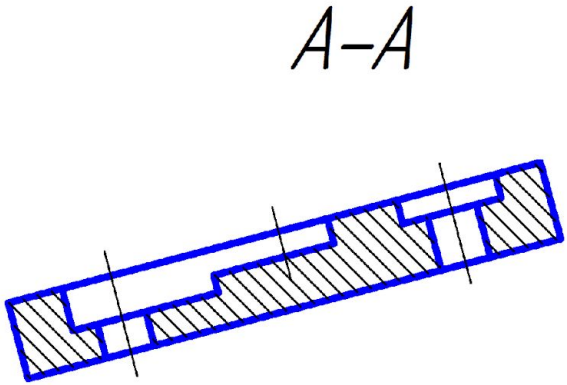

Задание. *Подписать названия разрезов в приведенных примерах:*

Наклонный разрез

- В зависимости от числа секущих плоскостей разрезы разделяют на:
- **простые (3.18)** – выполненный одной секущей плоскостью;
- **сложные (3.22)** – выполненный двумя и более секущими плоскостями.
- **6.2.** Вертикальный разрез бывает:
- **фронтальным (3.24) –** выполненный секущими плоскостями, параллельными фронтальной плоскости проекций;
- **профильным (3.19) –** выполненный секущими плоскостями, параллельными профильной плоскости проекций.

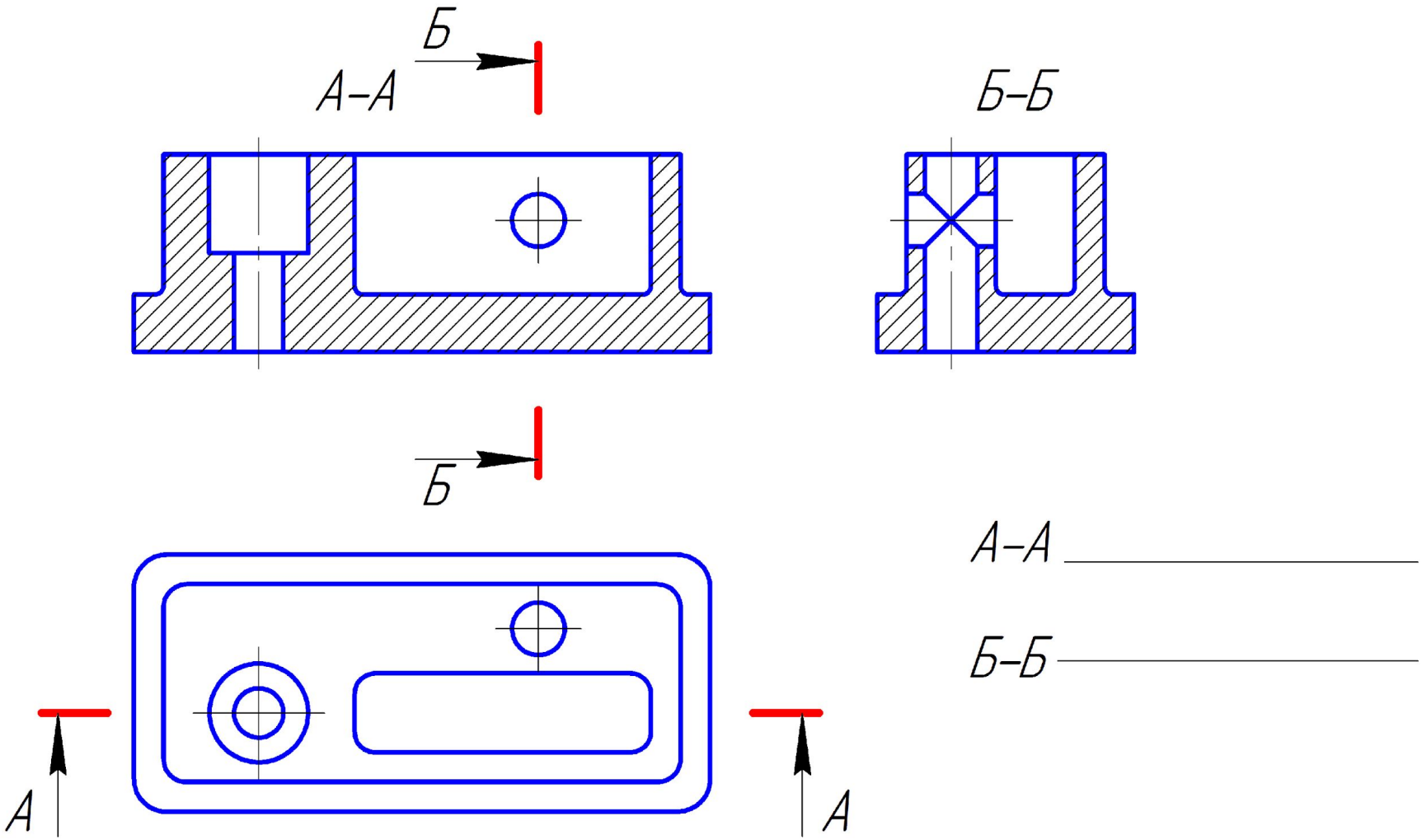

Задание. *Подписать названия разрезов в приведенном примере:*

А-А **– фронтальный разрез**

Б-Б **– профильный разрез**

- **6.3.** Сложные разрезы бывают:
- **ступенчатыми (3.23)**: выполненные параллельными секущими плоскостями;
- **ломаными (3.8)**: выполненные пересекающимися плоскостями.
- **6.4.** Разрезы бывают:
- **продольными (3.17)**: выполненные секущей плоскостью, направленной вдоль длины или высоты предмета;
- **поперечными (3.16):** выполненные секущей плоскостью, направленной перпендикулярно к длине или высоте предмета.

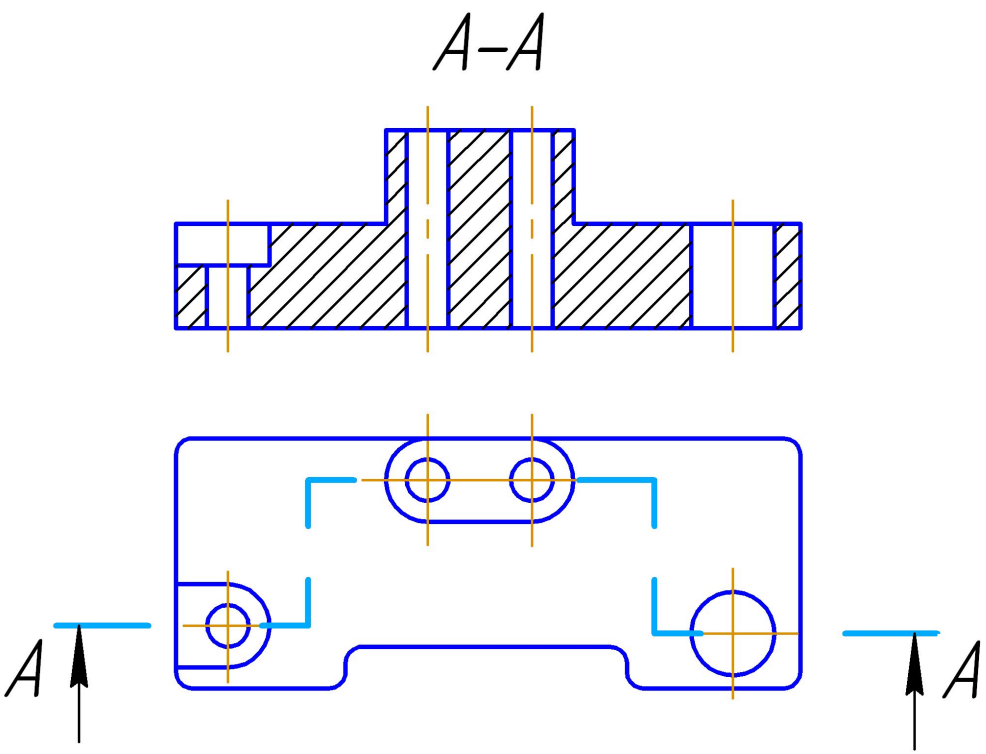

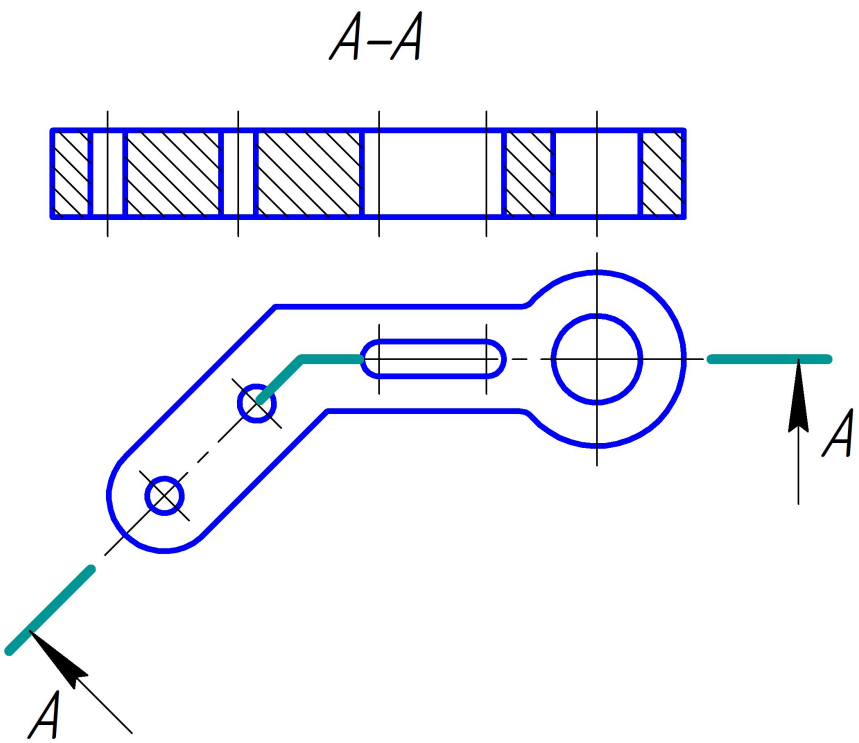

Задание. *Подписать названия разрезов в приведенных примерах:*

Ступенчатый разрез

Ломаный разрез

А–А

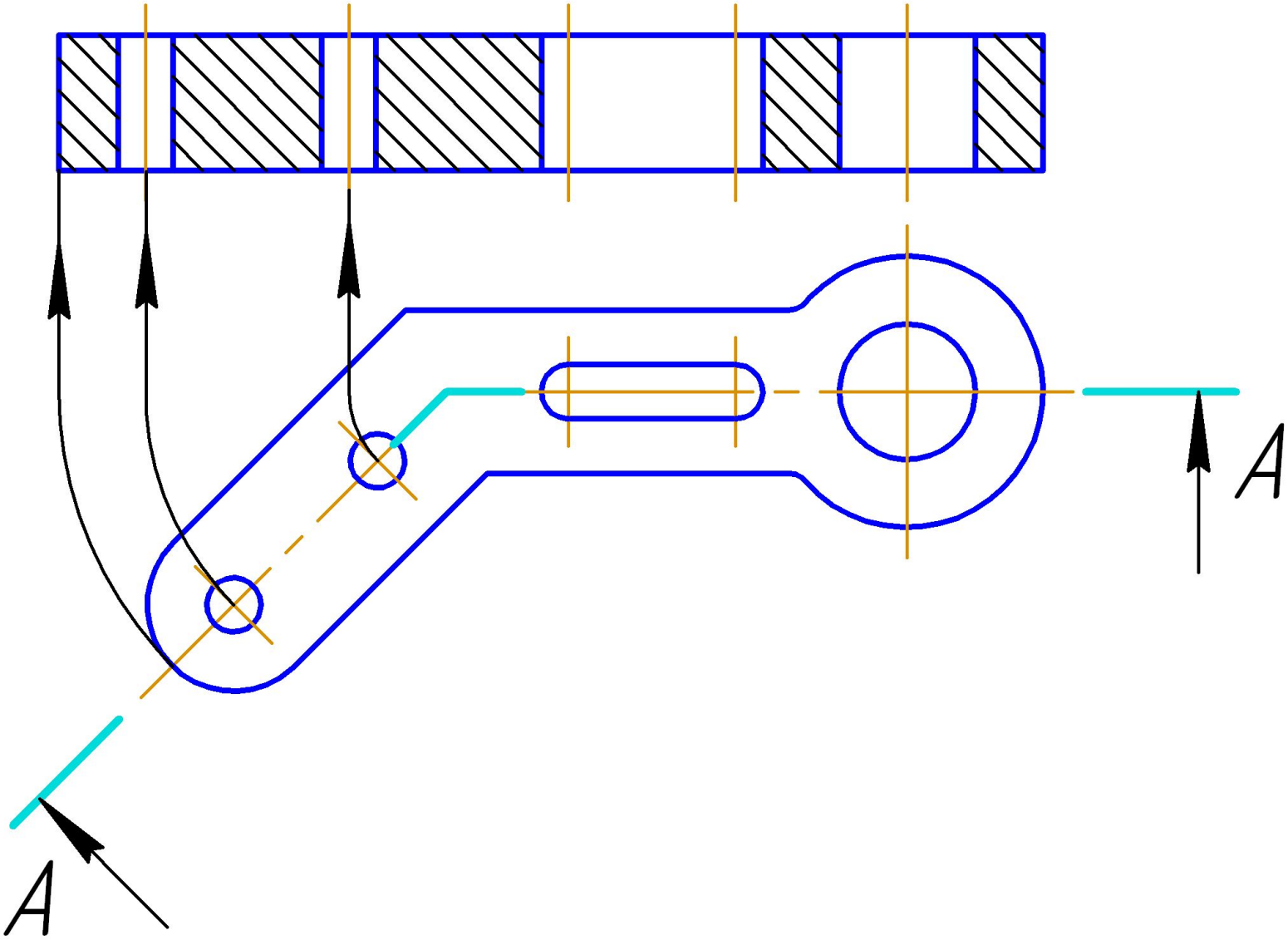

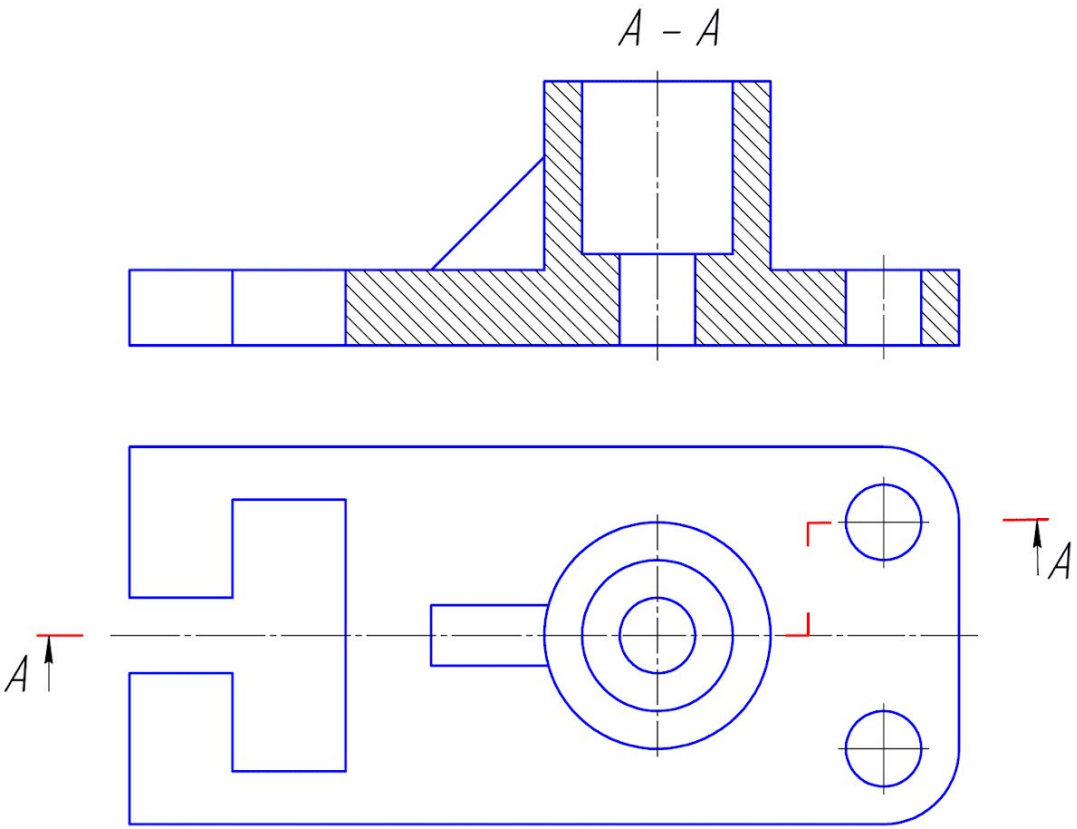
A – A
A
A

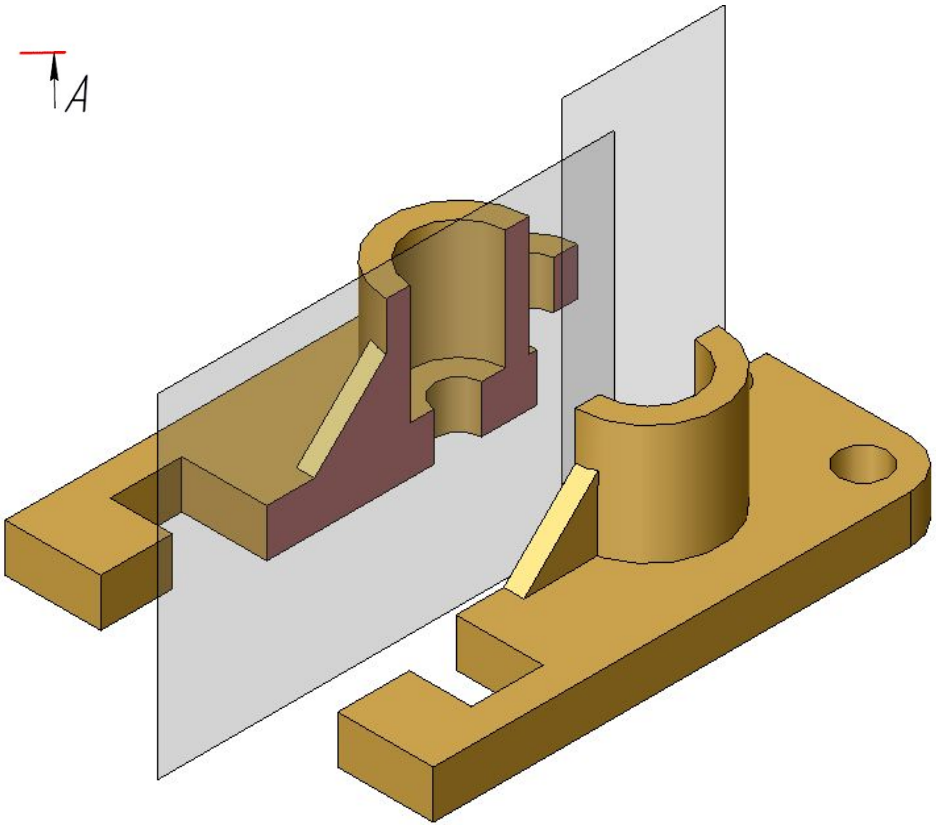

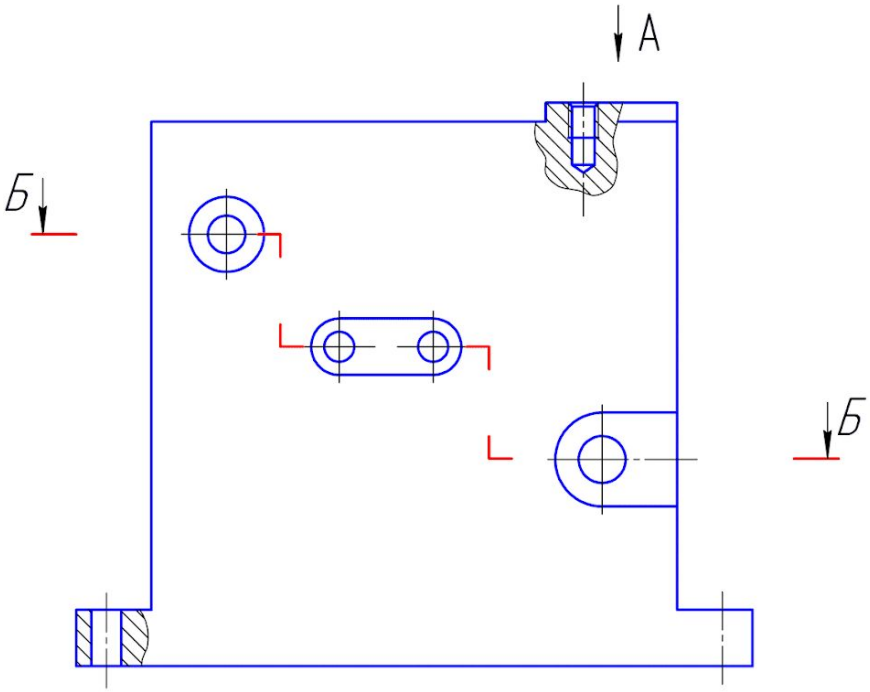
А
Б
Б

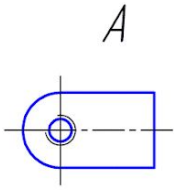
А

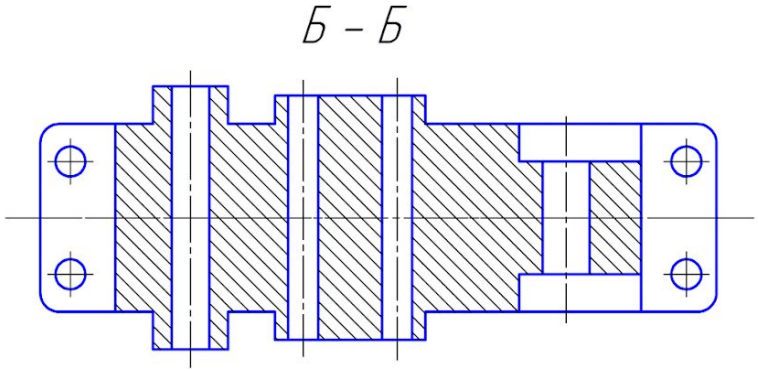
Б – Б

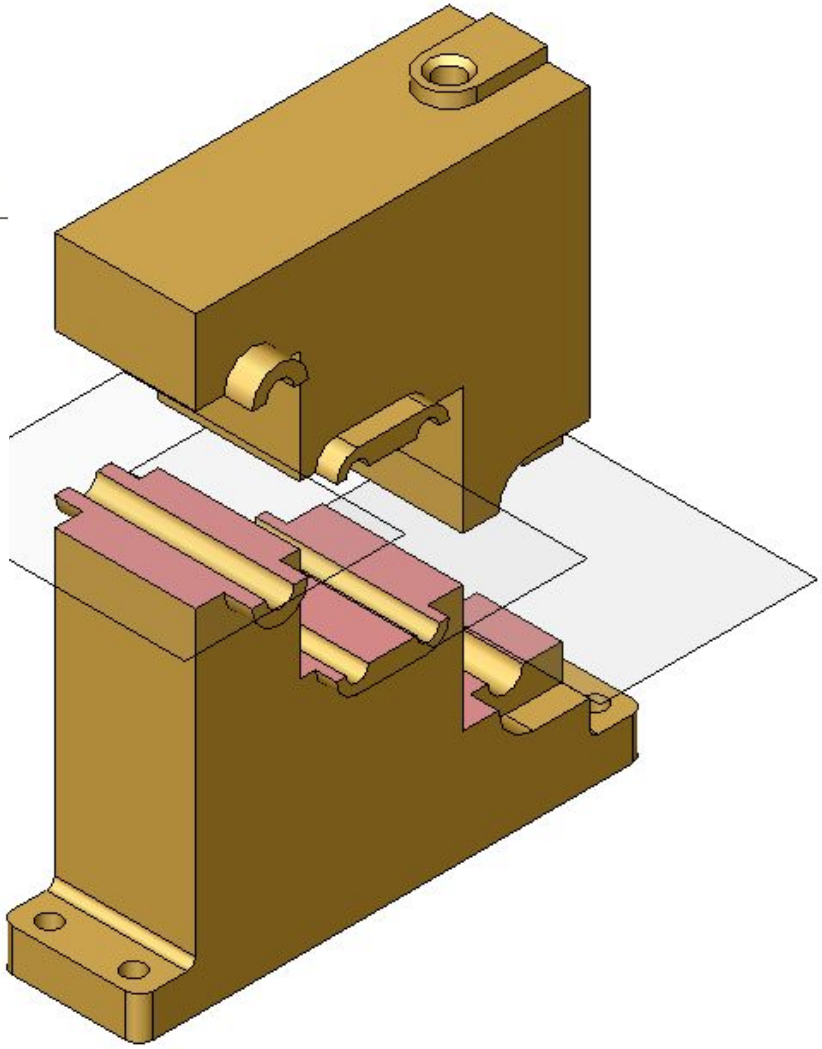

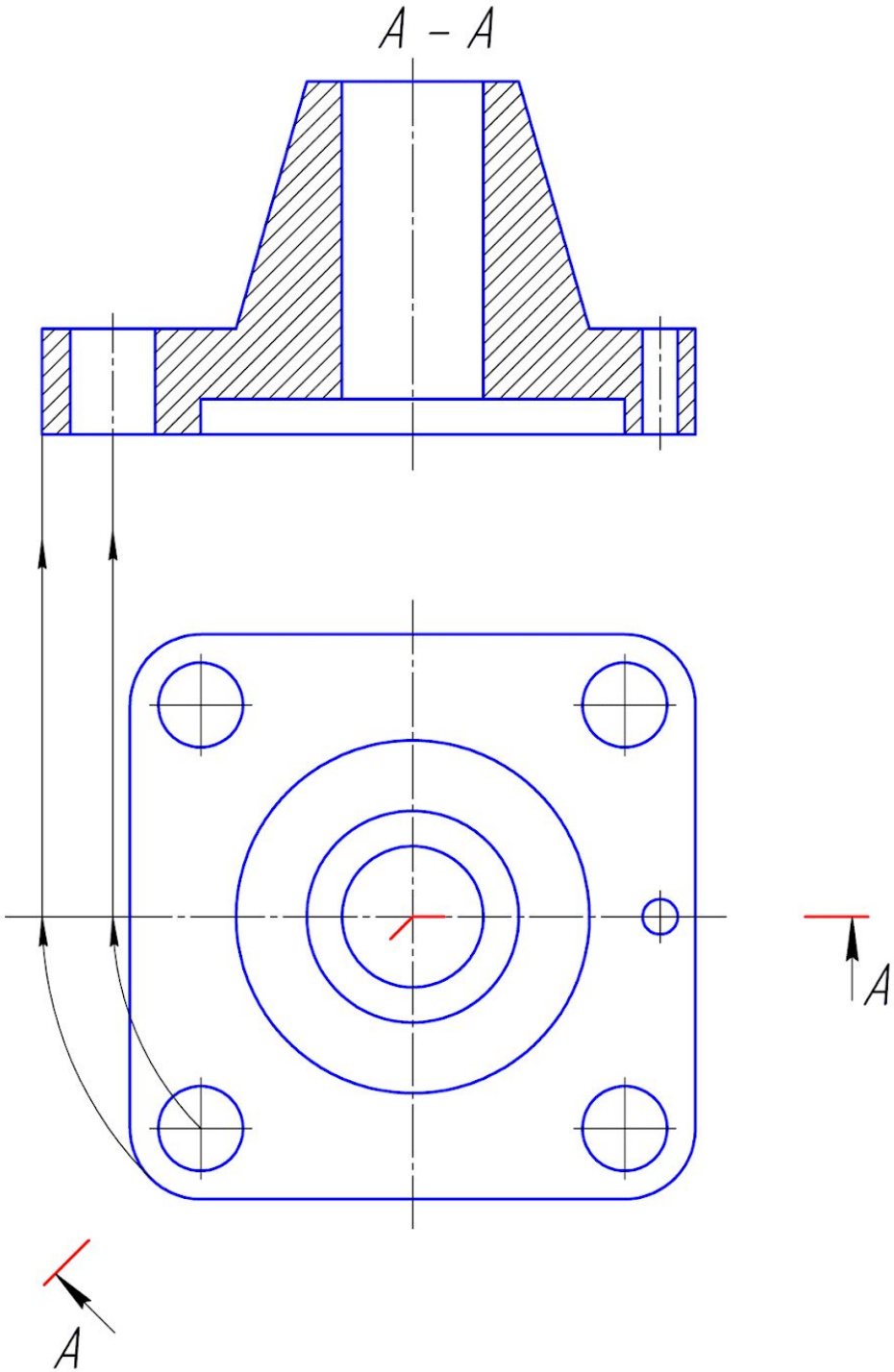
A – A
A
A

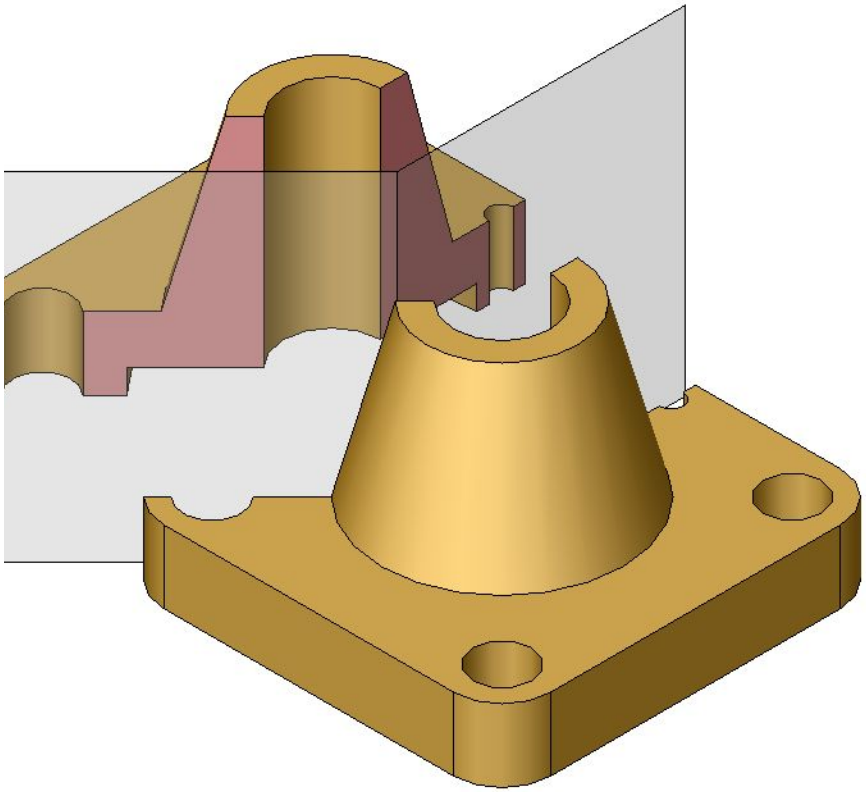

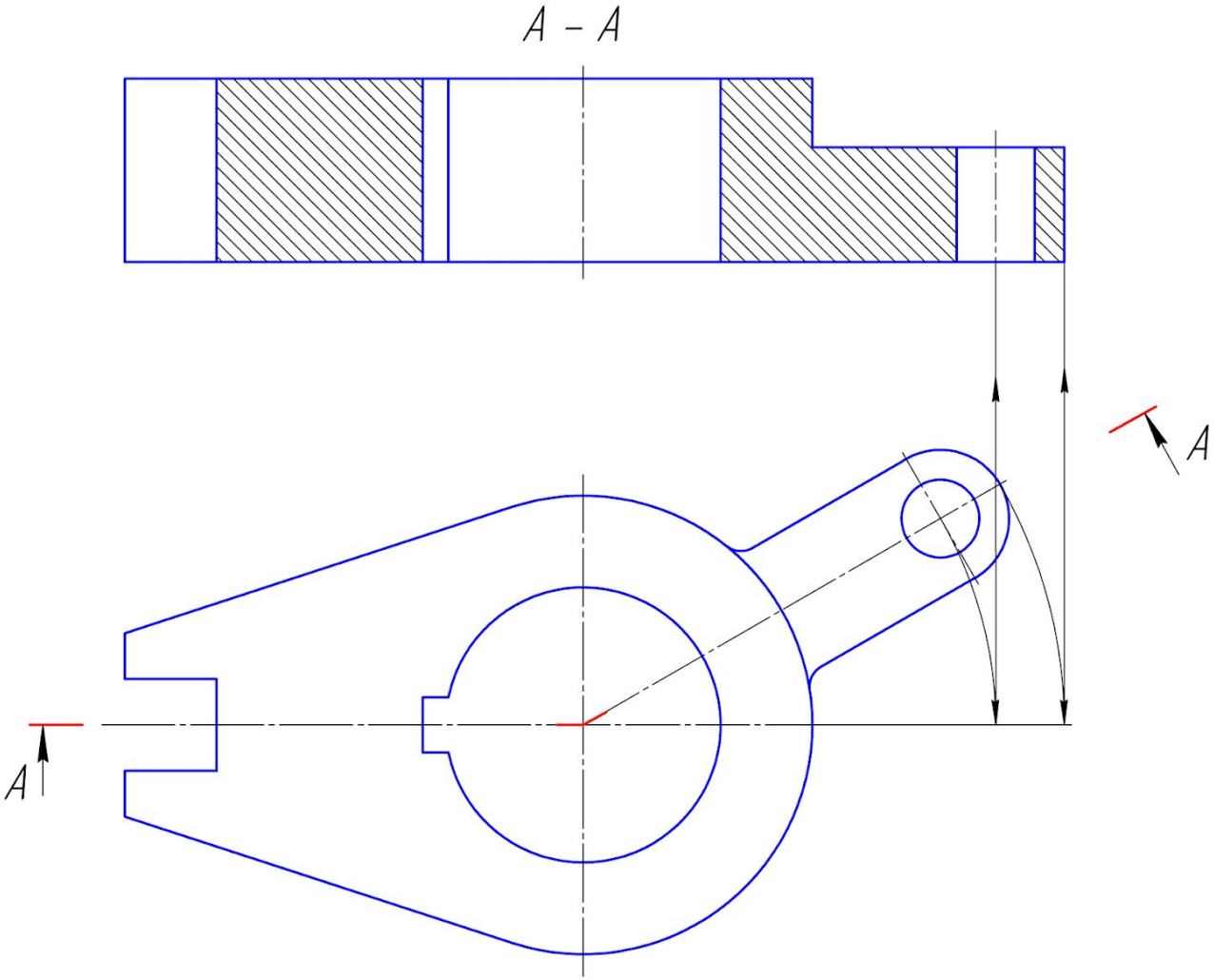
А – А
А
А

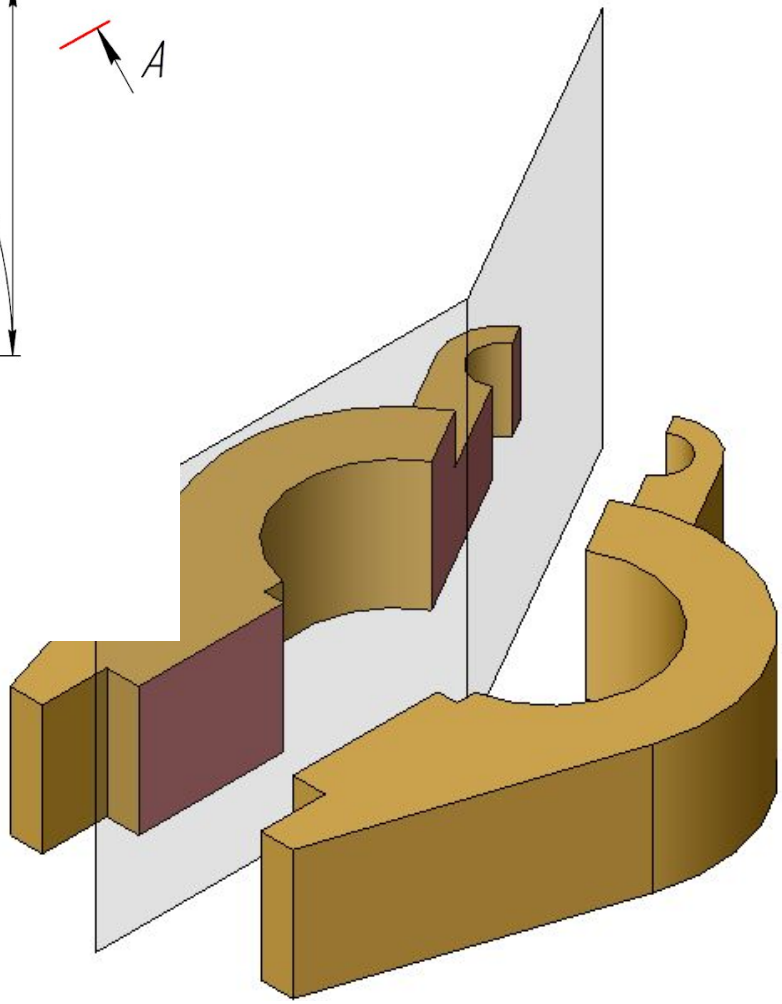

- **6.5.** Положение секущей плоскости указывают на чертеже линией сечения. Для линии сечения следует применять разомкнутую линию. При сложном разрезе штрихи проводят также у мест пересечения секущих плоскостей между собой. На начальном и конечном штрихах следует ставить стрелки, указывающие направление взгляда; **стрелки следует наносить на расстоянии 2-3 мм от конца штриха.**

- **Начальный и конечный штрихи не должны пересекать контур соответствующего изображения.**

- **6.6.** У начала и конца линии сечения, а при необходимости и у мест пересечения секущих плоскостей ставят одну и ту же прописную букву русского алфавита. Буквы наносят около стрелок, указывающих направление взгляда, и в местах пересечения со стороны внешнего угла.
- Разрез должен быть отмечен надписью по типу «*А-А*» (всегда двумя буквами через тире).

- **6.7.** ***Когда секущая плоскость совпадает с плоскостью симметрии предмета в целом***, а соответствующие изображения расположены на одном и том же листе в непосредственной проекционной связи и не разделены какими-либо другими изображениями, для горизонтальных, фронтальных и профильных разрезов ***не отмечают положение секущей плоскости, и разрез надписью не сопровождают.***

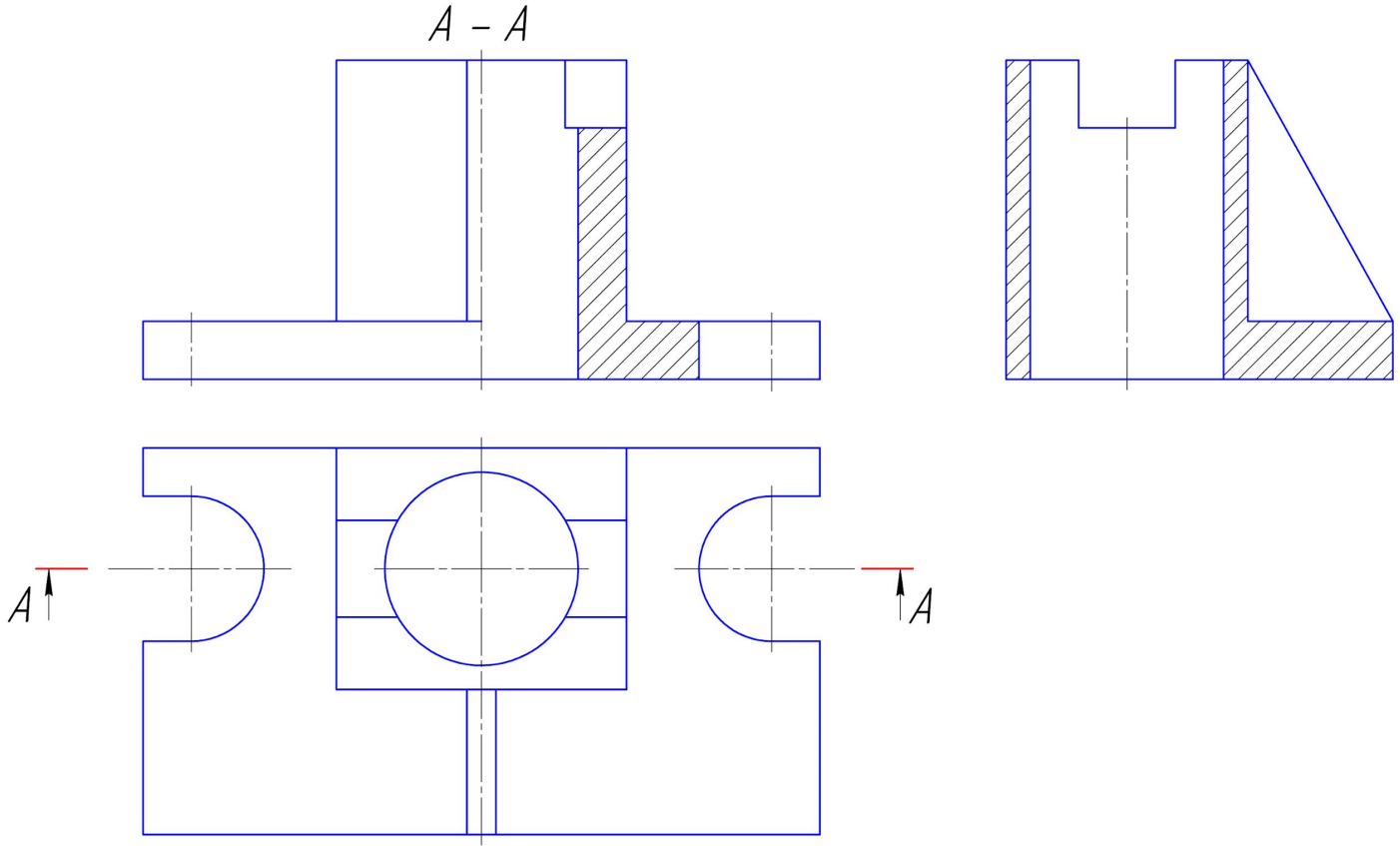
А – А
А
А

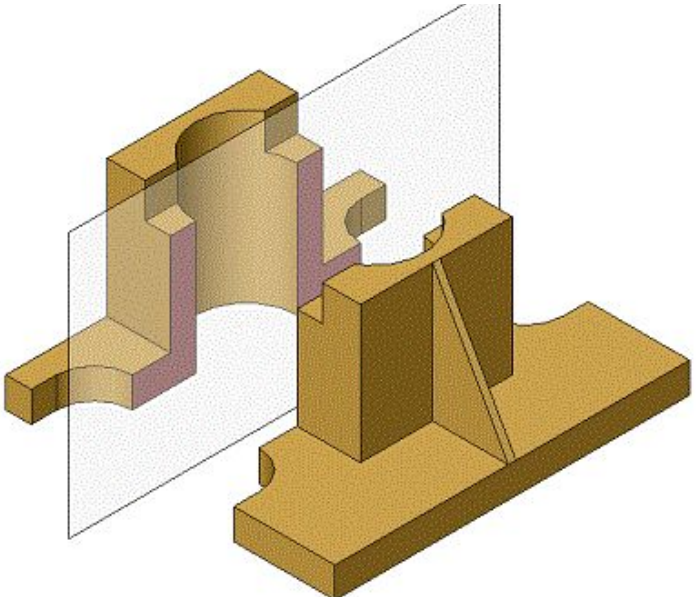

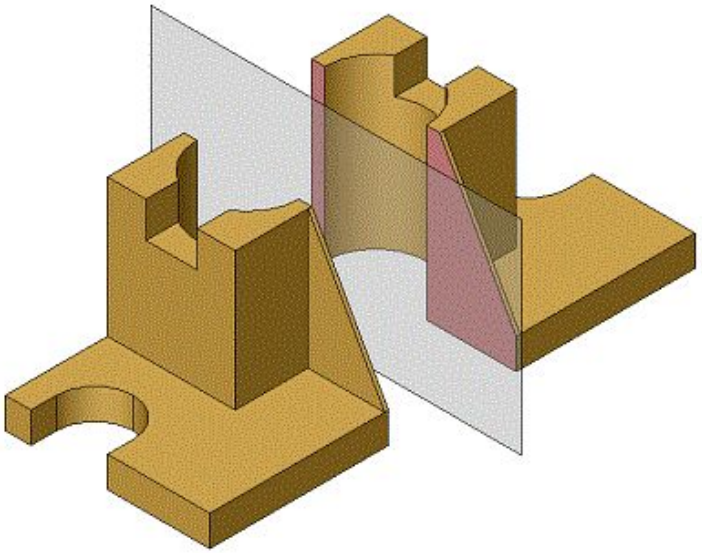

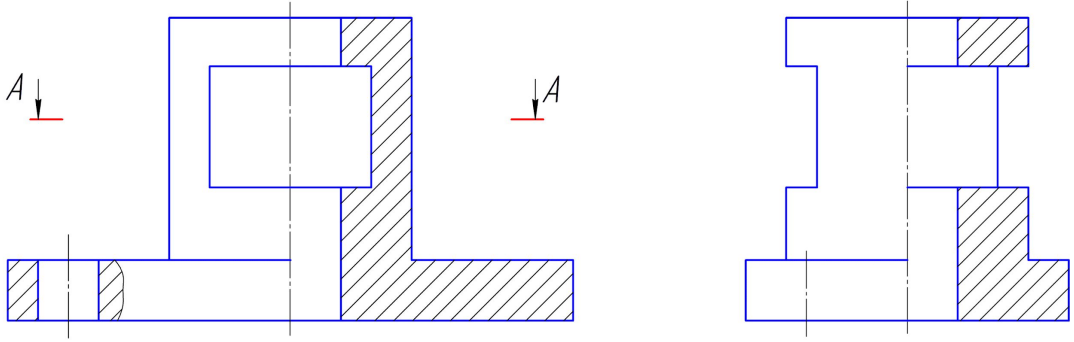

A – A

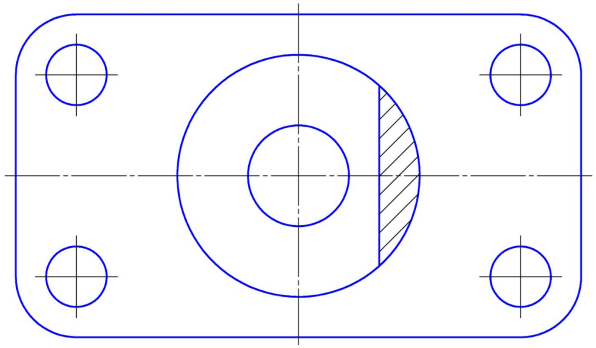

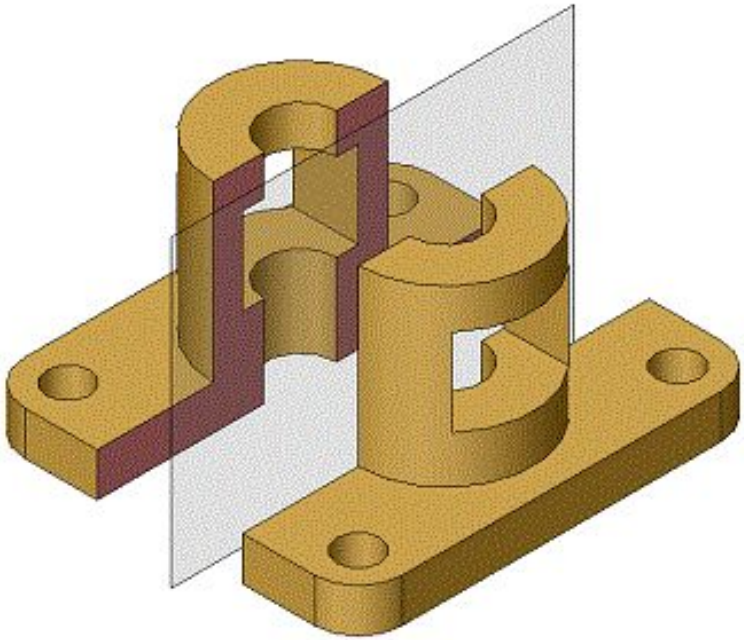

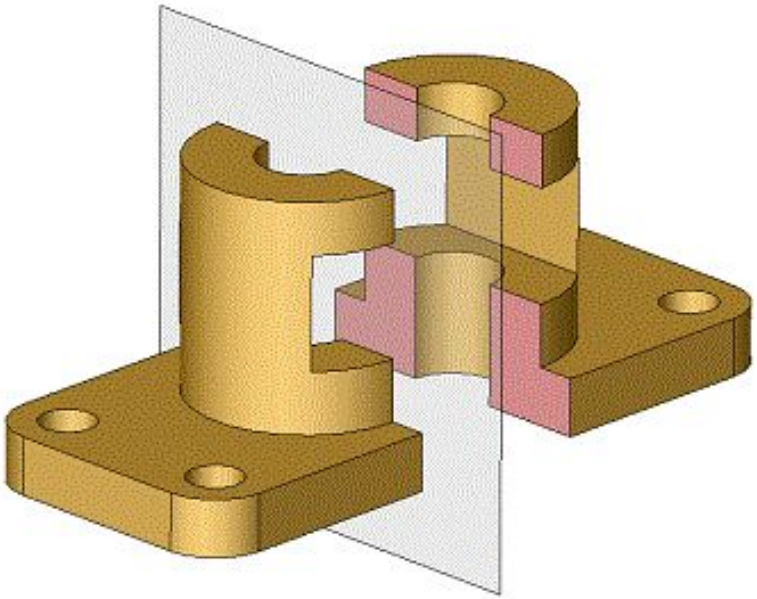

Задание. *Обозначить разрезы:*

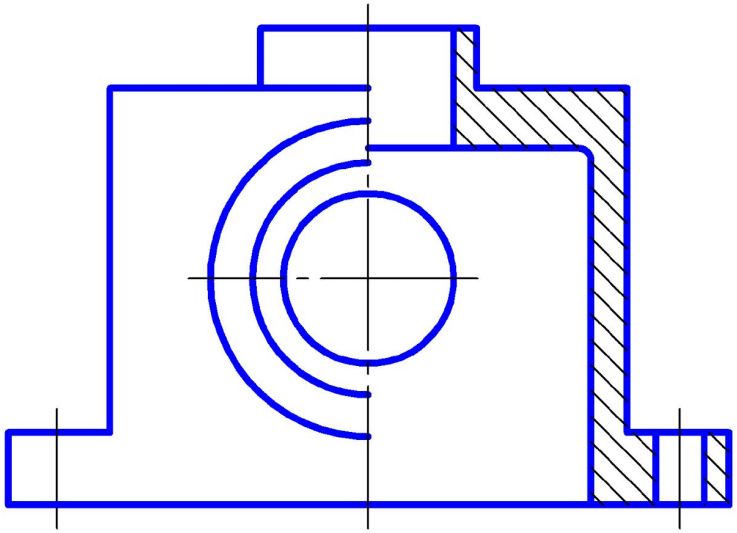

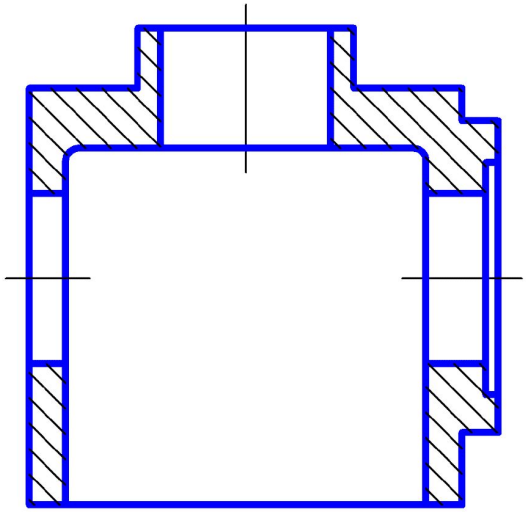

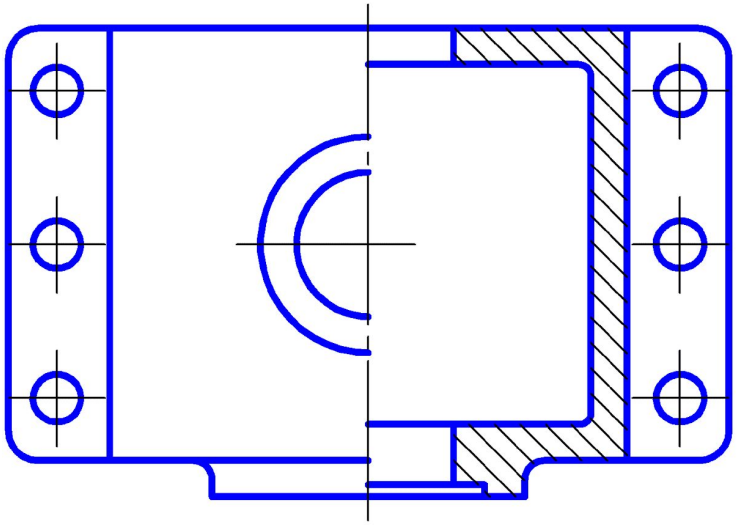

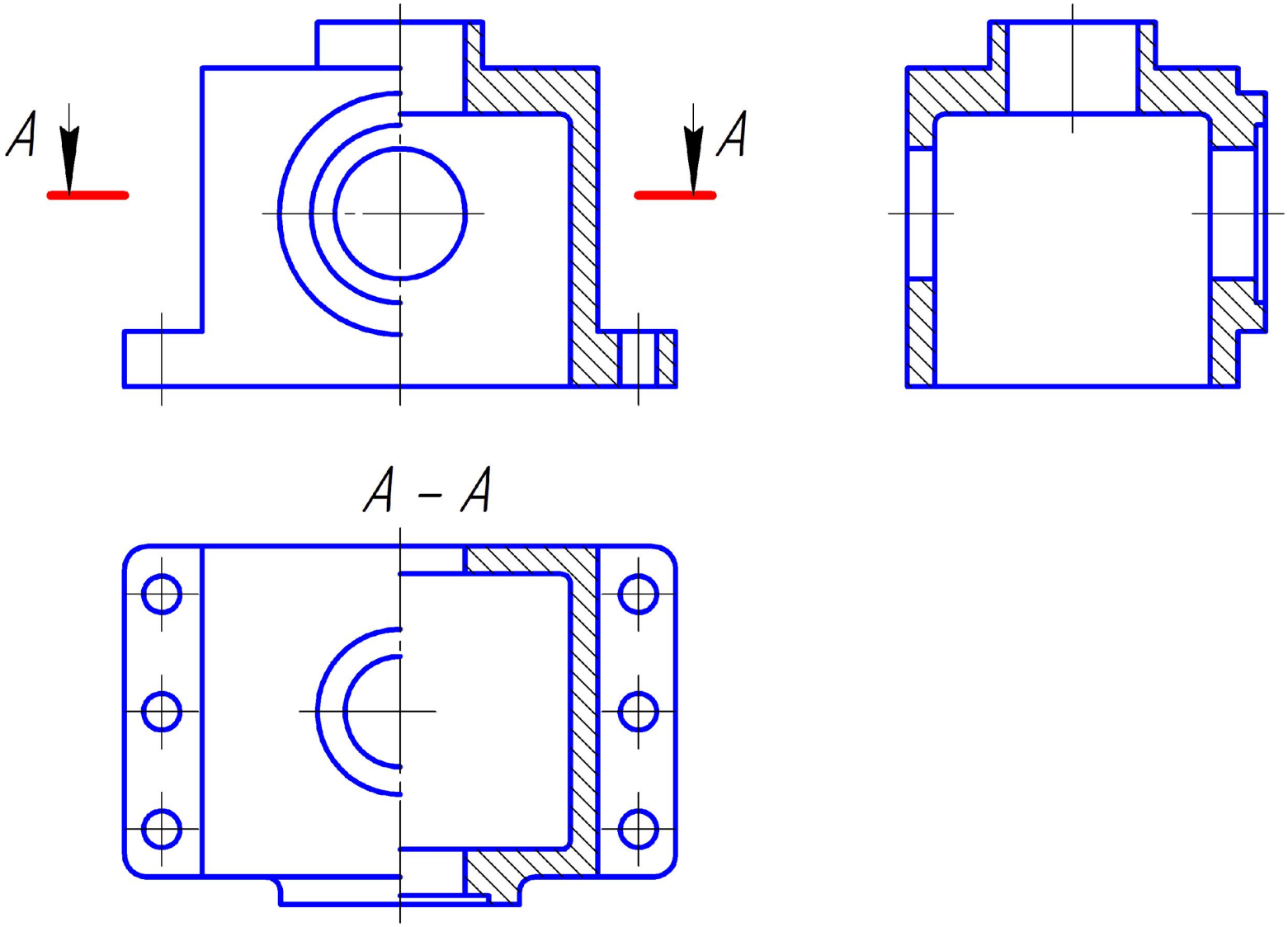

А-А – горизонтальный разрез

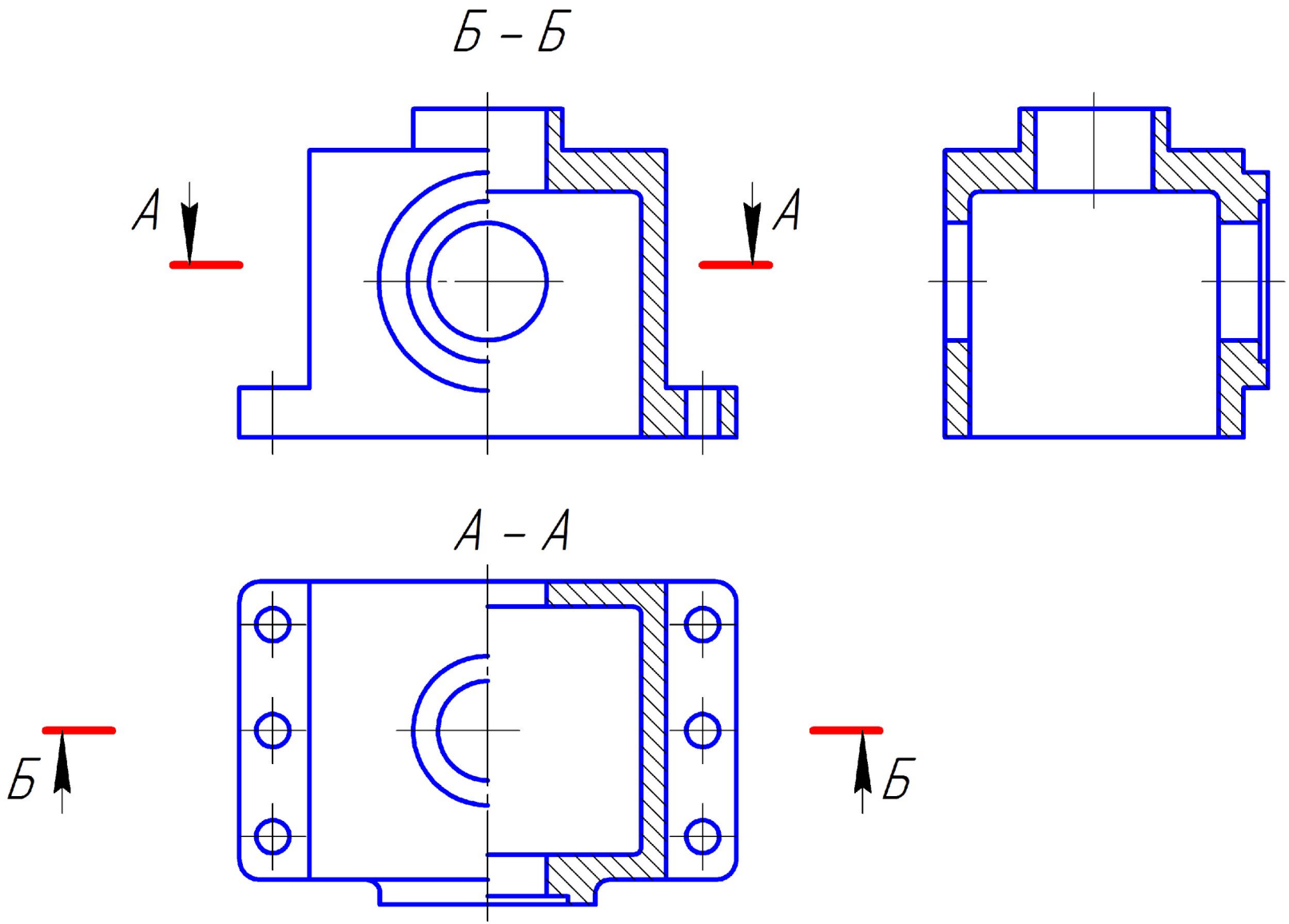

Б-Б – фронтальный разрез

- **6.8.** Фронтальным и профильным разрезам, как правило, придают положение, соответствующее принятому для данного предмета на главном изображении чертежа.

- **6.9.** Горизонтальные, фронтальные и профильные разрезы могут быть расположены на месте соответствующих основных видов.

- **6.10.** Вертикальный разрез, когда секущая плоскость не параллельна фронтальной или профильной плоскостям проекций, а также наклонный разрез должны строиться и располагаться в соответствии с направлением, указанным стрелками на линии сечения.

- **6.11.** При ломаных разрезах секущие плоскости условно повертывают до совмещения в одну плоскость, при этом направление поворота может не совпадать с направлением взгляда.
- Если совмещенные плоскости окажутся параллельными одной из основных плоскостей проекций, то ломаный разрез допускается помещать на месте соответствующего вида.

- **3.10.** ***Местный разрез***: Разрез, выполненный секущей плоскостью только в отдельном, ограниченном месте предмета.

- **6.12.**

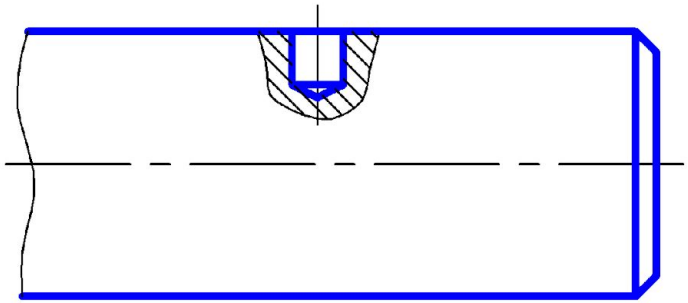

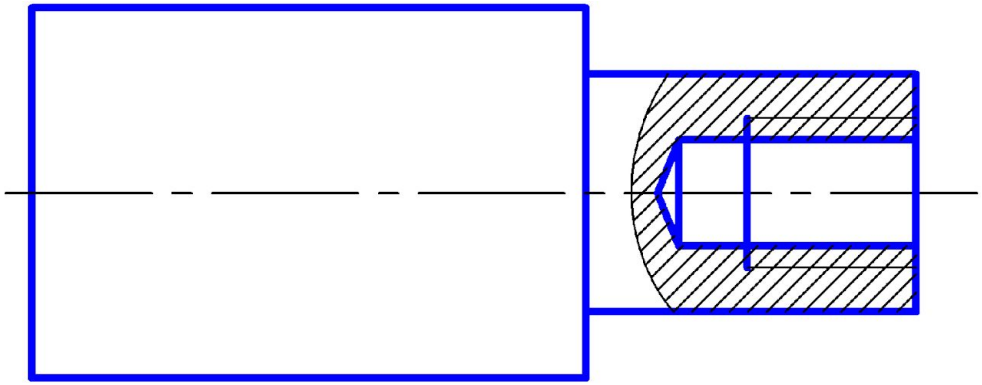

Местный разрез выделяется на виде сплошной волнистой линией или сплошной тонкой линией с изломом. Эти линии не должны совпадать с какими-либо другими линиями изображения.

- **6.13.** Часть вида и часть соответствующего разреза допускается соединять, разделяя их сплошной волнистой линией или сплошной тонкой линией с изломом.

а)

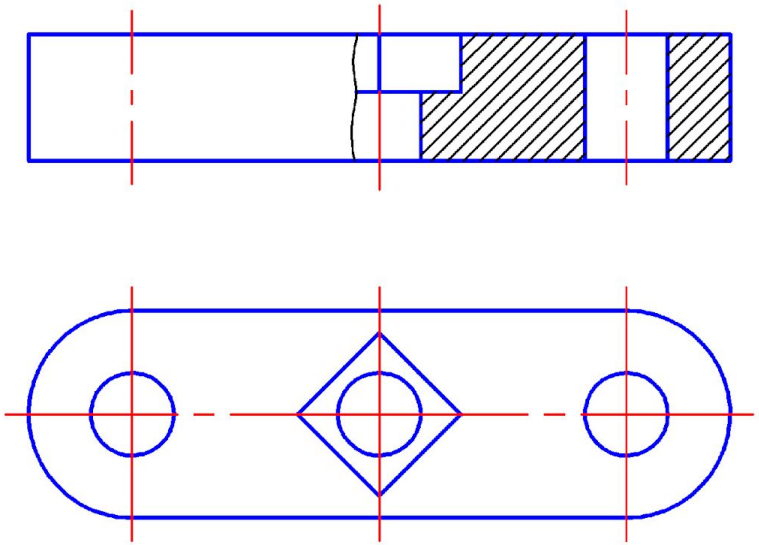

на оси симметрии – внутреннее ребро, следовательно изображается большая часть разреза

б)

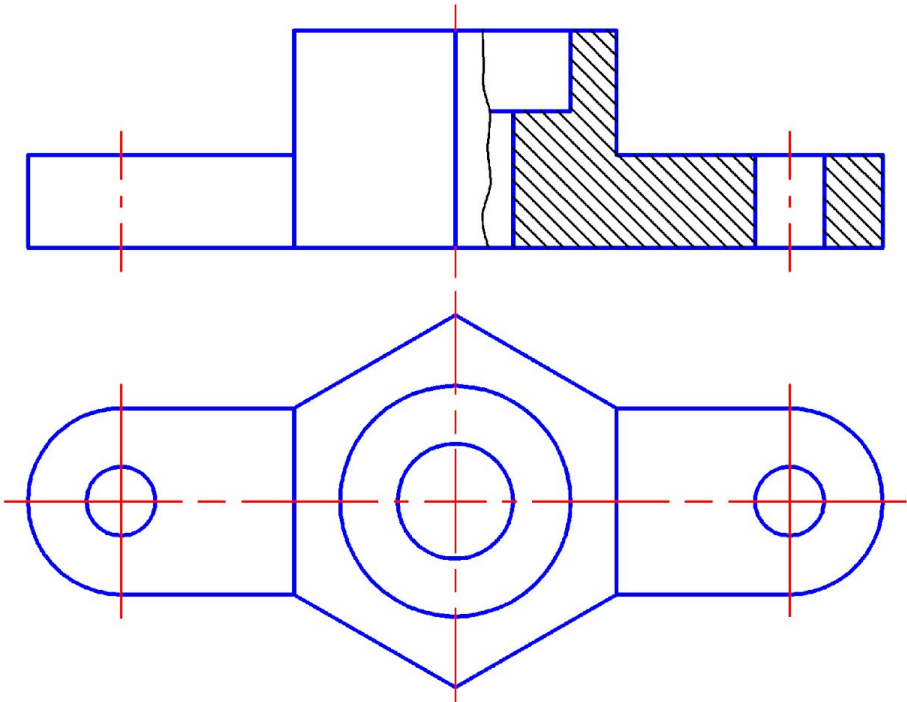

на оси симметрии – наружное ребро, следовательно изображается большая часть вида

- Если при этом соединяются половина вида и половина разреза, каждый из которых является симметричной фигурой, то разделяющей линией служит ось симметрии.

- Допускается также разделение разреза и вида штрихпунктирной тонкой линией, совпадающей со следом плоскости симметрии не всего предмета, а лишь его части, если она представляет собой тело вращения.

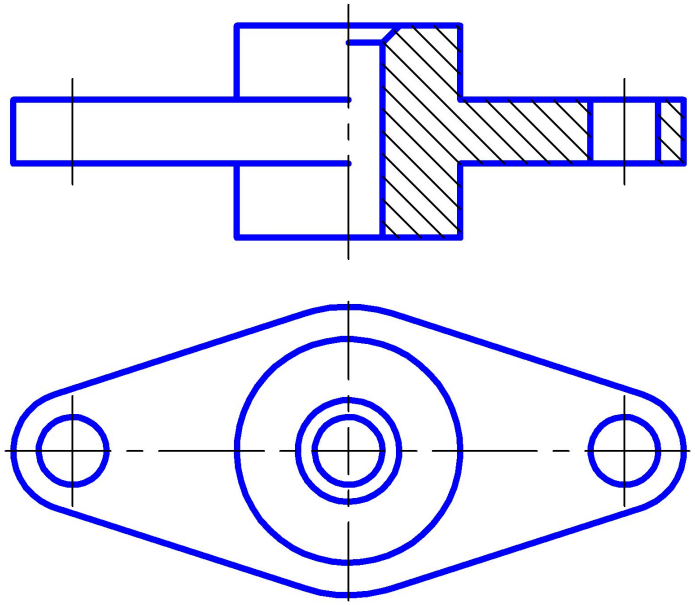

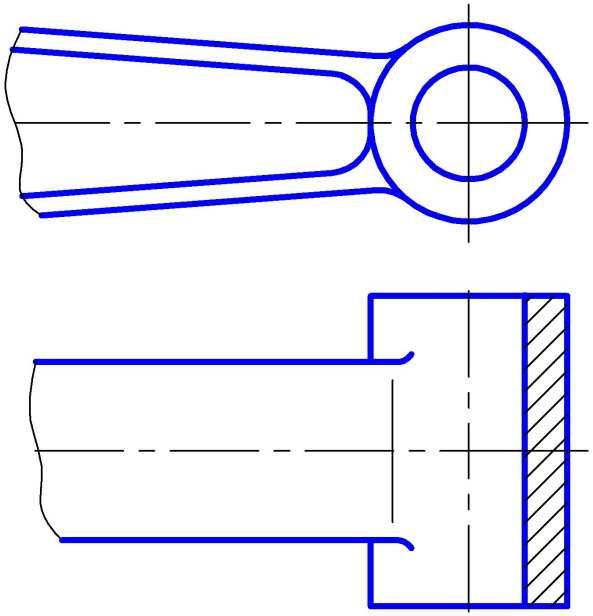

Задание.

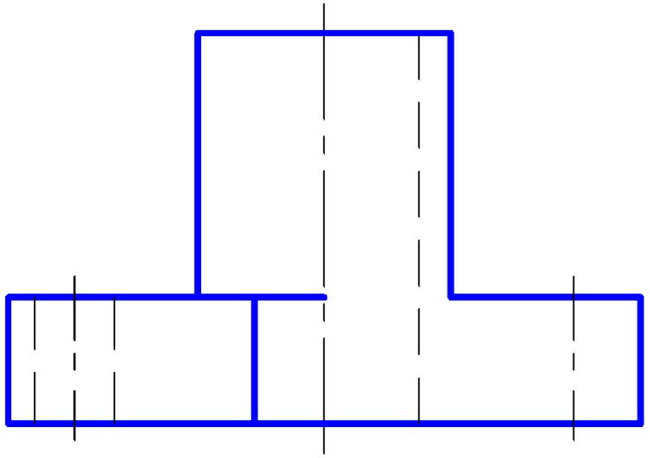

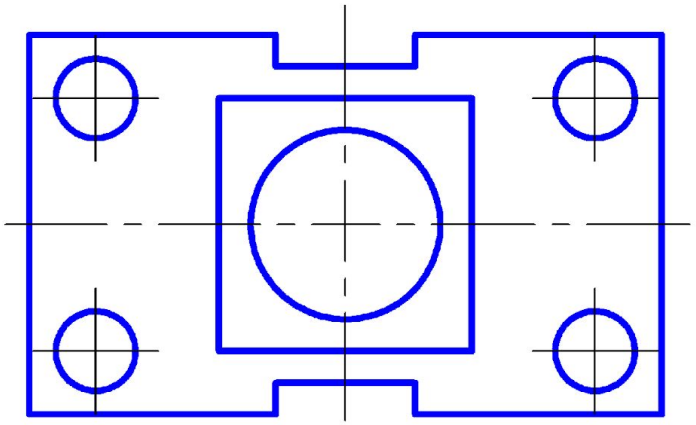

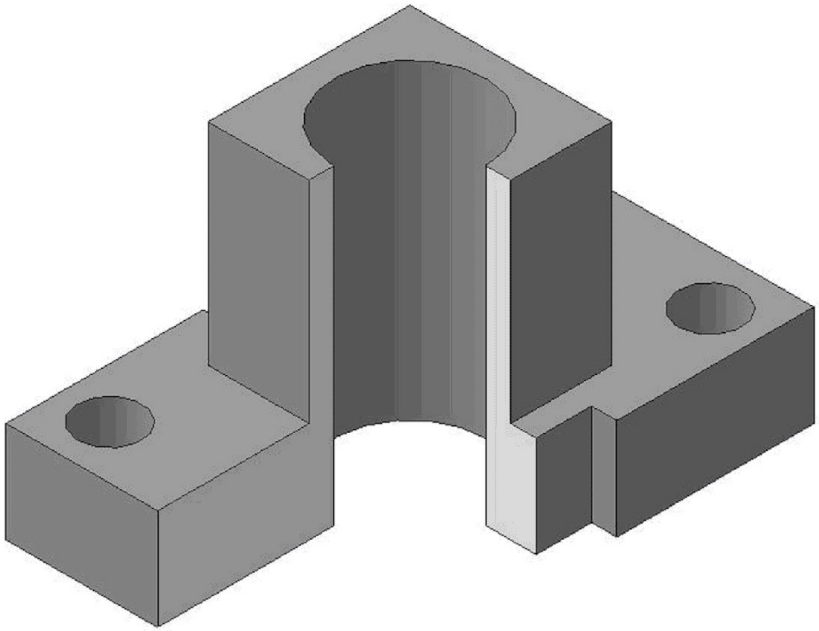

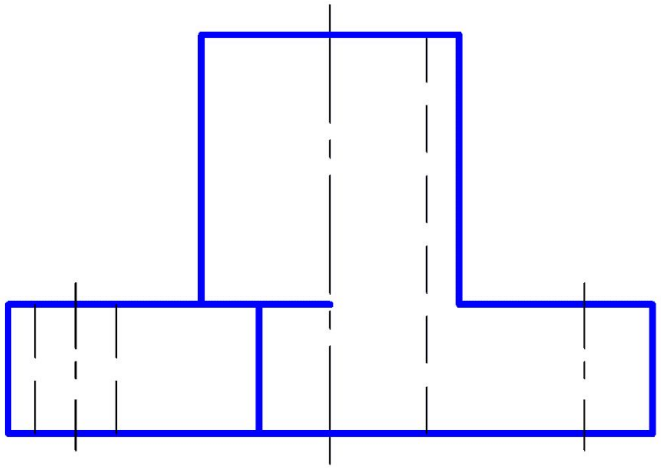

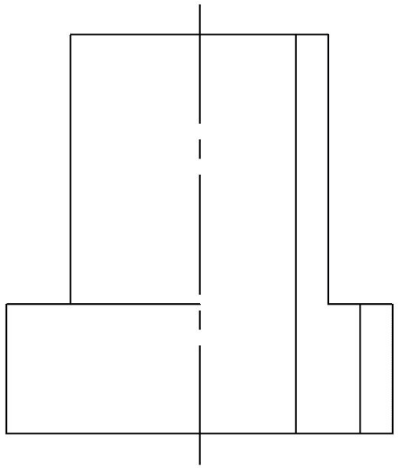

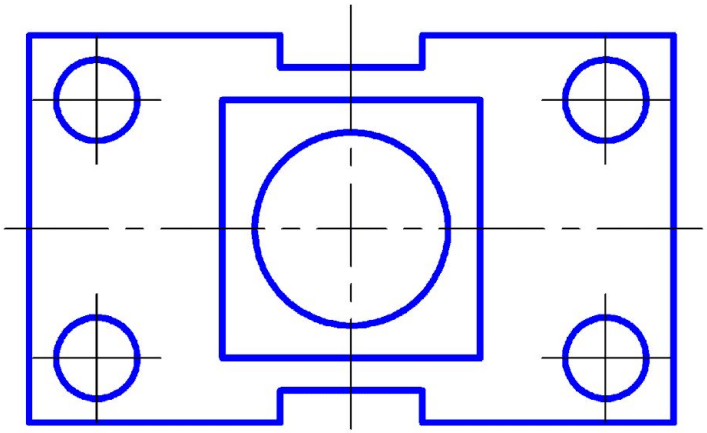

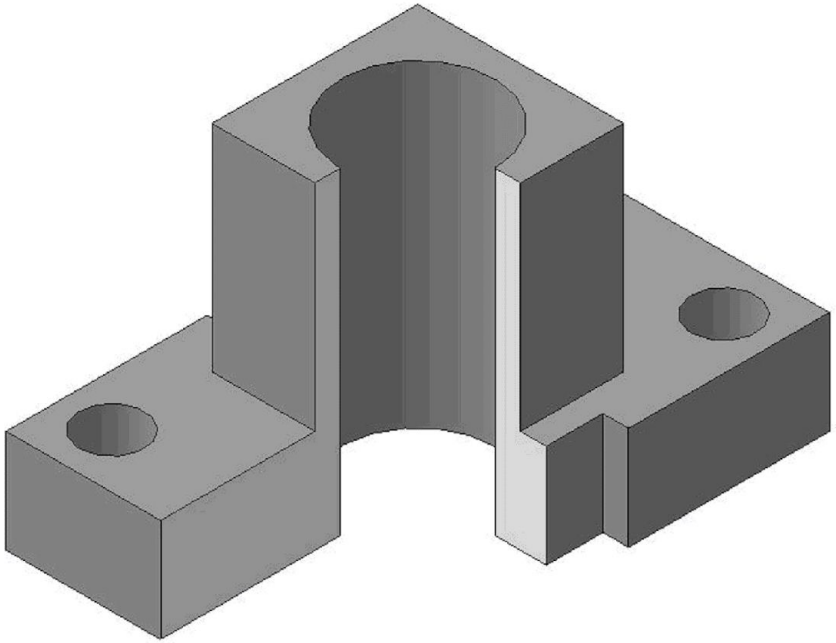

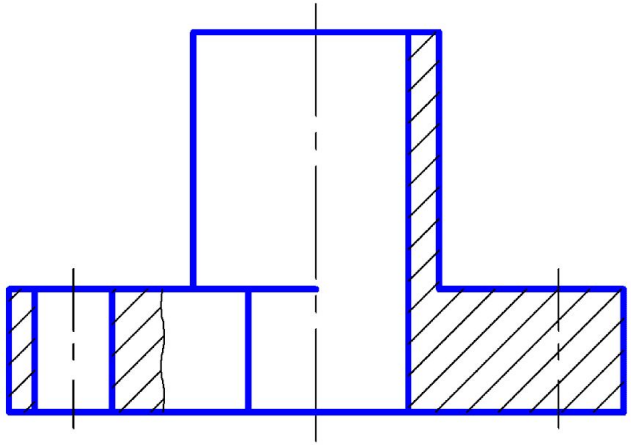

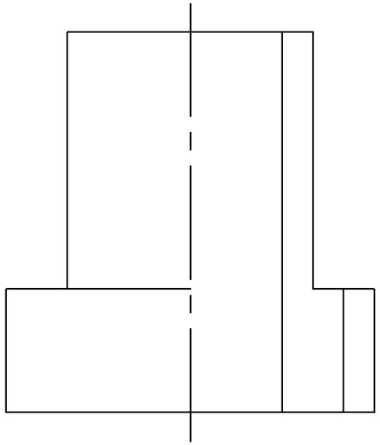

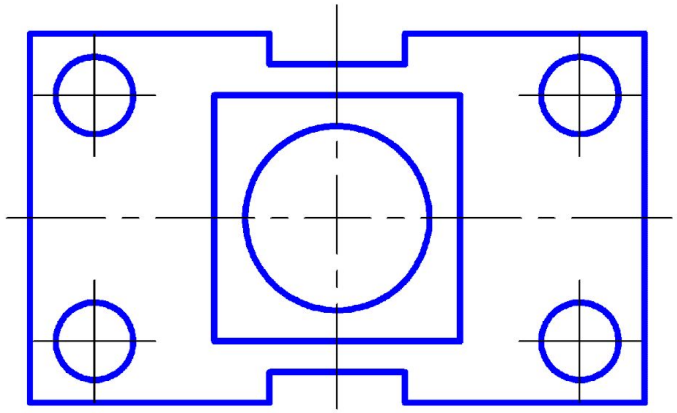

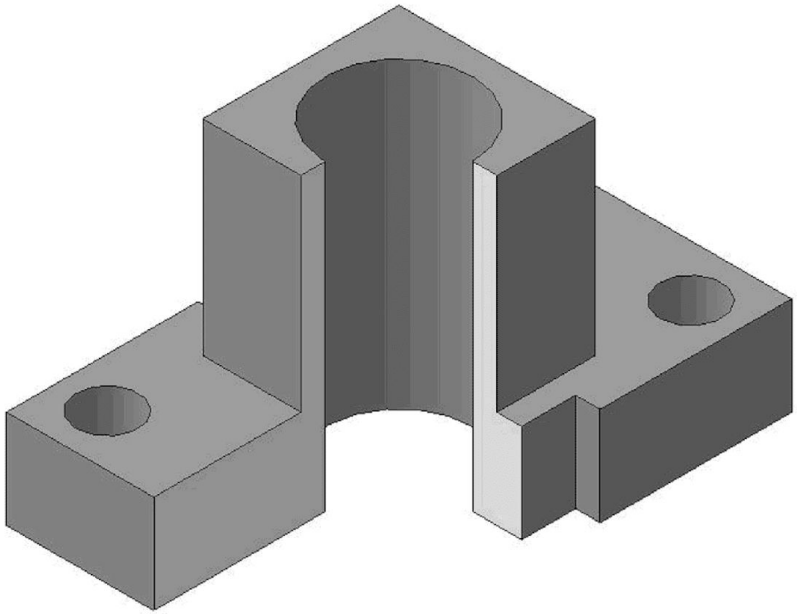

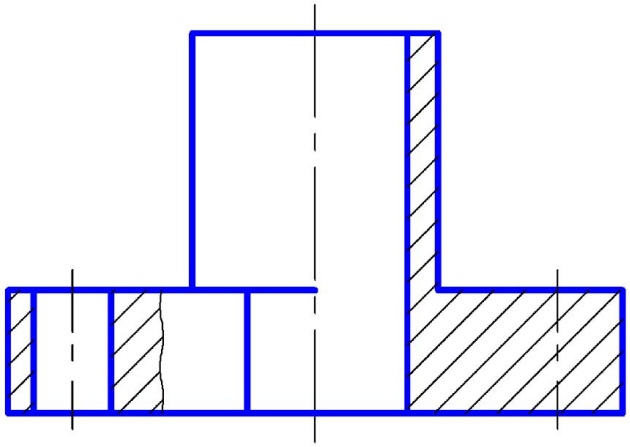

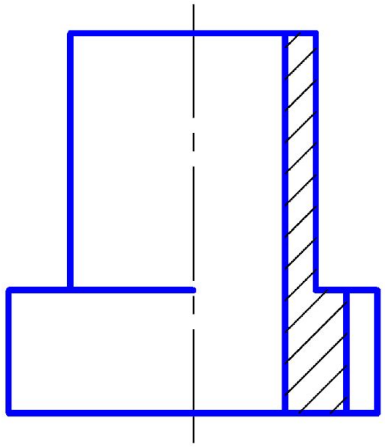

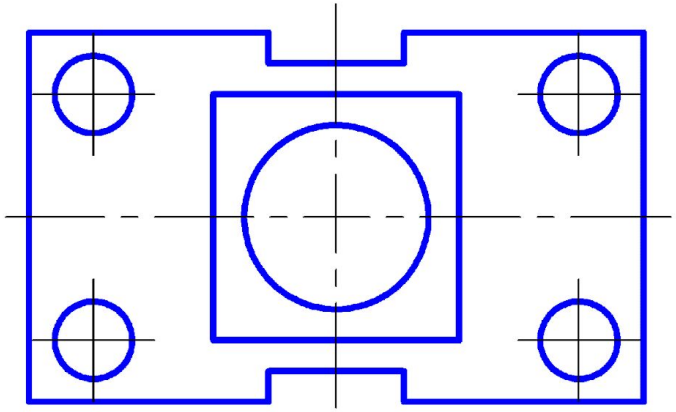

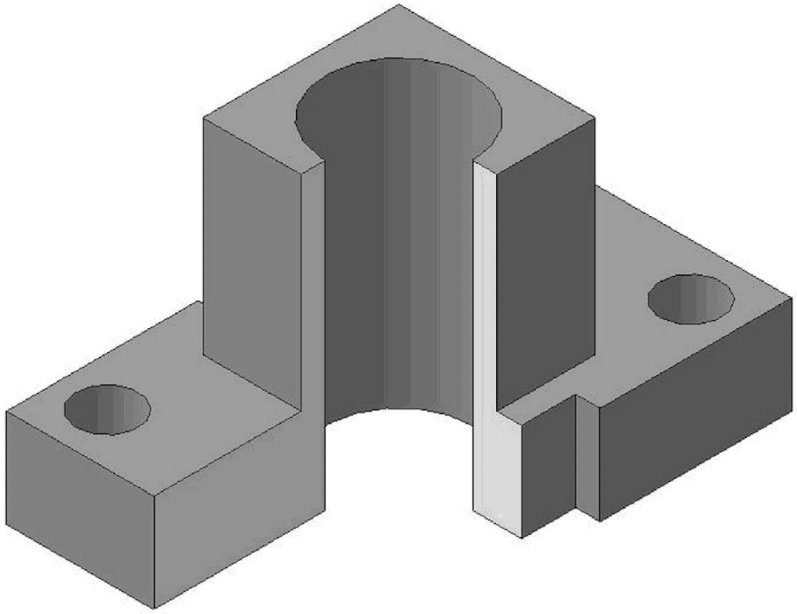

Задание.

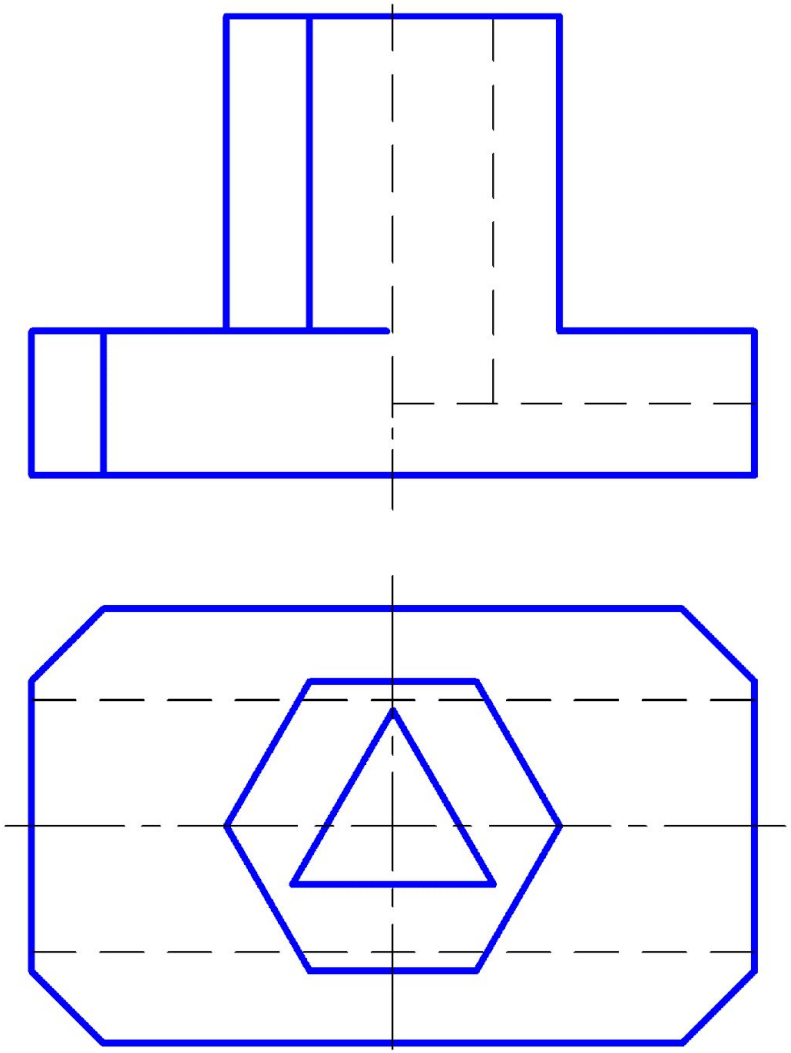

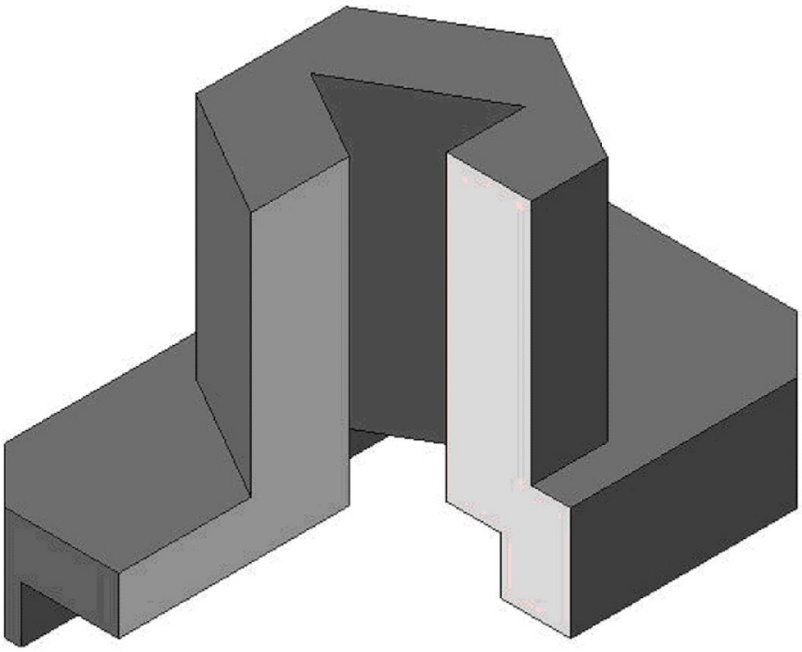

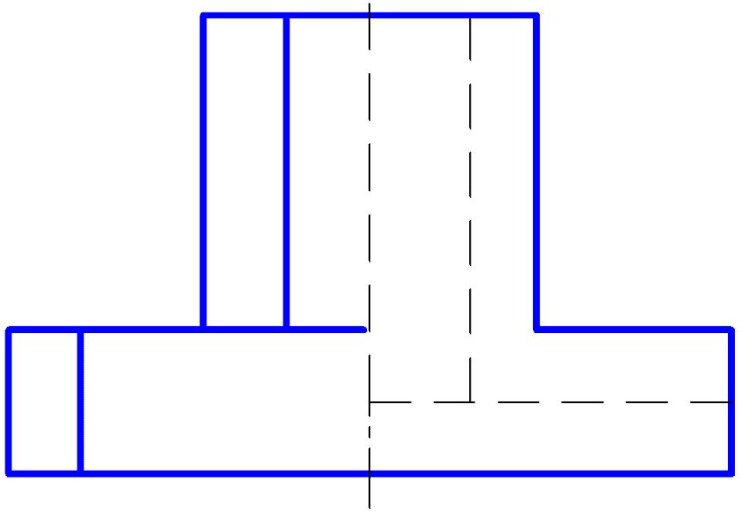

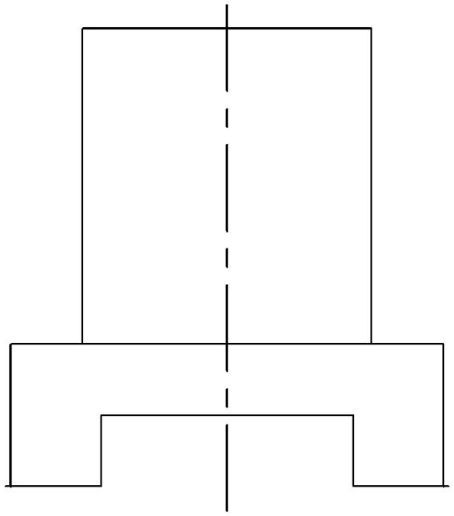

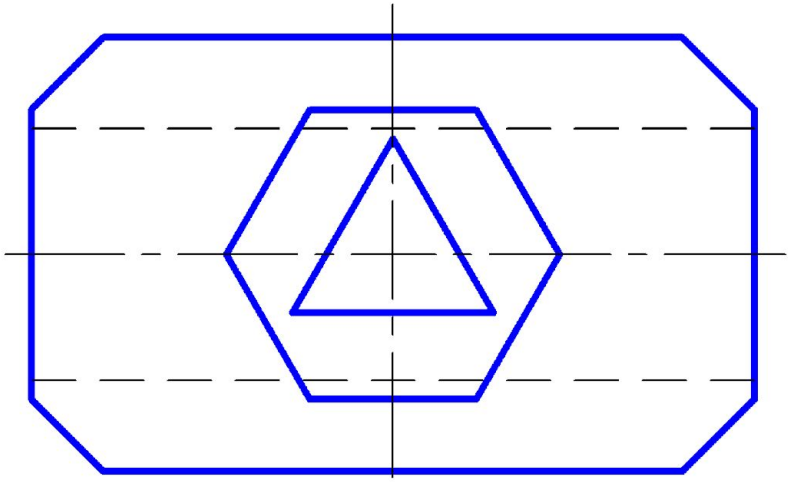

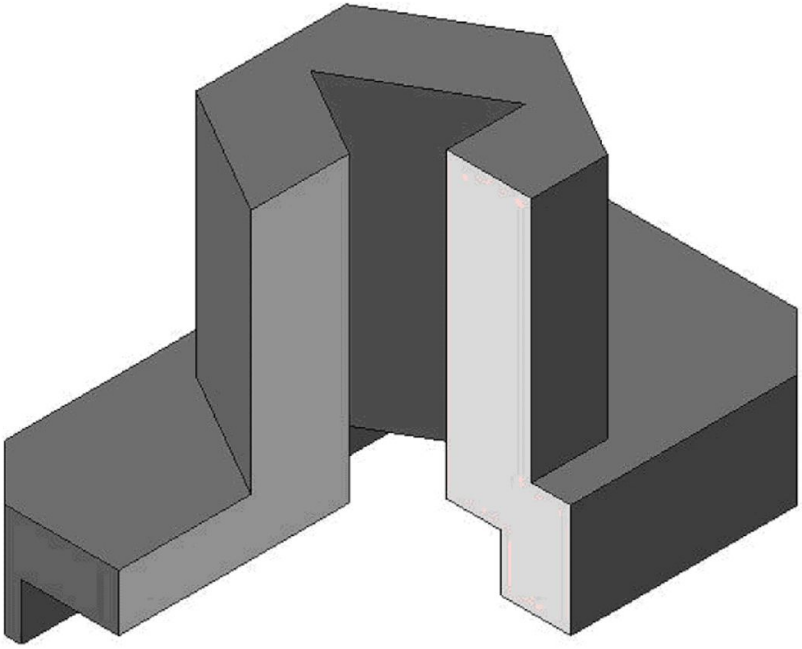

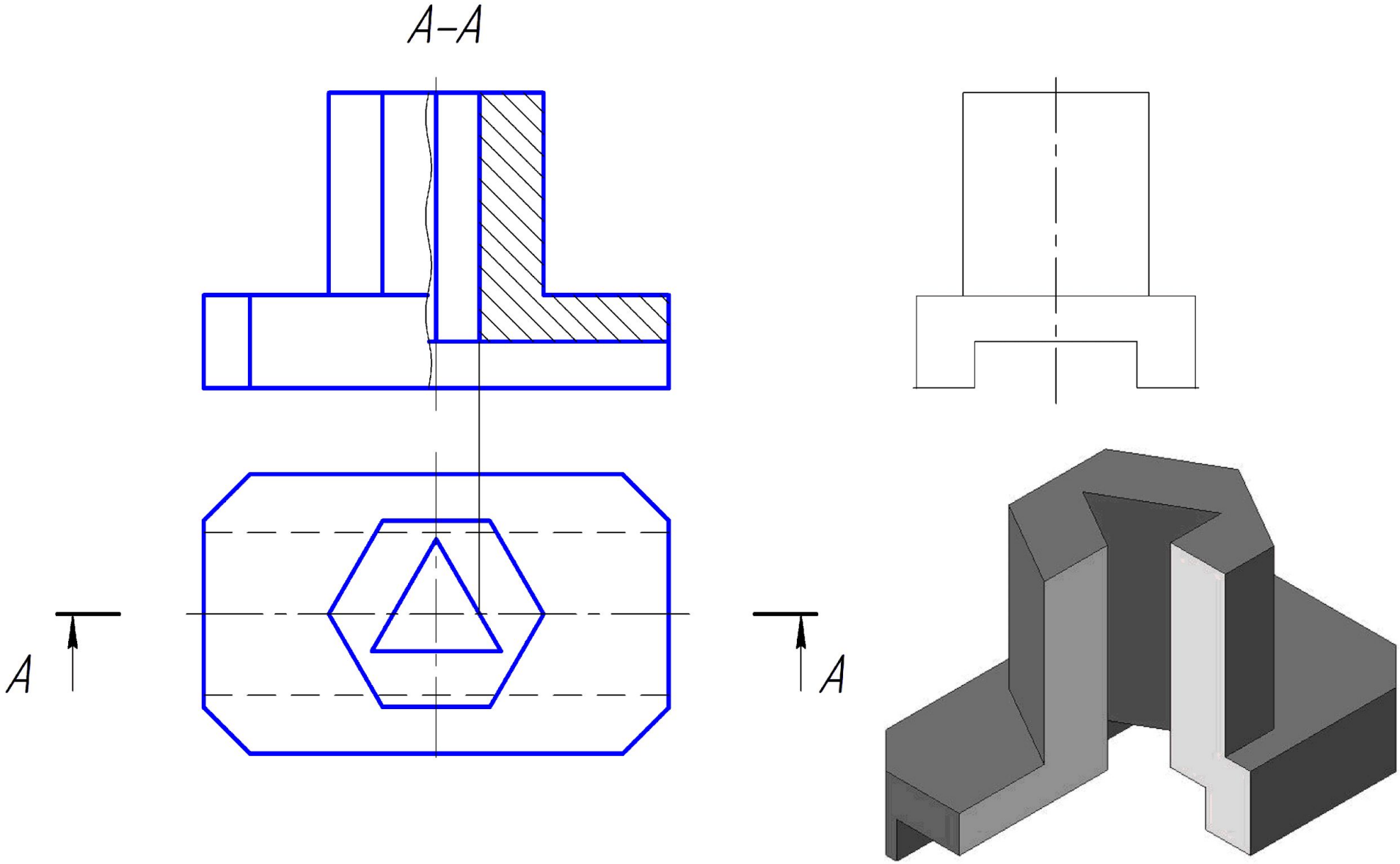
A–A
A
A

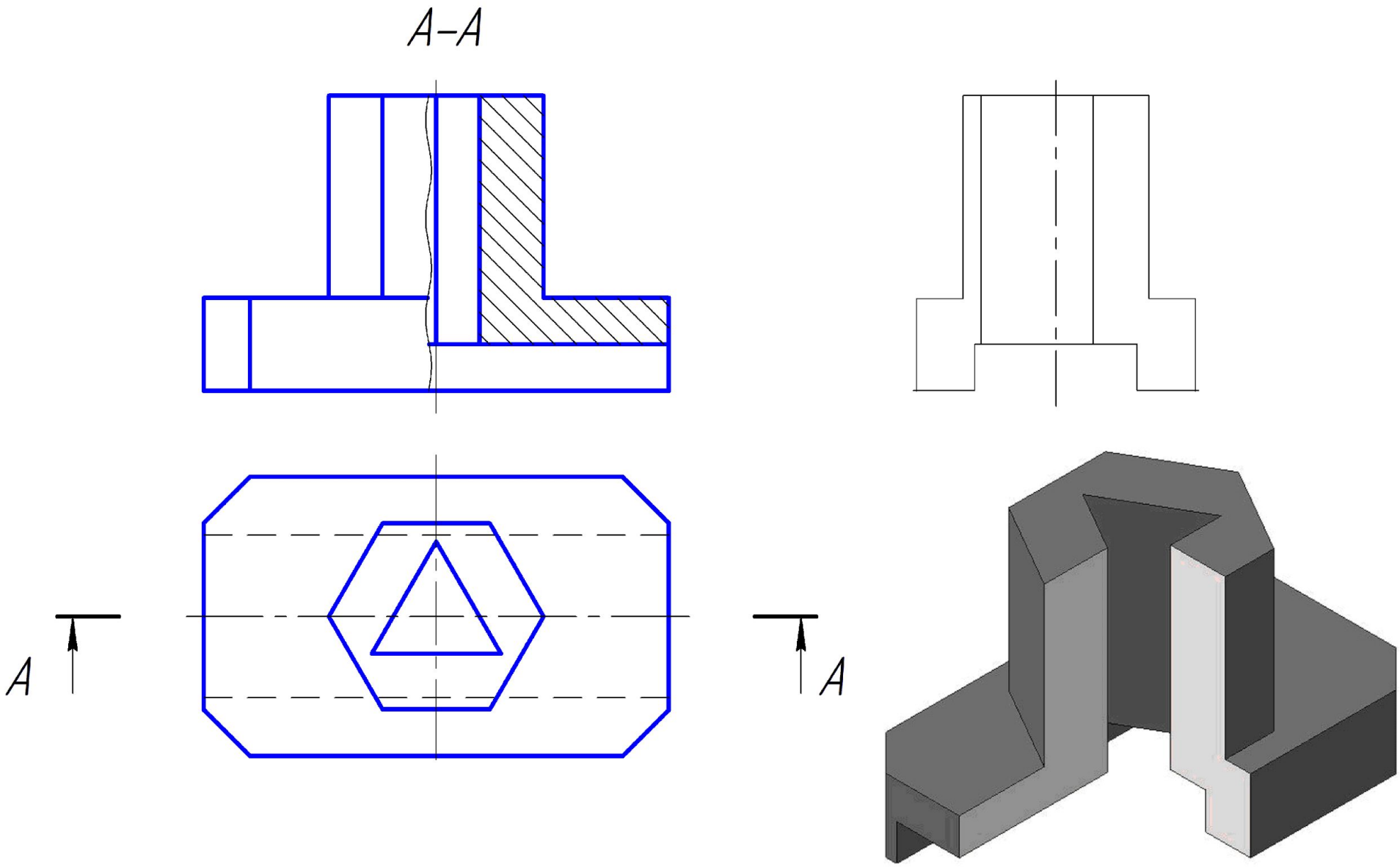
А–А
А
А

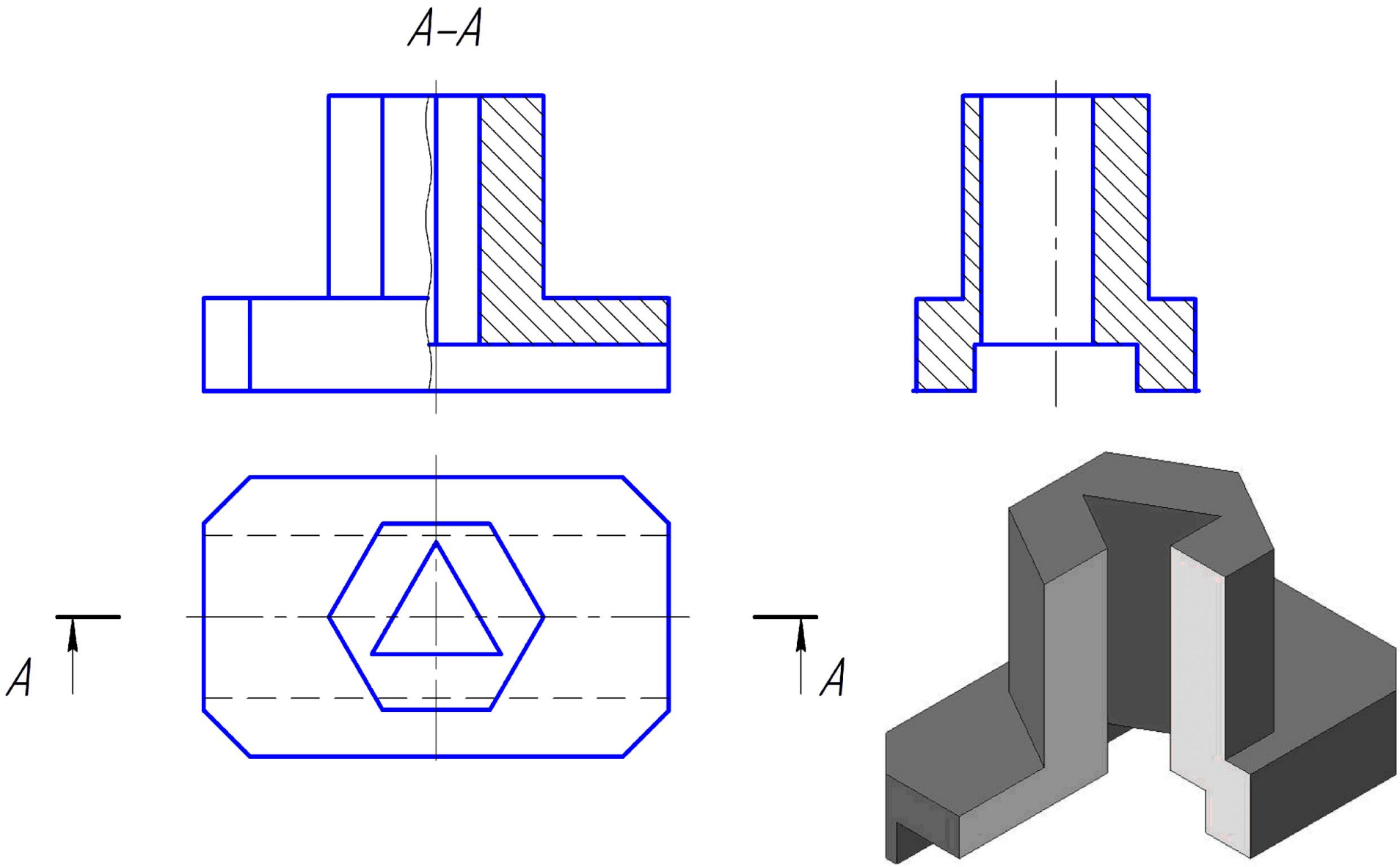
А–А
А
А

7. Сечения

- **3.21.** ***сечение предмета (сечение):*** Ортогональная проекция фигуры, получающейся в одной или нескольких секущих плоскостях или поверхностях при мысленном рассечении проецируемого предмета.
- **4.8.** На сечении показывают только то, что получается непосредственно в секущей плоскости.
- Допускается в качестве секущей применять цилиндрическую поверхность, развертываемую затем в плоскость.
- Вынесенные сечения являются предпочтительными и их допускается располагать в разрыве между частями одного и того же вида.

- **7.1.** Сечения, не входящие в состав разреза, разделяют на:
- **вынесенные (3.3)**: Сечения, расположенные на чертеже вне контура изображения предмета или в разрыве между частями одного изображения.
- **Наложенные (3.12)**: Сечения, расположенные непосредственно на изображении предмета вдоль следа секущей плоскости.
- **7.2.** На чертежах контур вынесенного сечения, а также сечения, входящего в состав разреза, изображают **сплошными основными линиями**, а контур наложенного сечения – **сплошными тонкими линиями**, причем контур изображения в месте расположения наложенного сечения не прерывают.

- **7.3.** Ось симметрии вынесенного или наложенного сечения указывают штрихпунктирной тонкой линией без обозначения буквами и стрелками и линию сечения не проводят (см. рис. *а* и *б*).

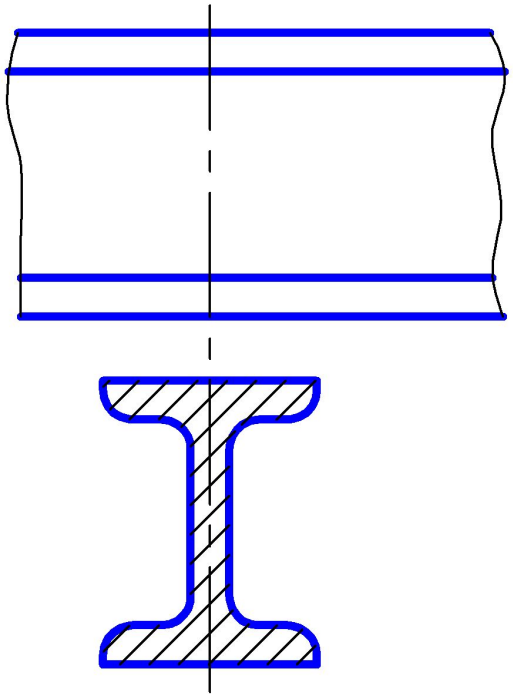

Вынесенное сечение

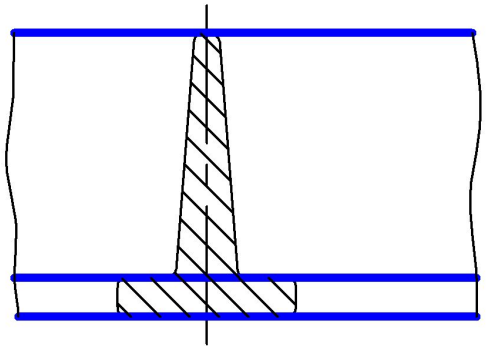

Наложенное сечение

- В случаях, подобных указанному на рисунке *в*, при симметричной фигуре сечения линию сечения не проводят.

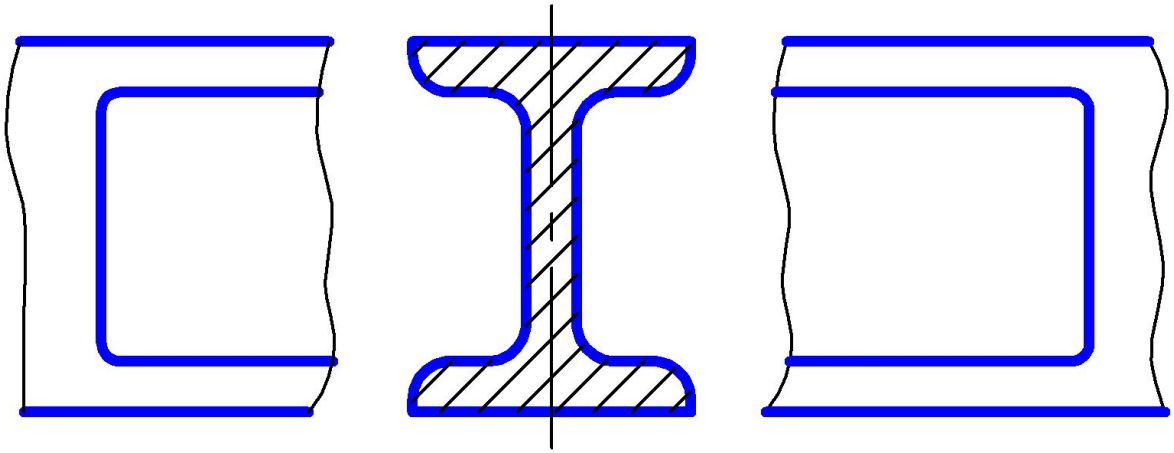

Вынесенное сечение в разрыве между частями одного изображения

- **7.4.** Во всех остальных случаях для линии сечения применяют разомкнутую линию с указанием стрелками направления взгляда и обозначают ее одинаковыми прописными буквами русского алфавита.

- На чертежах сечение сопровождают надписью по типу *«А – А»*.

- **7.5.** На чертежах для несимметричных сечений, расположенных в разрыве или наложенных, линию сечения проводят со стрелками, но буквами не обозначают (см. рис. *г* и *д*).

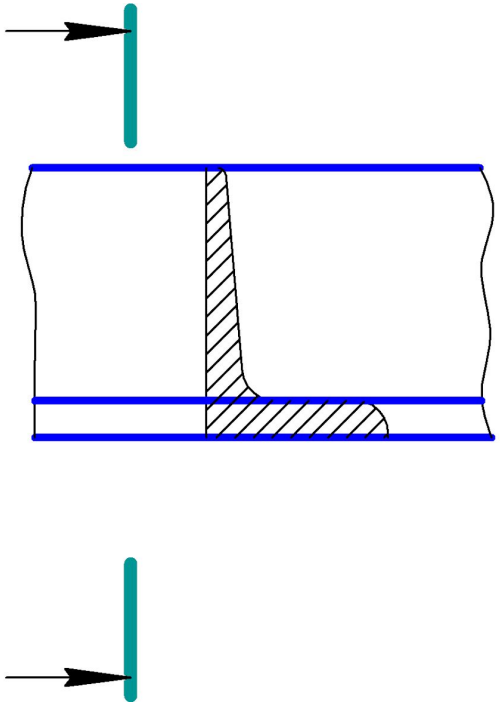

Наложенное сечение

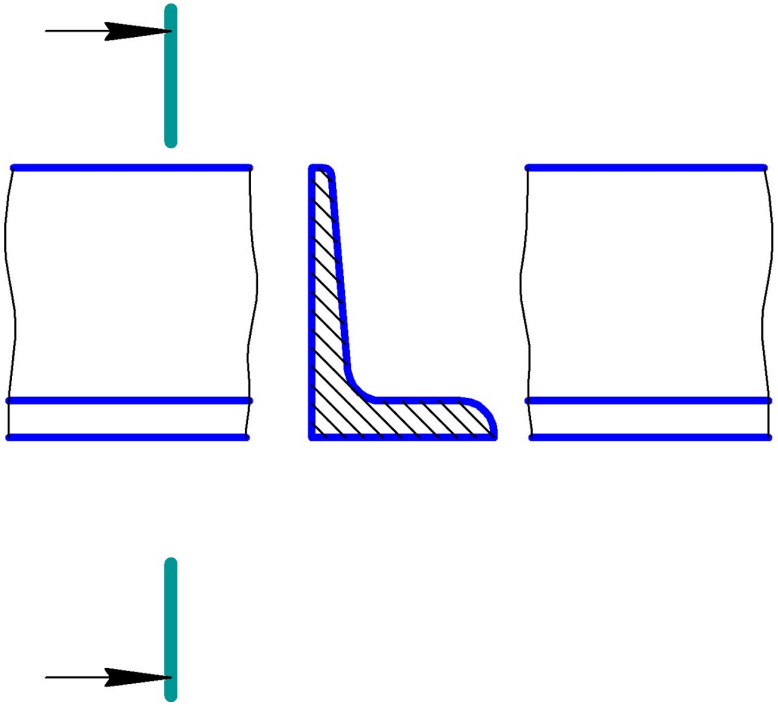

Вынесенное сечение в разрыве между частями одного изображения

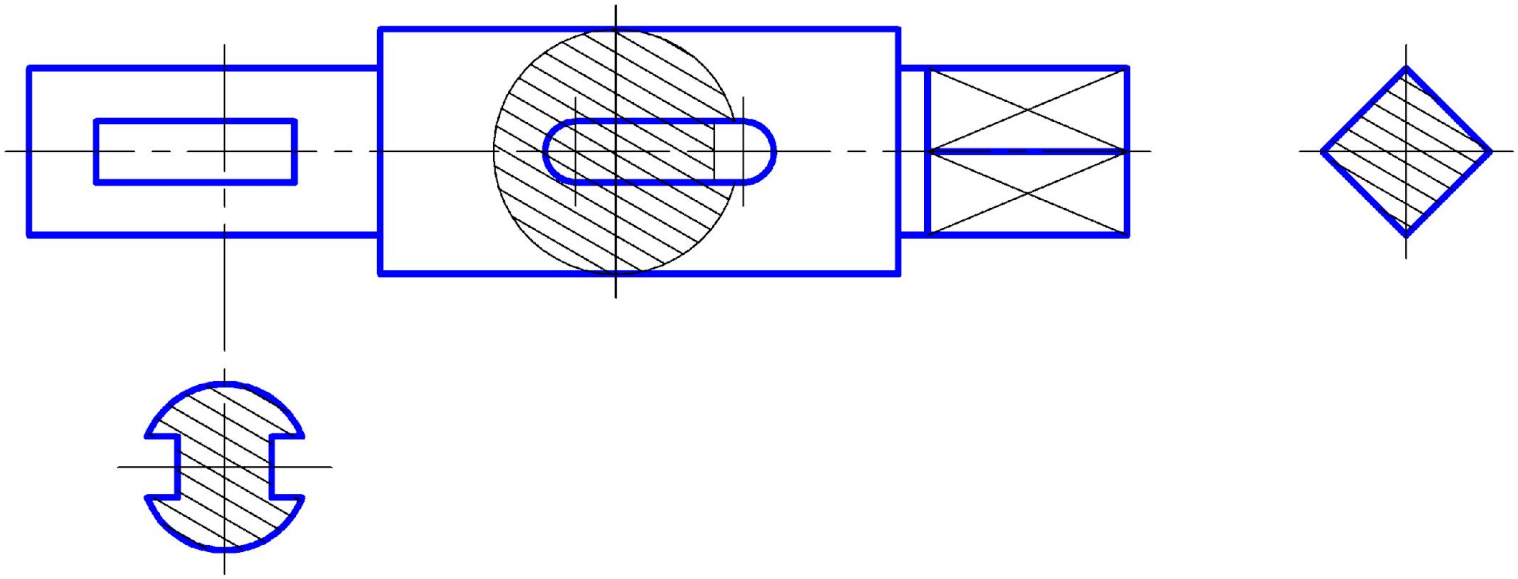

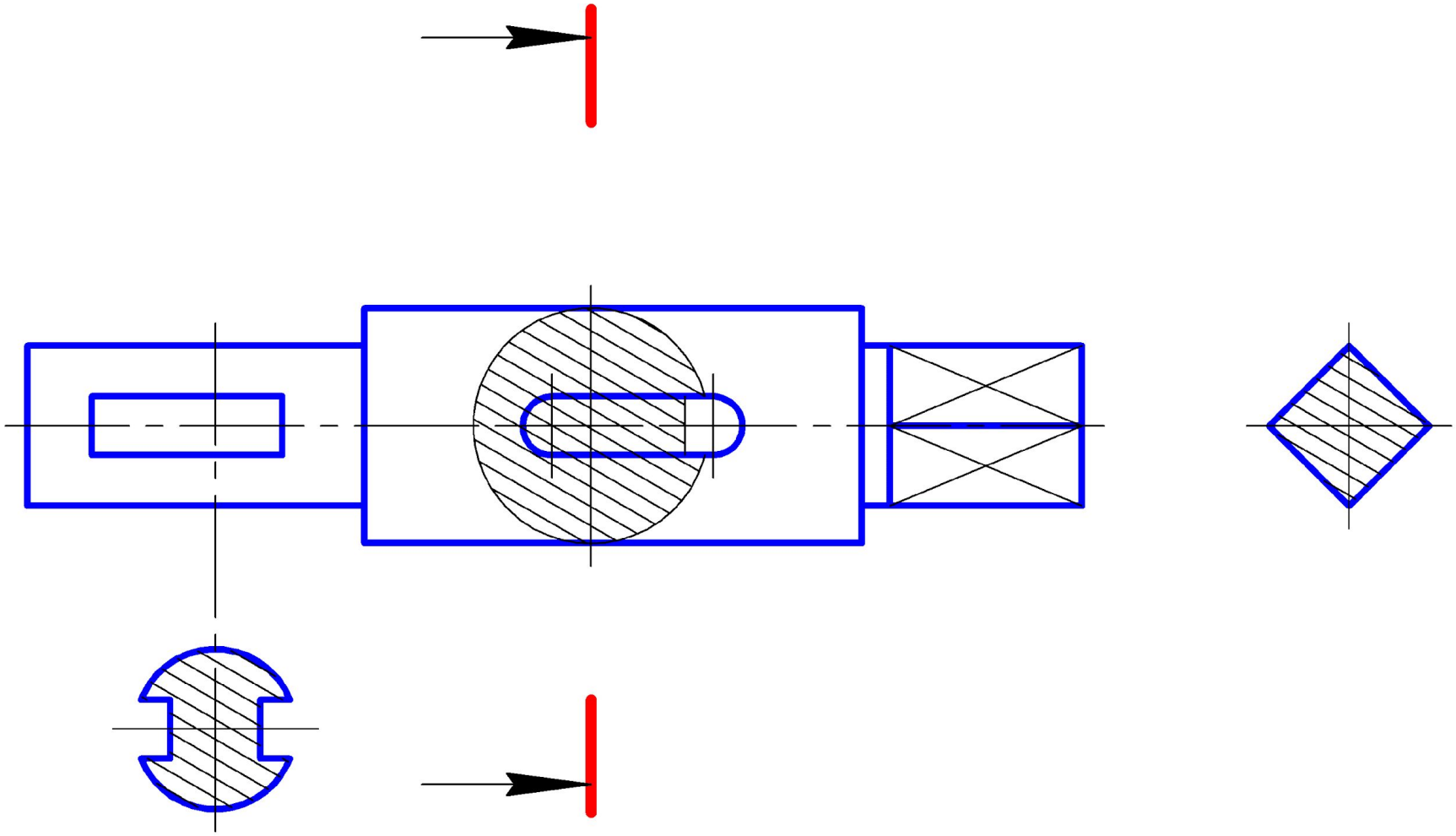

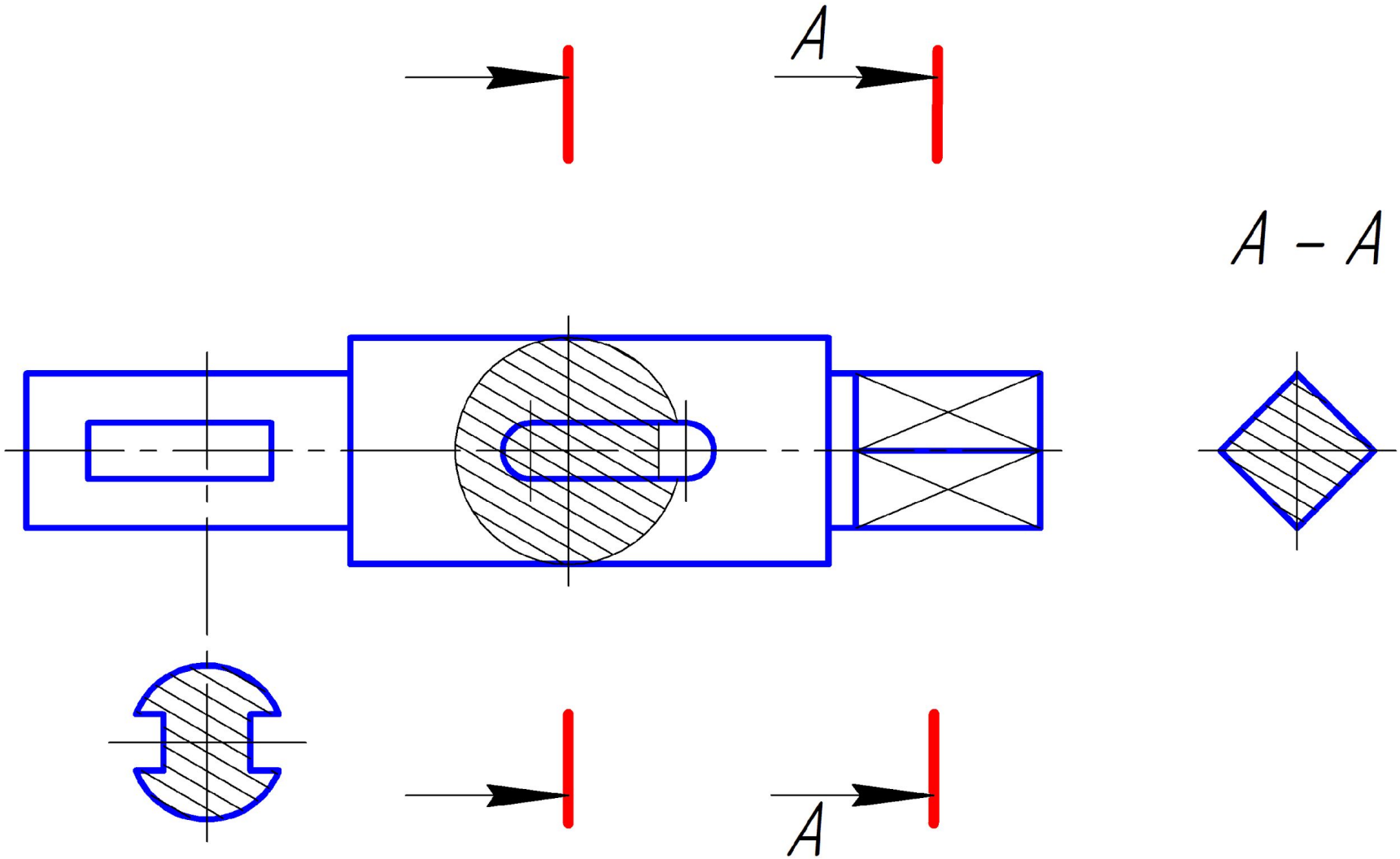

Задание. Обозначить сечения, где это необходимо:

A
A – A
A

- **7.6.** Сечение по построению и расположению должно соответствовать направлению, указанному стрелками.
- **7.7.** Для нескольких одинаковых сечений, относящихся к одному предмету, линию сечения обозначают одной буквой и вычерчивают одно сечение.

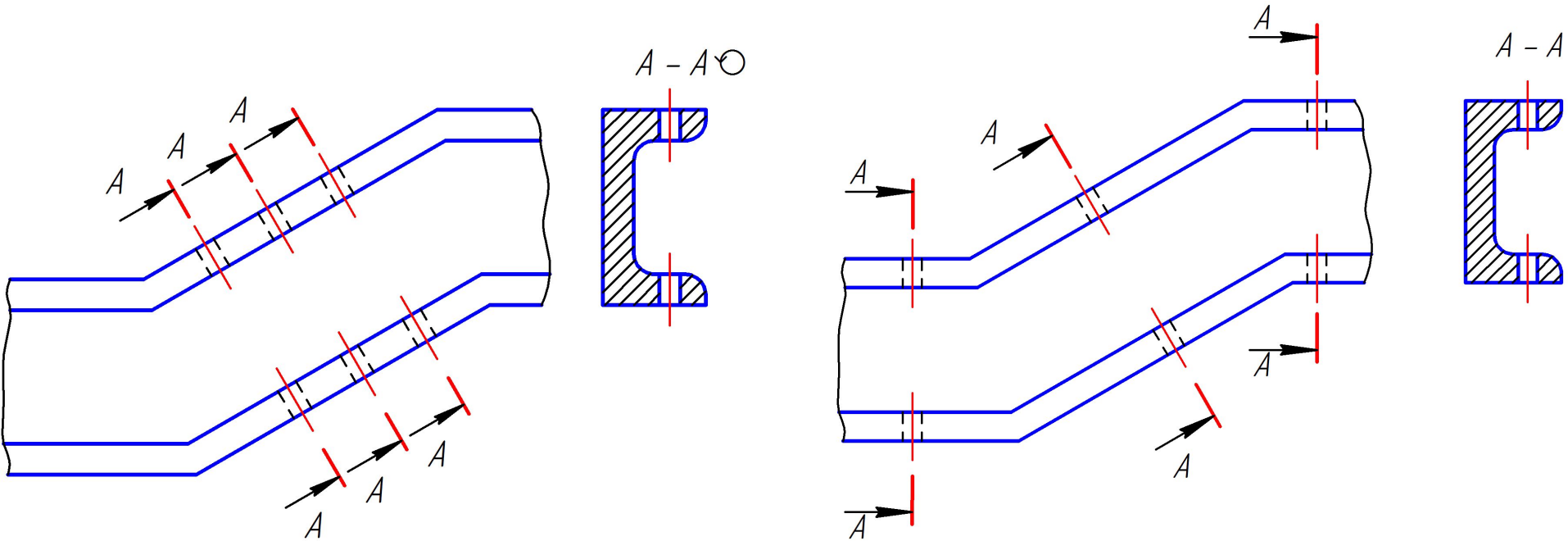

Задание. *Обозначить сечения:*

- Если при этом секущие плоскости направлены под различными углами, то условное графическое обозначение не наносят.
- **7.8.** Секущие плоскости выбирают так, чтобы получить нормальные поперечные сечения.

- **7.9.** Если секущая плоскость проходит через ось поверхности вращения, ограничивающей отверстие или углубление, то контур отверстия или углубления в сечении показывают полностью.

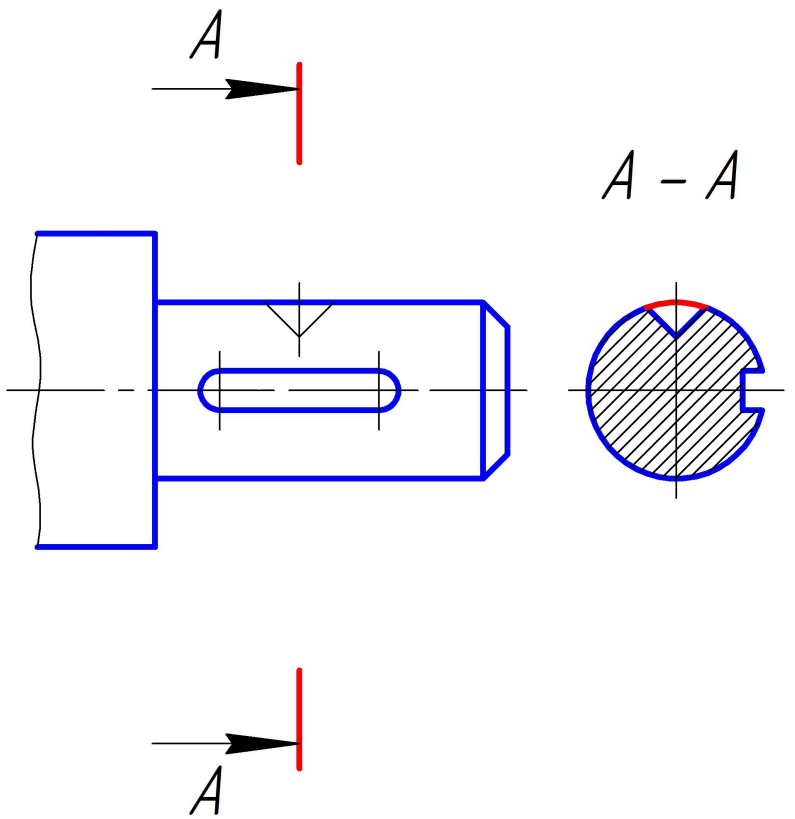

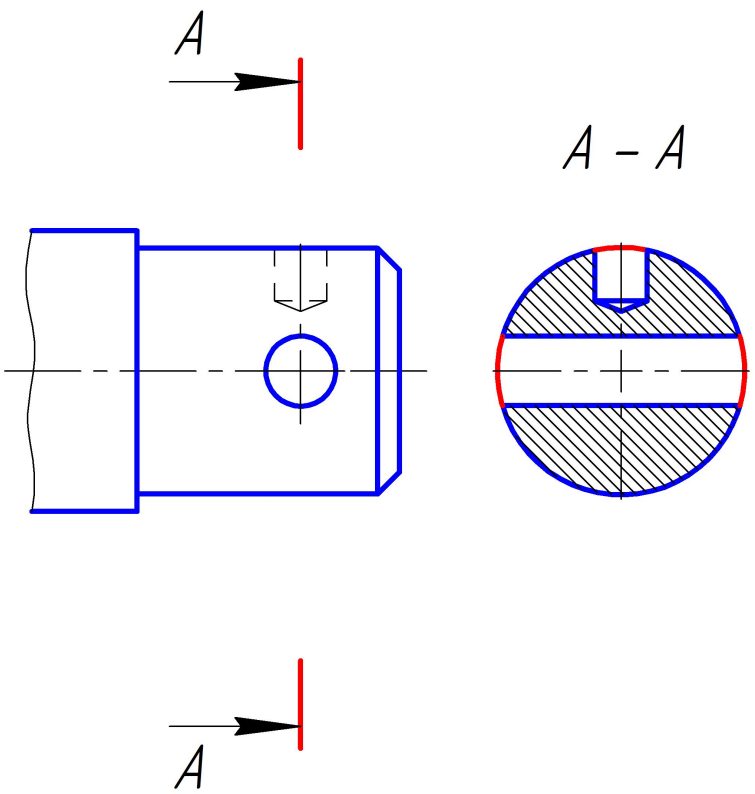

Задание. *Обозначить сечения:*

- **7.10.** Если сечение получается состоящим из отдельных самостоятельных частей, то следует применять разрезы.

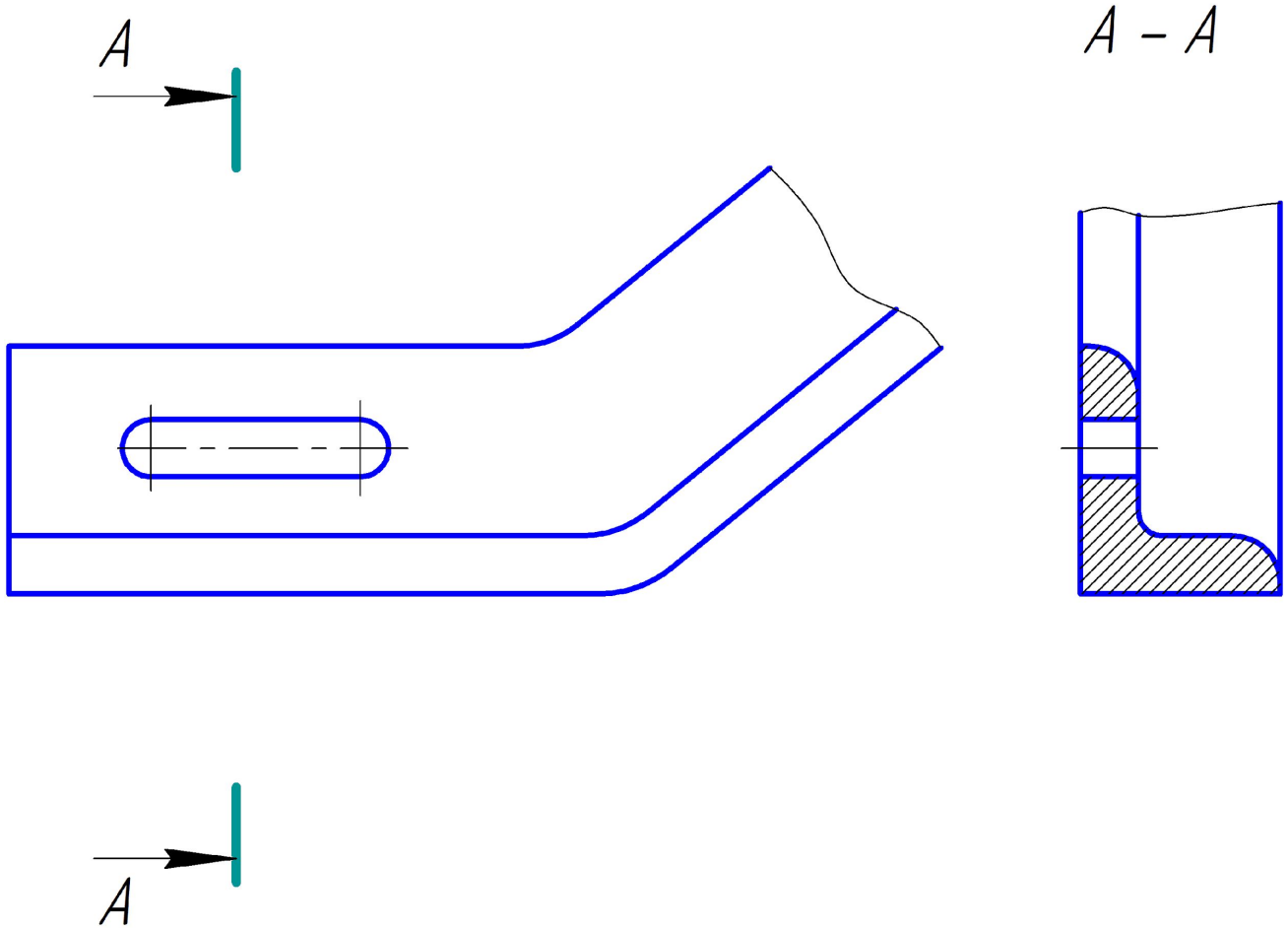

Задание. *Обозначить разрез:*

8. Выносные элементы

- **3.4.** выносной элемент: Дополнительное, обычно увеличенное, отдельное изображение части предмета.

- **8.1.** Выносной элемент используют на чертежах, как правило, для размещения какой-либо части предмета, требующей графического или других пояснений в отношении формы, размеров и иных данных.
- Выносной элемент может содержать подробности, не указанные на соответствующем изображении, и может отличаться от него по содержанию (например, изображение может быть видом, а выносной элемент – разрезом).

- **8.2.**

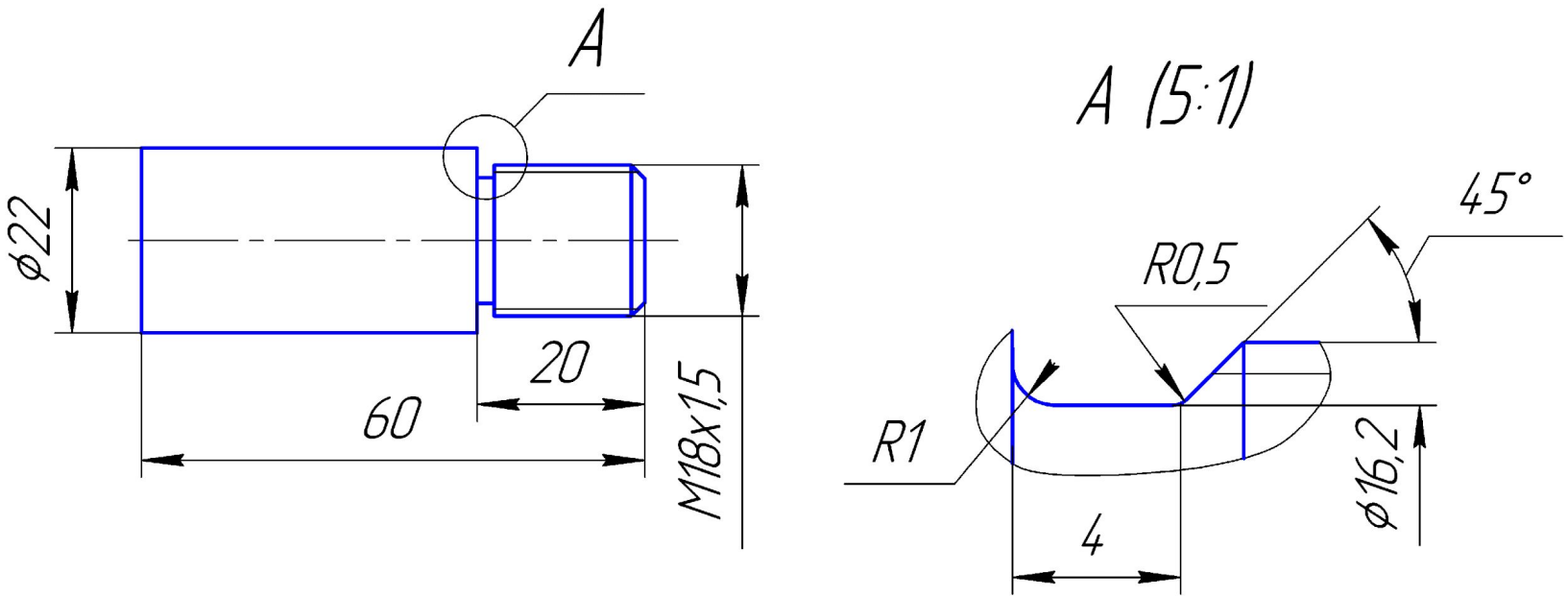

При применении выносного элемента соответствующее место отмечают на виде, разрезе или сечении замкнутой сплошной тонкой линией – окружностью, овалом и т.п. с обозначением выносного элемента прописной буквой. Над изображением выносного элемента указывают обозначение и масштаб, в котором он выполнен.
- **8.3.** Выносной элемент располагают возможно ближе к соответствующему месту на изображении предмета.

9. Условности и упрощения

- **9.1.** Подробность выполнения изображения предмета устанавливает разработчик исходя из требований к содержанию документа в зависимости от стадии разработки и вида документа.

- **9.2.**

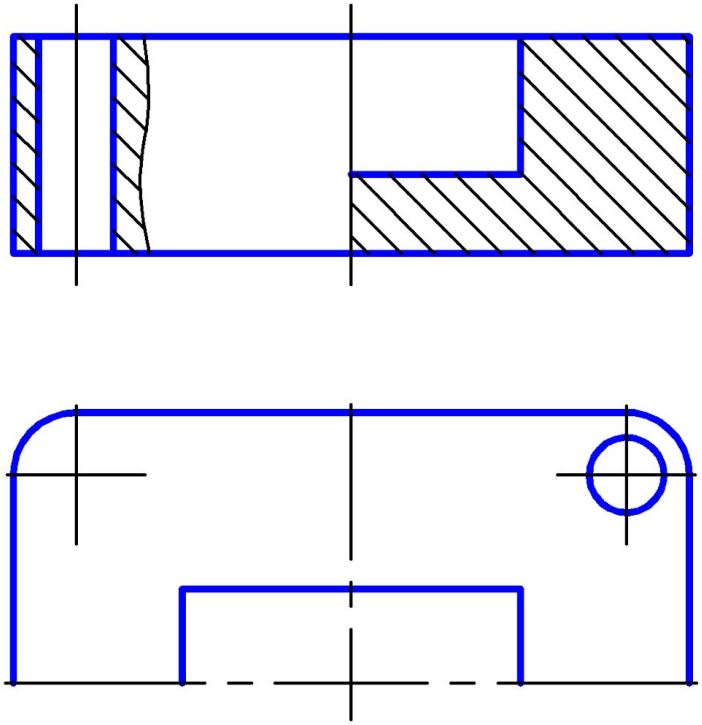

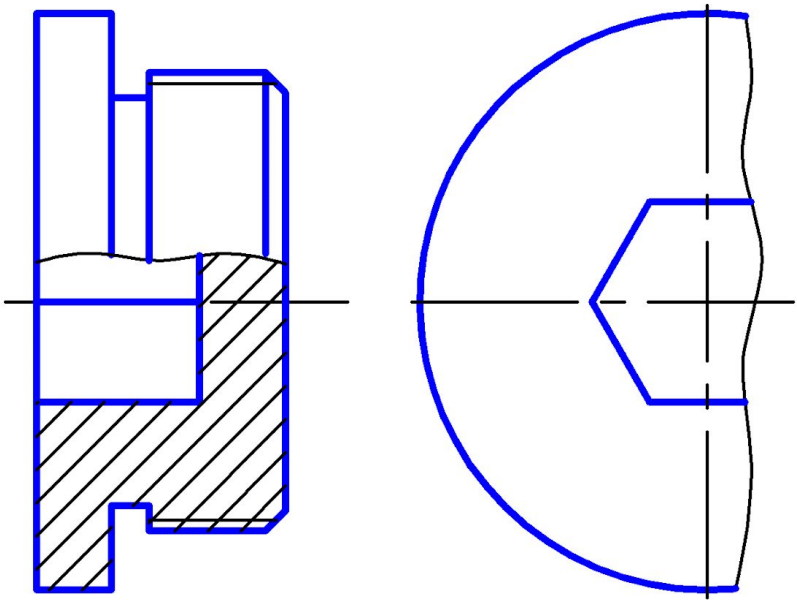

Если вид, разрез или сечение представляет собой симметричную фигуру, допускается вычерчивать половину изображения или немного более половины изображения с проведением в последнем случае линии обрыва.

- **9.3.** Если предмет имеет несколько одинаковых, равномерно расположенных элементов, то на изображении этого предмета полностью показывают один-два таких элемента (например, одно-два отверстия), а остальные элементы показывают упрощенно или условно.

- **9.4.** На видах и разрезах допускается упрощенно изображать проекции линий пересечения поверхностей, если не требуется точного их построения. Например, вместо лекальных кривых проводят дуги окружности и прямые линии.

- **9.5.**

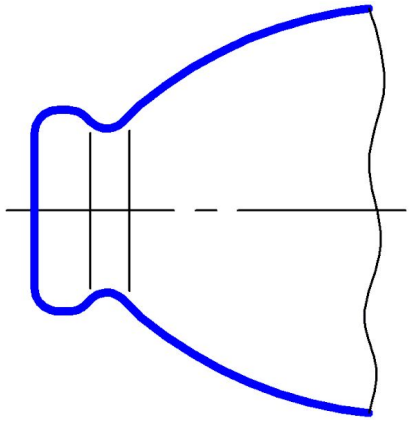

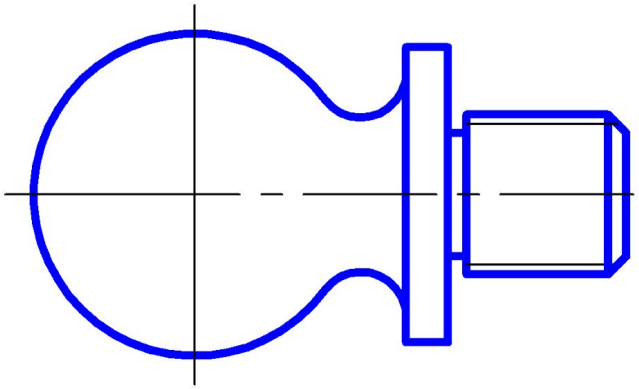

Плавный переход от одной поверхности к другой показывают условно или совсем не показывают.

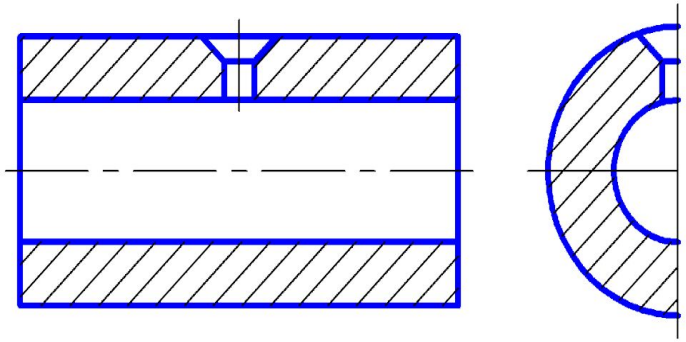

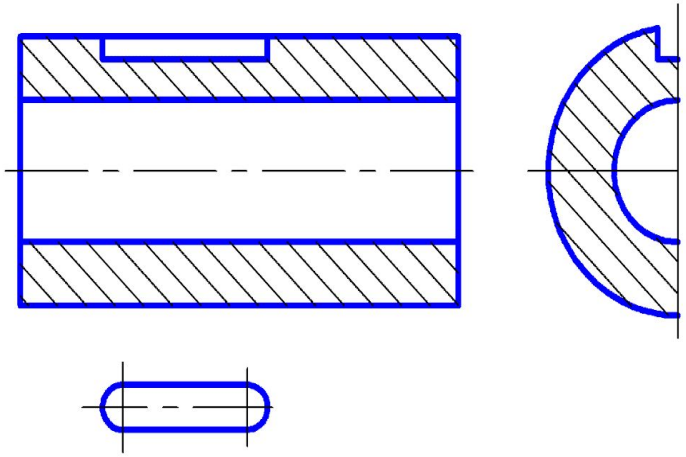

- Допускаются упрощения, подобные указанным:

- **9.6.** Детали, такие как винты, заклепки, шпонки, непустотелые валы и шпиндели, шатуны, рукоятки и т.п. при продольном разрезе показывают нерассеченными. Шарики всегда показывают нерассеченными.
- Как правило, показывают нерассеченными на сборочных чертежах гайки и шайбы.
- Элементы, такие как спицы маховиков, шкивов, зубчатых колес, тонкие стенки типа ребер жесткости и т.п. показывают незаштрихованными, если секущая плоскость направлена вдоль оси или длинной стороны такого элемента.
- Если в подобных элементах детали имеется местное сверление, углубление и т.п. то делают местный разрез.

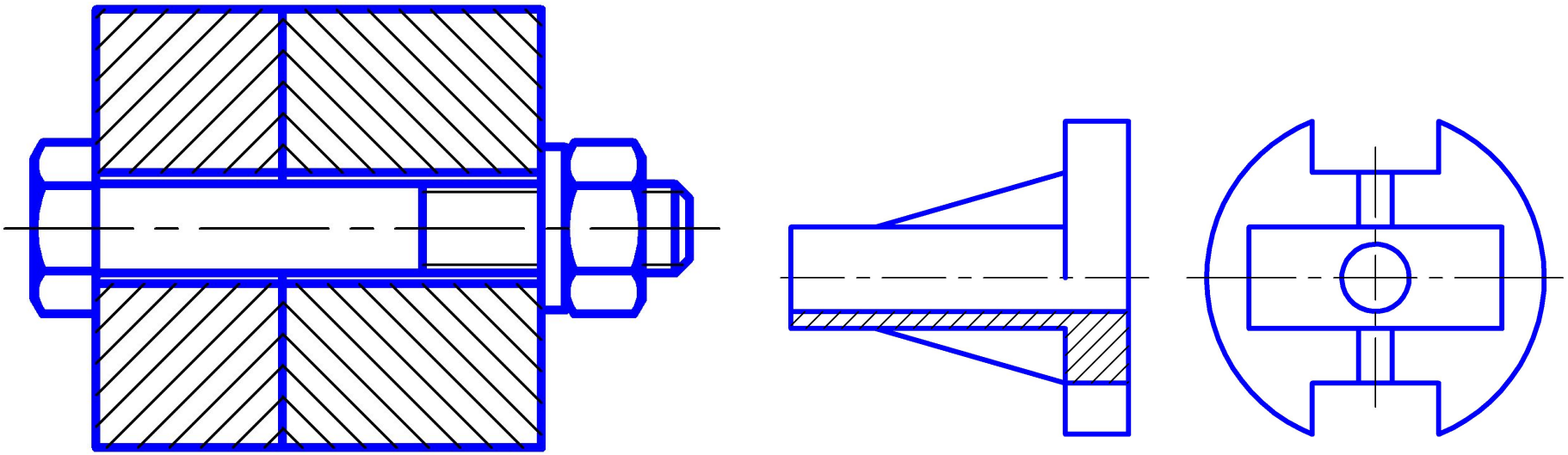

Задание. *Выполнить штриховку деталей в разрезе:*

- **9.7.** Пластины, а также элементы деталей (отверстия, фаски, пазы, углубления и т.п.) размером на чертеже 2 мм и менее изображают с отступлением от масштаба, принятого для всего изображения в сторону увеличения.
- **9.8.** Незначительную конусность или уклон допускается изображать с увеличением.
- **9.9.** При необходимости выделения на чертеже плоских поверхностей предмета на них проводят диагонали сплошными тонкими линиями.
- **9.10.** Предметы или элементы, имеющие постоянное или закономерно изменяющееся поперечное сечение (валы, цепи, прутки, фасонный прокат, шатуны и т.п.), допускается изображать с разрывами.

- **9.11.** На чертежах предметов со сплошной сеткой, плетенкой, орнаментом, рельефом, накаткой и т.д. допускается изображать эти элементы частично с возможным упрощением.

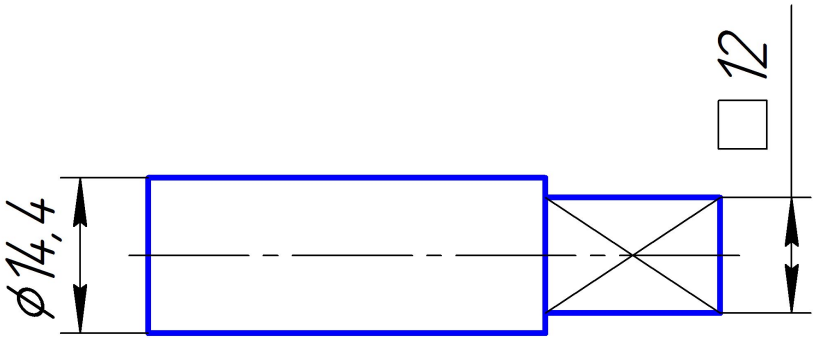

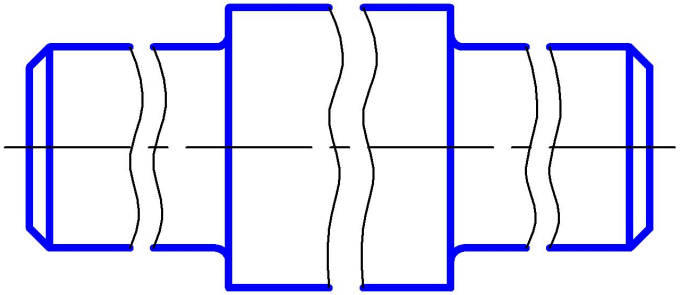

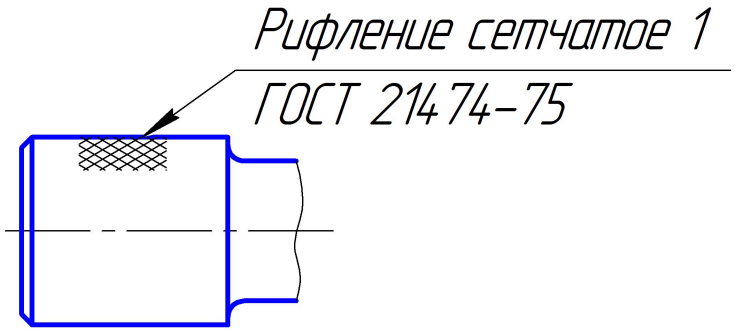

Задание. *Дополнить чертежи необходимыми линиями:*

- **9.12.** Для упрощения чертежей или сокращения количества изображений допускается:

- *а)*

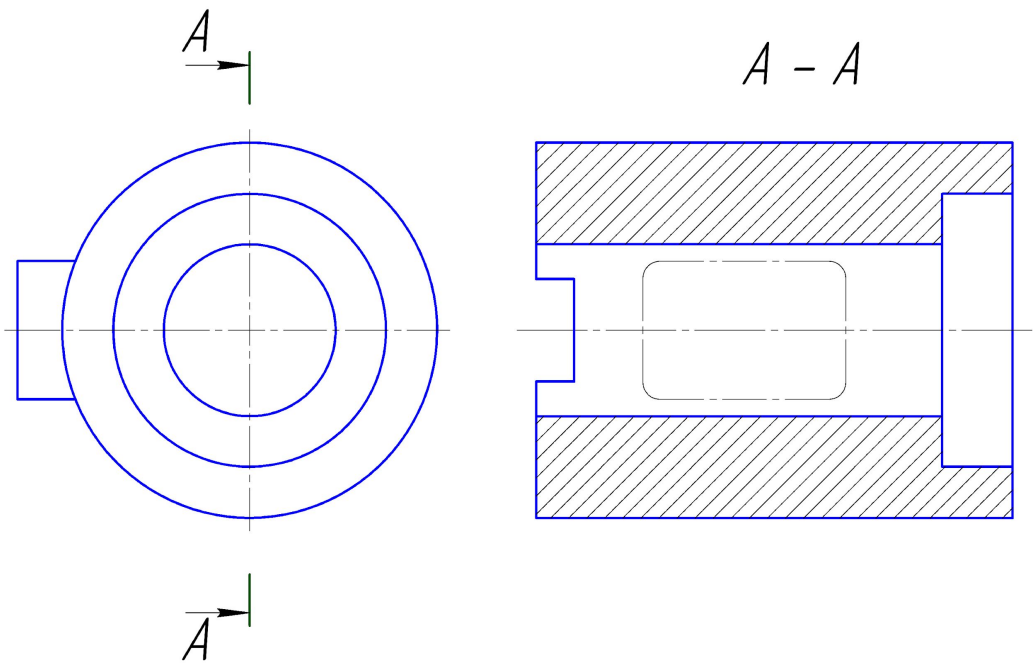

часть предмета, находящуюся между наблюдателем и секущей плоскостью, изображать штрихпунктирной утолщенной линией непосредственно на разрезе (наложенная проекция);

- *б)* применять сложные разрезы;

- *в)*

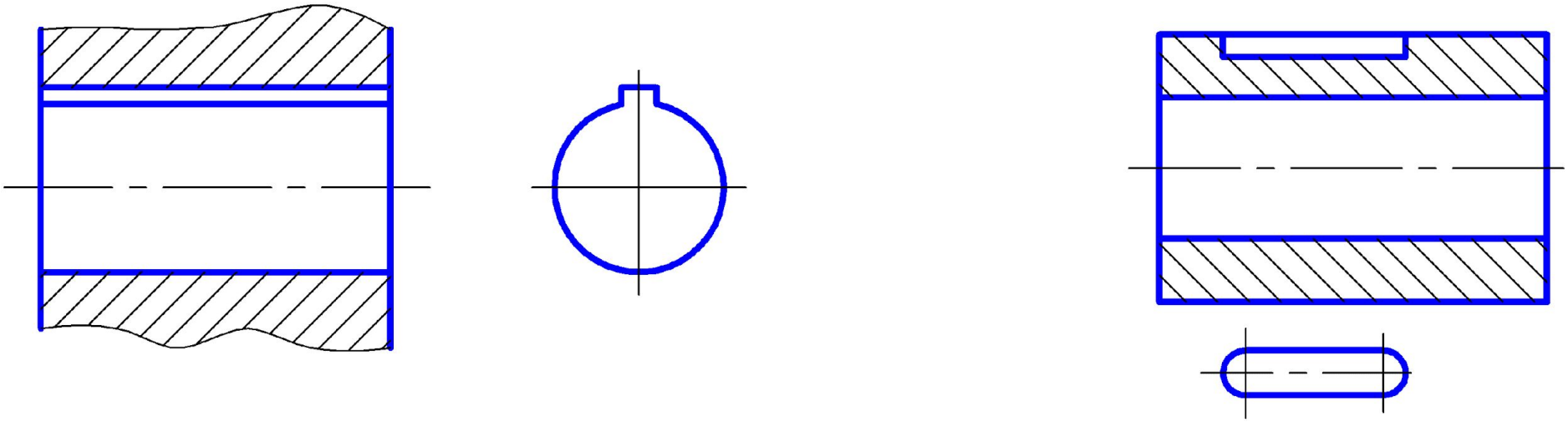

для показа отверстия в ступицах зубчатых колес, шкивов и т.п., а также для шпоночных пазов вместо полного изображения детали давать лишь контур отверстия или паза;

- *г)*

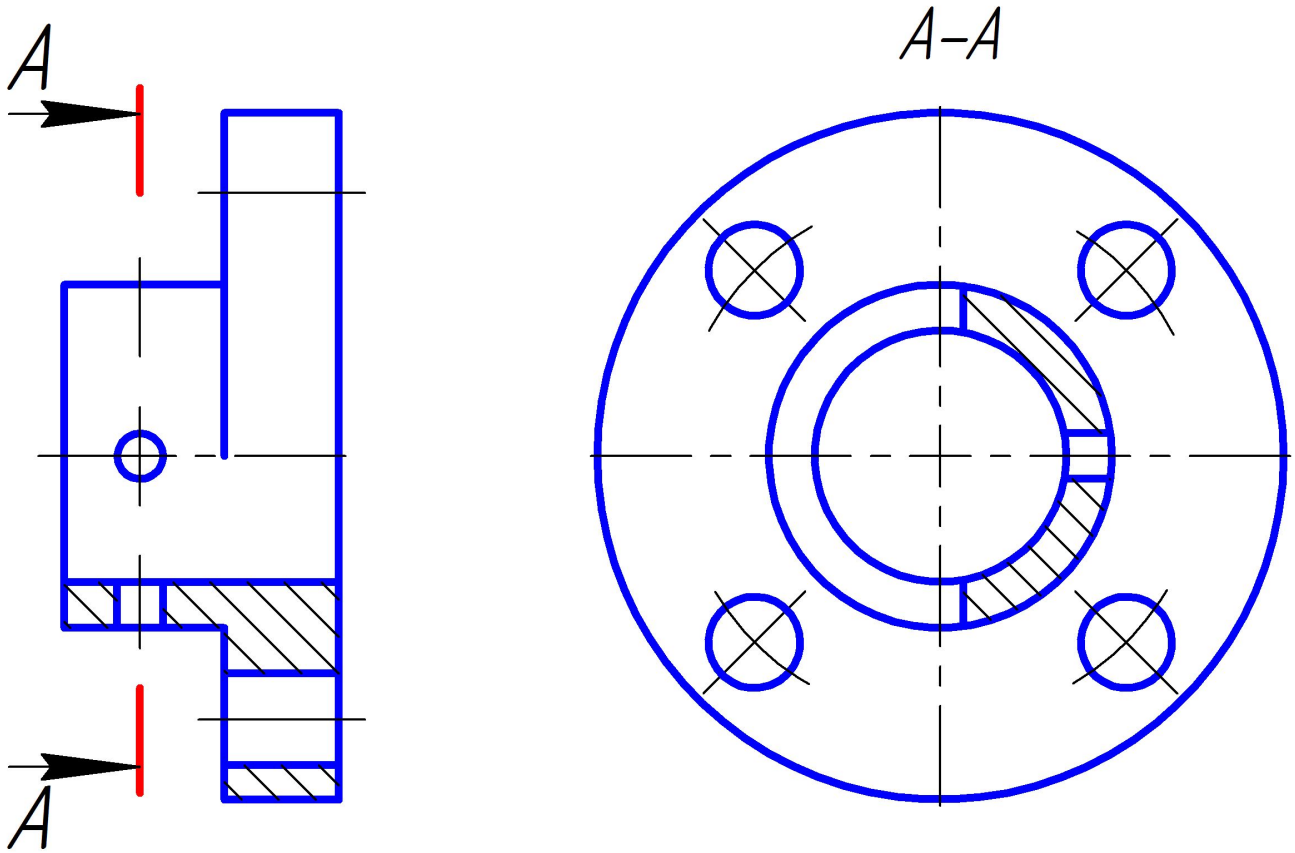

изображать в разрезе отверстия, расположенные на круглом фланце, когда они не попадают в секущую плоскость.

- **9.15.**

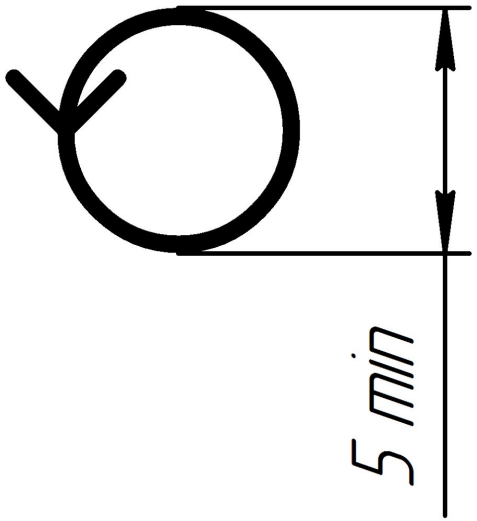

Условное графическое обозначение *«повернуто»* должно соответствовать рисунку слева

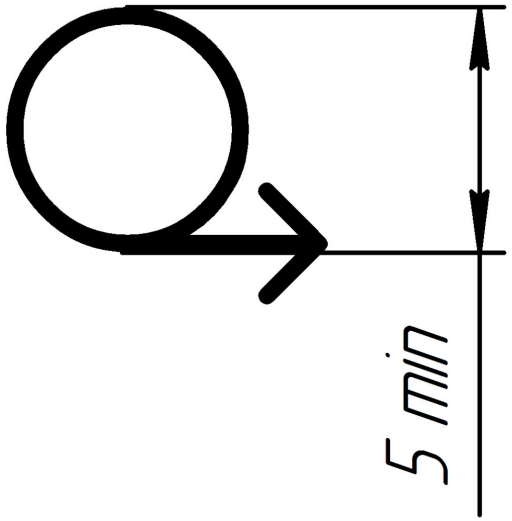

- *«развернуто»* - рисунку справа