Лекція 1

# Загальні правила оформлення креслеників. Види

# Основні формати

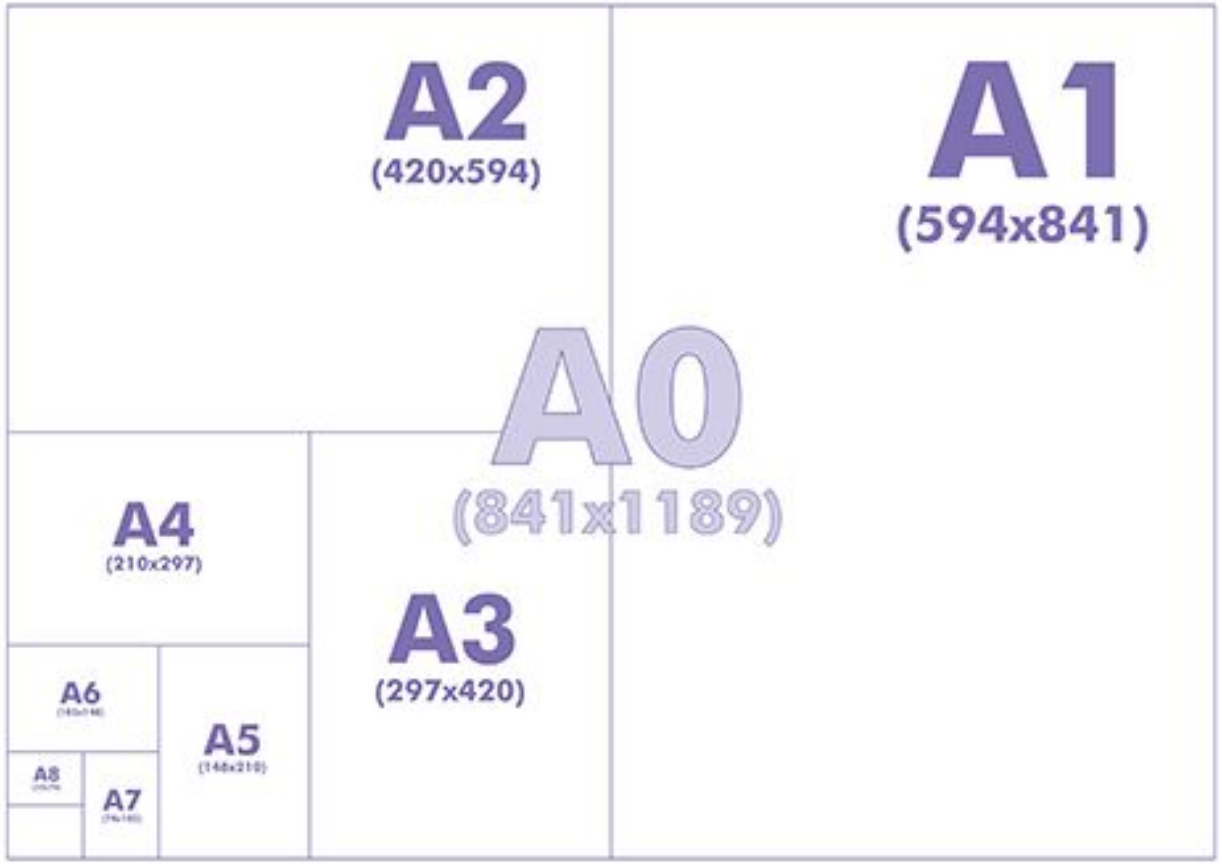

# Додаткові формати

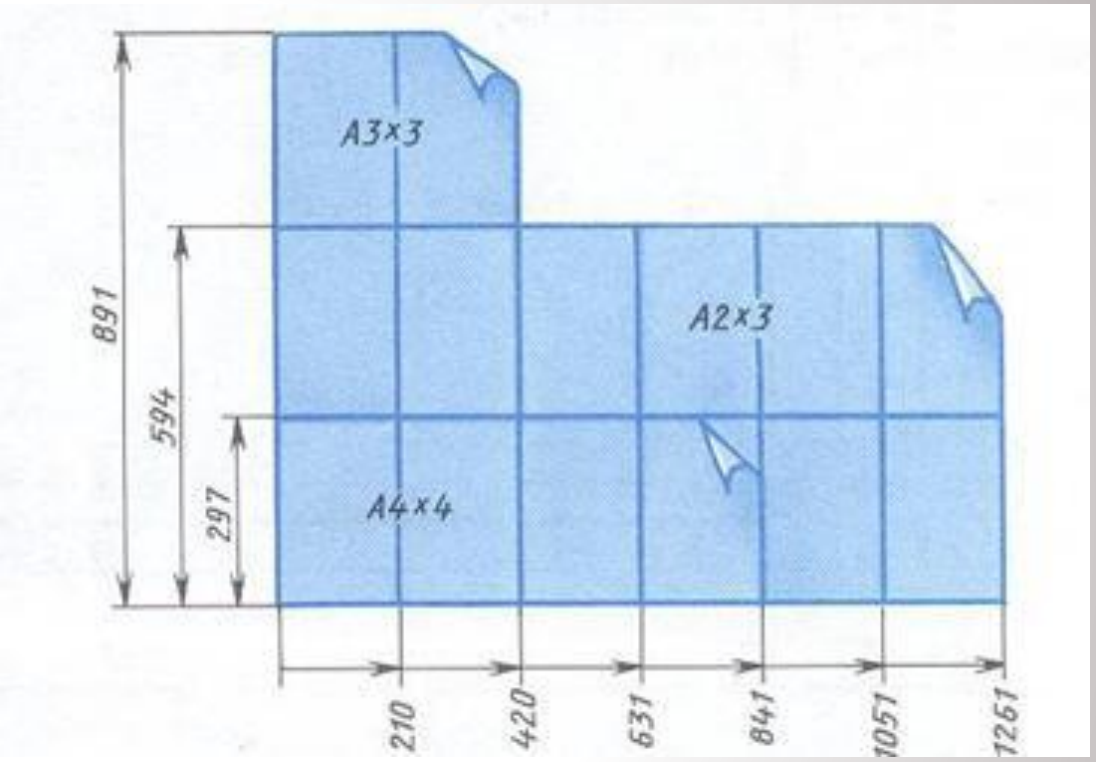


- Окрім п’яти основних форматів – А0, А1, А2, А3 та А4 - допускається застосування **додаткових форматів.** Вони утворюються шляхом збільшення короткої сторони основного формату на величину, кратну до їх розмірів.

# Оформлення форматів

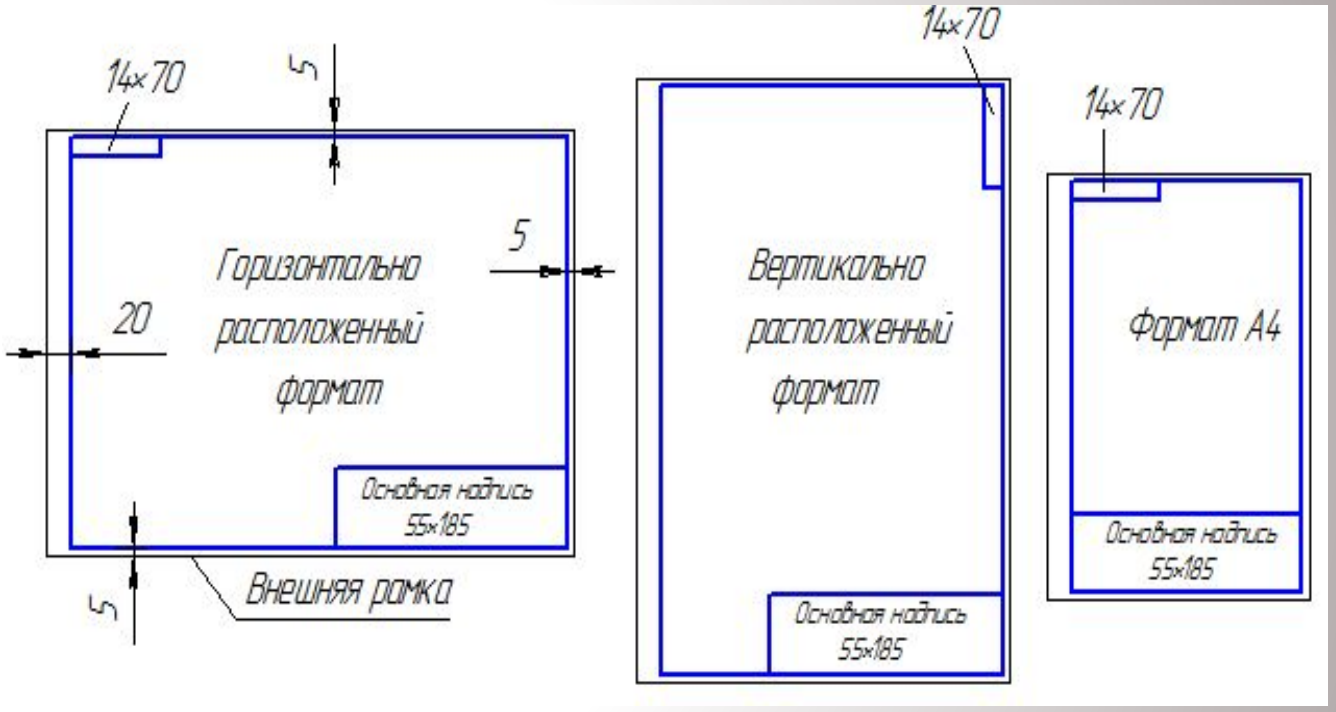

Форма 1. Основний напис для креслеників і схем

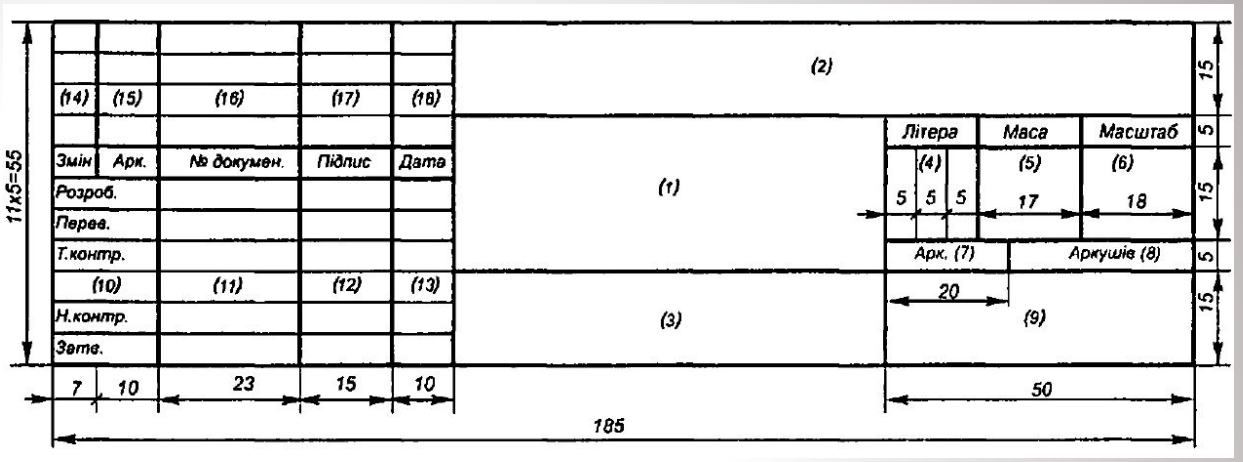


Форма 2. Основний напис для текстових конструкторських документів (перший аркуш)

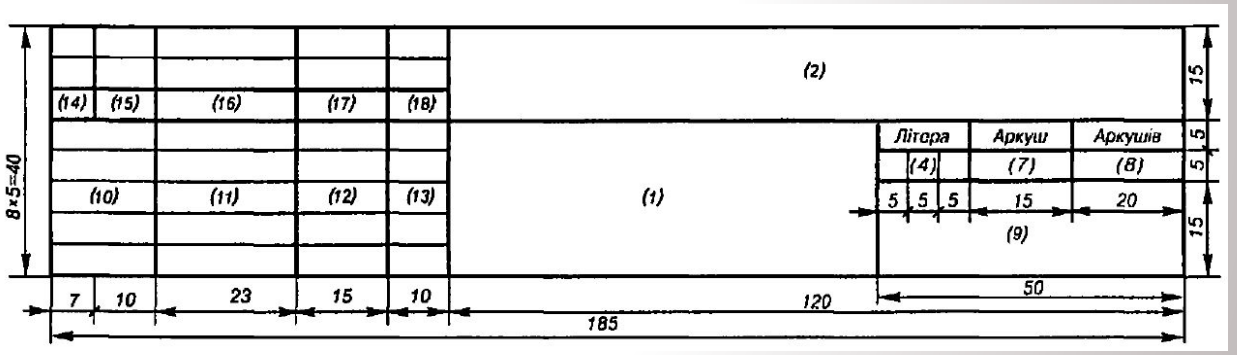


Форма 2 а. Основний напис для текстових конструкторських документів (другий аркуш)

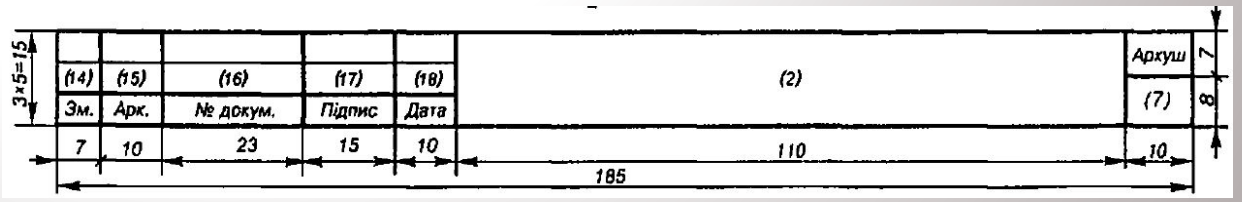

# Масштаб:

**відношення лінійних розмірів на кресленику до дійсних розмірів.**

***На кресленниках завжди наносяться дійсні розміри.***

**Масштаби зменшення:**

1:2; 1:2,5; 1:4; 1:5; 1:10; 1:15; 1:20; 1:25; 1:40; 1:50; 1:75; 1:100; 1:200; 1:400; 1:500; 1:800; 1:1000

**Натуральна величина:**
1:1

**Масштаби збільшення:**

2:1; 2,5:1; 4:1; 5:1; 10:1; 20:1; 40:1; 50:1; 100:1

# Типи ліній та їх призначення

- Кресленики виконуються лініями різного найменування, начерку та товщини. Завдяки цьому досягається виразність креслеників, полегшується його читання, покращуються його естетичні властивості.

# Типи ліній та їх призначення

| Найменування | Основне позначення | Начерк | Товщина |
|---|---|---|---|
| Суцільна товста основна | Лінії видимого контуру зображення предмета | | $S$=0,5 ... 1,4 |
| Суцільна тонка | Розмірні та виносні лінії | | $S/3$ ... $S/2$ |
| Суцільна хвиляста | Лінії обриву і розмежування вигляду та розрізу | | |
| Штрихова | Лінії невидимого контуру | 1–2 2–6 | |
| Штрихпунктирна тонка | Осьові та центрові лінії | 5–50 3–5 | |
| Штрихпунктирна з двома крапками | Лінії згину на розгортках | 4...6 5...30 | |
| Штрихпунктирна потовщена | Позначення поверхонь, що підлягають термообробці або покриттю | 3...8 3...4 | $S/2$ ... $2/3S$ |
| Розімкнута | Лінії перерізу | 8...20 | $S$ ... $1.5S$ |

# Приклад застосування ліній

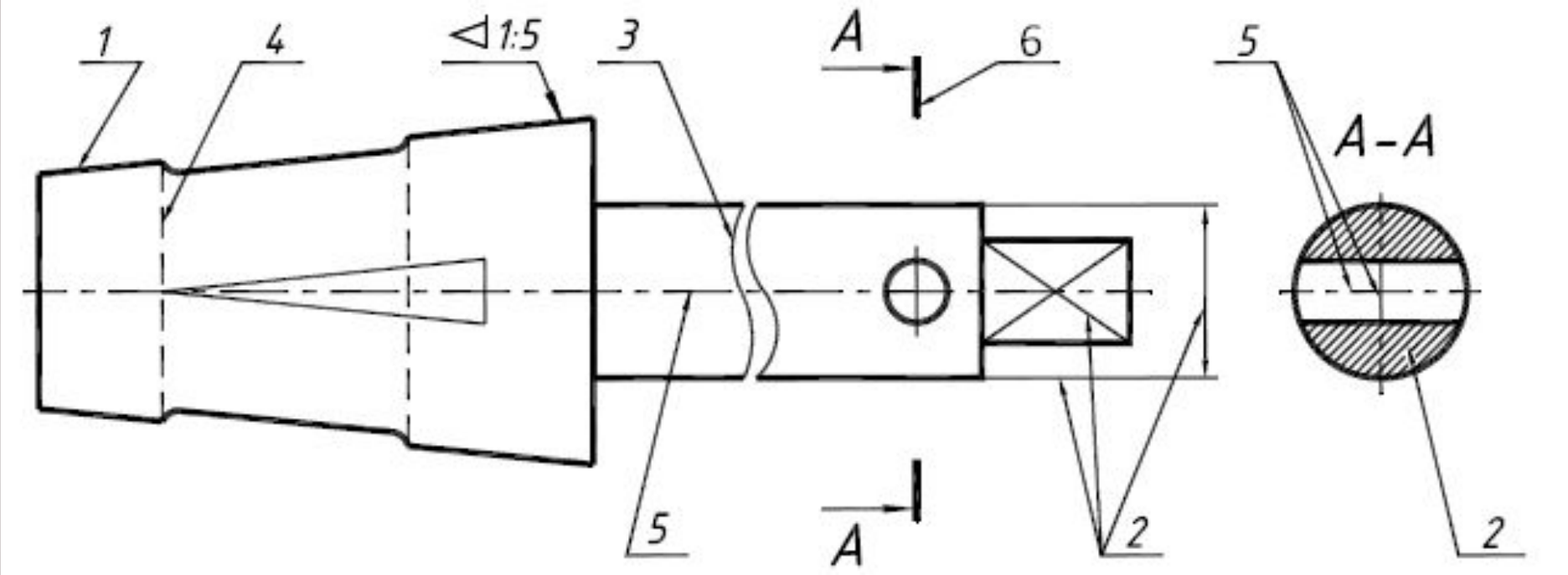


1 – суцільна товста основна; 2 – суцільна тонка; 3 – суцільна хвиляста; 4 – штрихова; 5 – штрихпунктирна; 6 – розімкнута

# Деякі правила нанесення ліній

- Товщина ліній одного типу має бути однаковою для всіх зображень на кресленику.
- У штрихових і штрихпунктирних лініях довжина штрихів і проміжки між ними мають бути однаковими на всьому кресленику.
- Штрихові і штрихпунктирні лінії мають перетинатись і закінчуватись штрихами.

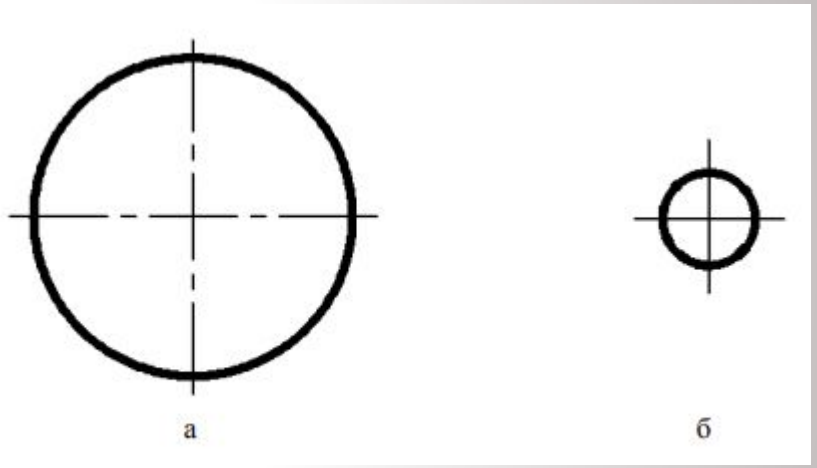

Рис.1

- Центри кіл на кресленику позначають перетином штрихпунктирних ліній (центрові лінії) (рис.1 *а*). Якщо діаметр кола менше 12мм, штрихпунктирні лінії замінюють на суцільні тонкі (рис.1 *б*).
- Центрові і осьові лінії мають виходити за контур зображення на 2-3мм.

# Шрифти

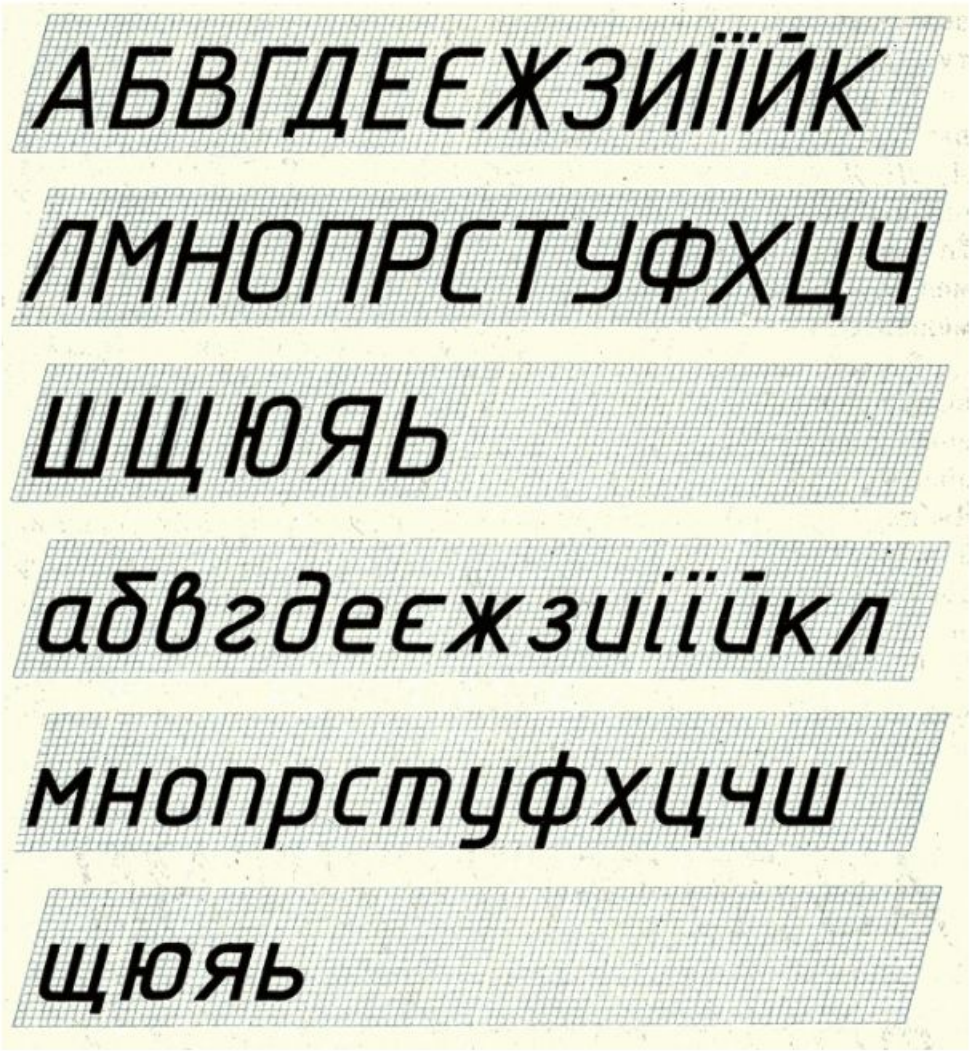

Розмір шрифту визначається висотою h великих літер в міліметрах.
Стандарт установлює такі розміри шрифту:
1,8; 2,5; 3,5; 5; 7; 10; 14; 20; 28; 40…

# Приклад виконання шрифту

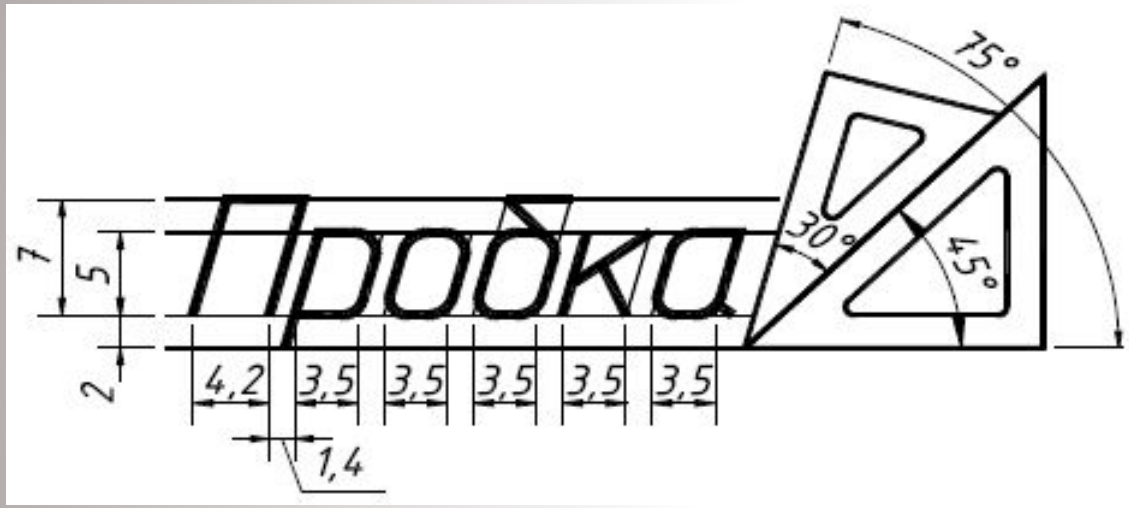


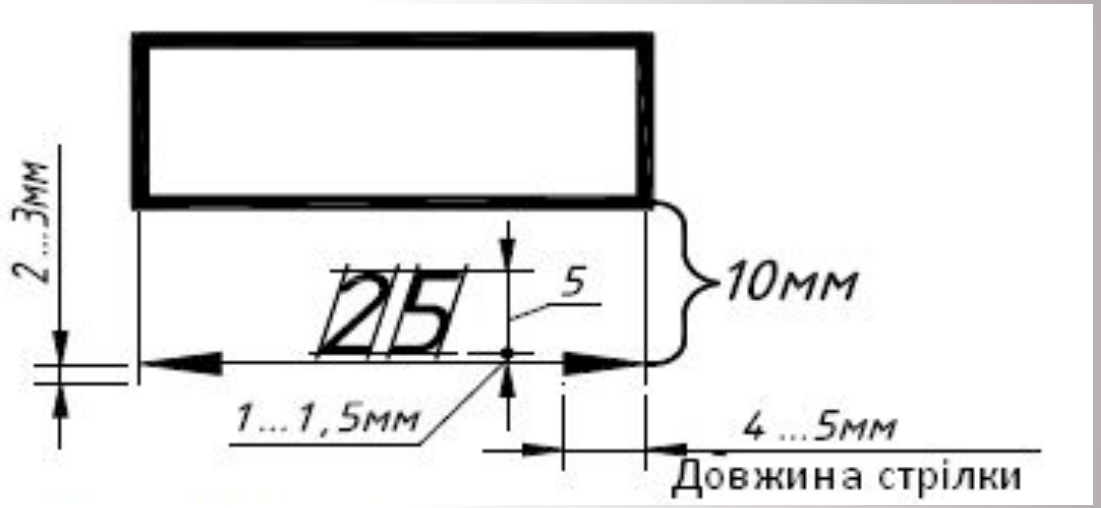


**Виконання текстового напису**

**Простановка розмірних чисел**

Частина 2

# Зображення об’єктів на технічних кресленниках. Види.

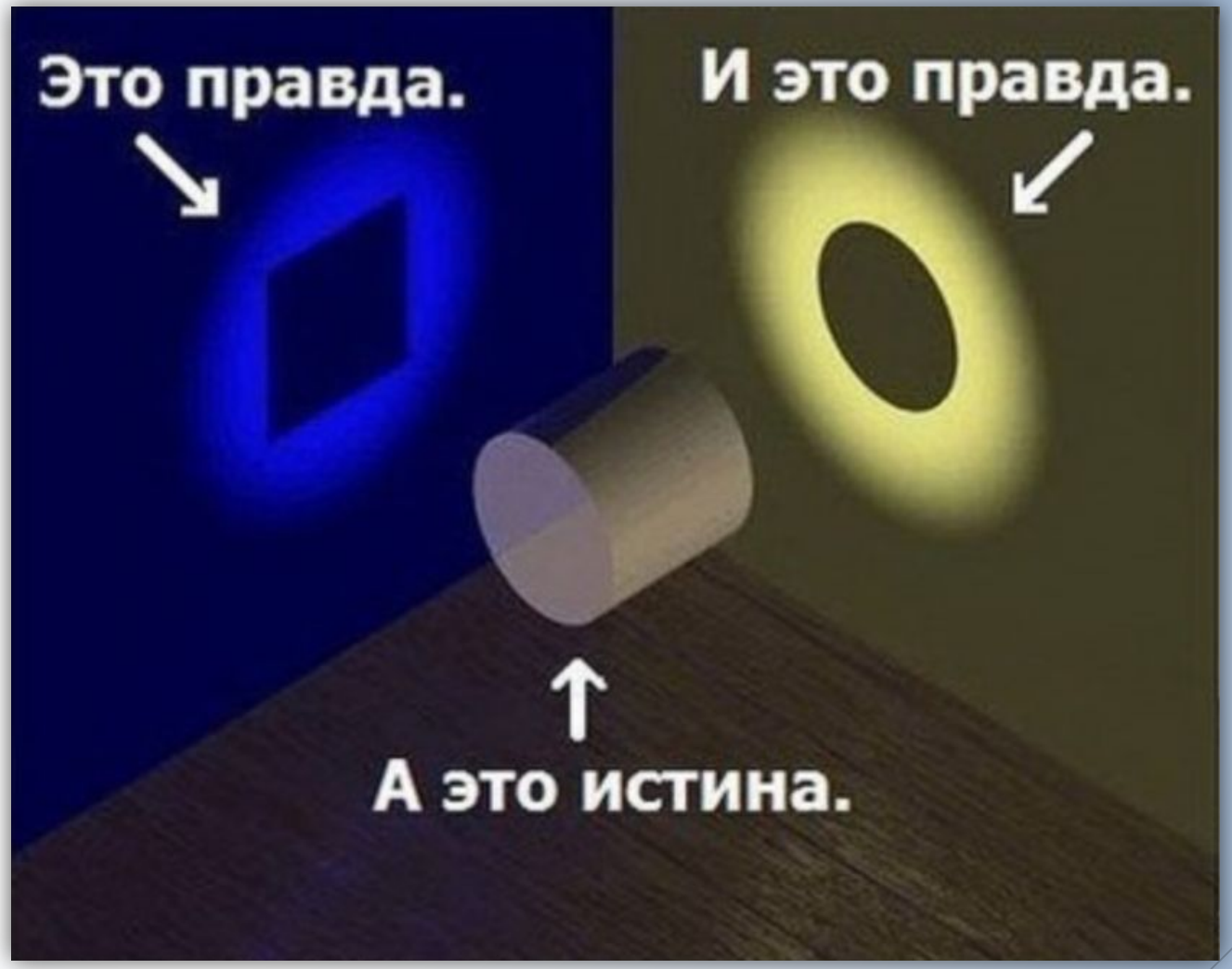

Зображення предметів виконуються за методом ортогонального проєкціювання

В залежності від змісту, зображення на кресленику поділяють на:

- Види
- Розрізи
- Перерізи

Кількість зображень (видів, розрізів, перерізів) має бути найменшою, але достатньою для того, щоб забезпечити повне уявлення про предмет з використанням встановлених у відповідних стандартах умовних позначень, знаків і написів.

## Зображення: види

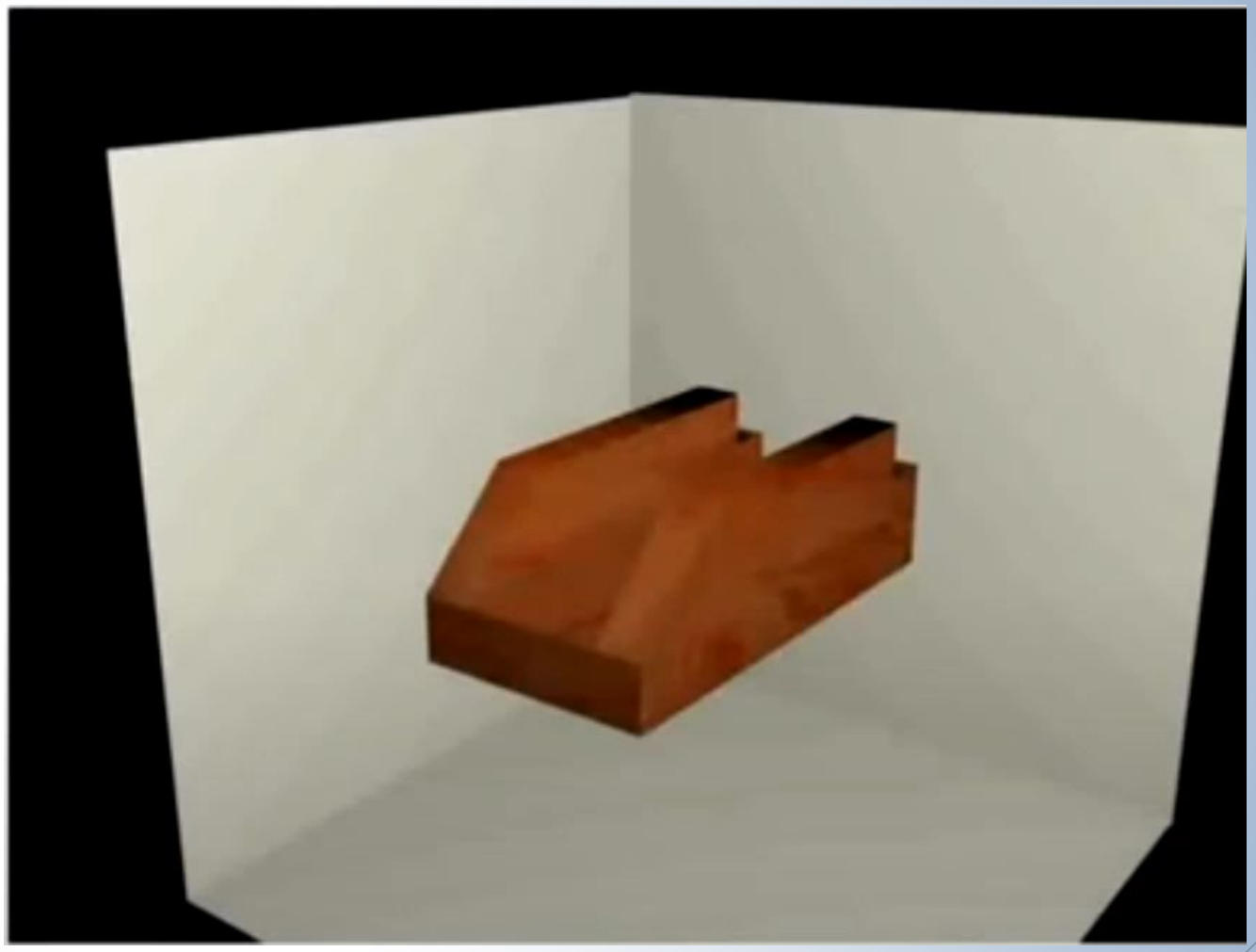

Вид – зображення повернутої до спостерігача видимої частини поверхні предмета

# Види

- Основні
- Додаткові
- Місцеві

# Основні види

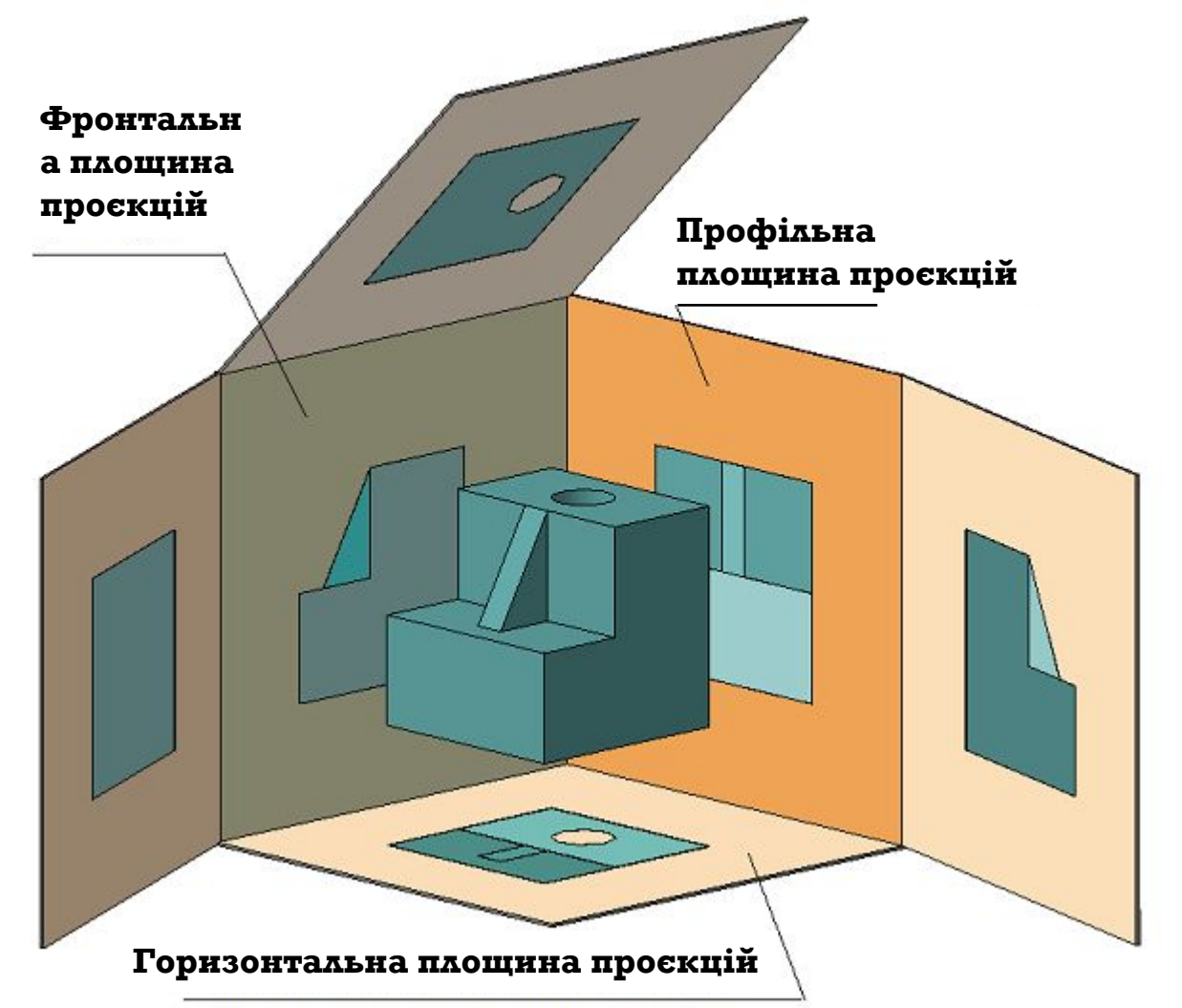

В якості основних площин проєкціювання приймають шість граней куба

**Головний вид** ( вид спереду) – вид, розташований на фронтальній площині проєкцій.

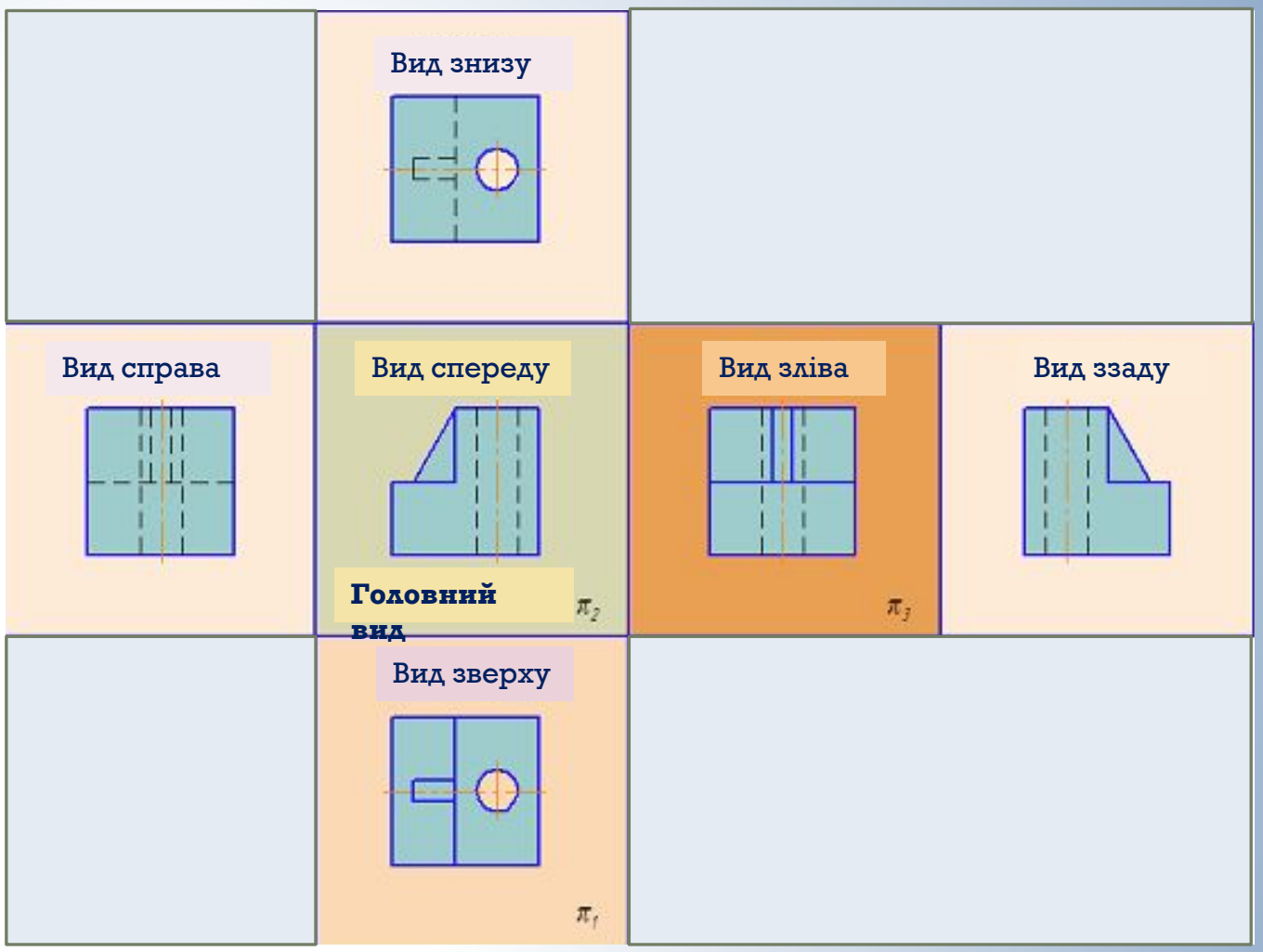

Предмет розташовують відносно фронтальної площини проєкцій таким чином, щоб зображення на ній давало найбільш повне уявлення щодо форми і розмірів предмета

# Позначення виду

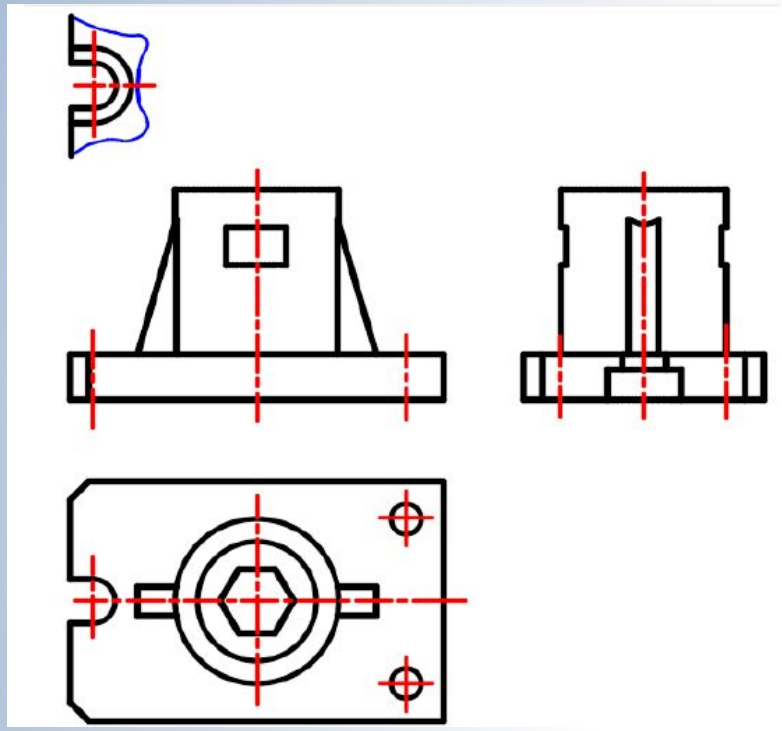

*а*

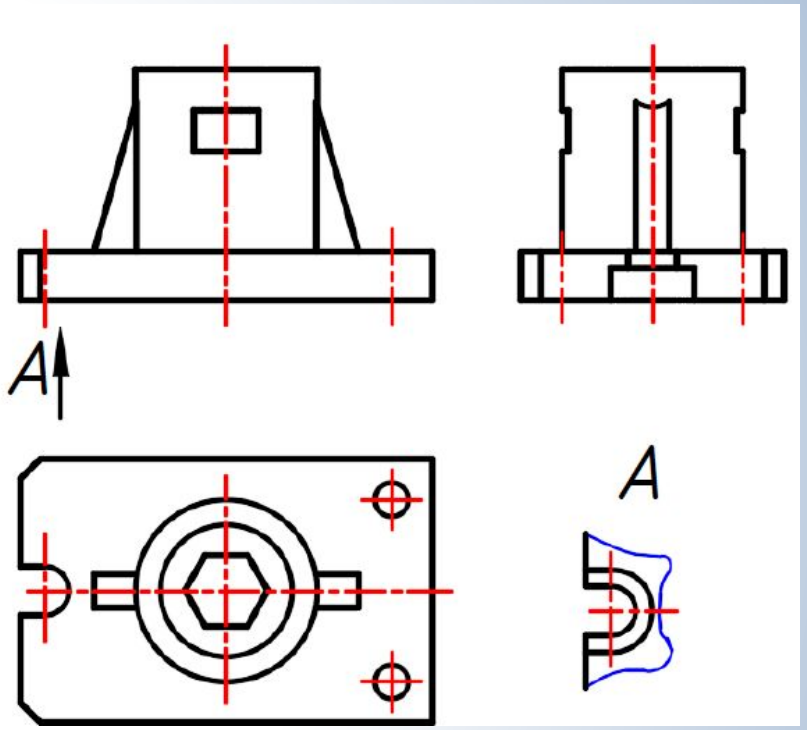


*б*

**Якщо види розташовані в проєкційному зв'язку - їх не позначають ( рис. а).**
Види необхідно позначати, якщо вони не знаходяться в проєкційному зв'язку. Тоді напрямок проєкціювання необхідно вказати за допомогою стрілки . Над стрілкою і над зображенням необхідно нанести ту саму велику літеру кирилицею (літера А на рис. *б*)

# Додатковий вид

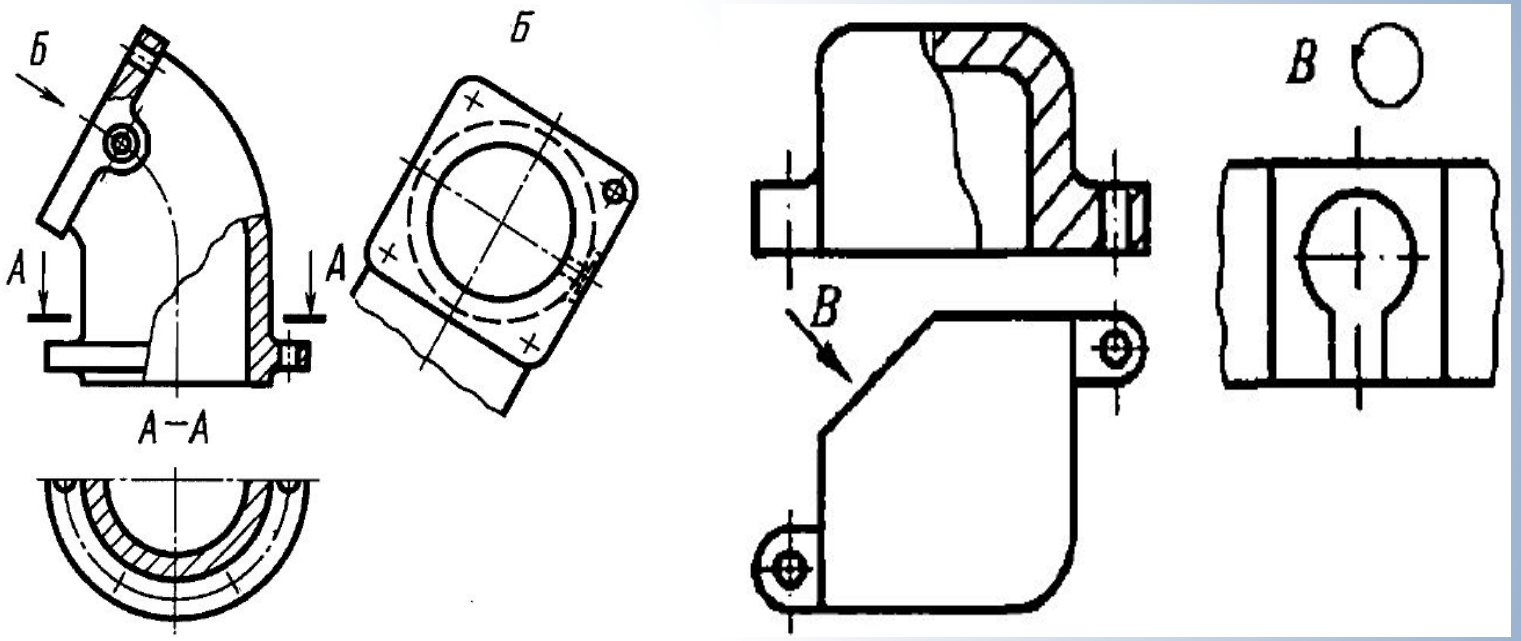

Якщо якусь частину предмета неможливо зобразити на основних видах без викривлення форми і розмірів, тоді використовують додаткові види.
Додаткові види завжди позначають стрілкою і великою літерою.

Б, В – додаткові види

# Місцевий вид

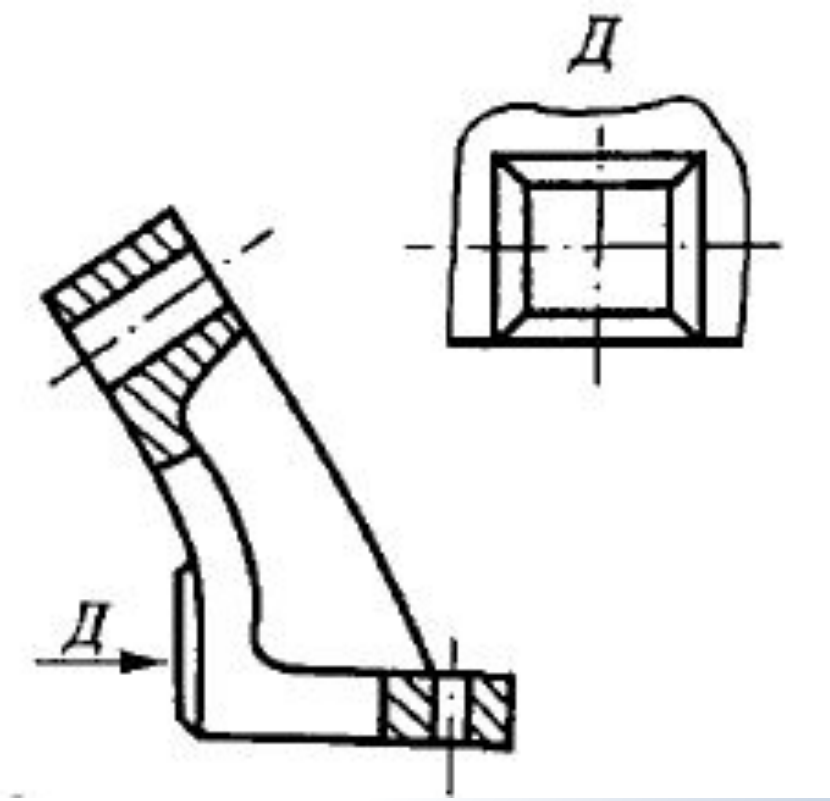

Місцевий вид – це зображення окремого, обмеженого місця поверхні предмета.
На  кресленику його також позначають .

# Послідовність виконання видів

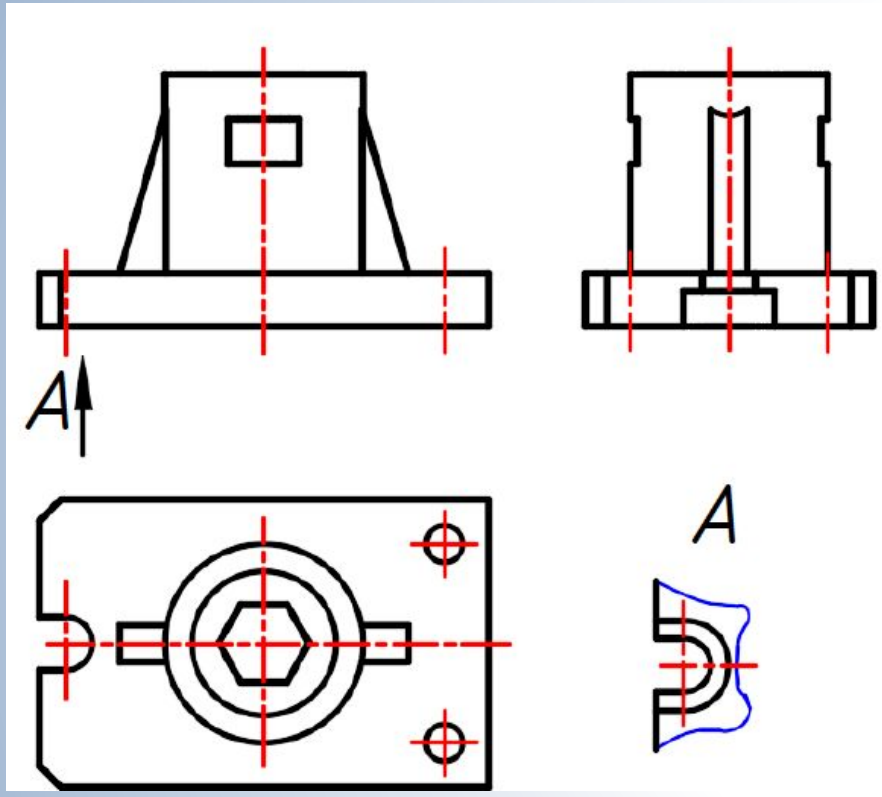


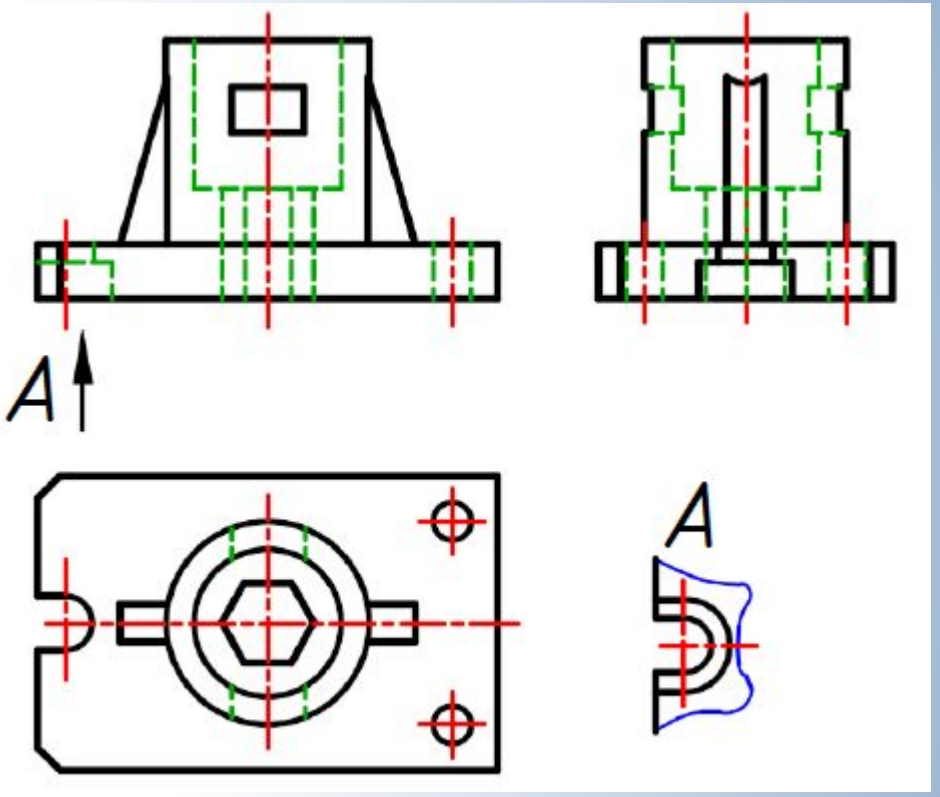


Виконати зображення основних, додаткових, місцевих видів, позначити площини симетрії, осі обертання, центри (штрихово-пунктирними лініями)

Виконати зображення внутрішньої будови (штриховими лініями)

## Загальний порядок виконання креслеників.

1. Проаналізувати форму деталі, з'ясувати, з яких поверхонь вона складається.
2. Вибрати головний вид. З'ясувати, скільки зображень необхідно виконати (видів, розрізів, перерізів, виносних елементів).
3. Вибрати формат і масштаб. Увага! Зображення і написи повинні займати приблизно 2/3 робочого поля формату.
4. Виконати основні види. Увага! На цьому етапі всі зображення слід виконувати в тонких лініях. Зобразити внутрішню будову (штриховою лінією).

Для раціонального заповнення поля формату рекомендується тонкими лініями намітити габаритні прямокутники обраних зображень, потім провести осі симетрії. Відстані між зображеннями і рамкою формату мають бути приблизно однаковими. Вони вибираються з урахуванням подальшого нанесення виносних, розмірних ліній і відповідних написів.

5. Виконати додаткові і місцеві види (за необхідності).
6. Виконати доцільні розрізи.
7. Нанести виносні та розмірні лінії.
8. Видалити зайві лінії. Навести лінії контуру деталі, обравши товщину основної лінії у відповідності до співвідношення товщин ліній.
9. Виконати необхідні написи і проставити числові значення розмірів над розмірними лініями (переважно розміром шрифту 5).
10. Заповнити основний напис: вказати найменування деталі (складаної одиниці), код, матеріал, масштаб, ким виконаний кресленик.

# Приклад кресленика

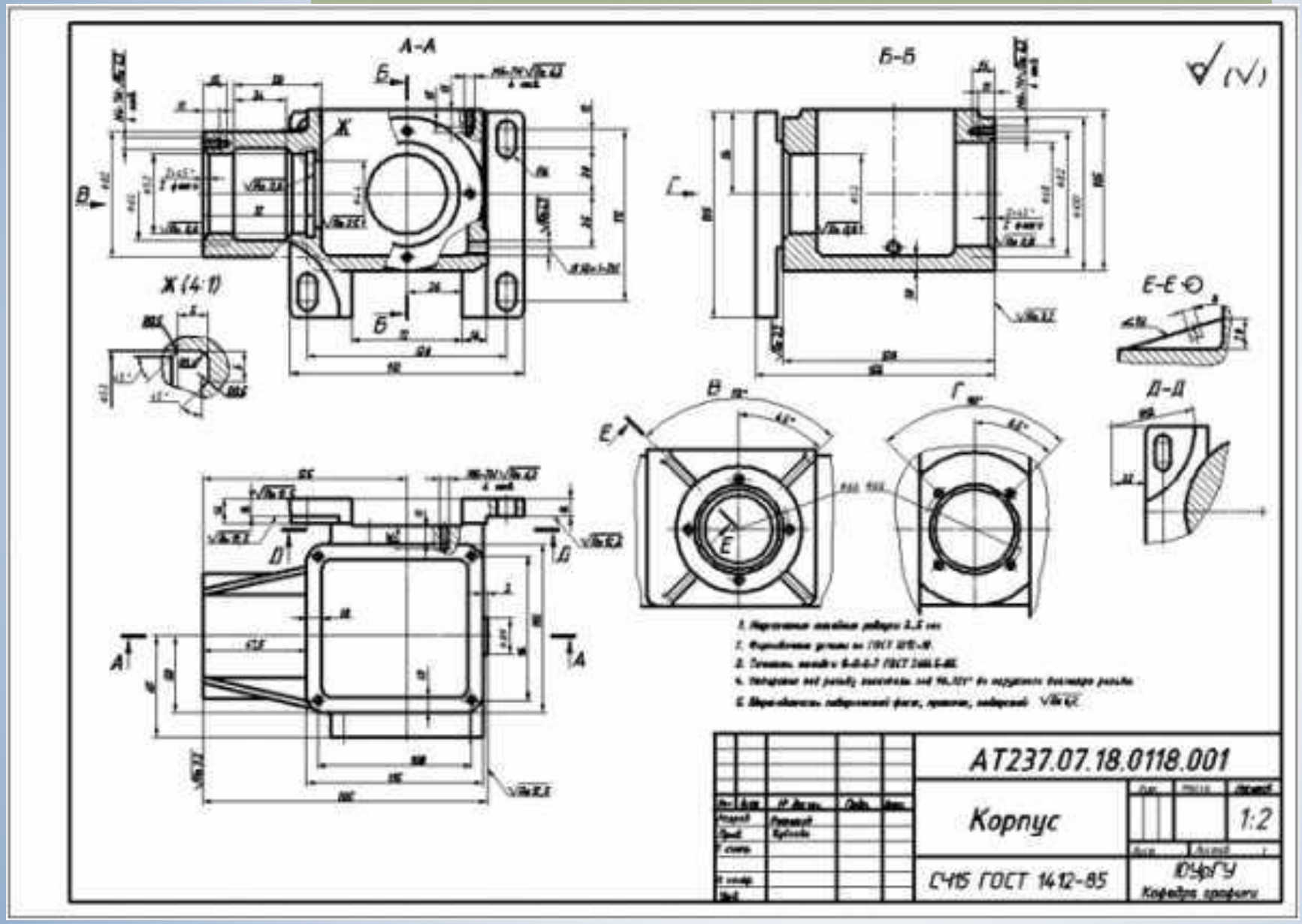


На рисунку:

- зображення В та Г – місцеві види;
- зображення Ж – виносний елемент;
- всі інші зображення - розрізи