Решение типовых задач

ОГЭ информатика 2016

Часть 1

Специальное издание для тех кто не учил предмет в 5-8 классах (не мог, не хотел, другое)

Разработал: учитель информатики высшей категории СОШ №6 г. Королева М.о. Тузов Александр Анатольевич (infotuz@yandex.kz)

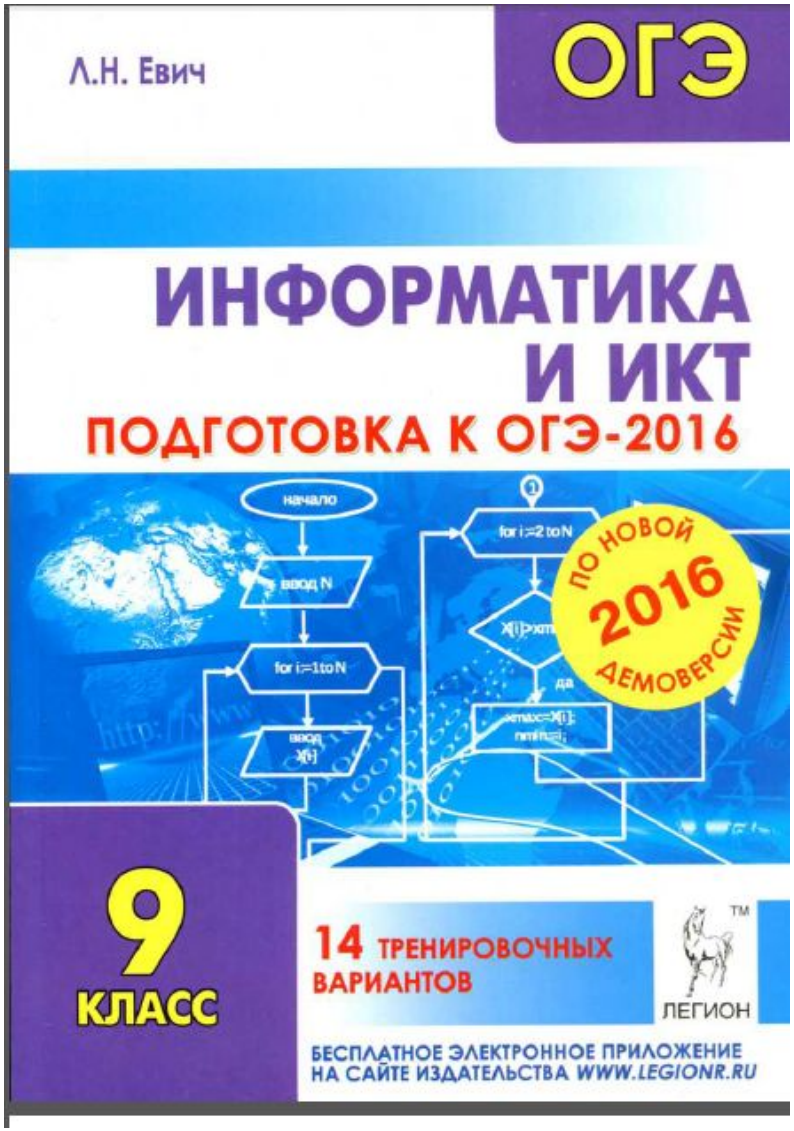

Примеры задания взяты из данного пособия. Надеемся, что его автор отнесется к этому с пониманием. Мы ведь одновременно и рекламируем эту книжку)

Измерение количества информации в тексте (1 задание)

Вариант 1, задание 1.

$I=K*i$ $N=2^I$ - эту формулу тоже надо знать

I - количество информации (бит)
K - количество символов
i - информационный вес одного символа
N - мощность алфавита (кол-во символов в алфавите)

Сначала надо определить, что дано в условии задачи:

Дано:

I=0,5 Кбайт
K=1024

Найти:
i

Решение:

0,5 Кбайт = 1024 * i
0,5 * 1024* 8 = 1024 * i
i=4
Ответ: 4

Вариант 3, задание 1.

Дано:

K=8*72*48
i=8 бит

Найти:
I-?

Решение:

$I=K*i=8*72*48*8=8*2*4*9*3*16*8=2^3*2*2^2*3^3*2^4*2^3=2^{13}+3^3$ бит

1 бит = 8 байт

1 Кбайт = 1024 байт = 2^{10} байт

1Мбайт = 1024 Кбайт

1 Кбит = 1024 бит

1 Мбит = 1024 Кбит

I=27 Кбайт,

$I=2^{10}*3^3$ Байт

$I=2^3*3^3$ Кбит $=6^3=36*6=216$ Кбит

Вариант 7,
задание 1.

Дано:

K_1=324
i=16 бит
I2=1792 бит

Найти:
K_2-K_1-?

Решение:

$I_2=K_2*i$

$K_2=I_2/i$

K_2=1792/16=112

K_2-K_1 =324-112=212

Вариант 11, задание 1.

Дано:

i_1=16 бит
I_1=50*8 бит
i_2=8 бит
I_2=480 бит

Найти:
K_2-K_1?

Решение:

K_1=400/16=25

K_2=480/8=60

K_2-K_1 =35

Вариант 9,
задание 1.

Дано:

$K_1=32$
$i_1=16$ бит
$i_2=8$ бит
$K_2=K_1+56$

Найти:
I_2-?

Решение:

$I_2=K_2*i$

$K_2=32+56=88$

$I_2=88*8=704$ бита

Истинность или ложность логического выражения (2 задание)

Вариант 1, Задание 2.

2. Для какого из приведённых чисел **ложно** выражение:

НЕ (число делится на 3) ИЛИ (число < 35)?

1) 20 2) 24 3) 60 4) 77

Ответ: ☐

Решение:

He(A) + B =0

Построим таблицу истинности данного логич. выраж.

A	B	He(A)	He(A) + B
0	0	1	1
0	1	1	1
1	0	0	0
1	1	0	1

Теперь для каждого из предложенных вариантов ответа найдем значение логич. выражения

1) He(0) + 1 = 1
2) He(1) + 1 = 1
3) He (1) + 0 =0 (A=1, B=0)

Последний вариант можно не рассматривать, так как ответ найден

Вариант 3, Задание 2

2. Для какого значения числа Z истинно выражение:

НЕ (Z ⩾ 16) И НЕ (Z<10)?

1) 8 2) 10 3) 16 4) 24

Ответ: ☐

Решение:

Построим таблицу истинности заданного лог. выр.

A	B	Не(A)	Не(B)	Не(A) * Не (B)
0	0	1	1	1
0	1	1	0	0
1	0	0	1	0
1	1	0	0	0

Выражение истинно при A=0 и B=0
Рассмотрим предложенные варианты по порядку:
1) A= 0 B=1, 2) A=0 B=0

Ответ: 2

Вариант 7, Задание 2

2. Сколько целых положительных чисел удовлетворяет следующему условию (x > 4) И ((x < 10) ИЛИ (x < 13))?

1) 5 2) 6 3) 7 4) 8

Ответ: ☐

Решение: Построим таблицу истинности заданного лог. выр.
Пусть: x>4 будет высказывание A, x<10 - B, x<13 - C, тогда лог. выр.
с учётом скобок (!) примет вид: A * (B +C)

двоичная запись	A	B	C	B+C	A* (B+C)
000_2	0	0	0	0	0
001_2	0	0	1	1	0
010_2	0	1	0	1	0
011_2	0	1	1	1	0
100_2	1	0	0	0	0
101_2	1	0	1	1	1
110_2	1	1	0	1	1
111_2	1	1	1	1	1

Возможные варианты

Рассмотрим каждый из полученных вариантов:

A= x>4, B=x<10, C=x<13

1)

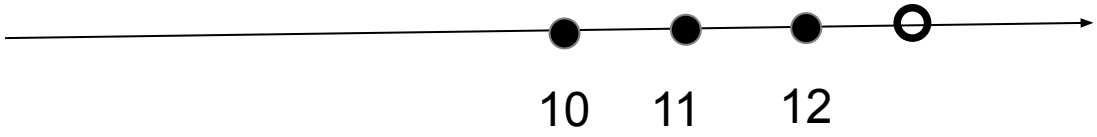

A=1, B=0, C=1

A=1 -> x > 4
B=0 - > x>=10
C=1 -> x<13

В первом случае имеем три числа: 10, 11, 12

2) A=1, B=1, C=0

A=1 -> x > 4
B=1 - > x<10
C=0 -> x>=13

0 чисел удовл. этому условию

3)

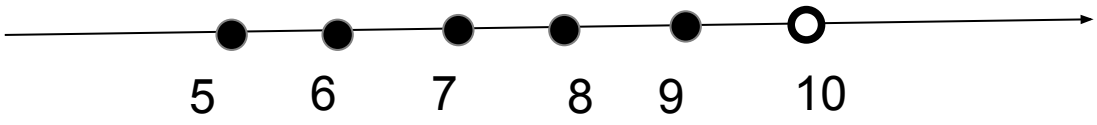

A=1, B=1, C=1

В этом варианте 5 чисел: 5, 6, 7, 8, 9

A=1 -> x > 4
B=1 - > x<10
C=1 -> x<13

В итоге в ответ пишем: 8

Вариант 11, Задание 2

2. Для какого из приведённых чисел **ложно** высказывание:

((число > 25) ИЛИ НЕ (число чётное)) И (число делится на 3)?

1) 33 2) 30 3) 12 4) 9

Ответ: ☐

Решение: Пусть A=число > 25, B=число четное, C=число делится на 3
Тогда лог. выражение примет вид: (A+Не(B))*C

Найдем значение лог. выражения для каждого из предложенных вариантов.
1) (1+Не(0))*1=1
2) (1+Не(1))*1=1
3) (0+Не(1))*1=0 Ответ: 3

Нужно знать! Приоритет лог. операций: скобки, Не, *, +,
Табл. истинности лог. сложения Табл. истинности лог. умножения

A	B	A или B (A+B)
0	0	0
0	1	1
1	0	1
1	1	1

A	B	A и B (A*B)
0	0	0
0	1	0
1	0	0
1	1	0

Табл. истинности лог. отрицания

A	Не A
0	1
1	0

Найти кратчайшее расстояние между населенными пунктами

Вариант 2, Задание 3

3. Между населёнными пунктами A, B, C, D и E построены дороги, протяжённость которых приведена в таблице. (Прочерк в таблице означает, что прямой дороги между пунктами нет.)

	A	B	C	D	E
A	-	7	11	-	-
B	7	-	8	-	-
C	11	8	-	6	15
D	-	-	6	-	3
E	-	-	15	3	-

Определите длину кратчайшего пути между пунктами A и E. Передвигаться можно только по дорогам, указанным в таблице.

1) 16 2) 20 3) 24 4) 26

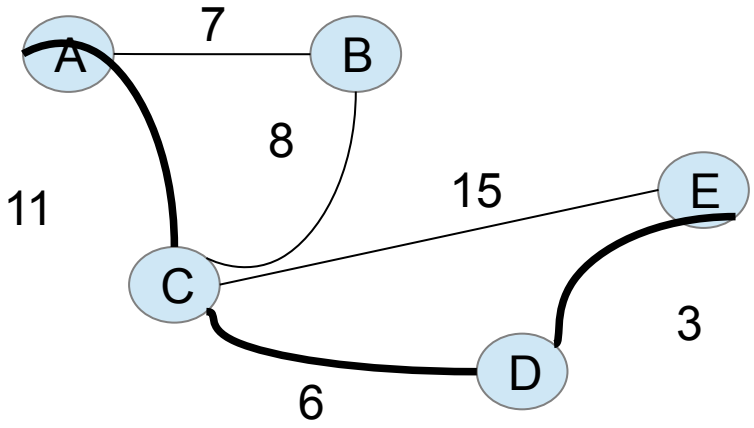

Решение: перейдём от табличной модели представления информации к схеме с использованием взвешенных графов (таблица симметрична относительно главной диагонали(

Ответ: 20

Файловая система.
Вариант 4, задание 4.

4.

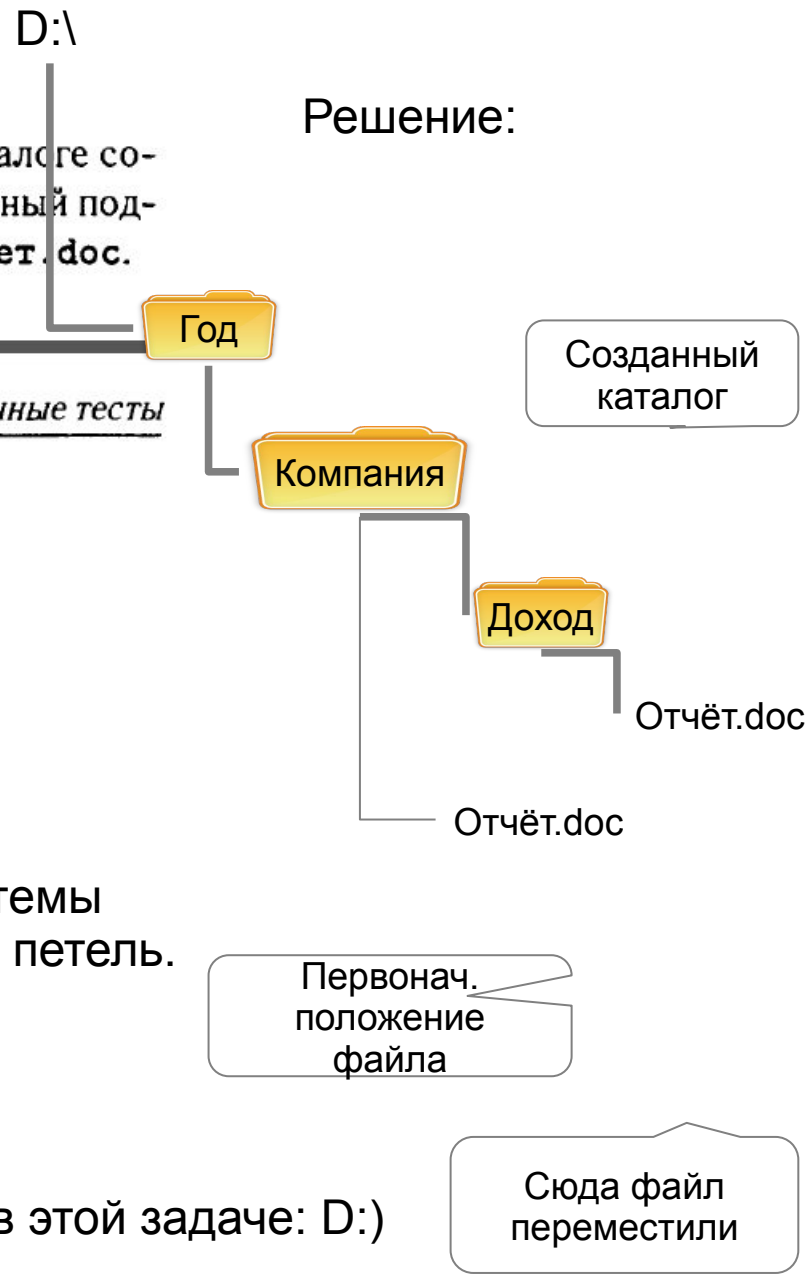

В некотором каталоге хранился файл **Отчет.doc**. В этом каталоге создали подкаталог **Доход** и файл **Отчет.doc** переместили в созданный подкаталог. Полное имя файла стало **D:\Год\Компания\Доход\Отчет.doc**.

6. Зак. № 25

68 *Учебно-тренировочные тесты*

Укажите полное имя этого файла до перемещения.

1) D:\Год\Доход\Отчет.doc
2) D:\Год\Отчет.doc
3) D:\Год\Компания\Доход\Отчет.doc
4) D:\Год\Компания\Отчет.doc

Решение:

Решение:
Надо понимать, что организация файловой системы представляет собой дерево - граф без циклов и петель.
В ходе решения задачи мы можем:
- подниматься вверх или вниз,
- переходить на другие ветви,
- создавать (удалять) ветви (листья)
- корень дерева всегда имя логического диска (в этой задаче: D:)
- дерево на схеме «растет» корнем вверх

Ответ: 4

Вариант 1, Задание 4.

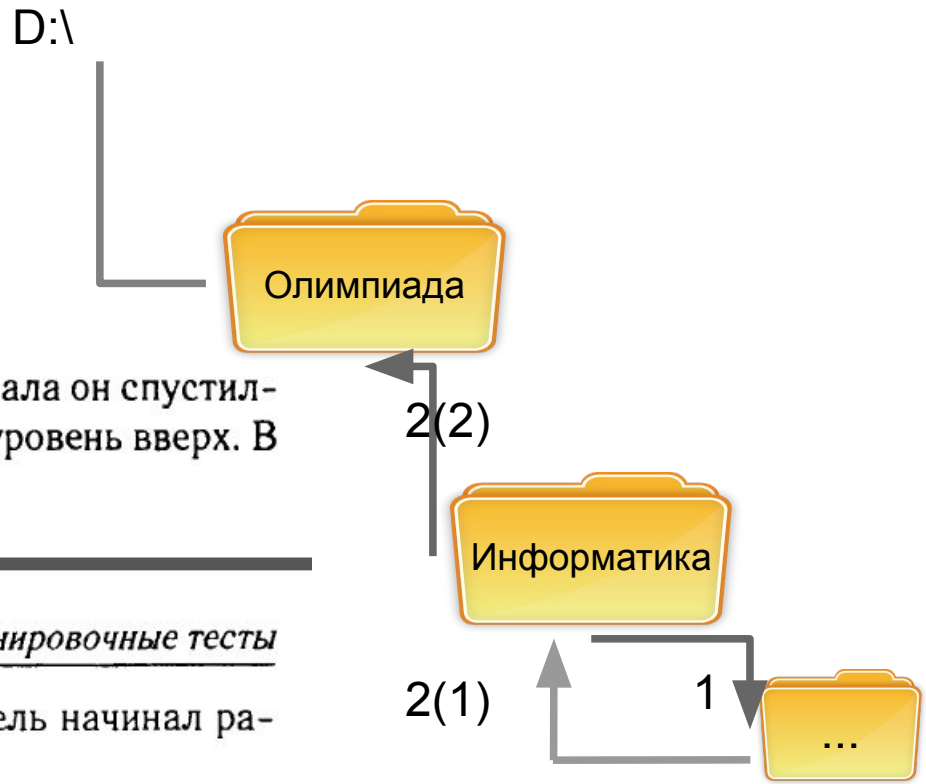

4. Пользователь работал с каталогом **Информатика**. Сначала он спустился на один уровень вниз, затем дважды поднялся на один уровень вверх. В результате он оказался в каталоге **D:\Олимпиада**.

Укажите полный путь каталога, с которым пользователь начинал работу.

1) D:\Олимпиада\Город\Информатика
2) D:\Олимпиада\Информатика
3) D:\Информатика
4) D:\Олимпиада\Участники\Информатика

Ответ: 2

Вариант 9, Задание 4

4.

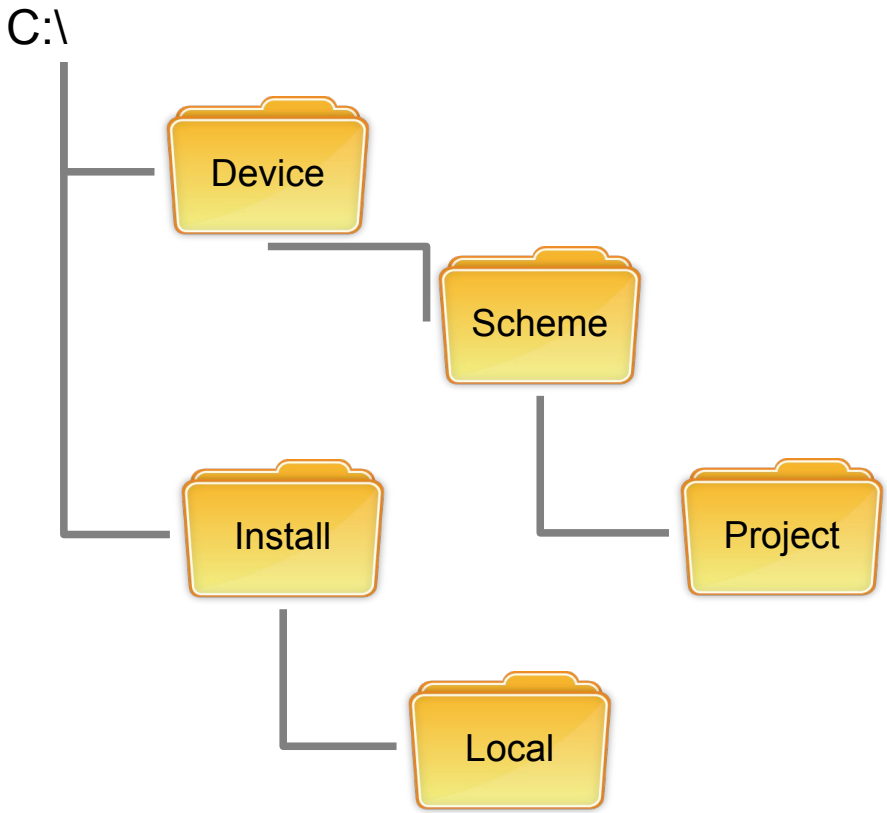

Перемещаясь из одного каталога в другой, пользователь последовательно посетил каталоги `Project`, `Scheme`, `Device`, `C:\`, `Instal`, `Local`. При каждом перемещении пользователь либо спускался в каталог на уровень ниже, либо поднимался на уровень выше. Каково полное имя каталога, из которого начал перемещение пользователь?

1) `C:\Instal`
2) `C:\Instal\Local`
3) `C:\Project\Scheme\Device`
4) `C:\Device\Scheme\Project`

Папки Device, Install находятся в корневом каталоге

Ответ: 4

Формулы в электронных таблицах.

Вариант 1, Задание 5.

5.

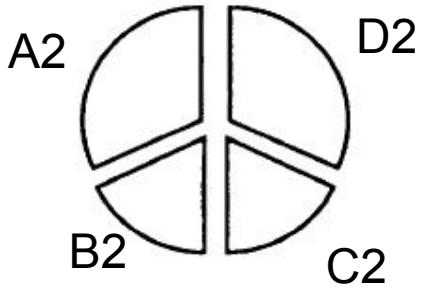

Рис. 1.

Дан фрагмент электронной таблицы:

	A	B	C	D
1	5	14	7	1
2		=B1−D1 * 7	=C1	= 2*B1 − 3*A1 − 1

Какая формула может быть записана в ячейке A2, чтобы построенная после выполнения вычислений диаграмма по значениям диапазона ячеек A2:D2 соответствовала рисунку 1?

1) = A1 + C1 2) = B1 + D1

3) = C1 + 1 4) = C1 + 2 * B1

Решение: Вычислим сначала значение ячеек B2, C2, D2

B2=B1-D1*7=14-1*7=7 C2=C1=7

D2=2*B1-3*A1-1=2*14-3*5-1=12

По диаграмме A2=D2.

Ищем подходящую формулу: A1+C1=12 - решение найдено. Ответ: 1

Вариант 3, Задание 5.

5.

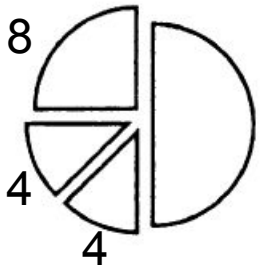

Рис. 9.

Дан фрагмент электронной таблицы:

	A	B	C	D
1	2	4	7	6
2		= 2 * (B1–A1)	=B1 * (C1–D1)	=D1+A1

=6+2=8

Какая формула может быть записана в ячейке A2, чтобы построенная после выполнения вычислений диаграмма по значениям диапазона ячеек A2:D2 соответствовала рисунку 9?

=4*(7-6)=4

=2*(4-2)=4

Значит в ячейке A1 д.б. 16

1) = A1 + 2 * B1 =10

2) = B1 – C1

3) = A1 * D1 + B1 =16

4) = C1 + 3 * D1

Ответ: 3

Вариант 7. Задание 5.

5. Дан фрагмент электронной таблицы:

	A	B	C	D
1	=B2+1	=C2−B2	=A1−B1	=C2−B2−1
2		3	5	

После выполнения вычислений была построена диаграмма (см. рис. 25) по значениям диапазона ячеек A1:D1. Укажите получившуюся диаграмму.

1)

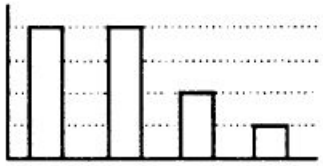

2)

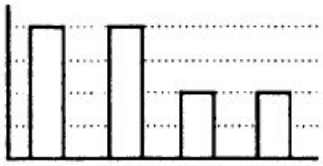

3)

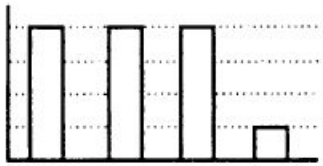

4)

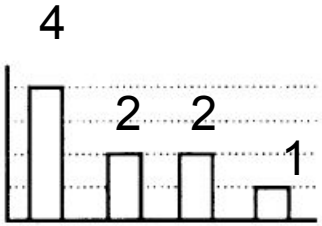

Решение:

Ответ: 4

A1=B2+1=3+1=4
B1=C2-B2=5-3=2
C1=A1-B1=4-2=2
D1=C2-B2-1=5-3-1=1

Вариант 9. Задание 5.

5. Дан фрагмент электронной таблицы:

	A	B	C	D
1	2	3	=B1+1	5
2	=D1−A1	=B1∗A2	=B1∗A1	=C1∗B1/2

После выполнения вычислений была построена диаграмма (см. рис. 5) по значениям диапазона ячеек A2:D2. Укажите получившуюся диаграмму.

1)

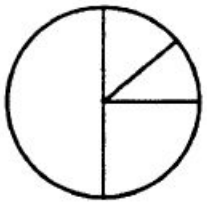

2)

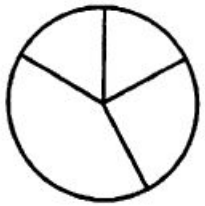

3)

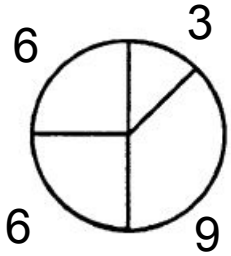

4)

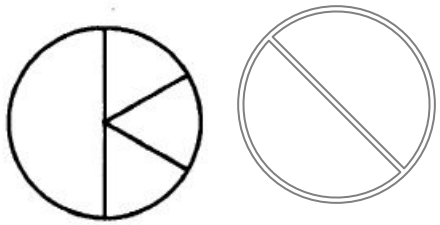

Решение: вычислим значение формул в ячейках ЭТ

C1=B1+1=3+1=4
A2=D1-A1=5-2=3
B2=B1*A2=3*3=9
C2=B1*A1=3*2=6
D2=C1*B1/2=4*3/2=6

Интервал A2:D2
Значения: 3, 9, 6, 6

Ответ: 3

Вариант 11. Задание 5.

5. Дан фрагмент электронной таблицы:

	A	B	C	D
1		7	5	
2	=(B1-C1)/2	=C1-4	=B2+A2	=C1-B2

После выполнения вычислений была построена диаграмма по значениям диапазона ячеек A2:D2. Укажите номер получившейся диаграммы (см. рис. 41).

1)

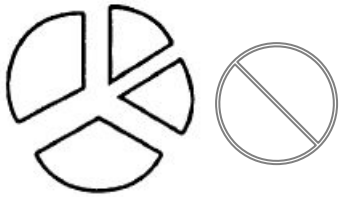

2)

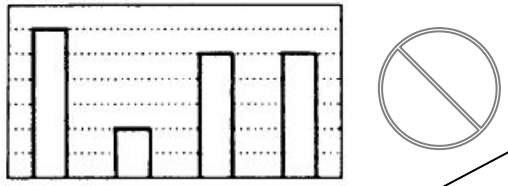

3)

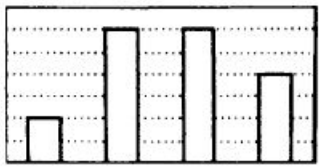

4)

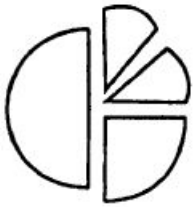

Рис. 41.

Решение:

A2=(B1-C1)/2=(7-5)/2=1
B2=C1-4=5-4=1
C2=B2+A2=2
D2=C1-B2=5-1=4

Графический исполнитель.

Вариант 1. Задание 6.

Чертёжнику был дан для исполнения следующий алгоритм:

```
Повтори 3 раз
  Сместиться на (4,-1)
  Сместиться на (-3,-2)
  Сместиться на (5,4)
конец
```

Определите исходную точку *Чертёжника*, если после выполнения команд, он оказался в точке (3, 9).

1) (−3, −9) 2) (−3, 8) 3) (−15, 8) 4) (−15, 6)

Решение:

1) Заменим три команды Сместиться на ..., находяшиеся в теле цикла на одну. Для этого сложим отдельно смещения по X и Y:

Смещение по X: dx=4-3+5=6 Смещение по Y: dy=-1-2+4=1

Т.е. за один раз выполнения команд цикла Чертежник смещается на (6,1).

Цикл выполняется 3 раза, значит в итоге Чертежник сместился на вектор (18,3).

Зная итоговое положение Чертёжника можем создать систему уравнений:

$$\begin{cases} x+18=3 \\ y+3=9 \end{cases} \qquad \begin{cases} x=-15 \\ y=6 \end{cases}$$

Ответ: 4

Вариант 3. Задание 6.

Чертёжнику был дан для исполнения следующий алгоритм:

```
Повтори 3 раз
   Сместиться на (5,-3)
   Сместиться на (-4,-2)
   Сместиться на (*,*)
конец
```

Определите третью команду в алгоритме, чтобы *Чертёжник*, начав работу в точке (3, 5), после выполнения команд остановился в точке (12, 8).

1) Сместиться на (5, −3)
2) Сместиться на (2, 6)
3) Сместиться на (8, 8)
4) Сместиться на (−12, −8)

Решение:
Заменим три команды тела цикла одной:
dx=5-4+x=1+x
dy=-3-2+y=y-5

Цикл выполняется 3 раза: dx3=3(1+x)=3+3x dy3=3(y-5)=3y-15

Зная исходное и конечное положение Чертёжника составим систему уравнений:

$$\begin{cases} 3+3+3x=12 \\ 5+3y-15=8 \end{cases} \quad \begin{cases} 6+3x=12 \\ 3y-10=8 \end{cases} \quad \begin{cases} 3x=12-6 \\ 3y=8+10 \end{cases} \quad \begin{cases} 3x=6 \\ 3y=18 \end{cases} \quad \begin{cases} x=2 \\ y=6 \end{cases}$$

Ответ: 2

Вариант 5. Задание 6.

Чертёжнику был дан для исполнения следующий алгоритм:

```
Повтори 3 раз
   Сместиться на (-3,2)
   Сместиться на (-2,5)
   Сместиться на (8,-9)
конец
```

Какую команду надо выполнить *Чертёжнику* после выполнения этого алгоритма, чтобы вернуться в исходную точку, из которой он начал движение?

1) Сместиться на (9, −6)
2) Сместиться на (−3, 2)
3) Сместиться на (−9, 6)
4) Сместиться на (3, −2)

Решение:
За один раз выполнения цикла Чертёжник смещается на:
dx=-3-2+8=3
dy=2+5-9=-2

За три раза выполнения цикла Чертежник сместится на
dx3=9
dy3=-6

Чтобы вернуться в исходную точку, Чертёжник должен выполнить команды
x+dx3=0 x+9=0 x=-9
y+dy3=0 y-6=0 y=6

Ответ: 3

Вариант 7. Задание 6.

Черепашка выполнила следующую программу:

вправо вниз вправо вниз вправо вверх влево вверх,

в результате которой перешла из клетки *a* в клетку *b*.

Укажите наименьшее возможное число команд в программе, переводящей *Черепашку* из начальной клетки *a* в конечную клетку *b*.

1) 1 2) 2 3) 3 4) 4

Решение:

3* вправо + 1*влево +2*вниз +2*вверх = 2*вправо

Ответ: 2

Вариант 8. Задание 6.

Исполнитель Кузнечик.

Кузнечик выполнил алгоритм:

```
Повтори 3 [Вперёд 4 Назад 2 Повтори 2 [Назад 2 Вперёд 5]]
Повтори 4 [Назад 6]
```

В какой точке на координатной оси окажется *Кузнечик* после выполнения алгоритма?

1) 0 2) -16 3) 48 4) 39

Решение:
1) Рассмотрим внутренний цикл
Повтори 2 [Назад 2 Вперед 5]
Заменим его на команду
Повтори 2 [Вперед 3] = Вперед 6

2) Рассмотрим первый цикл
Повтори 3 [Вперед 4 Назад 2 Вперед 6] =
Повтори 3 [Вперед 8] = Вперед 24

3) Рассмотри последний цикл
Повтори 4 [Назад 6] = Назад 24

В итоге Кузнечик окажется в т. 0. Ответ: 1

Вариант 11. Задание 6.

Известно, что алгоритм, который выполнил *Кузнечик*, состоит из 6 записей. Первой была запись

Повтори 24 [Вперёд 5 Назад 3]

Остальные записи — это команды **Назад 8**. На какую одну команду можно заменить этот алгоритм, чтобы *Кузнечик* оказался в той же точке, что и после выполнения алгоритма?

1) Вперёд 40 2) Вперёд 0 3) Вперёд 8 4) Назад 8

Решение:
1-я запись может быть упрощена
Повтори 24 [Вперед 5 Назад 3] = Повтори 24 [Вперед 2] = Вперед 48
Так как записей всего 6, то остальные записи заменим на
Повтори 5 [Назад 8] = Назад 40

В итоге Кузнечик перемещается на: Вперед 48 Назад 40 = Вперед 8

Ответ: 3

Вариант 13. Задание 6.

Черепашке был дан для исполнения следующий алгоритм:

Повтори 4 [Повтори 4 [Вперёд 20 Налево 90] Налево 90]

На сколько градусов необходимо повернуться *Черепашке*, чтобы её направление совпадало с исходным направлением?

1) налево 0 2) налево 90 3) направо 180 4) направо 90

Решение:
Рассмотрим внутренний цикл

Повтори 4 [Вперед 20 Налево 90]
В итоге Черепашка нарисует квадрат со стороной 20 против часовой стрелки.
В итоге 4-х поворотов Черепашка сохранит исходное направление (на Север по умолчанию)

Рассмотрим внутренний цикл: в нем также Черепашка 4 раза поворачивается на 90 градусов. 4*90=360. Внутренний цикл на ориентацию носика Черепашки не влияет.

Ответ:1

В рамках подготовки к экзаменам можно решить эту задачу в среде Кумир 1.9 (1.10)

```
использовать Черепаха
алг
нач
- нц 4 раз
- - нц 4 раз
- - - вперед (20)
- - - влево(90)
- - кц
- - влево (90)
- кц
кон
```

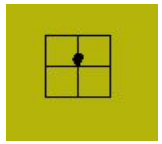

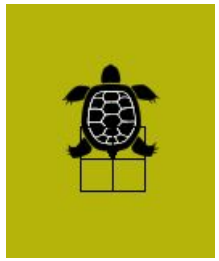

Здесь важно отличать формат команд Черепахи Кумира от Черепашка экзаменационных материалов.

В итогу Вы должны уметь в уме прокручивать выполнение всех команд программы.

Полезно также знать формулу, связывающую внутренние углы многоугольника с количеством его сторон

$\alpha = (N-2)*180 / N$, где N - число вершин многоугольника

14 вариант. Задание 6.

Черепашке был дан для исполнения следующий алгоритм:

Повтори 2 [Повтори 2 [Вперёд 20 Налево 45] Налево 90]

На сколько градусов необходимо повернуться *Черепашке*, чтобы её направление совпадало с исходным направлением?

1) налево 0 2) налево 45 3) направо 15 4) направо 90

Решение. Мысленно переводим программу на язык Кумира:

```
использовать Черепаха
алг
нач
- нц 2 раз
- - нц 2 раз
- - - вперед (20)
- - - влево(45)
- - кц
- - влево (90)
- кц
кон
```

Здесь гораздо нагляднее показано что за один раз выполнения внешнего цикла Черепаха поворачивается на 180 градусов. За 2 раза - на 360.

Ответ: 1